Число 19

Посчитай, сколько желтых цветов на поляне.

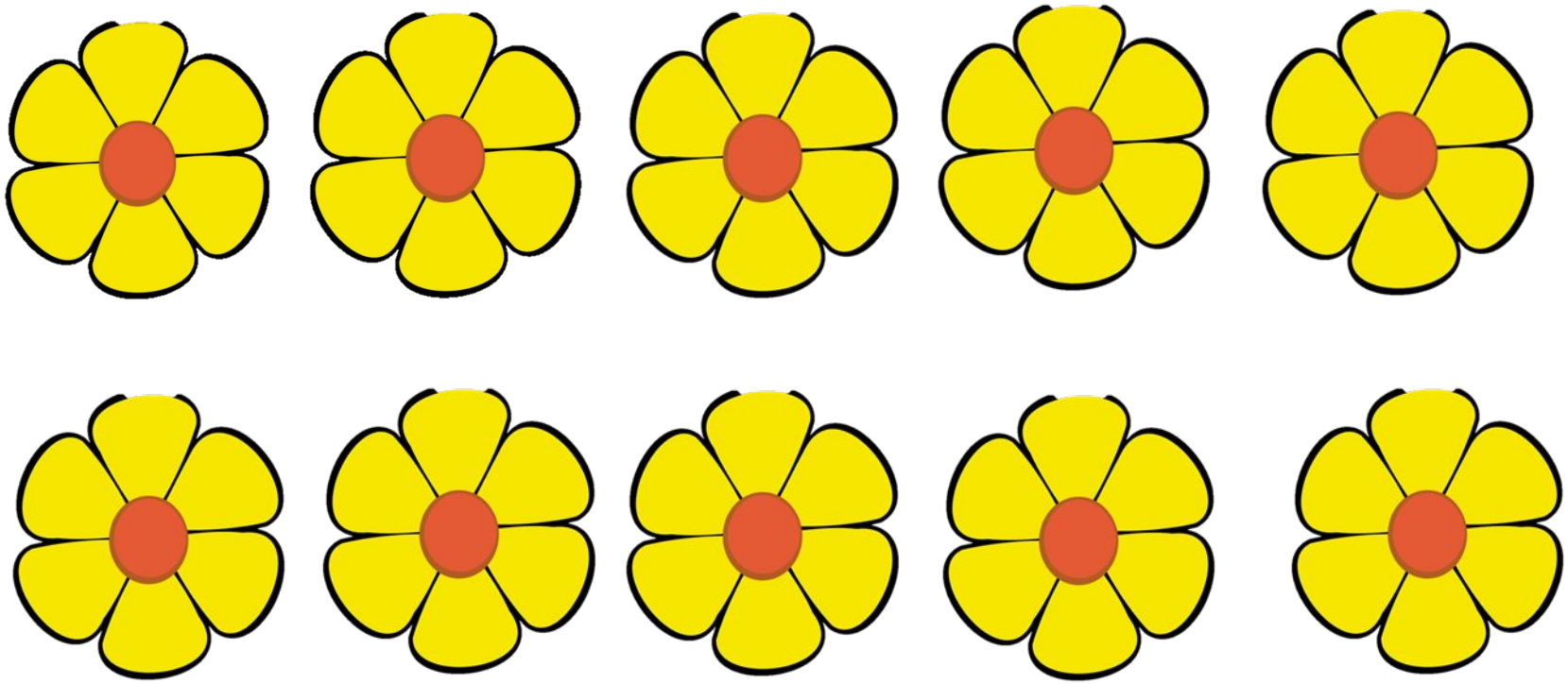

1

Посчитай, сколько выросло красных цветов

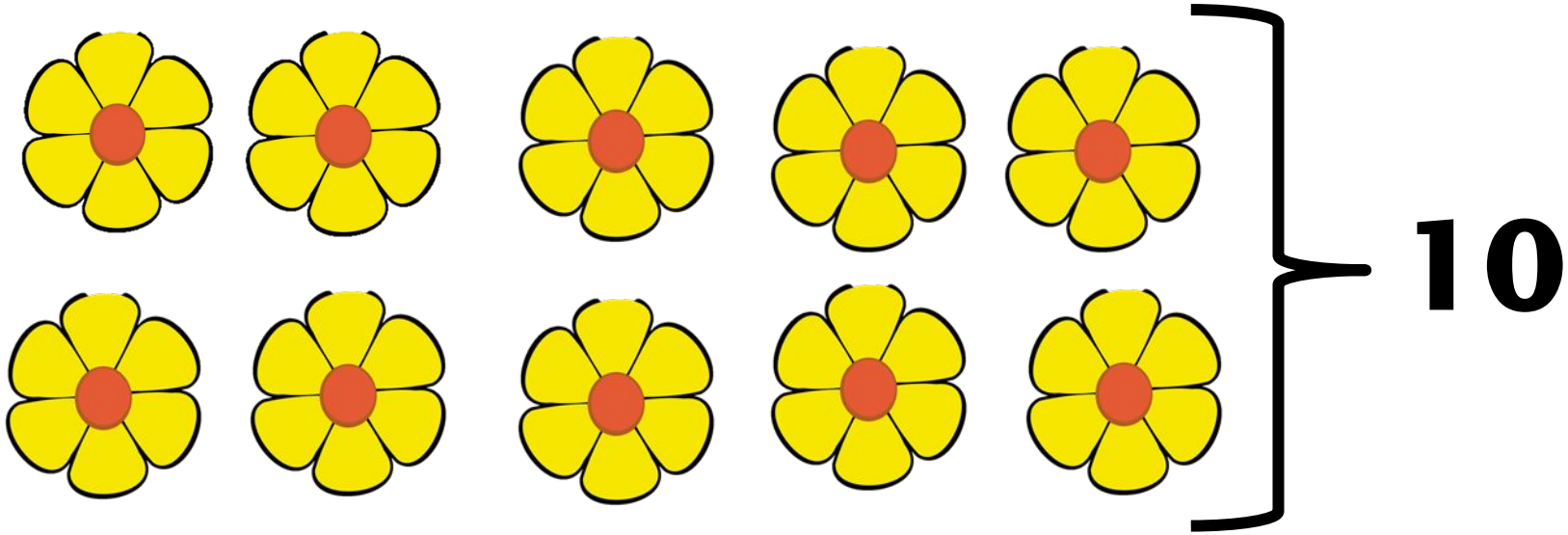

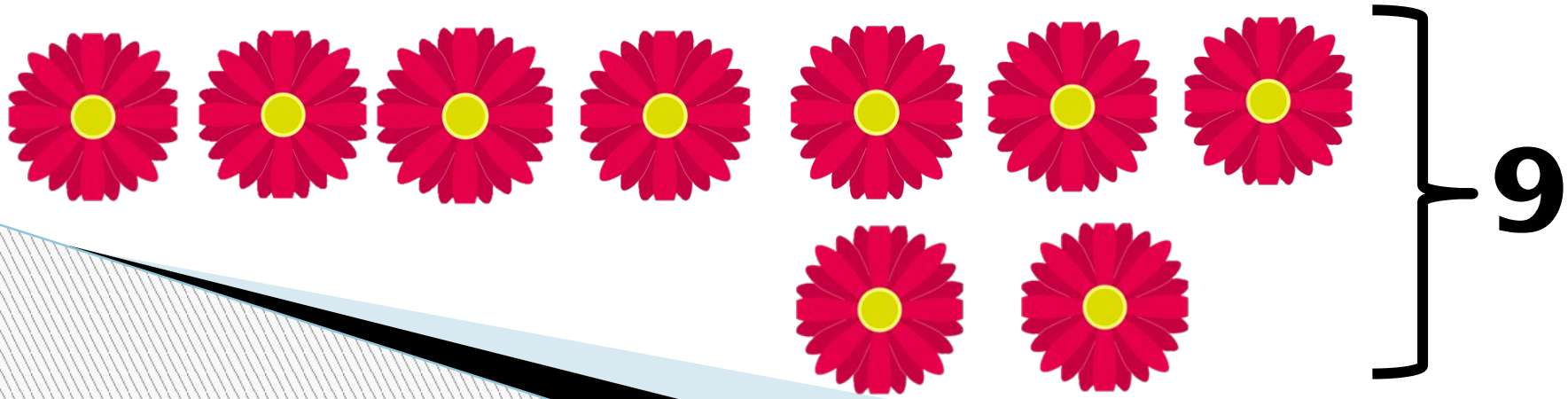

Цветов стало больше или меньше?
На сколько больше?

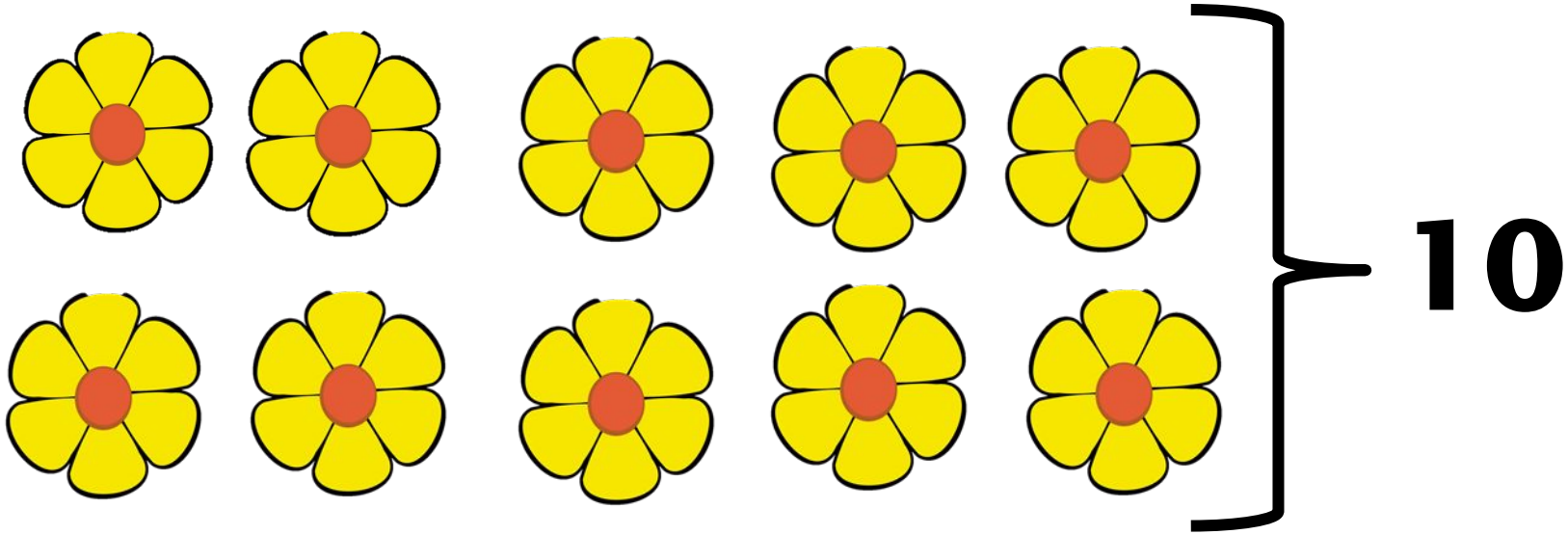

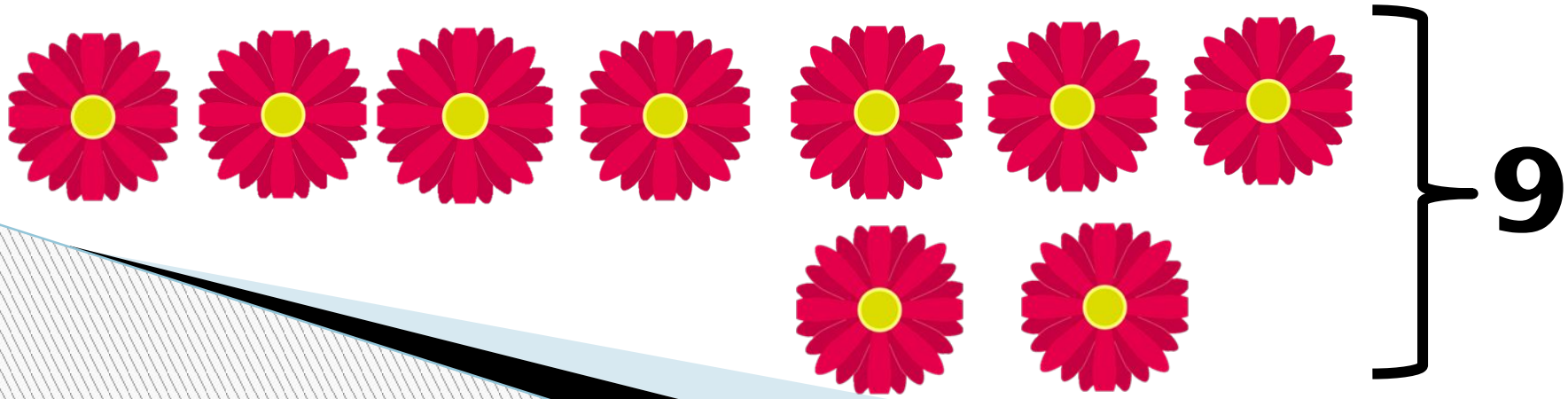

Сколько стало желтых и красных цветов вместе? Посчитай.

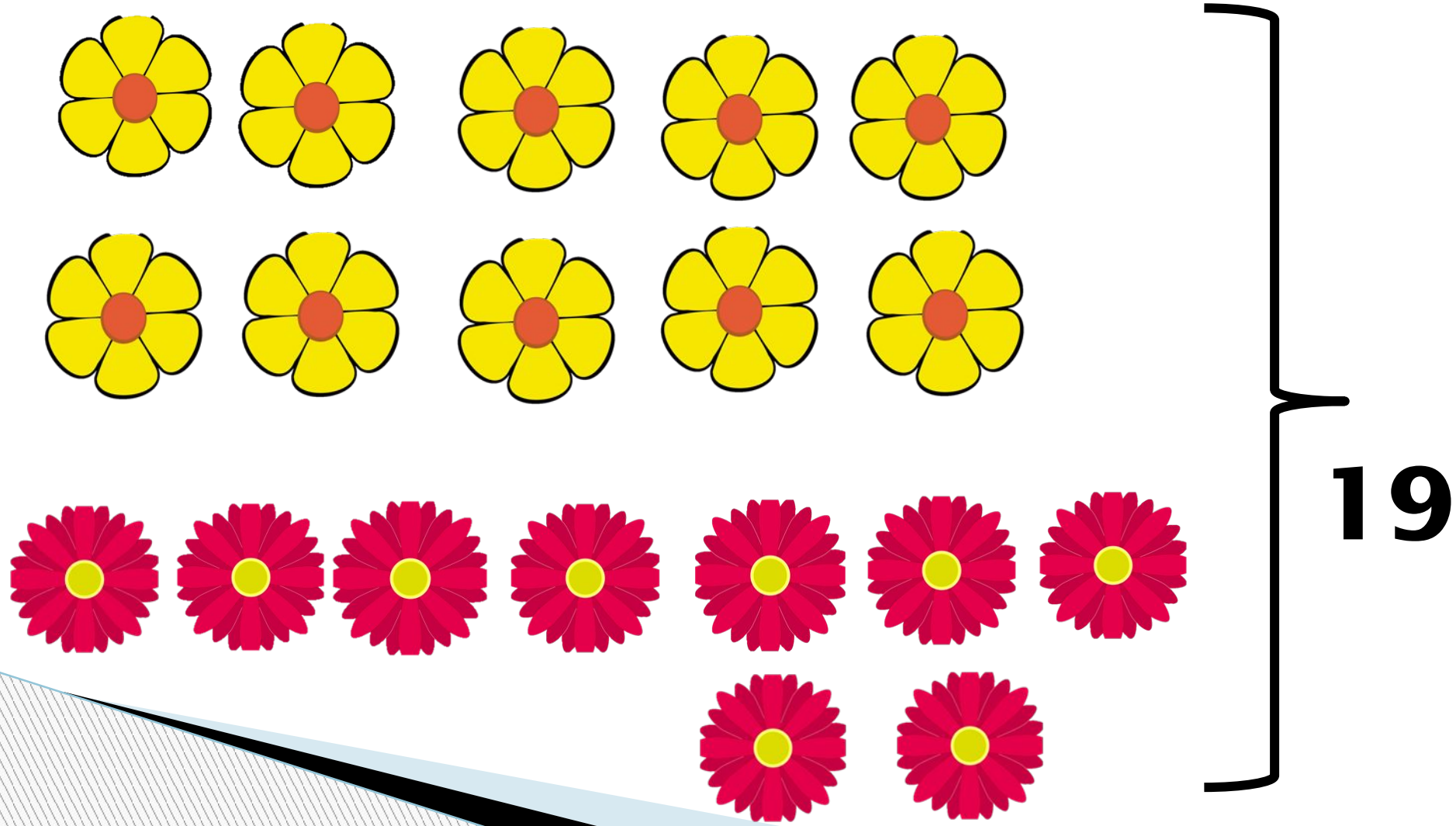

Как мы получили число 19? (к 10 прибавили 9)

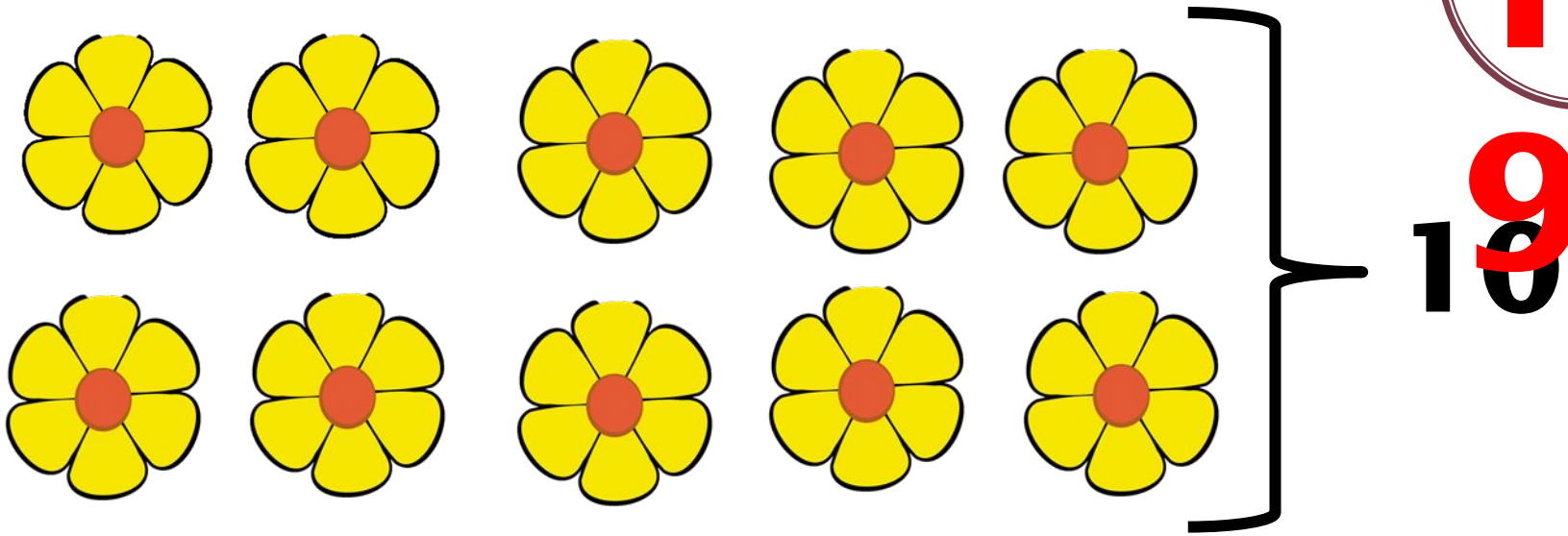

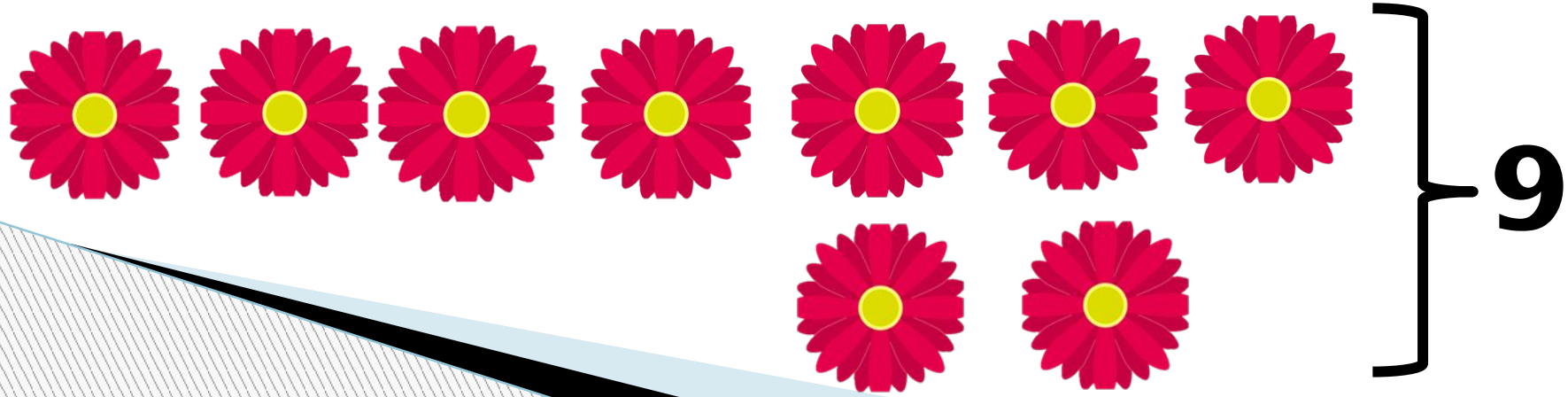

1

9

Сколько счетных палочек?

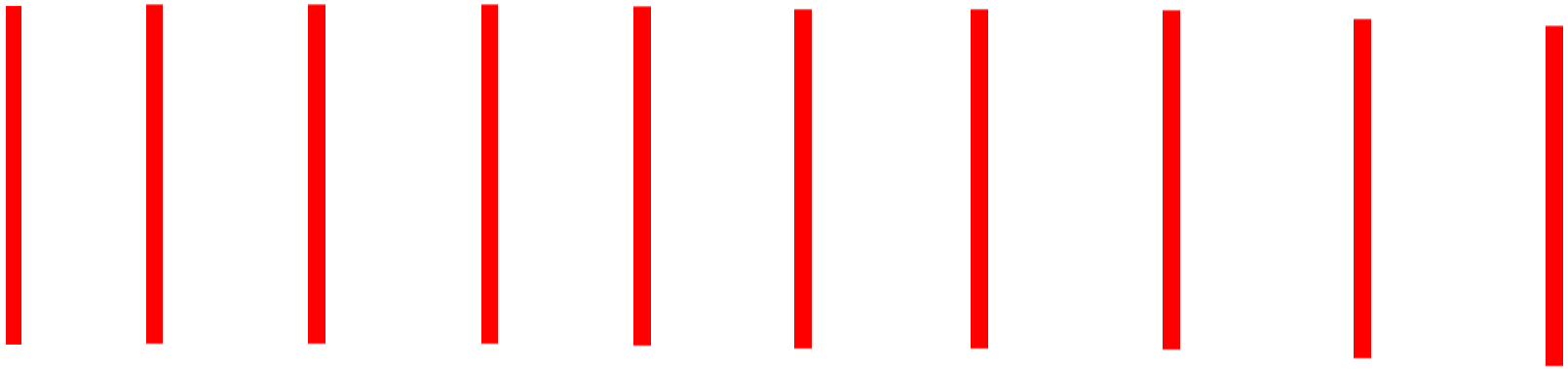

10

Сколько добавили синих палочек?

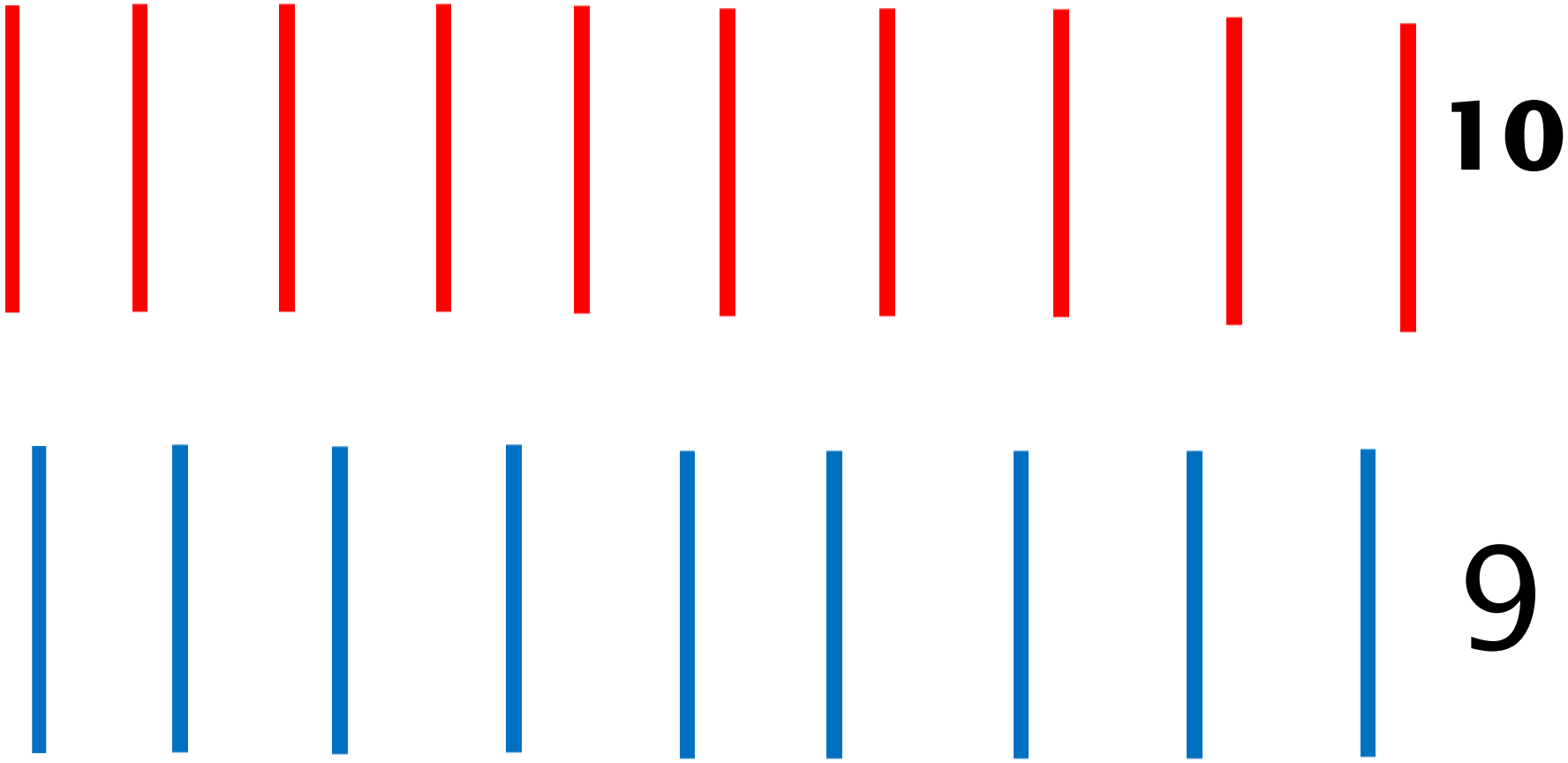

Сколько красных и синих палочек вместе?

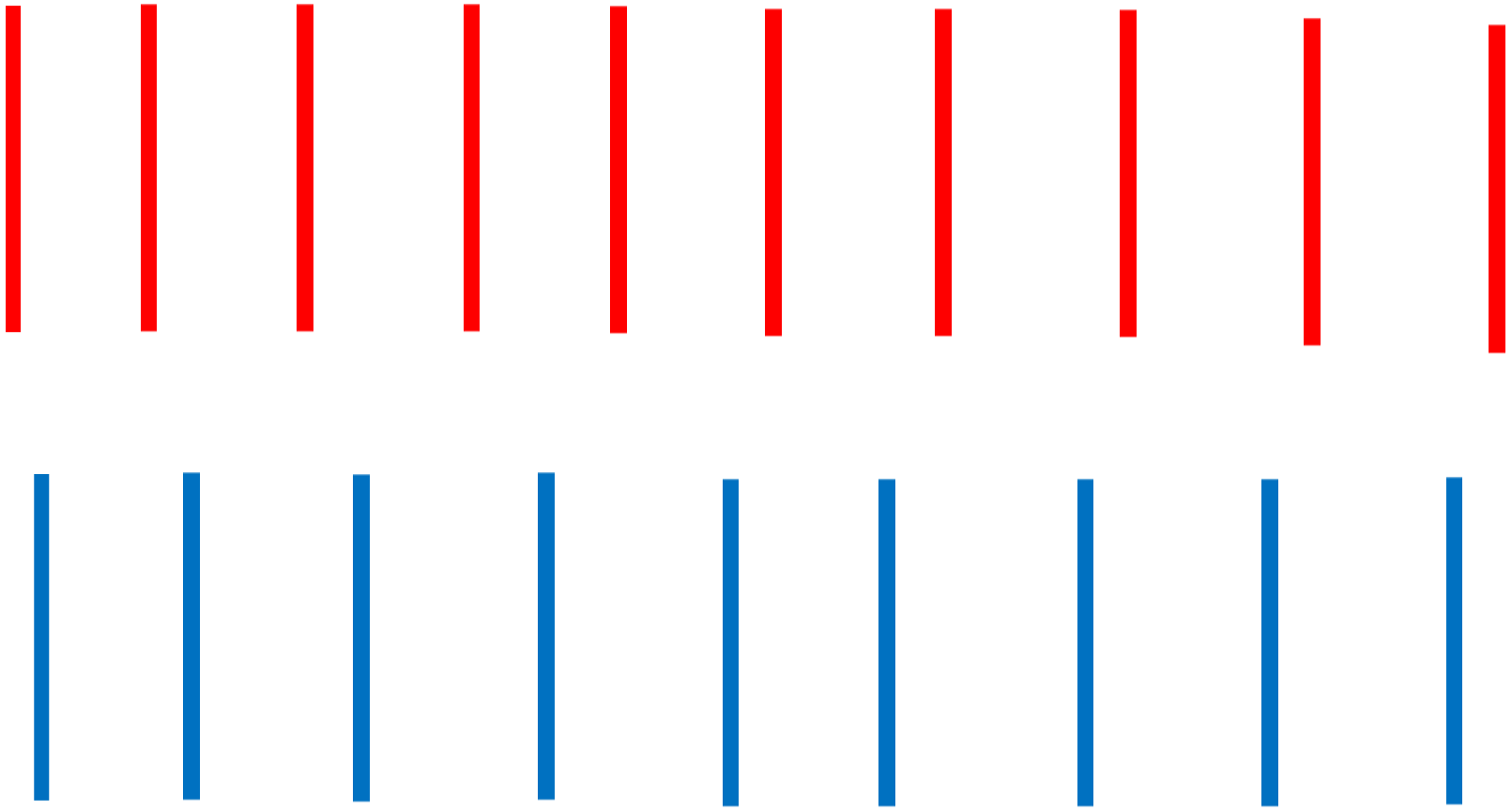

1

9

Как получилось число 19?

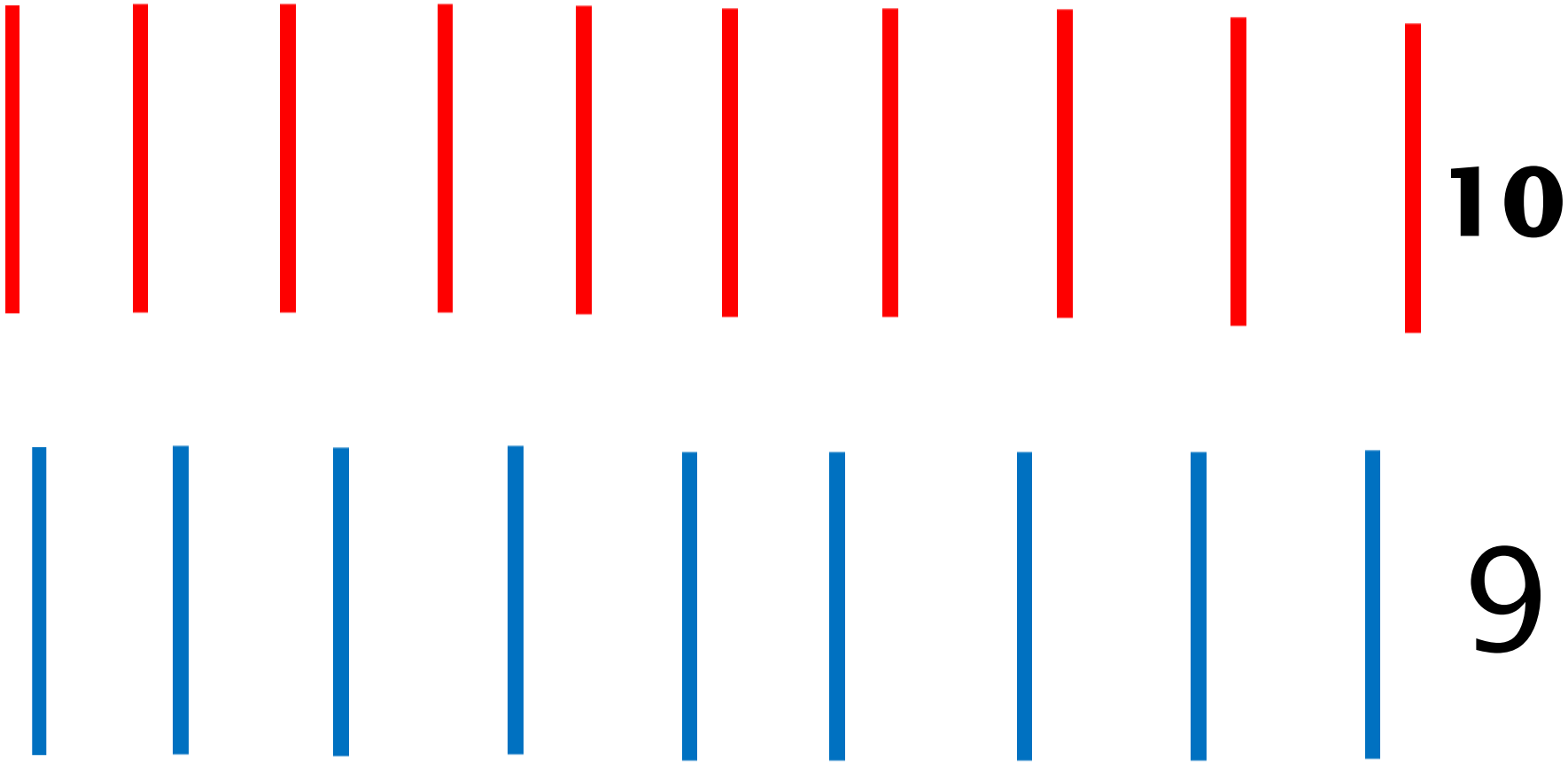

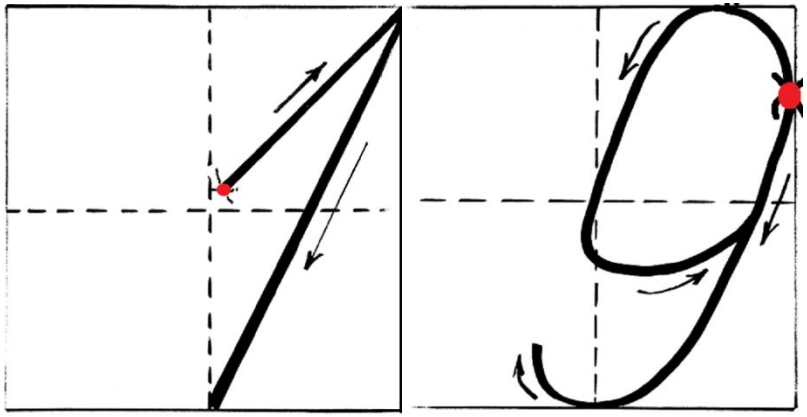

- Число 19 состоит из двух цифр.
- Назови их.

Найди число 19

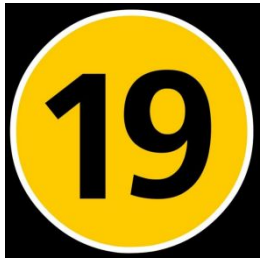

19

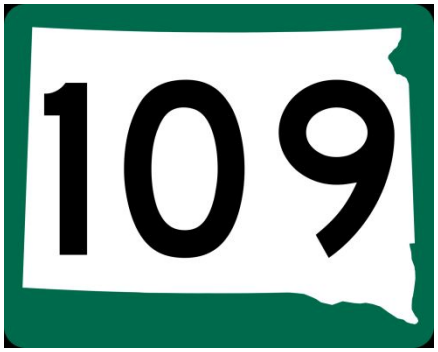

91

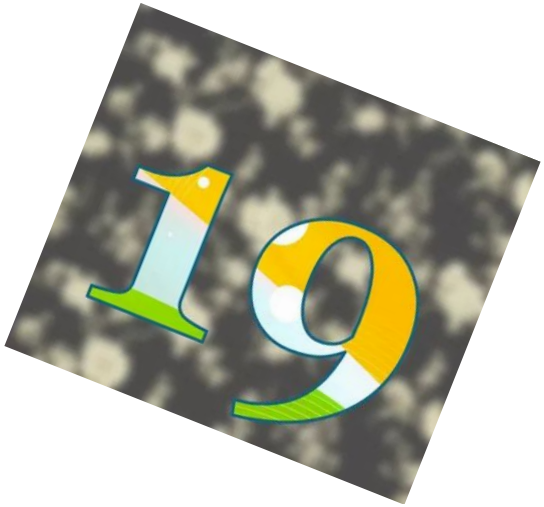

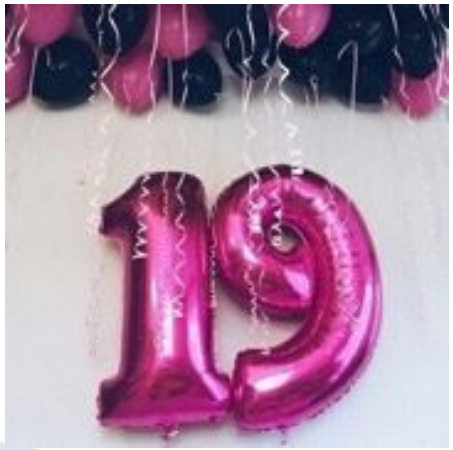

9

99

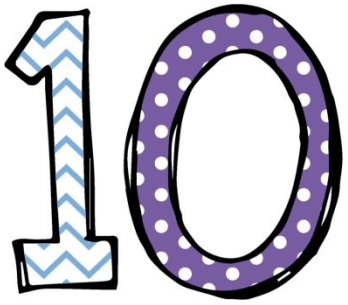

Работа в тетради:

- 1. От последней работы отступите 4 клетки вниз, в пятой строчке по середине запишите число.
- На следующей строчке по середине запишите день недели.
- На следующей строчке, отступив 2 клетки слева, в третьей клетке запишите число 19 - две строчки (образец написания на 11 слайде).
- Какой число сегодня проходили?
- Как получить число 19? (к 10 добавить 9)