Решение уравнений с неизвестным уменьшаемым

стр. 8

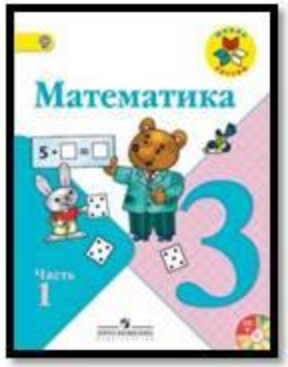

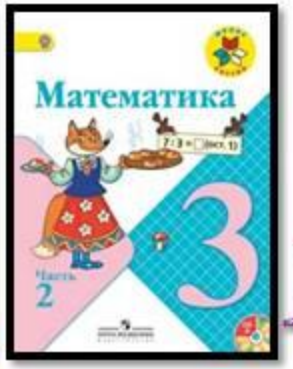

К уроку № 4

«Школа России» 3 класс

Устный счёт

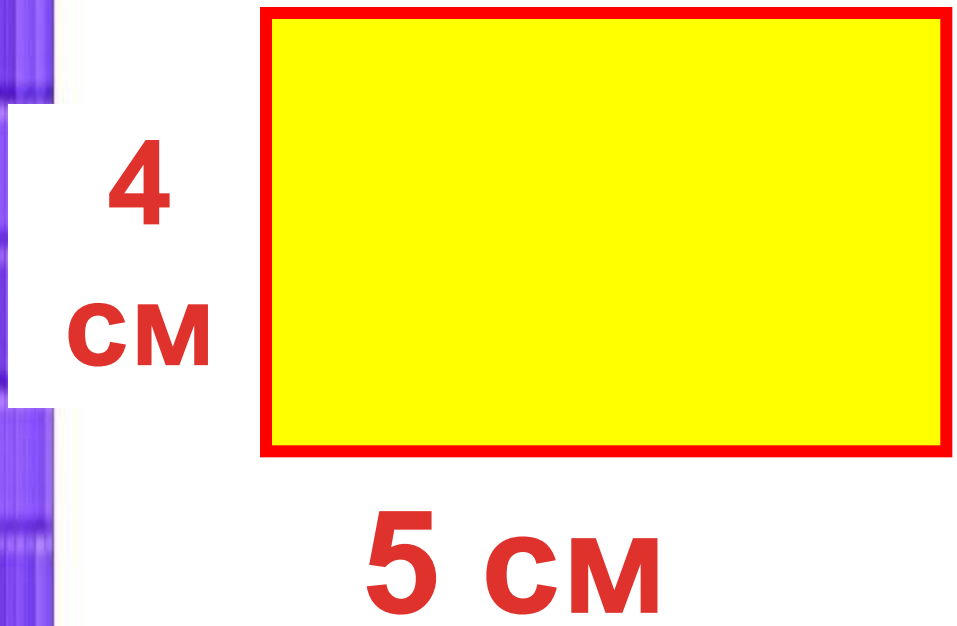

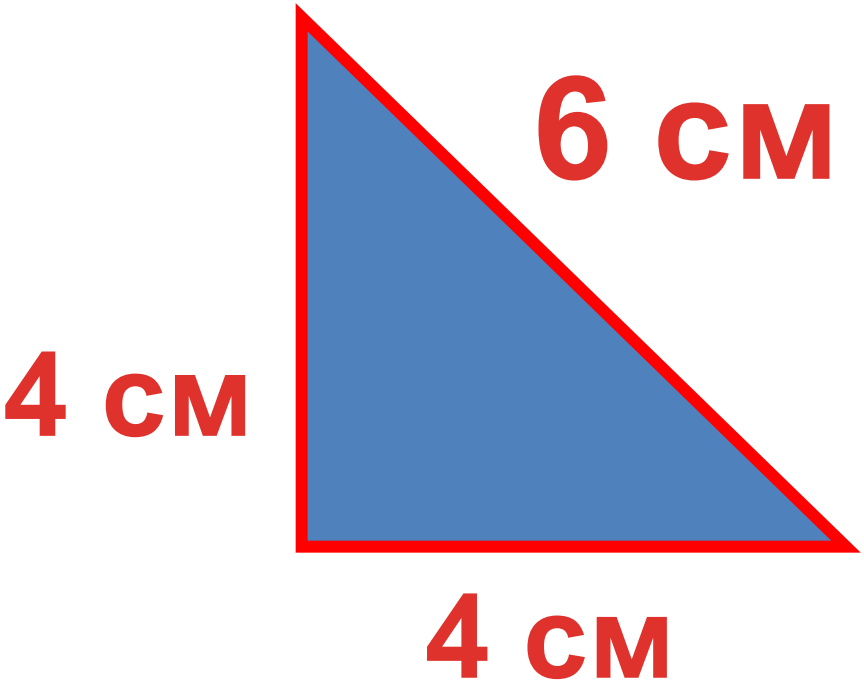

Найди периметр фигур.

□ - 5 = 34

□ - 8 = 50

□ - 8 = 24

Вставь пропущенные числа.

Найди уравнения с неизвестными уменьшаемыми.

$x - 5 = 23$	$x \bullet 5 = 20$
$x + 5 = 45$	$a - 3 = 19$
$36 - в = 21$	$79 - в = 56$
$a - 10 = 9$	$a - 8 = 60$

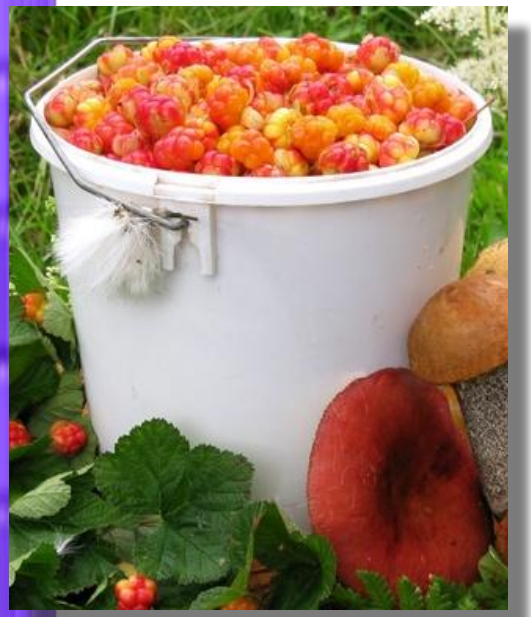

Морошки собрали 8 кг, а клюквы 6 кг. На сколько кг морошки собрали больше, чем клюквы?

8 – 6 = 2 кг

на 2 кг

больше

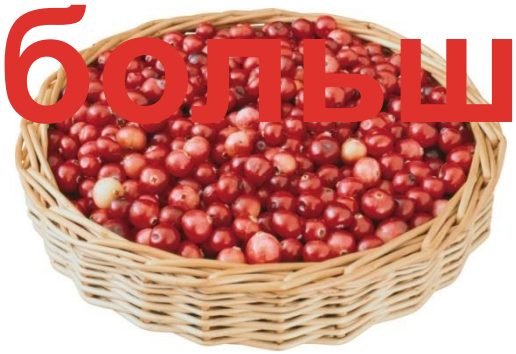

8 кг

6 кг

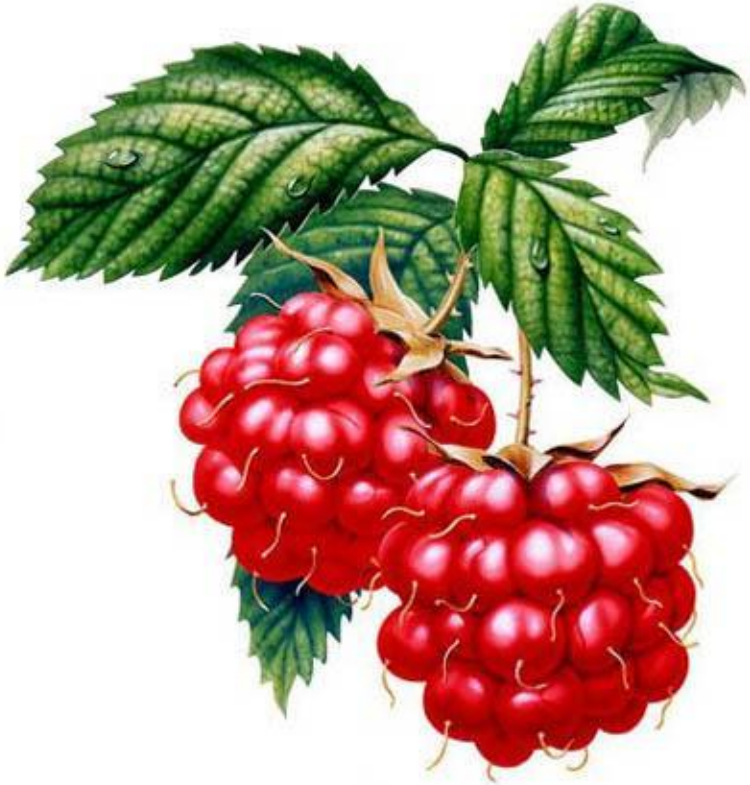

Серёжа, Настя и мама собрали 12 кг малины. Серёжа собрал
3 кг, Настя 4 кг, а остальное собрала мама. Сколько кг малины собрала мама?

12- 4 – 3 = 5 кг

5 кг

малины

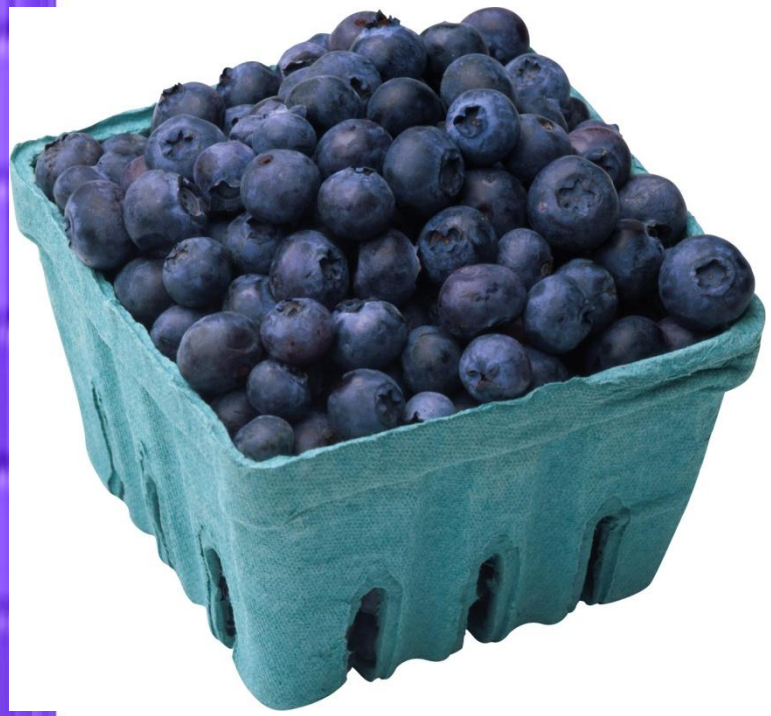

Мама с бабушкой набрали черники. Из 5 кг они сварили варенье, а из 4 кг сделали компот. У них осталось
6 кг черники. Сколько кг черники собрали мама с бабушкой?

5 + 4 + 6 = 15 кг

15 кг черники

конец