Приёмы письменного деления на однозначное число

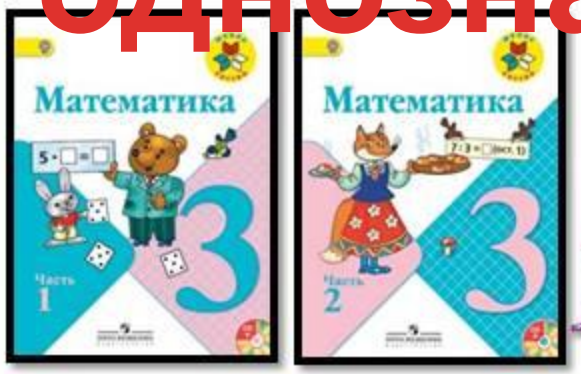

СТР. 93-94

К уроку № **125**

«Школа России» 3 класс

Устный счёт

Поставьте +, если согласны и -, если не согласны.

1. Если 960 разделить на 3, получится 320.
2. 240 меньше, чем 720, в 3 раза.
3. Произведение 450 и 2 равно 800.
4. Если 300 увеличить в 3 раза, получится 600.
5. 900 больше 30 в 30 раз.
6. Делимое 500, делитель 2, частное 250.
7. Первый множитель 180, второй 4. Произведение 720.
8. 5 метров = 5 дм
9. Периметр треугольника со стороной 4 см = 16 см.

Что больше и на сколько?

100 ● 6 или 100 ●80

120 ● 3 или 180 ● 3

500:10 или 360:60

900-480 или 300+90

Сосчитайте примеры.

+ 40 : 9 : 10

500 → ☐ → ☐ →

-150 : 5 ● 5

350 → ☐ → ☐ → ☐

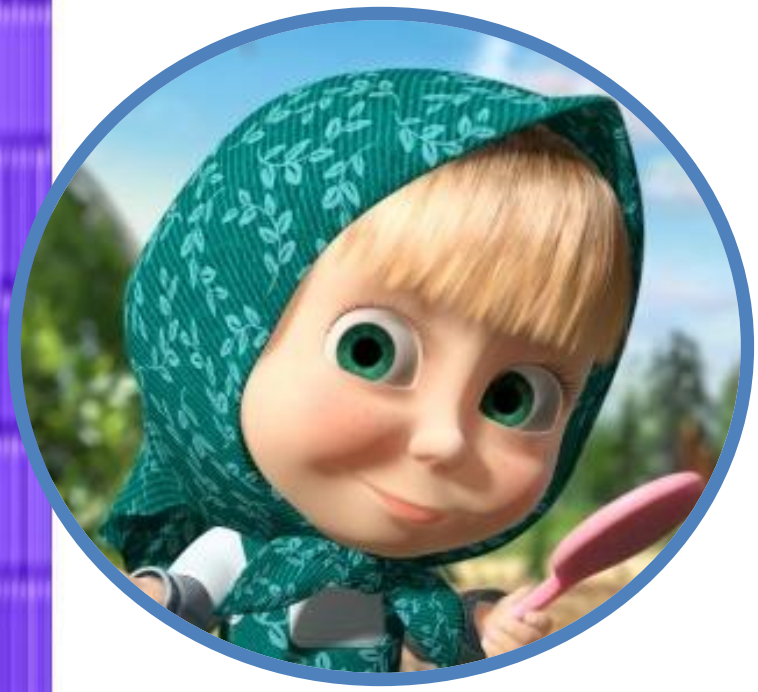

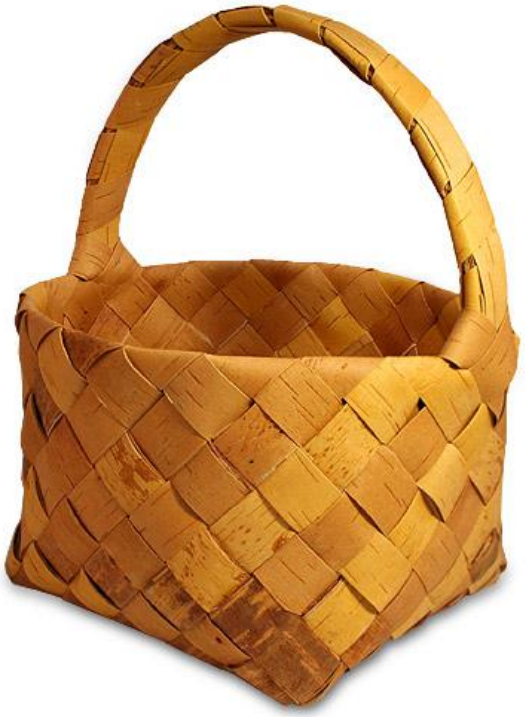

Маша купила зеркальце за 30 рублей. Оно стоит в 10 раз дешевле, чем корзинка. Сколько стоит корзинка?

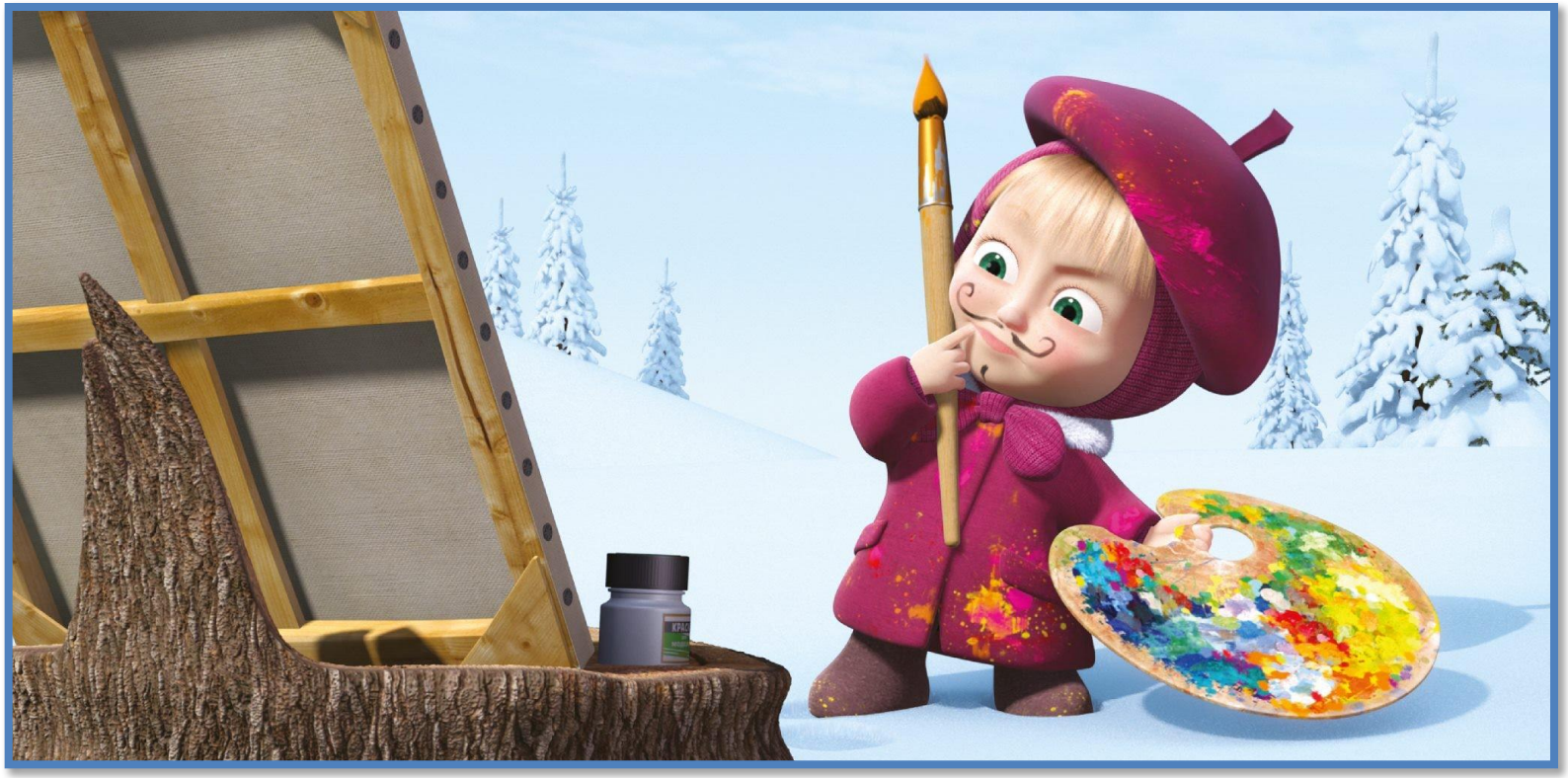

Маша нарисовала 7 пейзажей, а портретов в 2 раза

больше. Сколько всего картин нарисовала Маша?

Маша вылечила 5 зайчат, а лисят на 2 меньше и 4 волчонка.

Сколько всего зверят вылечила Маша?

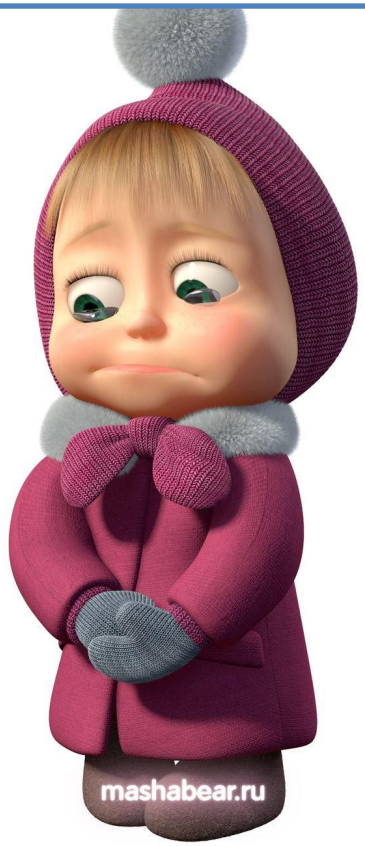

Поставьте вопрос к задаче и решите её.

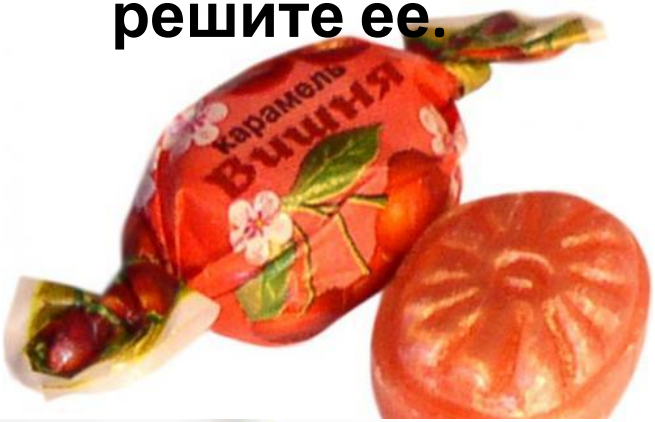

- 10 штук

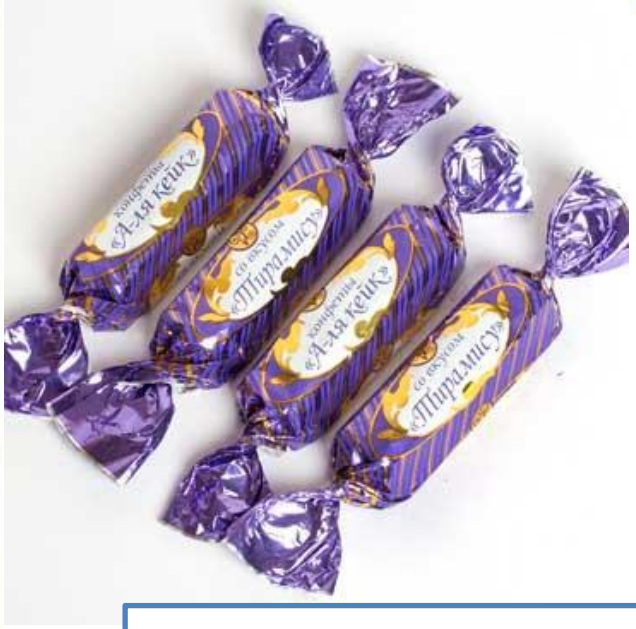

- ? в 2 раза б.

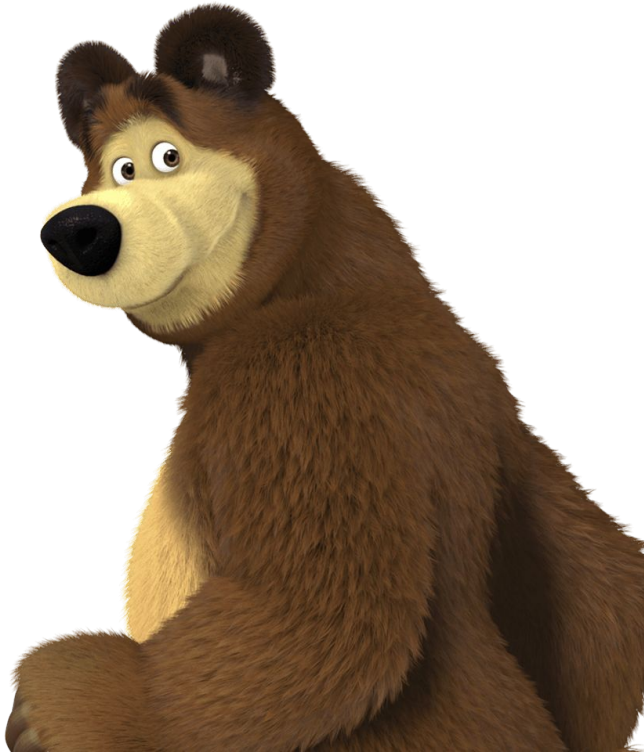

Задания на смекалку

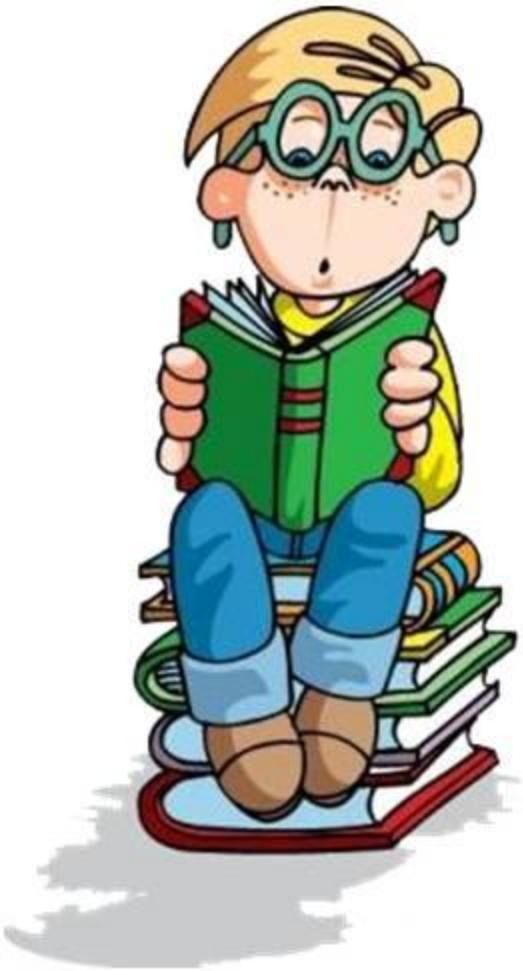

Имеется одна в минуте и две в моменте, но только одна в миллион лет. Что это?

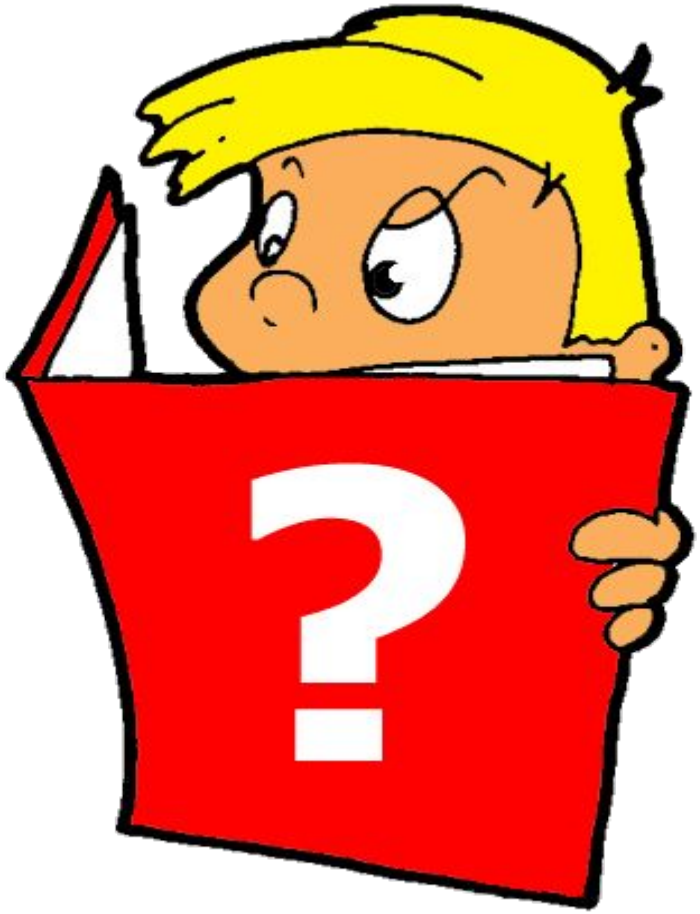

конец