Наш урок

1. **Устный счёт**
2. **Изучение нового материала**
3. **Работа по учебнику**
4. **Физкультминутка**
5. **Закрепление изученного**
6. **Самостоятельная работа**
7. **Итог урока**

13 апреля.
Классная работа.

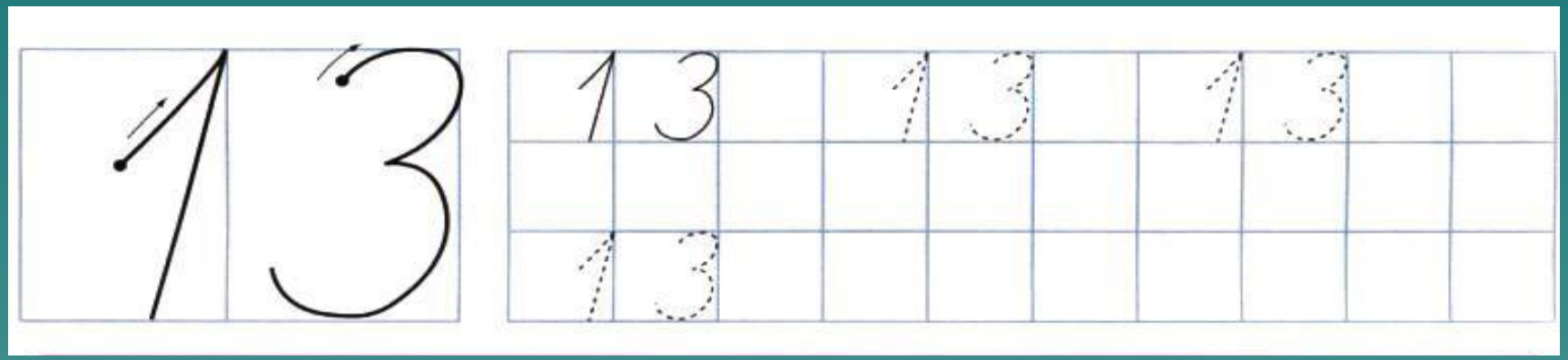

Чистописание.
Прописываем число 13.

Сколько в этом числе десятков?
Сколько единиц ?

Устный счёт

- У Ани **3 метра**

У Оли – **? на 2 метра длиннее**

3+2=5(м)

Ответ: длина ленты у Оли -5 метров.

К гномику на полянку прилетели 14 божьих коровок, 4 – улетели. Сколько букашек осталось?

5 9 10 18

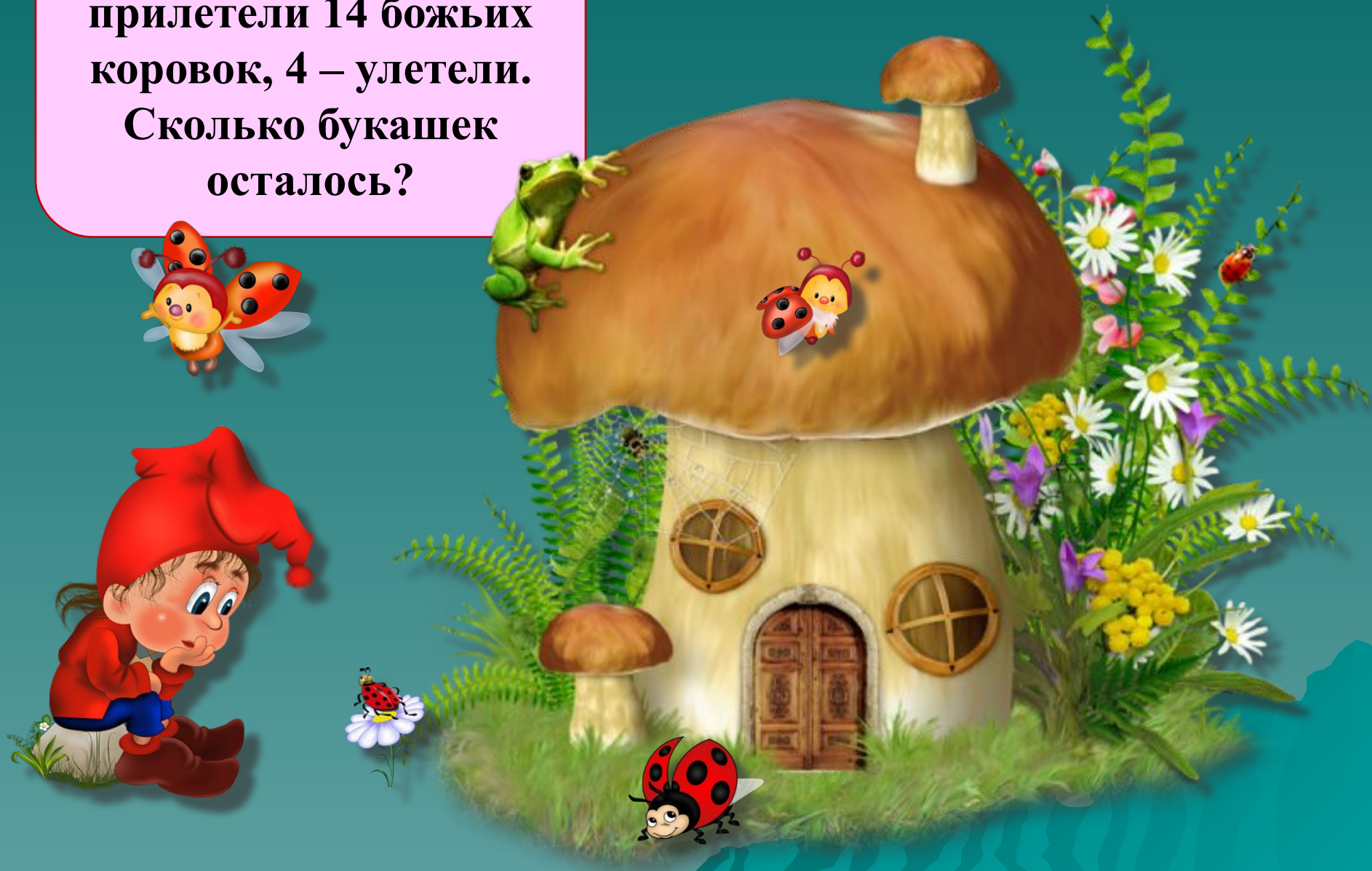

5 9 10 4

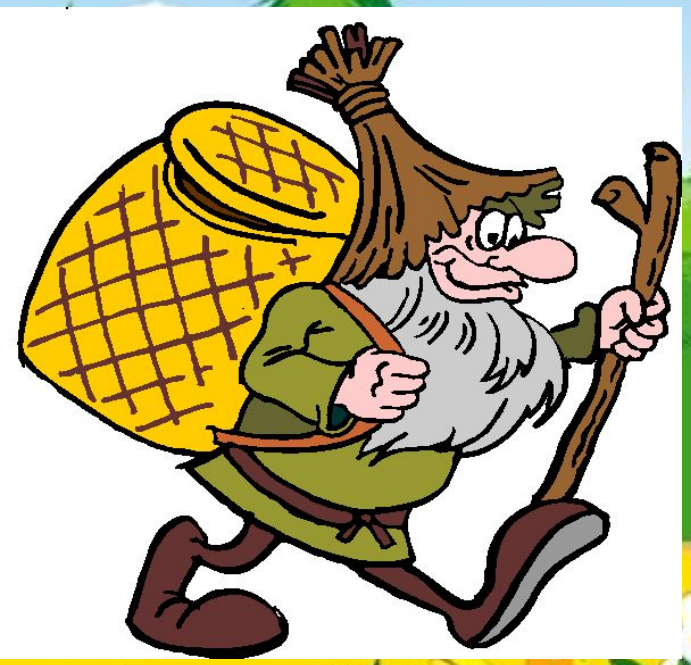

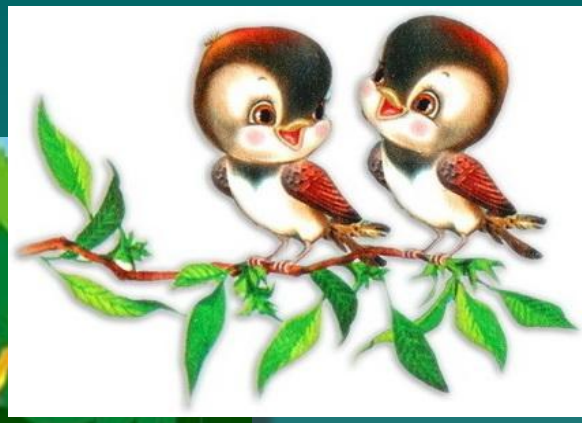

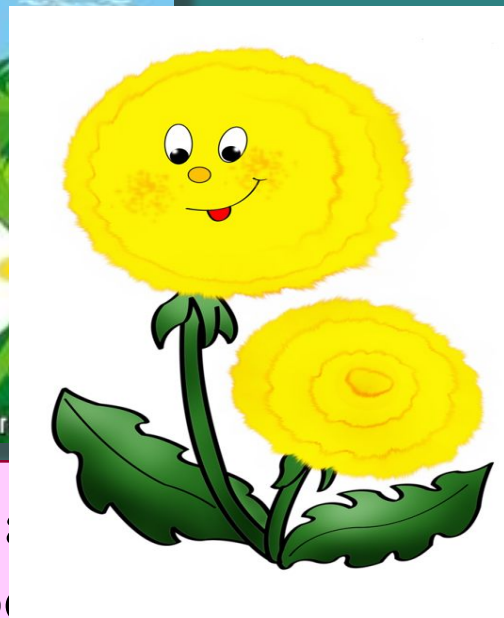

Лесовичку до домика по прямой дороге 3км, а обход через лес – 7 км. На сколько километров прямая дорога короче дороги через лес?

5 9 10 4

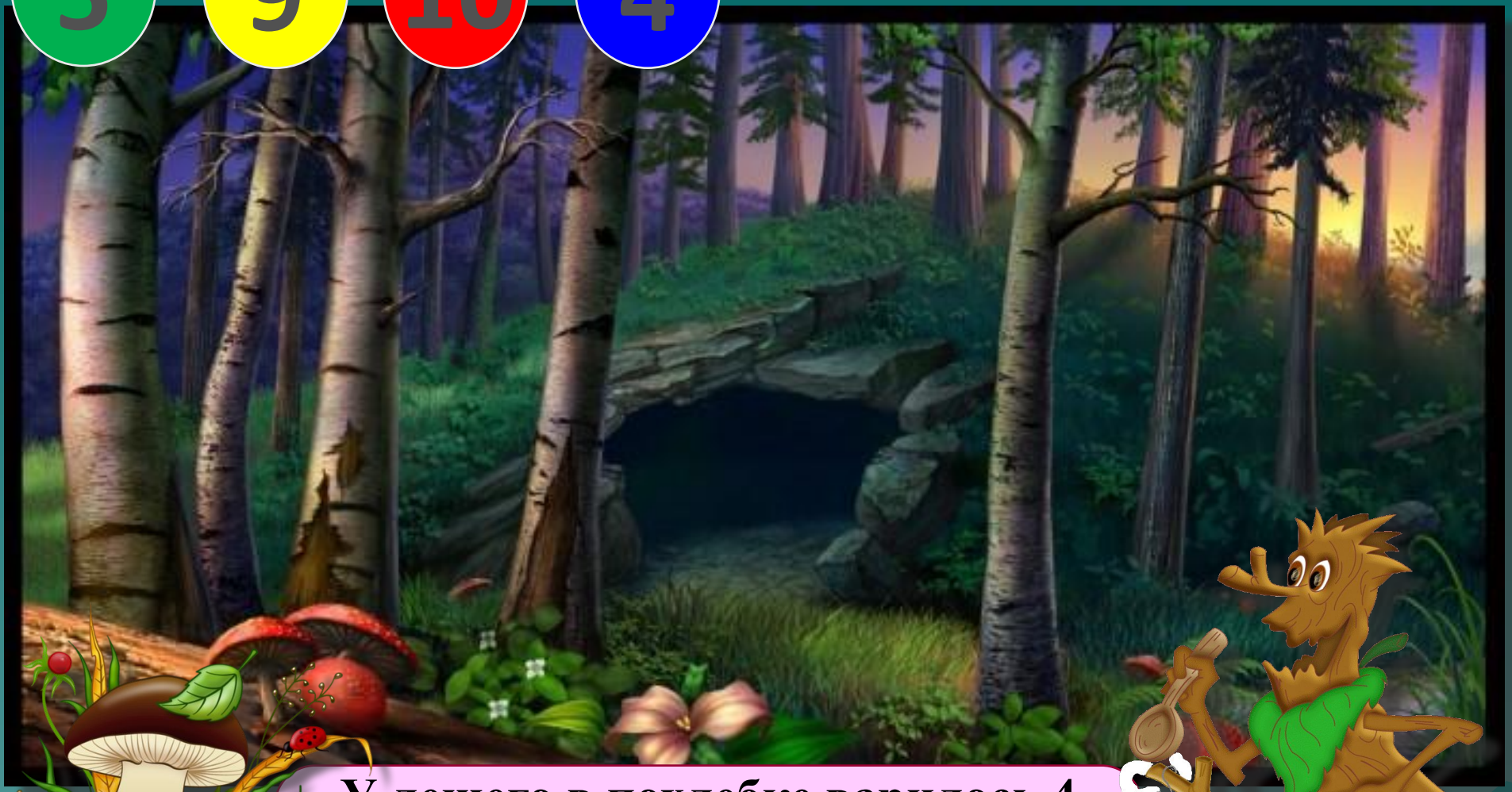

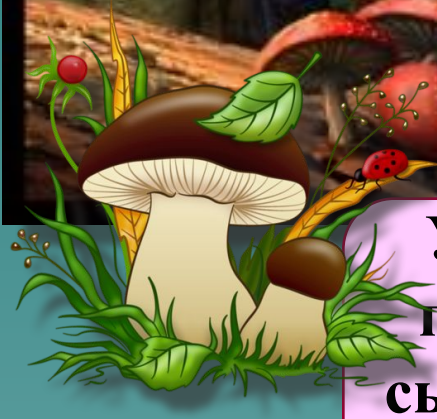

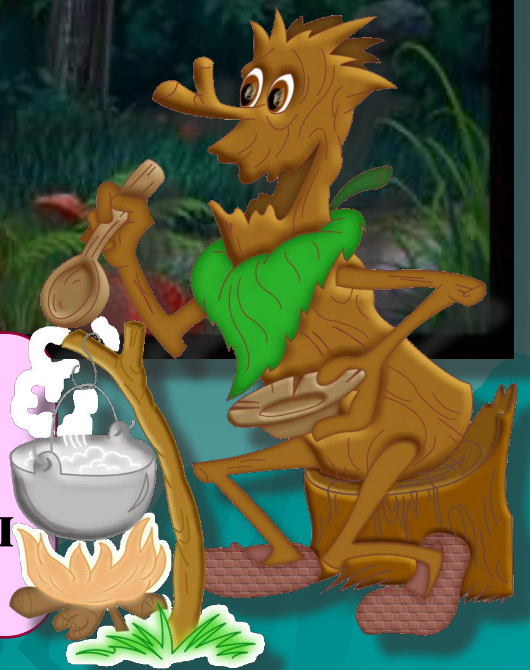

У лешего в похлебке варилось 4 подосиновика, 2 белых гриба и 3 сыроежки. Сколько грибов сварил Леший?

Измеряем
и
сравниваем

1.

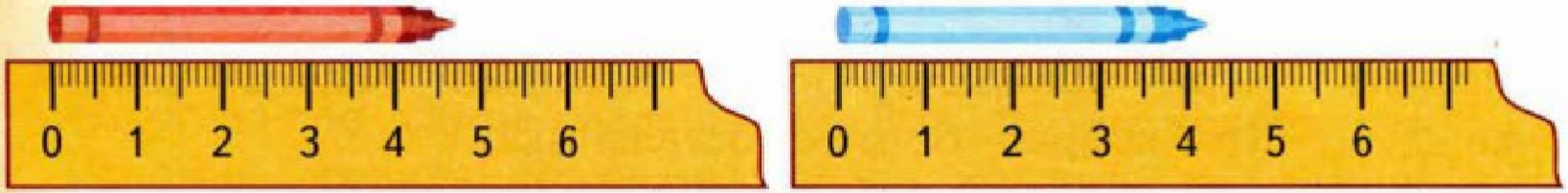

Длина красного фломастера примерно 5 сантиметров. Длина синего — примерно 4 см.

- Измерь линейкой длину своего карандаша. Сколько примерно сантиметров получилось?

Сравни длину карандашей, запиши неравенство.

Физкультминутка

Дружно с вами измеряли,
И про длины рассуждали.

А теперь все встанем дружно
И шуметь совсем не нужно.

Представьте, детки,
Будто наши руки-ветки.
Покачаем ими дружно
Словно ветер дует южный.
Ветер стих. Присели дружно.
Нам урок продолжить нужно.
Подравнялись, тихо сели.
На экран все посмотрели.

Таня, Алёша и Вова посадили весной саженцы. Они ухаживали за ними и наблюдали за их ростом.

	У Вовы	У Алёши	У Тани
Саженец	91 см	93 см	92 см
Вырос	на 6 см	на 5 см	на 7 см
Стал	...		...

У кого самый высокий саженец? У кого самый низкий?

Проверь себя:

	У Вовы	У Алёши	У Тани
Саженец	91 см	93 см	92 см
Вырос	на 6 см	на 5 см	на 7 см
Стал	97 см	98 см	99 см

Решим задачу:

Длина дорожки для велосипедистов 80 метров. А для пешеходов на 30 метров меньше. Какова длина дорожки для пешеходов?

Составим краткое условие задачи.
Какие дорожки были?
Какова длина велосипедной дорожки?
Какова длина пешеходной дорожки?
Назови вопрос задачи.

<u>Запишем:</u>

В- 80 м
П-? На 30 м меньше.
Запиши выражение. Реши.
Запиши ответ.

Проверь себя:

В- 80 м
П-? На 30 м меньше.
80-30=50(м)
Ответ: длина дорожки для пешеходов 50 метров.

Реши задачу самостоятельно:

В парке 8 скворечников, а птичьих гнёзд на 40 больше. Сколько птичьих гнёзд в парке?

Страница 82, №5 + карточки

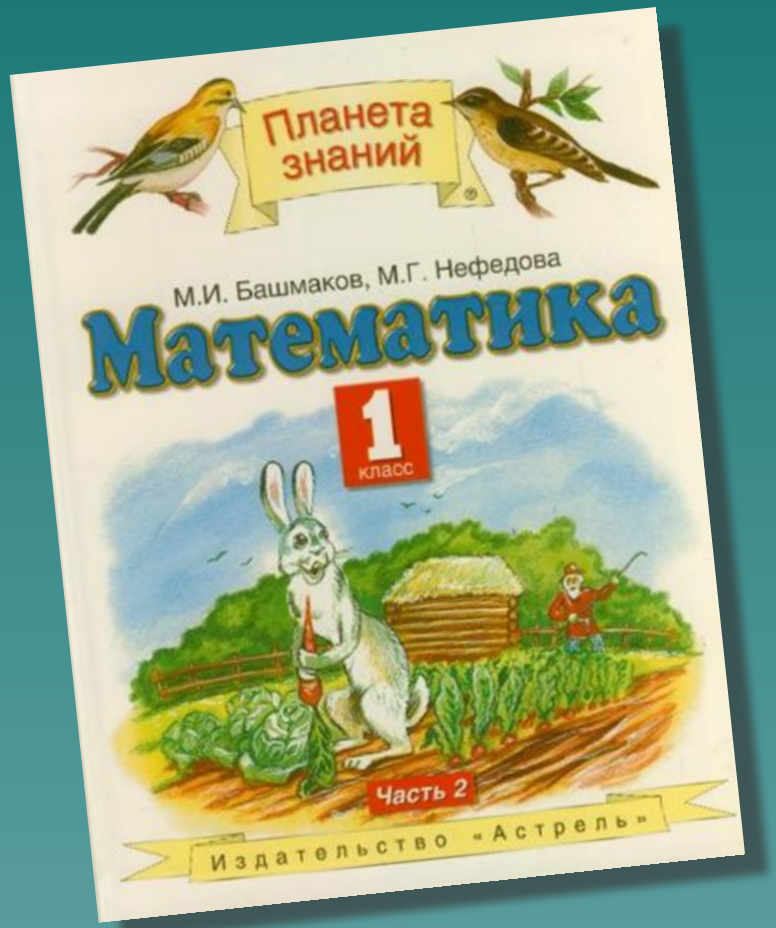

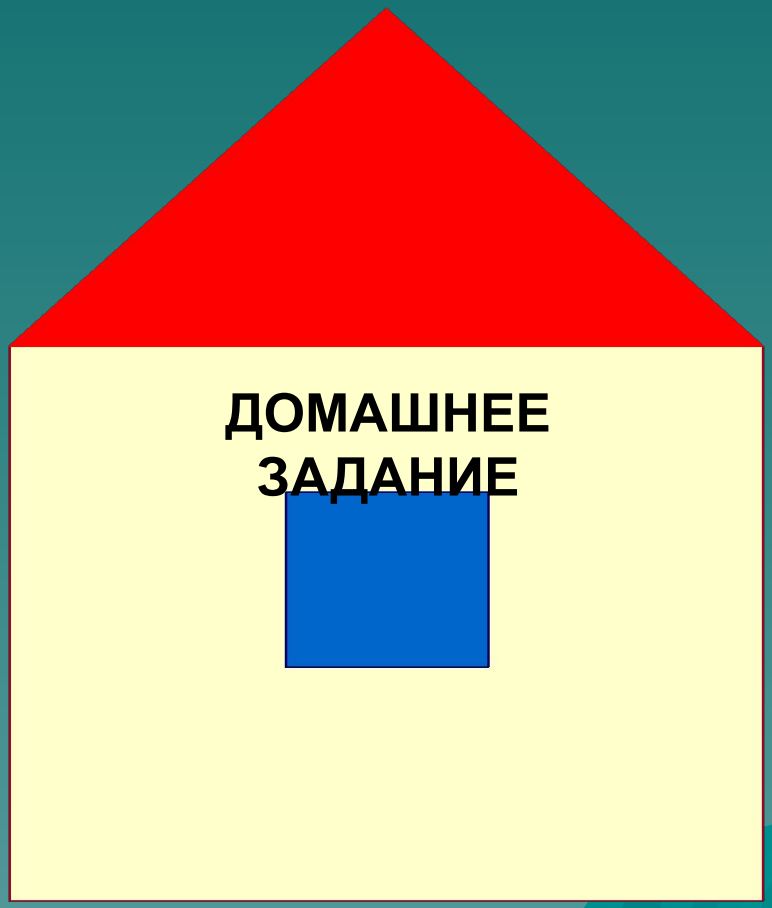

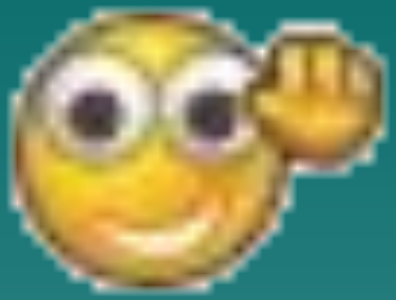

Спасибо за работу!