САНТИМЕТР- ЕДИНИЦА ИЗМЕРЕНИЯ ДЛИНЫ.

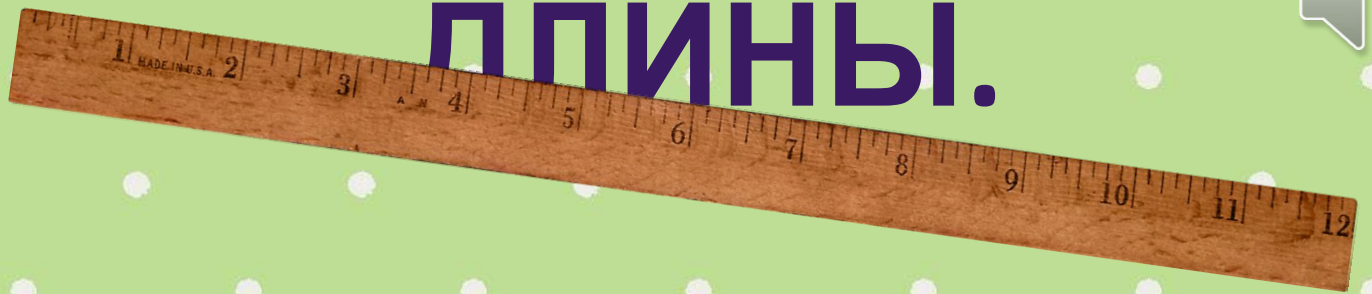

УРОК № 29

УСТНЫЙ СЧЁТ

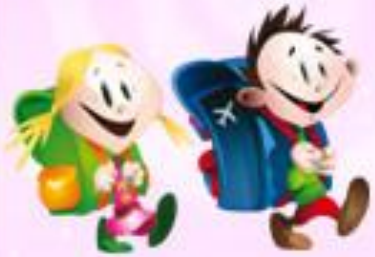

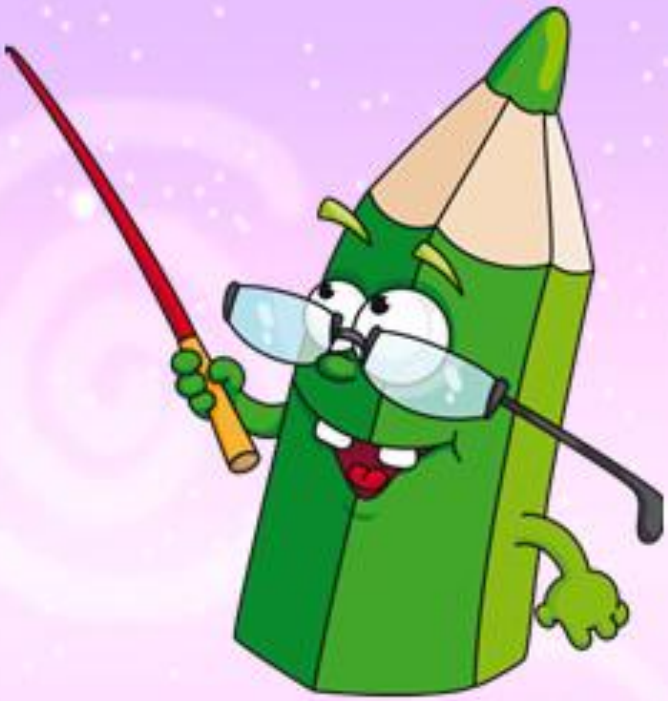

Реши цепочку примеров.

7 – 2 + 3 = 8

10 – 1 - 4 = 5

5 + 2 - 1 = 6

Уменьши на 2 числа.

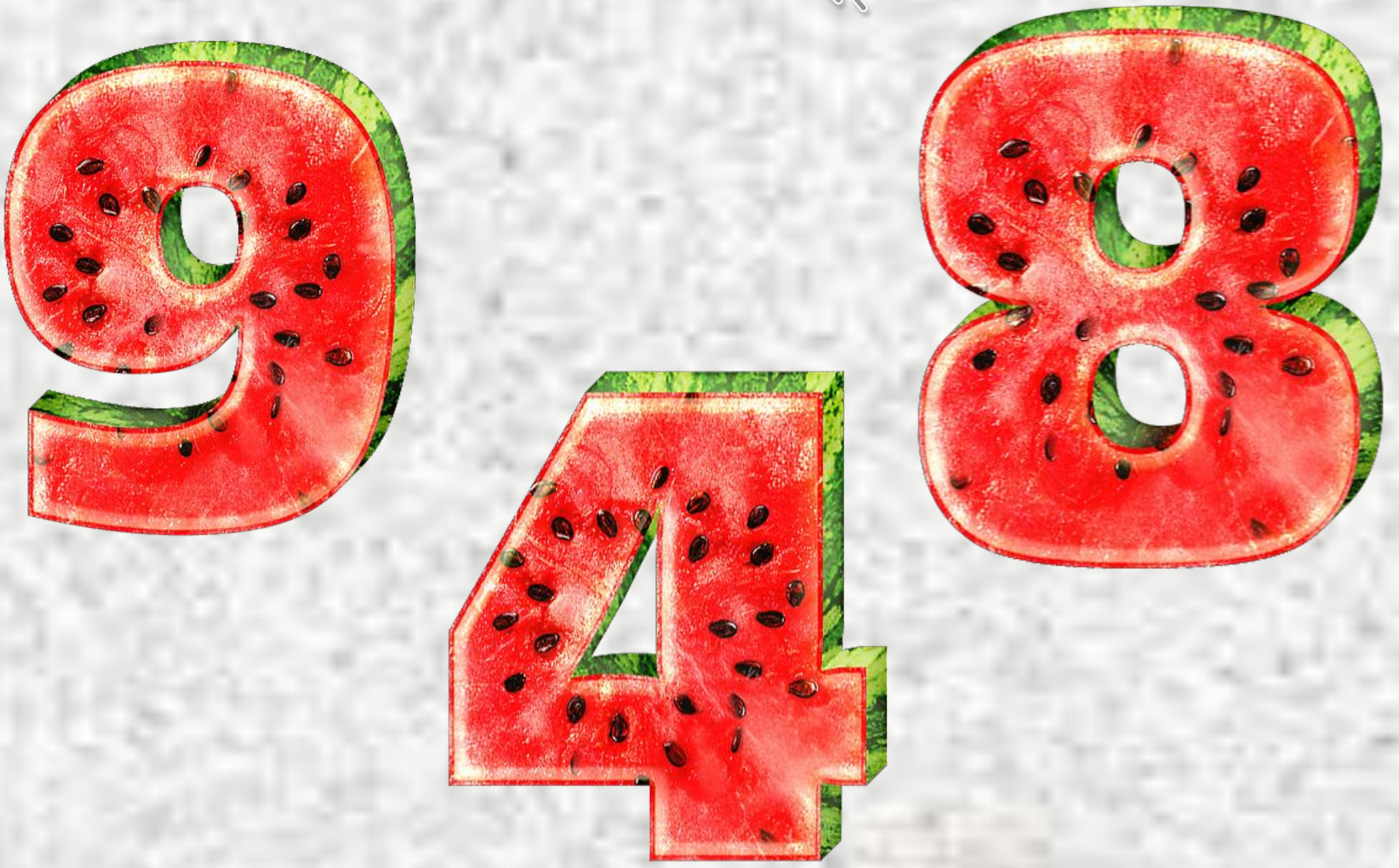

Увеличь числа на 2.

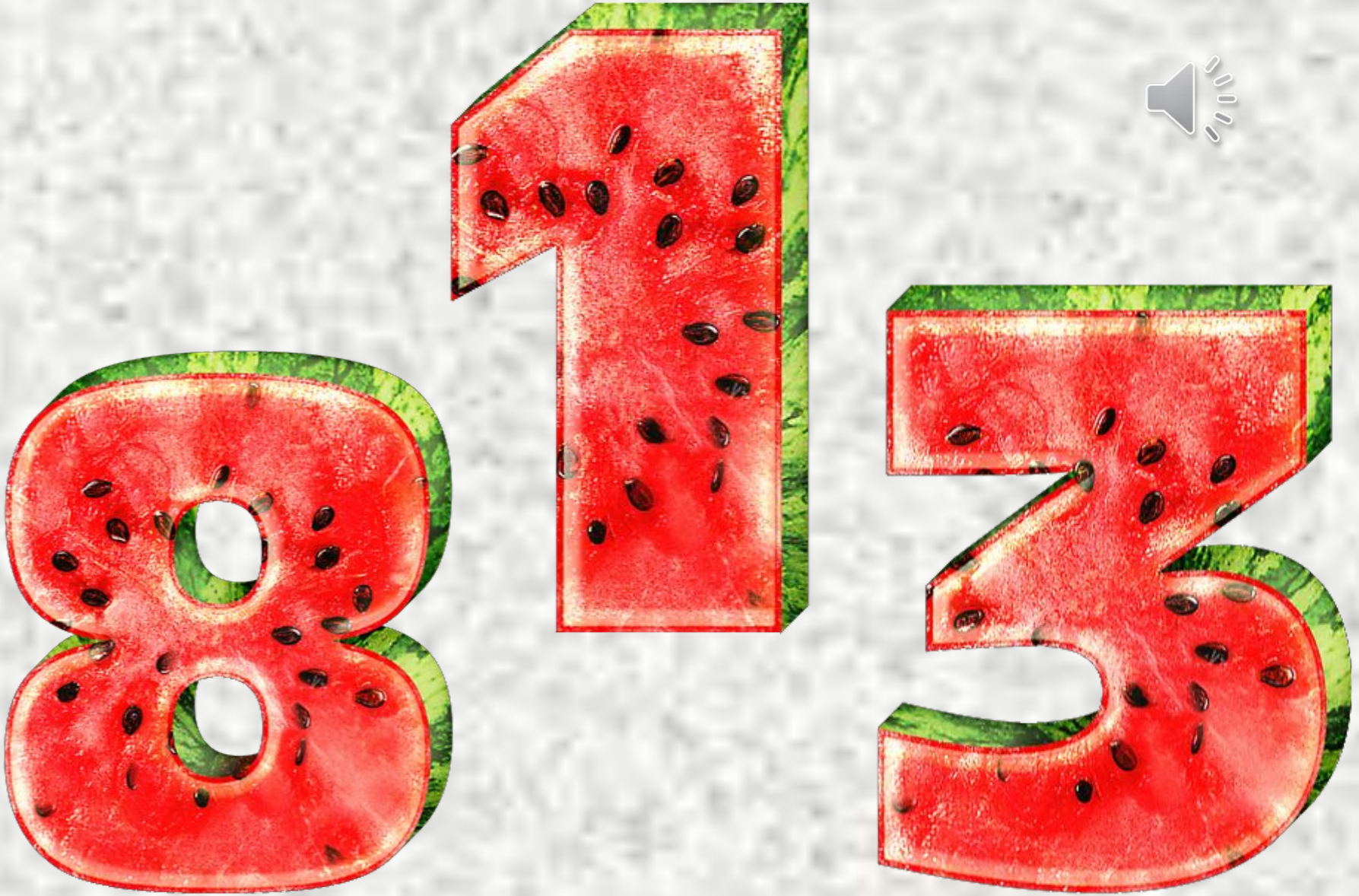

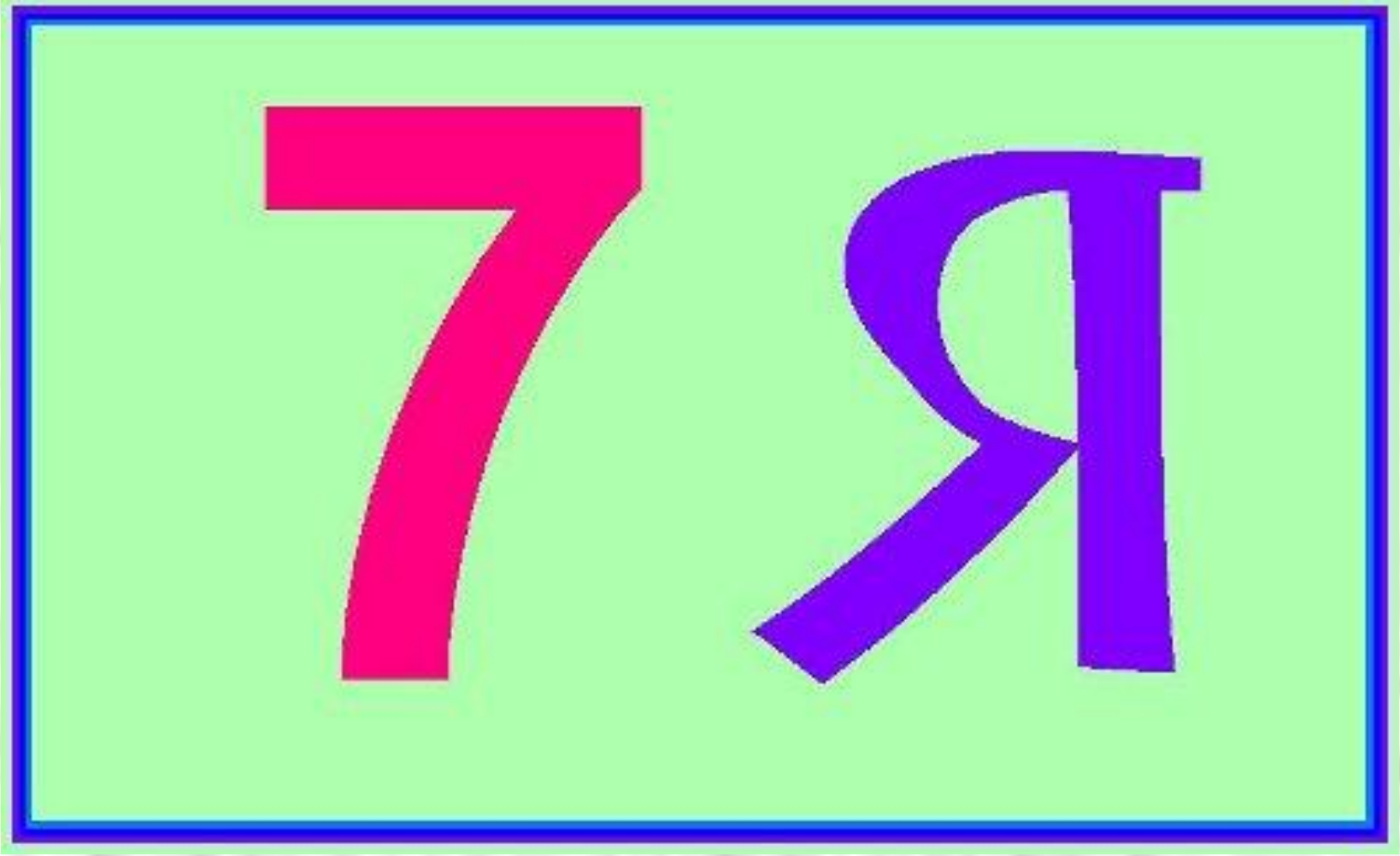

СЕМЬ
Я

100 ЯНКА

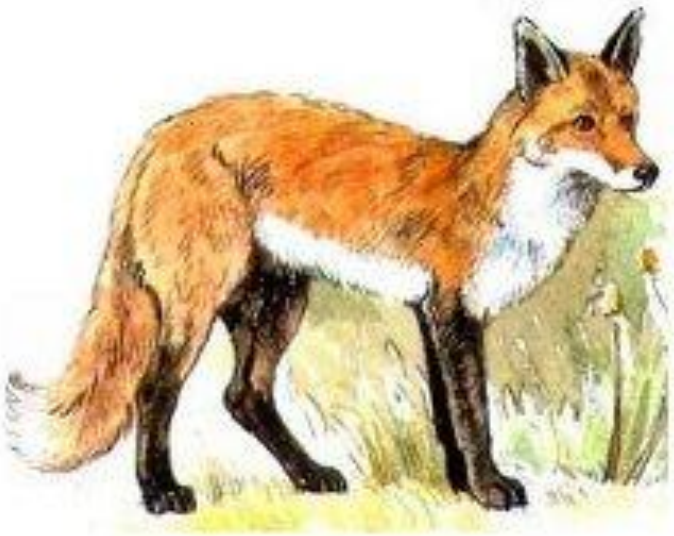

СТОЯНКА

Ч

3, 2, 1, 4

СИЛА
Ц

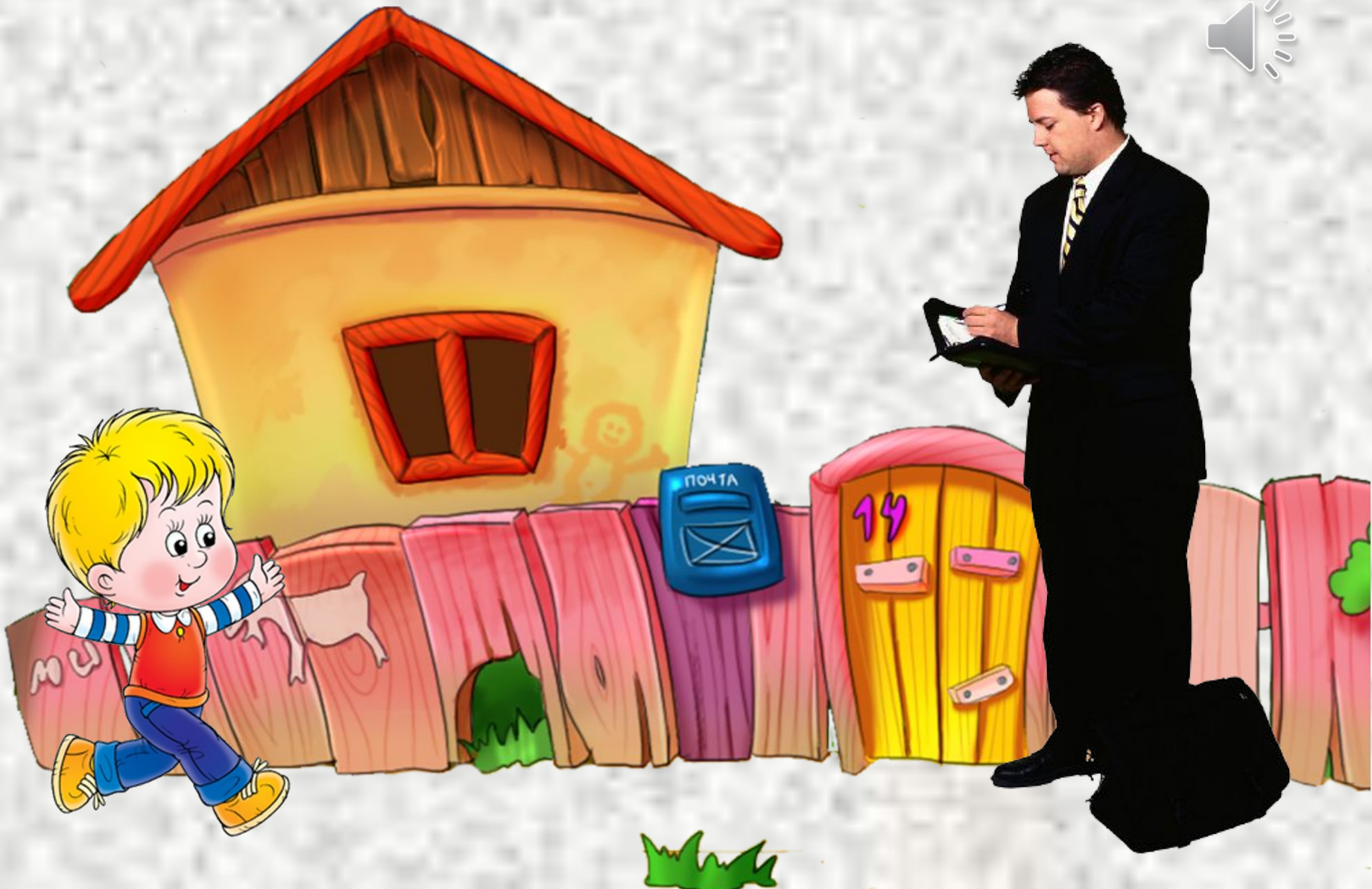

От калитки до дома папа сделал 8 шагов, а сын 10 шагов. Чей шаг длиннее?

Чего больше и на сколько?

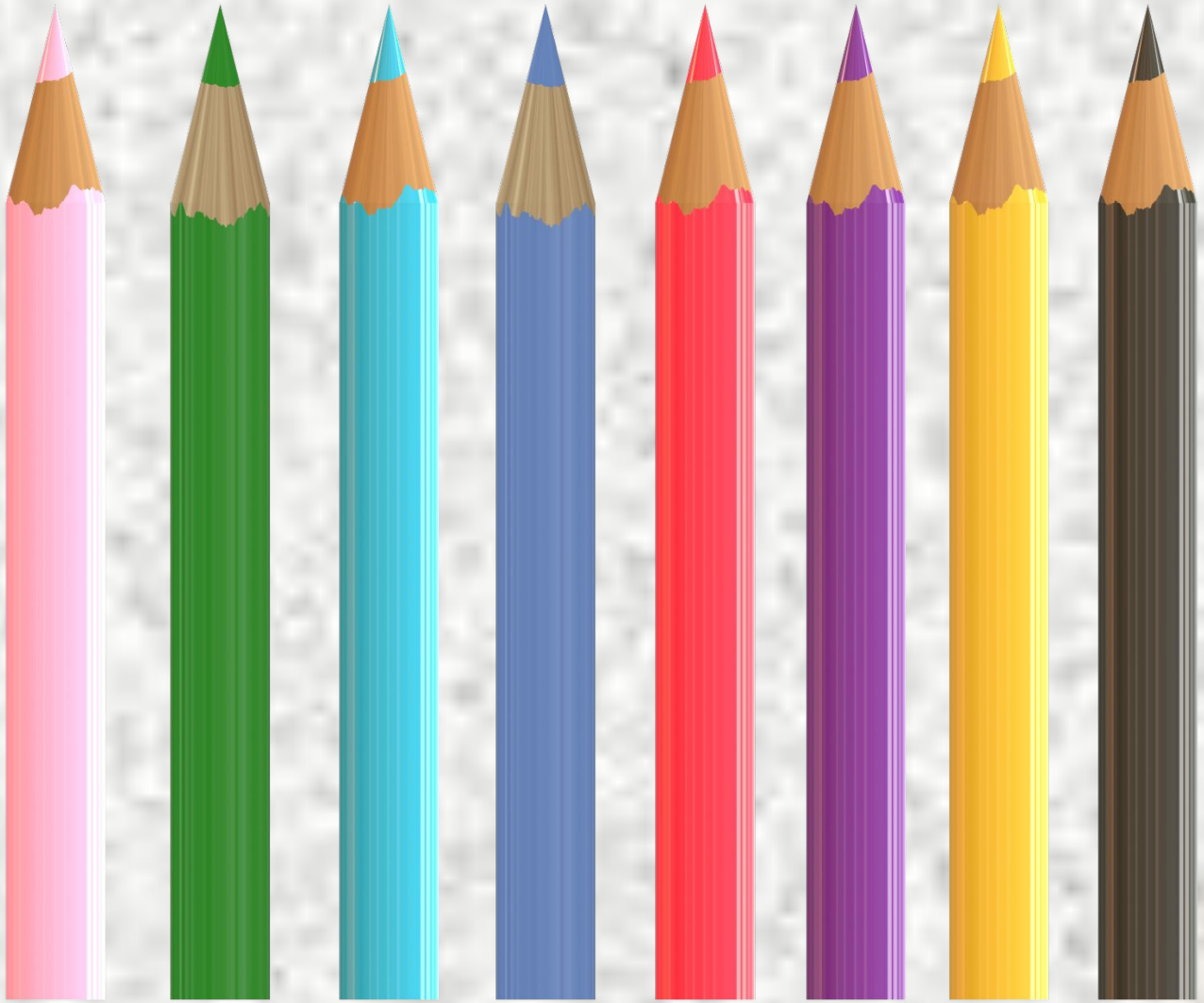

НА 3

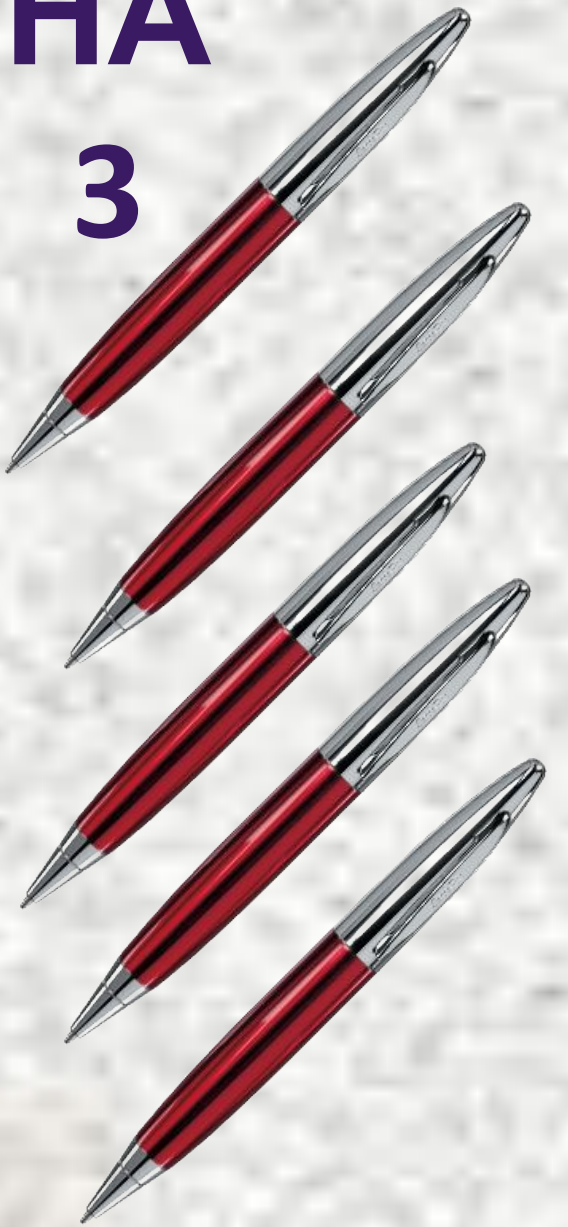

www.denagold.ru

Уменьши на 3.

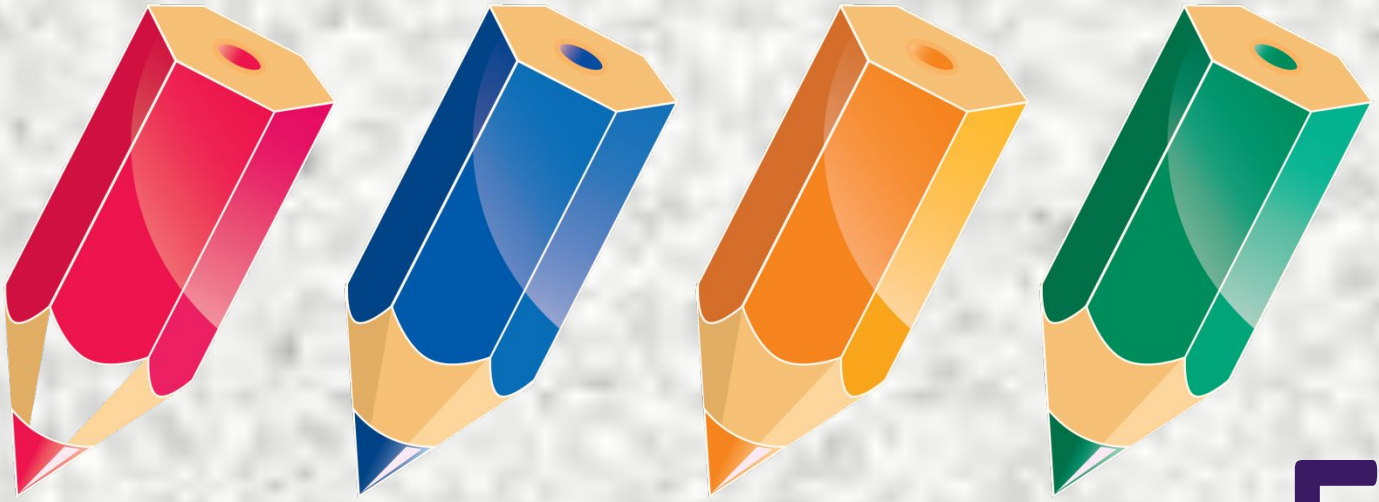

5

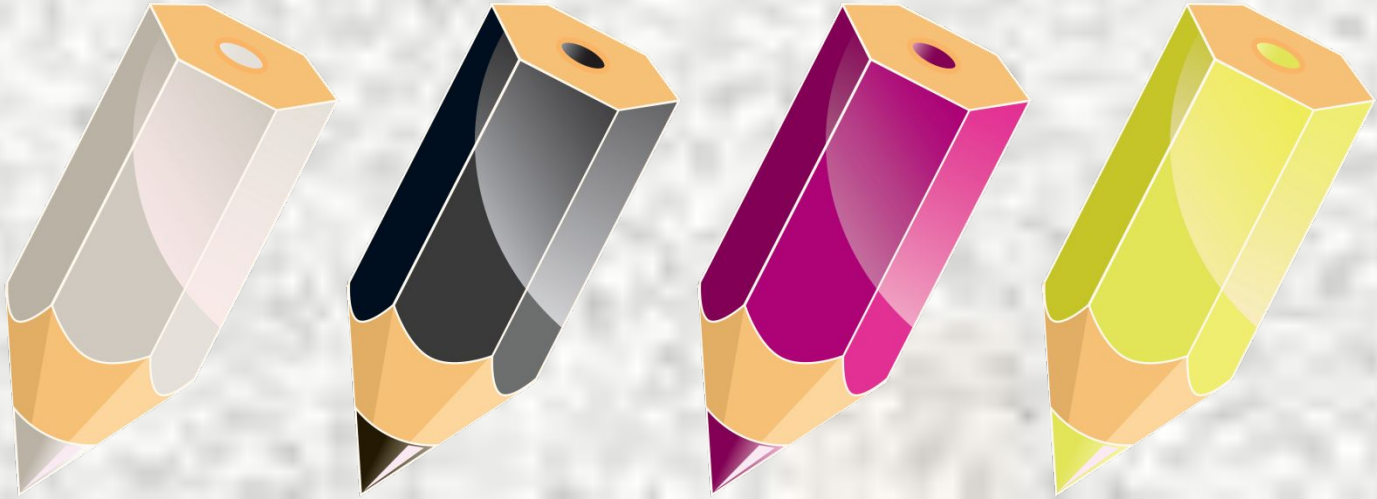

НОВЫЙ МАТЕРИАЛ

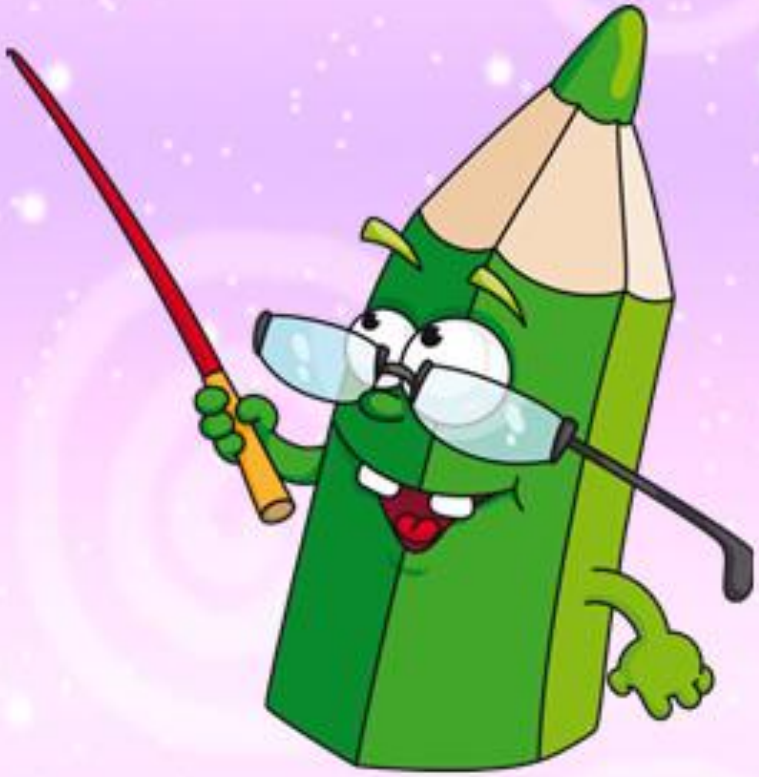

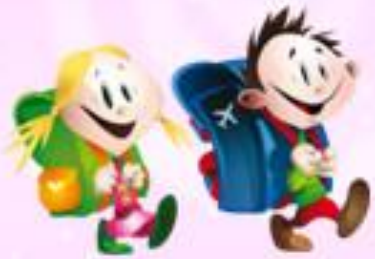

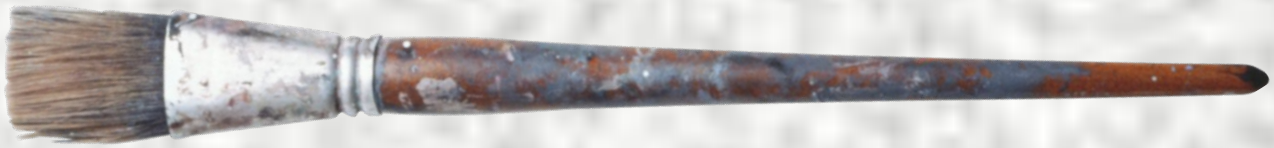

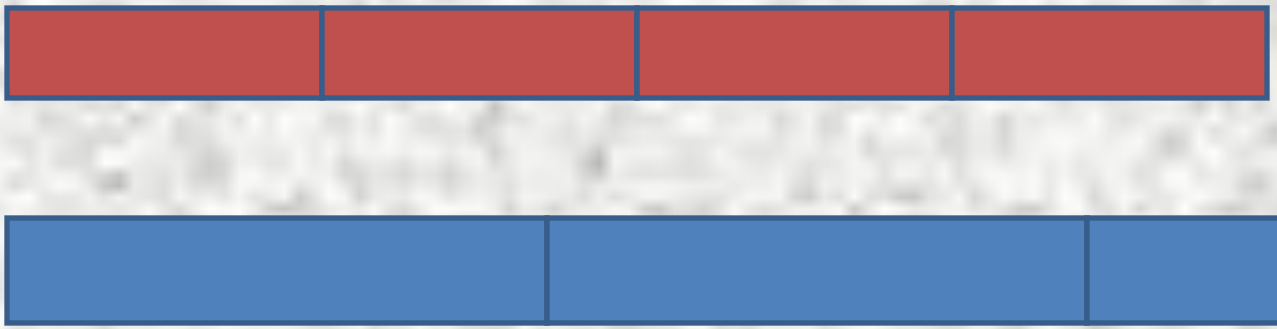

МЕРЫ ОТРЕЗКОВ

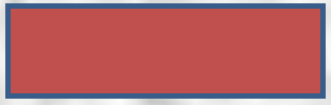

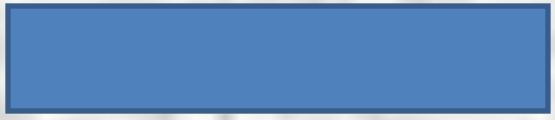

1 СМ – МЕРА ДЛИНЫ

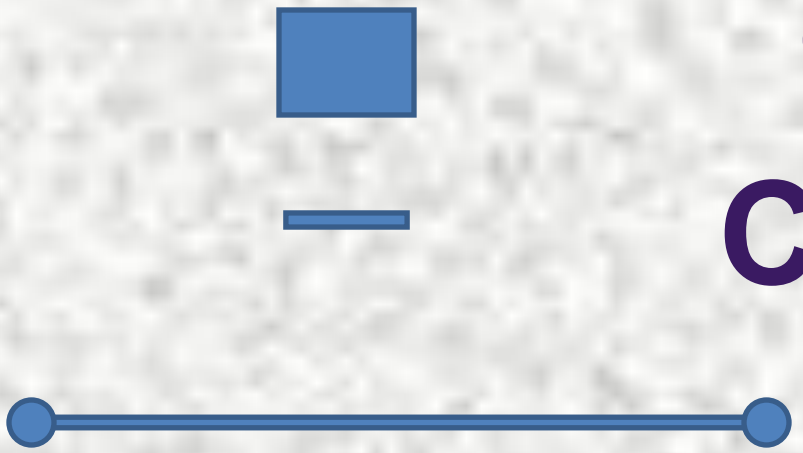

1 СМ

5 СМ

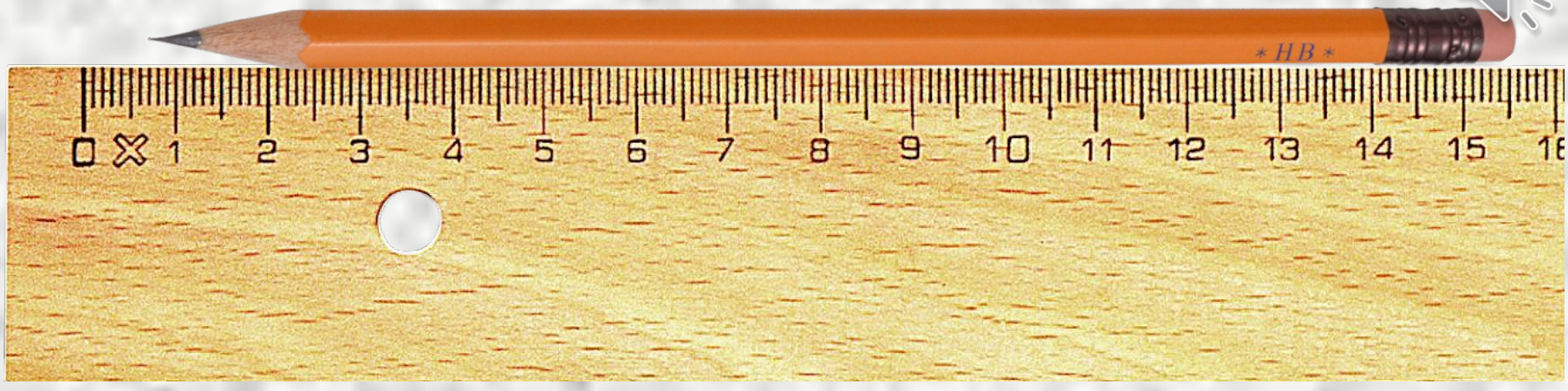

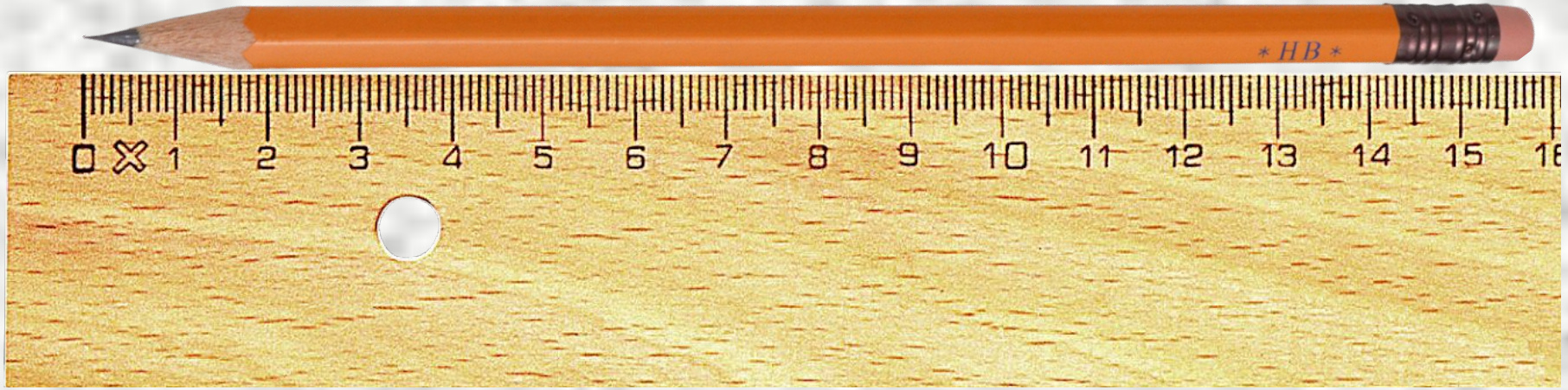

На каком рисунке карандаш измерен верно?

РАБОТА ПО УЧЕБНИКУ

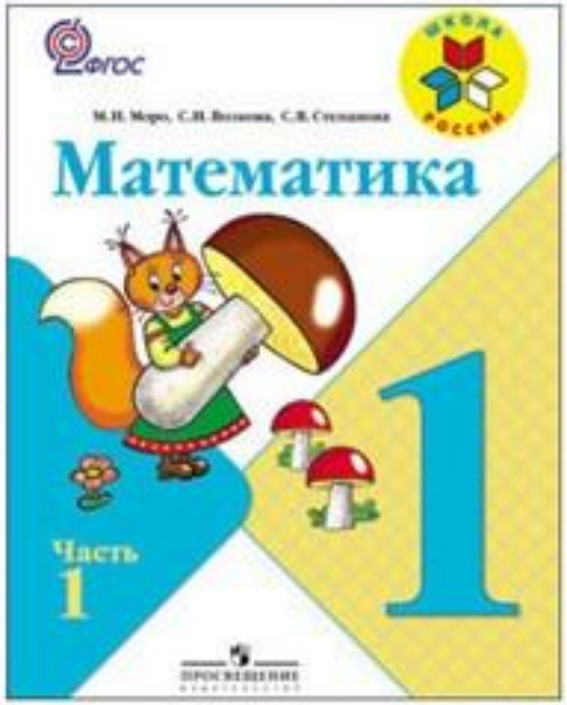

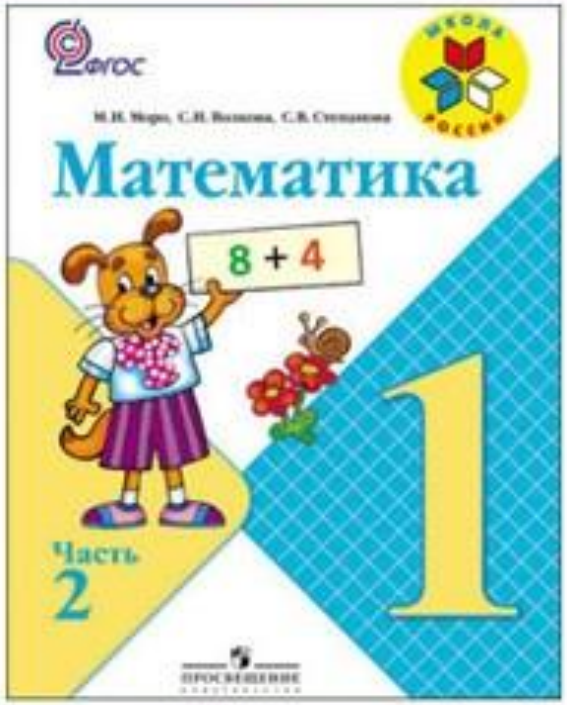

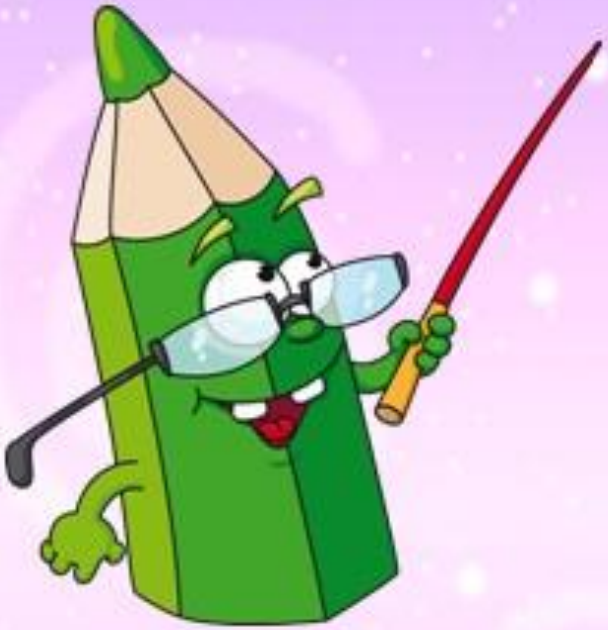

Стр. 66
-67

САНТИМЕТР

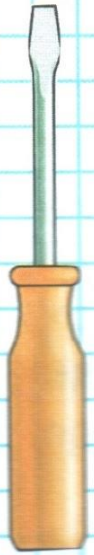

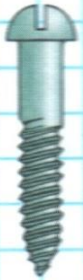

ИЗМЕРЬ ДЛИНУ:

Будем учиться измерять отрезки в сантиметрах (при числах: 1 *см*, 5 *см*) и чертить отрезки заданной длины.

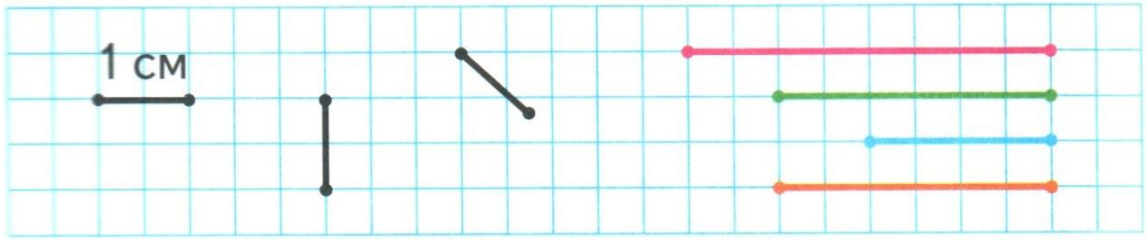

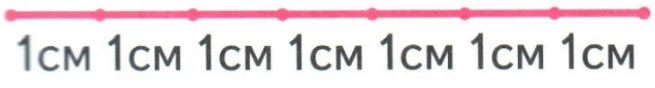

☐ см

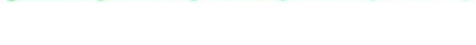

☐ см

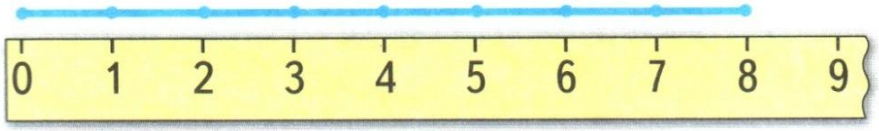

☐ см

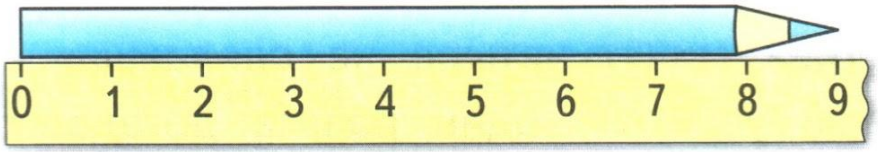

☐ см

Измерь длины предметов в сантиметрах.

У Коли 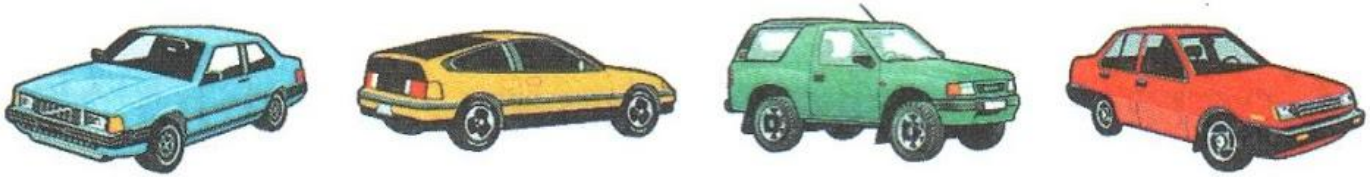

и 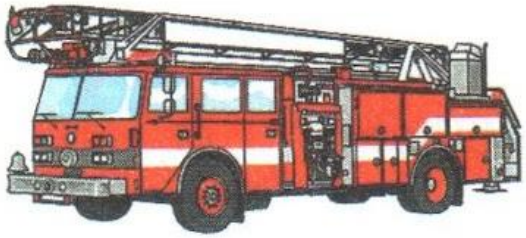 .

Сколько всего машинок у Коли?

Спиши, вставляя пропущенные числа.

10, , ,7, ,5, , ,2, . 8, ,6,5, , ,2, .

,2, , ,5, ,7, ,9, . 7,6,5, , , ,1.

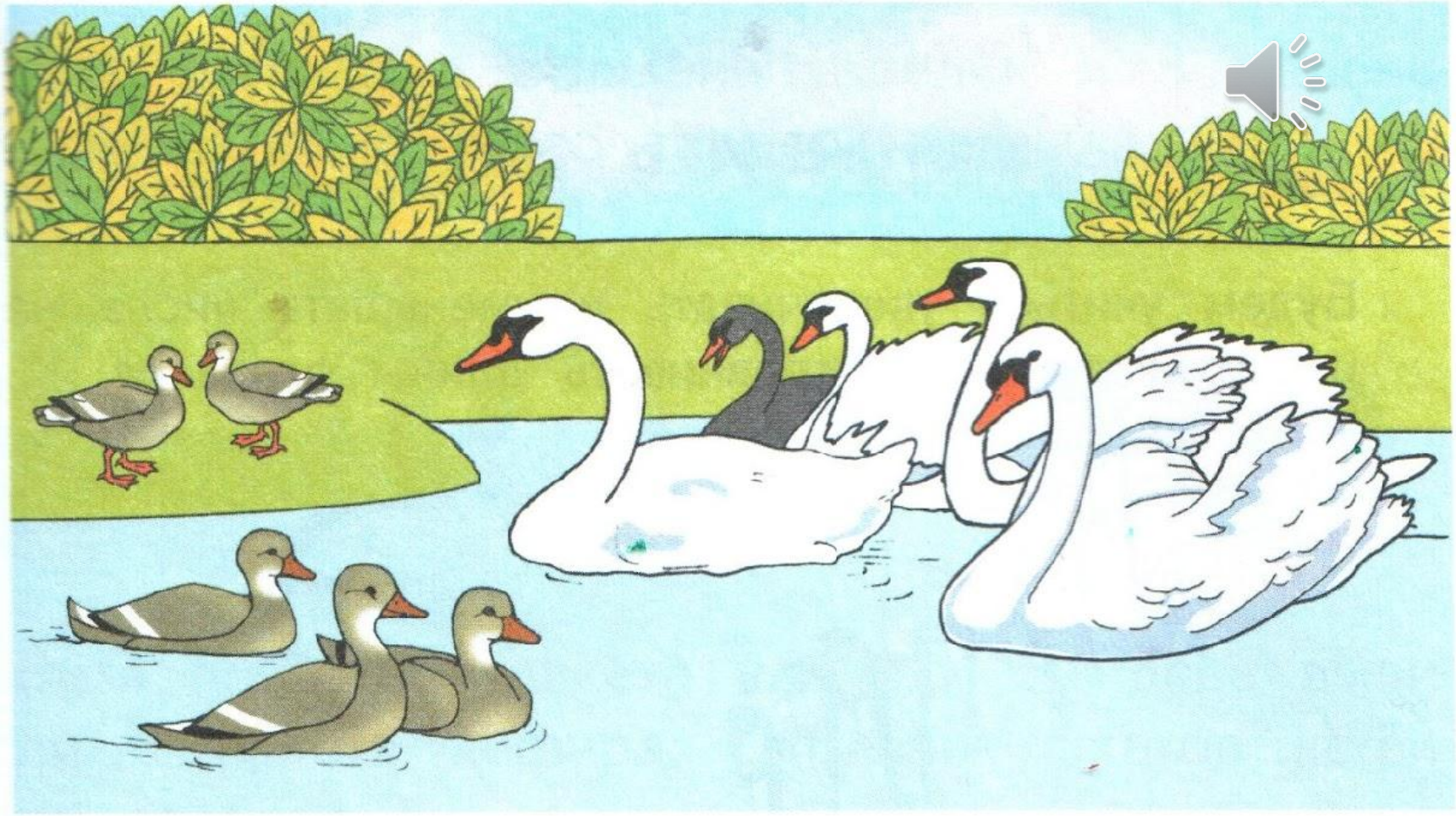

3 + □ = □

5 − □ = □

5 − □ = □

РАБОТА В ТЕТРАДИ

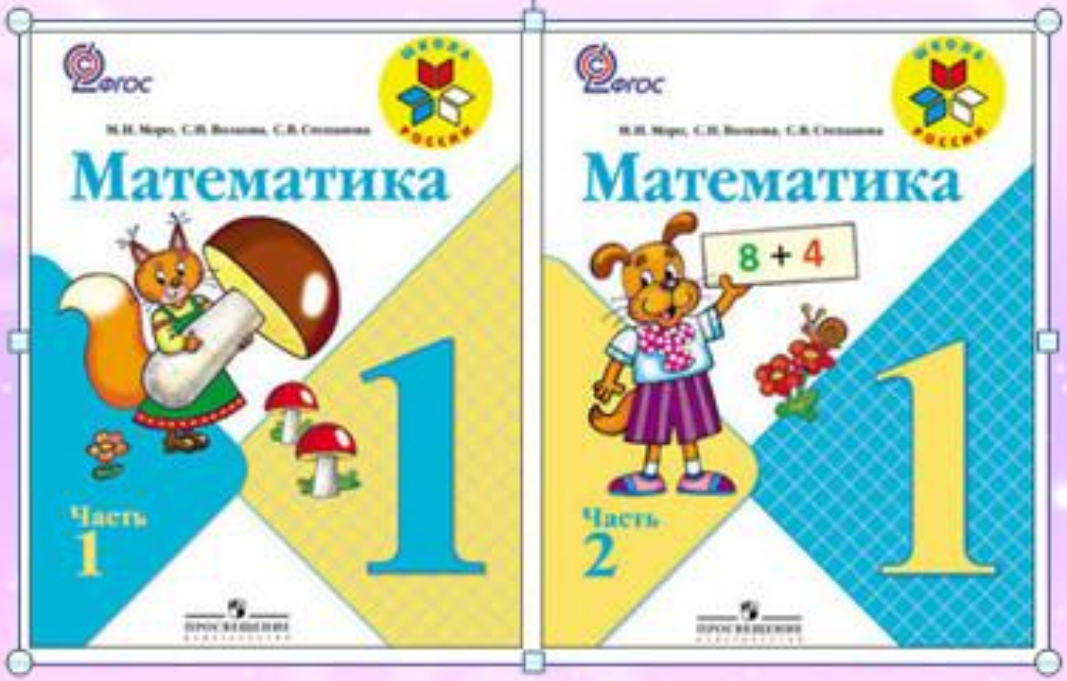

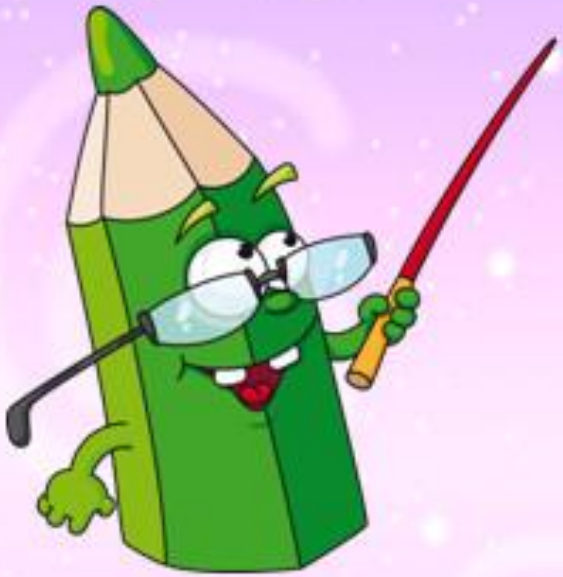

Стр. 24

Сантиметр

- Закрась кружки с номерами отрезков, которыми можно обозначить красный и зелёный карандаши.

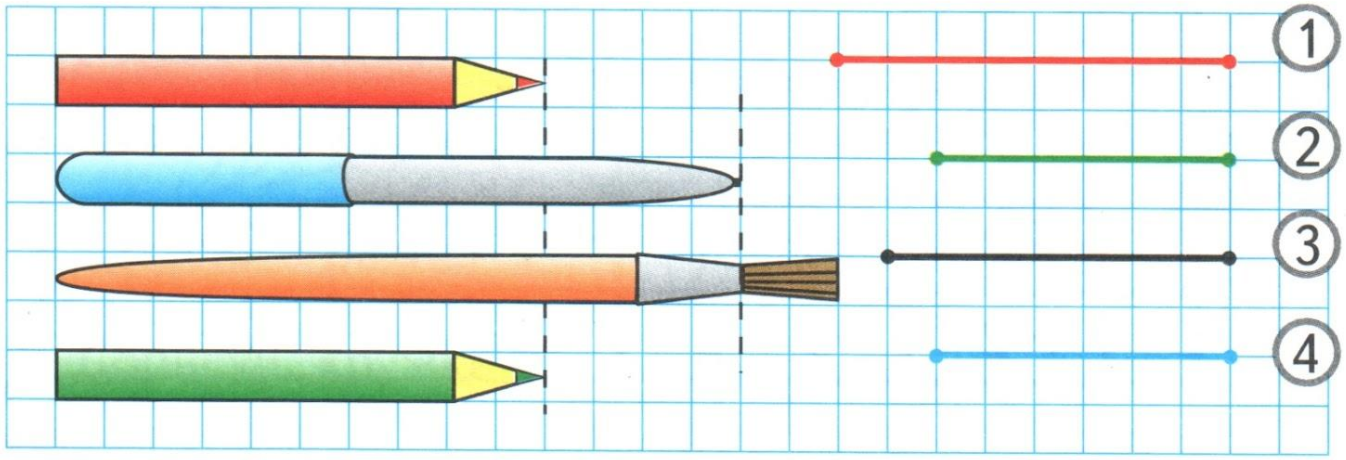

- Запиши длину каждого отрезка.

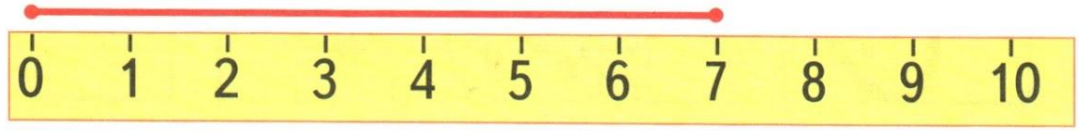

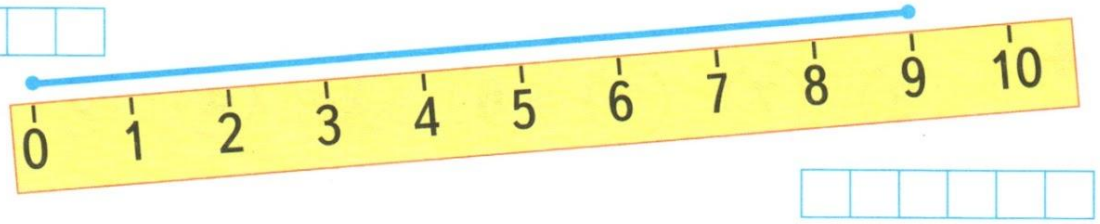

- С помощью линейки измерь на рисунке и запиши длину карандаша и длину счётной палочки.

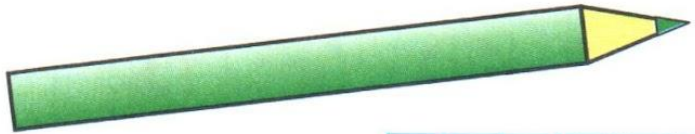

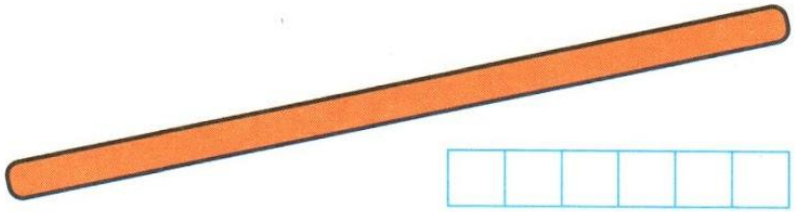

- Продолжи узор.

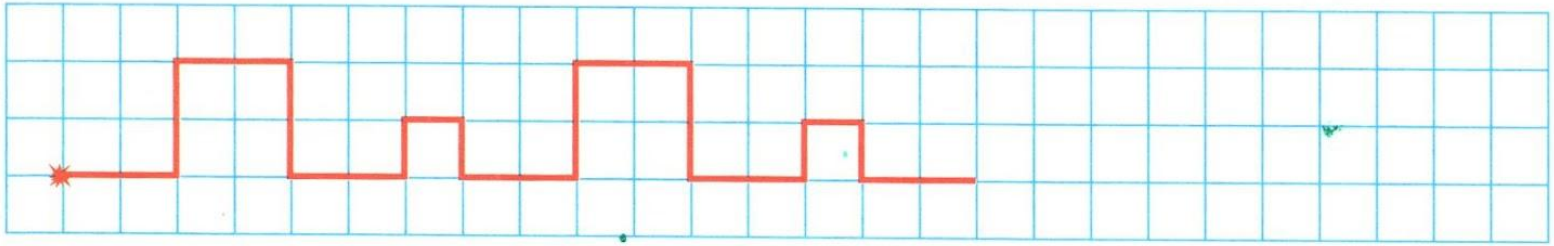

Д.З С.66-67 (УСТНО), ТЕТР. С.24. ТРЕНАЖЕР С.21-22.