# Классная работа.

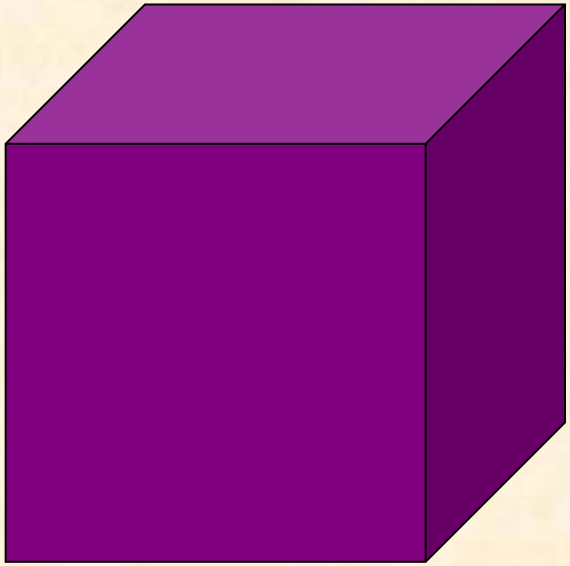

*Чем отличается параллелепипед от треугольника, прямоугольника, квадрата?*

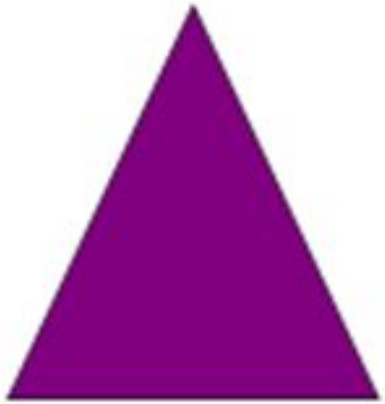

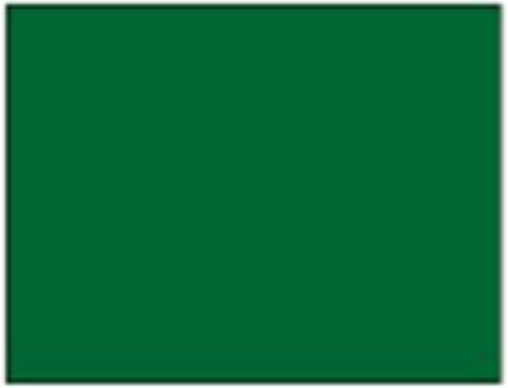

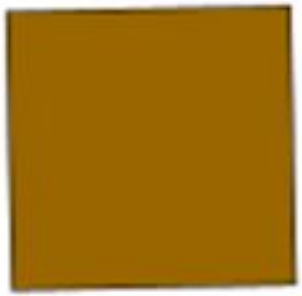

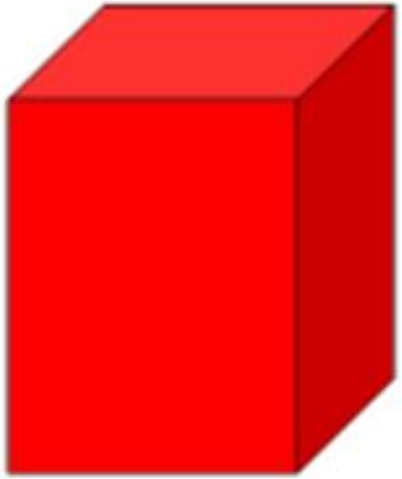

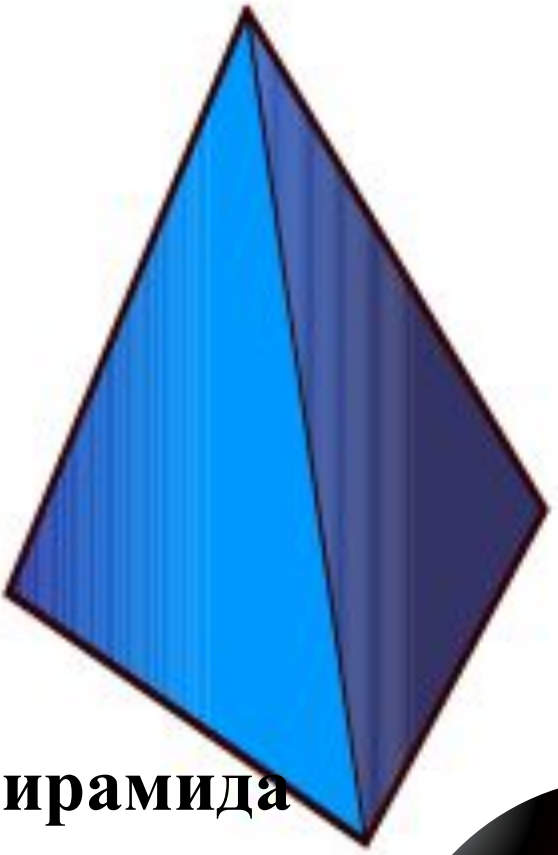

Пирамида

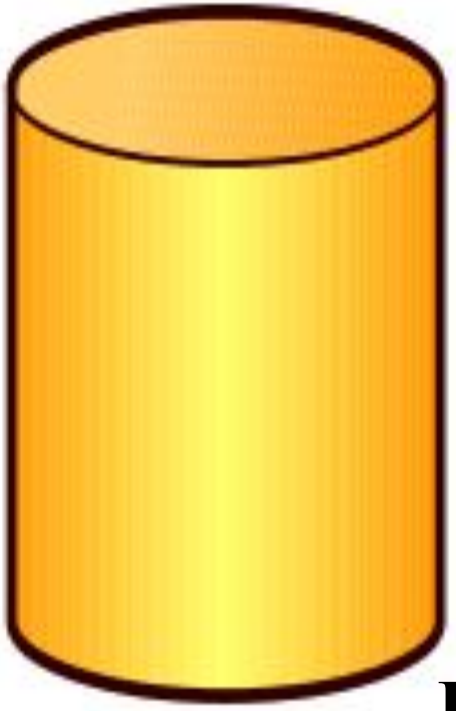

Цилиндр

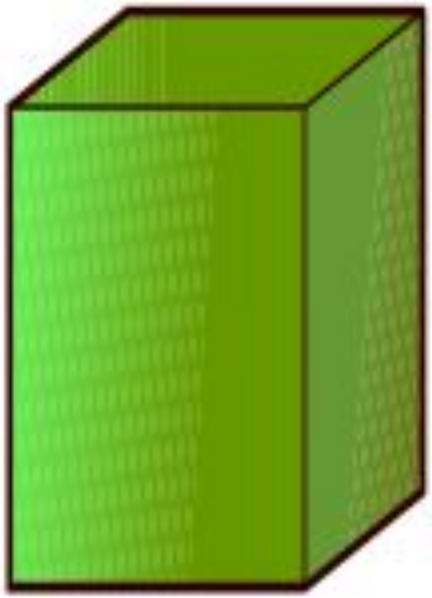

Параллелепипед

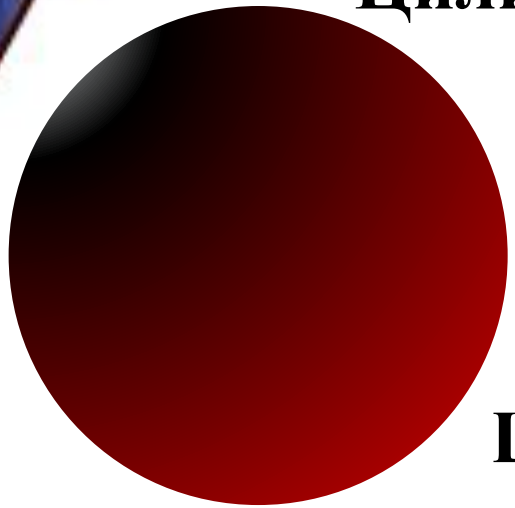

Шар

# Предметы в жизни, имеющие форму параллелепипеда

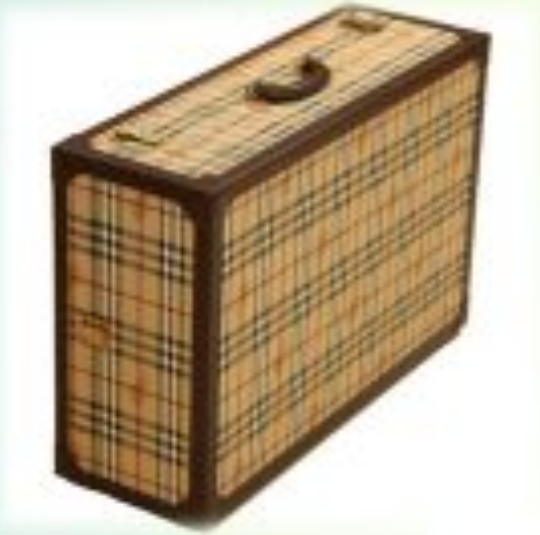

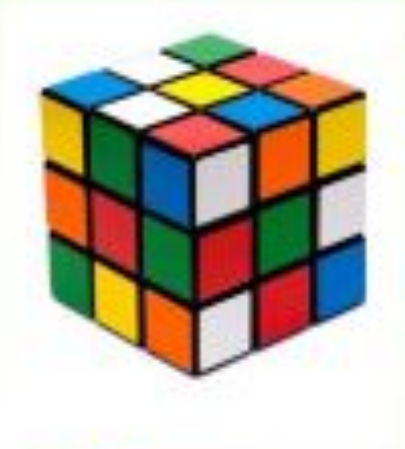

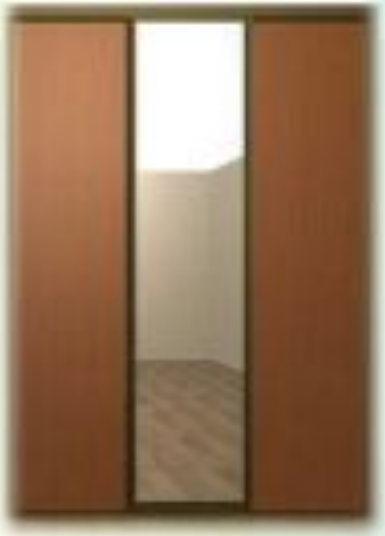

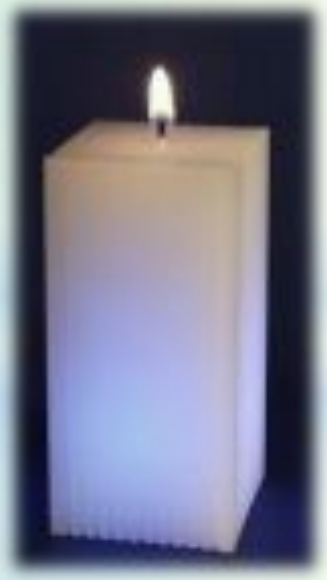

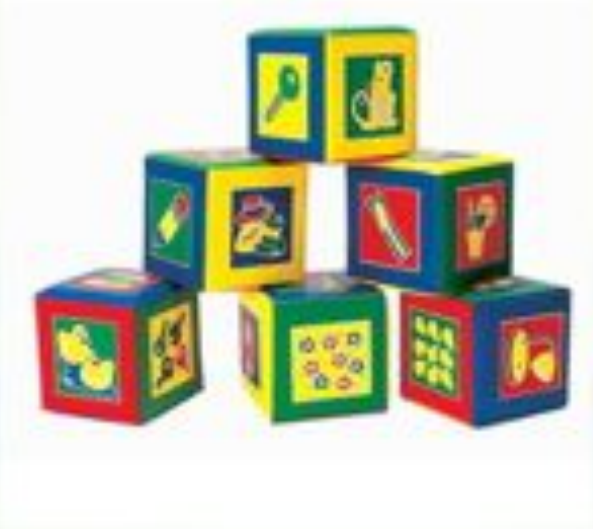

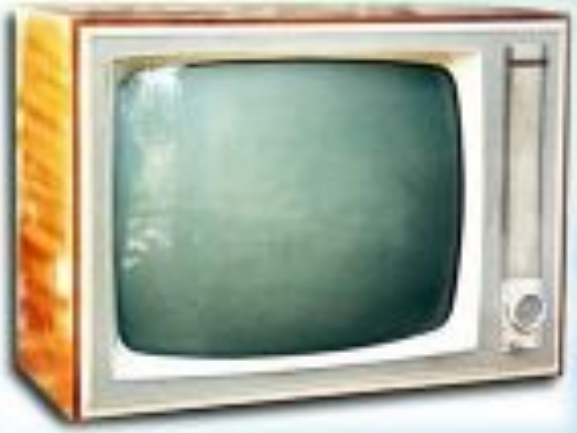

# Отгадай кроссворд, узнаешь тему урока

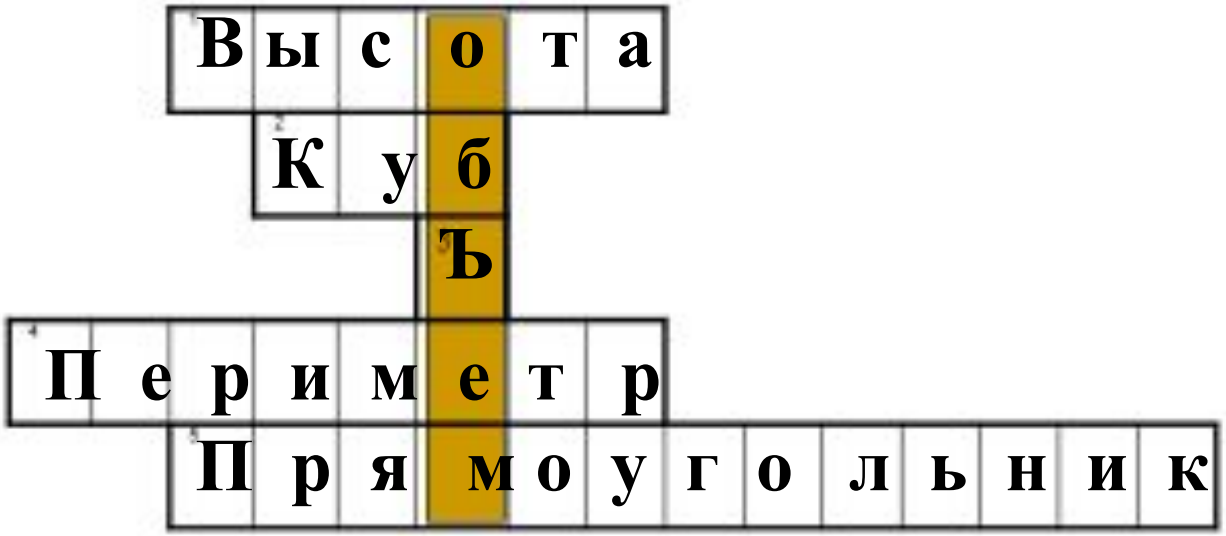


1 измерение параллелепипеда
2.Геометрическая фигура, знакомая нам с детства.
3. Сердитая буква, не обозначающая звук
4.Сумма длин сторон
5.четырехугольник, у которого все углы прямые.

ответы

# Классная работа.

## *Объем прямоугольного параллелепипеда.*

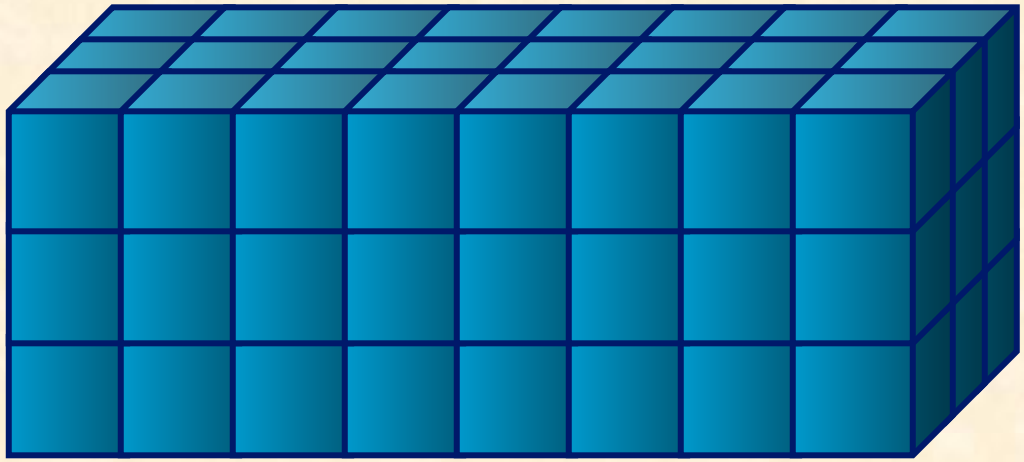

# Что такое объем?

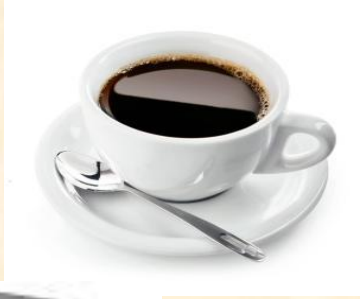

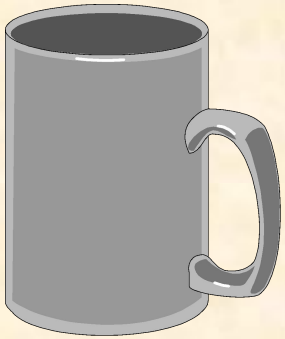

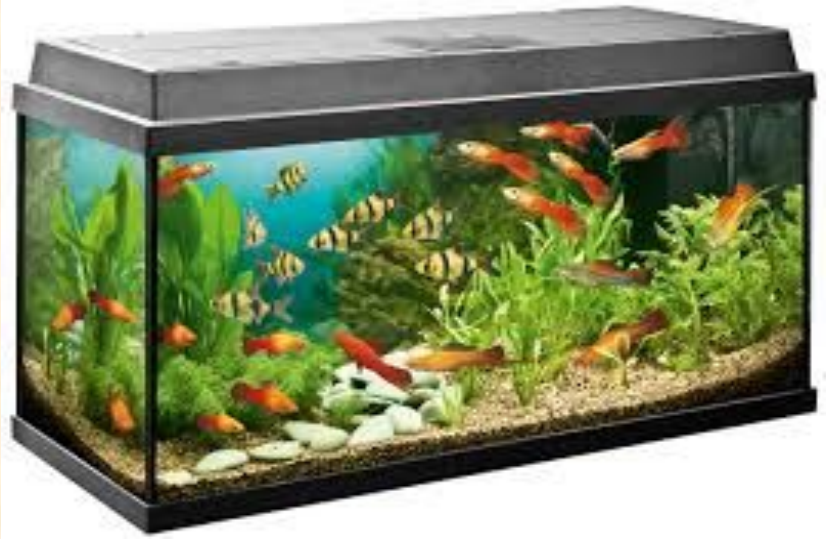

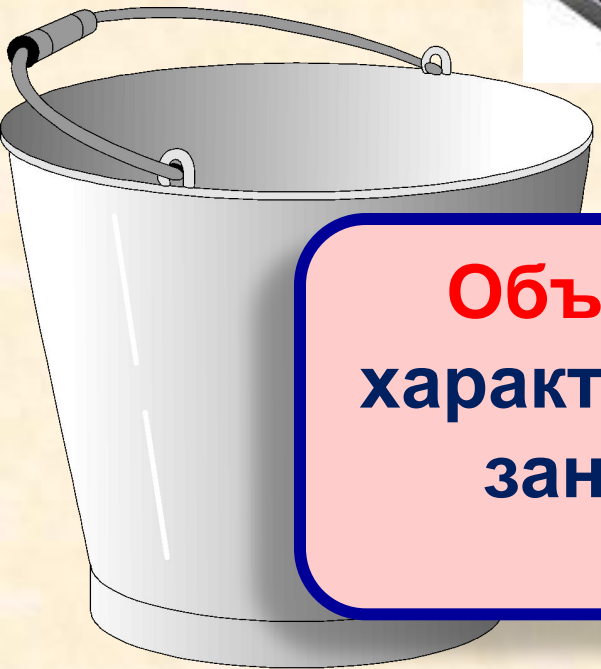

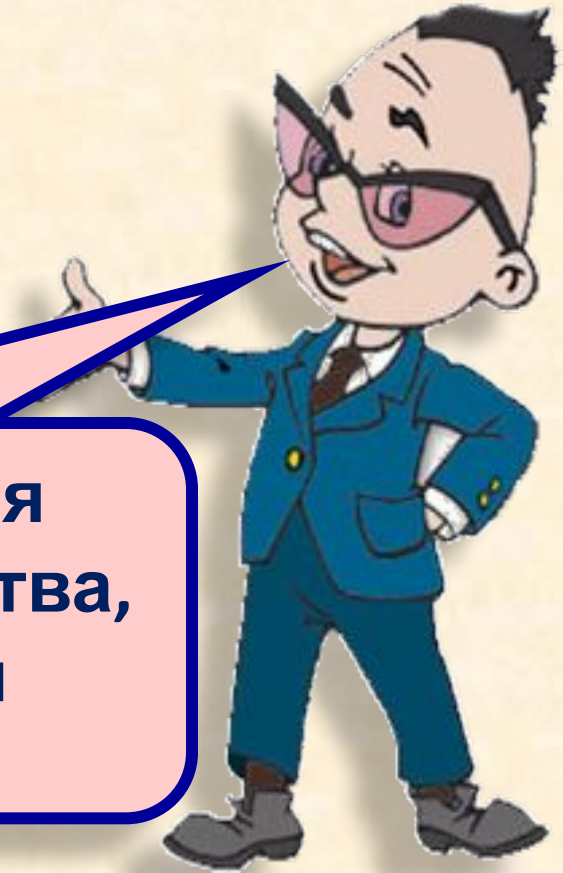

**Объём — количественная характеристика пространства, занимаемого телом или веществом.**

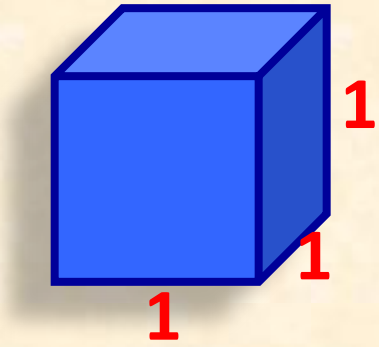


# Единица измерения объёма – куб со стороной 1

$V = 1$ ед$^3$

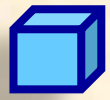

1 мм$^3$

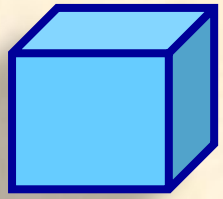

1 см$^3$

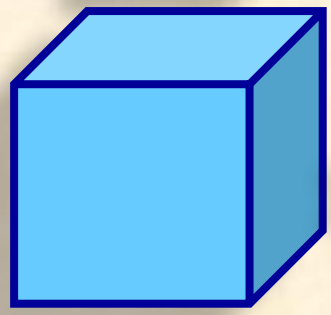

1 дм$^3$ =1л

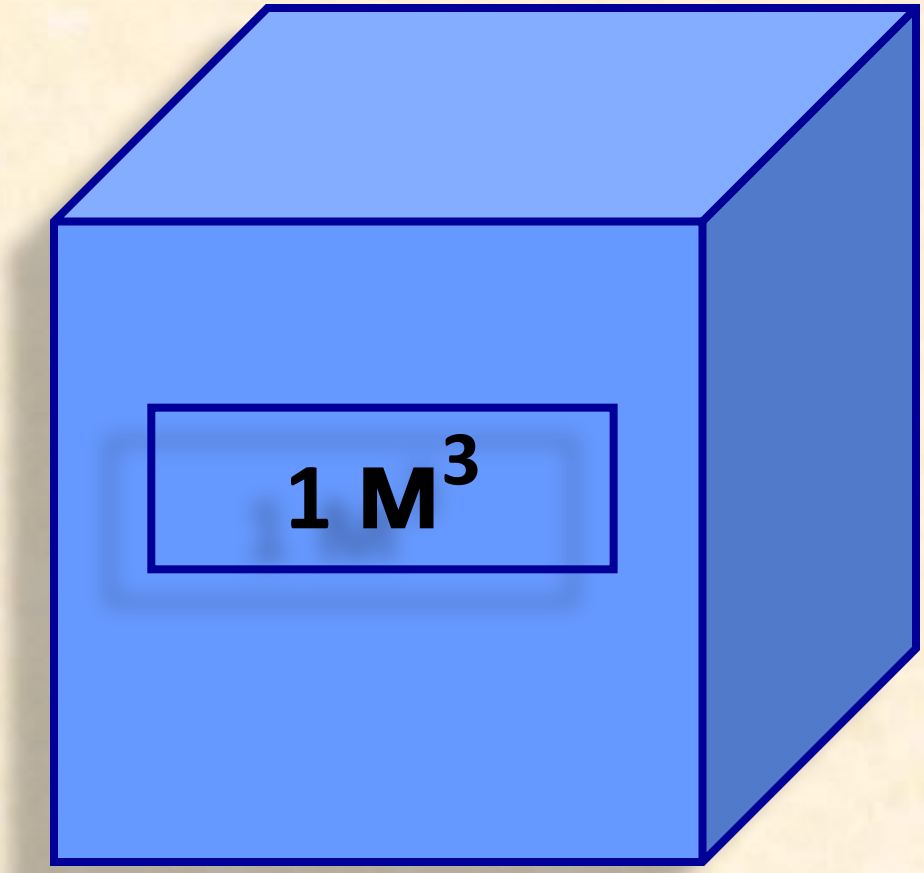

# НАДО ЗНАТЬ !

## Соотношения между единицами измерения величин.

$км^3 \xrightleftharpoons[: 1\,000\,000\,000]{\times 1\,000\,000\,000} м^3 \xrightleftharpoons[: 1000]{\times 1000} дм^3 \xrightleftharpoons[: 1000]{\times 1000} см^3 \xrightleftharpoons[: 1000]{\times 1000} мм^3$

Стр 123 (таблица кубических мер)

# Измерение объёма

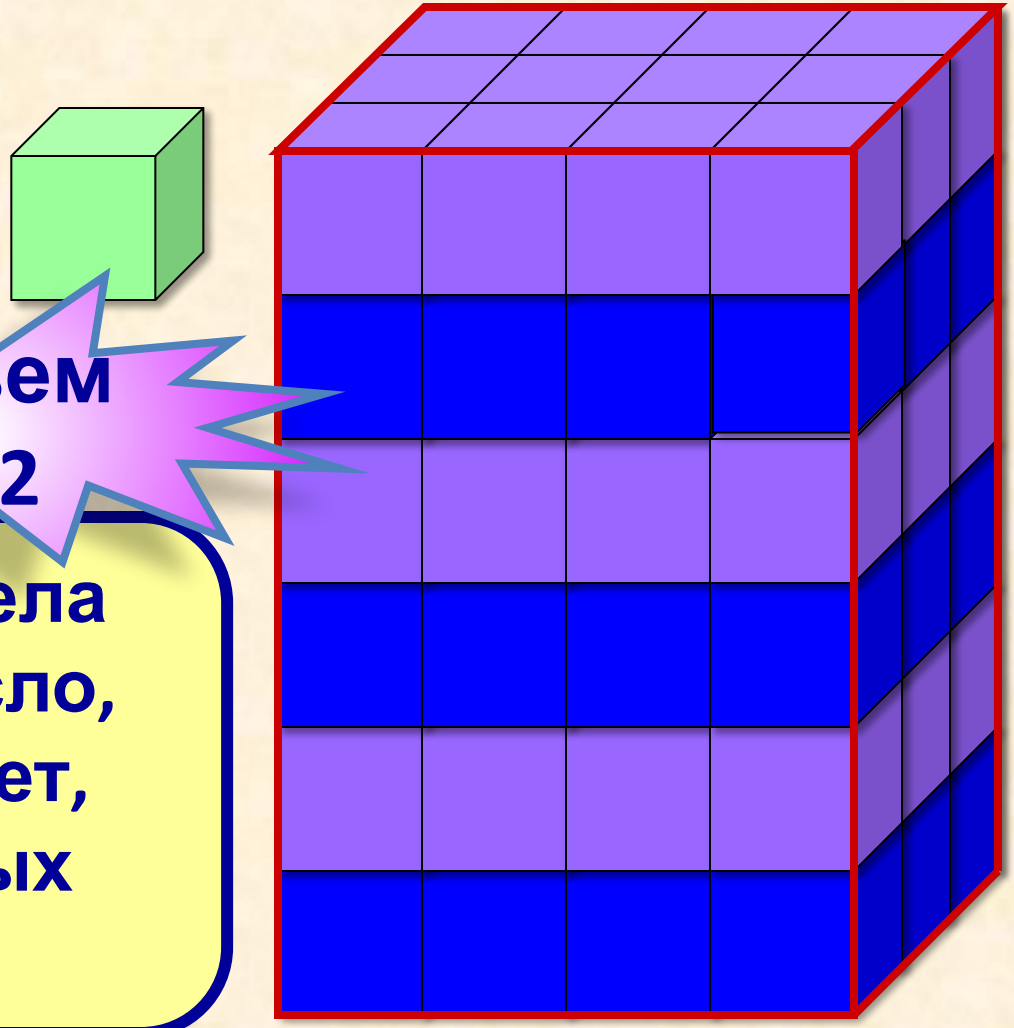

объем =72

Измерить объем тела означает найти число, которое показывает, сколько единичных кубов содержится в этом теле.

# Прямоугольный параллелепипед

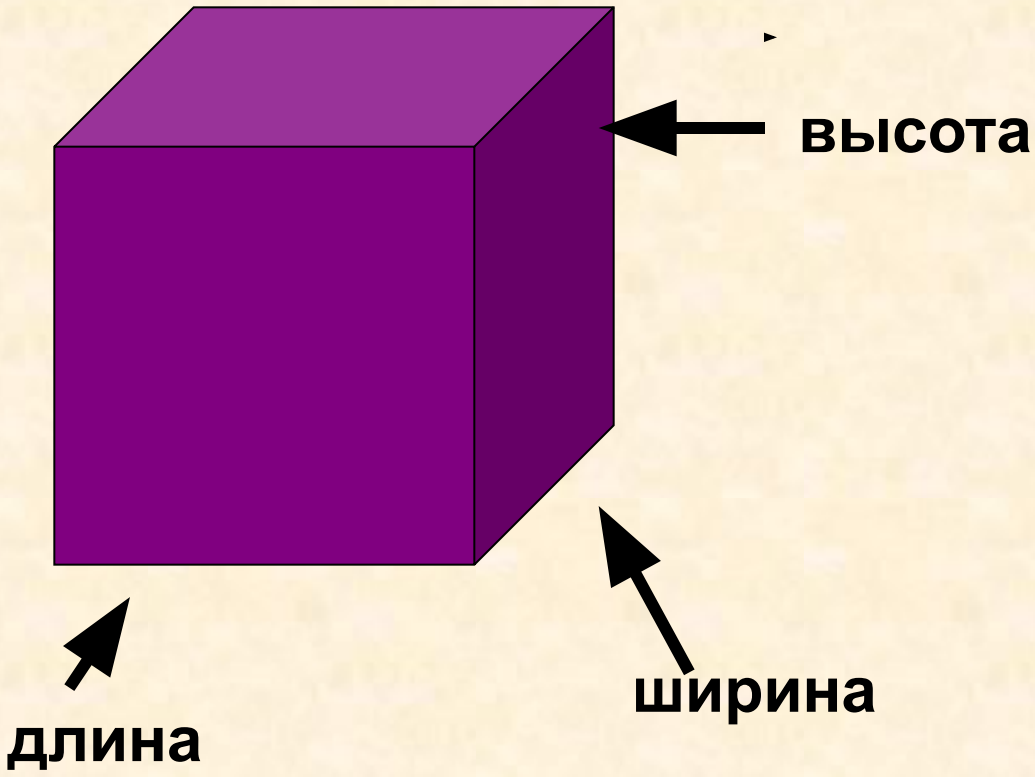

Измерения параллелепипеда:

# Объем прямоугольного параллелепипеда.

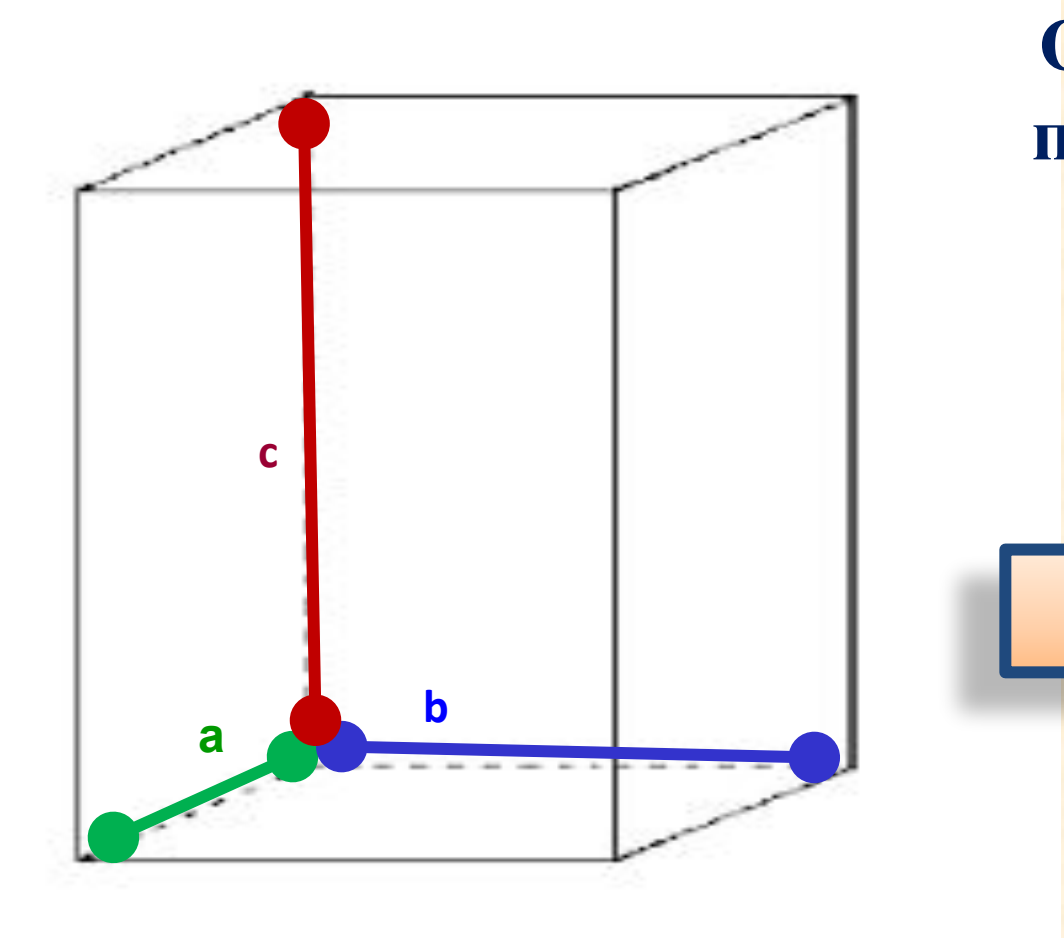

**a – длина, b – ширина, c – высота**

**Объем прямоугольного параллелепипеда равен произведению трех его измерений.**

$$V = abc$$

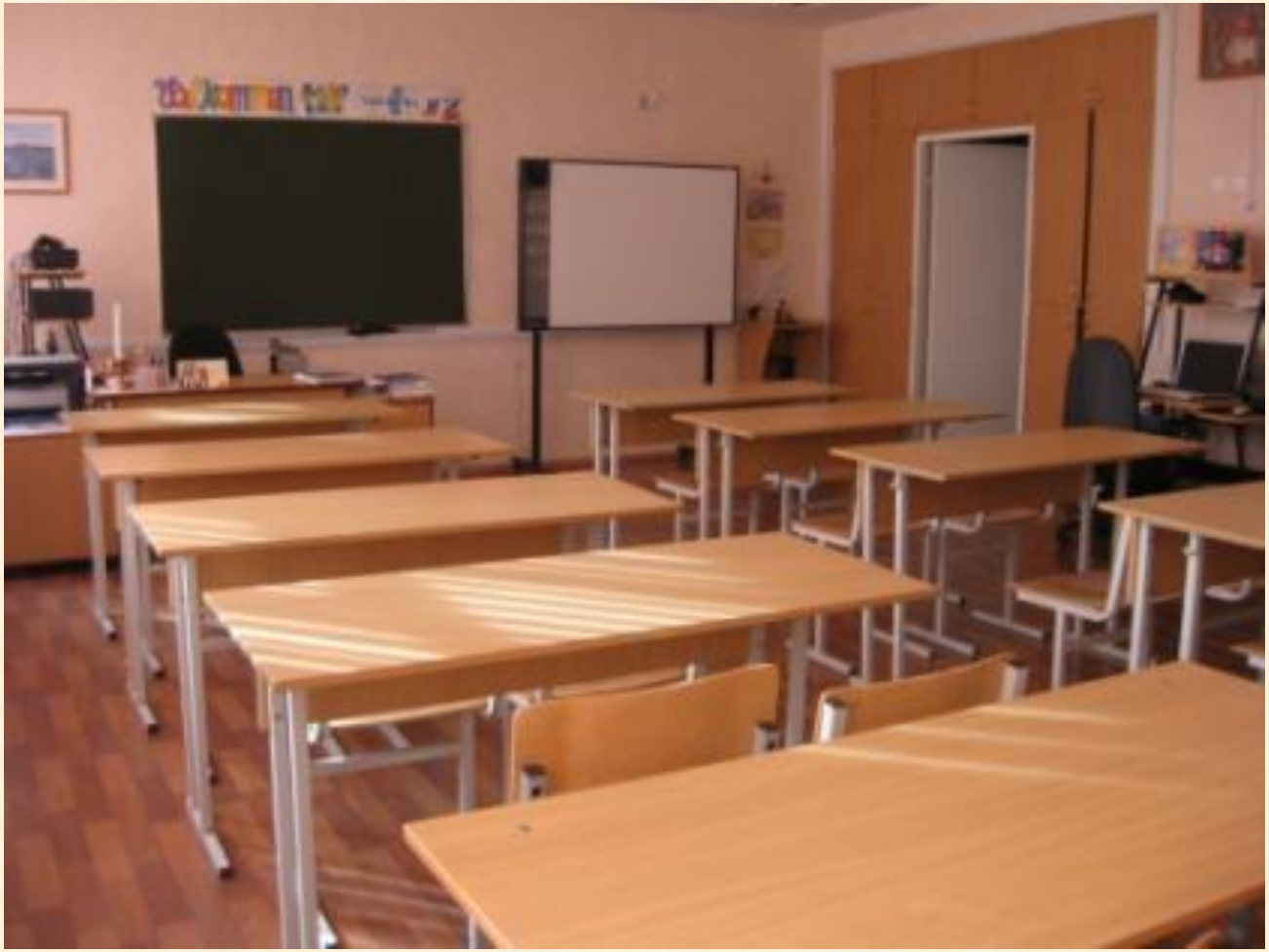

***Высота кабинета 4 м, ширина 7 м, и длина 8 м. Сколько кубических метров воздуха находится в кабинете?***

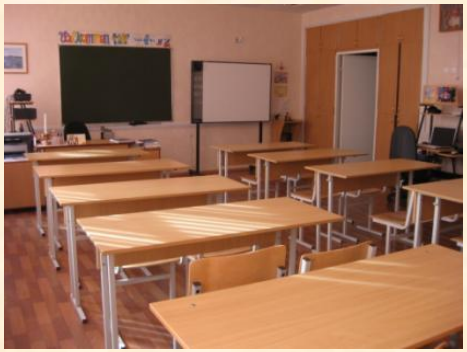

***Высота кабинета 4 м, ширина 7 м. и длина 8 м. Сколько кубических метров воздуха находится в комнате?***

**Краткая запись:**

Высота кабинета – 4м

Ширина кабинета – 7м

Длина кабинета – 8м

Объём - ?

**Решение:**

$$V = a \cdot b \cdot c;$$

1) **V=8м · 7м· 4м = 224 м$^3$ воздуха находится в комнате.**

2) **Ответ : 224 м$^3$**

# Домашнее задание.

## Стр 124 № 624 1)

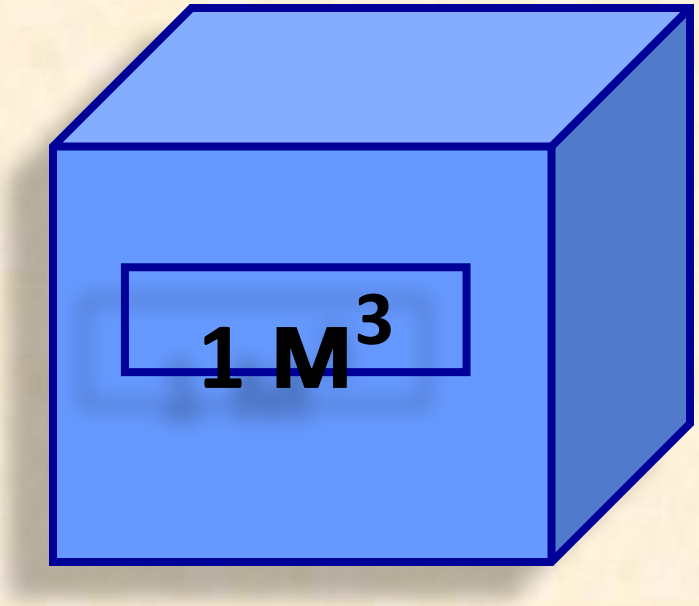

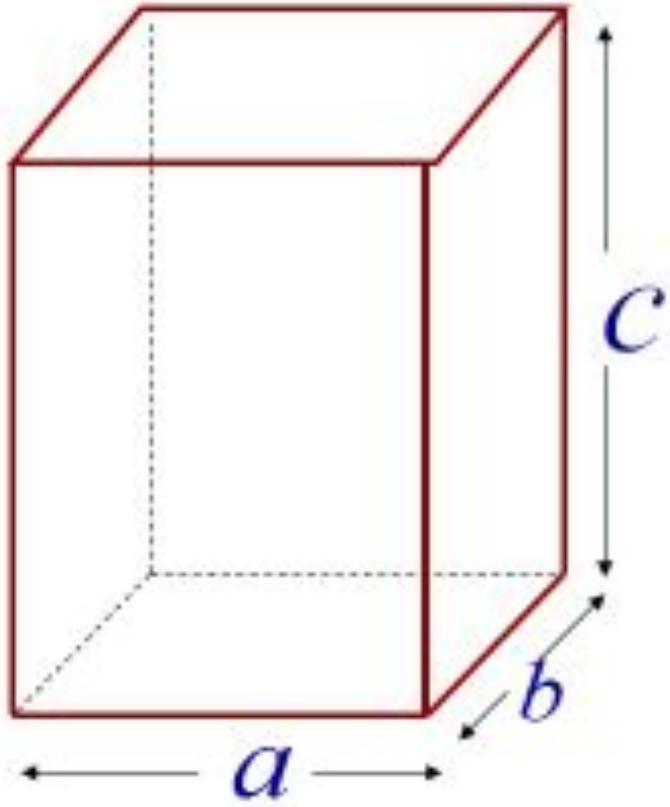


# Объем прямоугольного параллелепипеда

$$V = abc$$

**СПАСИБО ЗА ВНИМАНИЕ!**

**ПРИЯТНО БЫЛО С ВАМИ РАБОТАТЬ!**