Число

10.

Урок № 27

УСТНЫЙ СЧЁТ

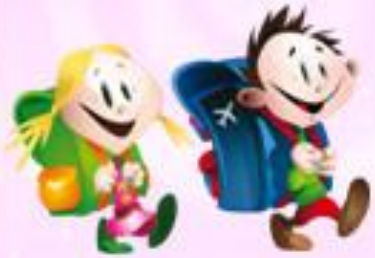

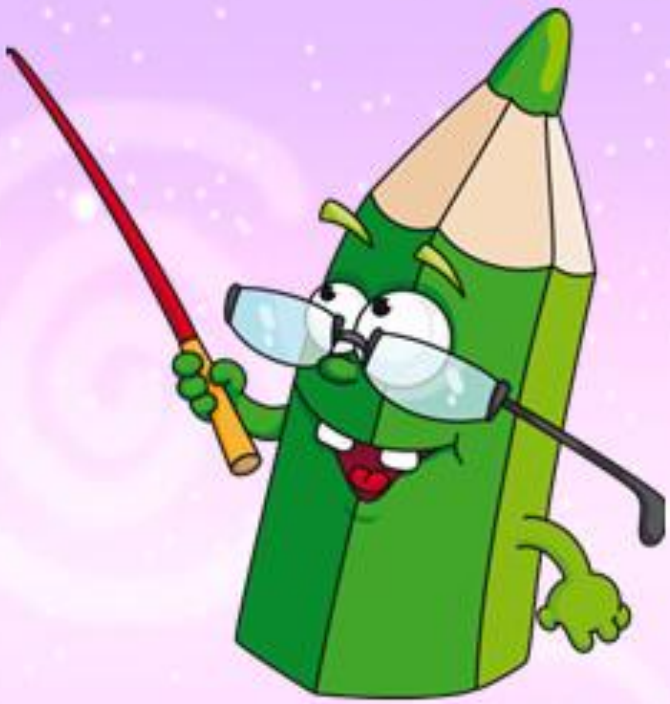

Вставь пропущенные числа.

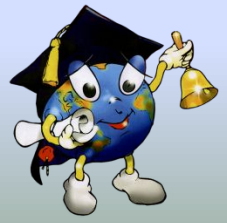

5 + 4 = 9

6 + 3 = 9

7 + 2 = 9

Увеличь числа на 3.

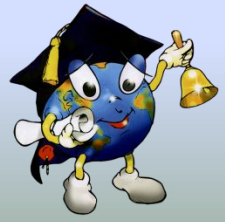

5 6

Составь задачу по картинке.

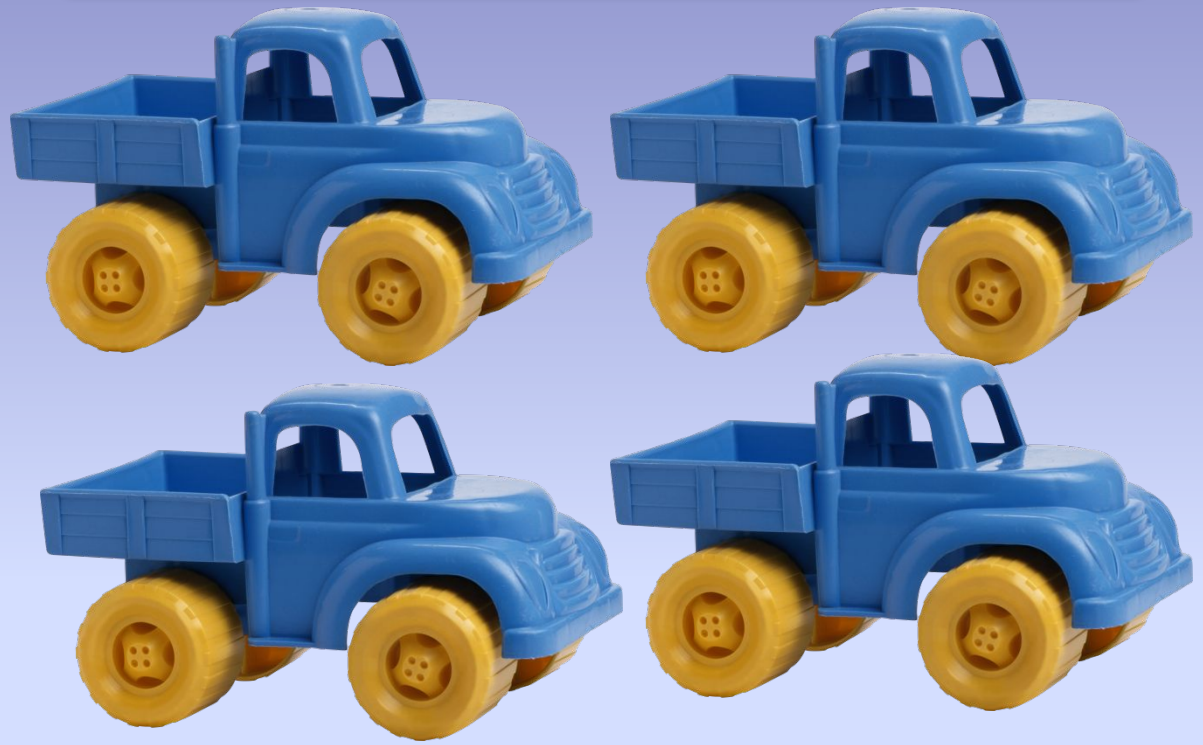

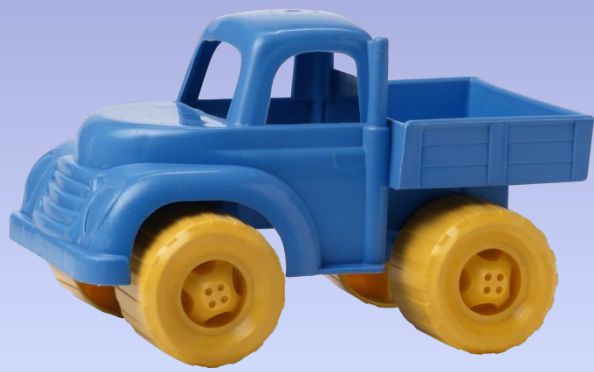

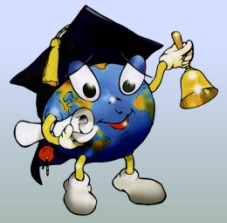

4 + 1 = 5

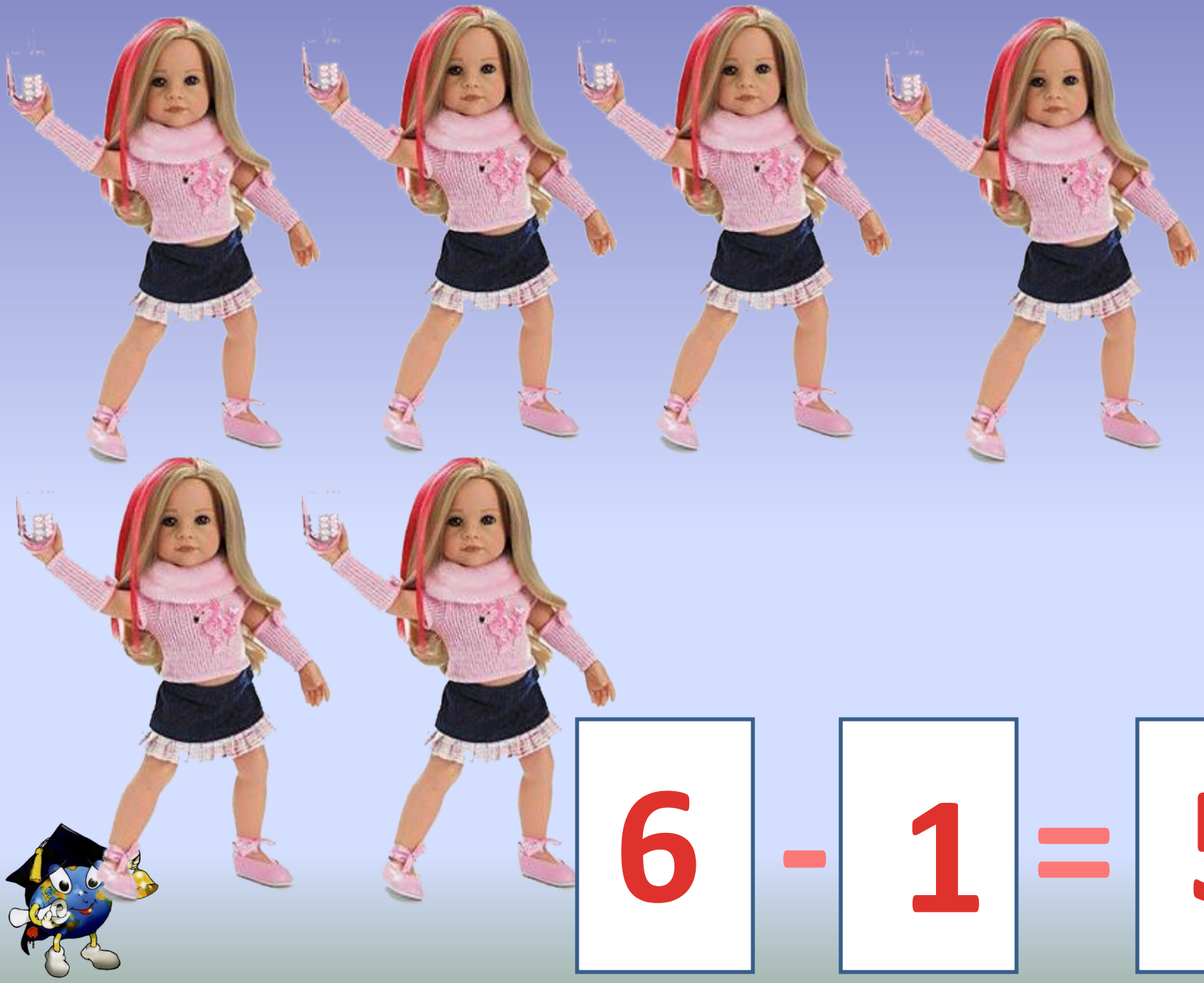

$$6 - 1 = 5$$

Сколько четырёхугольников ты видишь?

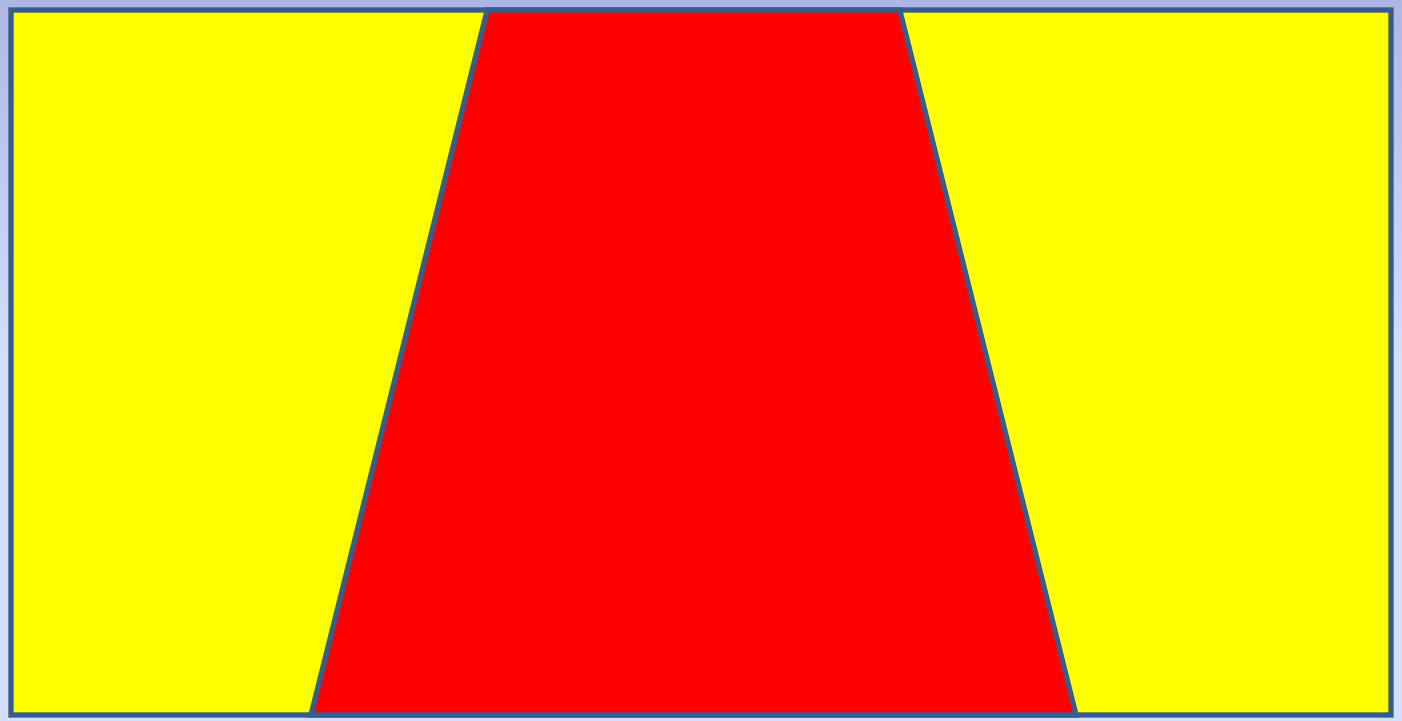

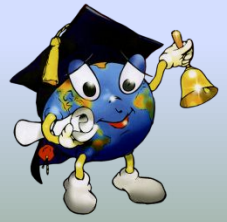

6

В конверте находятся красные и синие квадраты.
Всего квадратиков 5.

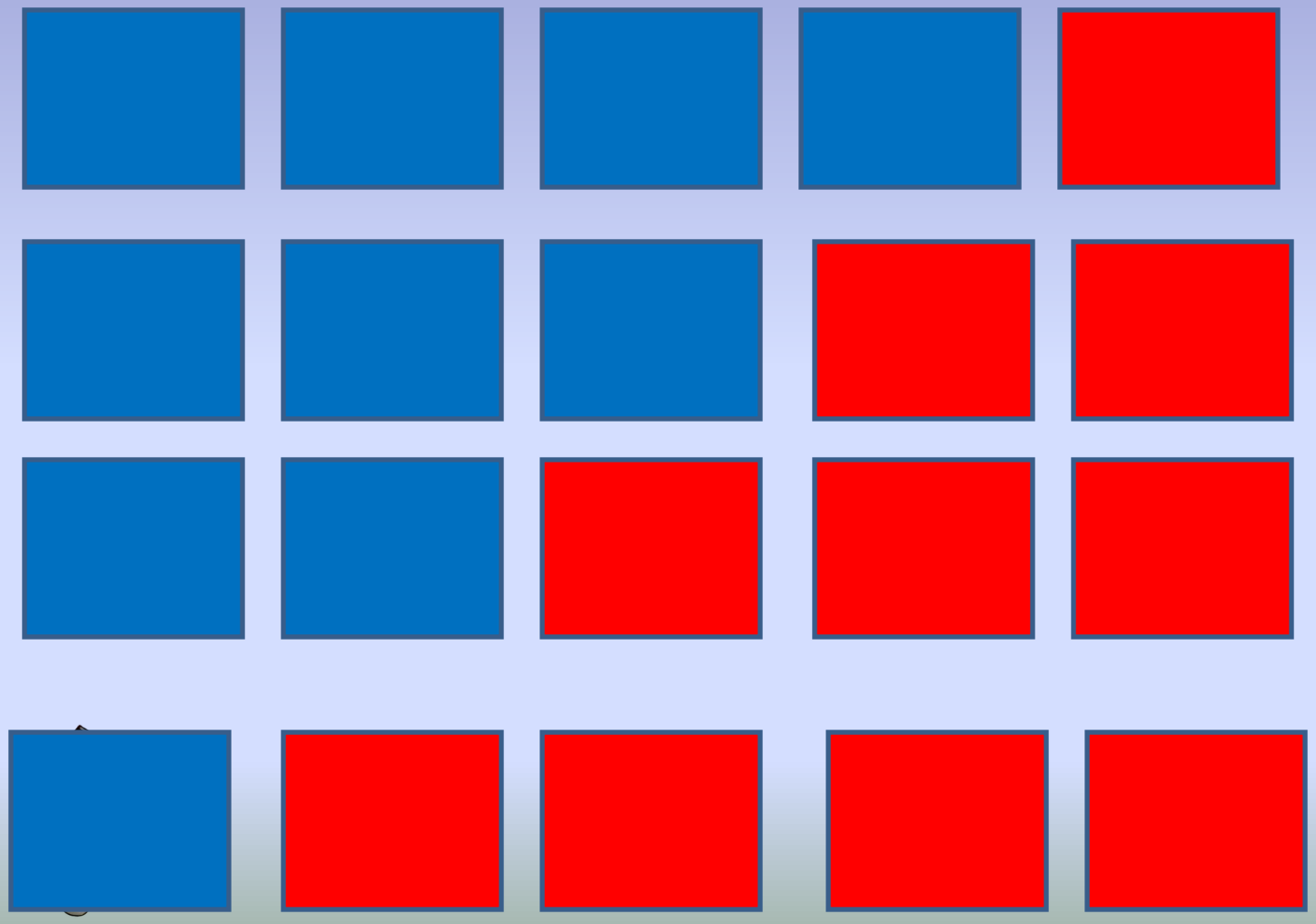

Сколько может быть синих и красных квадратов?

НОВЫЙ МАТЕРИАЛ

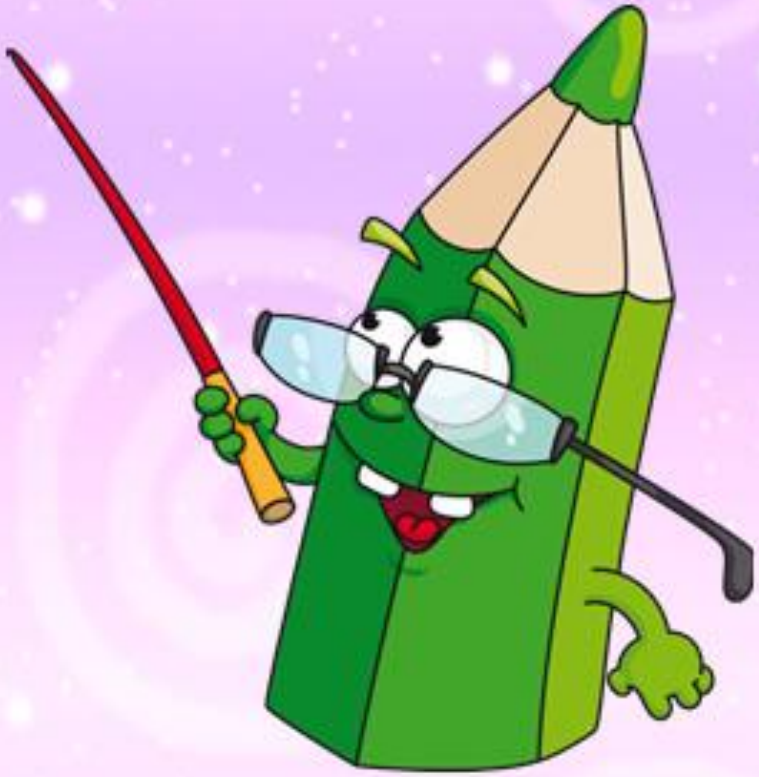

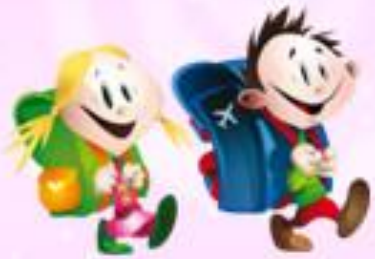

1 2 3 4 5 6

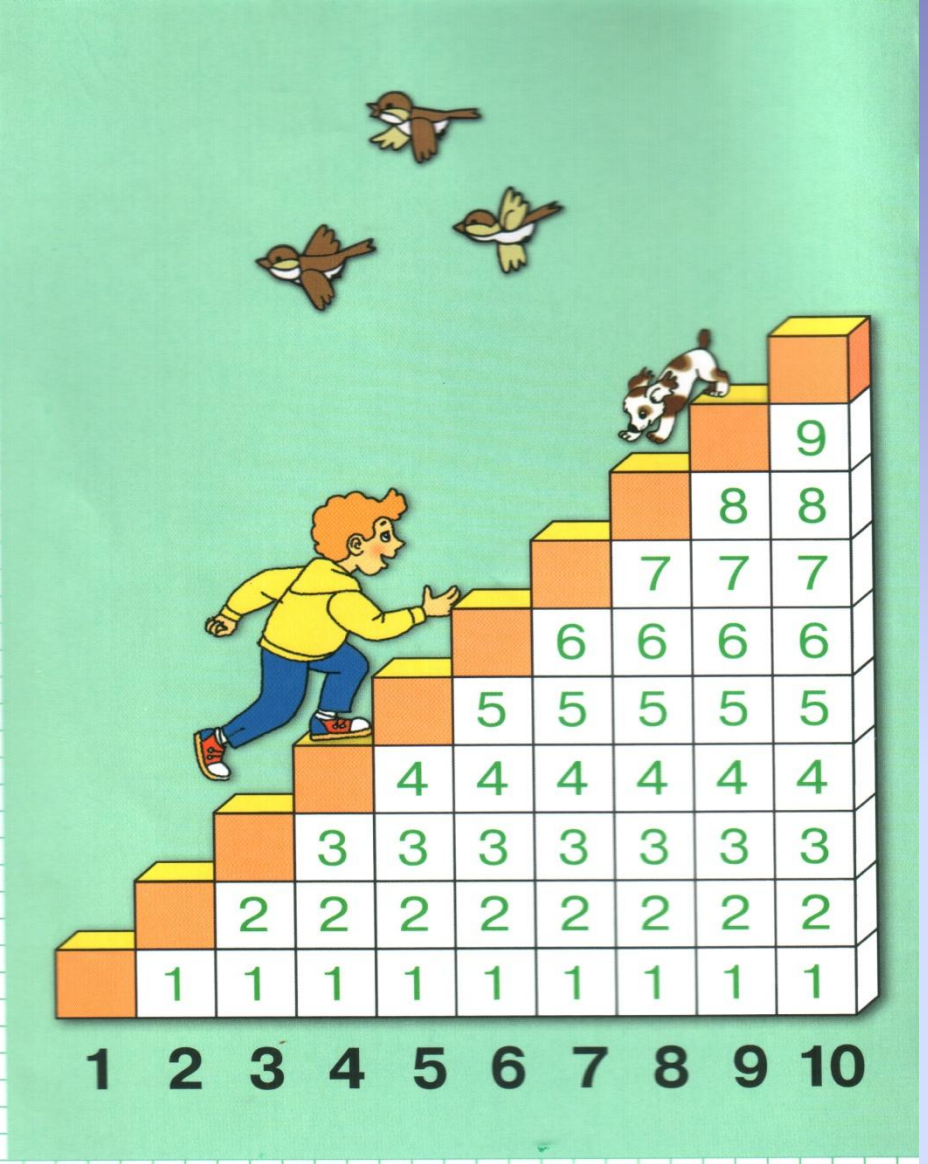

7 8 9 10

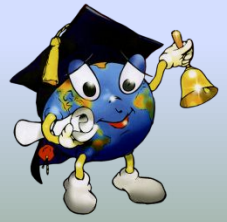

1 2 3 4 5 6 7 8 9

однозначн

ые

10

двузначн

ое

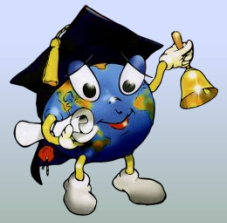

+ 1

1 2 3 4 5 6 7 8 9 10

10

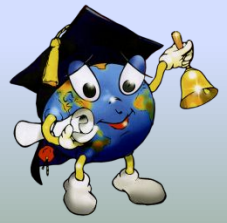

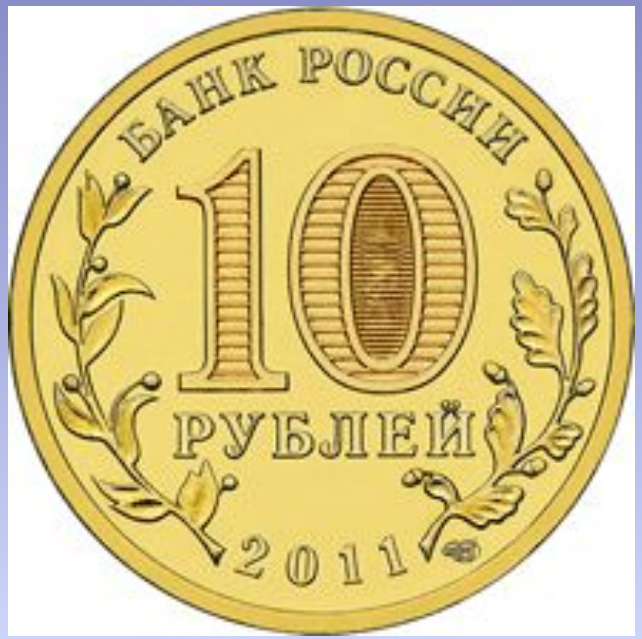
БАНК РОССИИ
10
РУБЛЕЙ
2011

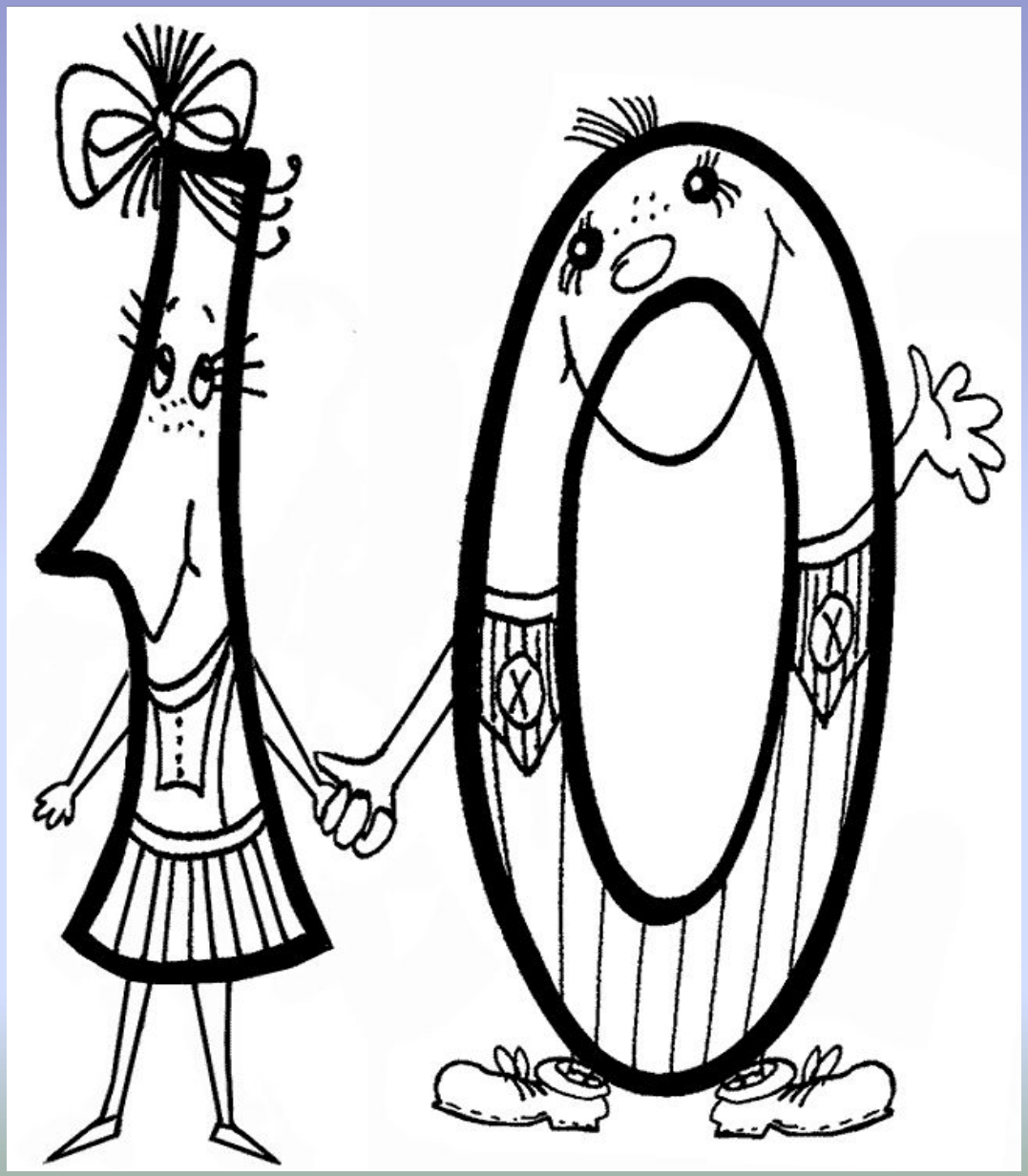

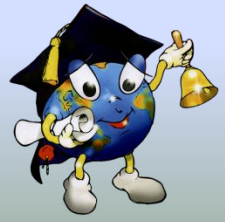

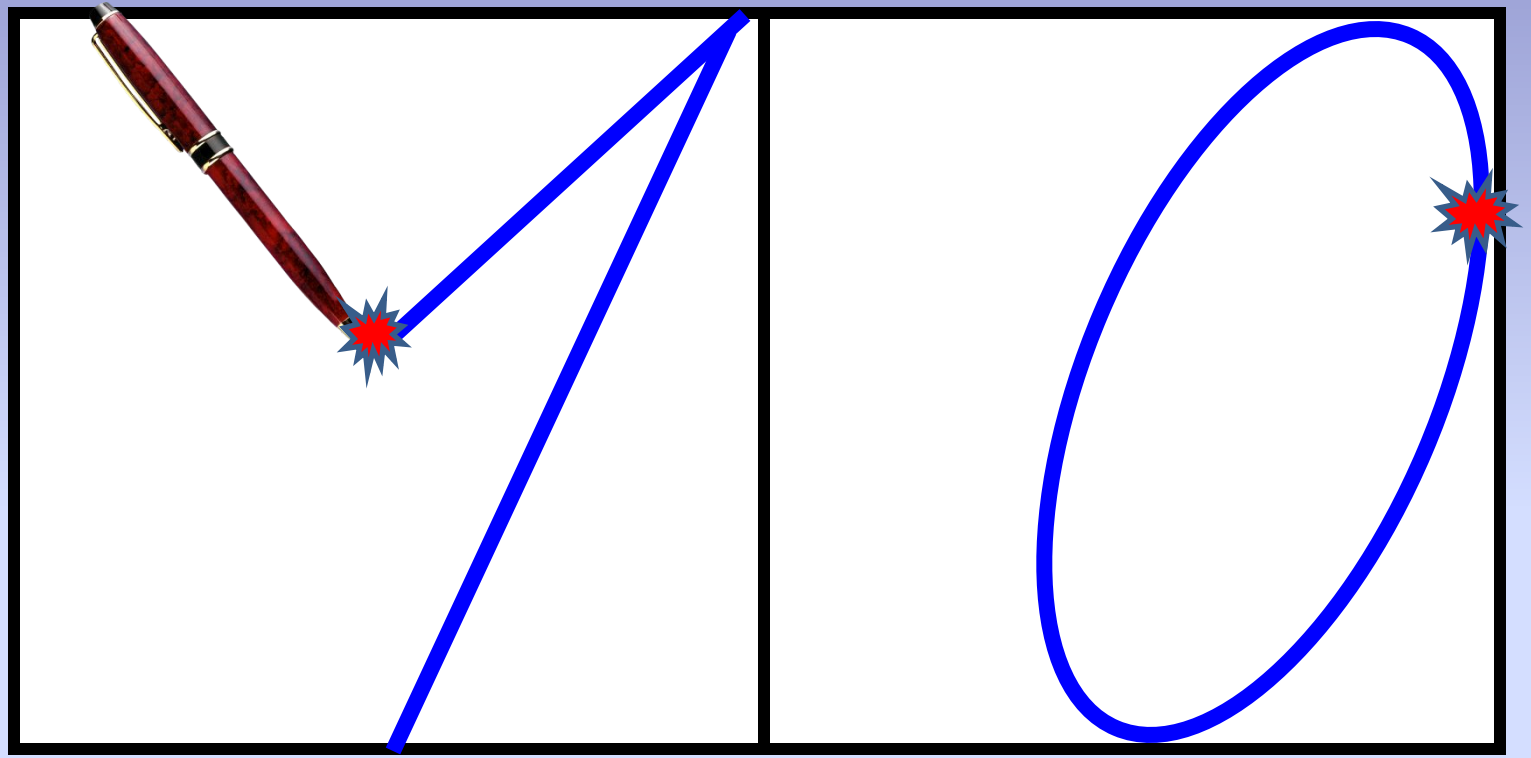

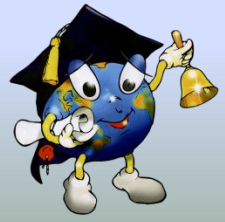

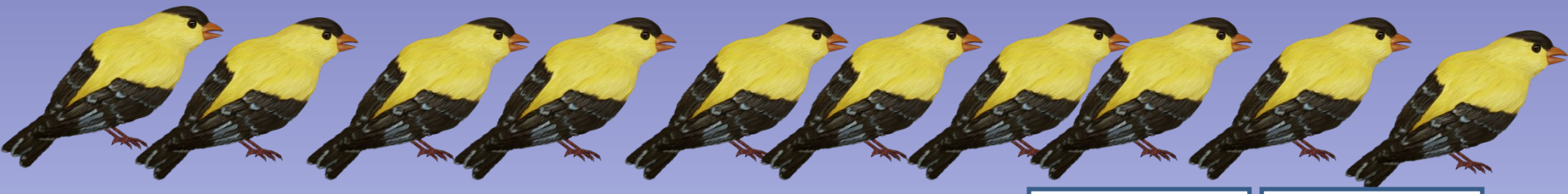

10

5	5
4	6
3	7
2	8
1	9

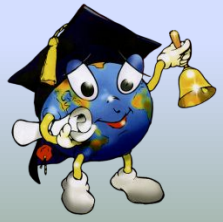

РАБОТА ПО УЧЕБНИКУ

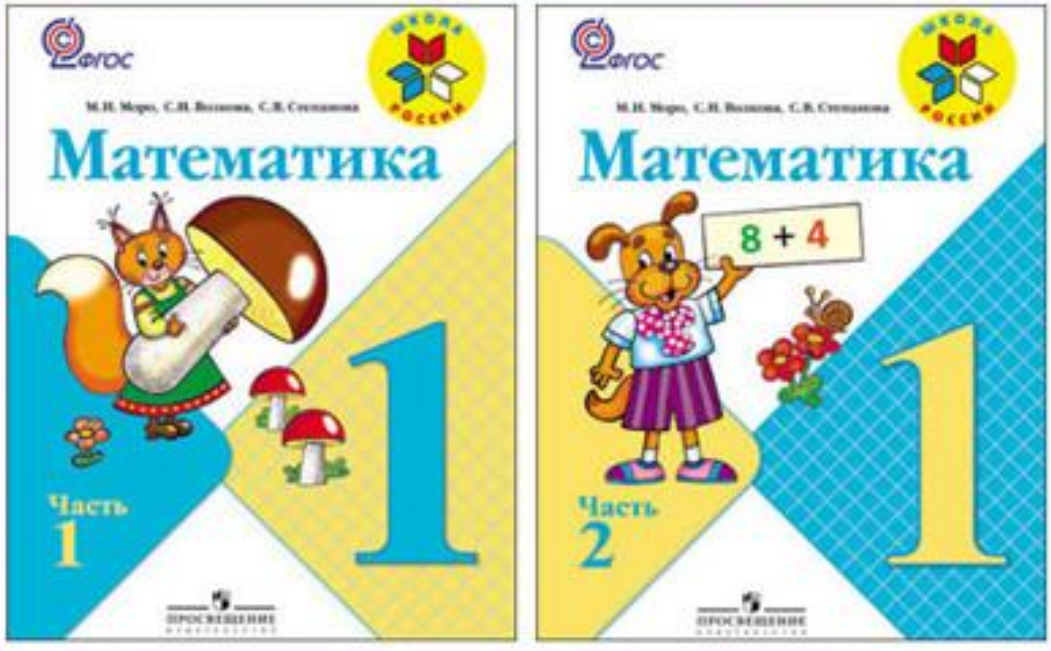

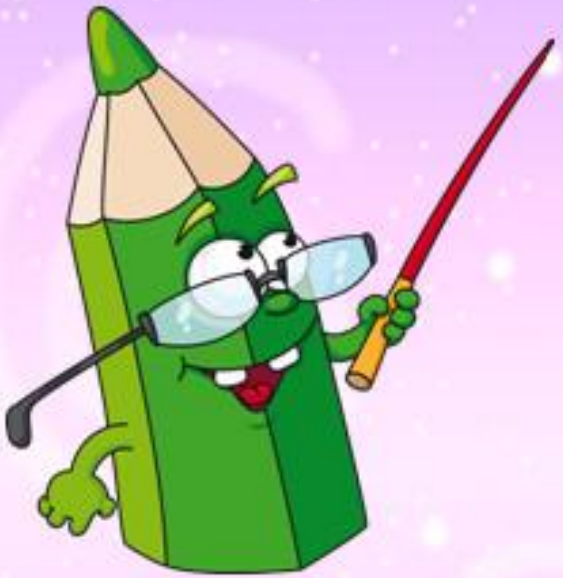

Стр. 60 - 61

1 2 3 4 5 6 7 8 9 10

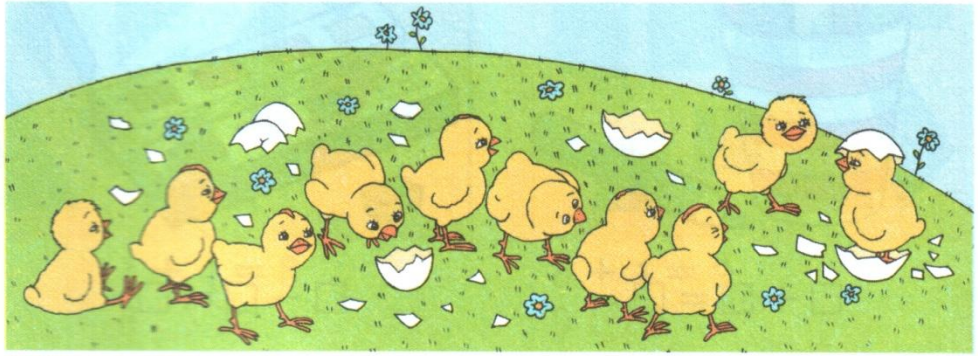

9 + 1 = 10
10 ◯ 9

10 − 1 = 9
9 ◯ 10

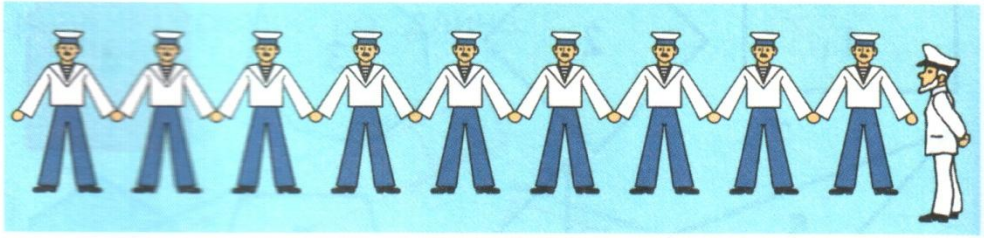

1 2 3 4 5 6 7 8 9 10

9 + 1 = □
8 + 1 = □

6 − 1 = □
5 − 1 = □

8 − 1 = □
7 − 1 = □

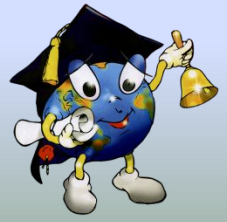

10

Как можно набрать 10 рублей монетами?

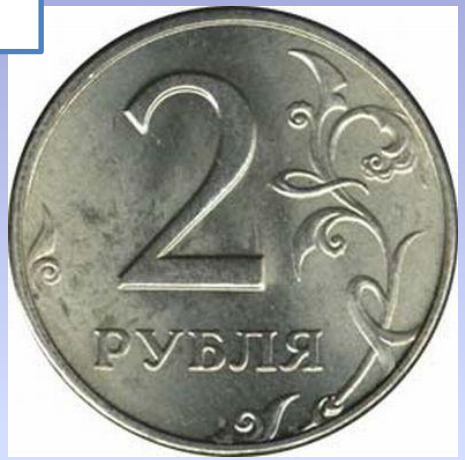

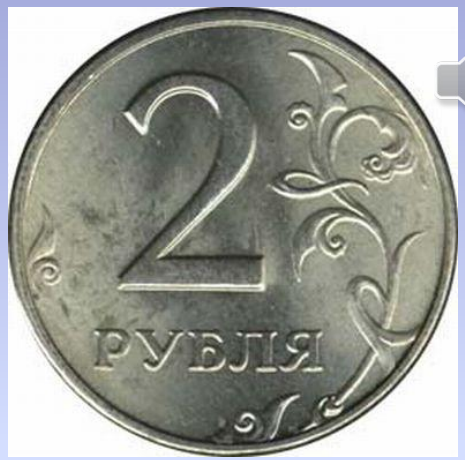

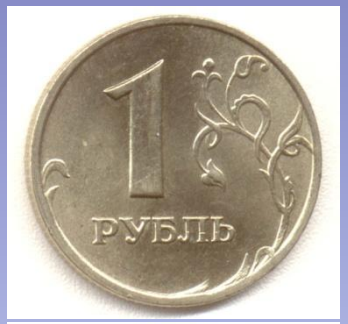

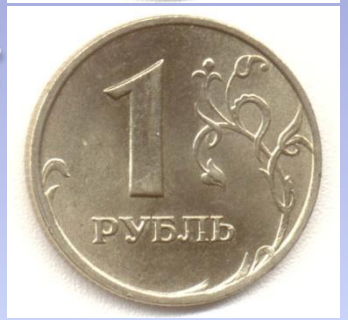

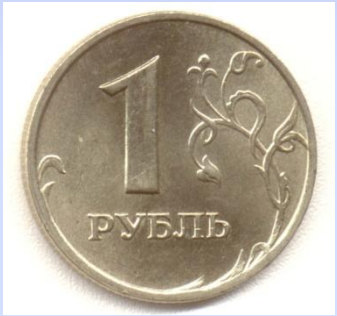

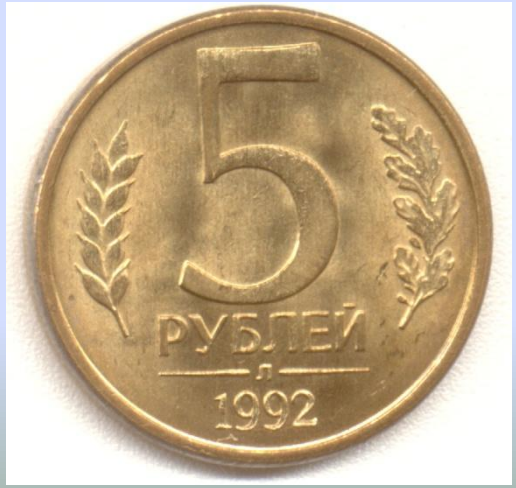

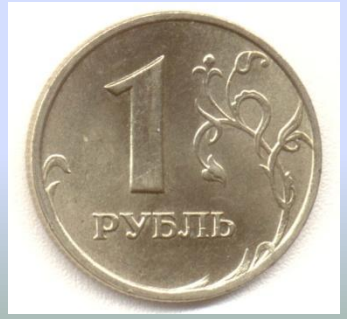

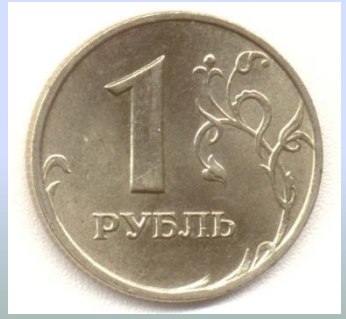

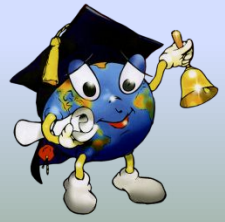

Сравни отрезки.

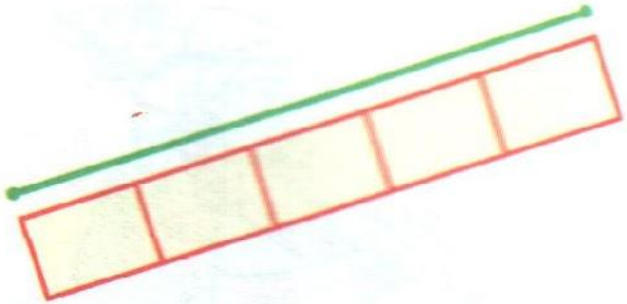

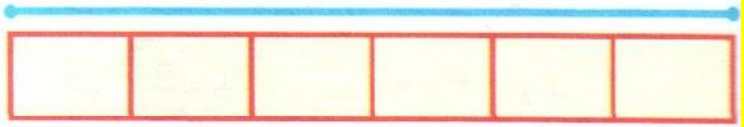

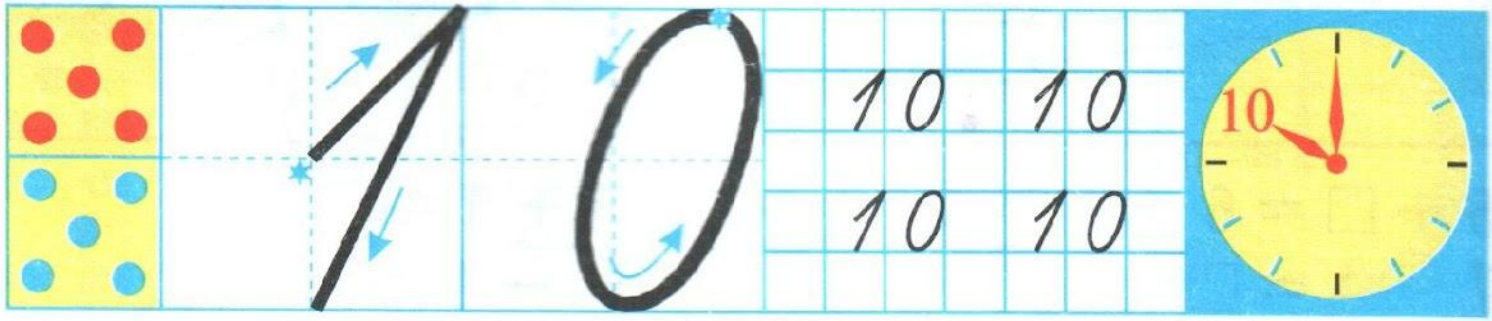

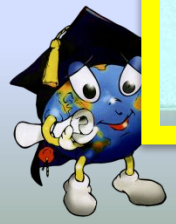

Как можно набрать 10 р. монетами?

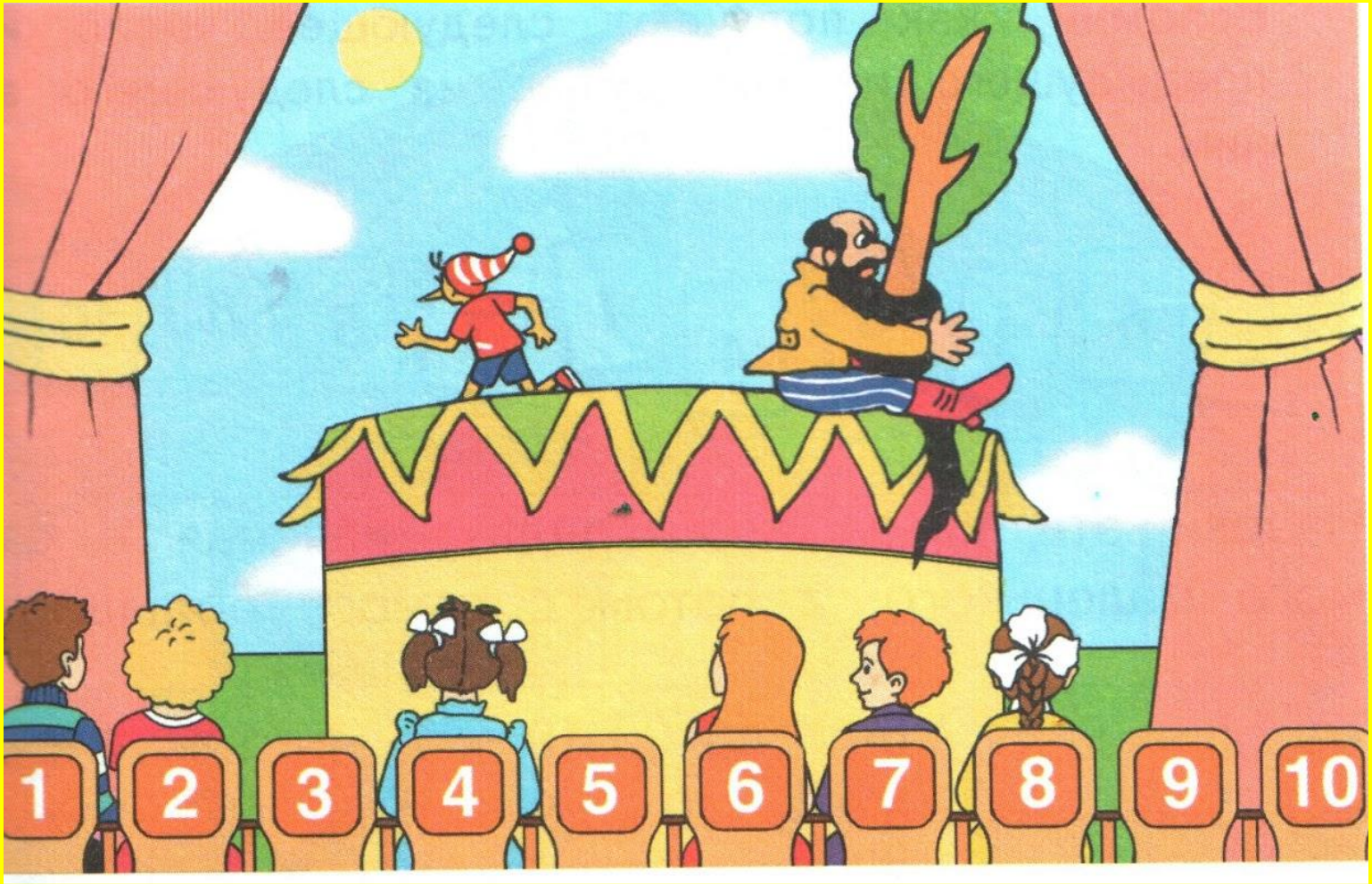

Какие по счёту места свободны, если считать слева направо? А справа налево? Сколько всего свободных мест?

Сколько птиц?

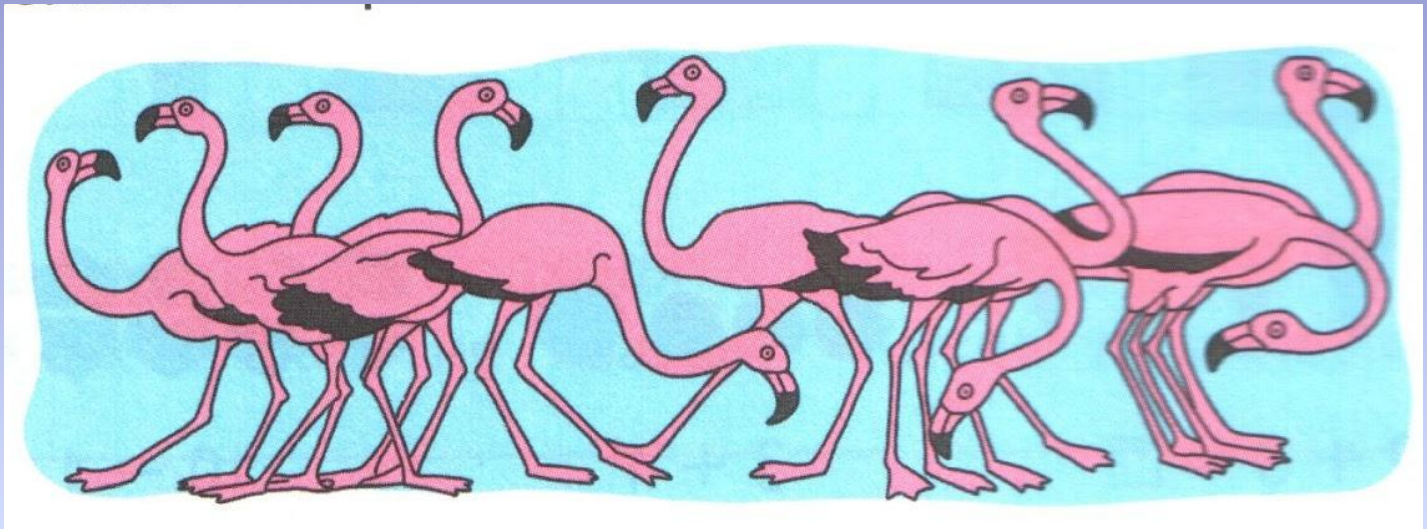

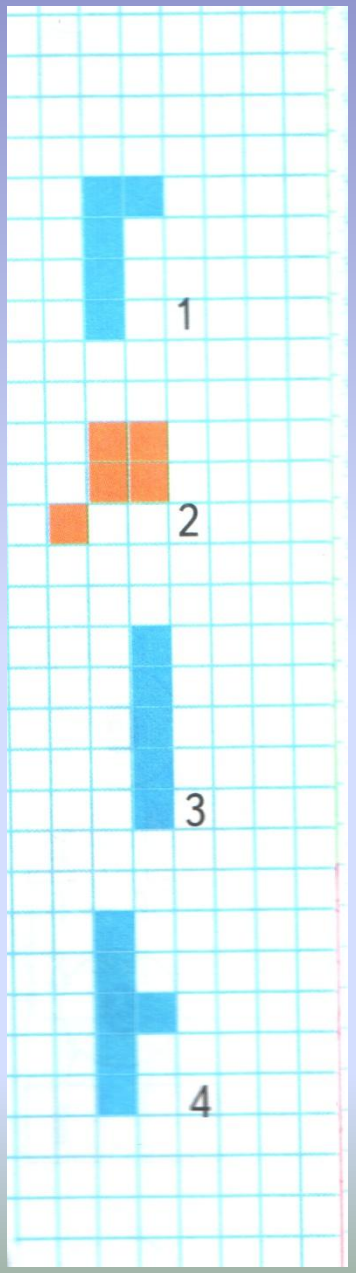

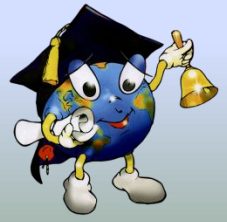

Сравни фигуры.
Какую фигуру можно назвать лишней?

РАБОТА В ТЕТРАДИ

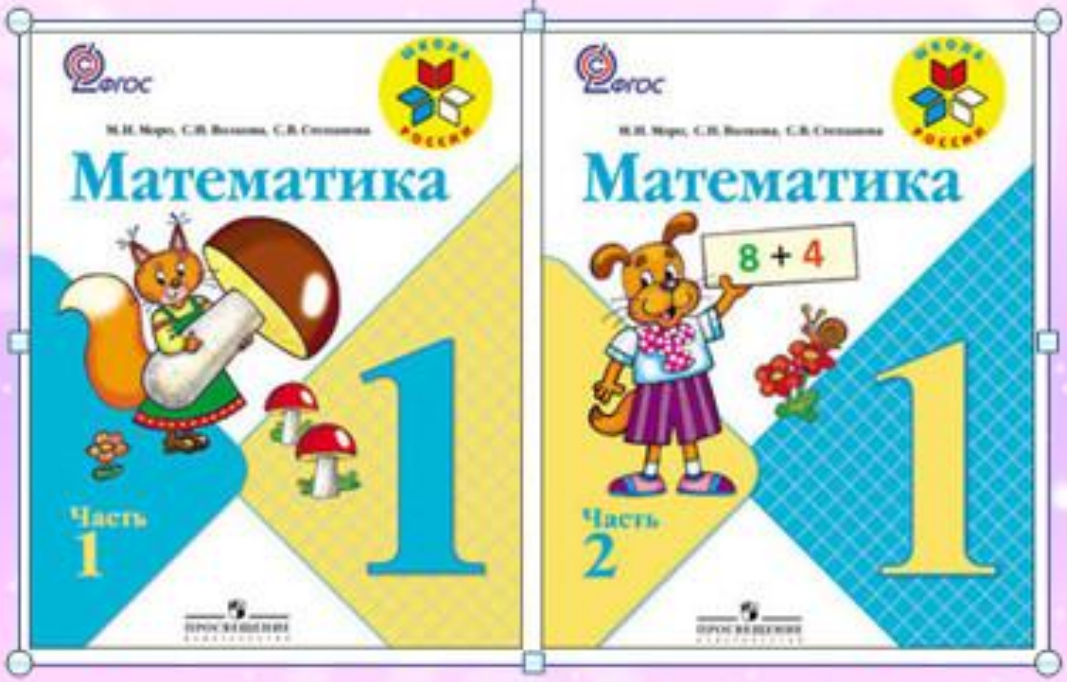

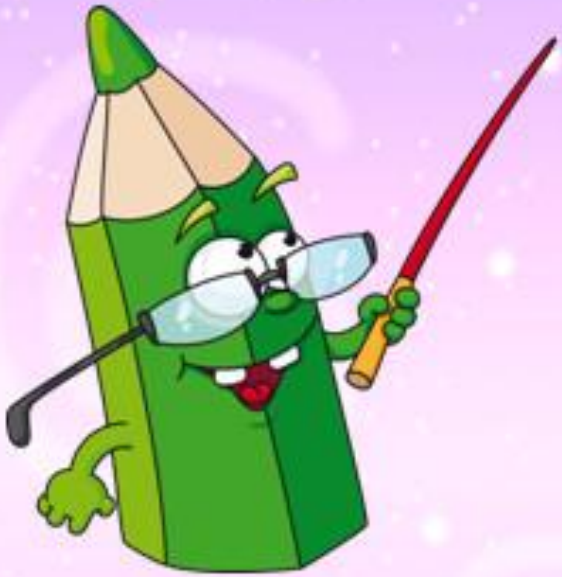

Стр. 23

1 2 3 4 5 6 7 8 9 10

8 9 7 5 6 4 3 2

Если на карточке пример с ответом 3, раскрась её красным цветом, если 2 — синим.

4 − 2	4 − 1	1 + 1	2 + 1
1 + 2	5 − 3	5 − 2	3 − 1

1 0

1 0, 1 0, 1 0, 1 0, 1 0,

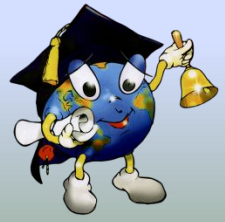

1, 2, 3, 4, , 6, , 8, 9, .

8 7 3 6 2 4 5 9

Обведи и раскрась на каждой строке столько фигур, сколько указано цифрой.

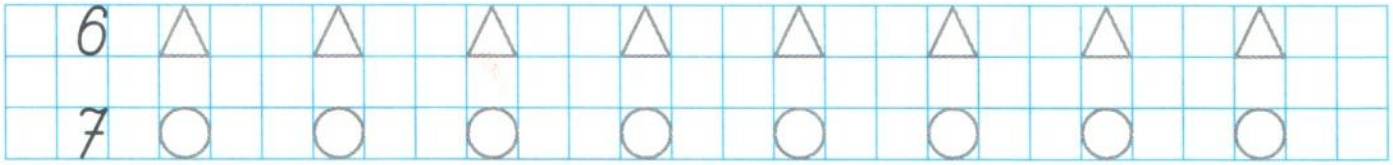

Какие числа закрыты карточками? Запиши.

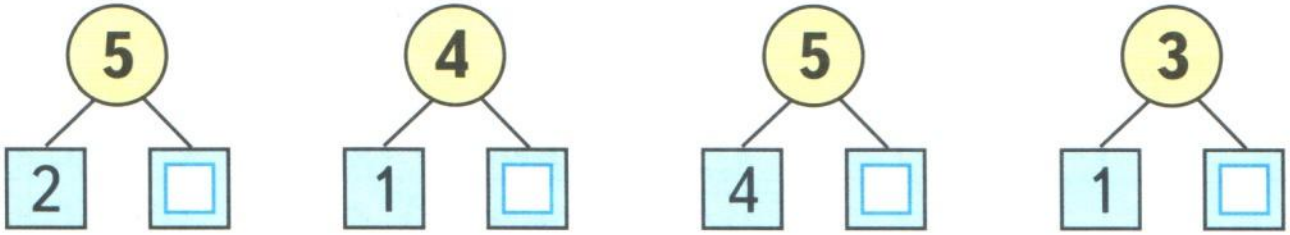

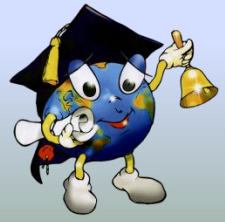

конец

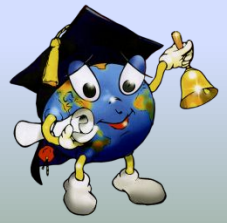