ЛИСТ № 1 ОТВЕТЫ НА ВОПРОСЫ

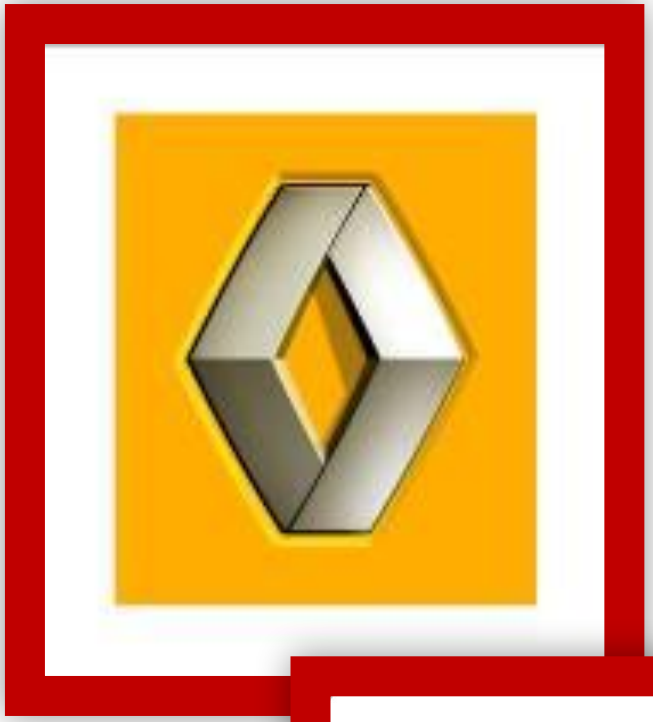

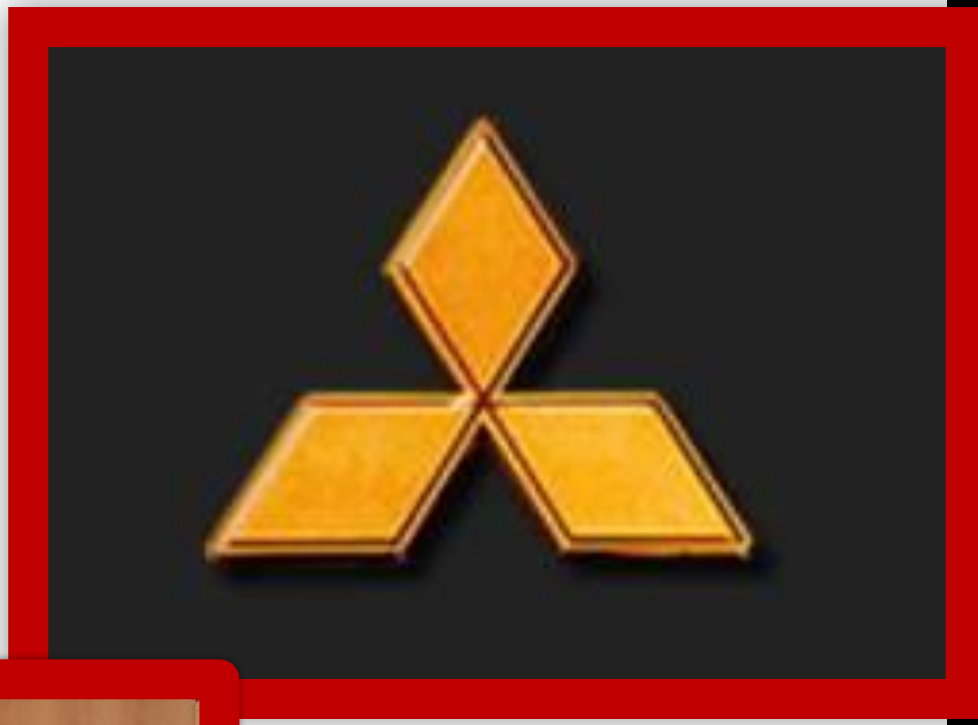

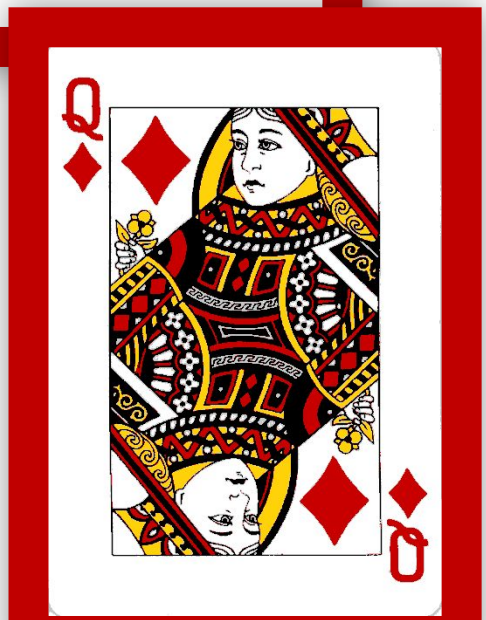

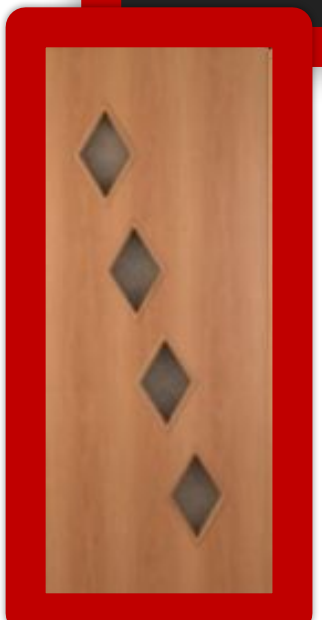

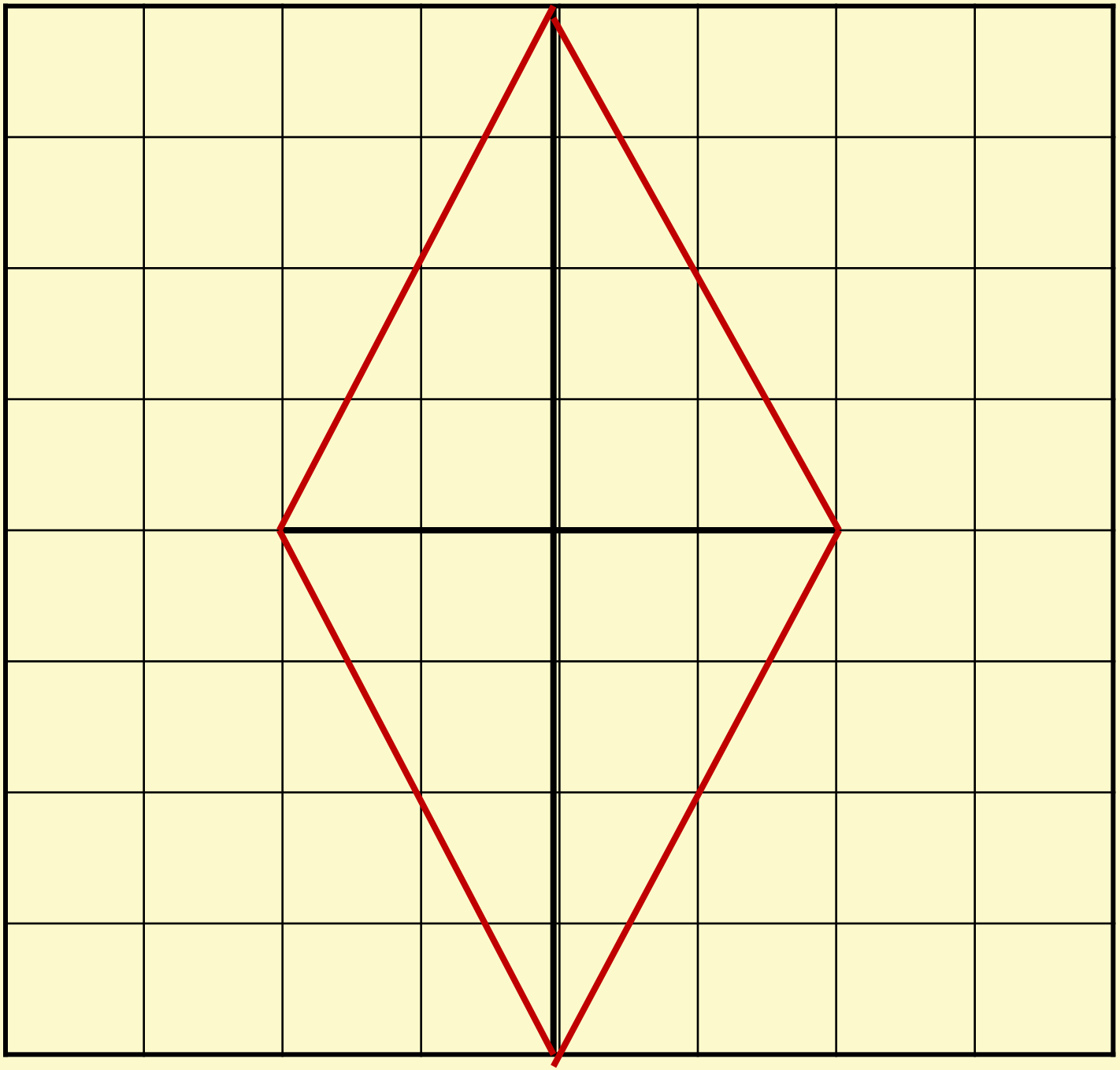

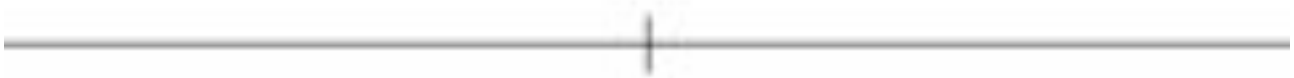

№ п/п	ВОПРОС	ДА	НЕТ
1	Является ли прямоугольником параллелограмм, у которого есть прямой угол?	V	
2	Верно ли, что каждый прямоугольник является параллелограммом?	V	
3	Верно ли, что каждый параллелограмм является прямоугольником?		V
4	Диагонали параллелограмма равны 3 и 5 дм. Является ли этот параллелограмм прямоугольником?		V
5	Диагонали четырехугольника равны. Обязательно ли этот четырехугольник прямоугольник?		V

СКАЗКА

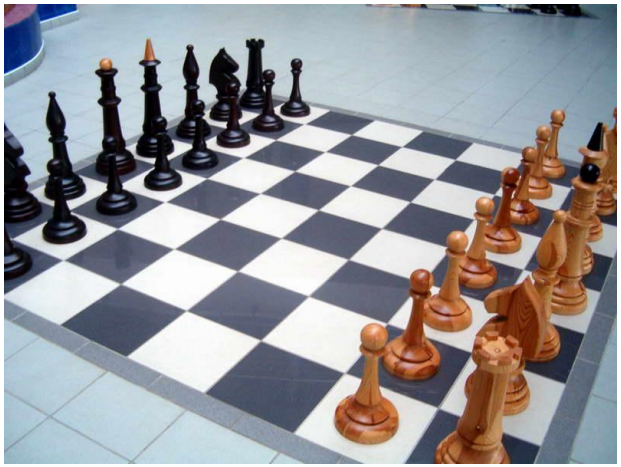

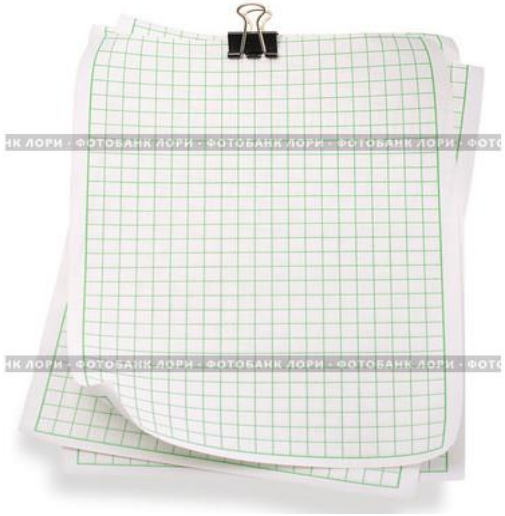

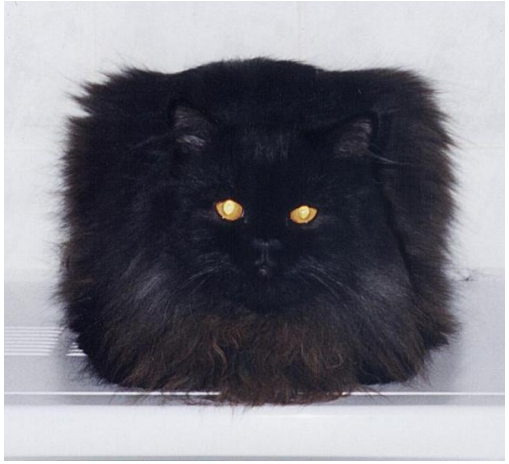

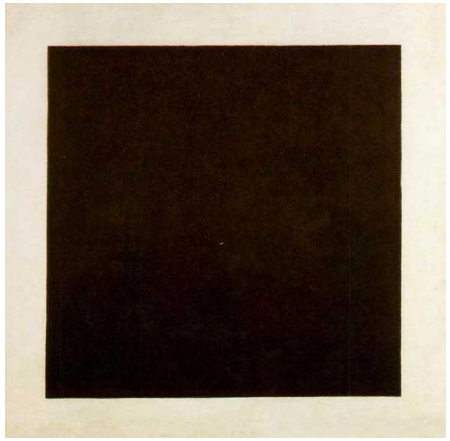

КВАДРАТЫ НАХОДЯТ НАС ВЕЗДЕ.
А ИНОГДА ДАЖЕ ТАМ, ГДЕ МЫ СОВСЕМ НЕ ОЖИДАЕМ ИХ УВИДЕТЬ...

Дополните условие и решите задачу:

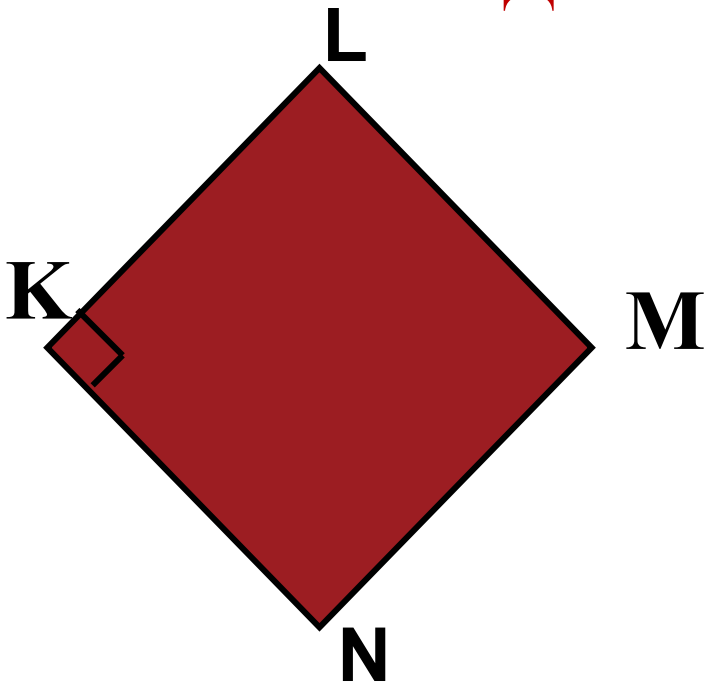

Дано: KLMN – ромб.

___?___

Докажите: KLMN– квадрат.

Какое из утверждений неверное:

1) квадрат является одновременно параллелограммом и прямоугольником;

2) угол между стороной и диагональю квадрата равен 45˚;

3) существует квадрат, который не является ромбом;

4) диагонали квадрата взаимно перпендикулярны.

Задача 2.

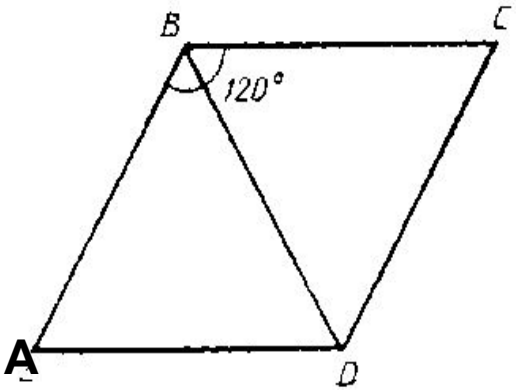

Найдите периметр ромба ABCD изображённого на рисунке, если $\angle B = 120^0$, а диагональ BD = 15 см,

Домашняя работа

1. пункт 47, выучить свойства ромба и квадрата.

2. №406, 408