УМК «Школа России»

Урок 23

Многоугольник

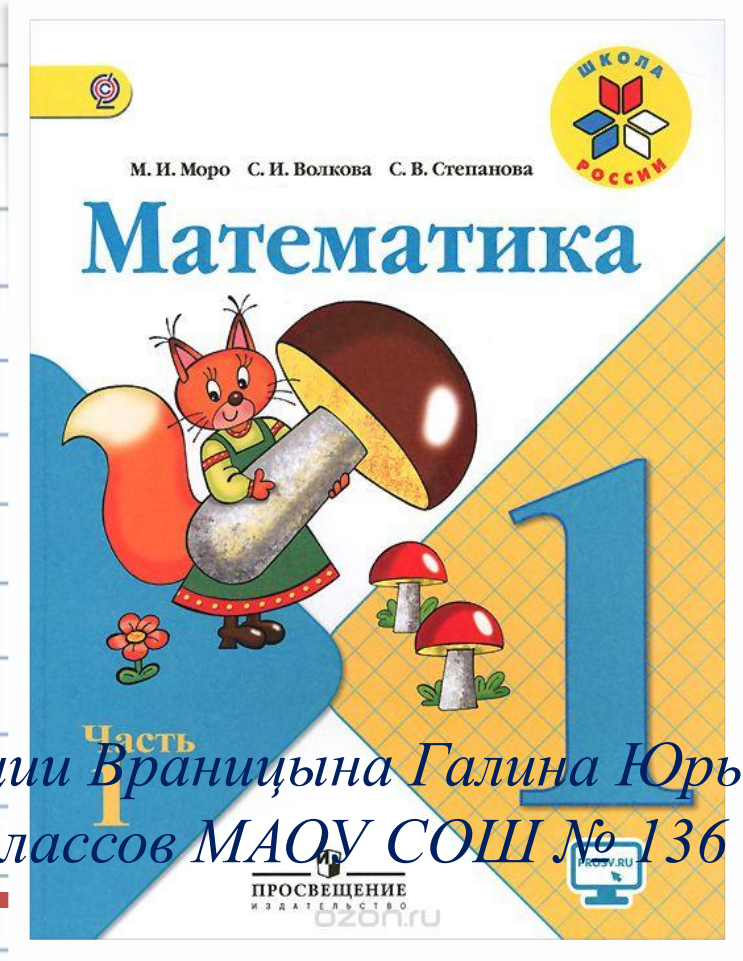

Автор презентации Вранщына Галина Юрьевна,
учитель начальных классов МАОУ СОШ № 136 г. Перми

Цель урока:

познакомить с понятиями «многоугольник» и названиями многоугольников

научить различать, называть многоугольники, строить многоугольники

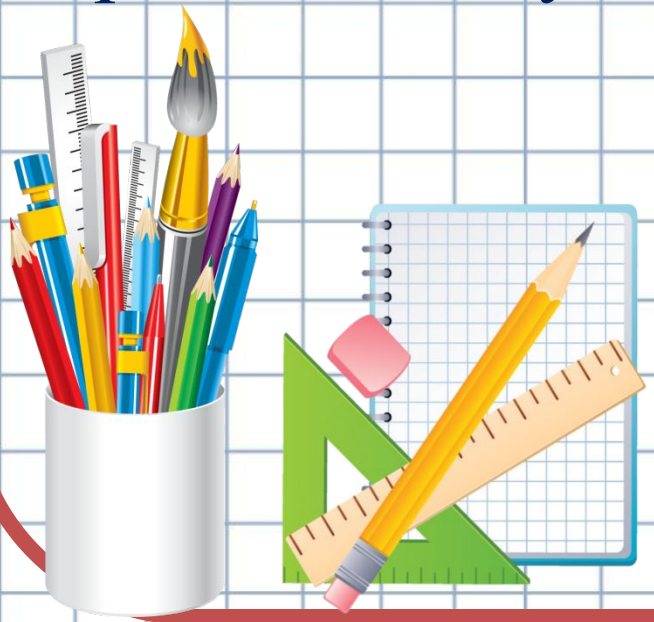

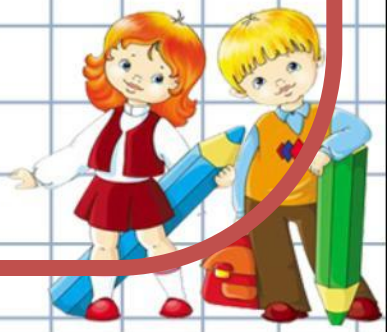

Устный счет

Назовите:

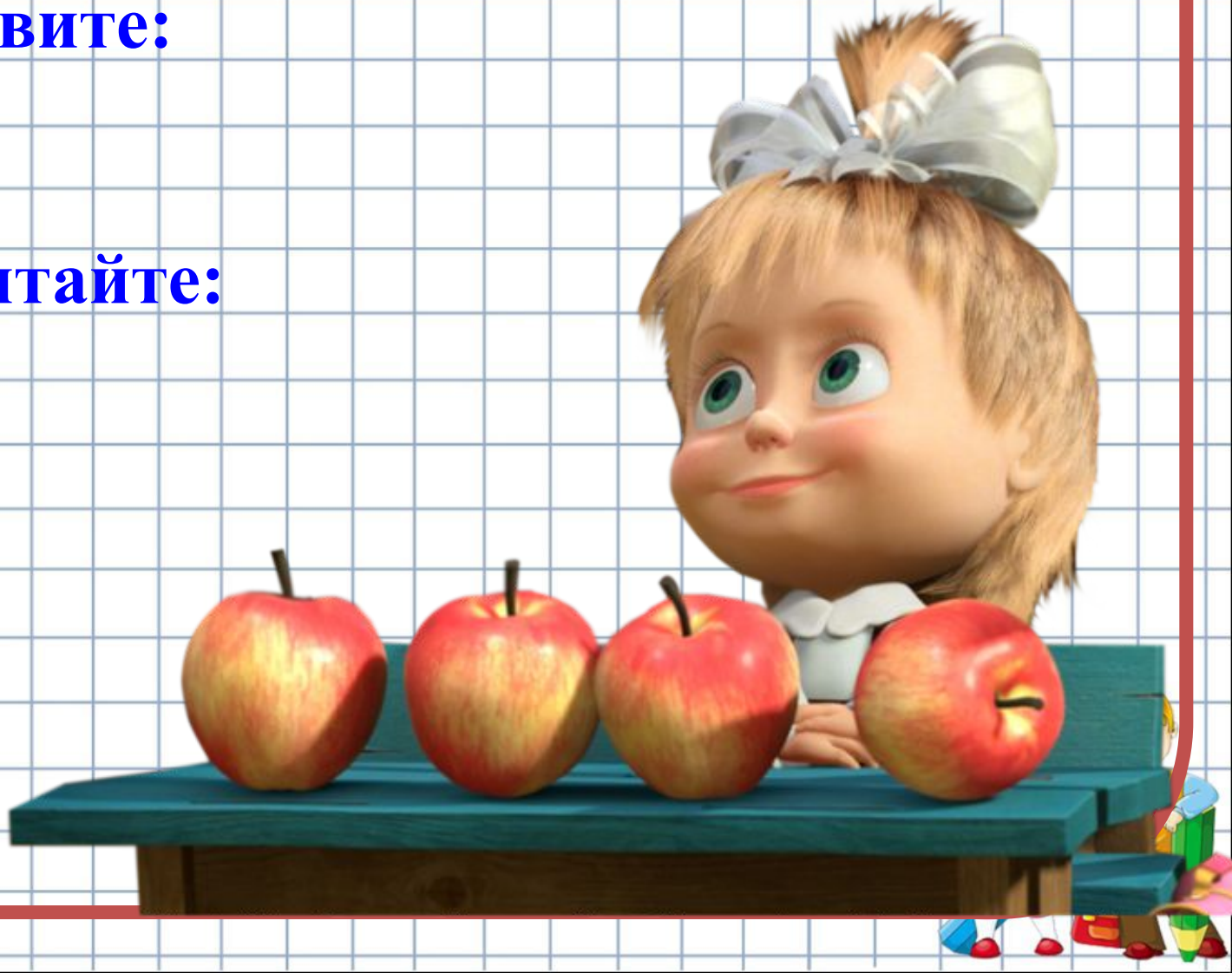

Сочитайте:

Составьте

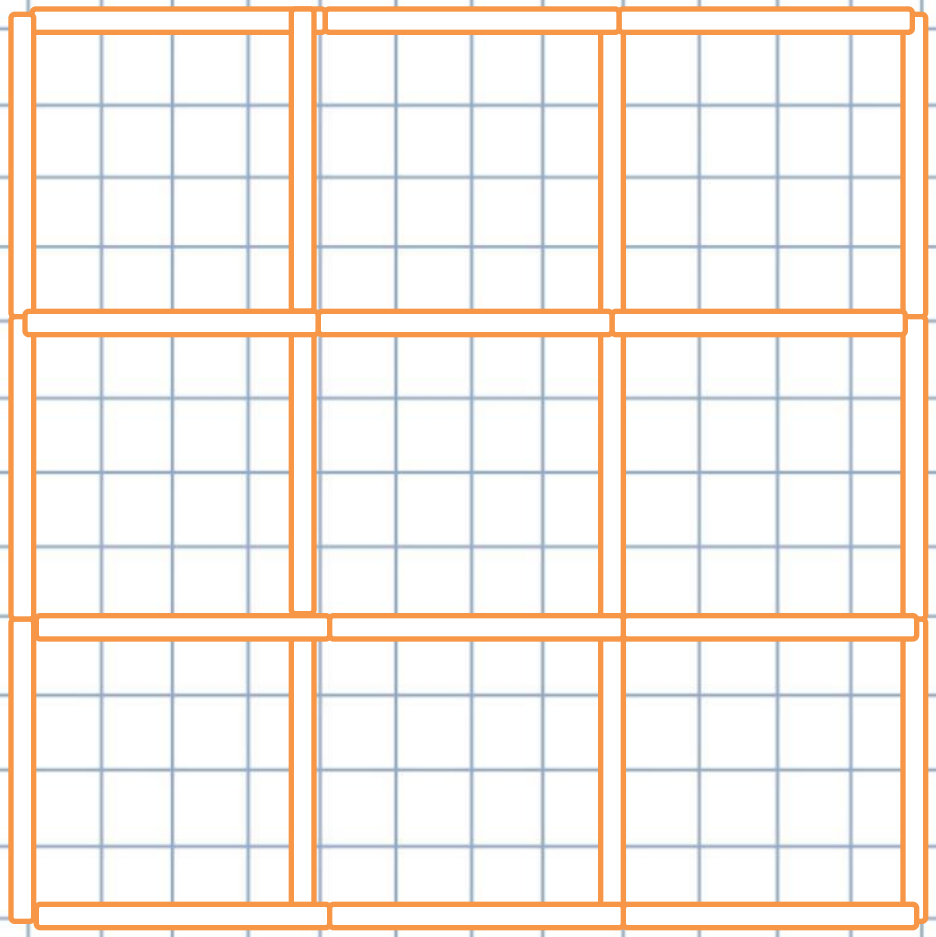

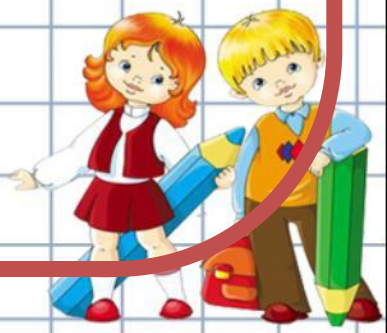

такую же фигуру

Составьте

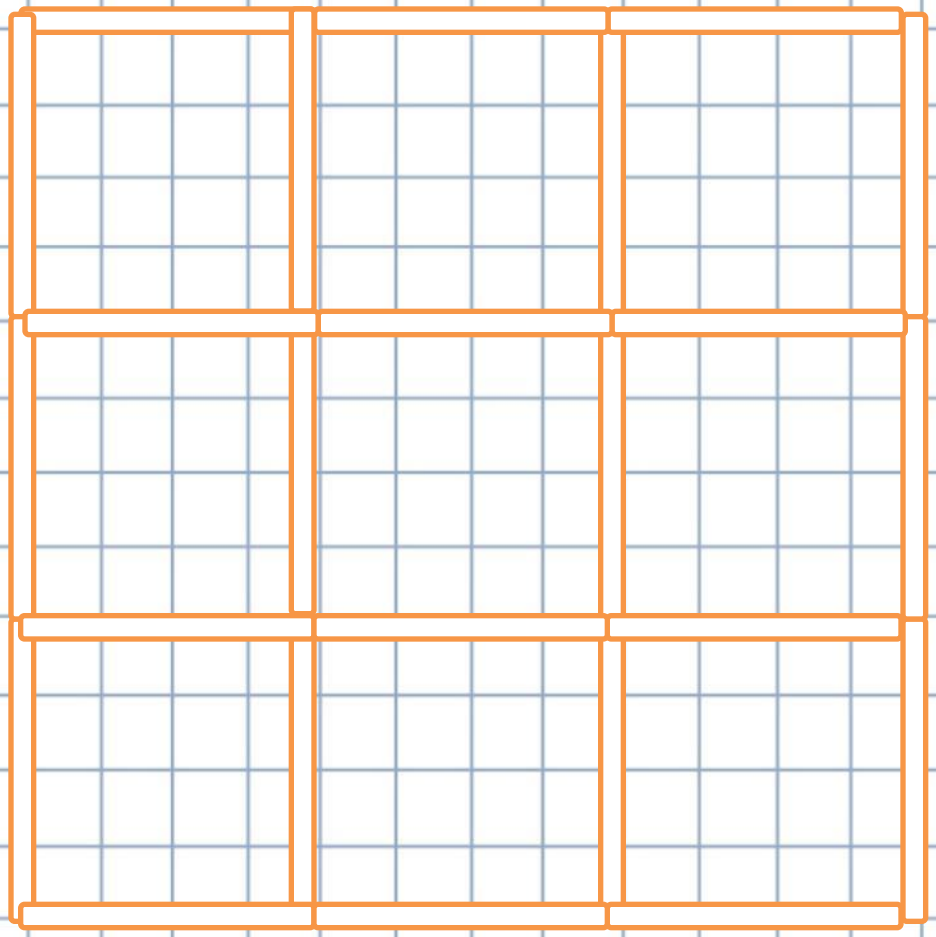

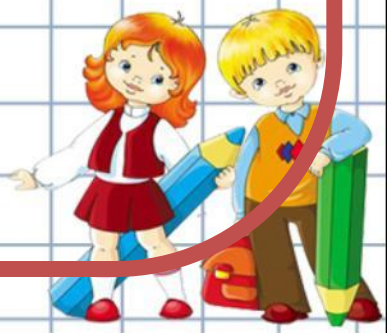

Уберите 5 палочек так, чтобы квадратов стало 6

Задачи в стихах

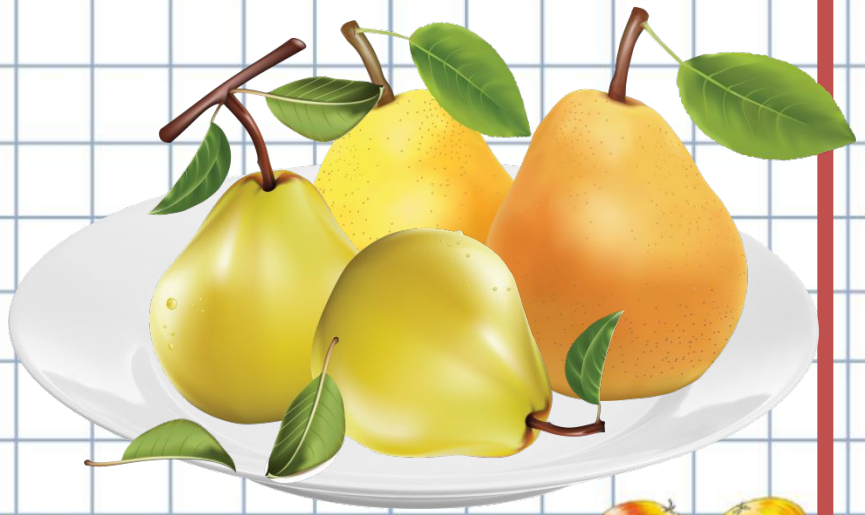

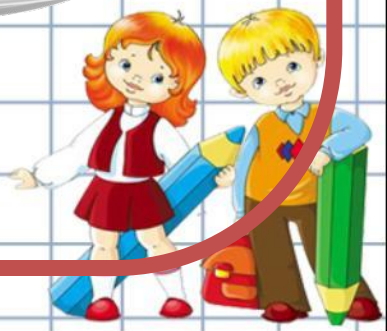

На блюдце у Андрюши

Четыре жёлтых груши.

Есть мальчик захотел,

Одну он грушу съел.

Теперь считайте груши

На блюдце у Андрюши.

Задачи в стихах

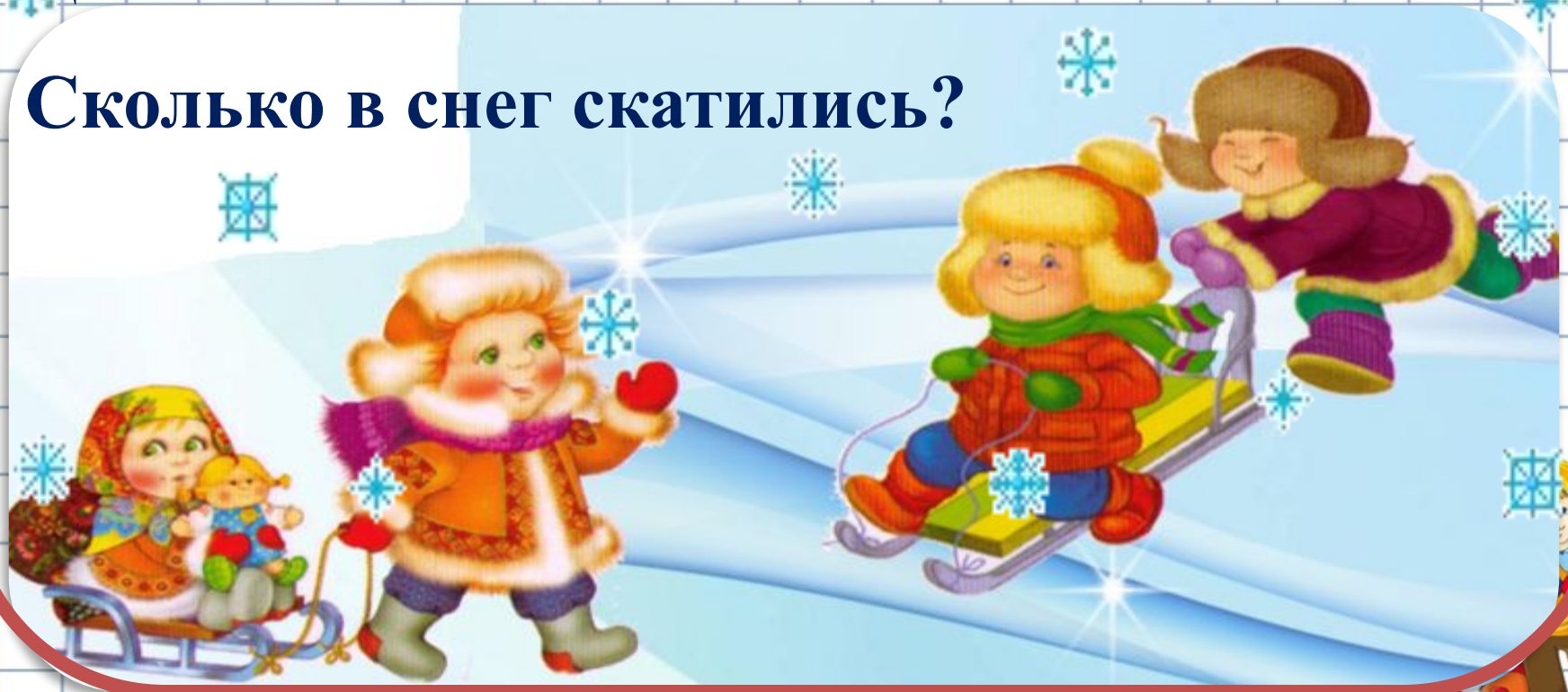

Как-то четверо ребят

С горки покатились.

Двое в саночках сидят.

Сколько в снег скатились?

Задачи в стихах

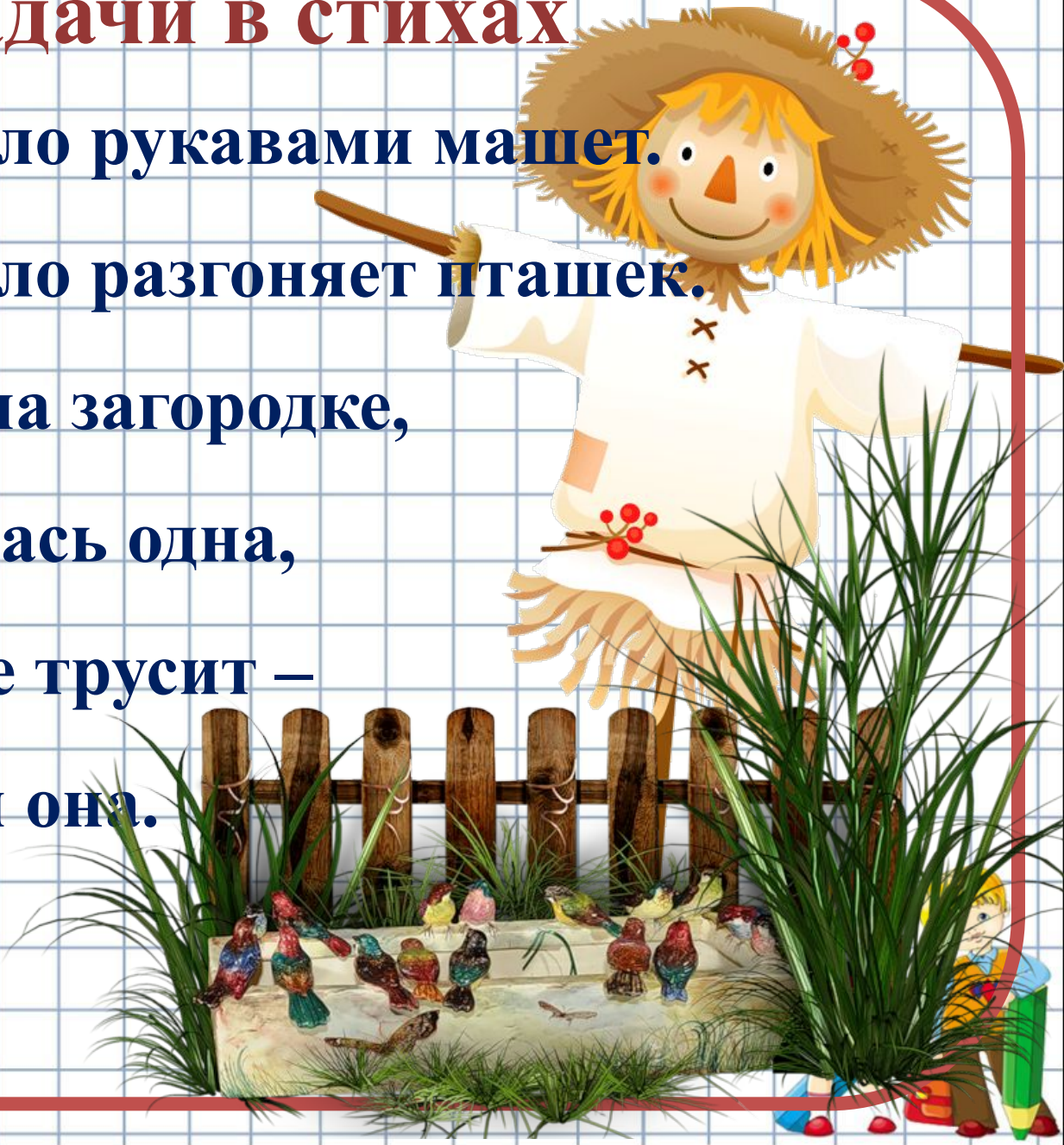

В огороде пугало рукавами машет.

В огороде пугало разгоняет пташек.

Три спаслись на загородке,

В небеса взвилась одна,

А последняя не трусит –

Очень храбрая она.

Задачи в стихах

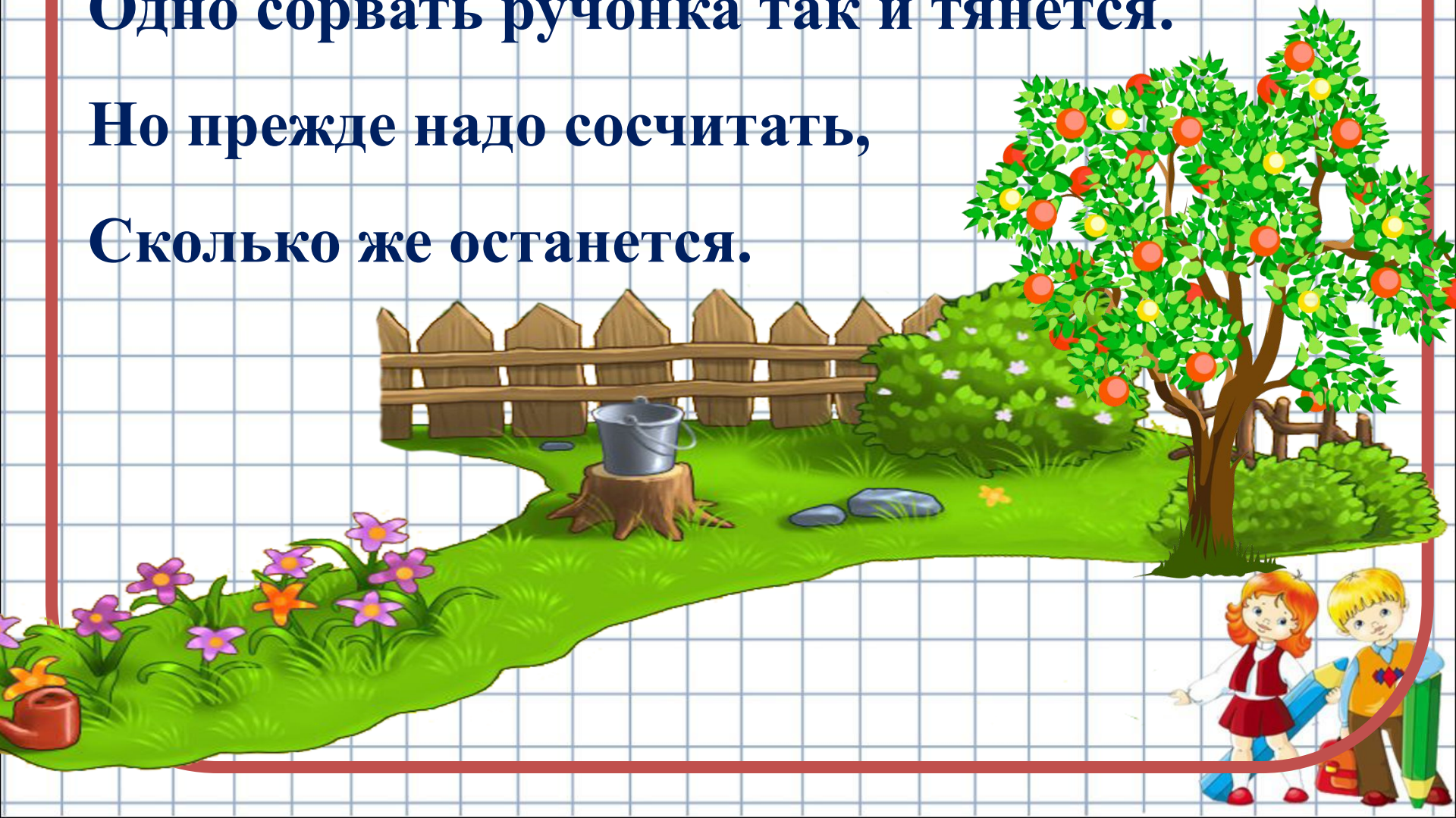

На дереве три яблока,

Одно сорвать ручонка так и тянется.

Но прежде надо сосчитать,

Сколько же останется.

Что изображено на рисунках?

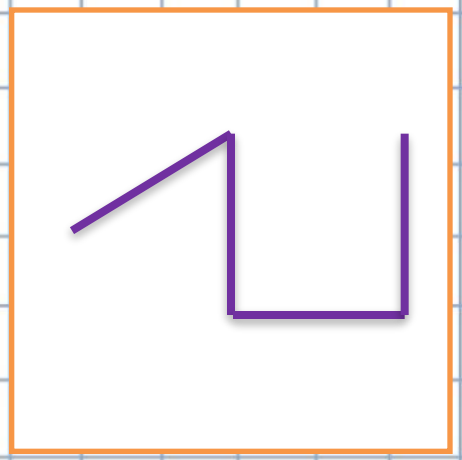

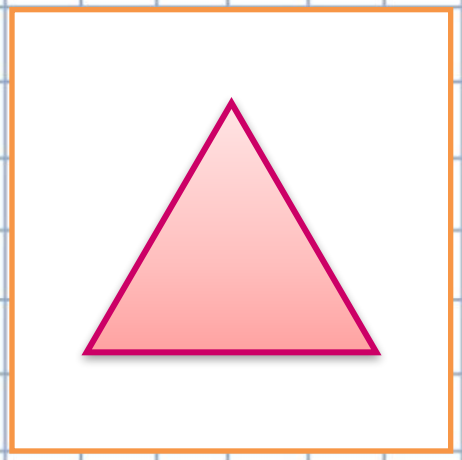

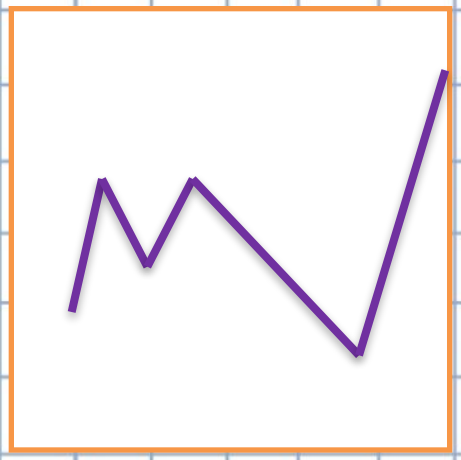

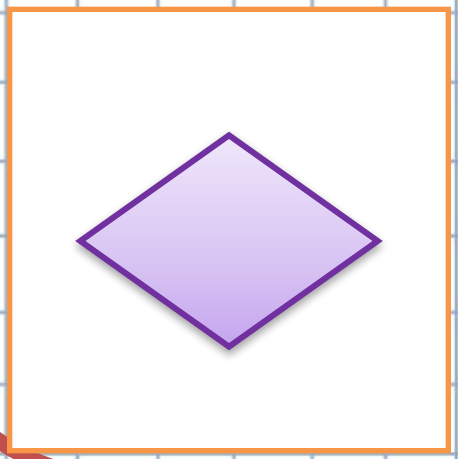

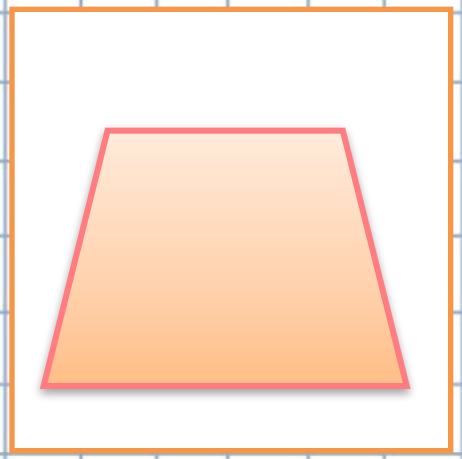

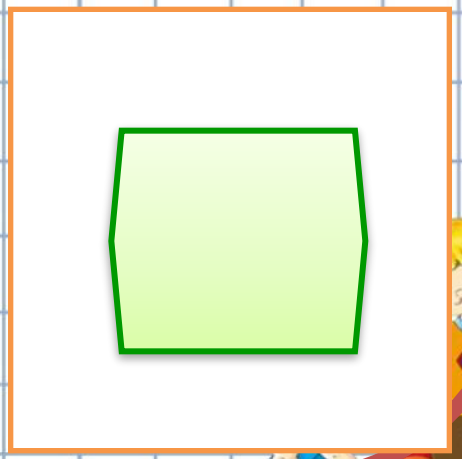

Чем различаются фигуры?

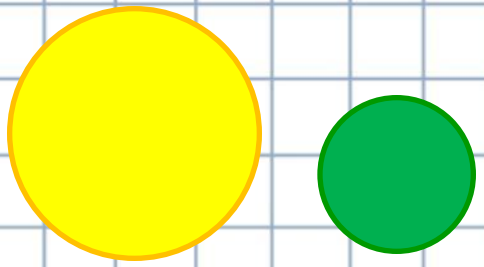

круги

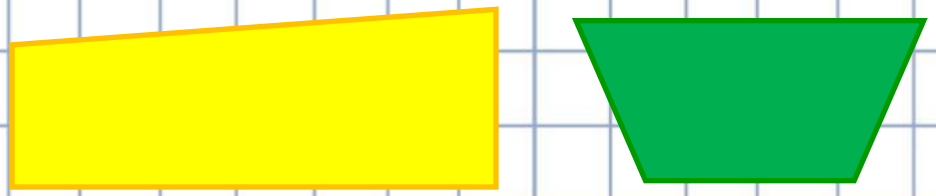

многоугольники

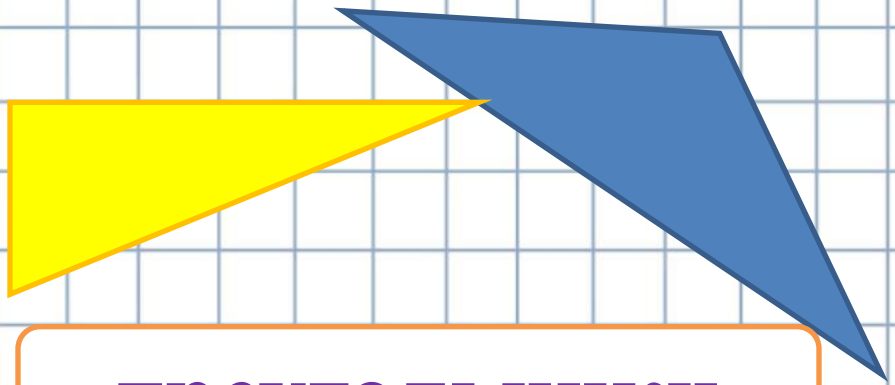

треугольники

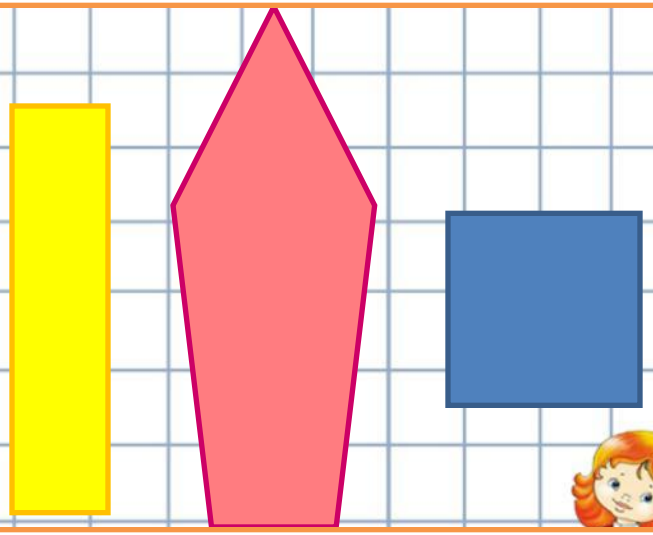

четырёхугольники

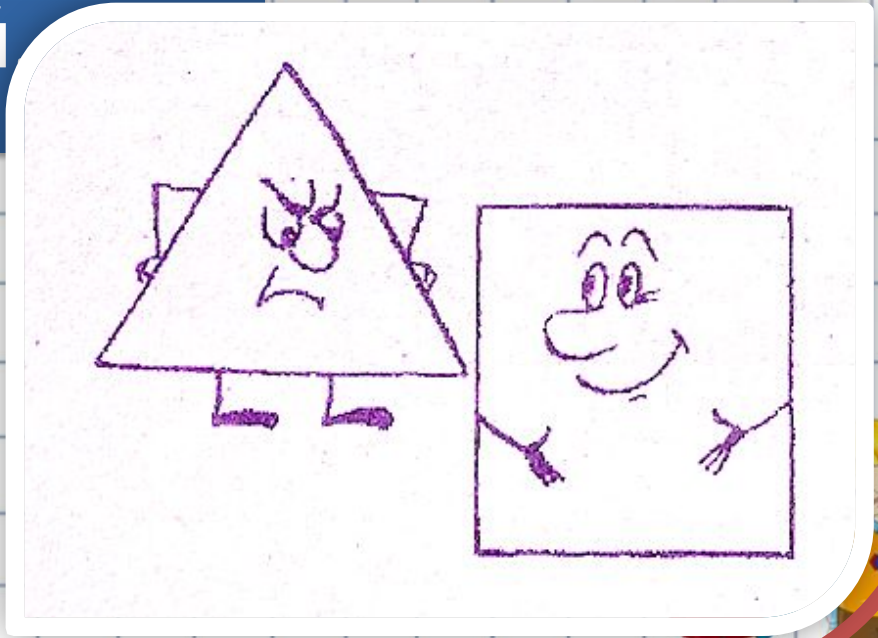

Жили – были два брата –
Треугольник с квадратом
Старший – квадратный,
Добродушный и приятный.
Младший – треугольный,
Вечно недовольный.

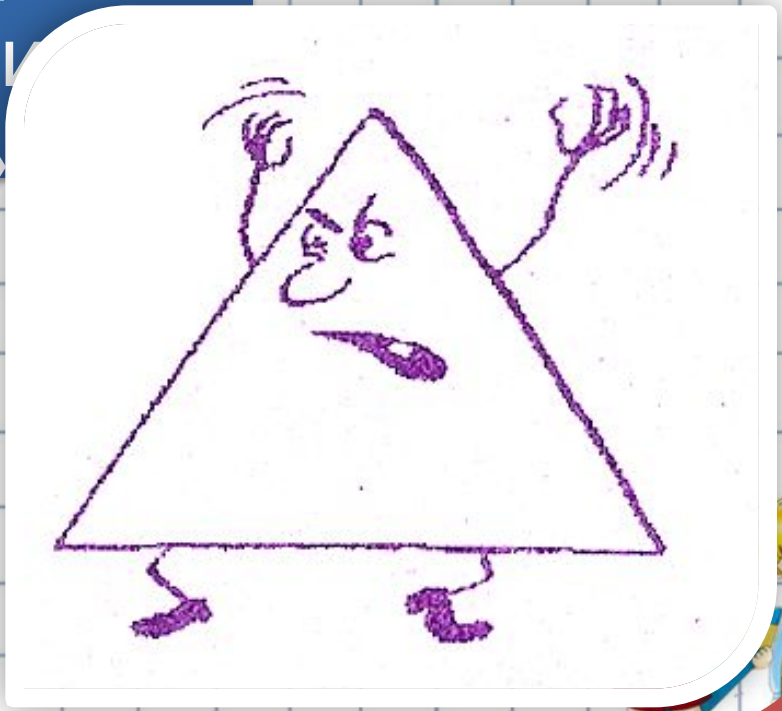

Стал расспрашивать квадрат:
«Почему ты злишься, брат?»

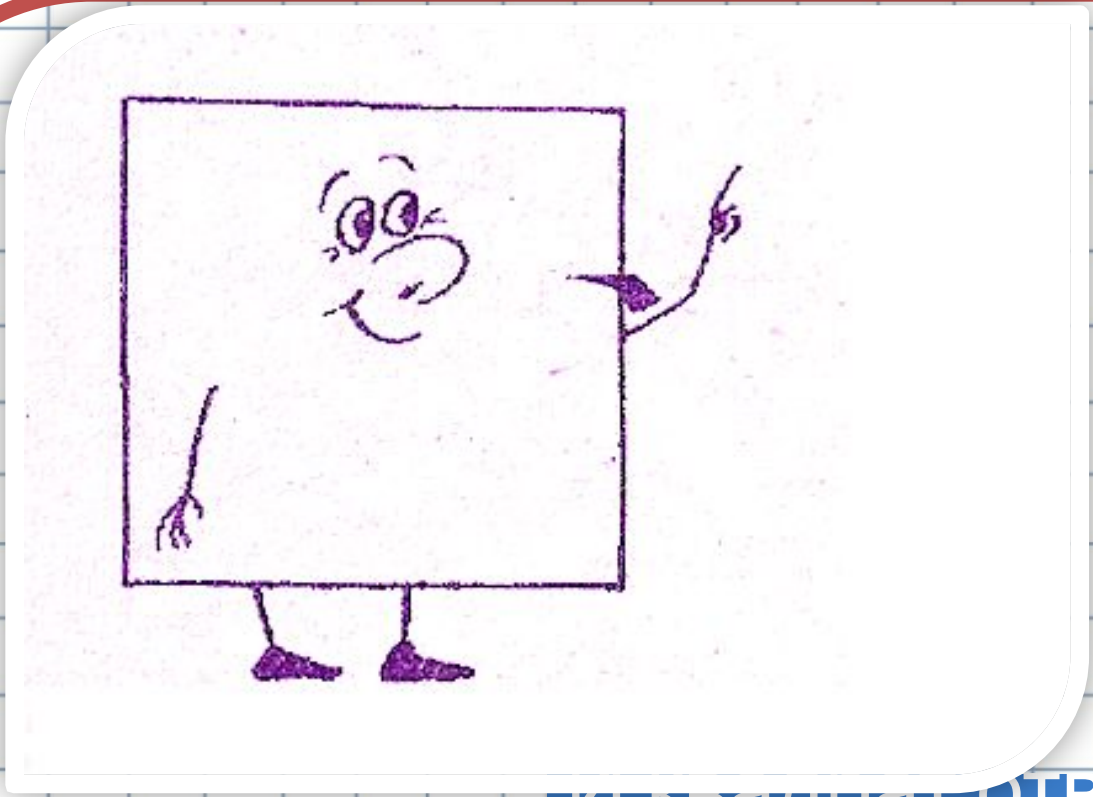

Тот кричит ему: «Смотри,
Ты полней меня и шире,
У меня углов лишь три,
У тебя же их четыре.»

И квадрат ответил: «Брат!
Я же старше, я – квадрат»
И сказал ещё нежней:
«Неизвестно – кто
нужней!»

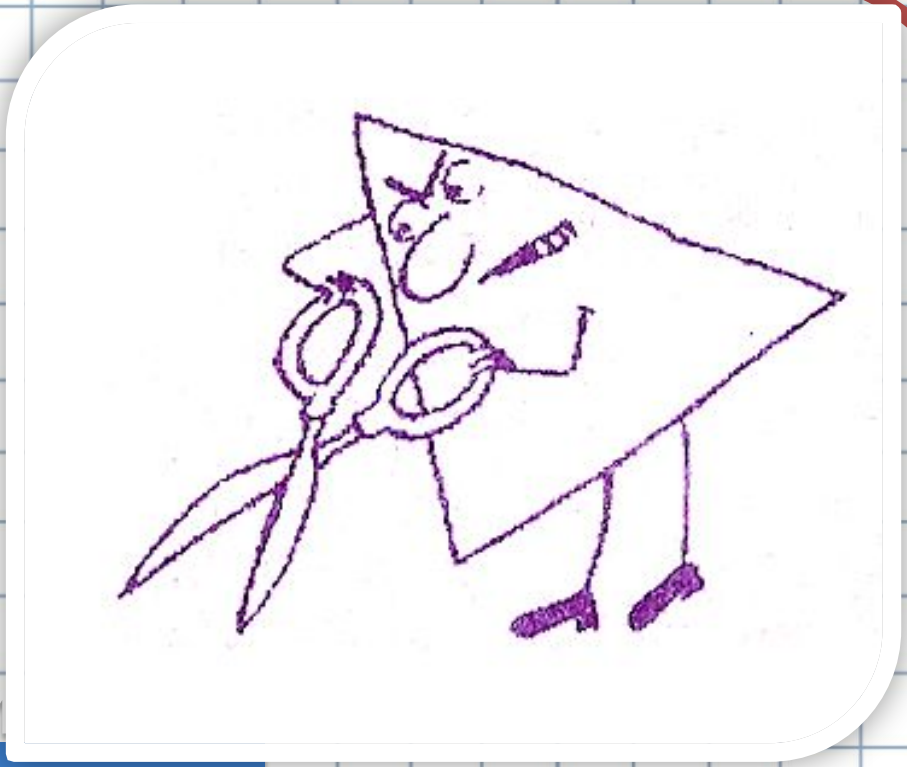

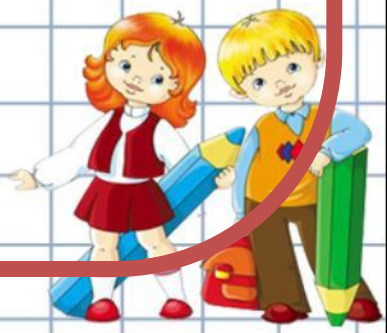

Но настала ночь, и

брату

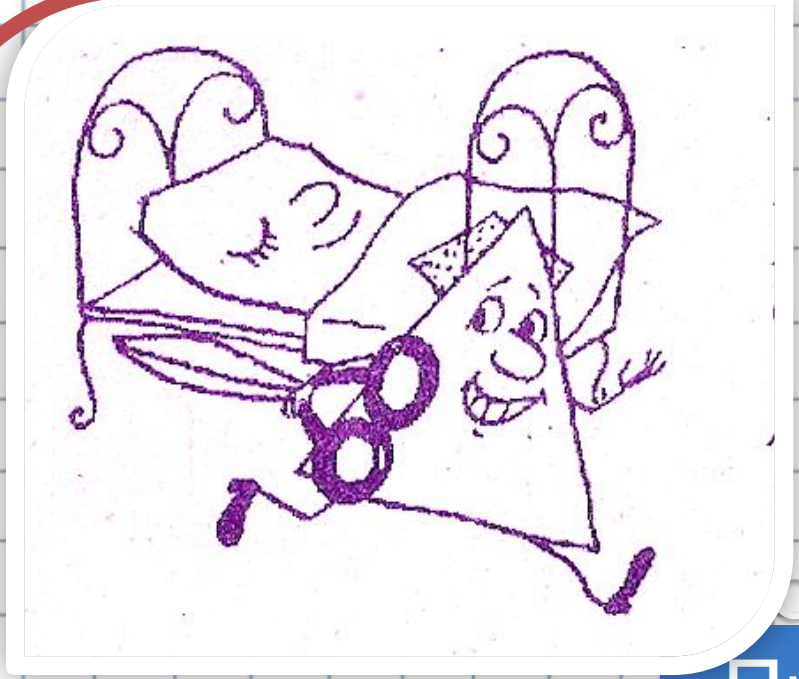

Натыкаясь на столы,
Младший лезет
воровато,
Срезать старшему углы.

одя сказал:

«Приятных
Я тебе желаю снов!
Спать ложился – был
Квадратным,
А проснёшься без
углов.

Но на утро младший брат
Страшной месте был не рад.
Поглядел он – нет квадрата,

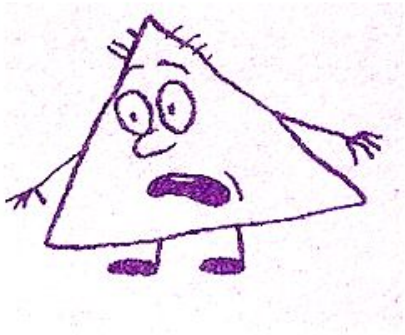

Онемел… Стоял без

Вот так месть!
Теперь у брата
Много маленьких углов!

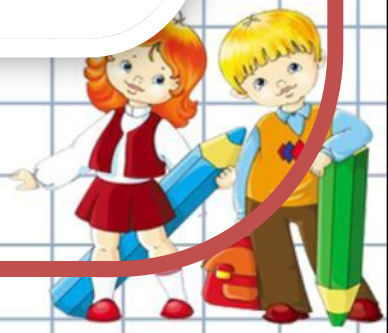

Решите примеры

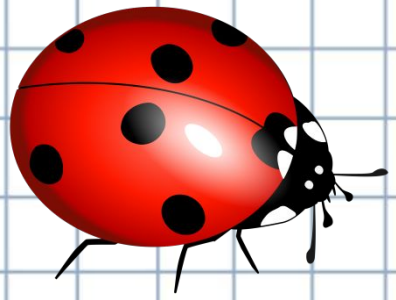

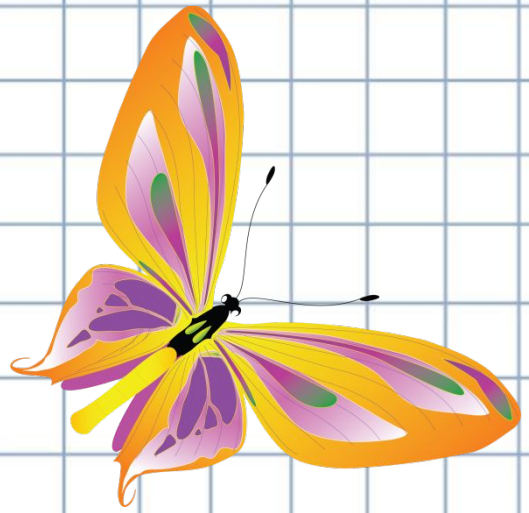

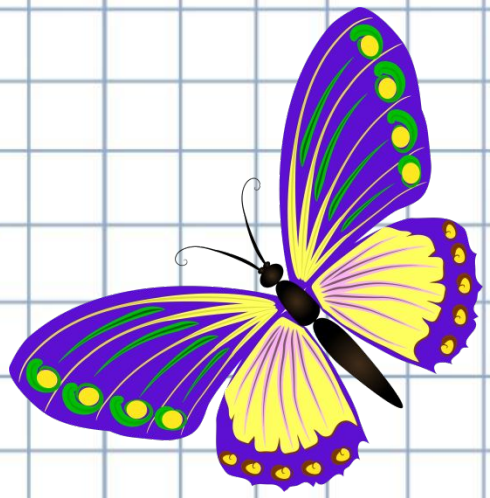

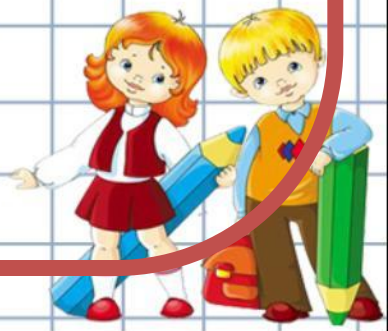

3 + 2 = 5

4 - 1 = 3

4 - 2 = 2

3 - 1 = 2

2 + 2 = 4

4 + 1 = 5

Работа в тетради стр. 20

Сколько? Запиши

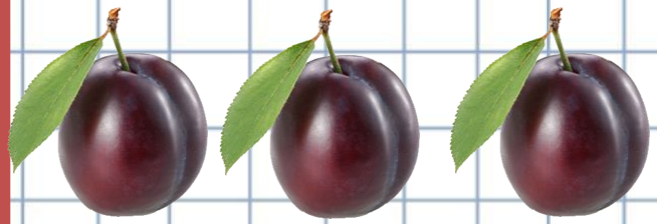

3

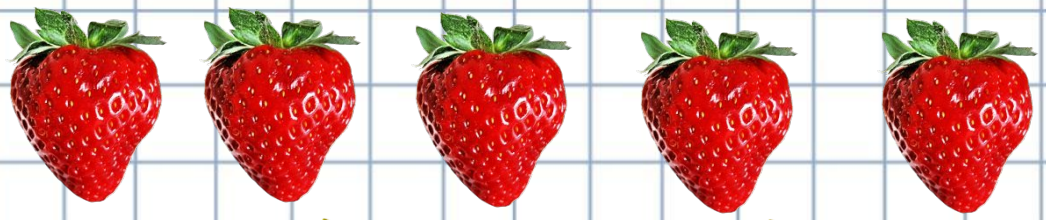

5

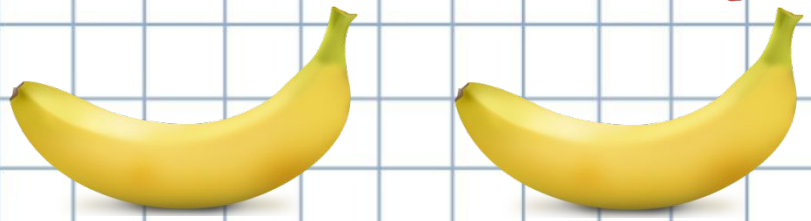

2

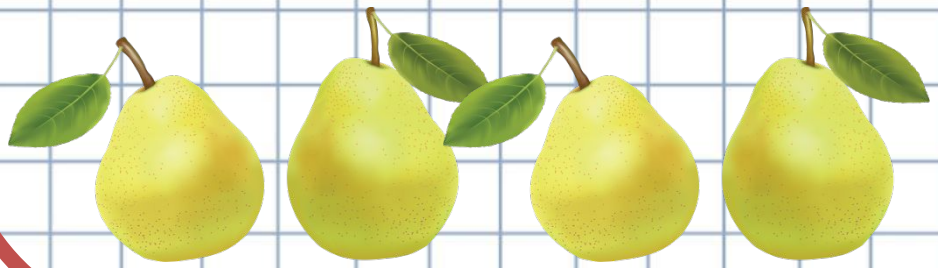

4

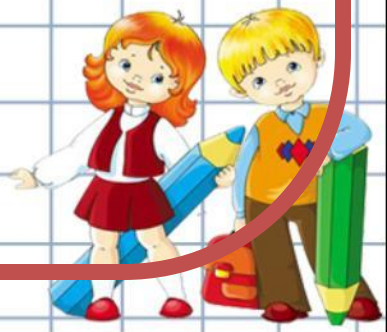

Спасибо !

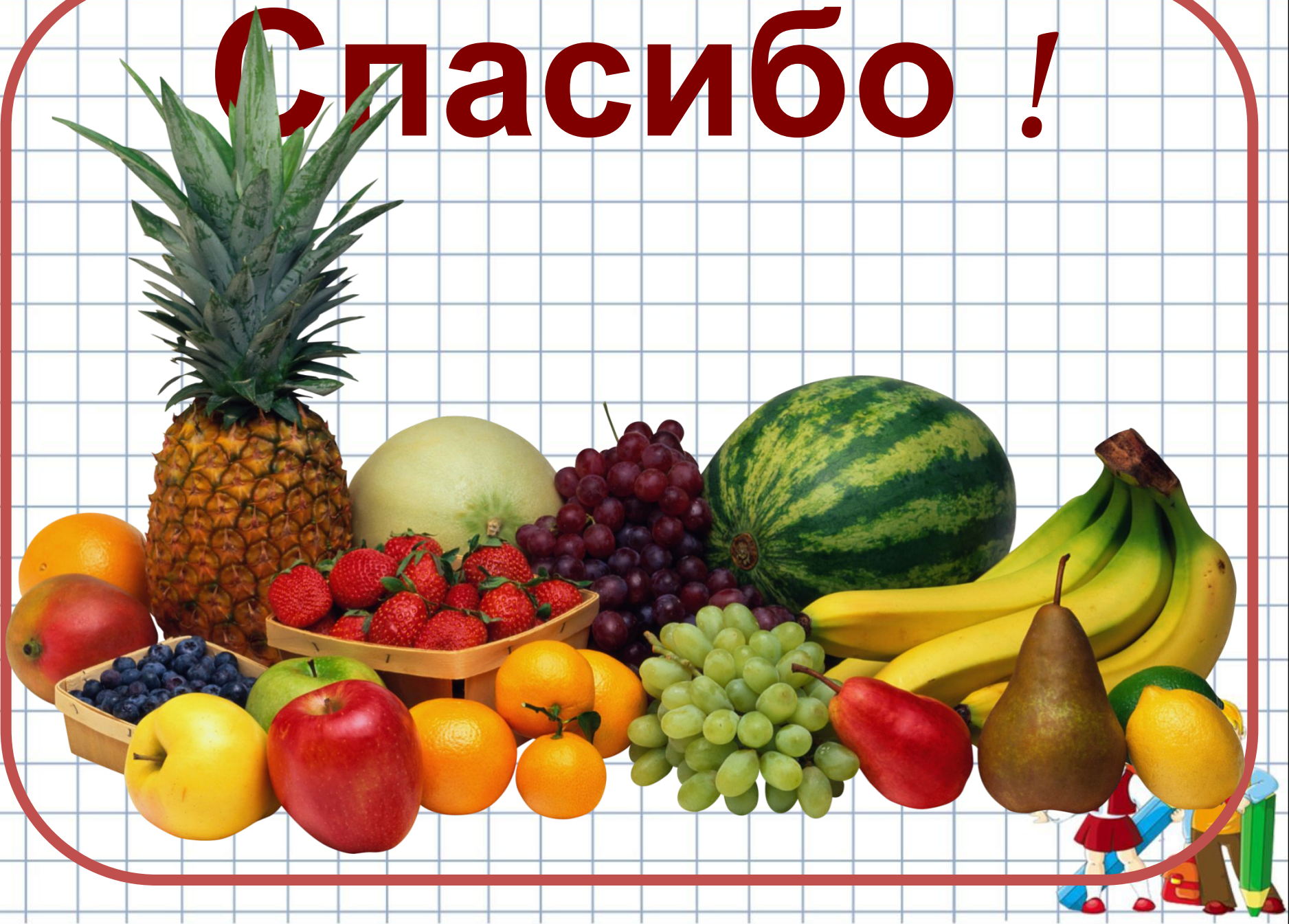