Знание – самое превосходное из владений. Все стремятся к нему, само же оно не приходит.
Ал-Бируни

Назовите фигуры на рисунках

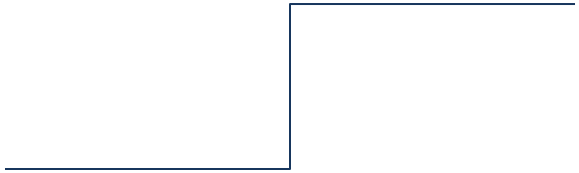

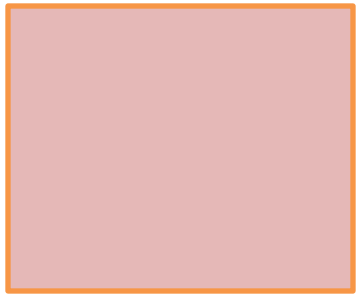

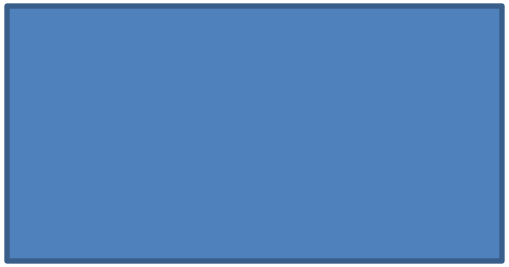

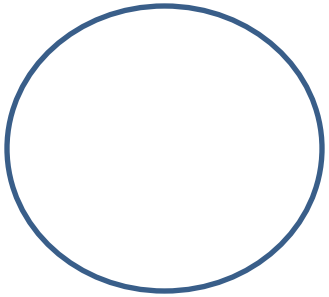

Окружнось и круг

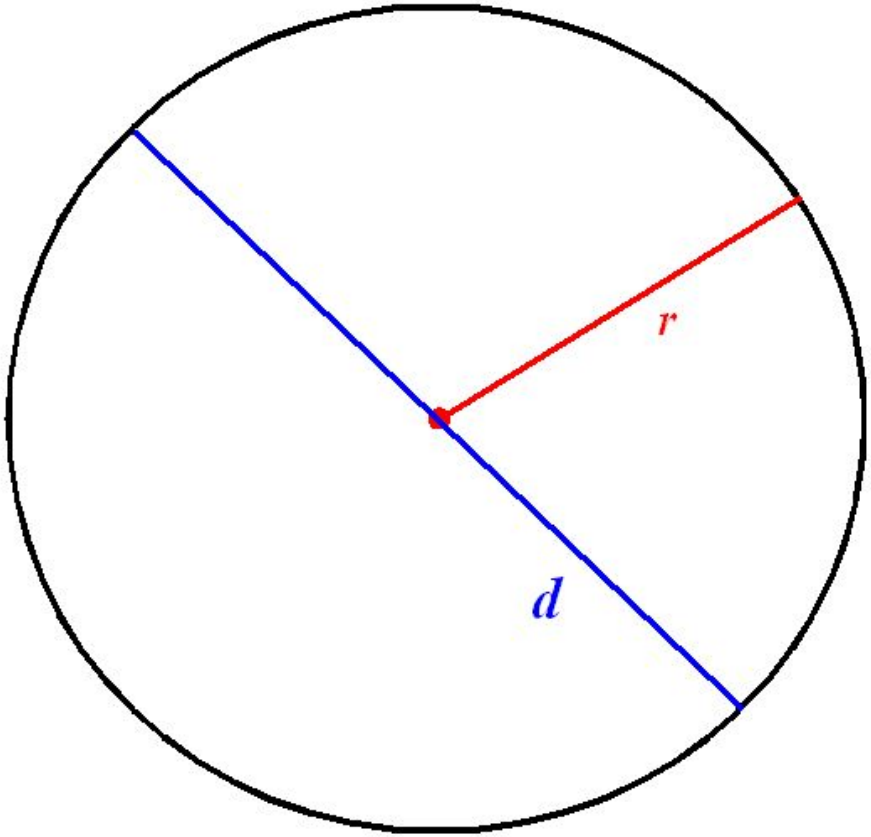
r
d

У405.

ОКРУЖНОСТЬ

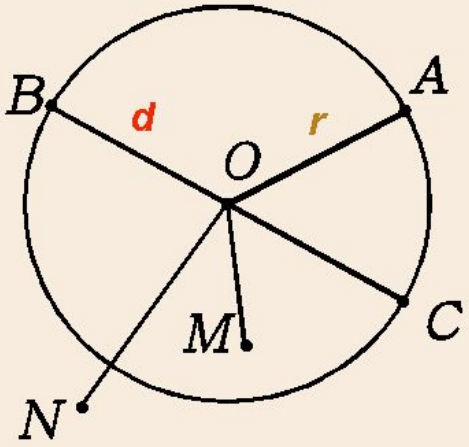

КРУГ

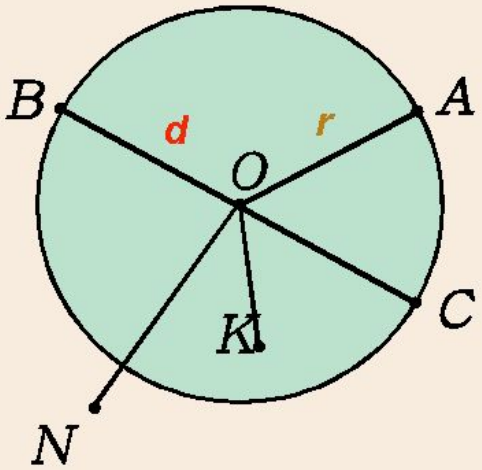

O – центр

OA = r – радиус

BC = d – диаметр

$$r = d : 2$$

$$d = r \cdot 2$$

КРУГИ

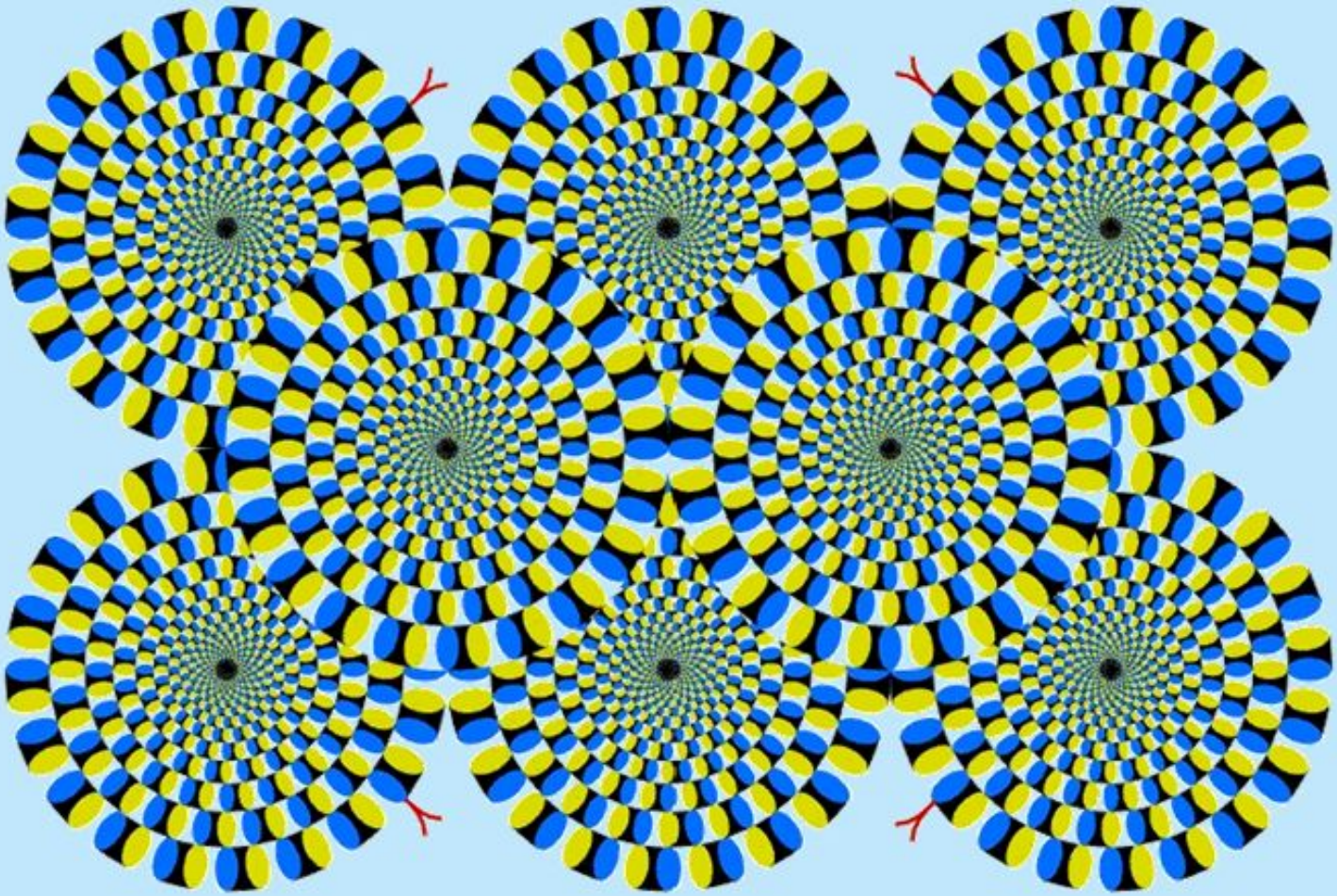

ДВИЖЕНИЕ КОЛЕЦ

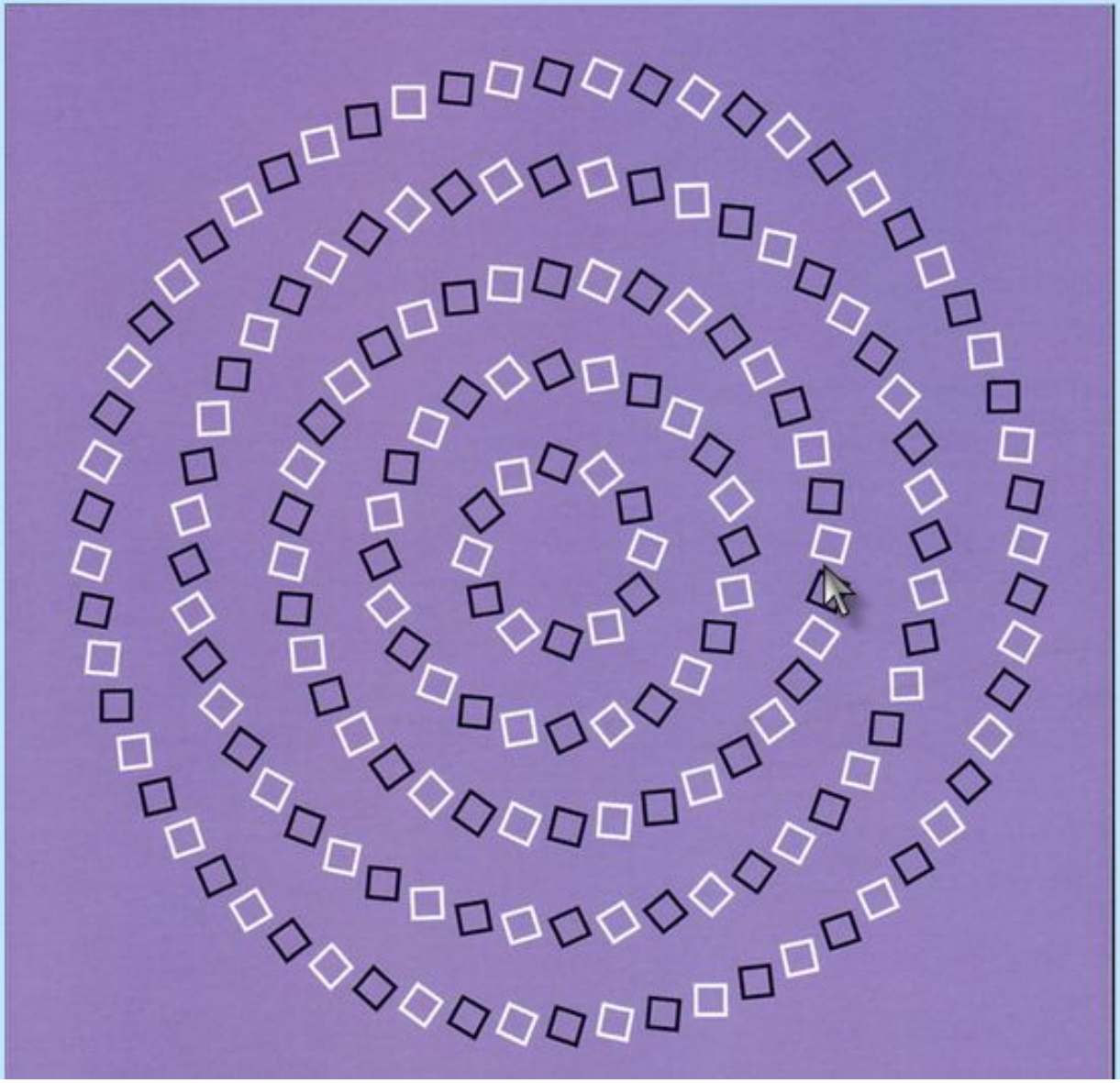

СПИРАЛЬ ИЛИ ОКРУЖНОСТИ?

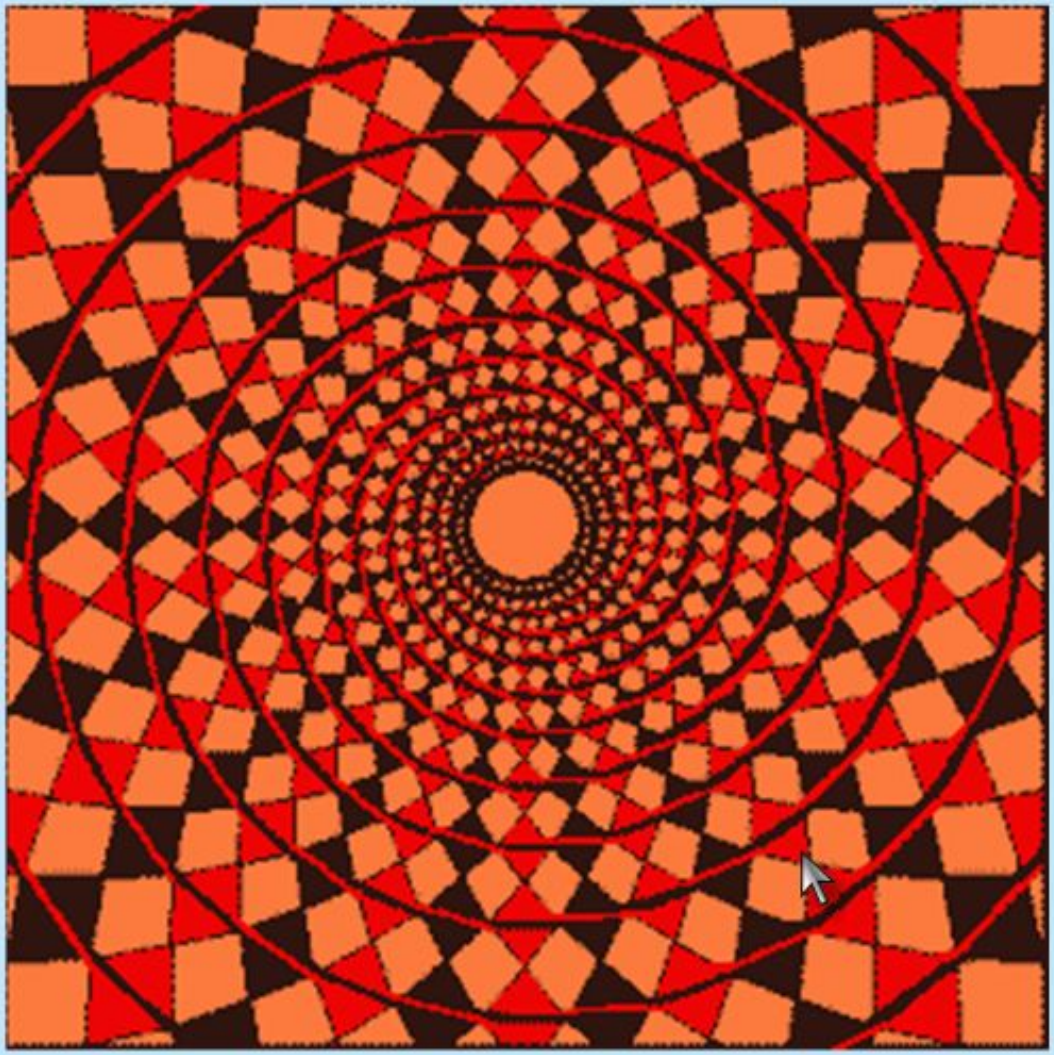

ПРЯМЫЕ ЛИ КРАСНЫЕ ЛИНИИ?

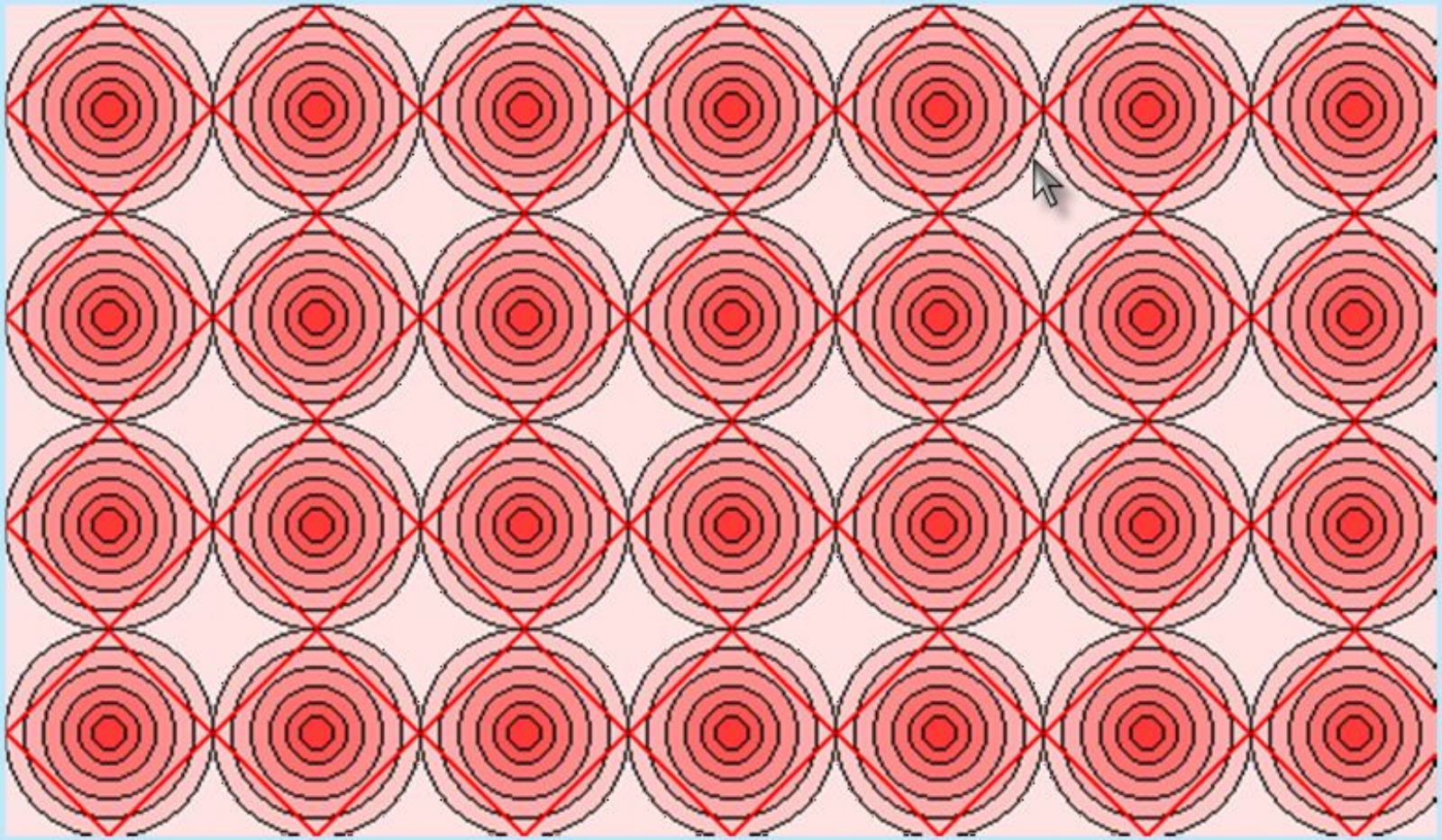

№ 408 (а)

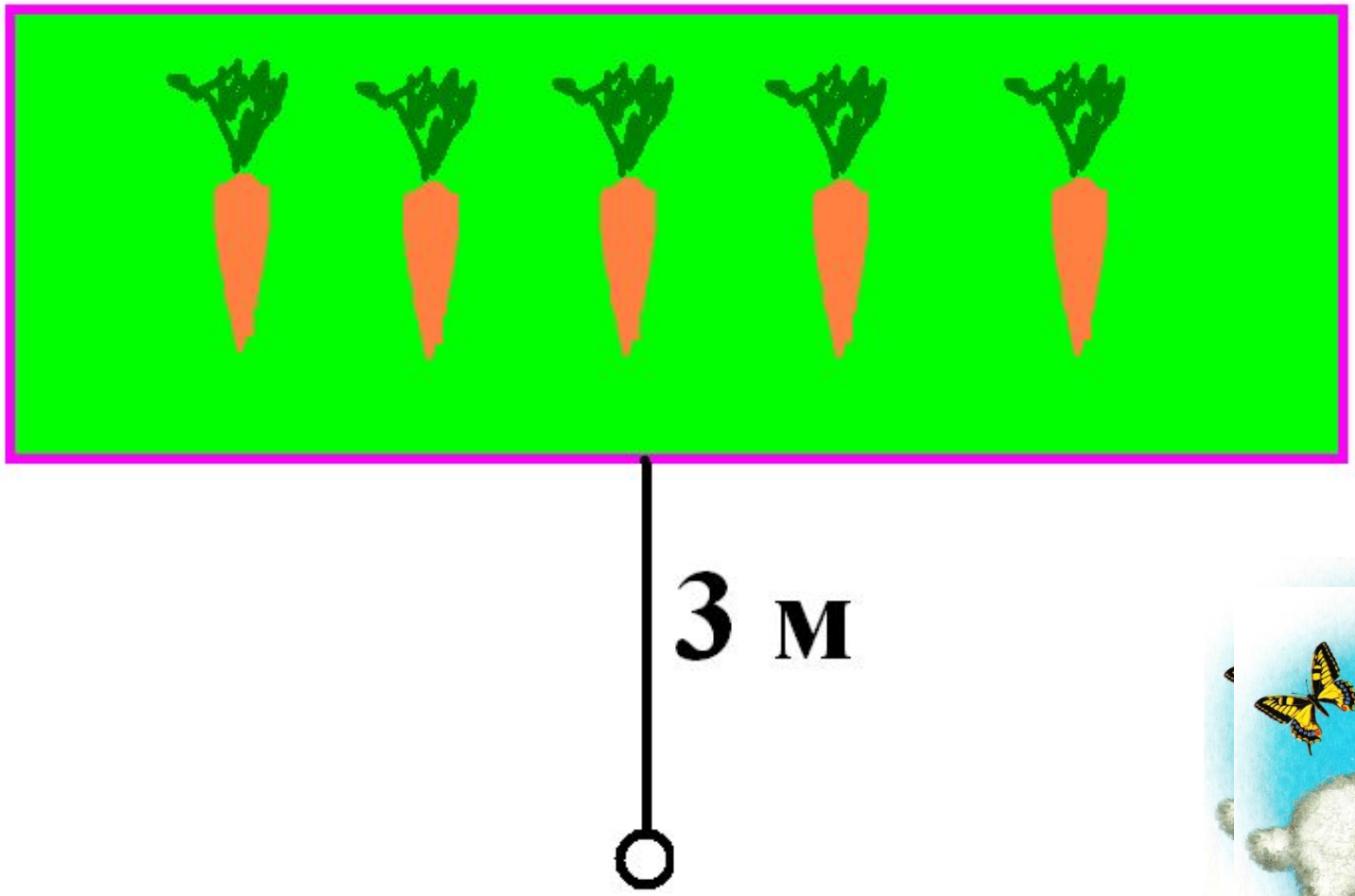

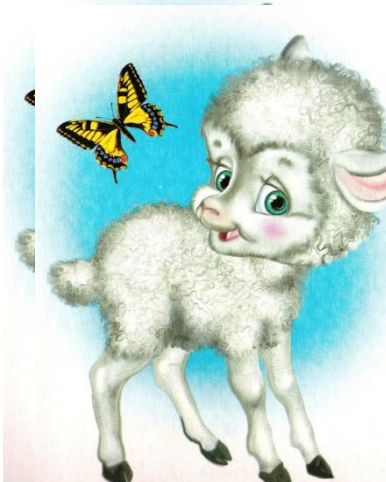

№ 408 (а)

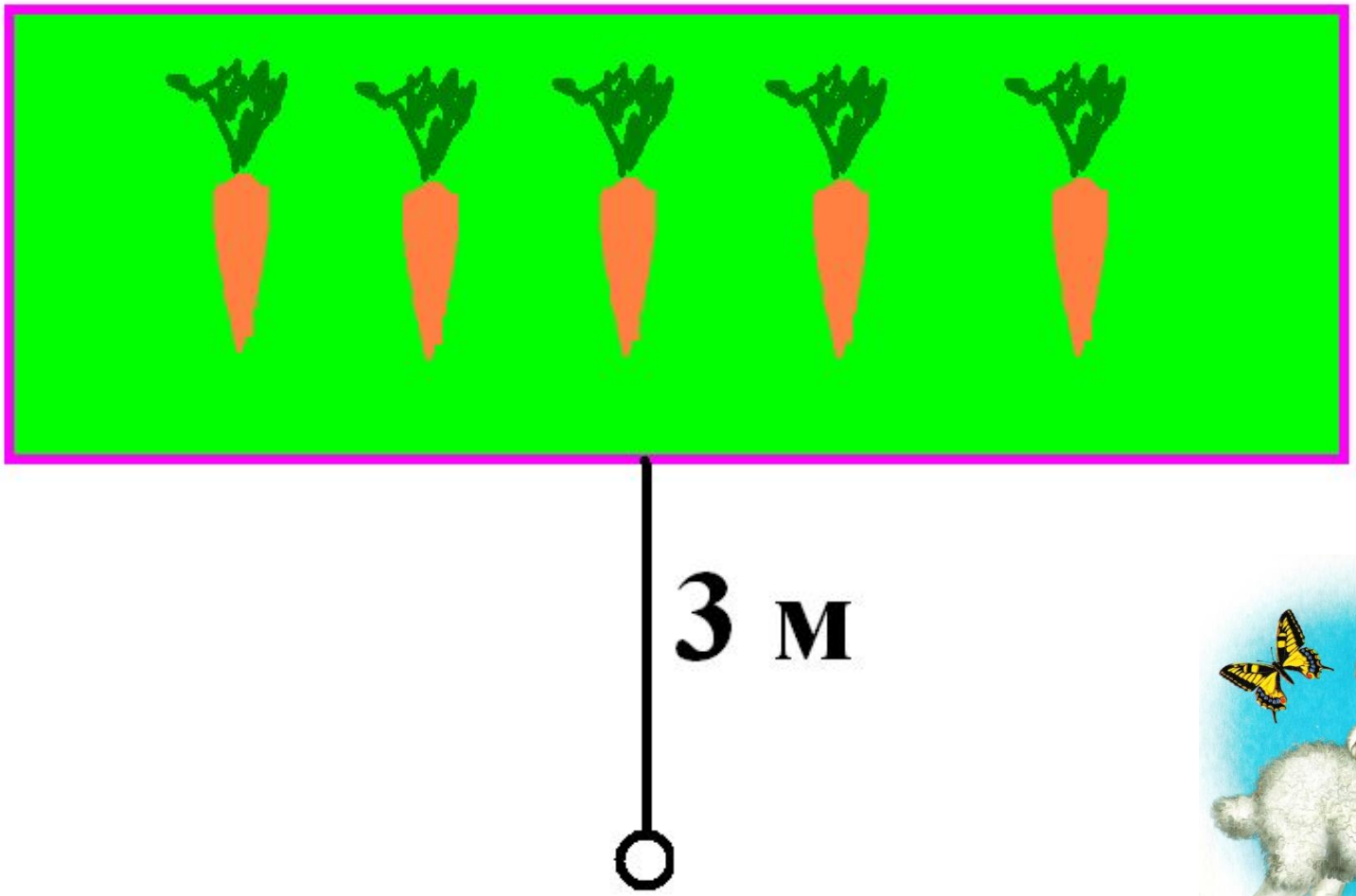

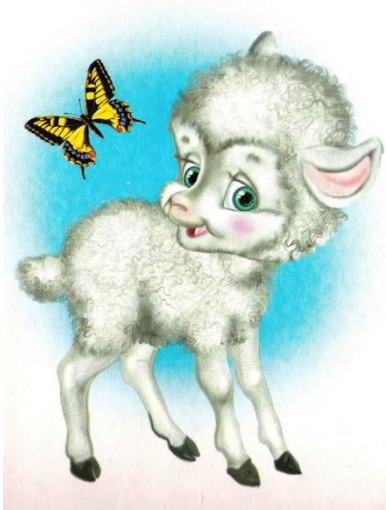

№ 408 (а)

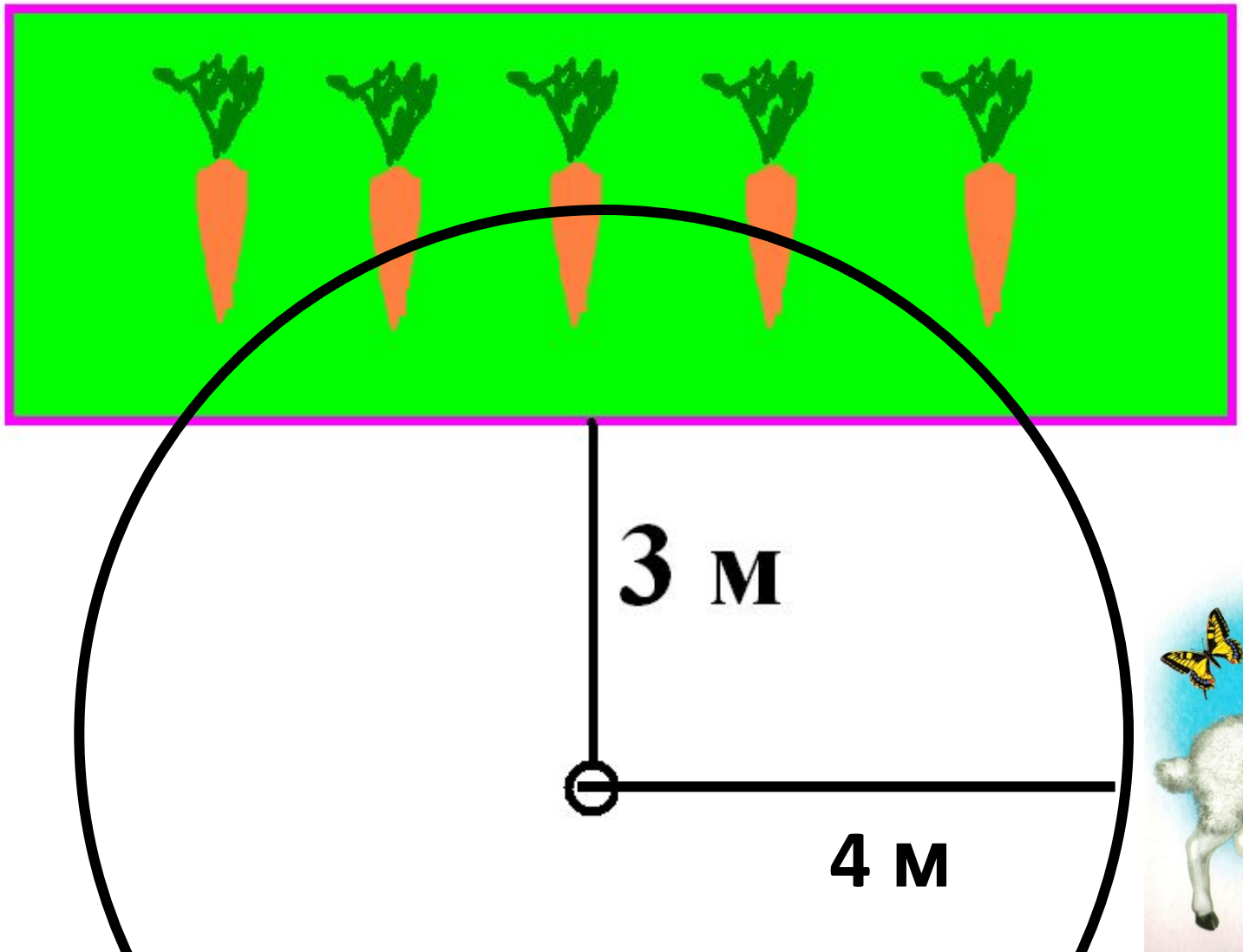

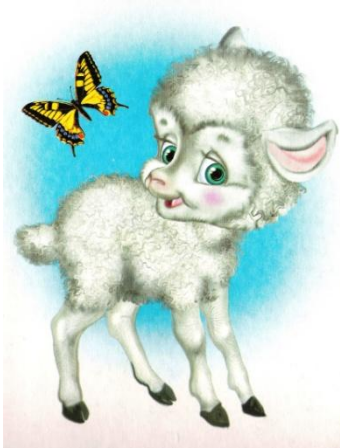

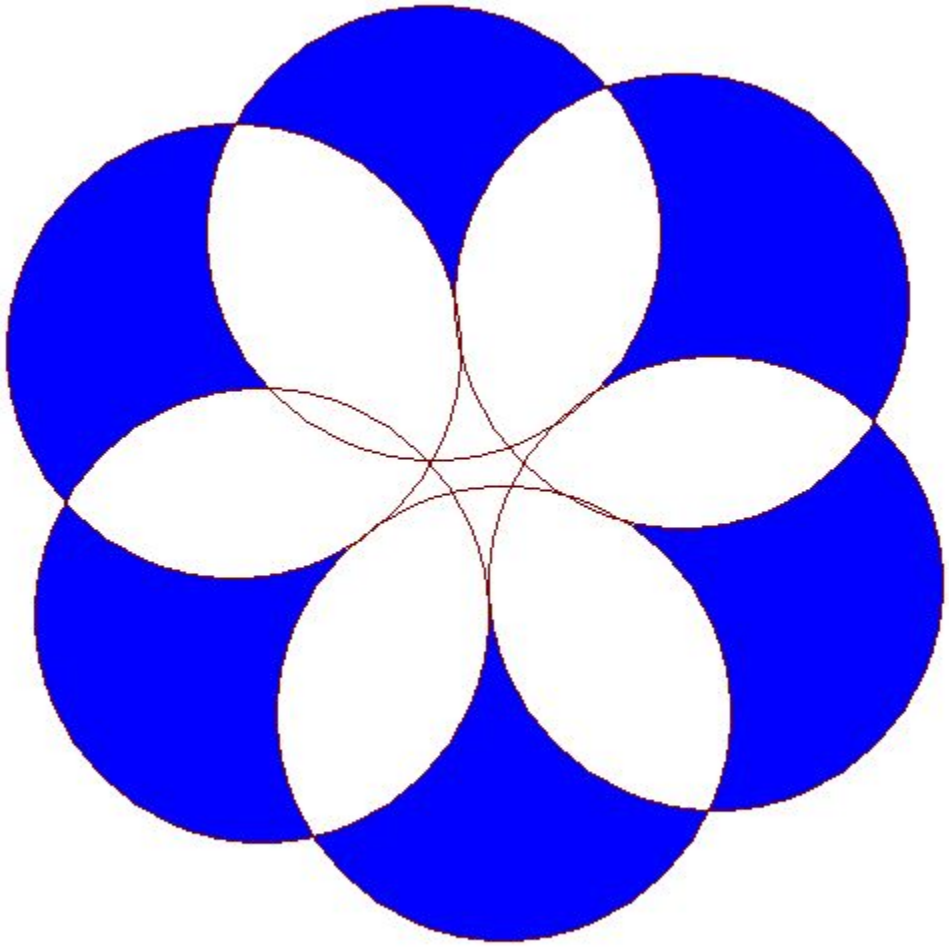

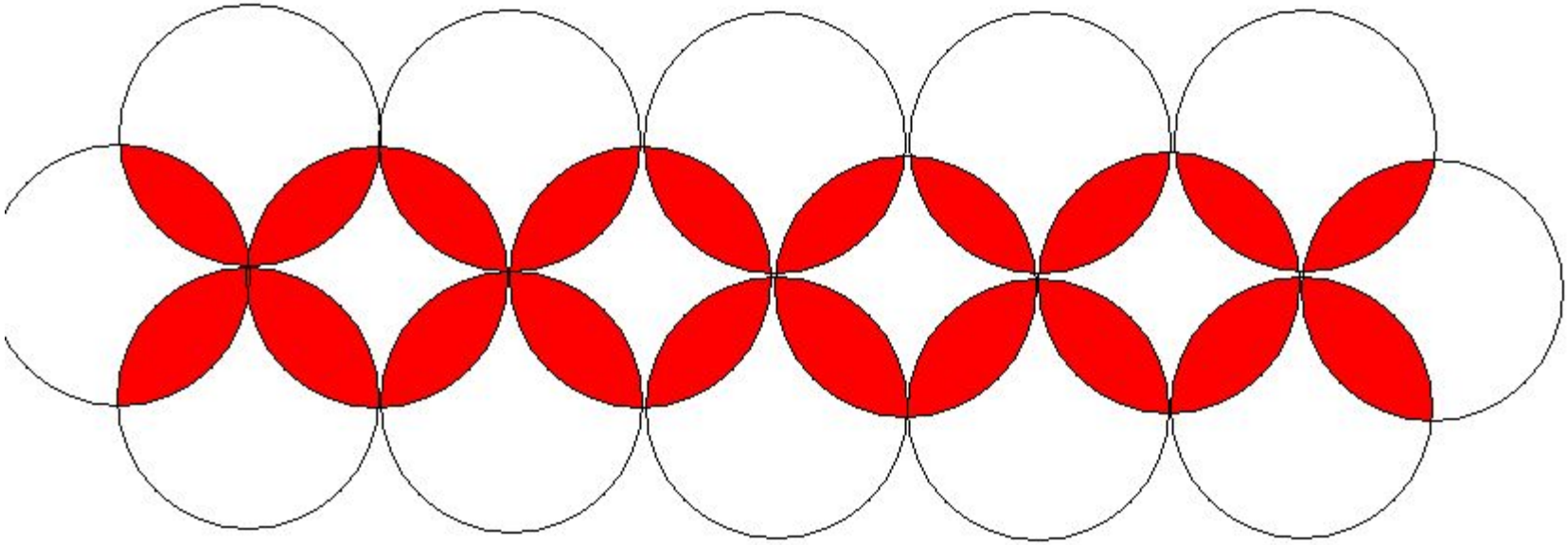

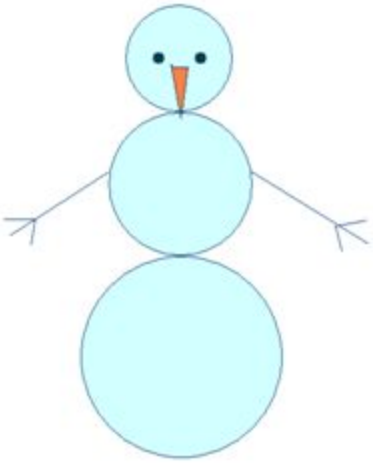