



Масса предметов.
1 класс

«Гармония»




Какова масса кролика?



Какова масса белки?

Кто тяжелее заяц или белка?




Какова масса кота?



Какова масса собаки?

У кого масса меньше: у собаки или у кота?



У кого масса больше: у зайца или у белки?


10кг

A

M

Какую массу обозначает отрезок
AM ?

Какова масса арбуза?

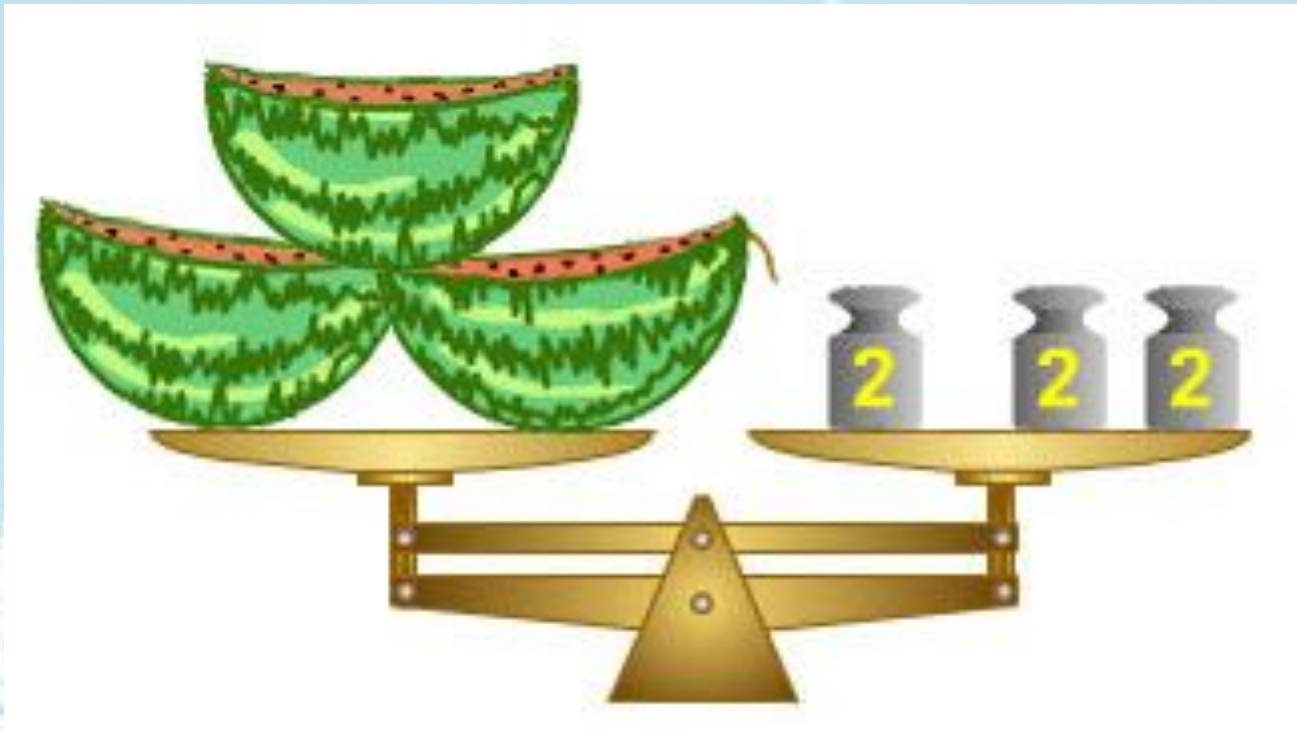




2кг

5кг

3кг



Рефлексия урока



1

У меня всё
получилось!



2

Не всё получилось,
но я старался.



Не старался, **3**

Много не получилось