«РЕШЕНИЕ ЗАДАЧ НА СРАВНЕНИЕ»

УСТНЫЙ СЧЁТ

Продолжи ряд:

1, 3, 5, .., .., ..

10, 8, 6, .., .., ..,

Какие числа спрятались за шариками?

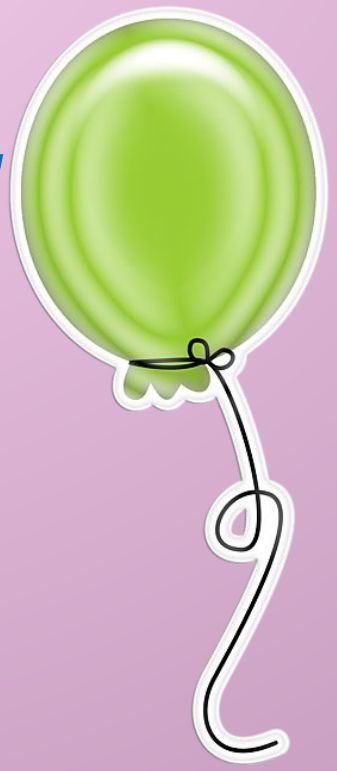

10-1

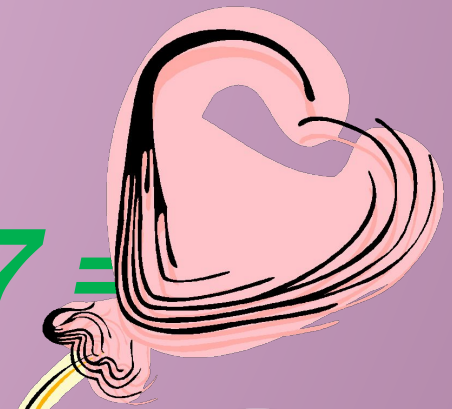

2 + 7 =

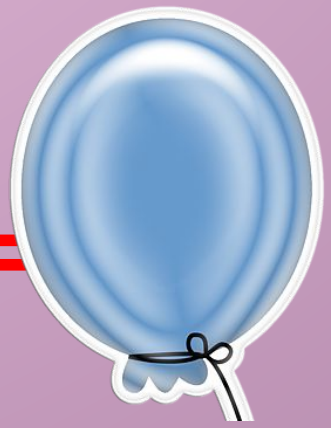

5 + 3 =

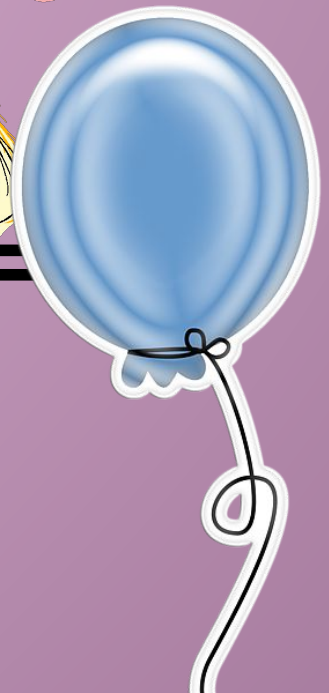

8 - 0 =

Сколько треугольников на рисунке?

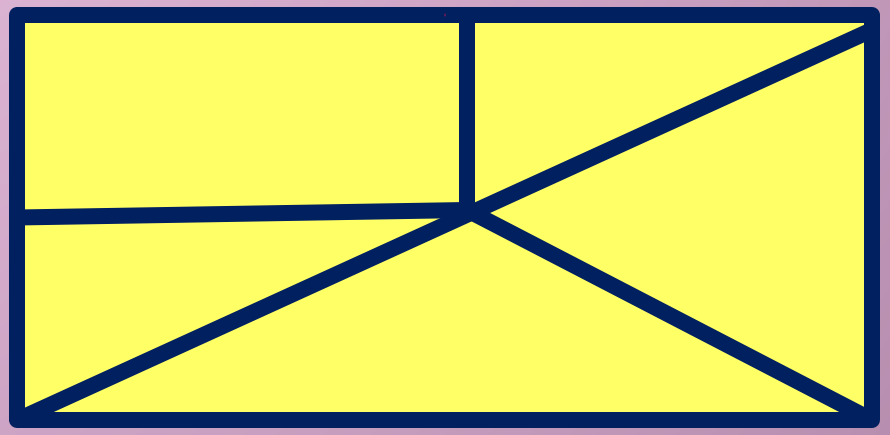

Проверь себя

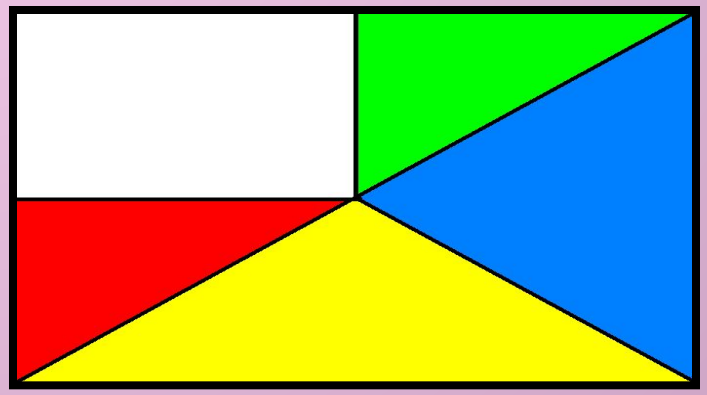

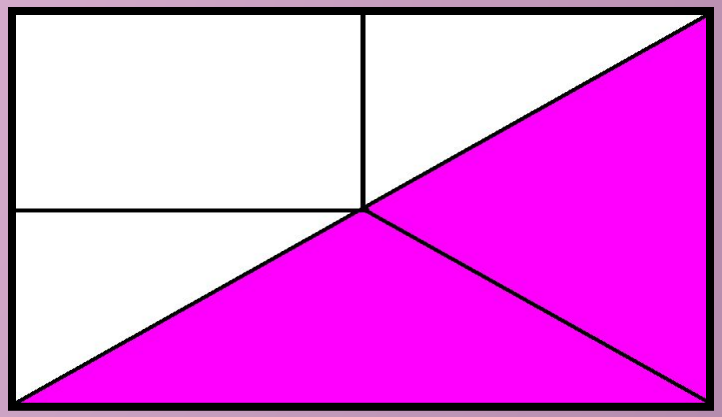

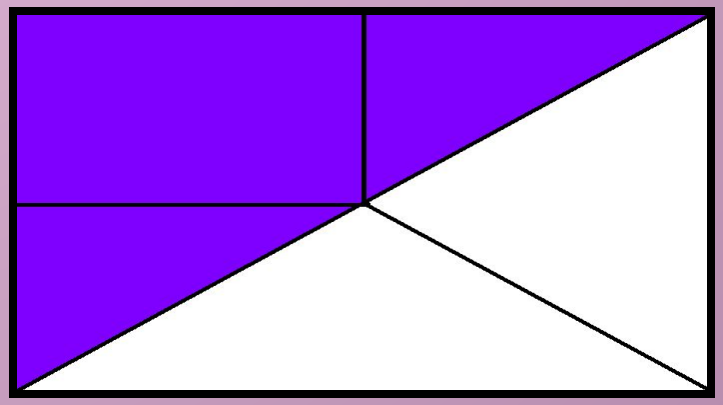

7 февраля

На сколько больше?

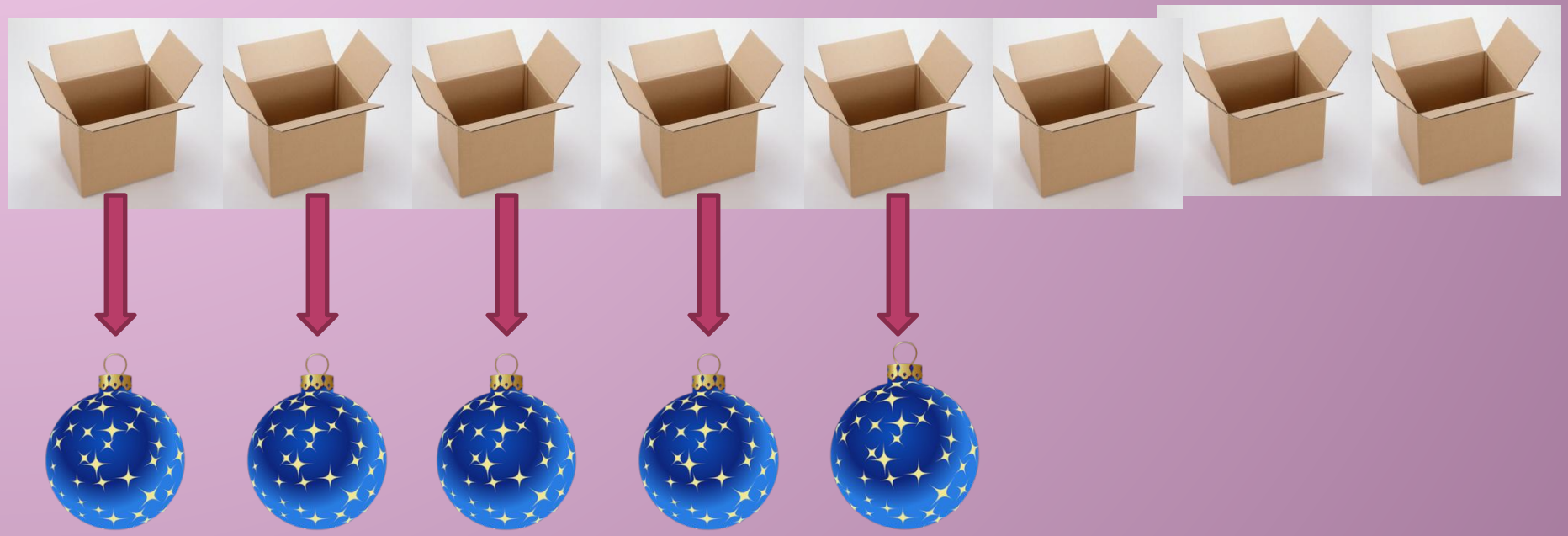

На сколько меньше?

Новые задачи: сравнение

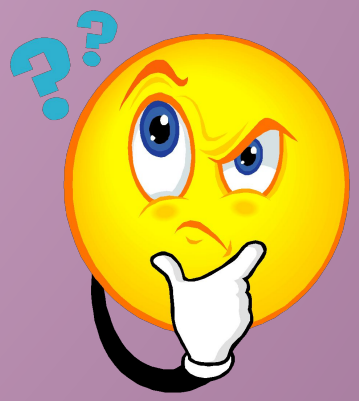

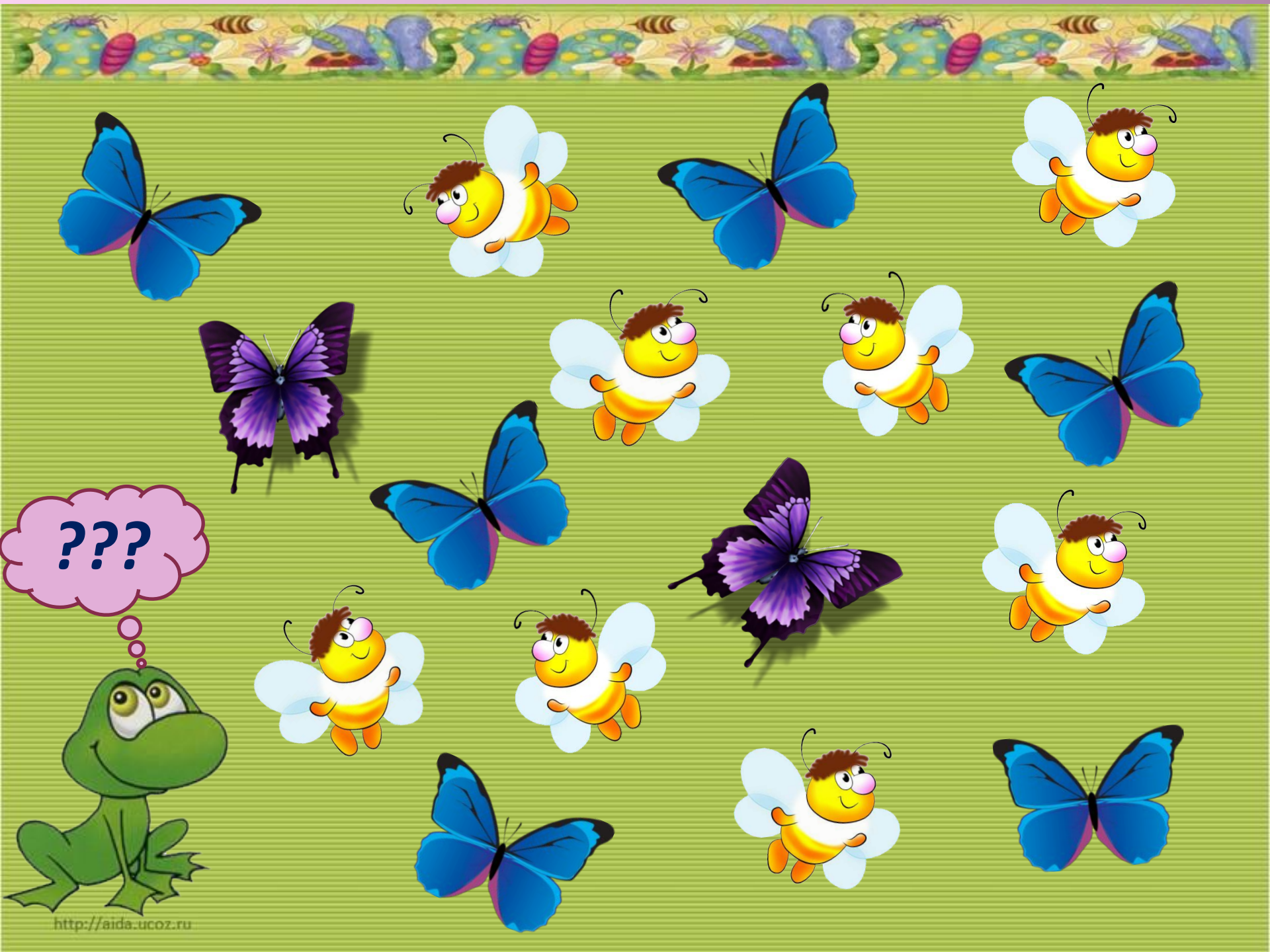

Вопрос:

На сколько больше?
меньше?

???
http://aida.ucoz.ru

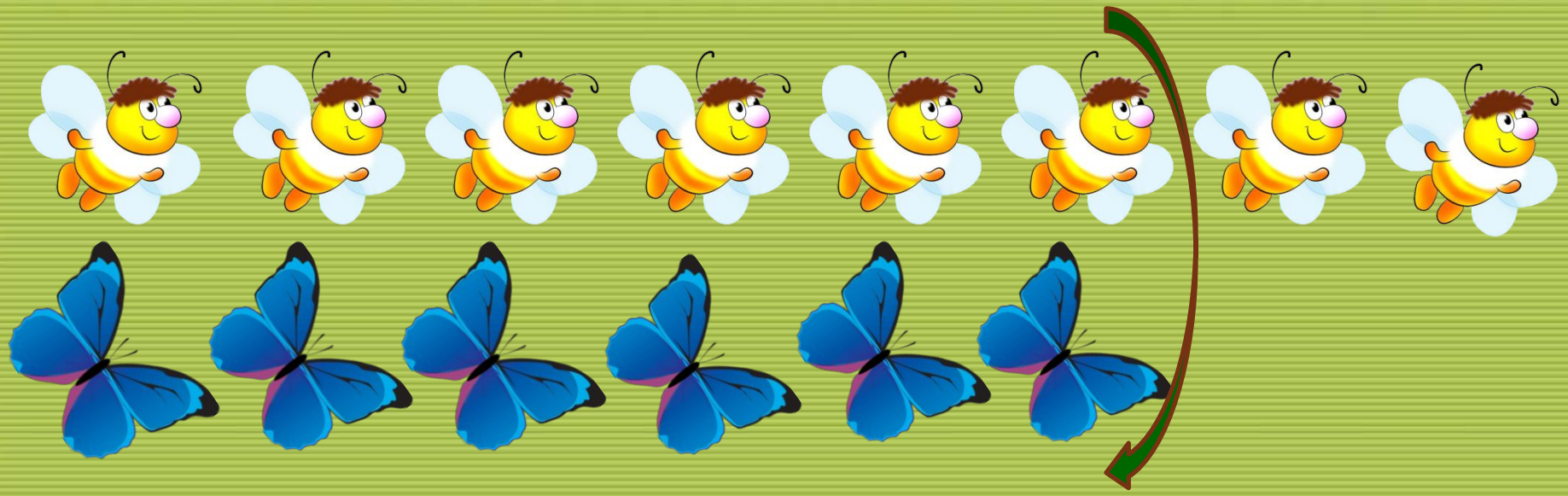

Пчёл – 8 н.
Бабочек – 6 н.) на ? больше

8 – 6 = 2 (пч.)

На сколько больше пчёлок, чем бабочек?

Ответ: на 2 пчёлки больше, чем бабочек.

http://aida.ucoz.ru

На сколько больше?

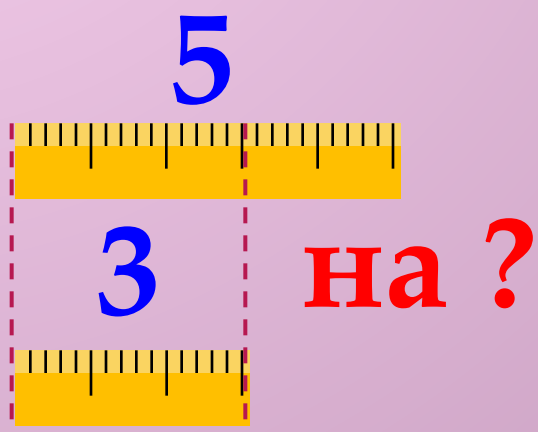

На сколько меньше?

5 – 3 = 2

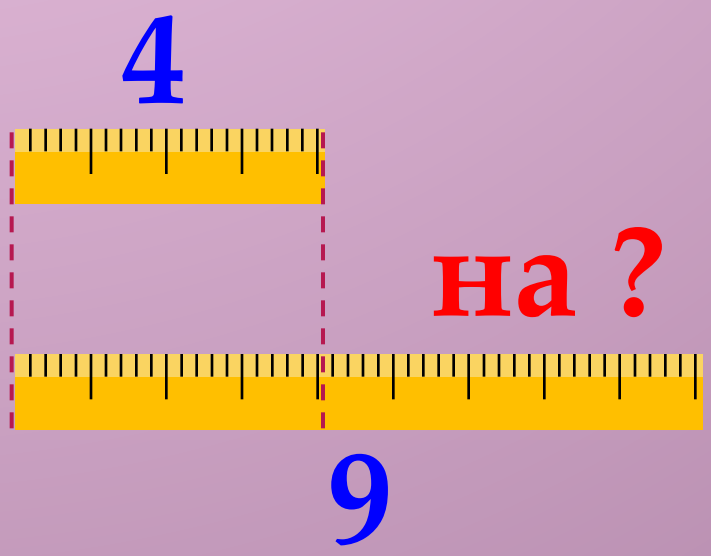

9 – 4 = 5

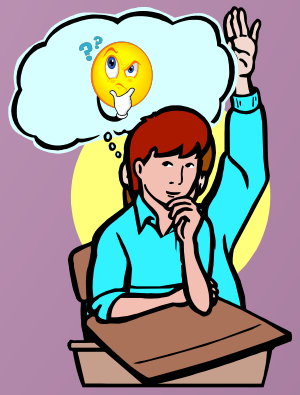

Как найти, на сколько одно число больше или меньше другого?

Надо из большего числа вычесть меньшее!

1

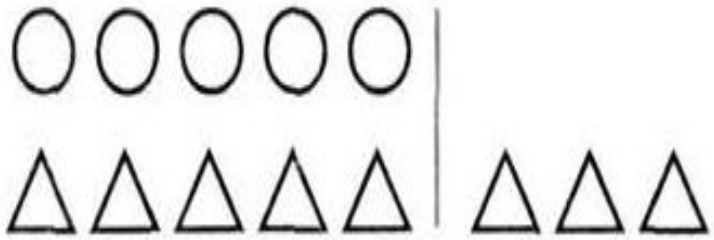

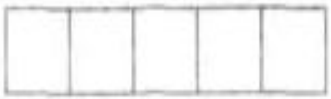

5 < 8

На сколько ... ?

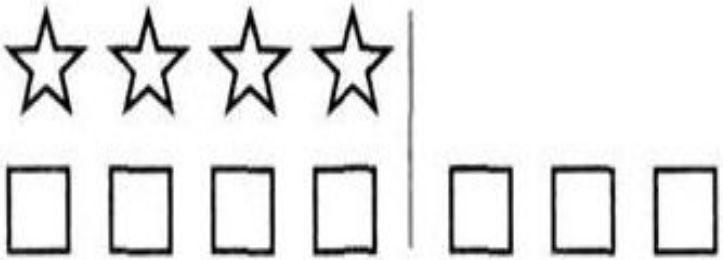

7 > 4

На сколько ... ?

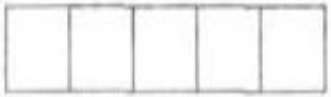

2. Купили 6 билетов в цирк и 4 билета в театр. Каких билетов было больше и на сколько?

Рассмотри схему и реши задачу.

10

Задача

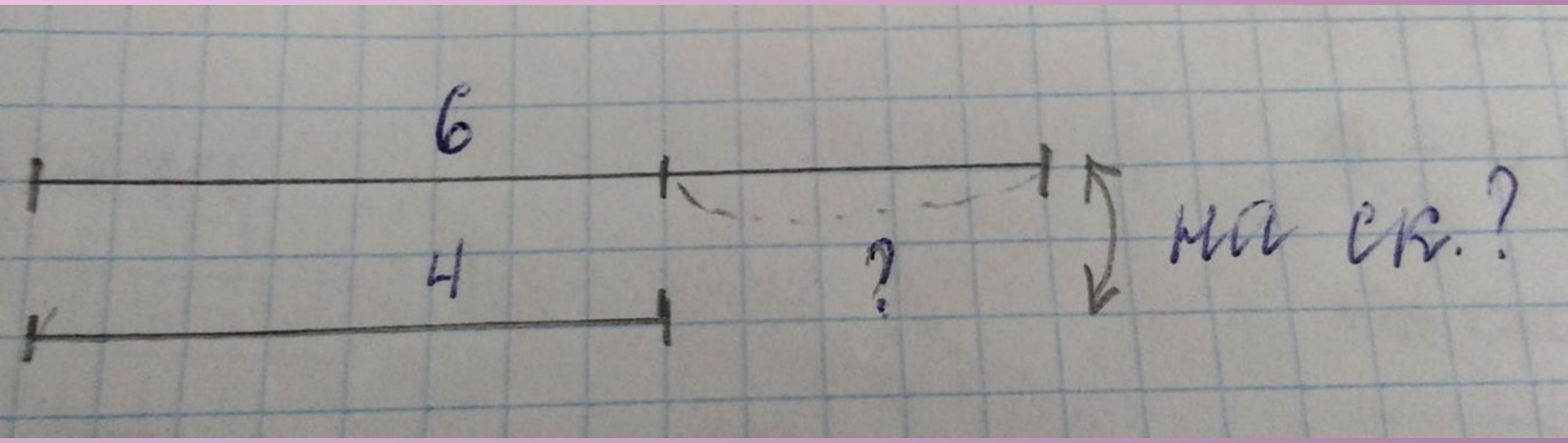

Задача

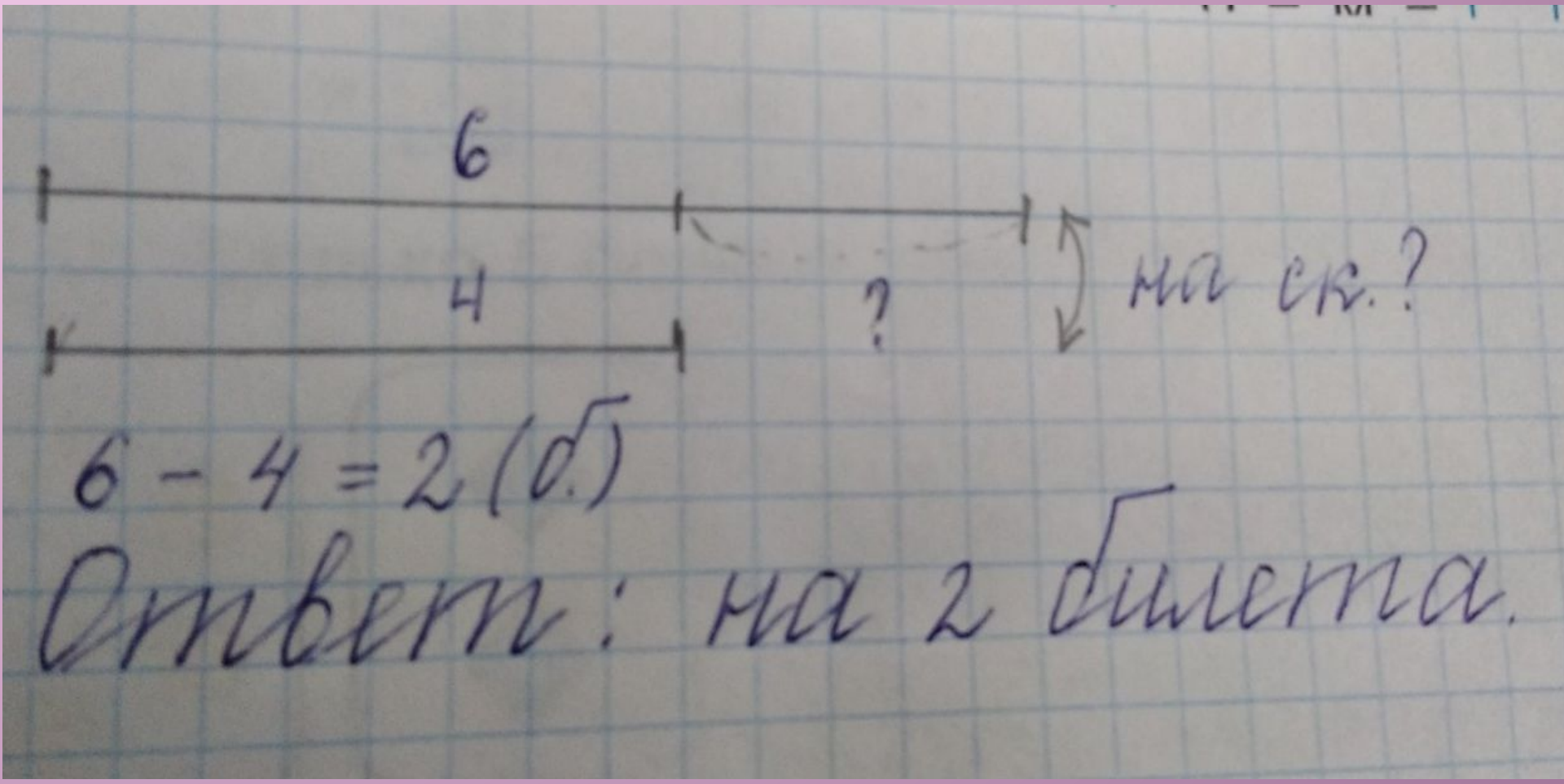

Итог урока

1. Как узнать,
   «на сколько больше»?

2. Как ответить на вопрос:
   «На сколько меньше»?