Периметр-

сумма длин всех сторон

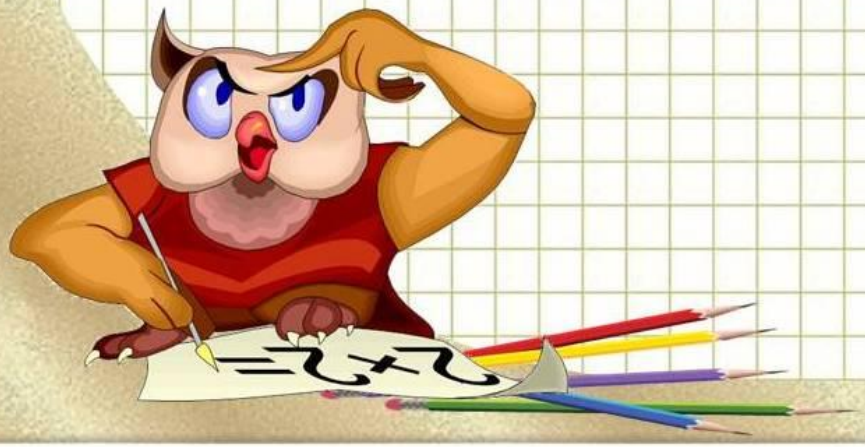

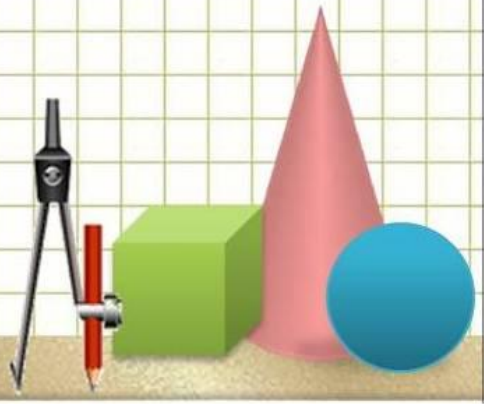

Как представить длину пройденного пути, если ученик побывал везде?

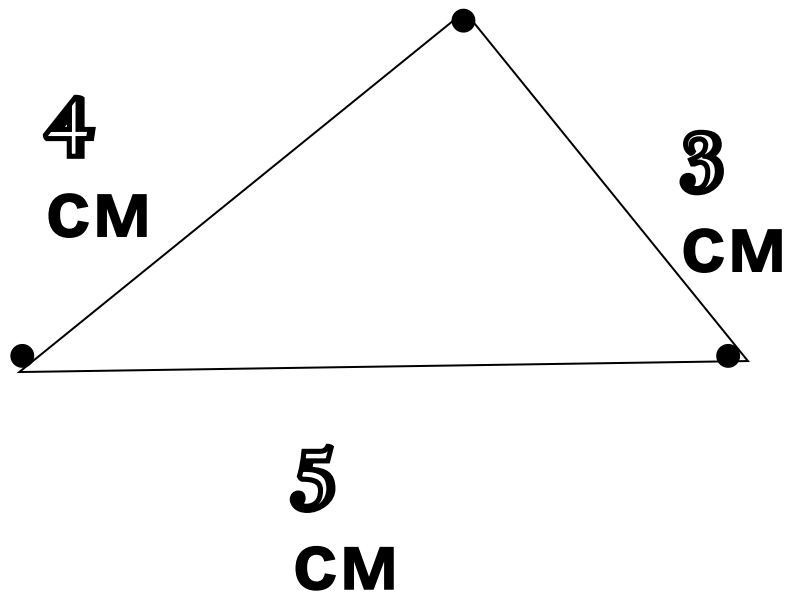

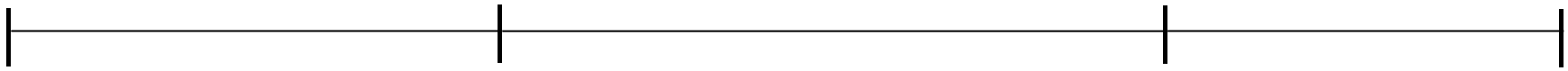

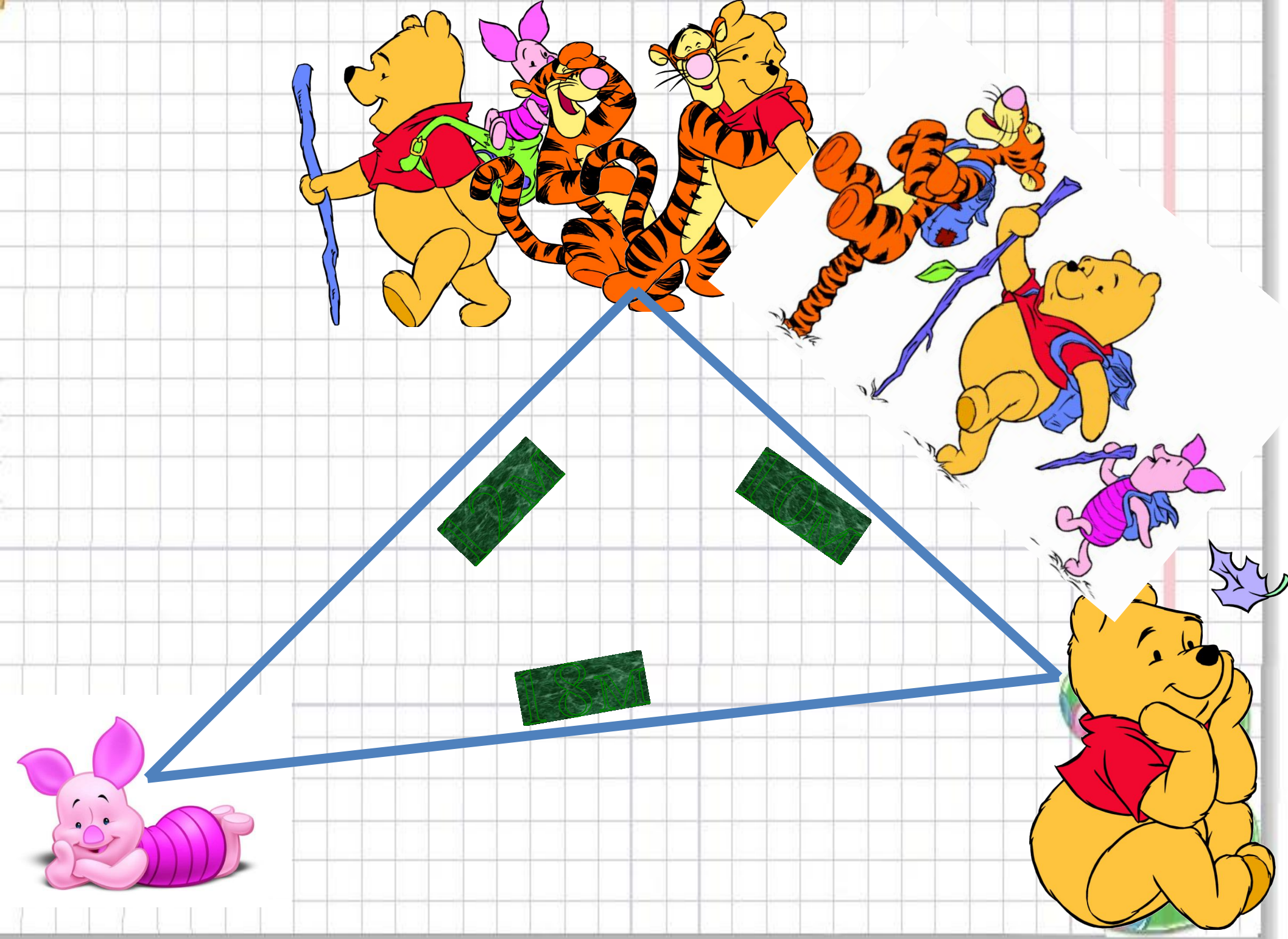

4 см + 5 см + 3 см = 12 см –

такова длина пройденного пути

12M
10M
18M

10м+12м+18м= 40м

Сумма длин сторон треугольника