Прямоугольный треугольник

8а класс
Александр Карпухин
Константин Мейкшанс

Тема урока:

Прямоугольный треугольник и его площадь.

Цель урока:

Дать понятие площади прямоугольного треугольника.

Прямоугольный треугольник

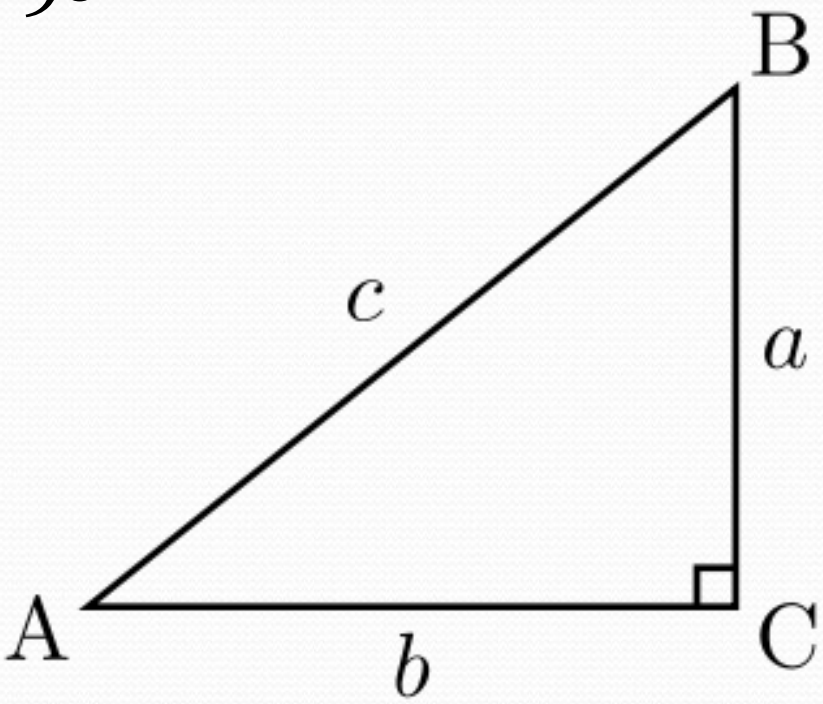

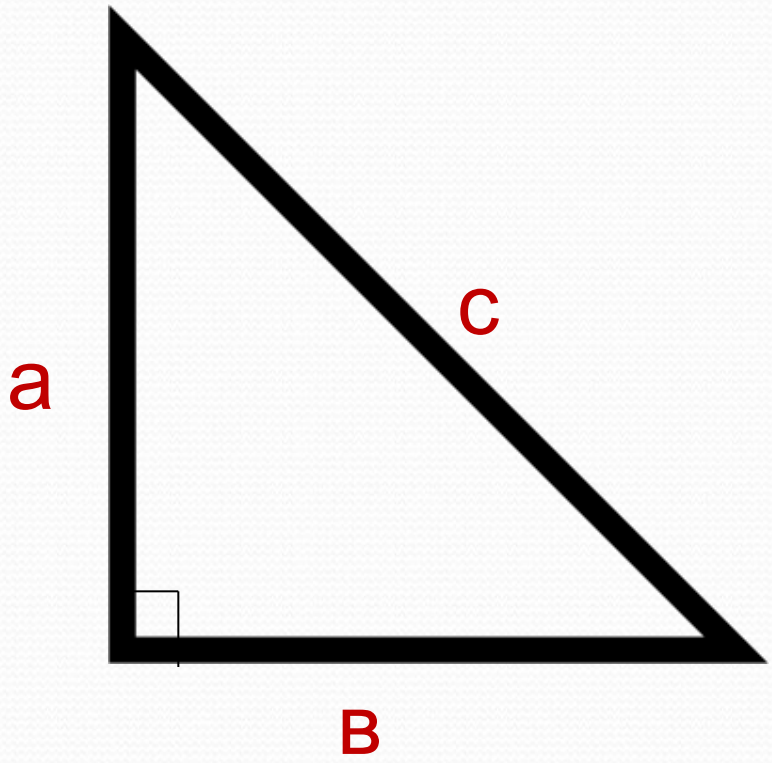

Треугольник называют прямоугольным, если у него есть прямой угол!

Угол С = 90°

с-гипотенуза. (противоположная прямому углу)

а,в-катеты (прилегающие к прямому углу)

Площадь прямоугольного треугольника

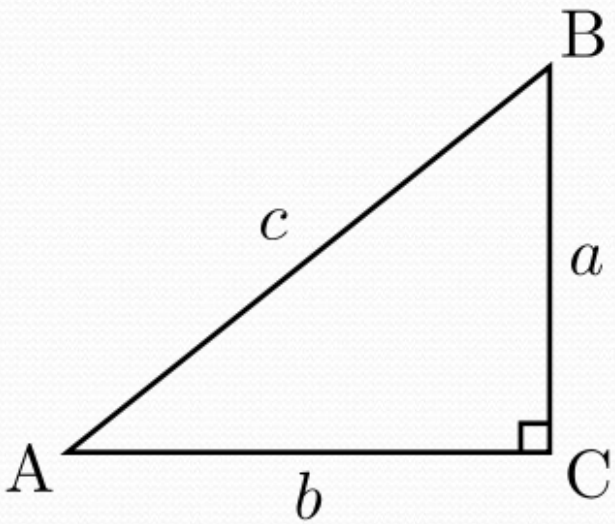

$$S = \frac{a \cdot b}{2}$$

Найдите площади данных треугольников :

1)

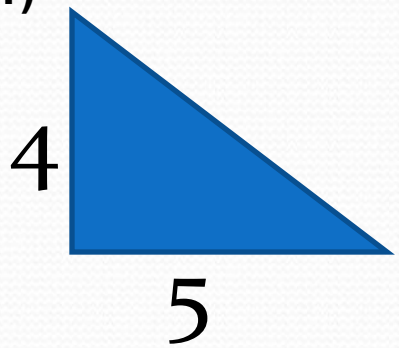

2)

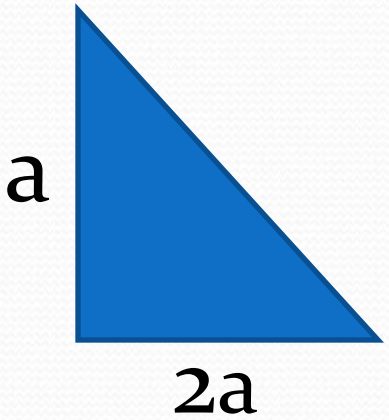

3)

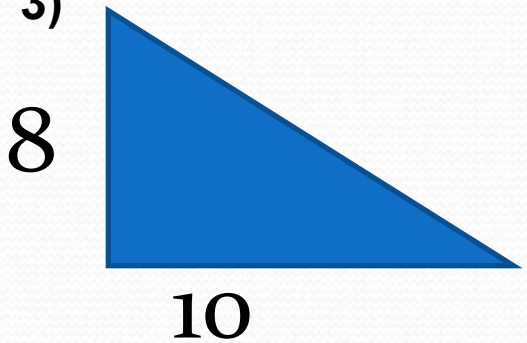

4)

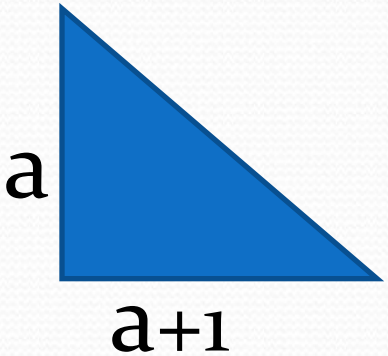

Ответы:

1)10 2)a^2

3)40 4)a

Задачи:

- 1)Вычислите площадь прямоугольного треугольника с гипотенузой 10 и катетом 8.

2)Вычислите площадь и периметр прямоугольного треугольника с гипотенузой 15 и катетом 12.

3) Вычислите гипотенузу прямоугольного треугольника с площадью 20см^2 и катетом длиной 5 см.

Ответы:

- 1)

  2)

  3)

Домашние задание

- Стр. 126 Задание 33
  Стр. 127 Задание 44

СПАСИБО ЗА ВНИМАНИЕ !!