Решение примеров и задач с числами, полученными при измерении стоимости

1 к., 5 р., 10 р., 50 к., 1 р., 2 р.,50 р., 100 р. 14 слив

- Прочитайте числа с наименованиями?
- Какая мера лишняя?
- Какие меры остались?

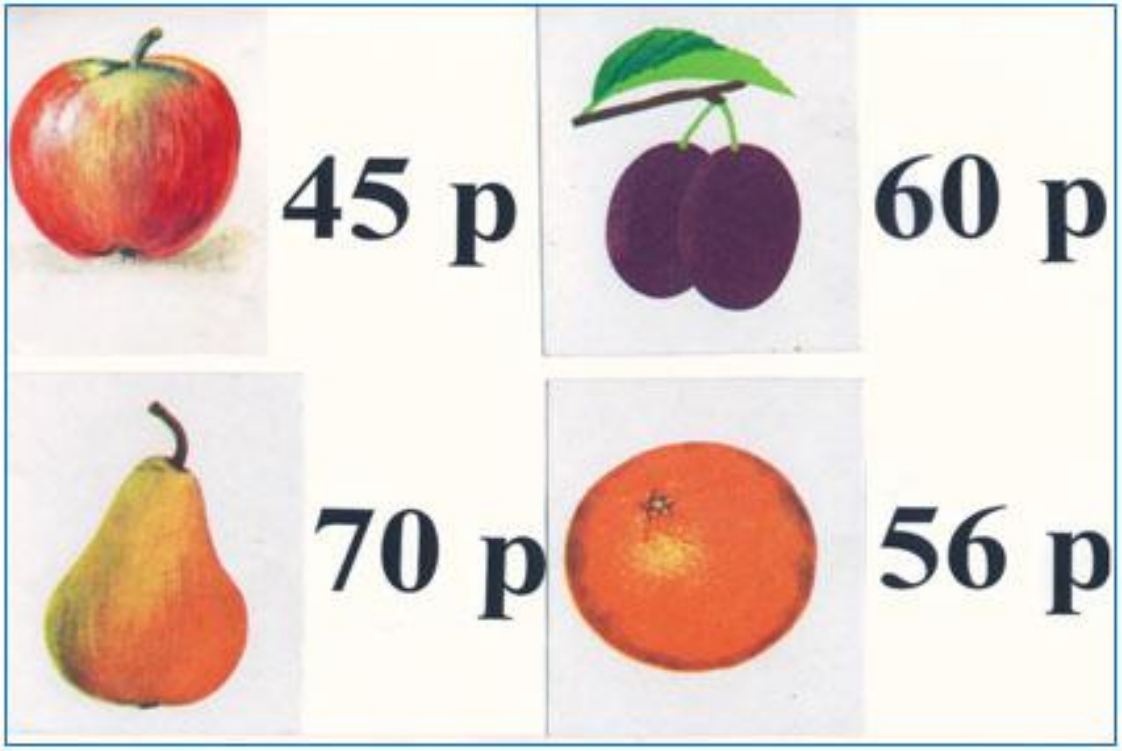

Назовите, что продают в этом отделе? Вам даны цены за 1кг фруктов.
Сравните цены фруктов, что стоит дороже? Дешевле?

Сравнить числа, поставить знаки: >, <, =.

- 45р.....70р. 60р.....56р. 70р.....60р. 56р.....45р.
- 100к.....45р. 70р.....100р. 60р.....60р. 56р....70р.

Физкультминутка “Буратино”.

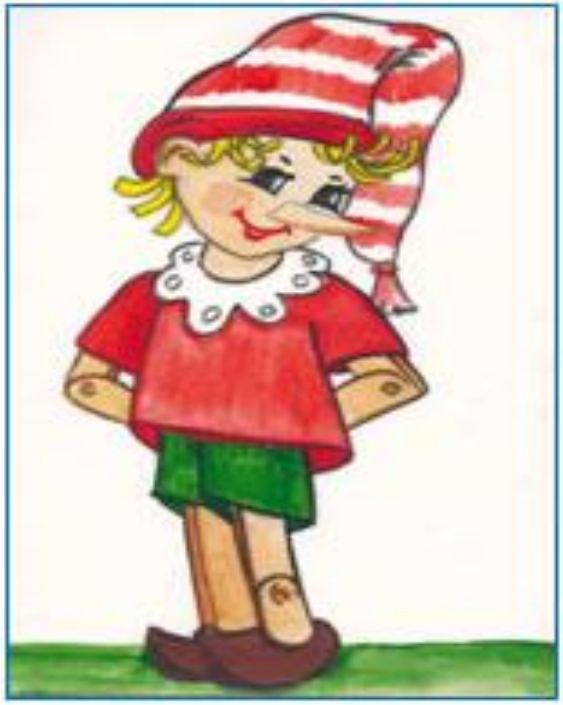

Прочитайте задачу №7 б), на стр.159.
Выберите правильный вариант краткой записи задачи.

Было — 100 р.
Израсходовал — 16 р.
Осталось - ?

Было — 100 р.
Израсходовал — 16 р. и 14 р.
Осталось - ?

Было — 16 р.
Израсходовал — 14 р.
Осталось - ?

Самостоятельная работа

- 54р. - 22р. =
- 35к. + 65к. =
- 76р. -36р. =
- 81р. - 40р. =
- 27к. + 73к. =
- 95р. - 52р. =
- 70р. - 22р. =
- 96к.+ 4к. =
- 43р. + 45р. =

Домашнее задание

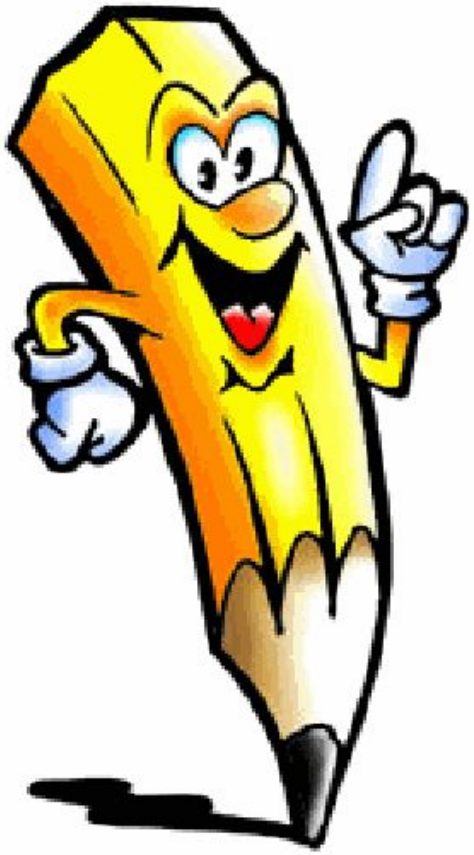

- №13 на стр.163.