Муниципальное автономное общеобразовательное учреждение « Средняя общеобразовательная школа № 20»

Урок математики в 1 Г классе

Таблицы сложения и вычитания с числом 2

Учитель начальных классов
Кочетова Анна Ивановна

elenaranko.ucoz.ru

1. Число, которое при счёте следует за числом **5**.	**6**
2. Число, которое при счёте предшествует числу **8**.	**7**
3.Число, которое при счёте стоит между числами **4** и **6**.	**5**
4.Число, которое получится, если число **7** увеличить на 1.	**8**
5.Число, которое надо уменьшить на 1, чтобы получить **8**.	**9**
6.Покажите соседей числа **3**.	**1 и 2**

Реши числовые цепочки

5 — -2 — +1 — +2 — 6

7 — -1 — +0 — -2 — 4

2 — -1 — +2 — -1 — 2

Сколько треугольников?

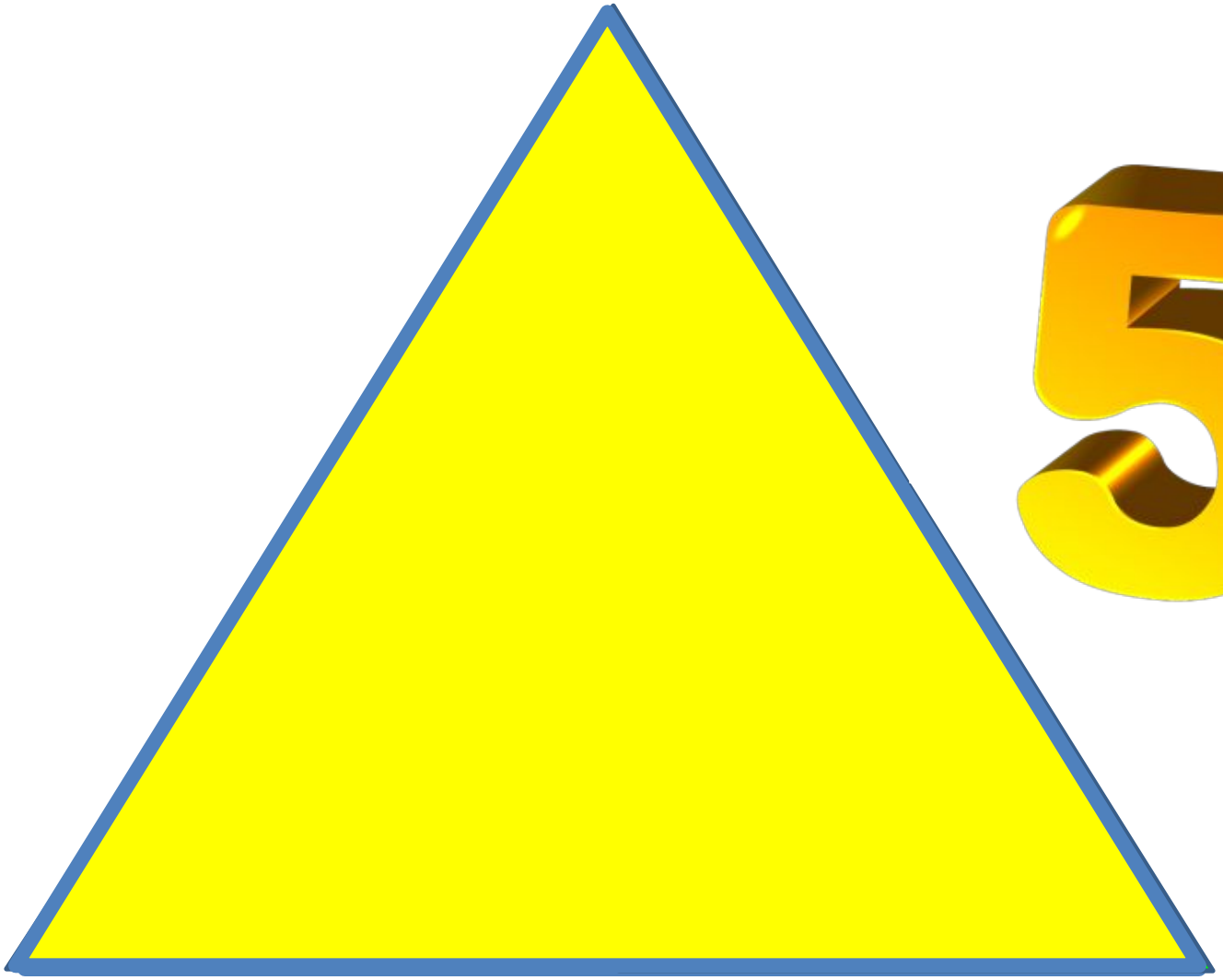

5

1 + 2
2 + 2
3 + 2
4 + 2
5 + 2
6 + 2
7 + 2
8 + 2

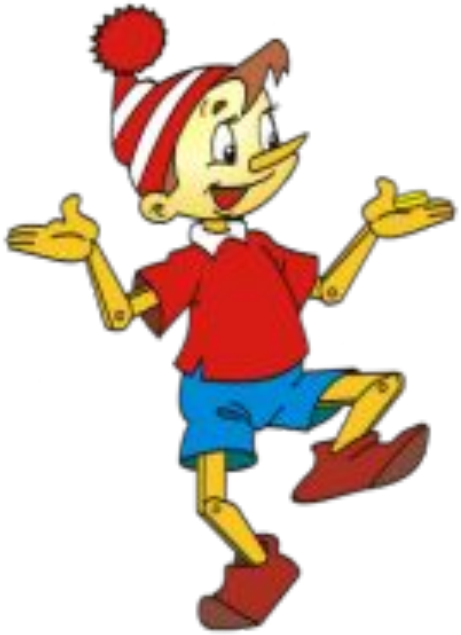

3 – 2
4 – 2
5 – 2
6 – 2
7 – 2
8 – 2
9 – 2
10 – 2

Что объединяет все примеры первого столбика?

Что объединяет все примеры второго столбика?

Тема урока:

Таблицы сложения и вычитания с числом

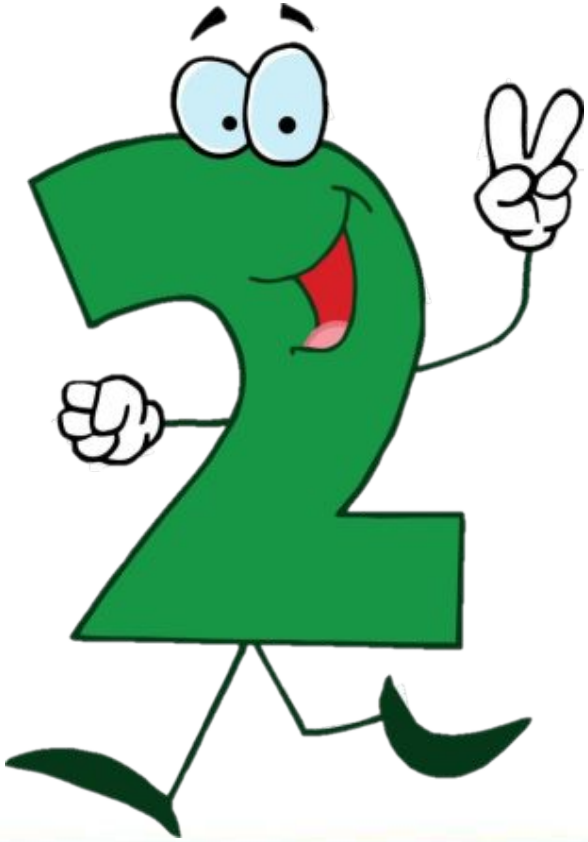

Сегодня на уроке:

1. Составим таблицы на сложение и вычитания с числом 2.
2. Будем решать задачи и примеры.

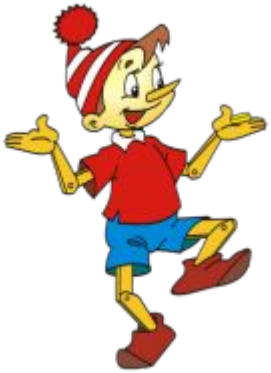

1 + 2 = 3

2 + 2 = 4

3 + 2 = 5

4 + 2 = 6

5 + 2 = 7

6 + 2 = 8

7 + 2 = 9

8 + 2 = 10

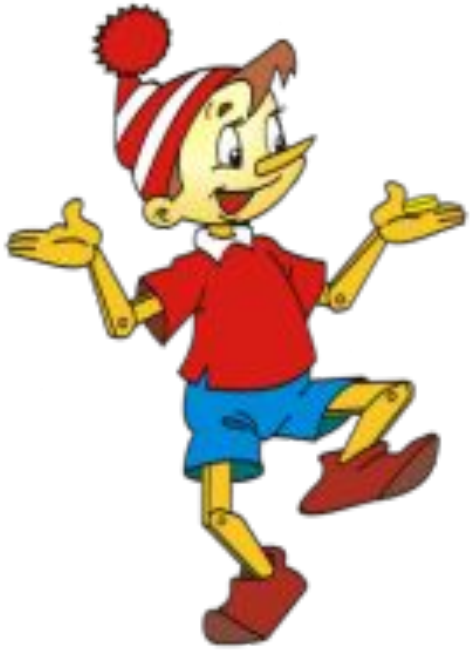

3 - 2 = 1

4 - 2 = 2

5 - 2 = 3

6 - 2 = 4

7 - 2 = 5

8 - 2 = 6

9 - 2 = 7

10 - 2 = 8

1. Прочитай условие, вопрос задачи и реши её.

У Кати 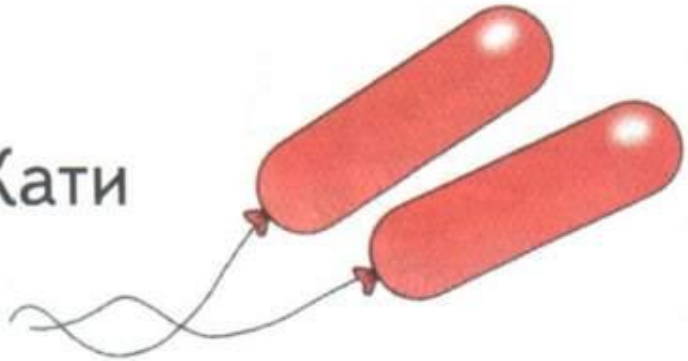 .

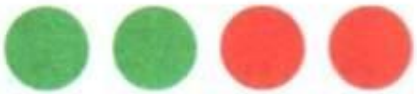

У Вити столько же зелёных шариков. Сколько шариков у Кати и у Вити вместе?

2 + 2 = 4 (ш.)

Ответ: 4 шара у Кати и Вити вместе.

2. (Устно.)

$7 + \boxed{2} = 9$

$\boxed{7} - 1 = 6$

$\boxed{9} + 1 = 10$

$\boxed{10} - 2 = 8$

$9 - \boxed{2} = 7$

$7 - \boxed{2} = 5$

$5 - \boxed{5} = 0$

$\boxed{0} + 8 = 8$

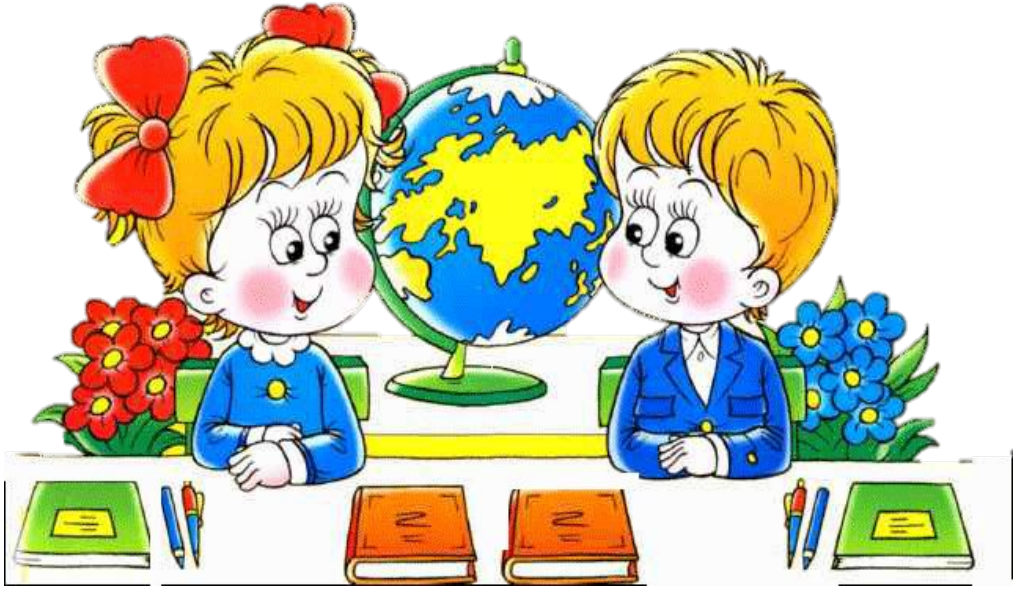

Было 3

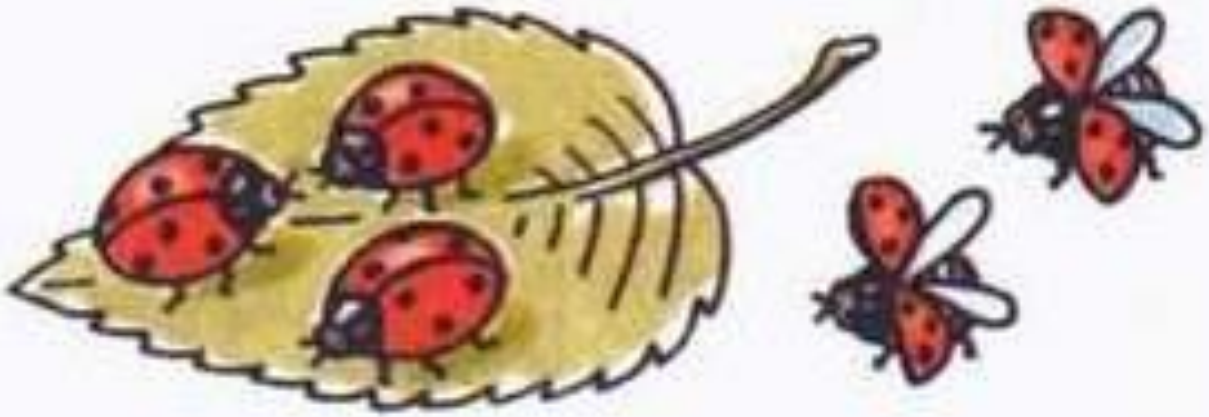

Стало на 2 больше.
Сколько ... ?

3 + 2 = Ответ: 5

5

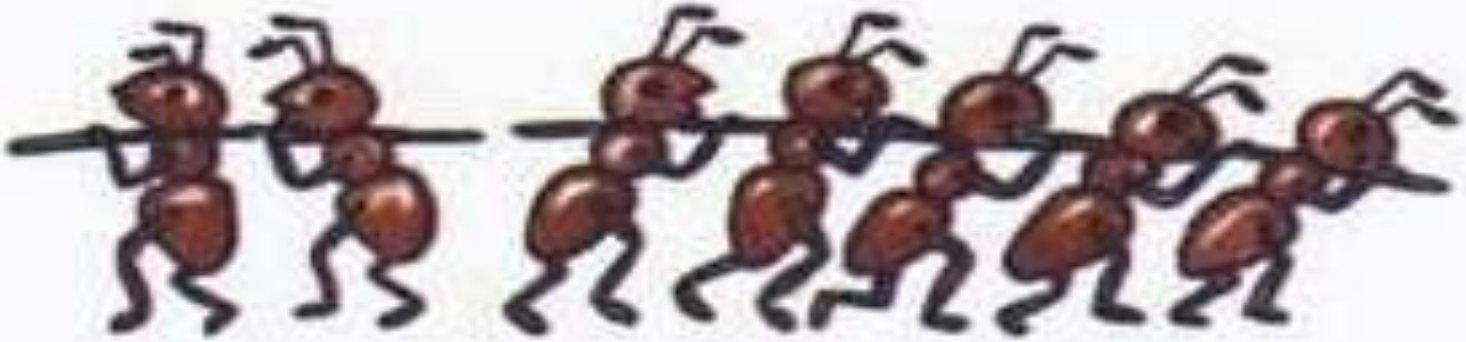

Было 7

Стало на 2 меньше.
Сколько ... ?

7 – 2 = 5

Ответ: 5

Проверь себя

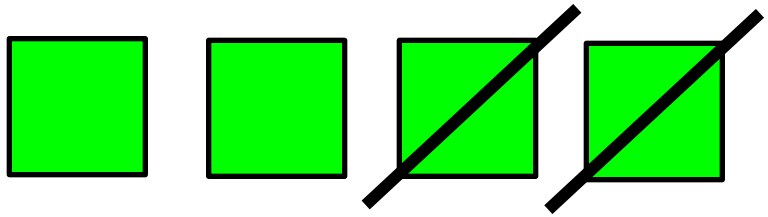

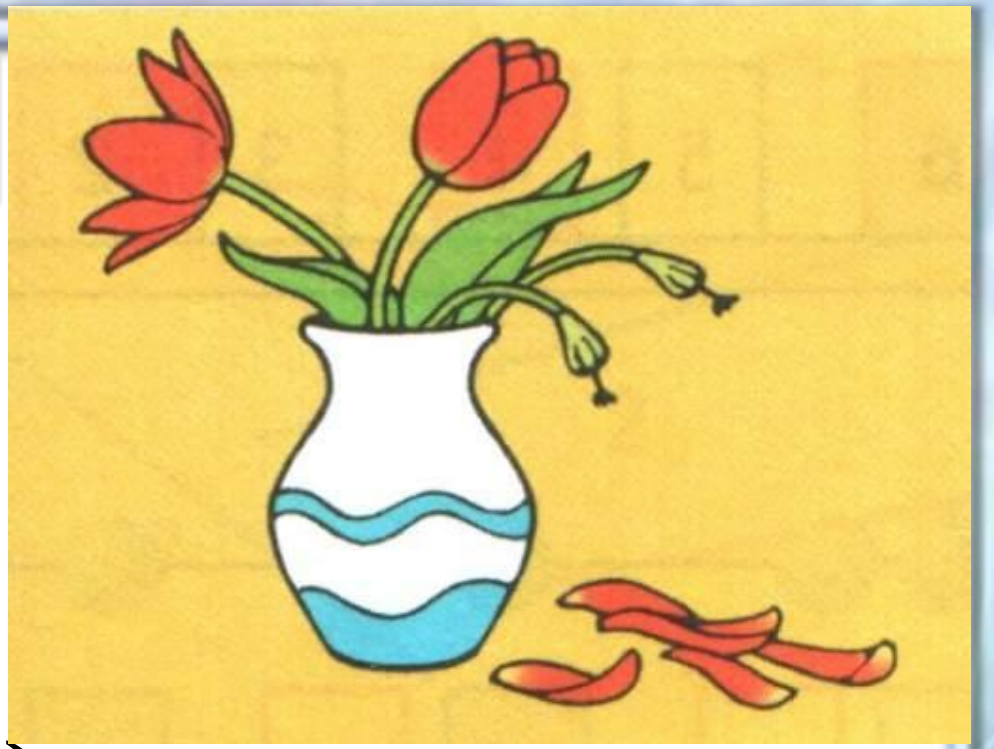

4 – 2 = 2 (ц.)

Ответ: 2 цветка.

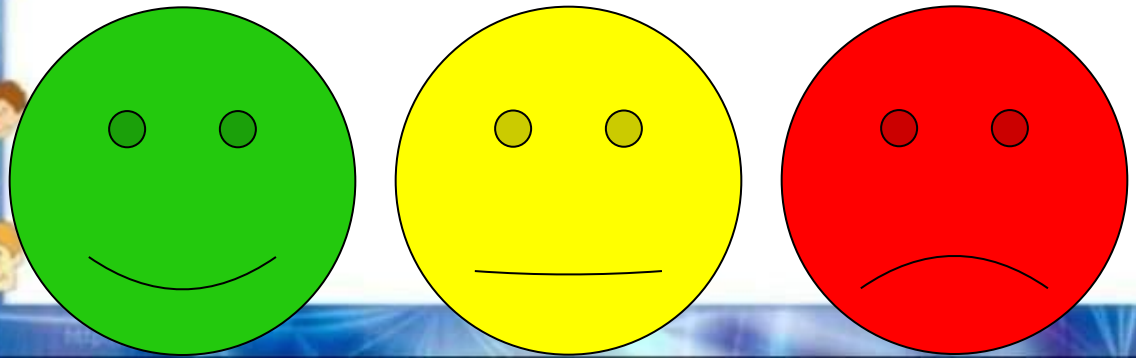

Проверь себя

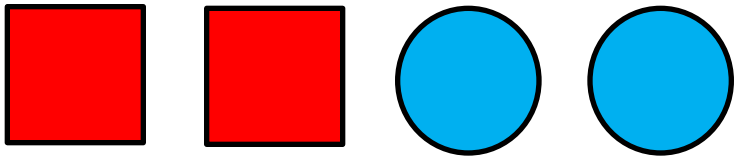

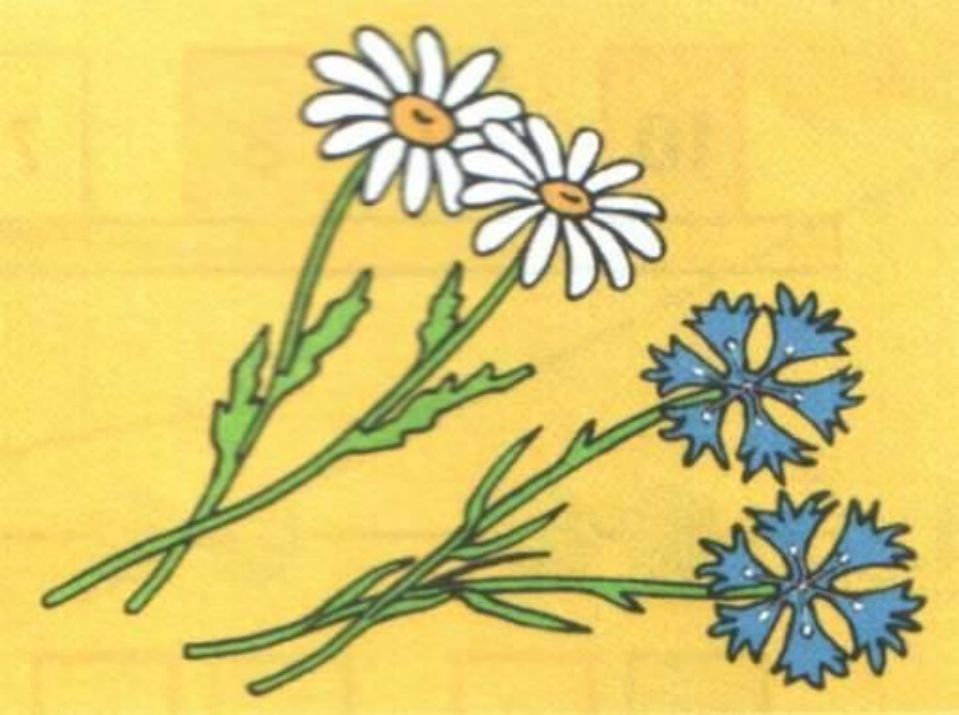

2 + 2 = 4 (ц.)

Ответ: 4 цветка.

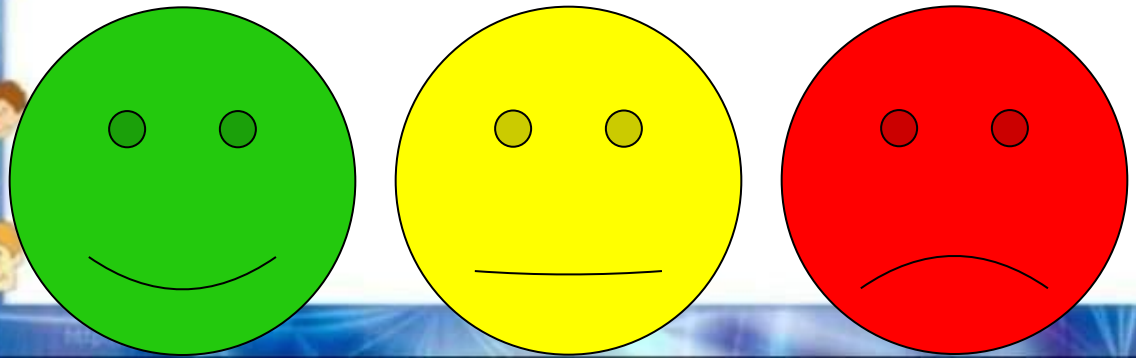

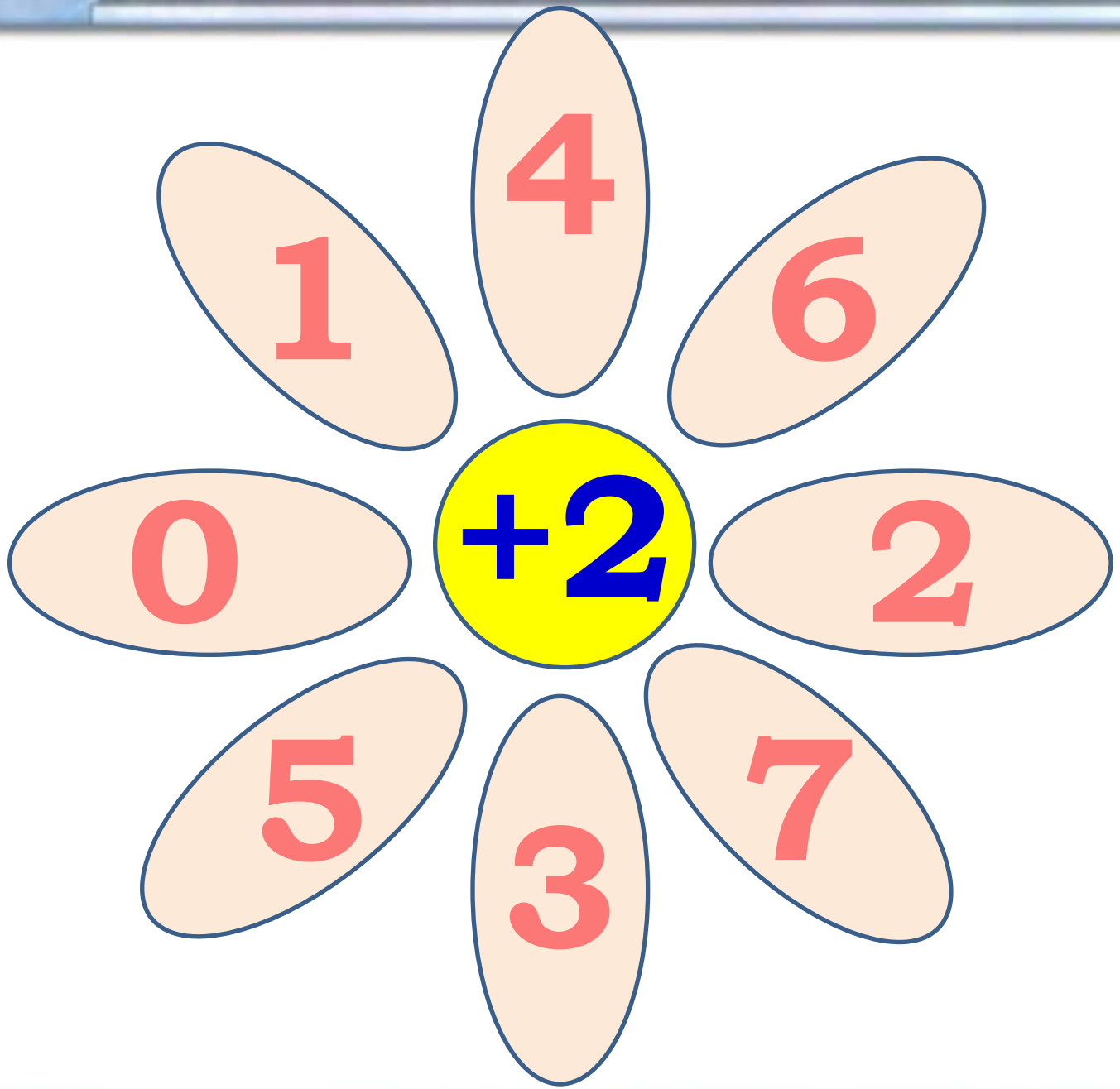
4
1
6
+2
0
2
5
3
7

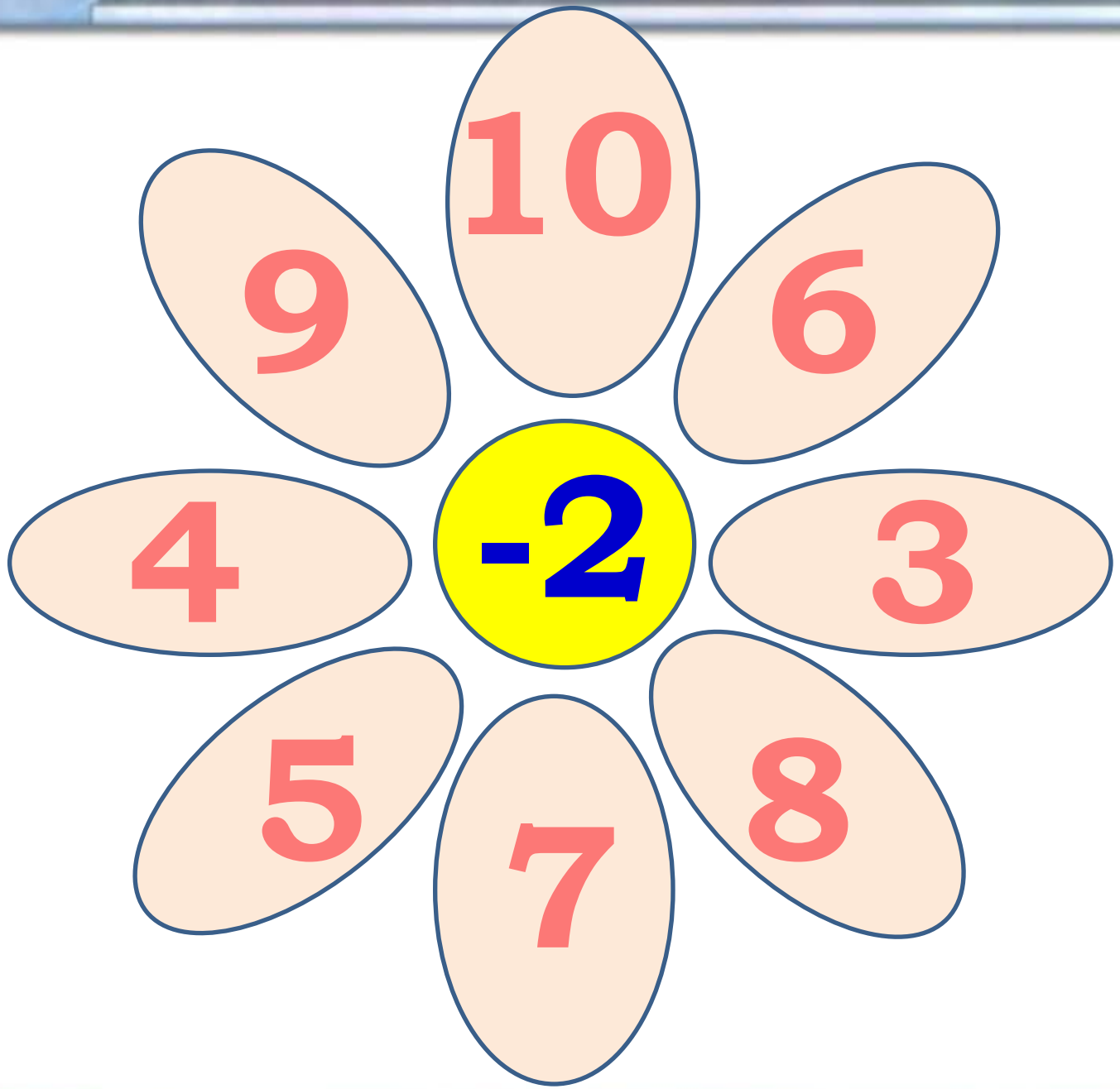
10
9
6
-2
4
3
5
7
8

Самооценка

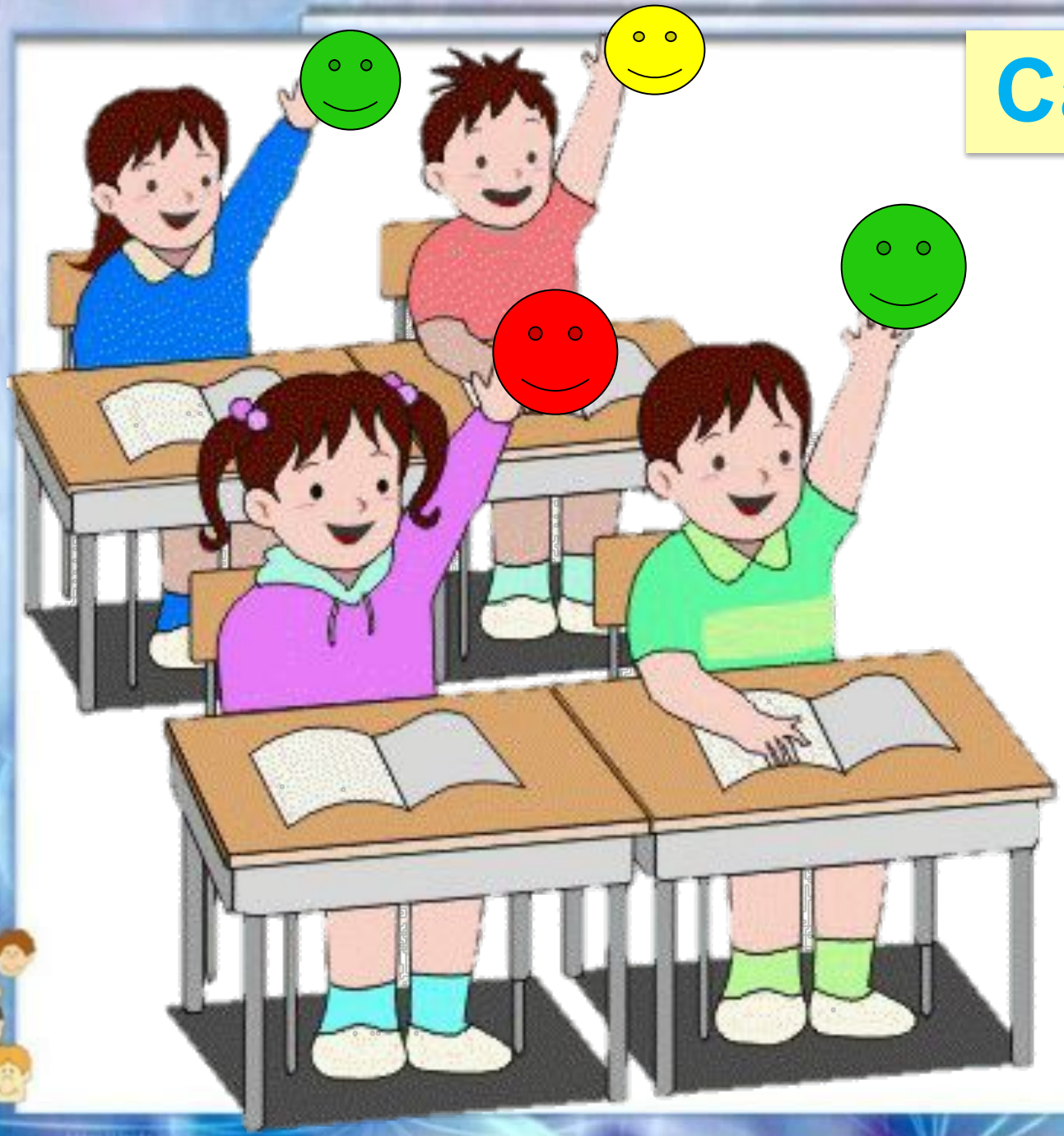

- Было трудно на уроке

- Я допускал ошибки

- Я хорошо работал на уроке

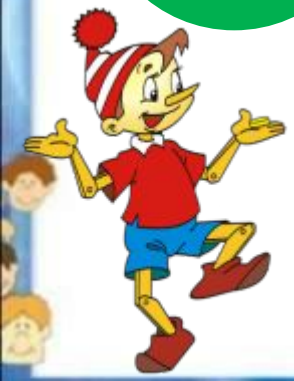