21 апреля.

Классная работа.

Чистописание.

21 21

12 12

Устный счёт

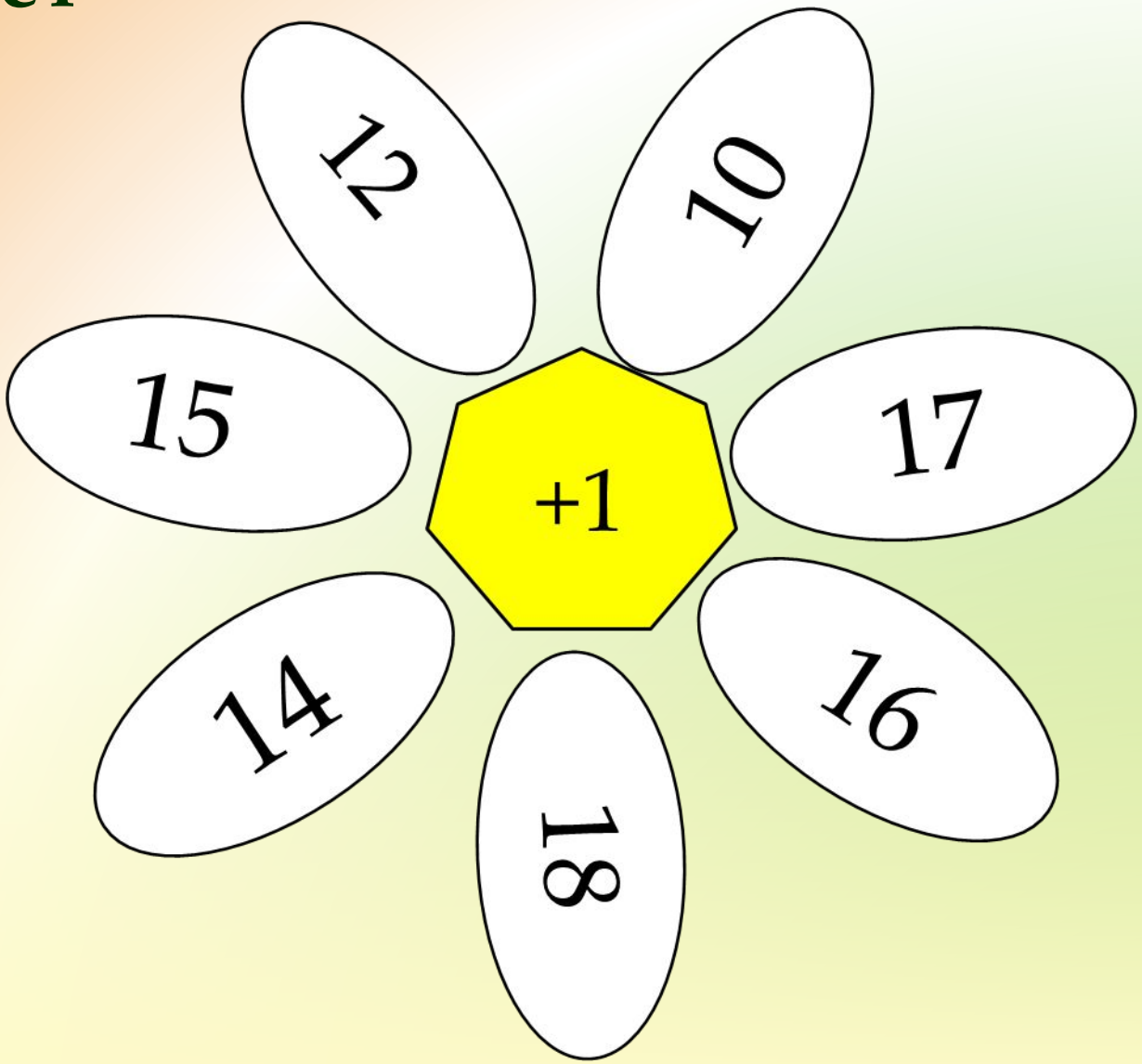

Чему мы должны научиться на уроке?

1. *Закрепить умения решать задачи на нахождение суммы.*
2. *Научиться решать задачи на нахождение неизвестного слагаемого.*
3. *Познакомиться с разными видами составления схем к задачам.*

Где задача?

№1.

Белка: Я собрала 8 букетов ромашек и 2 букета васильков. Сколько всего букетов я собрала?

№2.

Заяц: Я принёс 3 букета, а потом ещё 5. Как же я устал!

Задача на нахождение суммы.

Задача

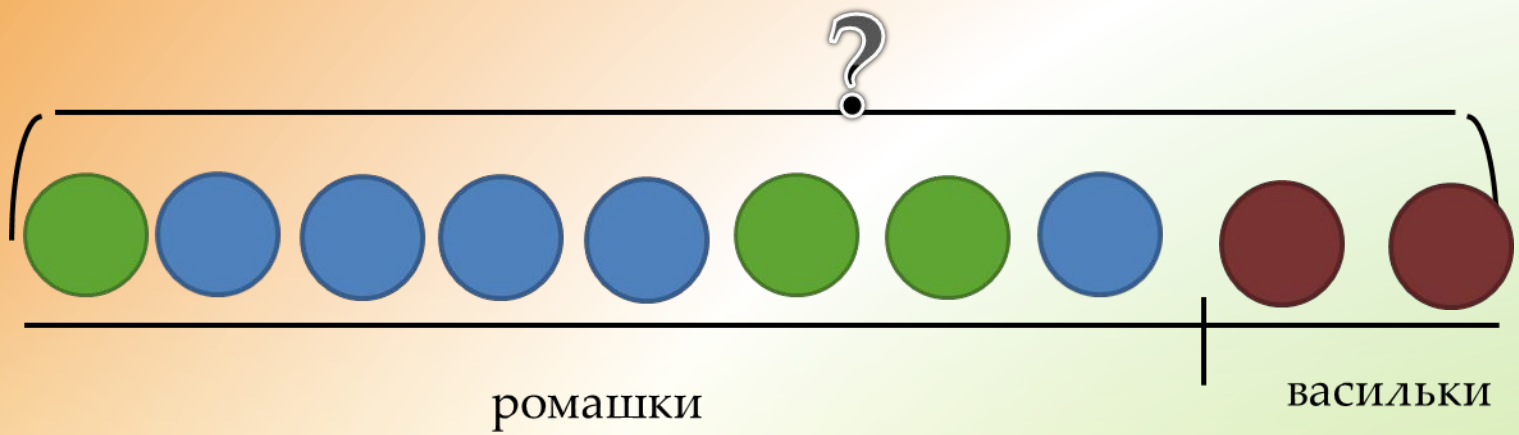

8+2=10 (к)

Ответ: 10 корзин.

Оцени себя!

Составьте задачу по схеме:

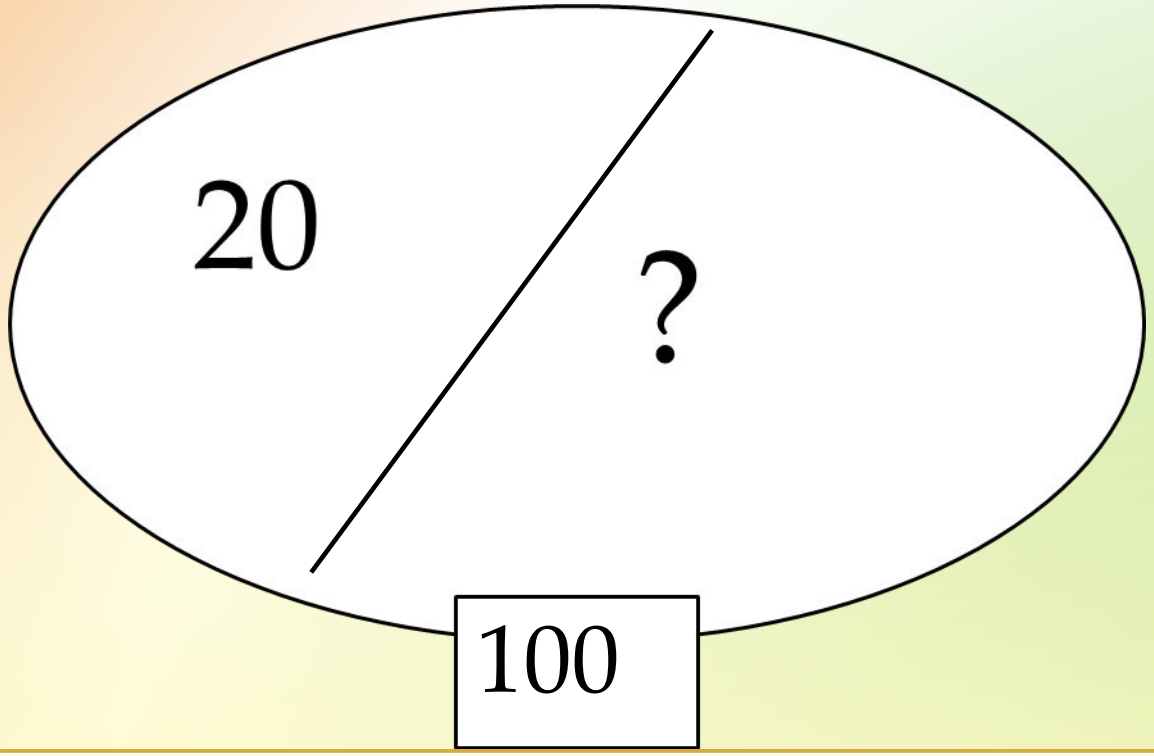

Задача на нахождение неизвестного слагаемого

Решение:

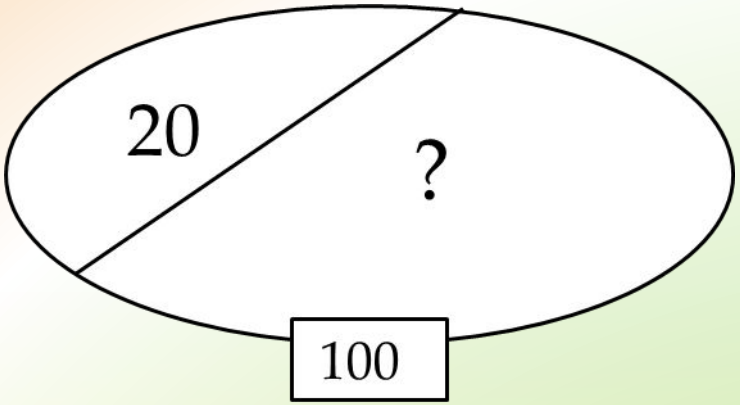

Чтобы найти неизвестное слагаемое, надо из суммы 100 вычесть известное слагаемое 20.

100 – 20 = 80 (р)

Ответ: 80 рублей.

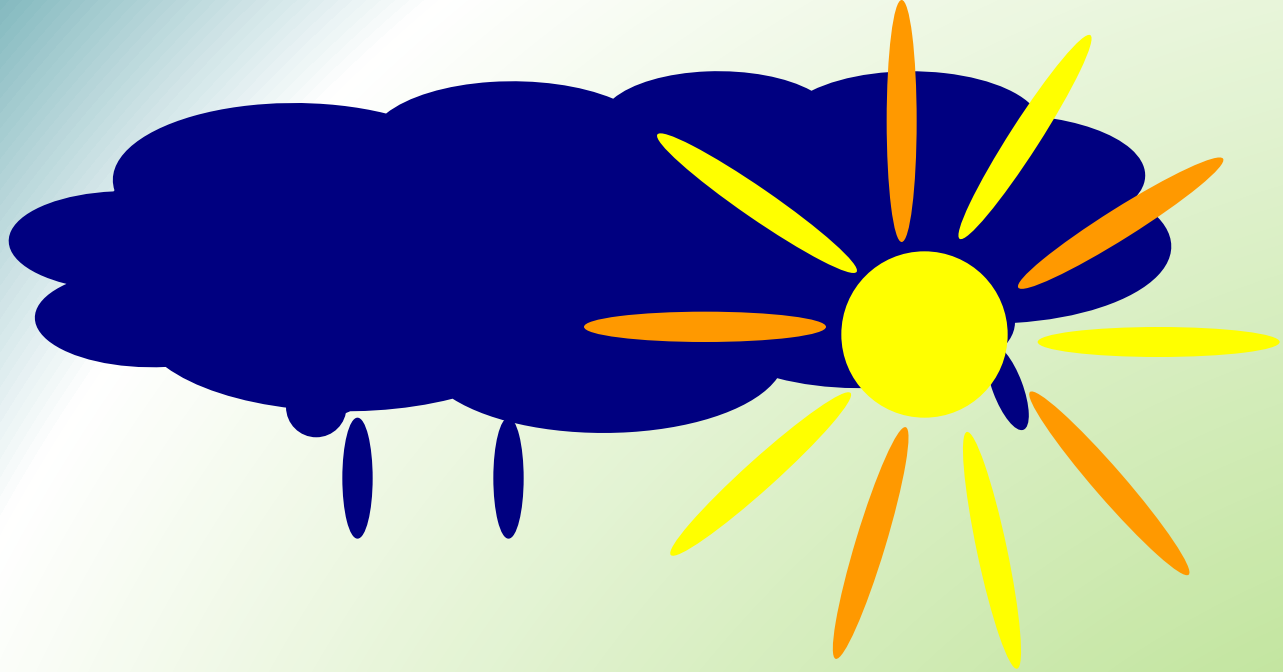

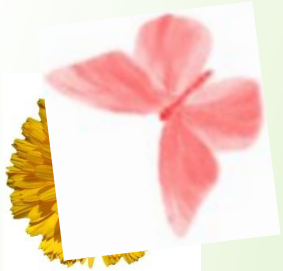

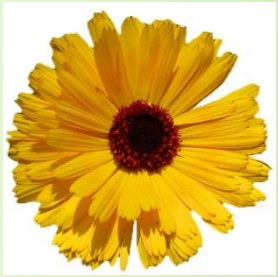

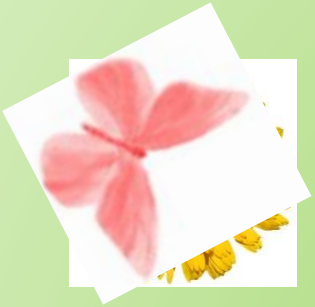

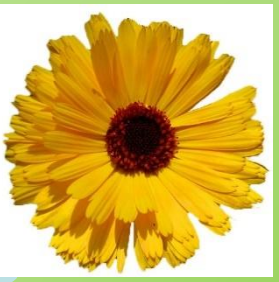

Задача №2, стр. 92.
Нарисуй схемы.
Обозначь неизвестное знаком «?»

а)

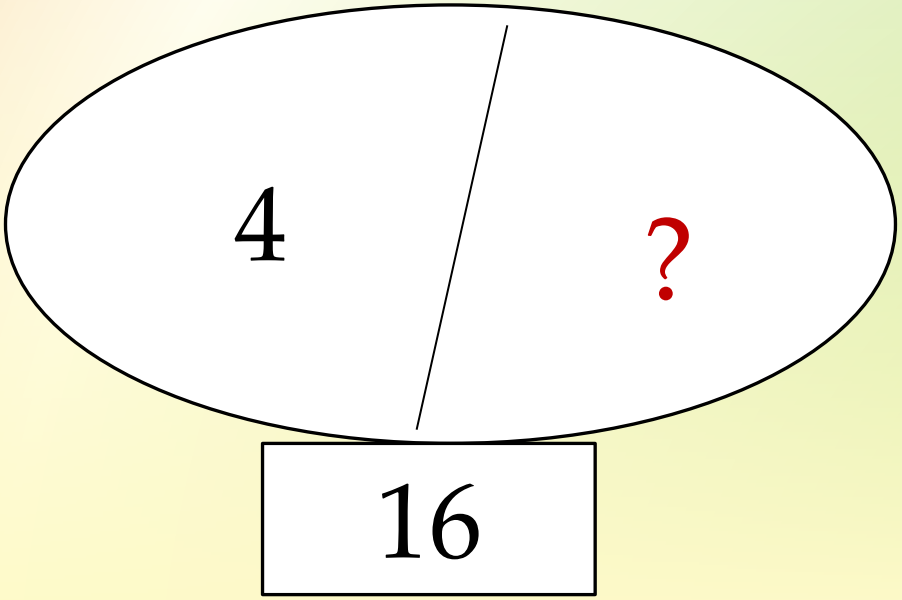

Укротитель вывел на арену 16 зверей: львов и тигров. Среди них было 4 льва.

16 – 4=12(т.)

б)

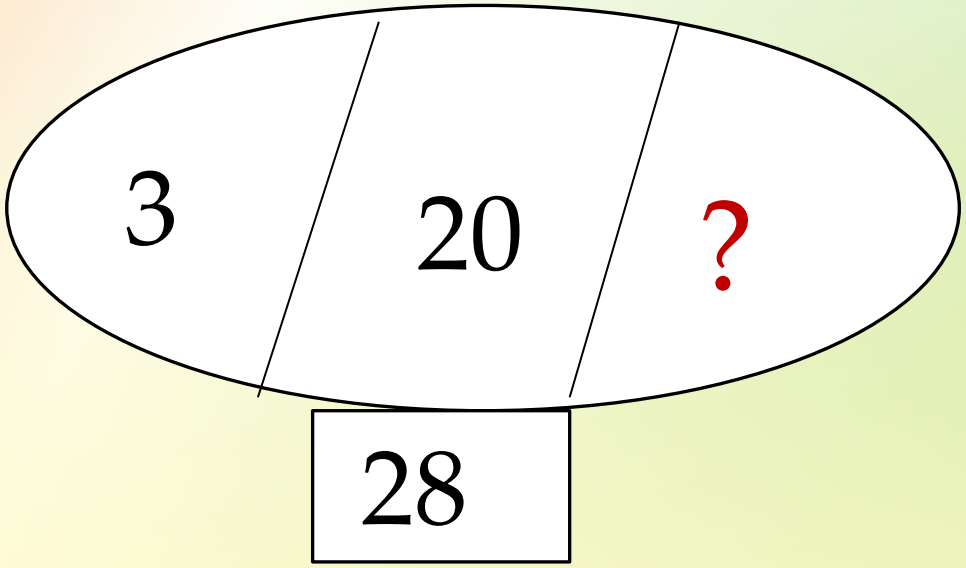

У дрессировщика 28 голубей. Из них 3 голубя сизых и 20 белых. Остальные коричневые.

28-20-3=5(к.)

в)

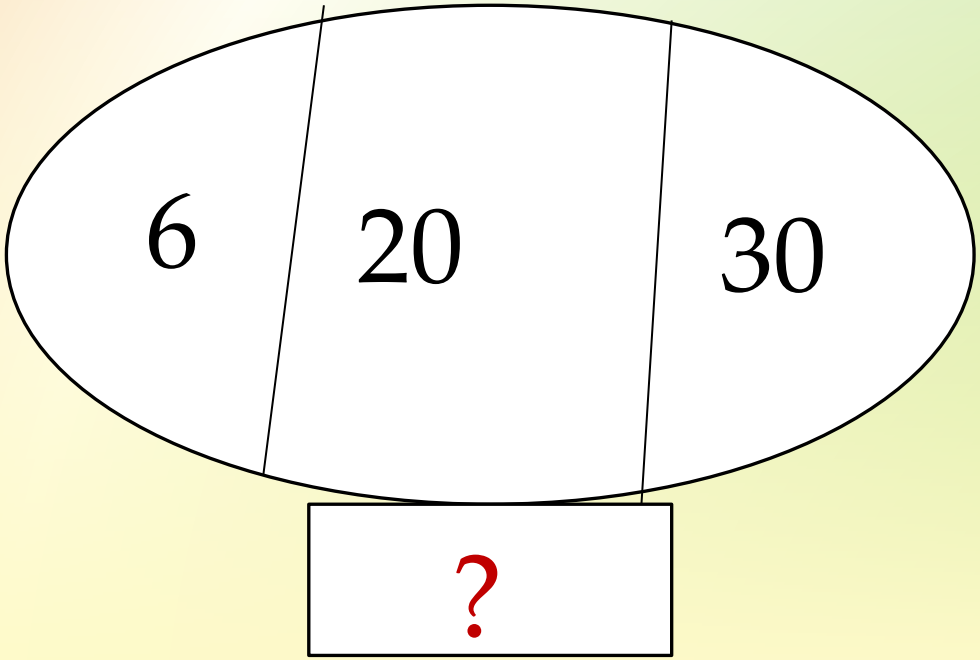

Фокусник вынул из шляпы множество предметов. Среди них 6 кроликов, 20 мышей и 30 штук разноцветной мелочи.

20+30+6=56(пр.)

Чему мы должны научиться на уроке?

1. Закрепить умения решать задачи на нахождение суммы.
2. Научиться решать задачи на нахождение неизвестного слагаемого.
3. Познакомиться с разным видом составления схем к задачам.

Самостоятельная работа

1. Рассмотри краткую запись каждой задачи. Восстановите задачи.

а) Было — 37 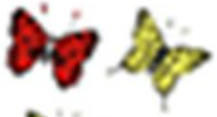

Из них — 6 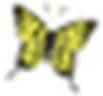

Сколько 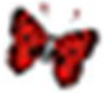 — ?

б) Было — 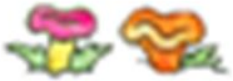 ?

Среди них — 4 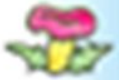

Остальные — 25 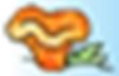

- Нарисуйте схемы и решите задачи.

Оцени себя!

Итог урока

Я узнал…

Я научился…

Мне понравилось…

Я затруднялся…

Моё настроение…

Домашнее задание:

- Стр.92-93, № 3 и 4

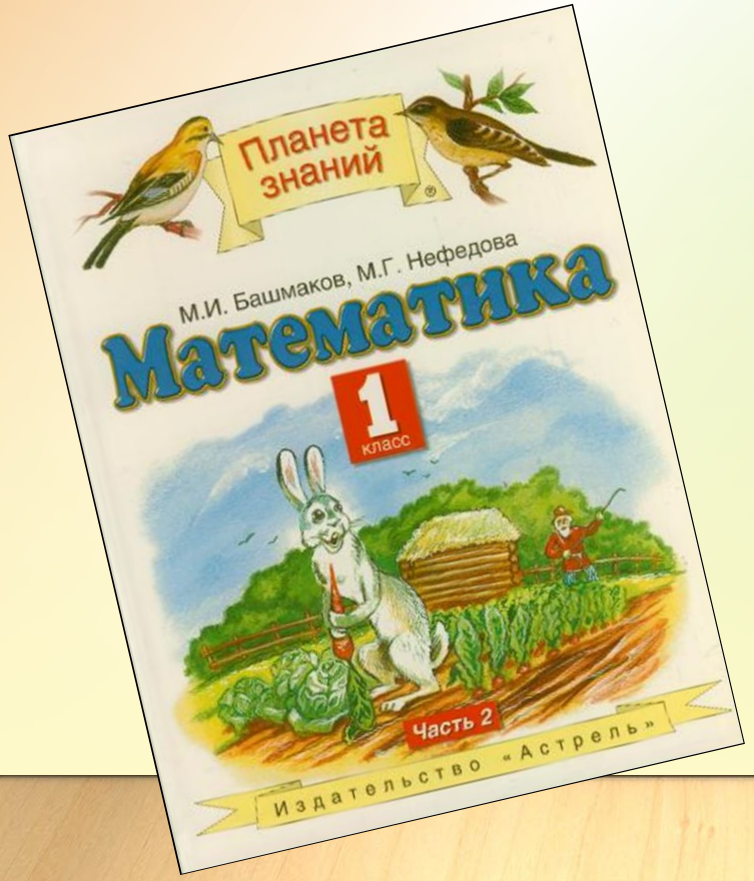

Спасибо за уро

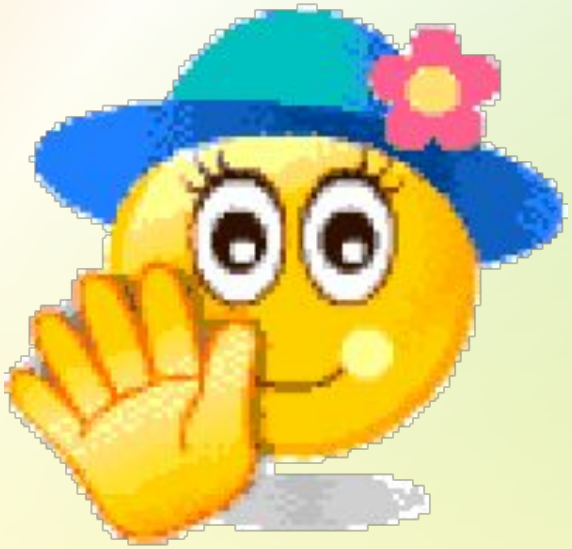