Проверочная работа по биологии 6 класс природные зоны

(саванна)

учитель МОУ "СОШ № 124"
Перевалова С.В.

Из предложенных растений выберите только те, которые произрастают в тундре.

Наведите курсор мыши на рисунок, если ничего не происходит, значит вы выбрали не верный рисунок.

Саванна

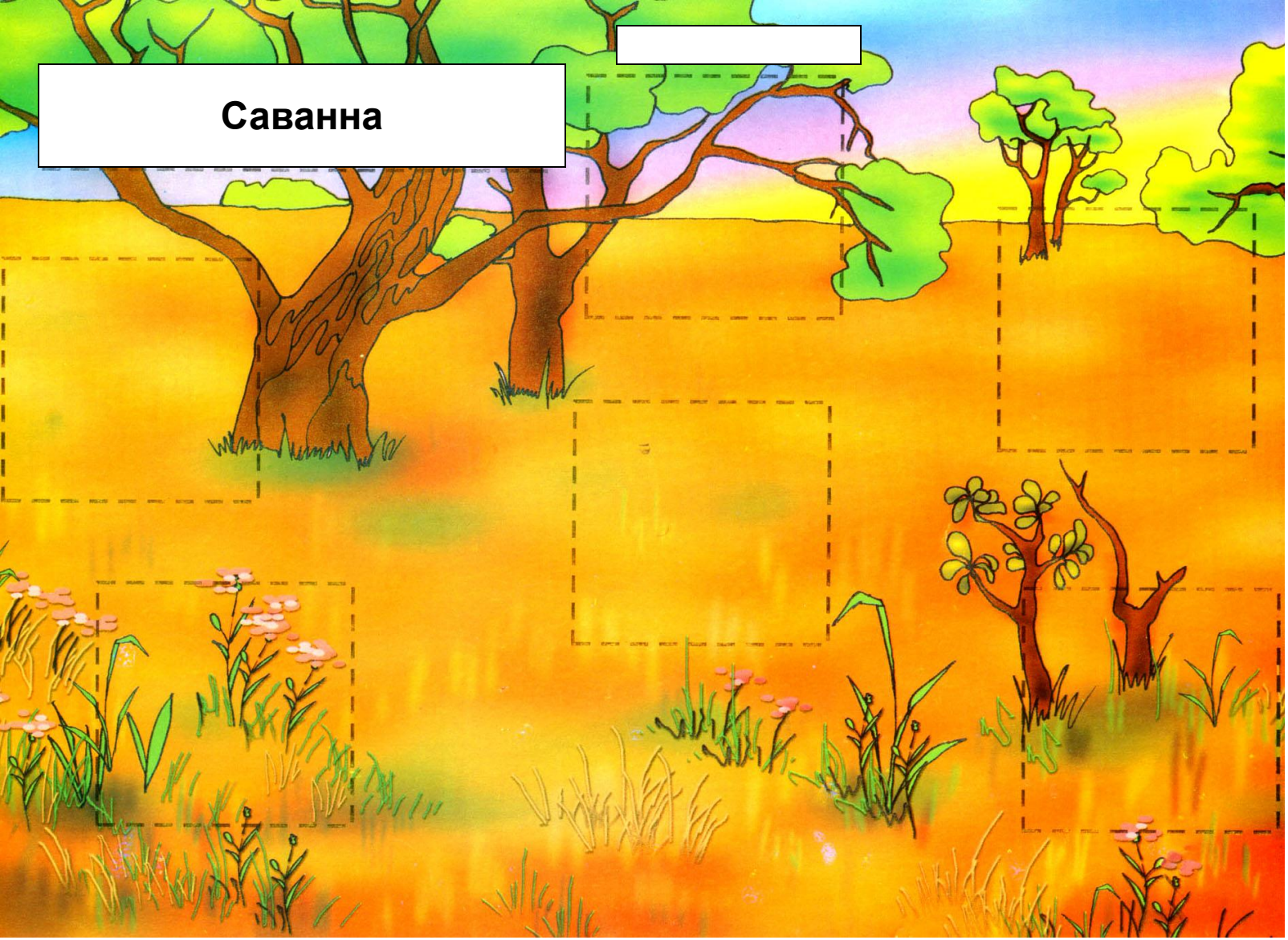

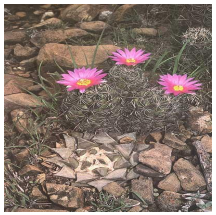

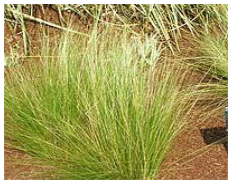

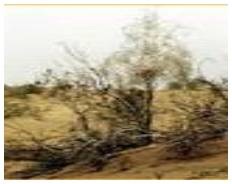

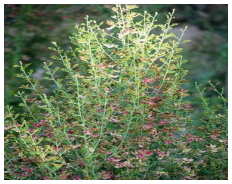

В каждом ряду одно растение лишнее.

Найдите это растение!

1.

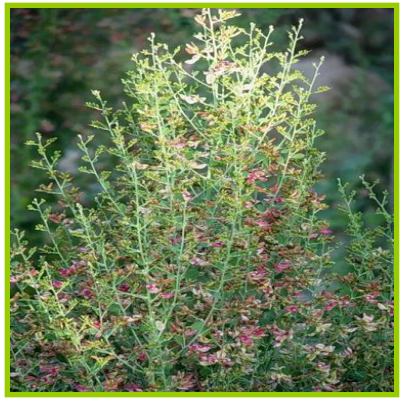
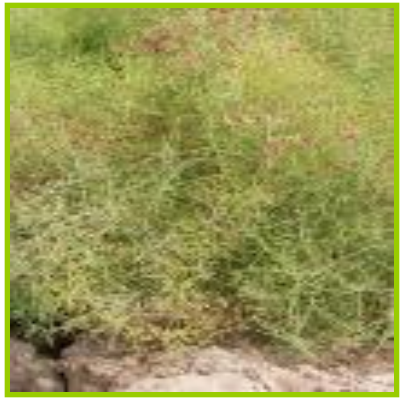
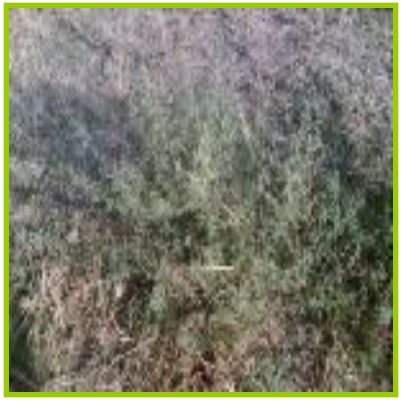
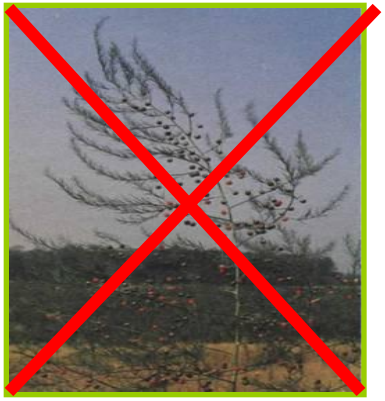

2.

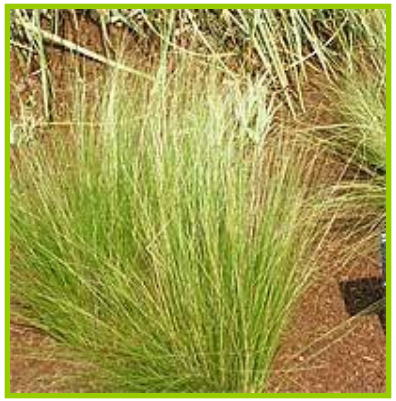
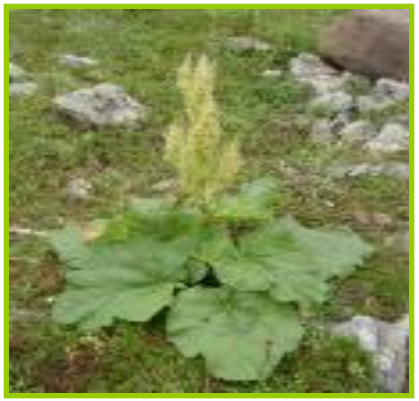
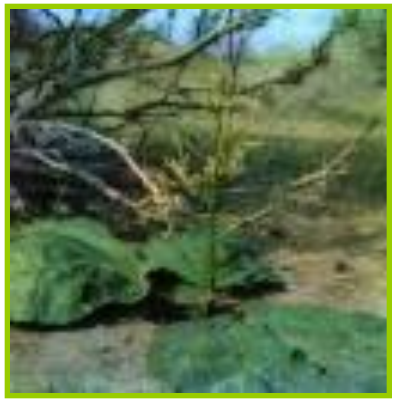
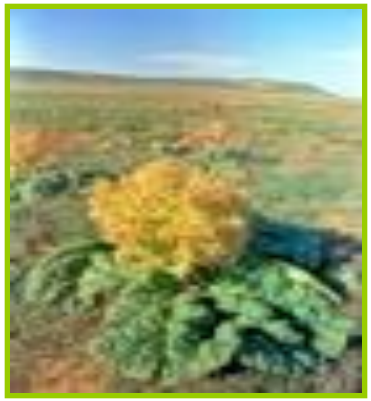

3.

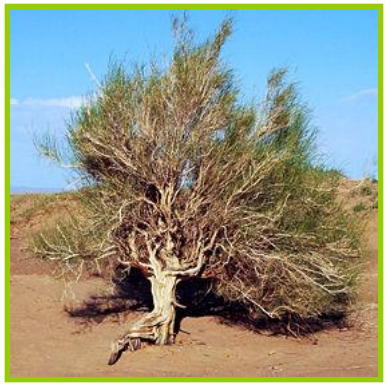
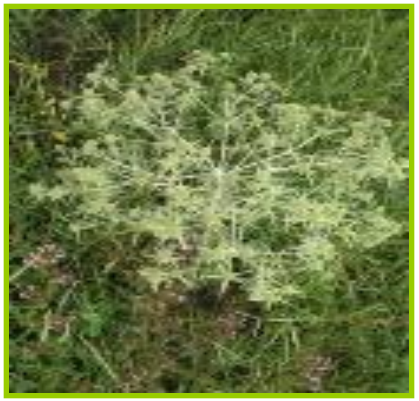
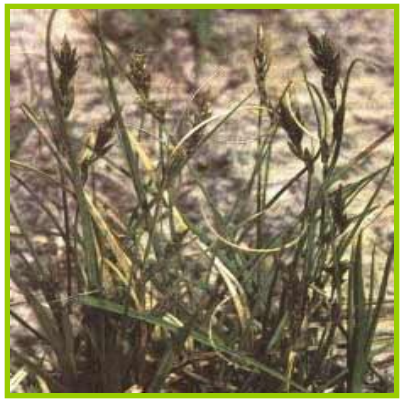
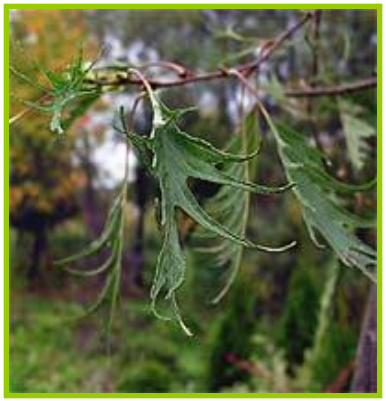