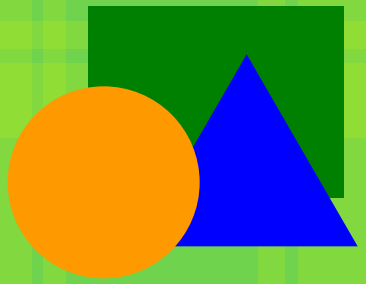

Доминино

До – два

Мино - клетка

До-мино – две клетки

Постройте каждому понятию фигуру

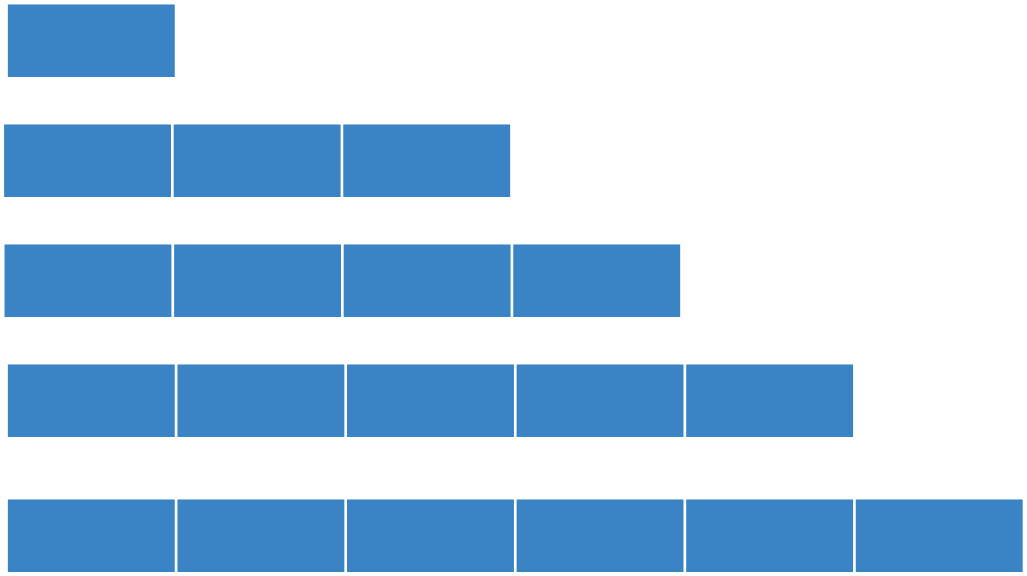

- Мономино
- Тримино
- Тетрамино
- Пентамино
- Гегсамино

Полимино

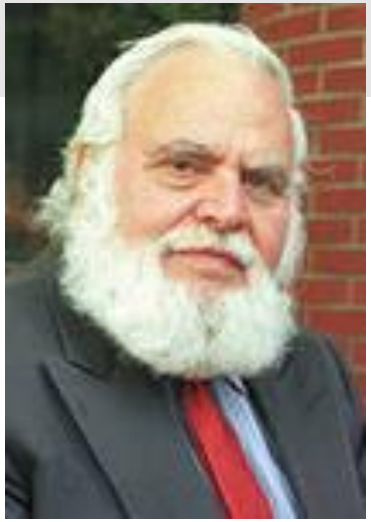

Соломон Вольф Голомб

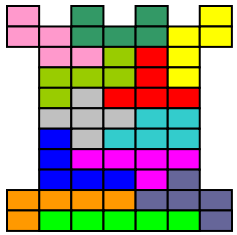

Соломон Вольф Голомб определил полимино как «односвязную» фигуру, составленную из квадратов. Односвязность фигуры означает, что каждый входящий в нее квадрат имеет по крайней мере одну сторону, общую с другим входящим в нее же квадратом.

Тримино

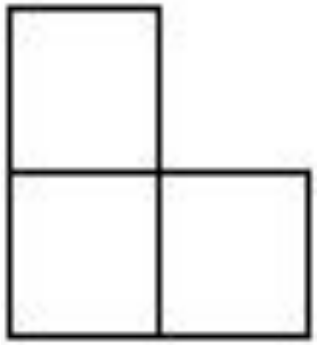

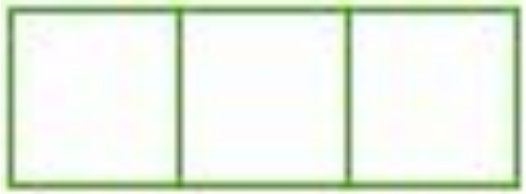

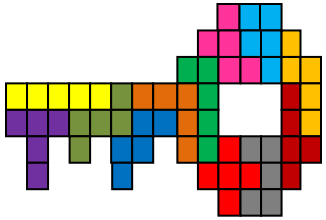

Найдите все возможные способы расположения клеток в Тримино.

Фигуры из Тримино

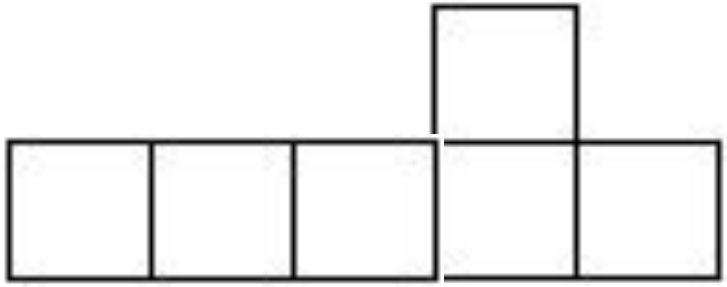

Грузовик

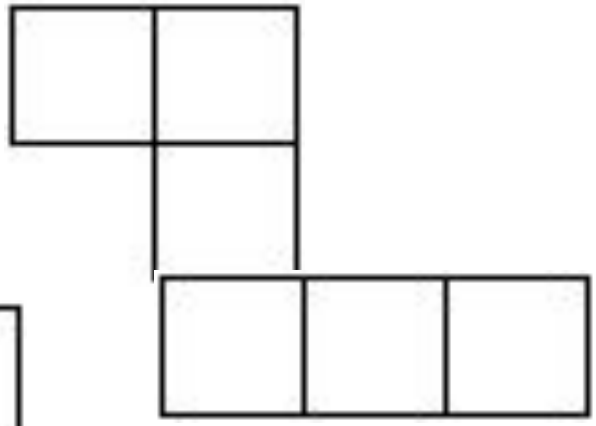

Гусь

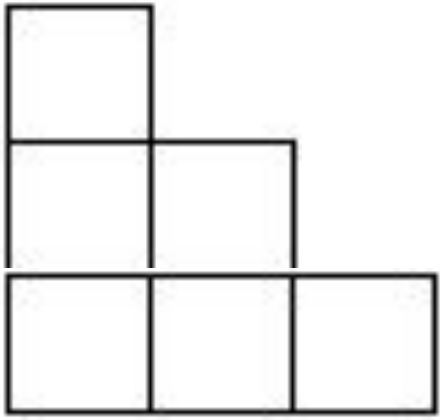

Ступеньки

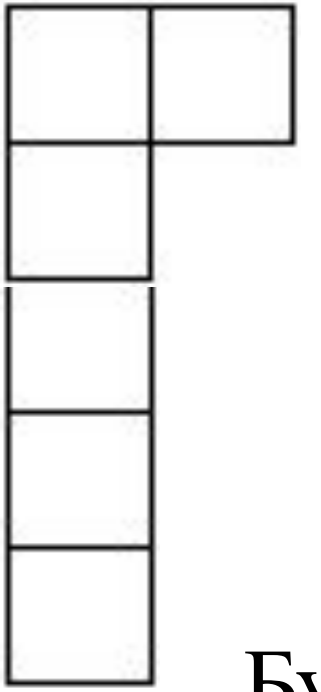

Буква Г

Тетрамино

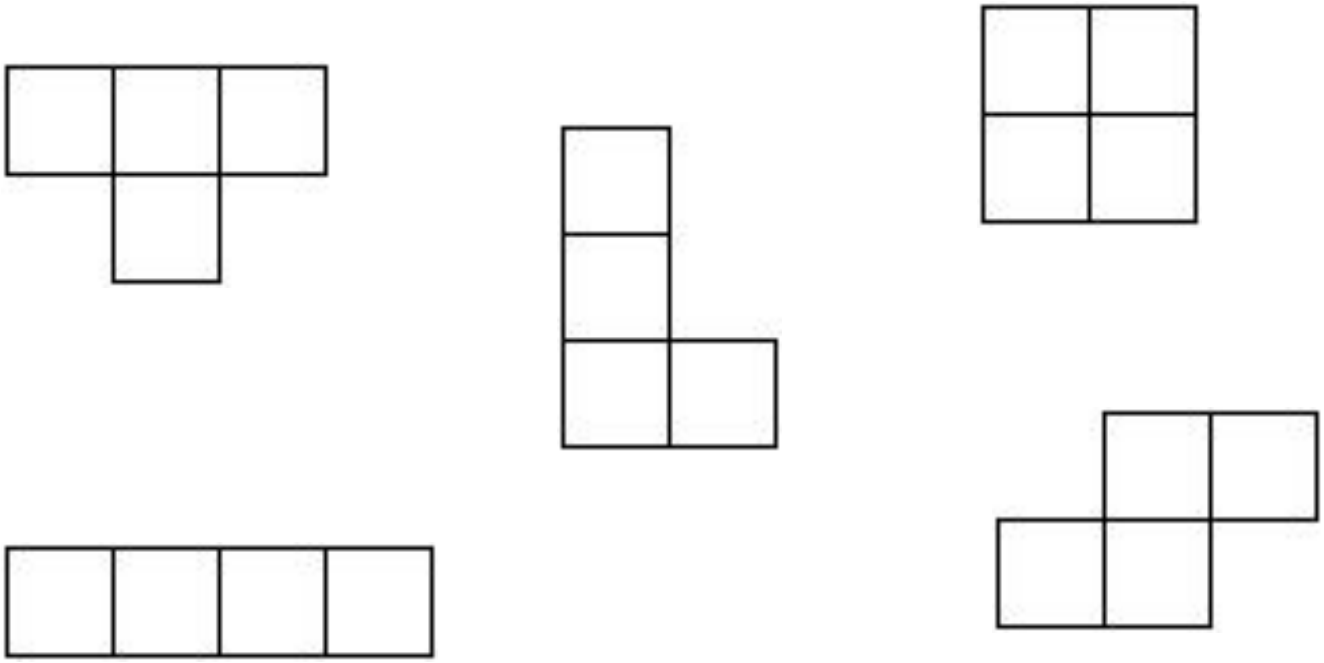

Найдите все возможные способы расположения клеток в Тетрамино.

Фигуры из Тетрамино

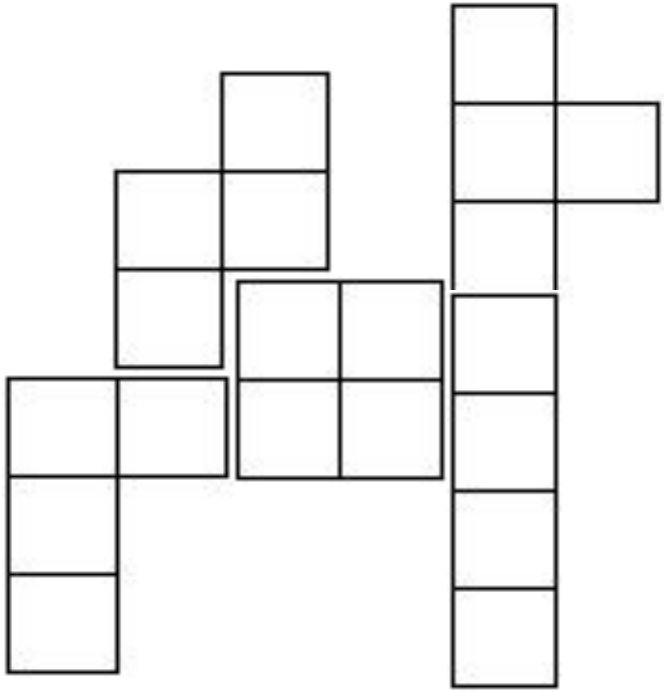

Верблюд

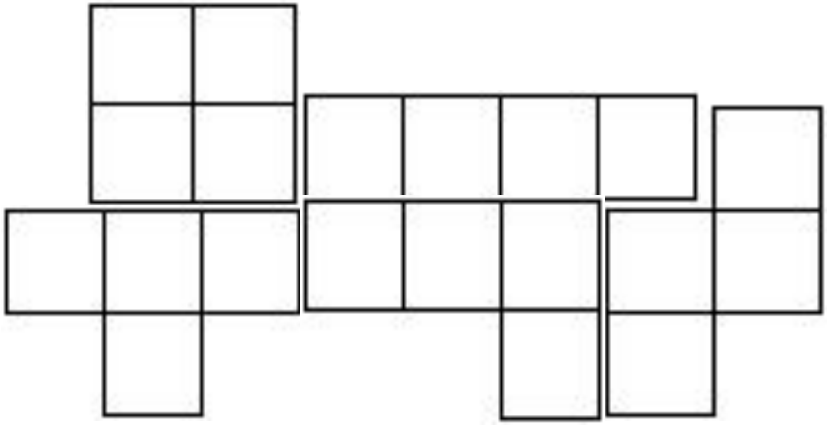

Грузовик