Урок математики в 1 классе

Настрой на урок

С малой удачи начинается большой успех!

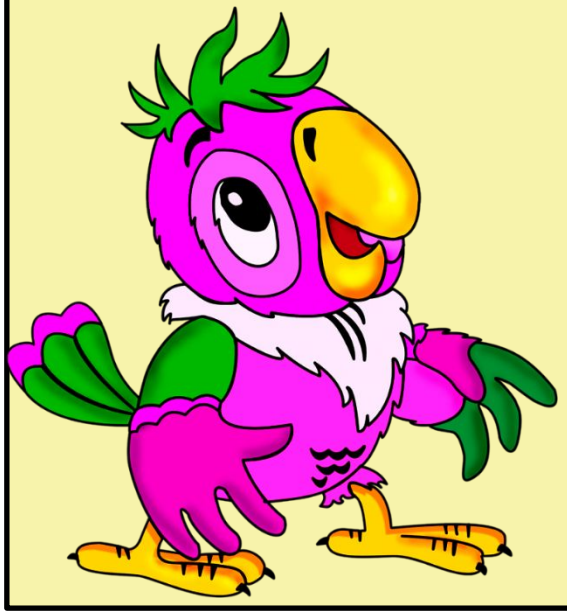

Счёт

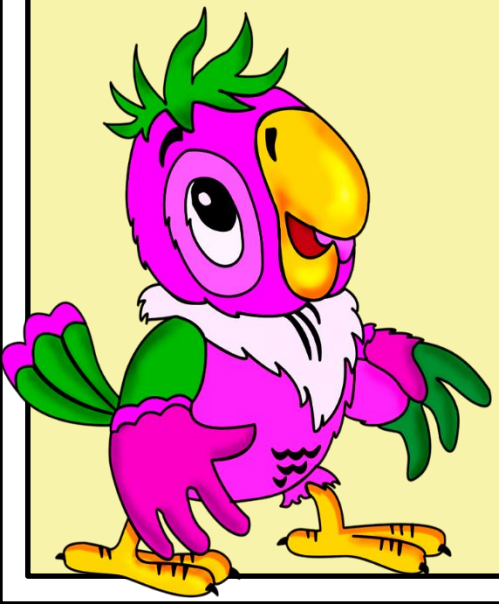

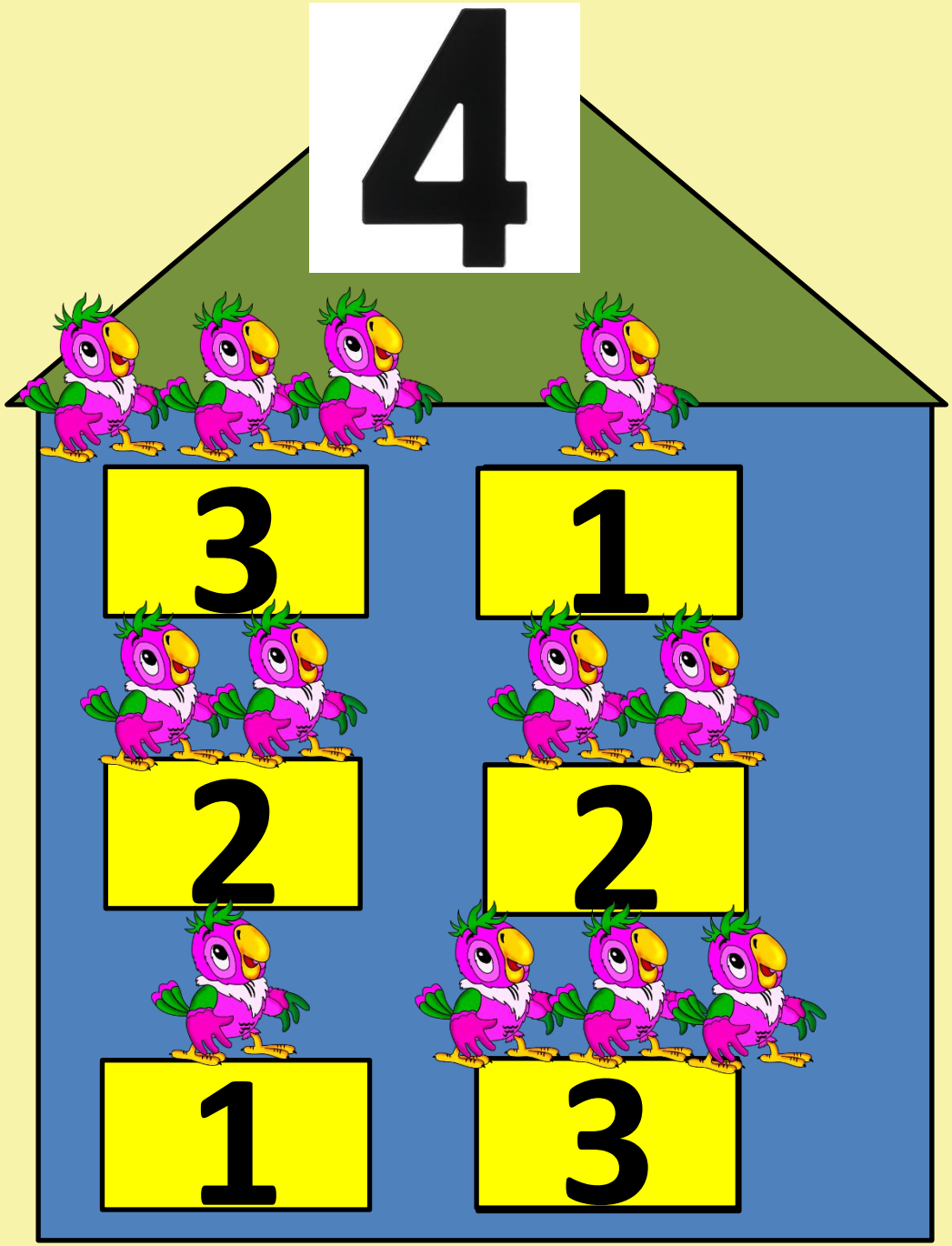

Счёт до 20 по рядам

Счёт от 6 до 9

Счёт от 2 до 7

Счёт от 10 до 5

Счёт от 8 до 3

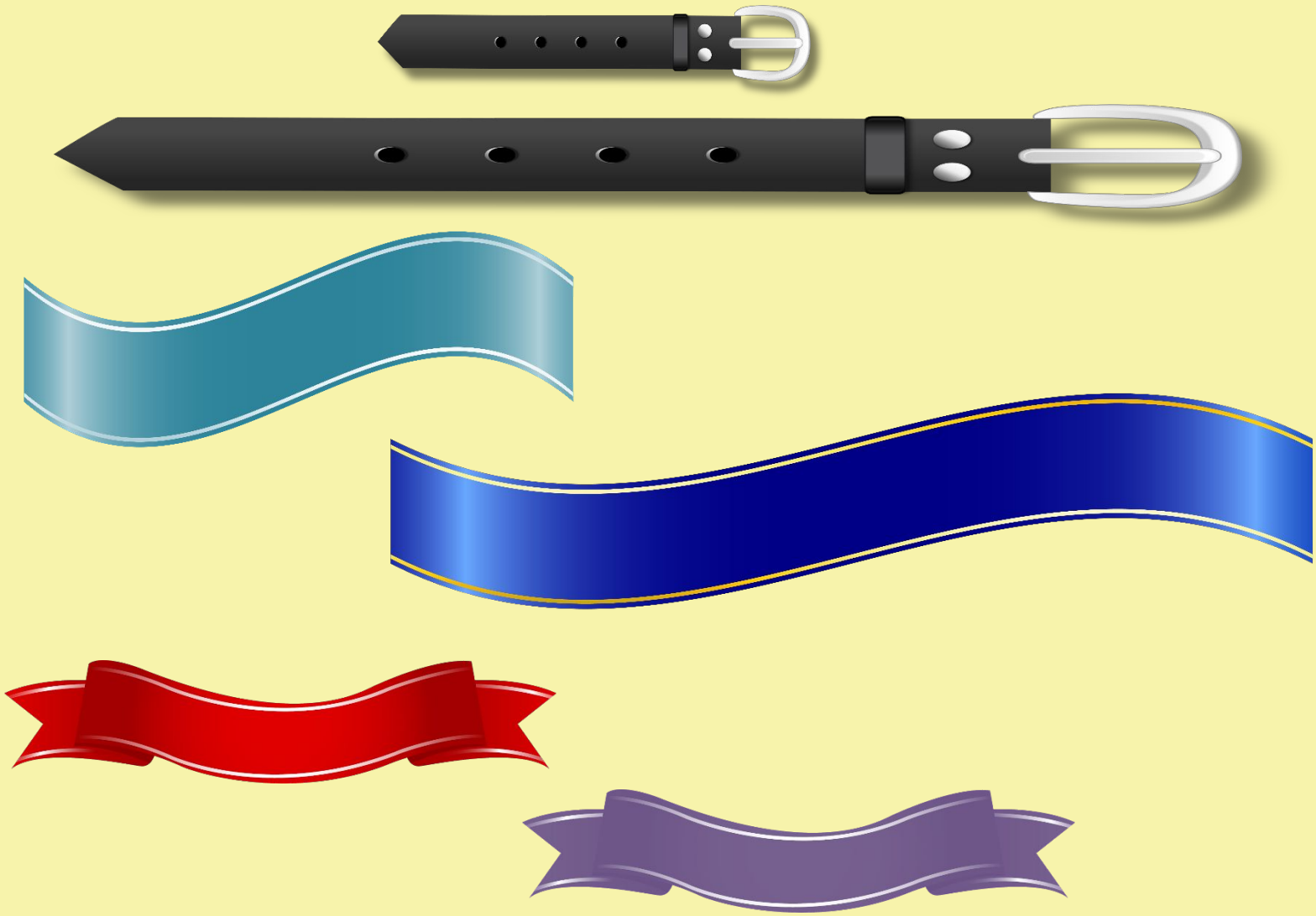

4
3
1
2
2
1
3

?????

Тема урока

Длиннее, короче

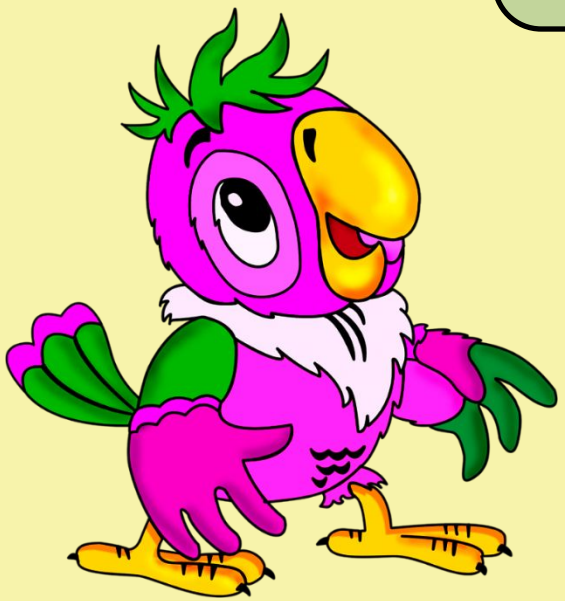

Одинаковые по длине

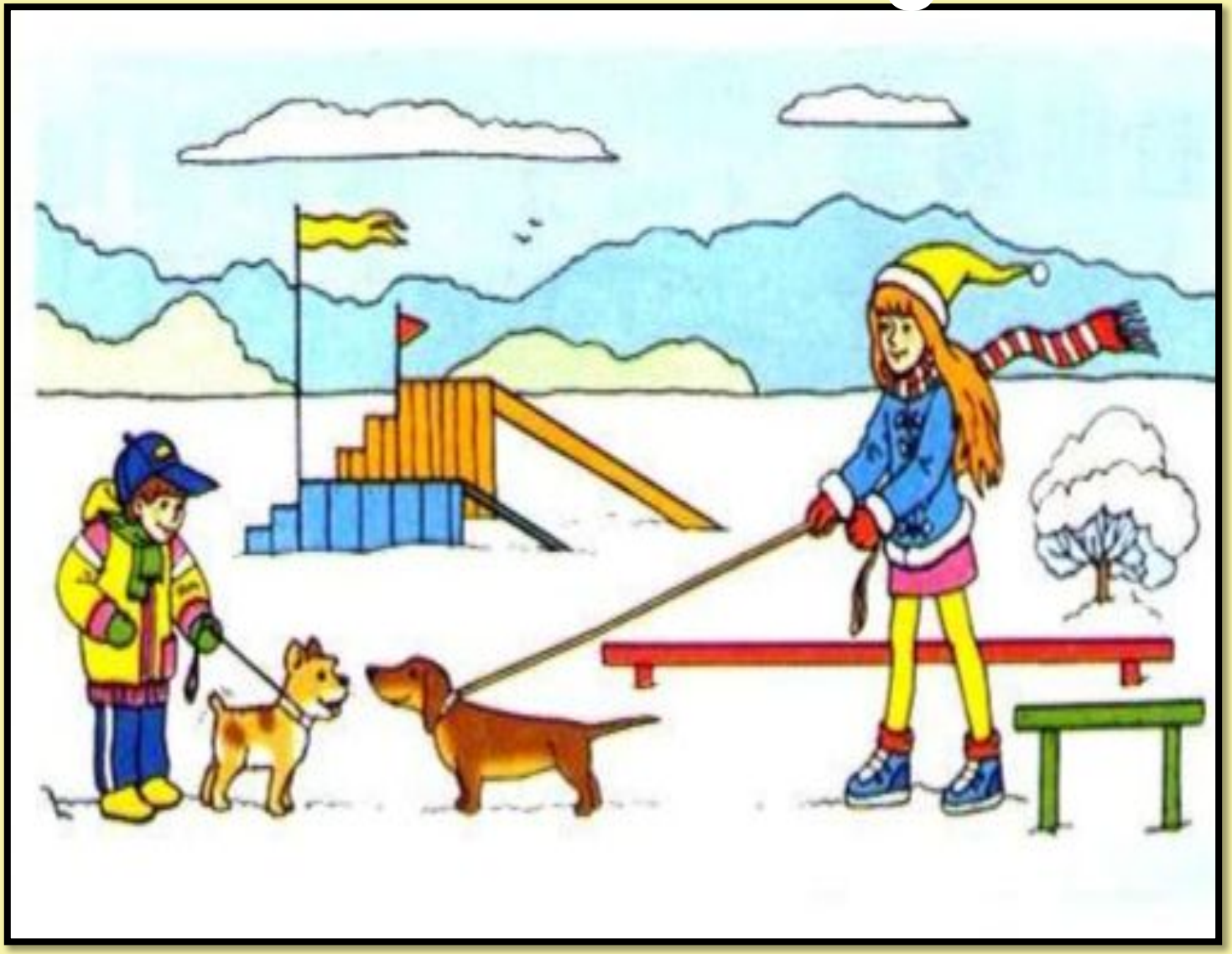

Короче

Длиннее

Сравни

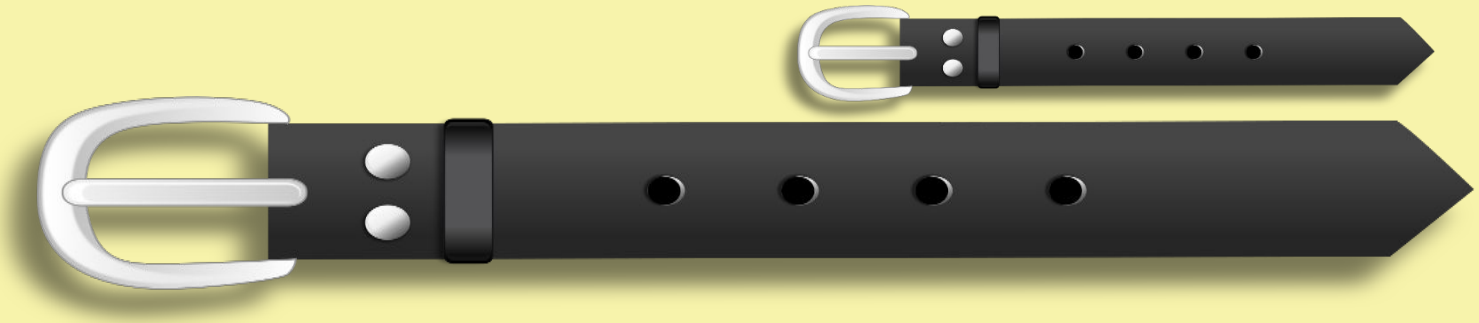

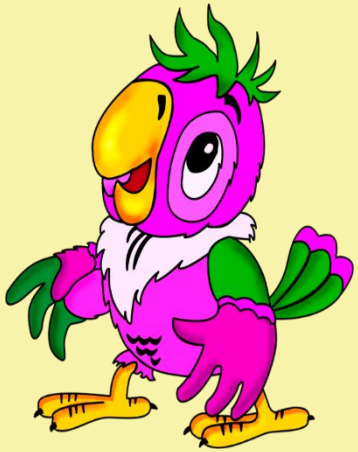

Сравни

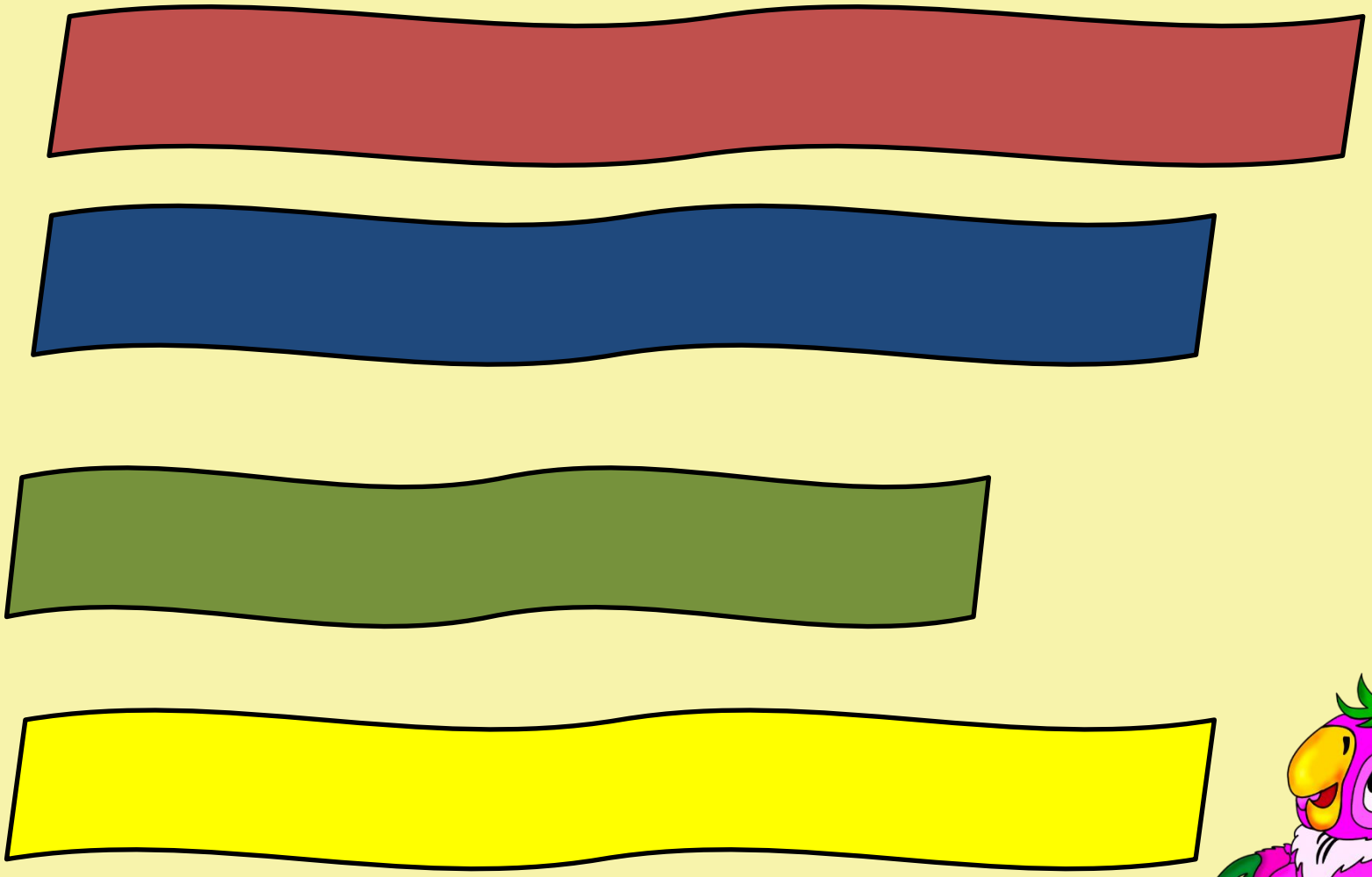

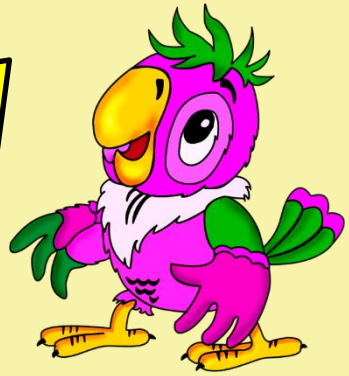

Практическая работа

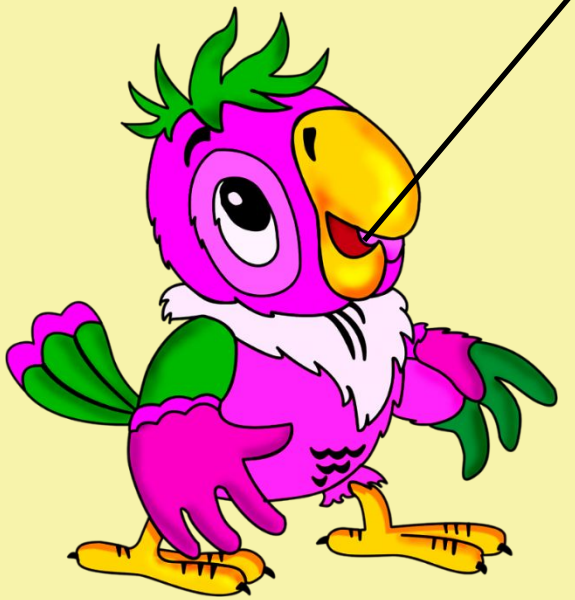

Помогите сравнить!

Составь примеры

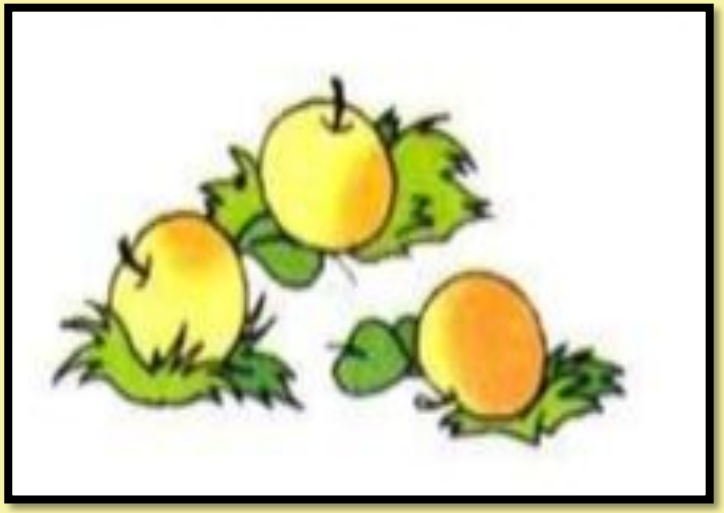

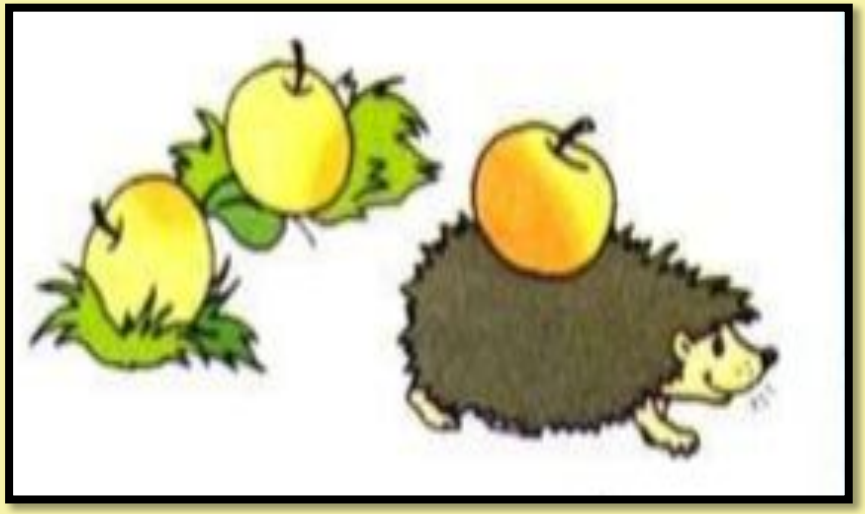

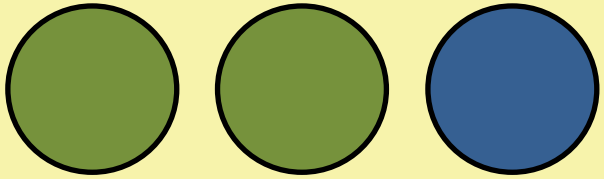

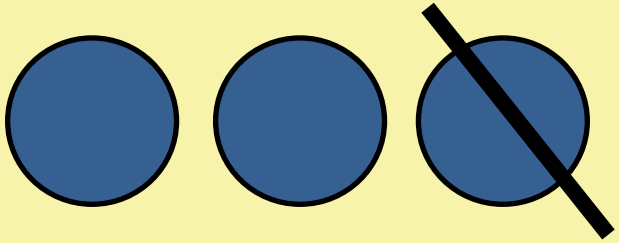

2 + 1 = 3

3 – 1 = 2

Составь примеры

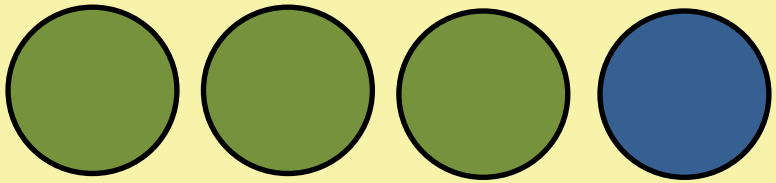

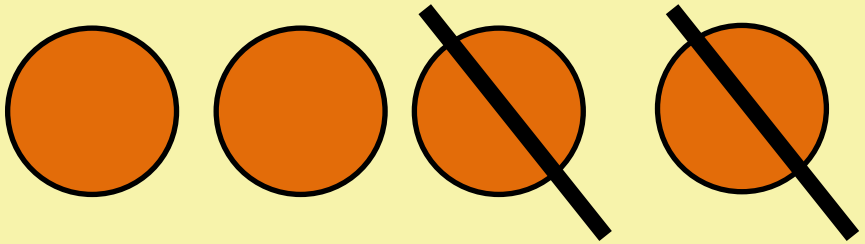

3 + 1 = 4

4 – 2 = 2

Раздели на 2 группы

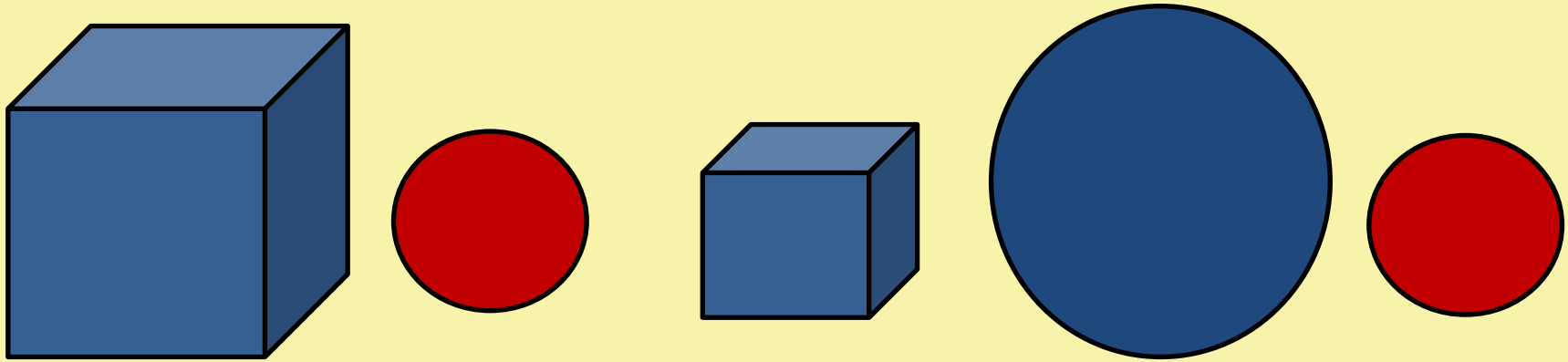

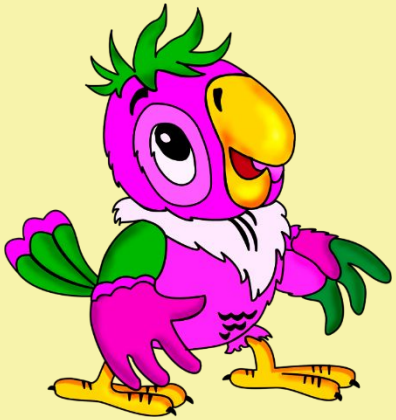

Соедини

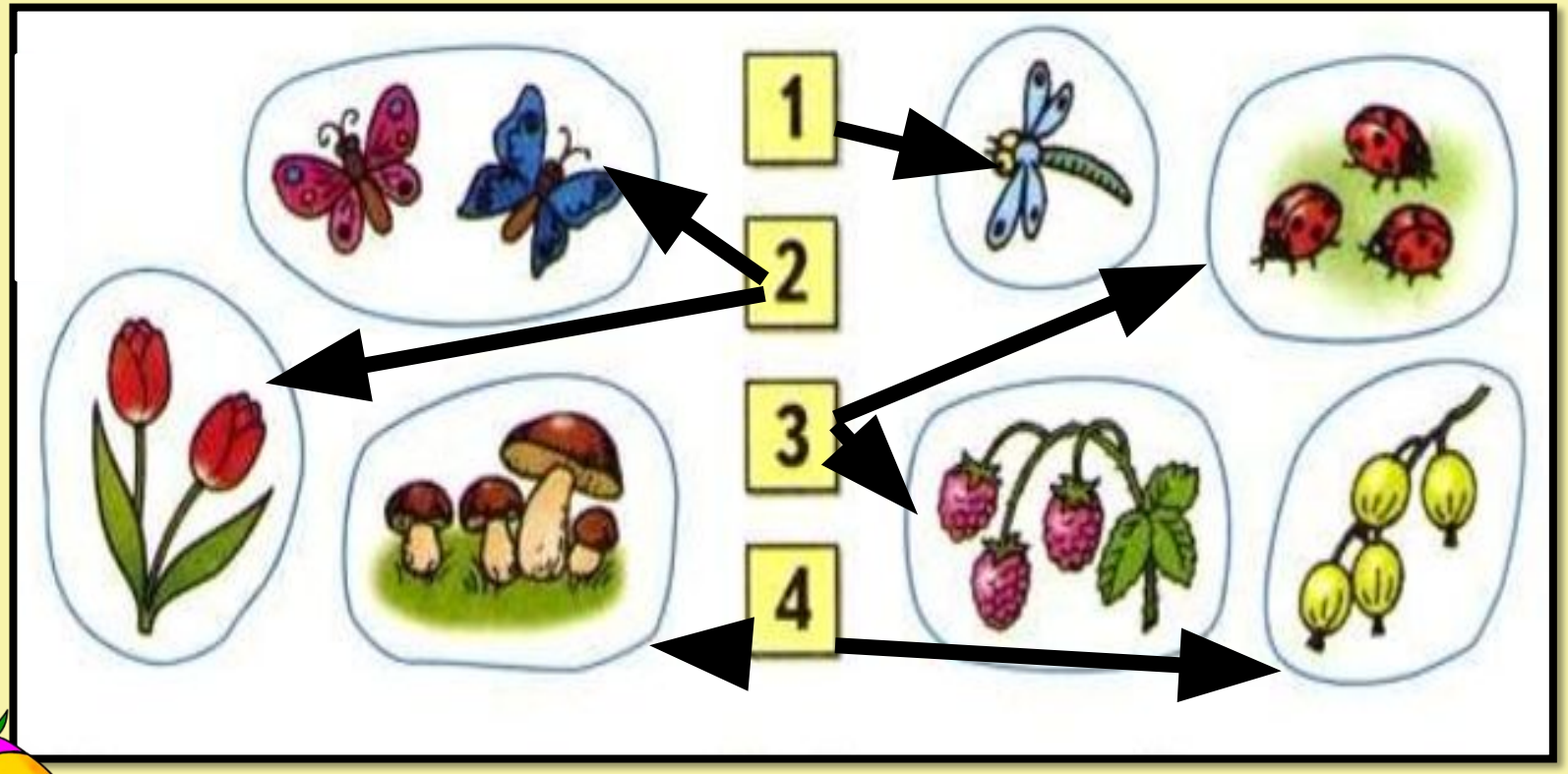

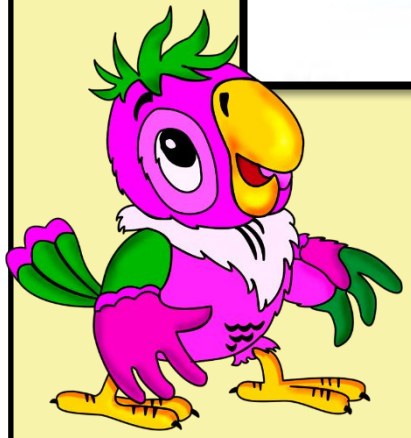

Помоги!!!

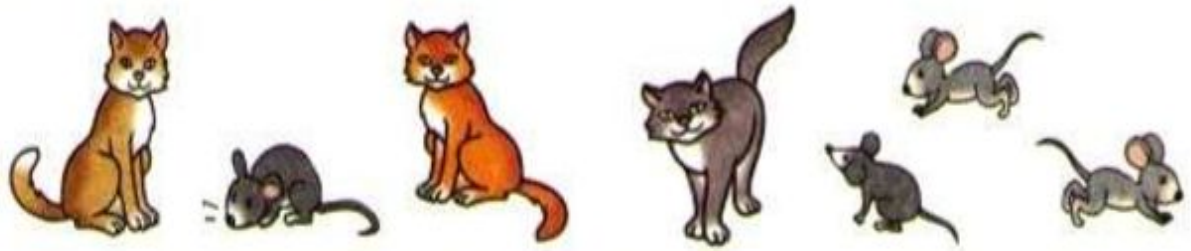

Кошки	●	●	●		
Мышки	▲	▲	▲	▲	

Закрась рамку с правильным ответом.

Кошек МЕНЬШЕ, чем мышек.

Мышек МЕНЬШЕ, чем кошек.

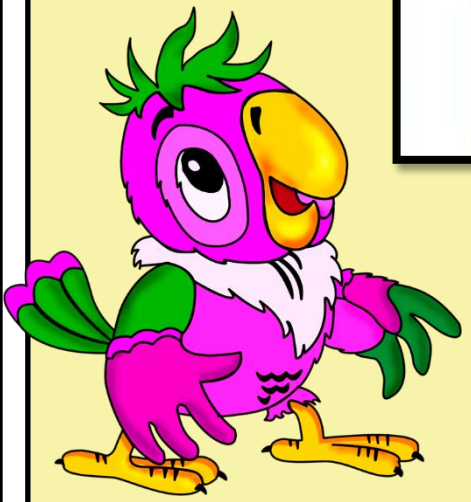

Составь схемы

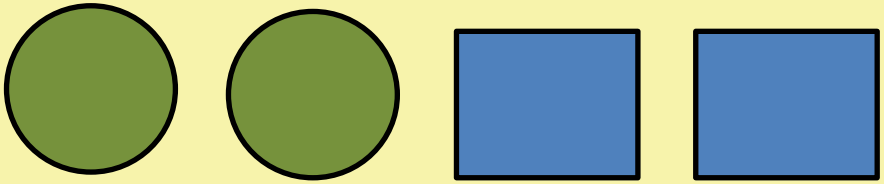

2 + 2 = 4

4 – 1 = 3

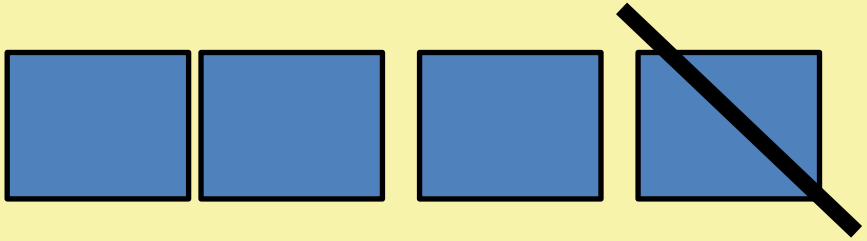

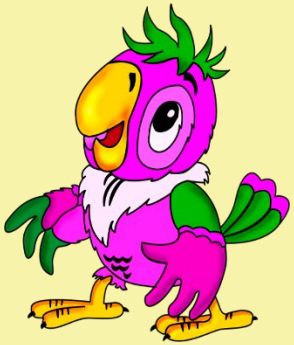

Самооценка

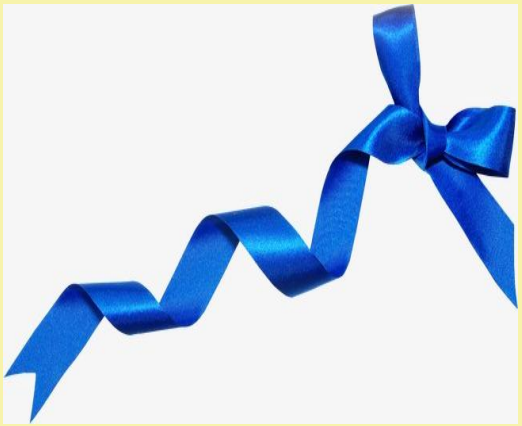

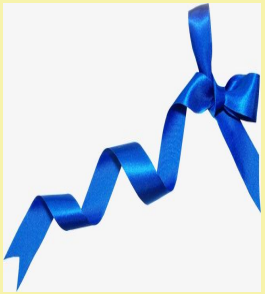

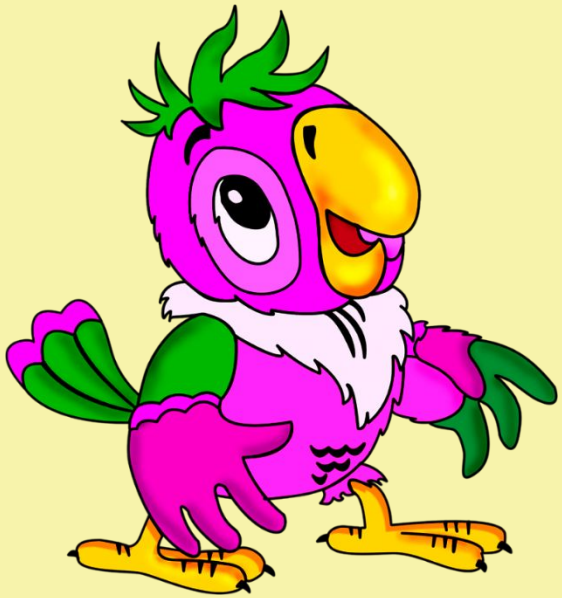

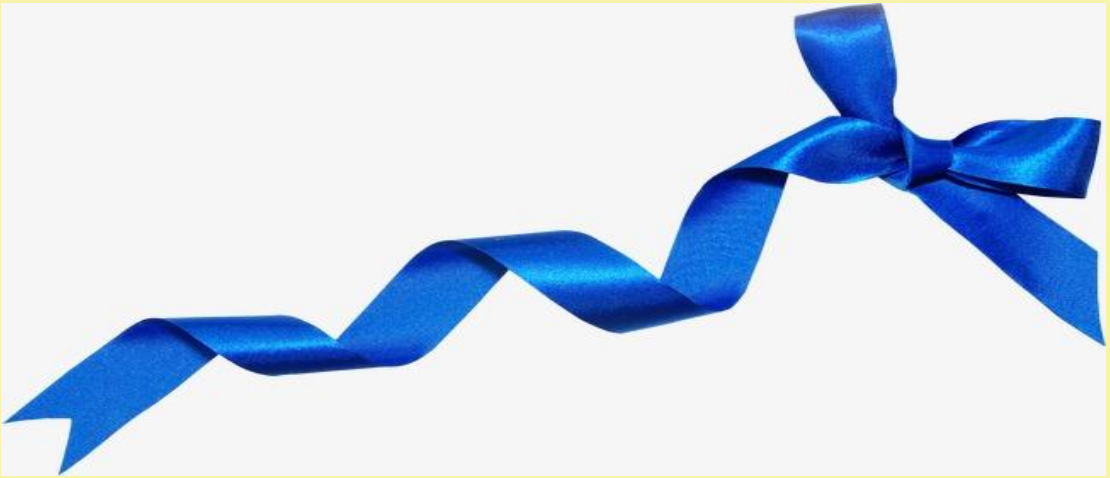

Итог урока

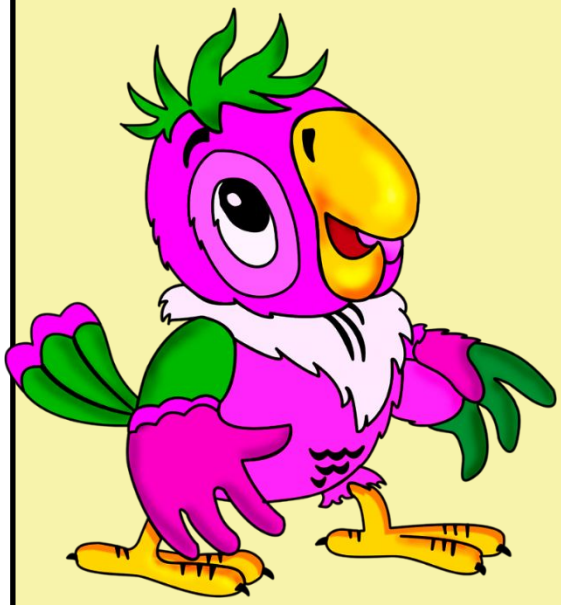

Мы узнали …

Мы умеем …