На сколько больше?
На сколько меньше?

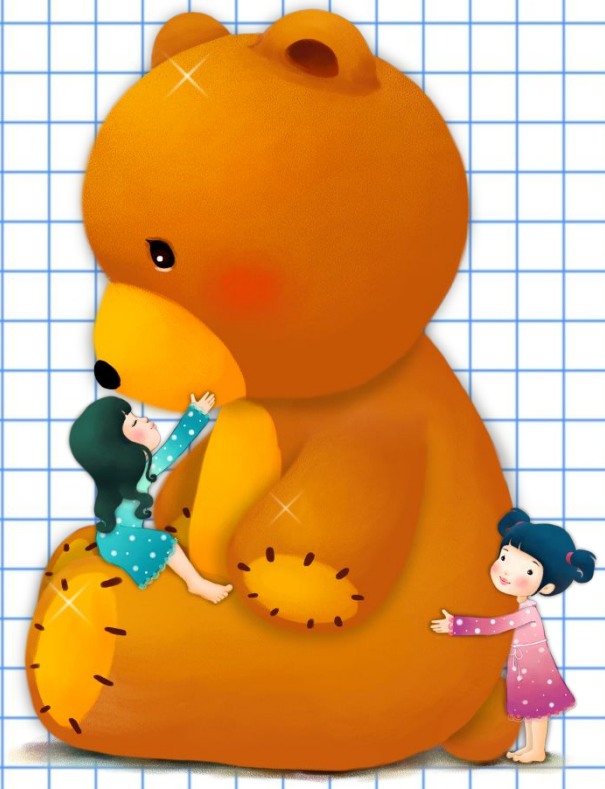

Урок № 7

УСТНЫЙ СЧЁТ

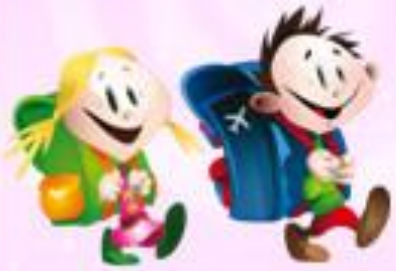

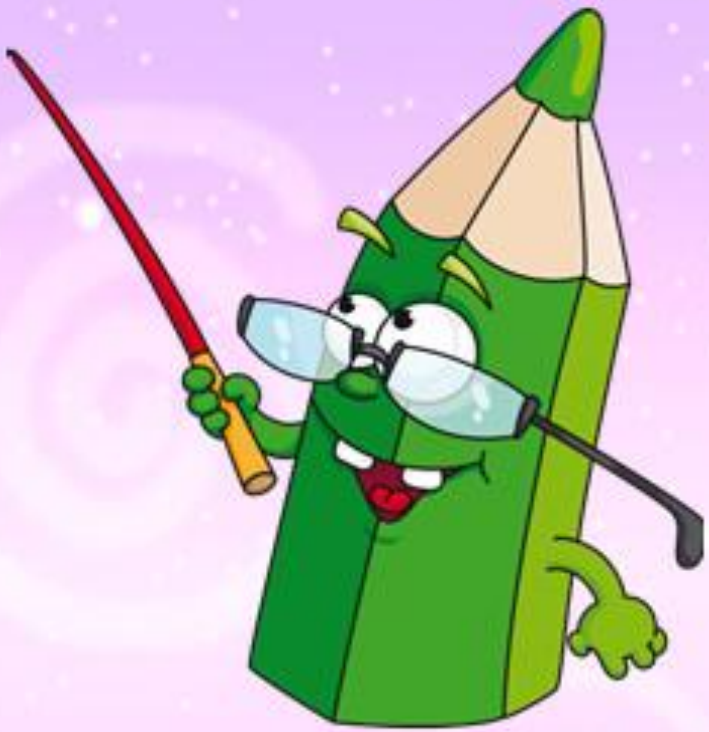

Начни счёт с …

3

6

Сосчитай от …

9 до 5

Назови предыдущее число.

6 9

Назови следующее число.

4 7

Назови соседей.

5 и 8

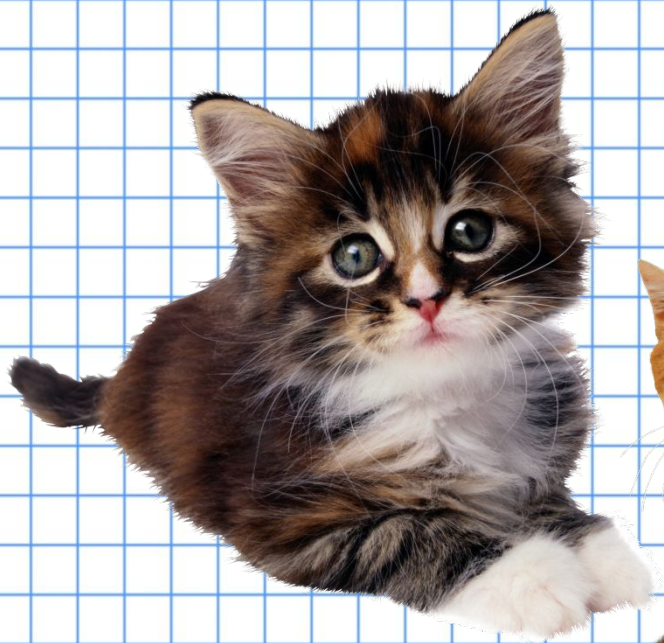

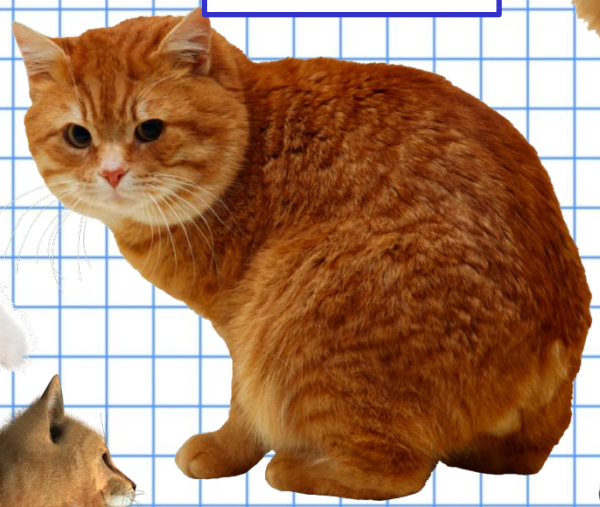

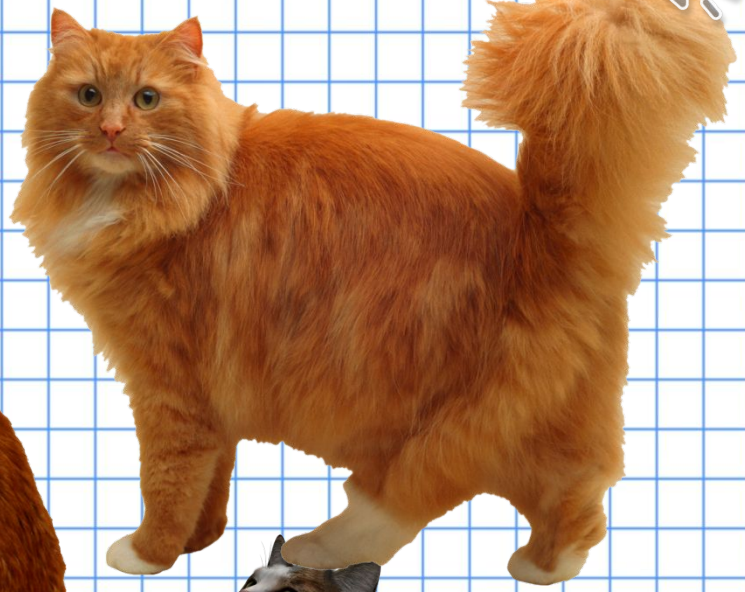

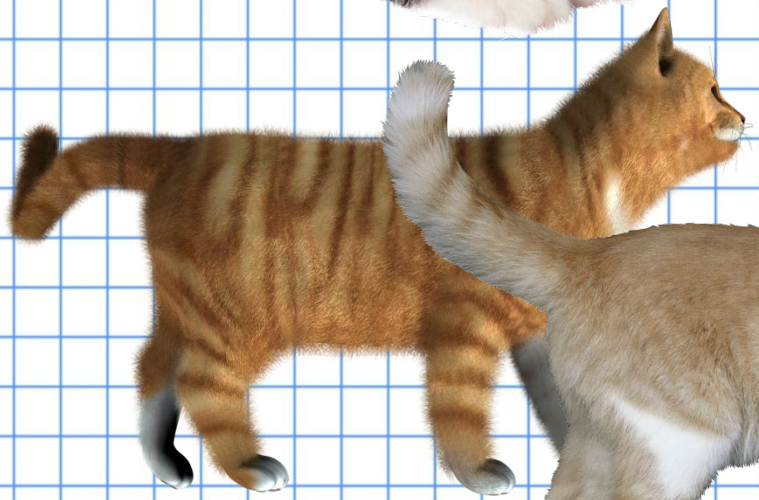

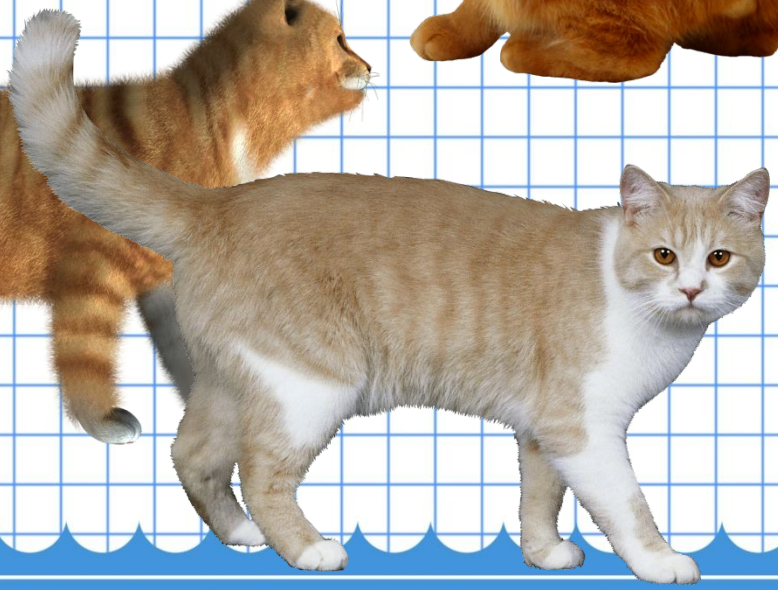

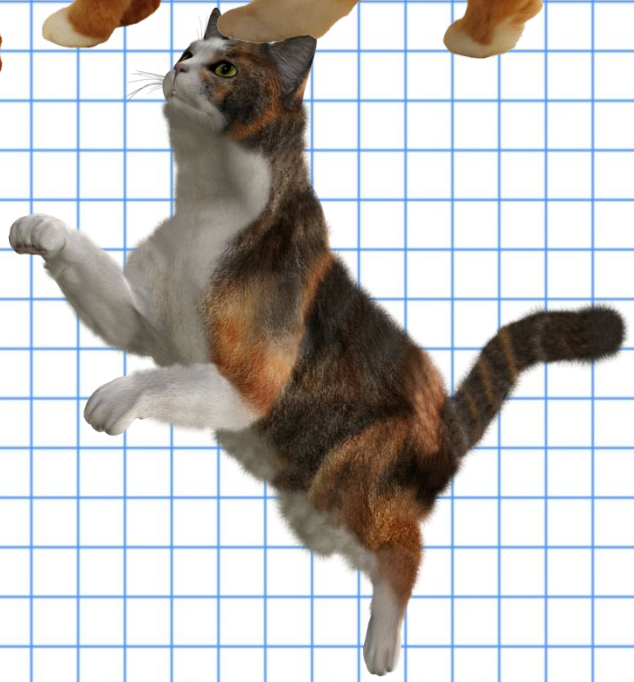

Было _ кошек. Прибежала ещё 1 кошка. Сколько стало кошек?

6

ЗАДАНИЯ НА СМЕКАЛКУ

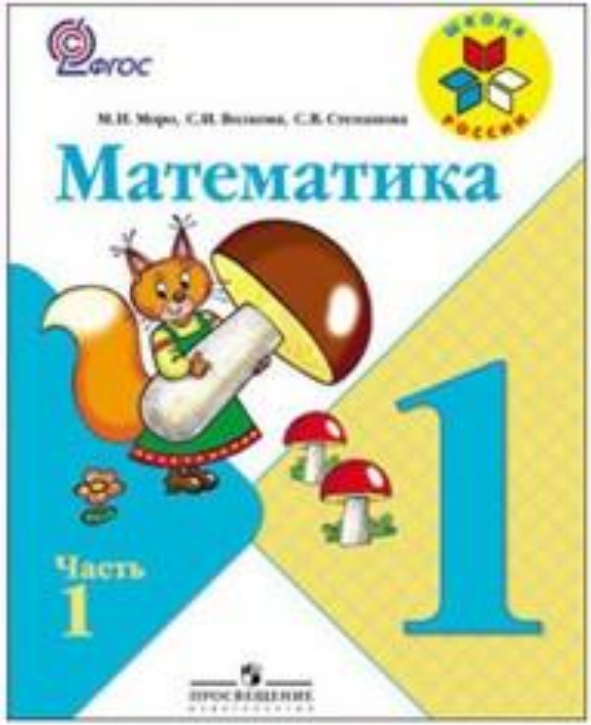

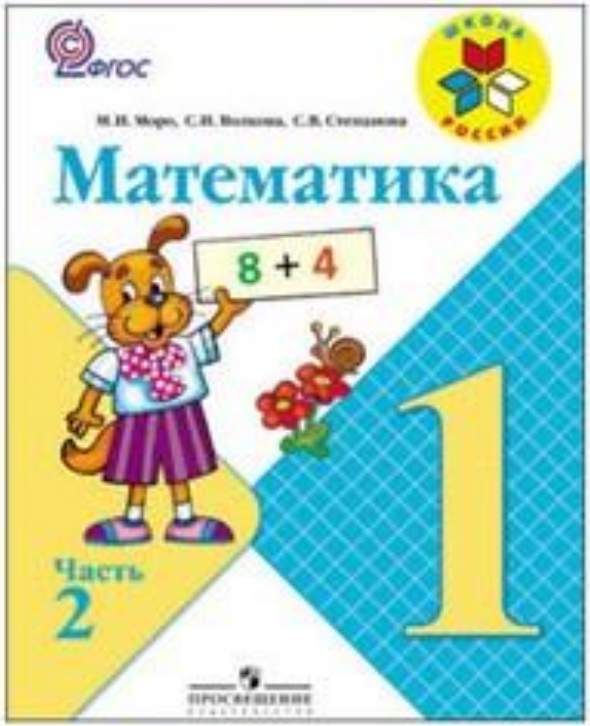

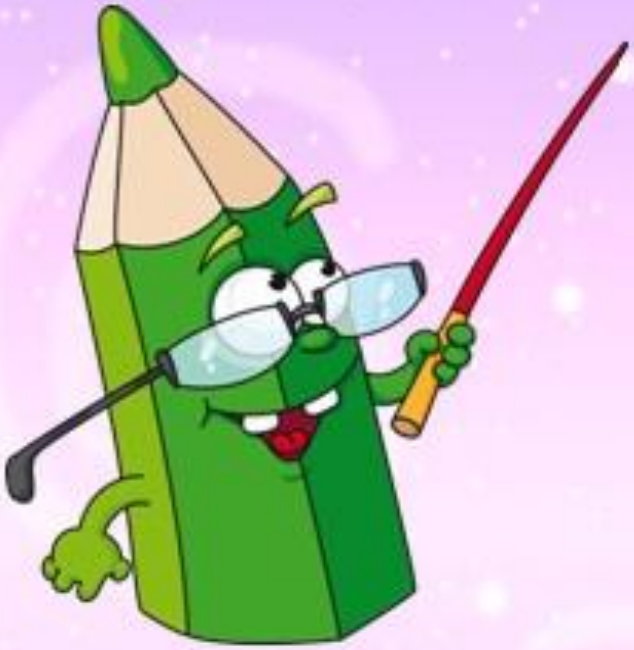

Ребусы

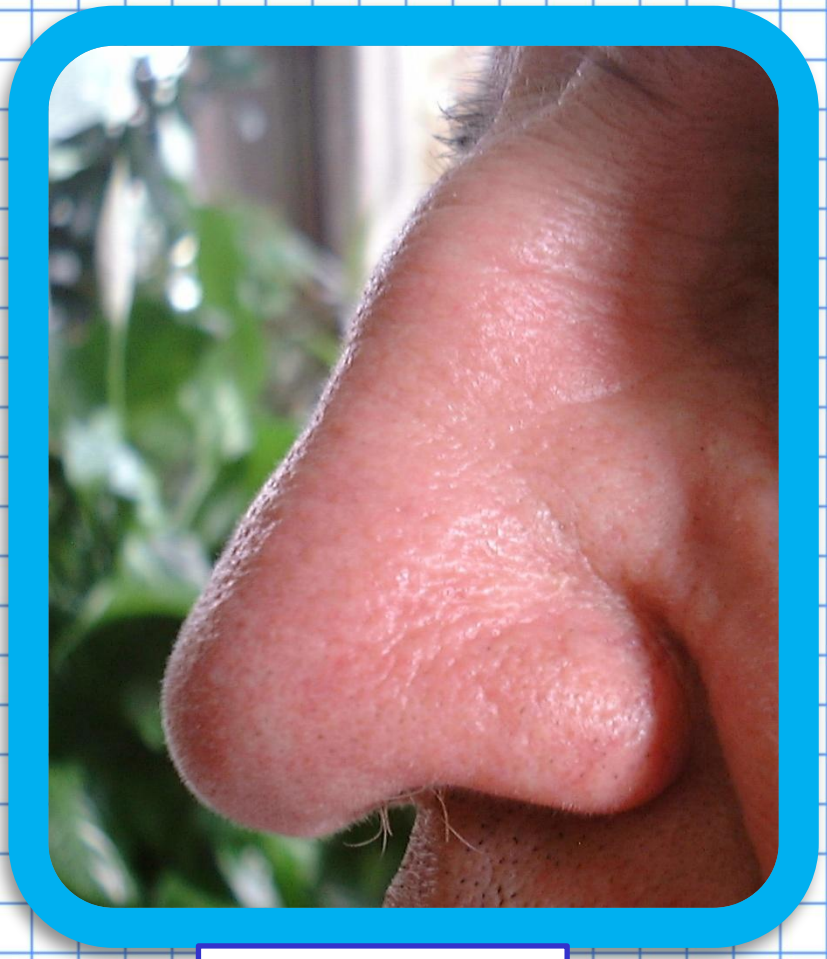

3 2 1

СОН

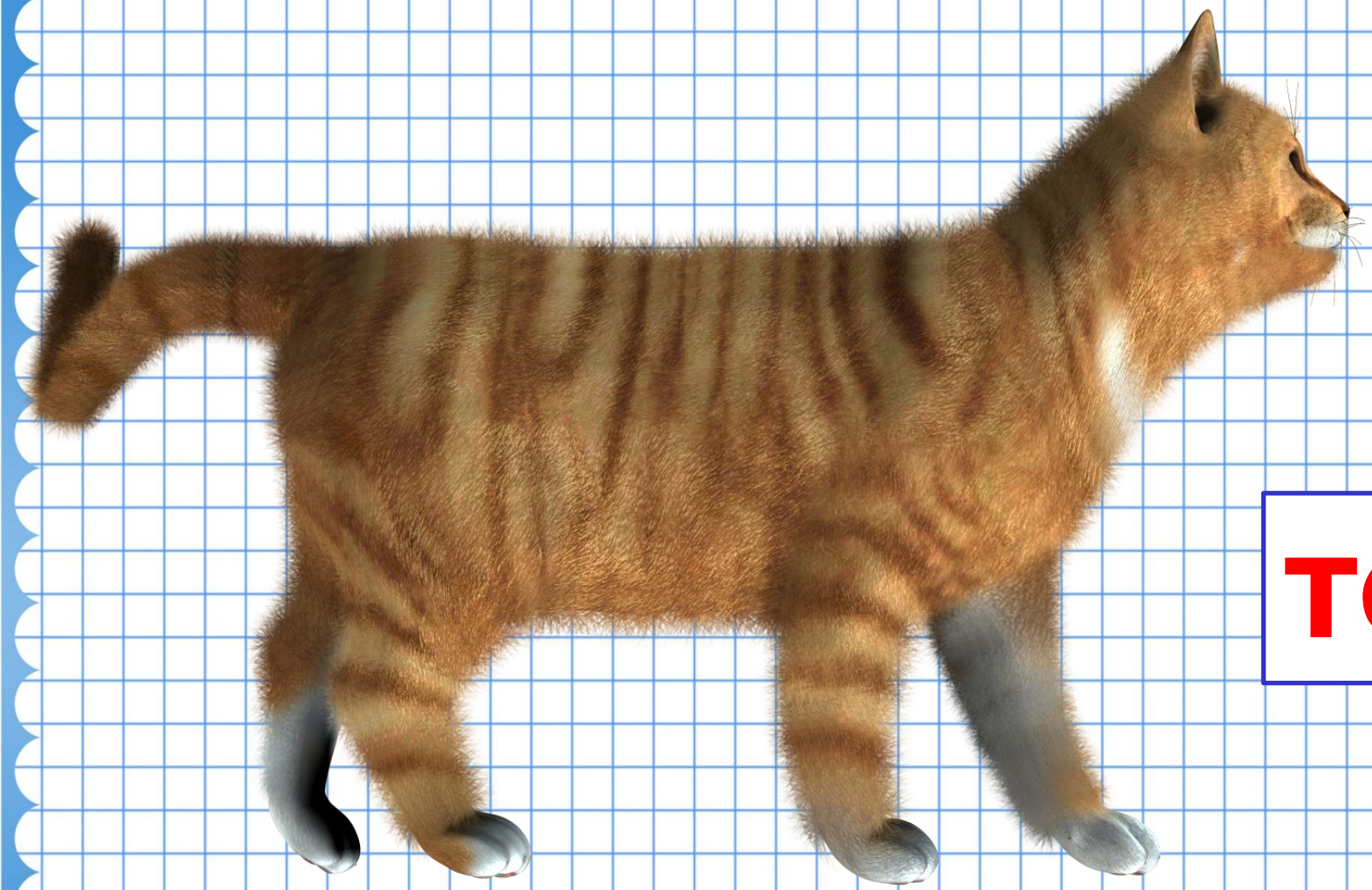

ТОК

3 2 1

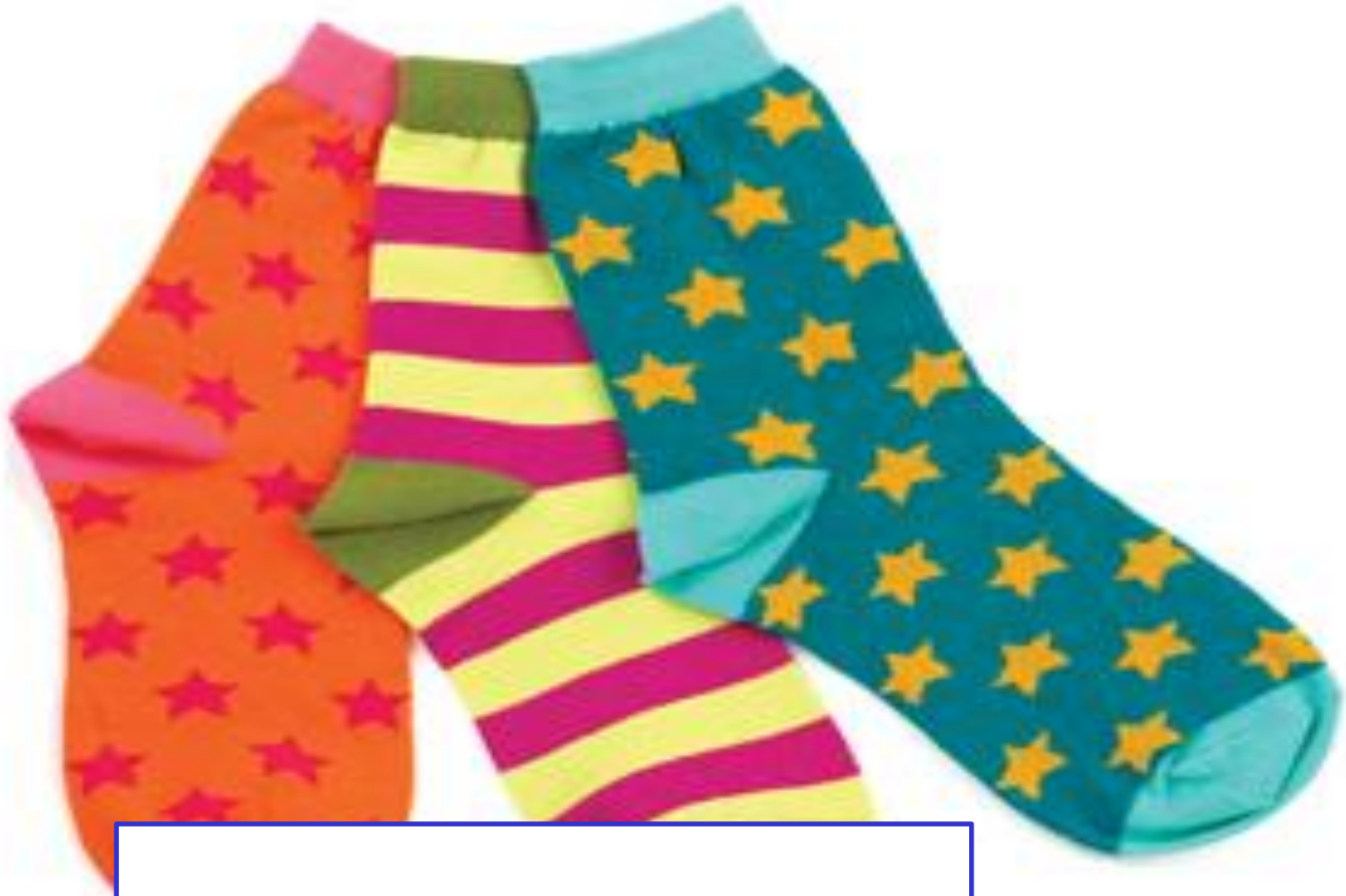

НОСОК

БА

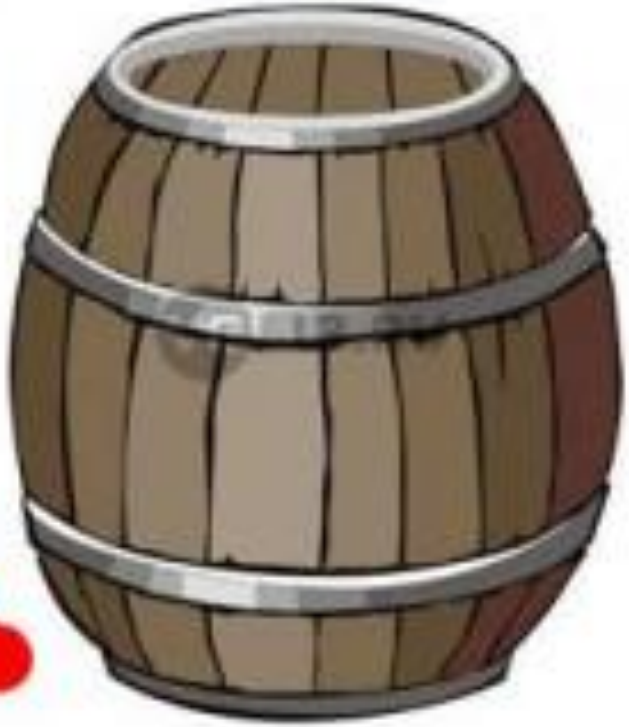

бабочка

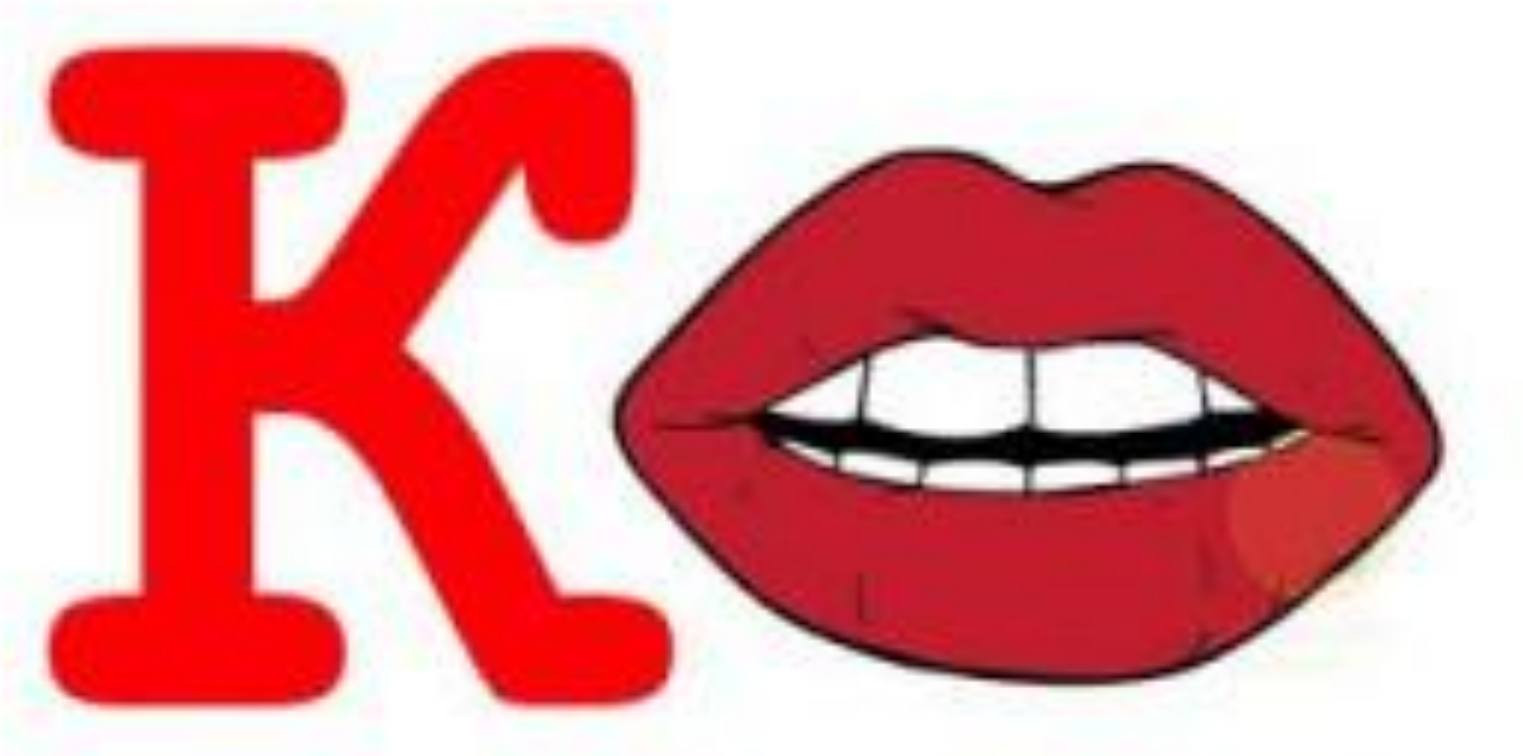

крот

Г

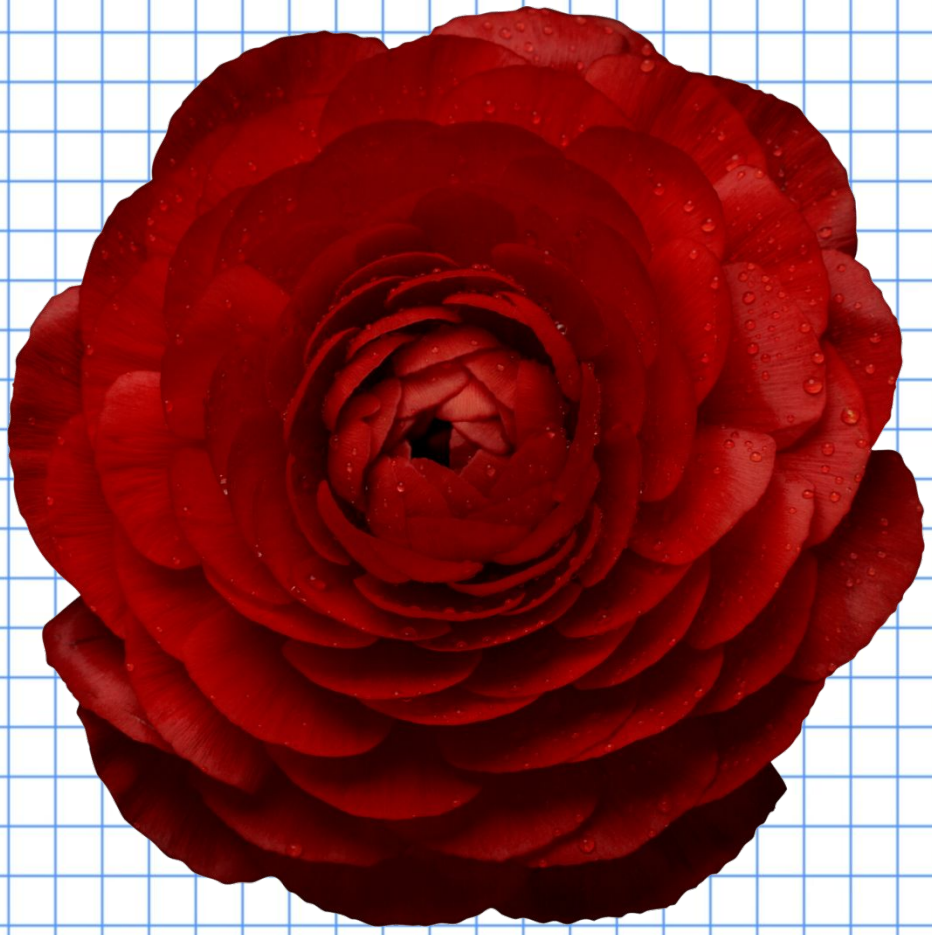

гроза

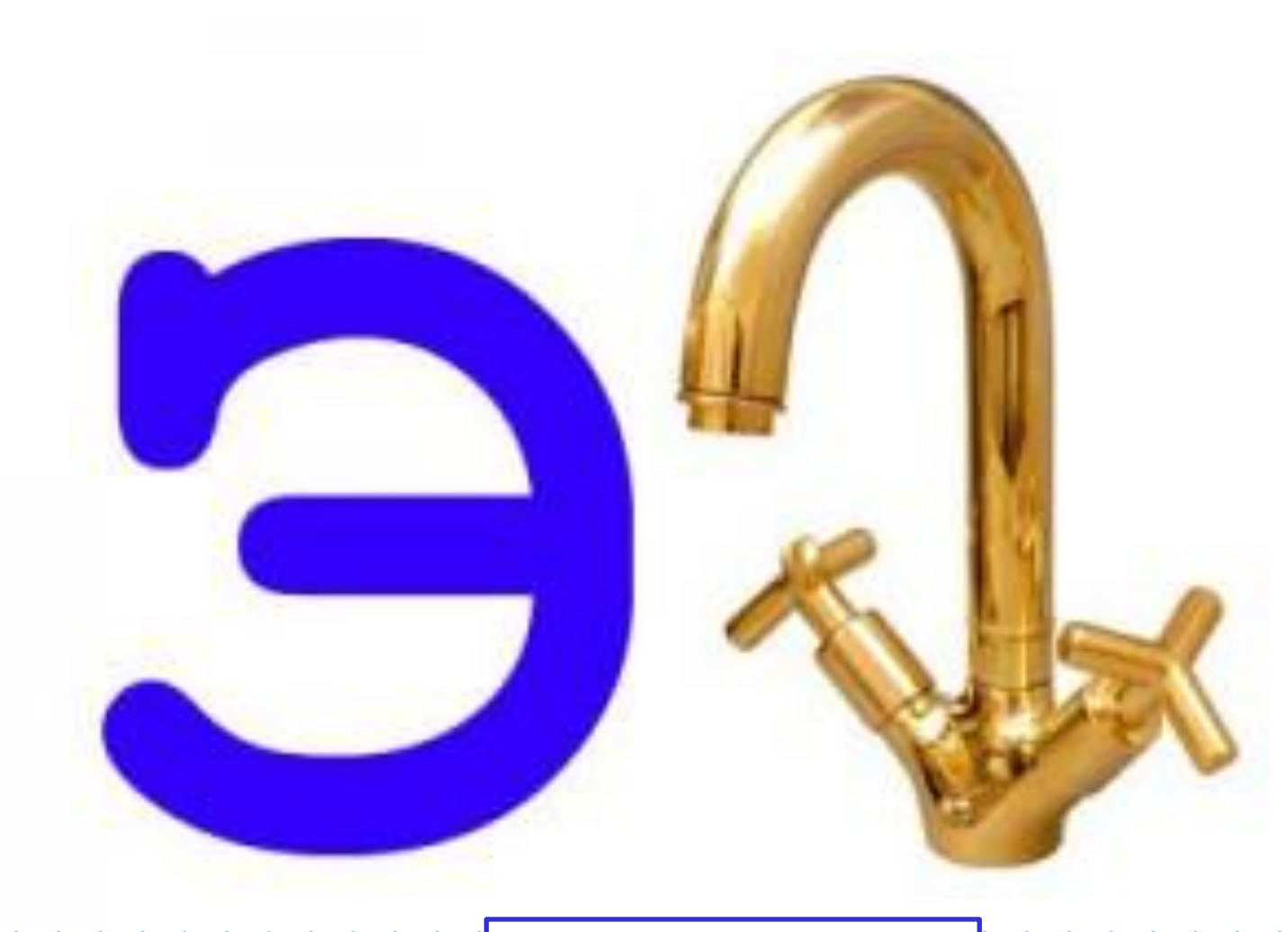

экран

НОВЫЙ МАТЕРИАЛ

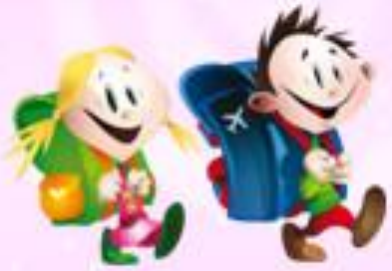

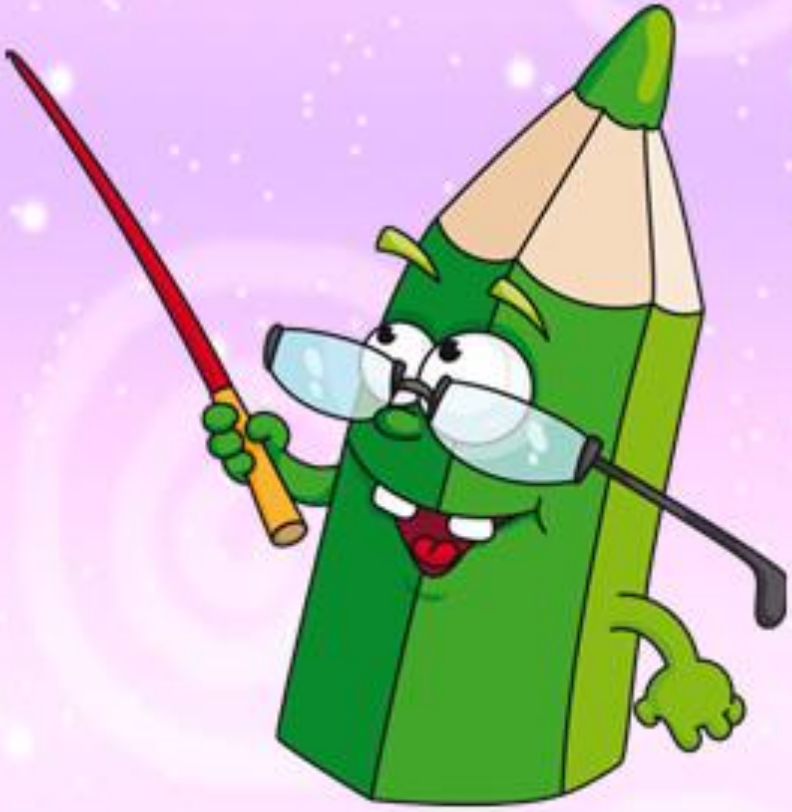

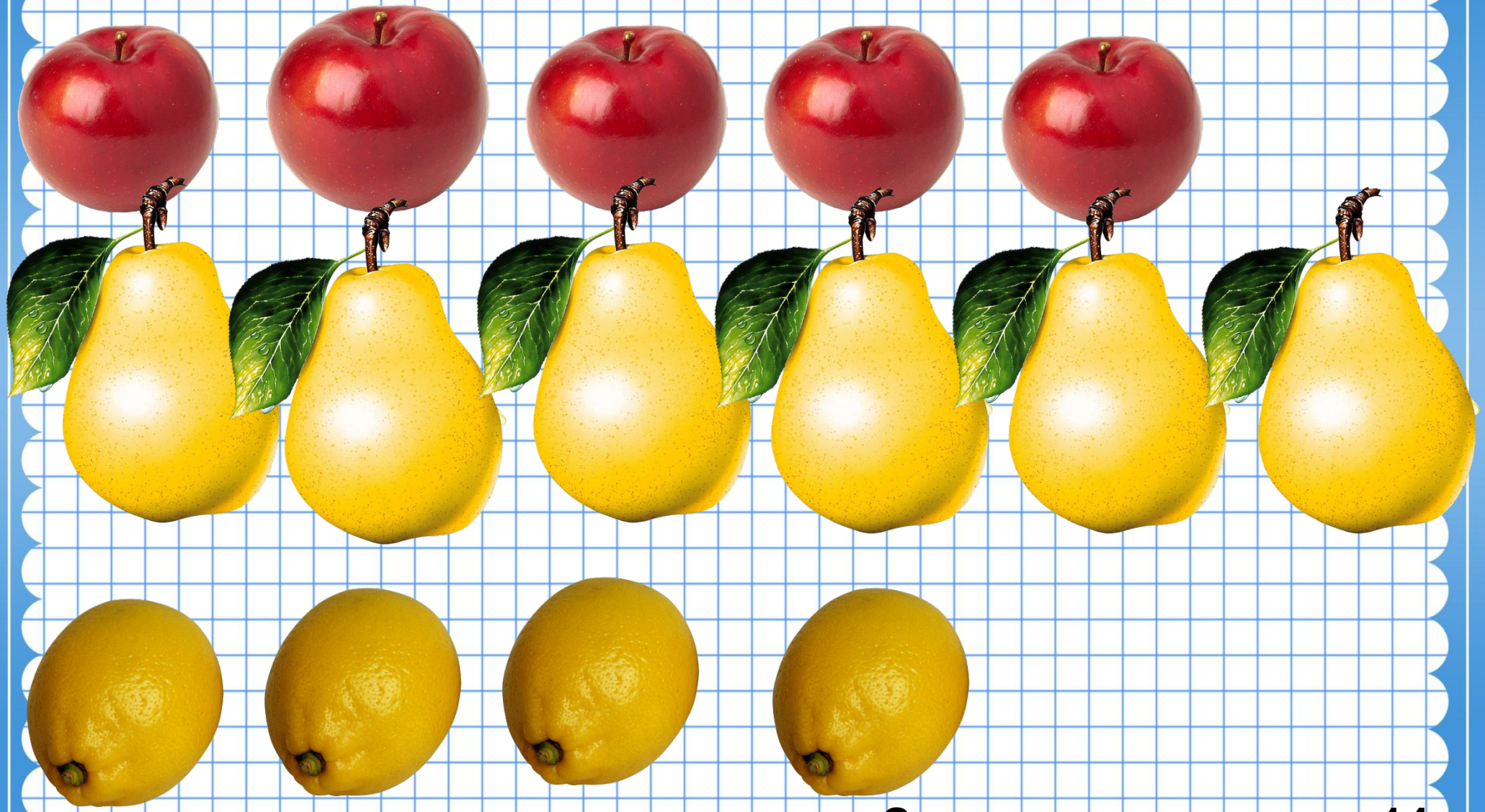

Задание на странице 14

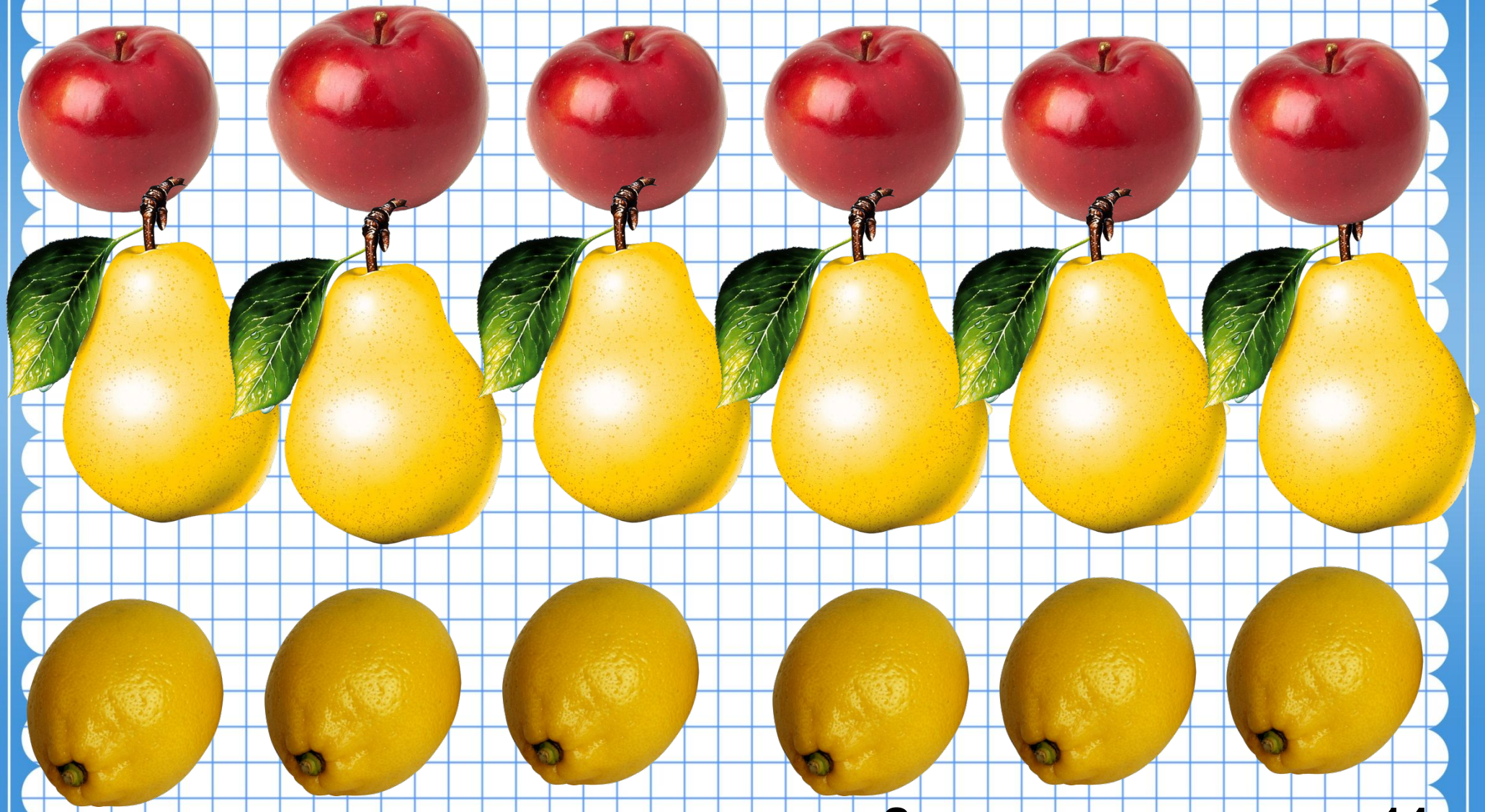

Задание на странице 14

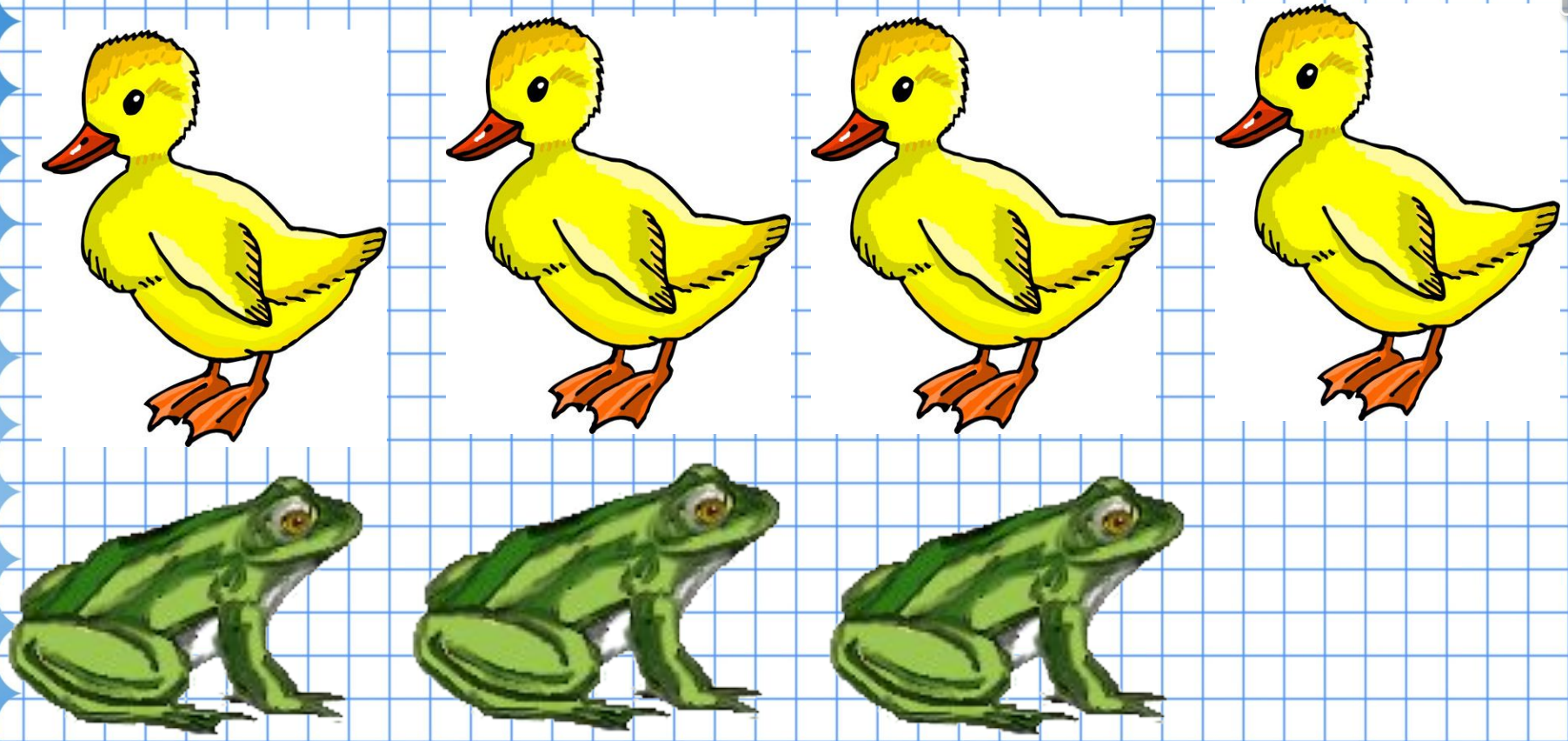

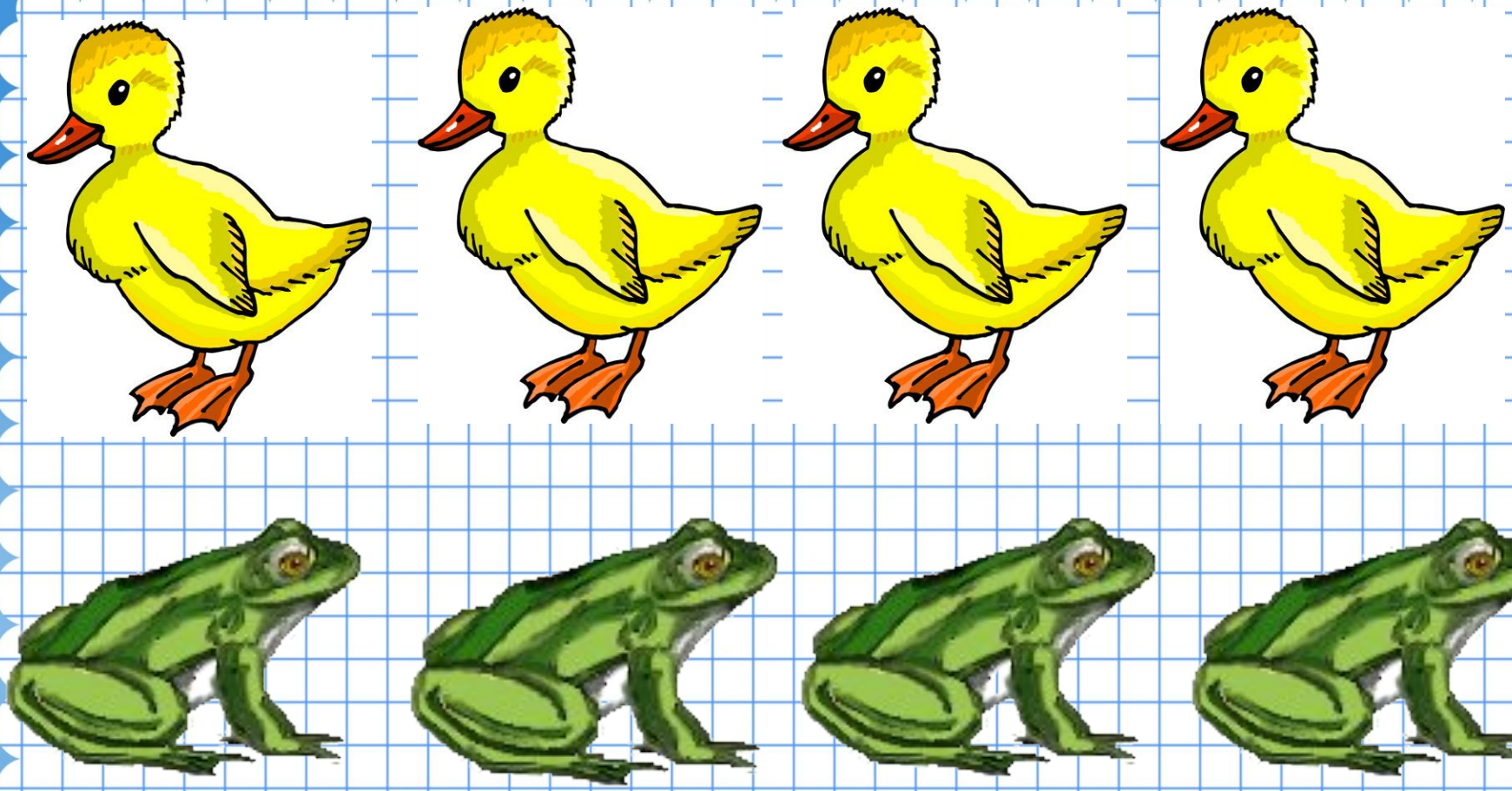

Кого больше? На сколько?

Как сделать, чтоб стало столько же?

Как сделать, чтоб стало столько же?

Как можно уравнять 2 группы предметов?

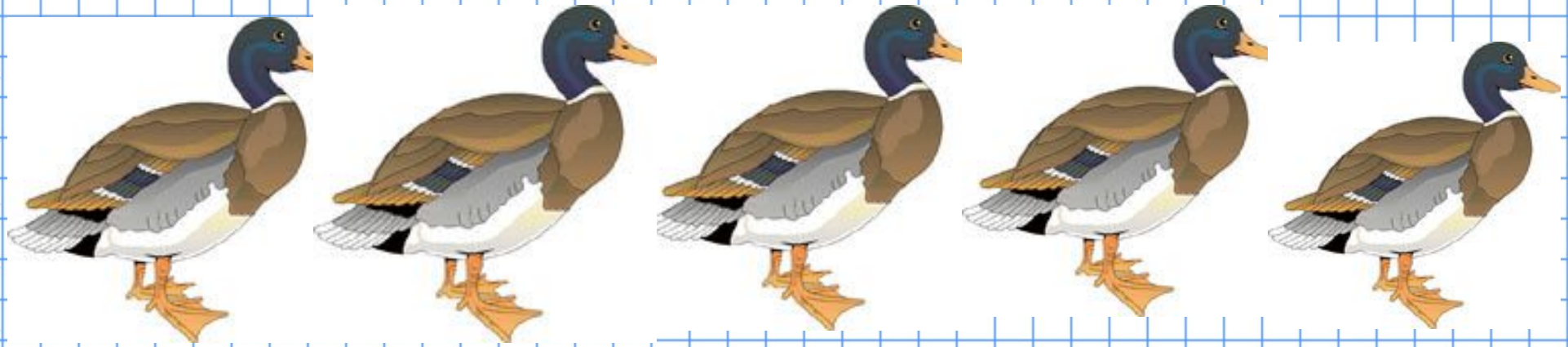

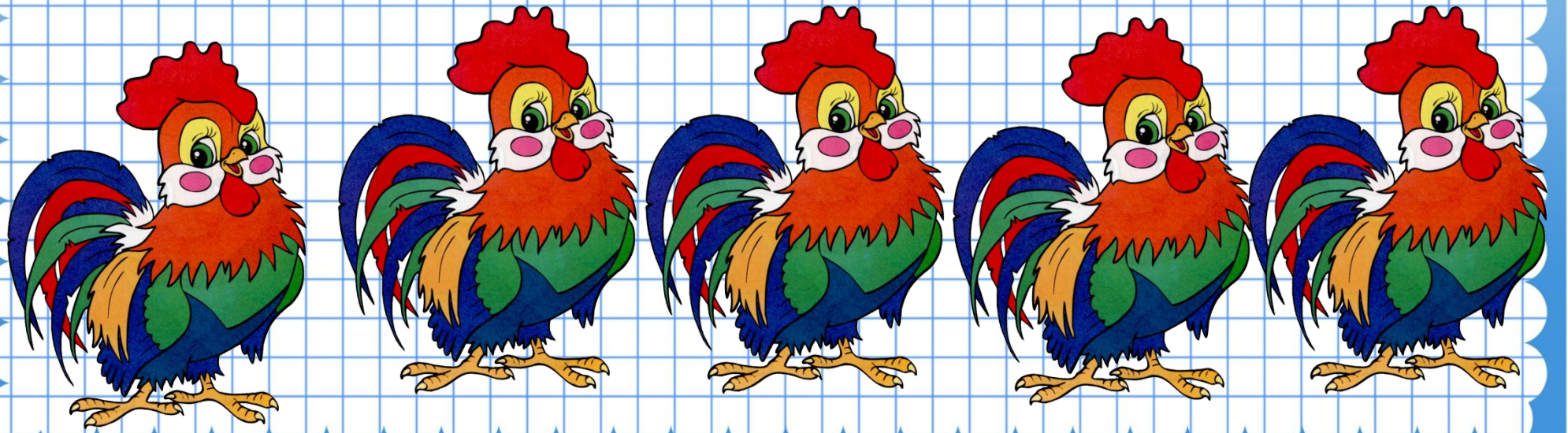

добавить

Как можно уравнять 2 группы предметов?

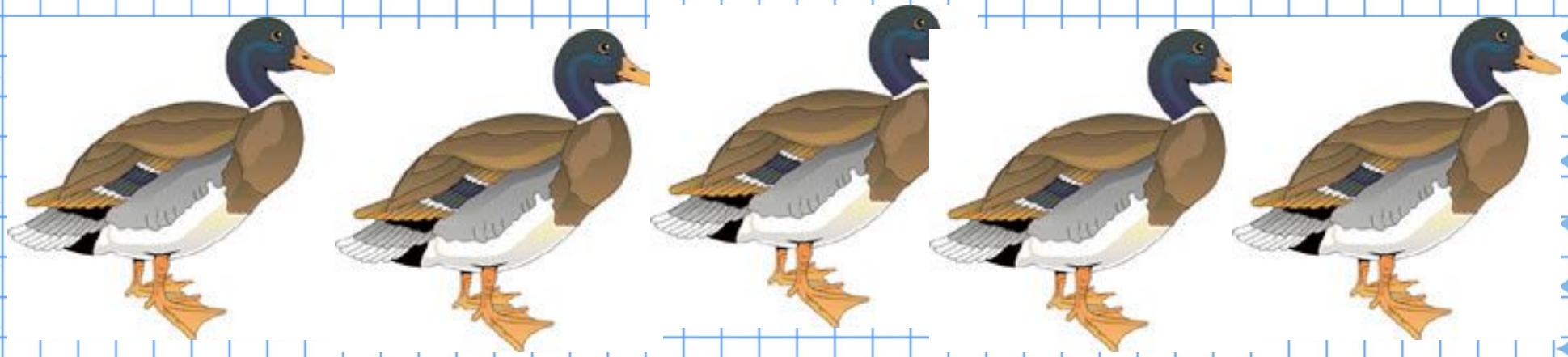

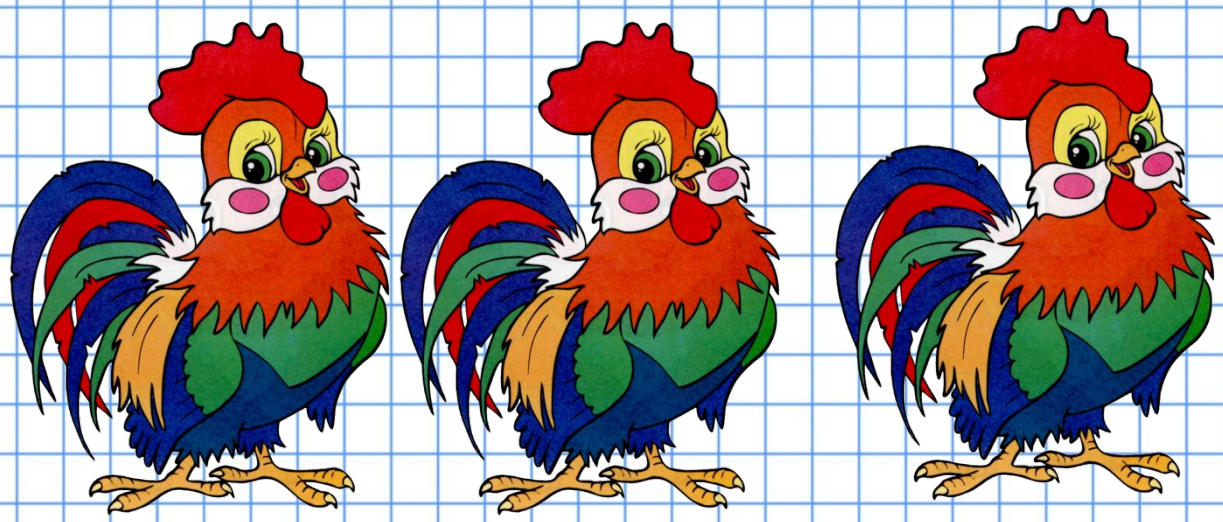

убрать

РАБОТА ПО УЧЕБНИКУ

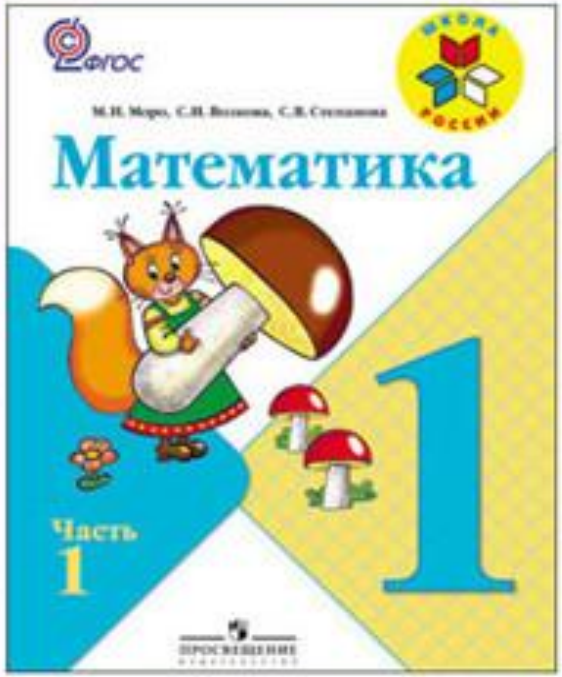

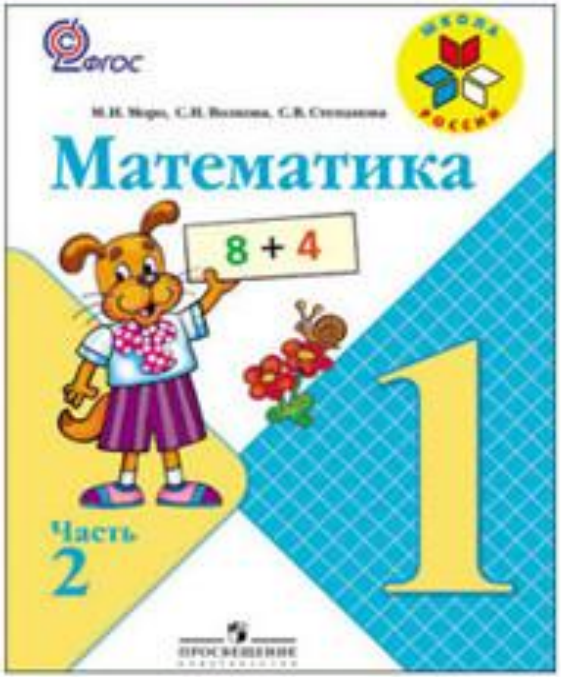

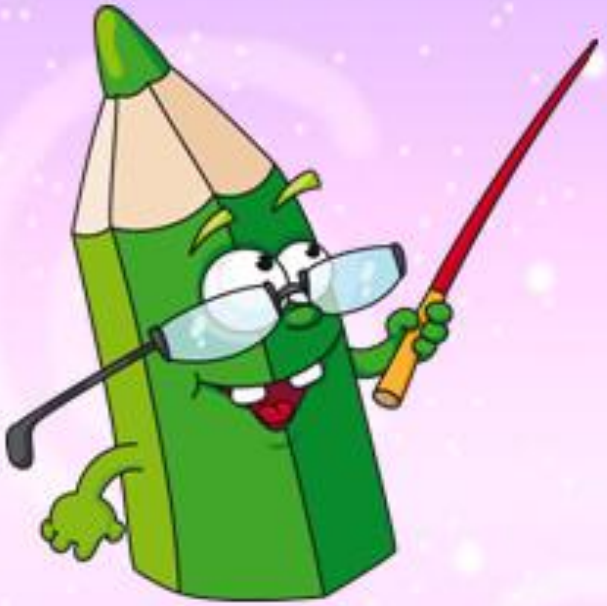

Стр.14 - 15

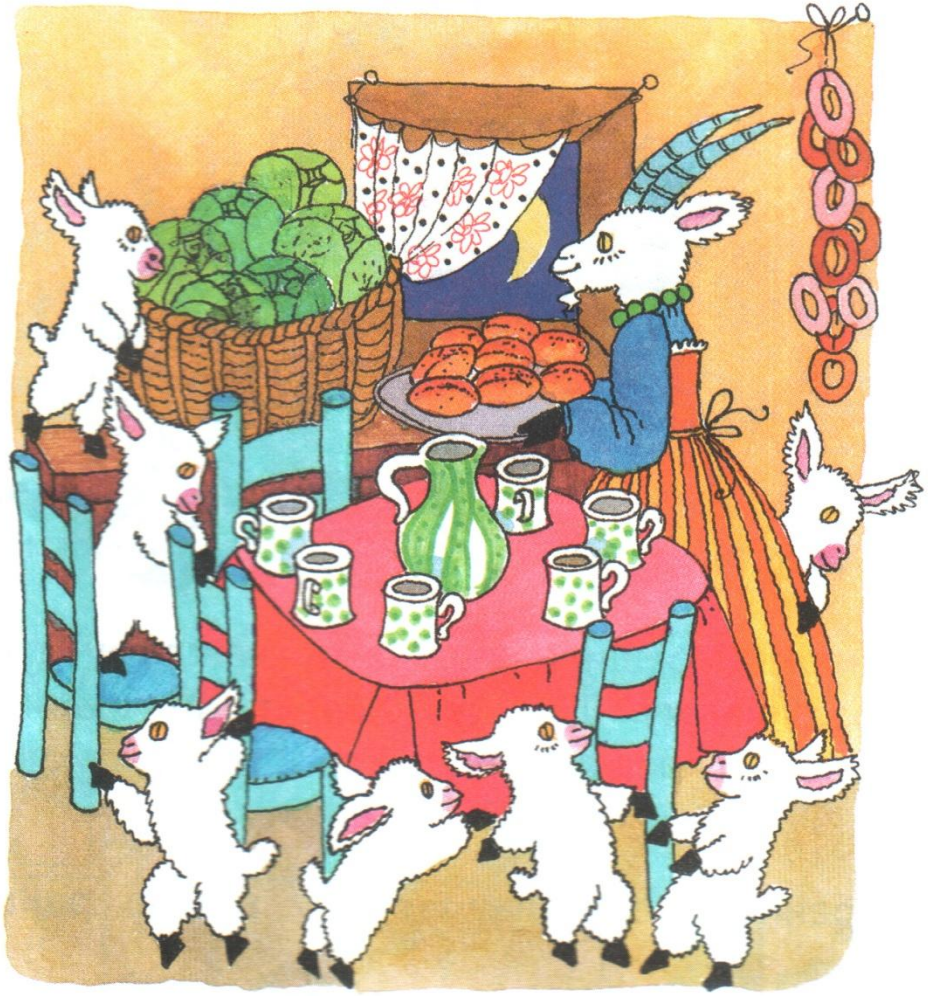

Определи по рисунку, хватит ли кружек на всех козлят. Сколько ещё кружек надо поставить, чтобы их хватило каждому козлёнку и маме-козе? Хватит ли пирожков на всю семью? А баранок?

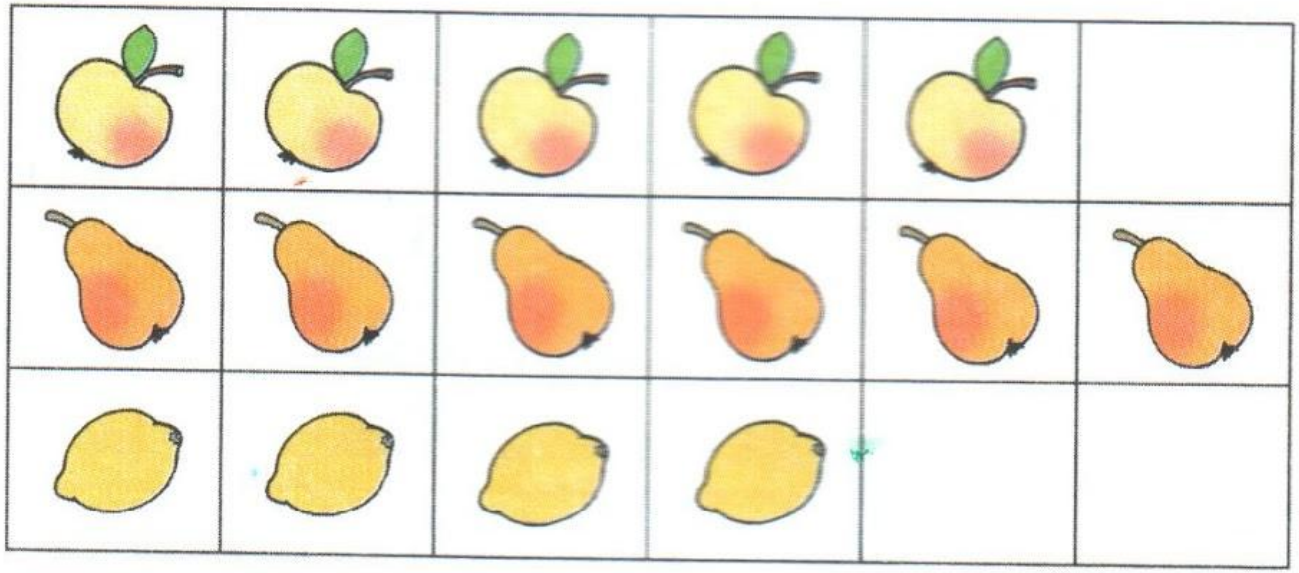

Чего больше? меньше? На сколько больше? Как сделать, чтобы стало столько же?

Как можно двумя способами уравнять любые две группы предметов из трёх заданных. Используй слова: *добавить, убрать.*

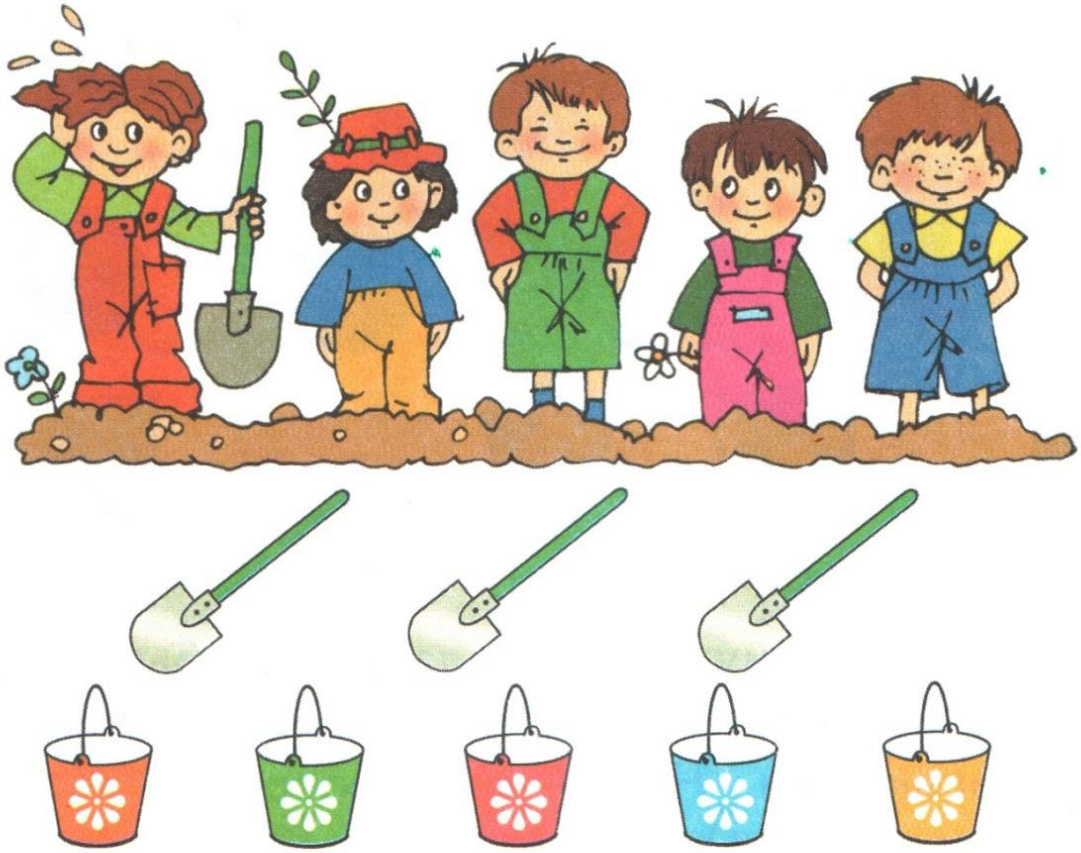

Определи, не пересчитывая, всем ли мальчикам хватит по одной лопатке. А по одному ведру?

Выбери, каким кусочком нужно продолжить бусы.

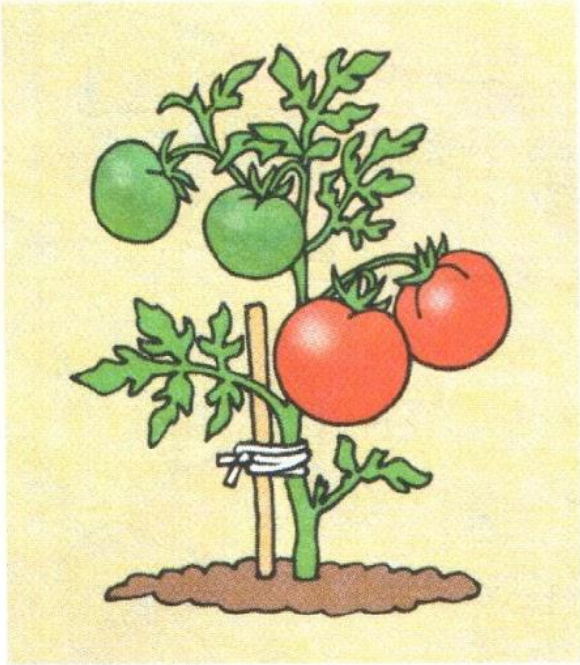

Сравни рисунки. Чем они похожи? Чем различаются?

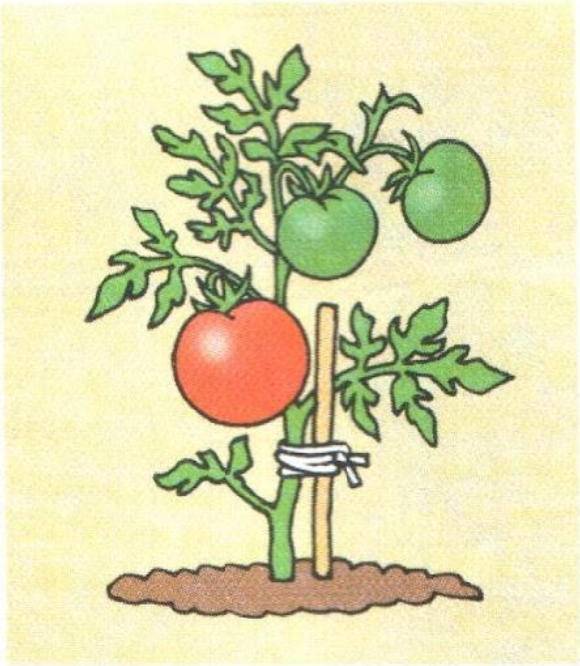

Где помидоров больше: справа или слева?
Где меньше? На сколько меньше?
Как можно изменить рисунки так, чтобы помидоров на них стало поровну?

РАБОТА В ТЕТРАДИ

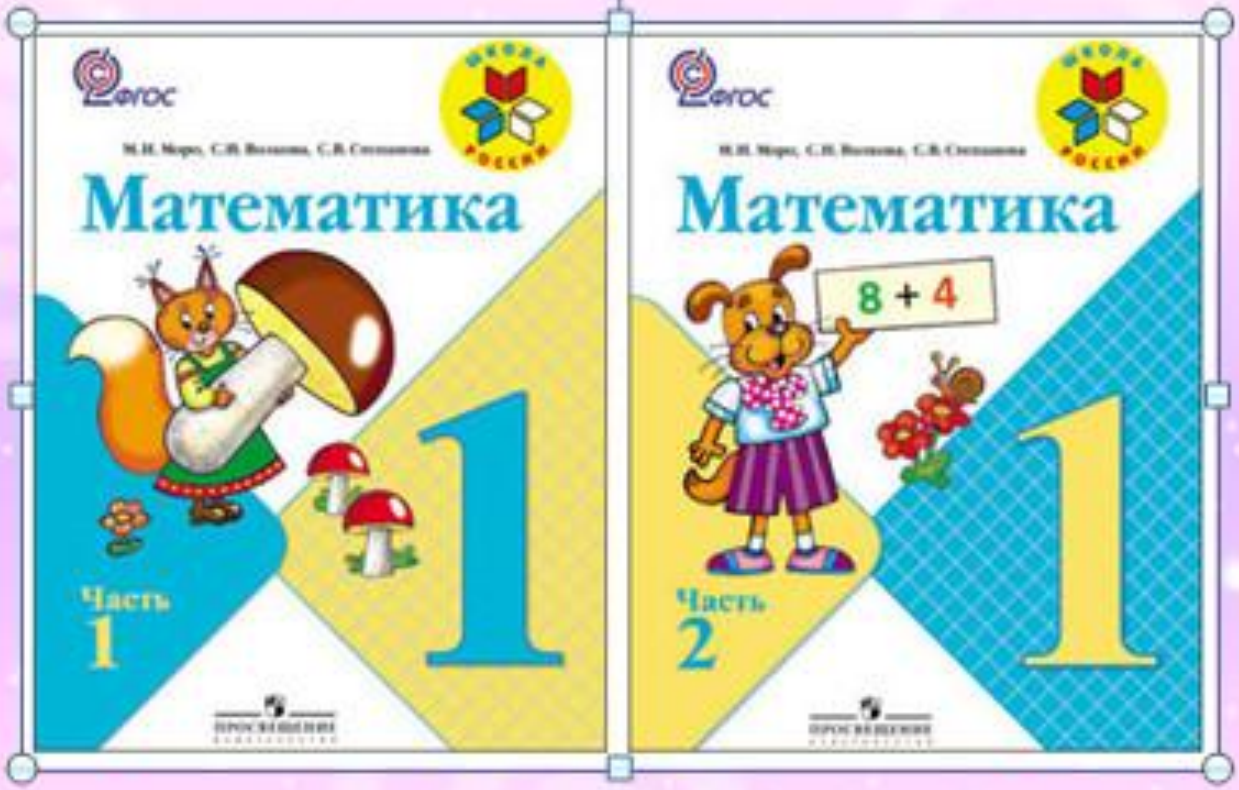

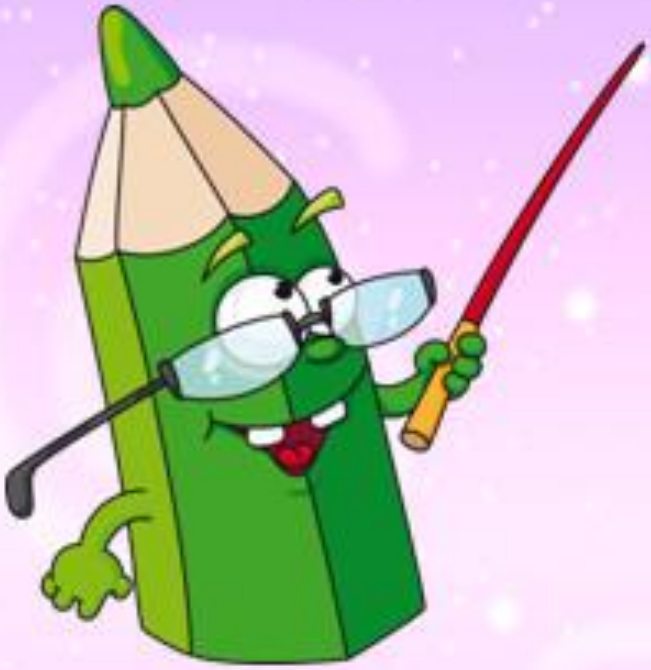

Стр. 8

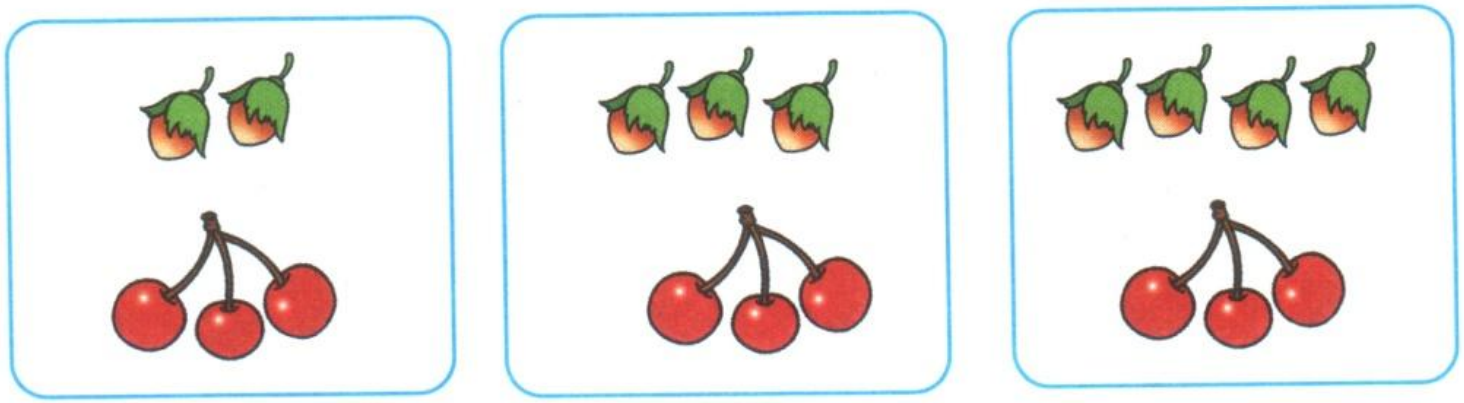

- Не считая, определи, чего больше: орехов или вишен. Соедини рисунок и рамку с правильным ответом.

Орехов больше, чем вишен	Орехов меньше, чем вишен	Орехов и вишен поровну

- Проследи, что меняется. Раскрась так, чтобы с каждым шагом менялся ещё и цвет.

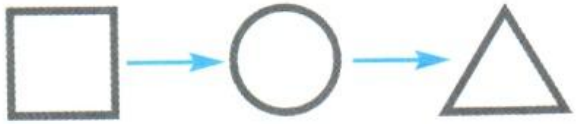

Проследи, что меняется при переходе от одного рисунка к другому, и нарисуй фигуры в последней рамке.

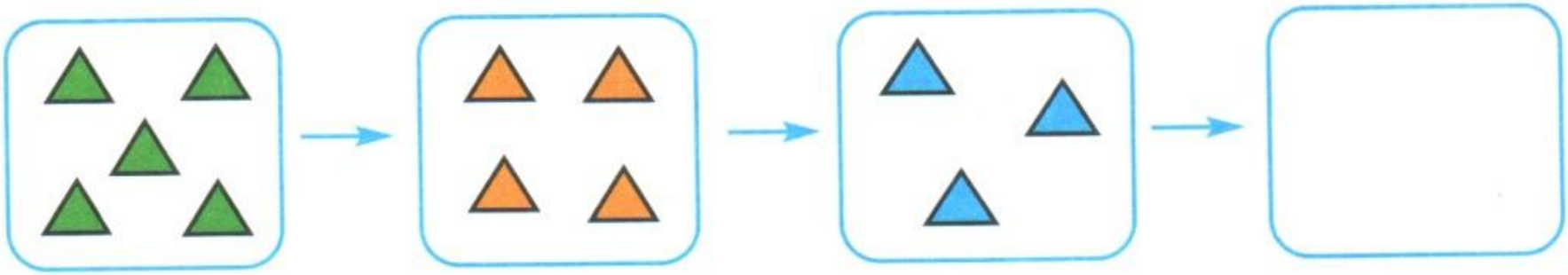

Нарисуй столько же флажков, сколько нарисовано, но так, чтобы они были повёрнуты в другую сторону.

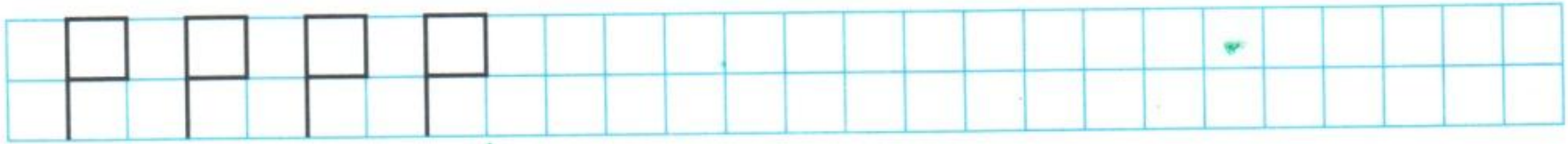

конец

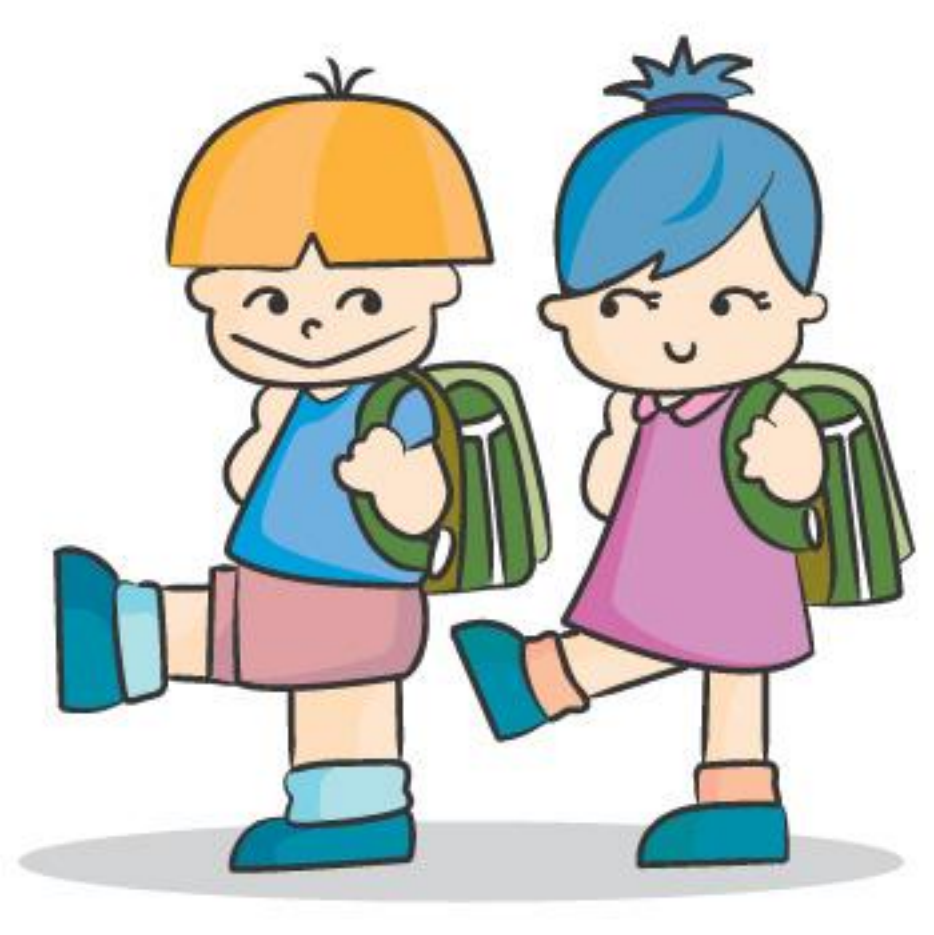