УРОК-ПУТЕШЕСТВИЕ

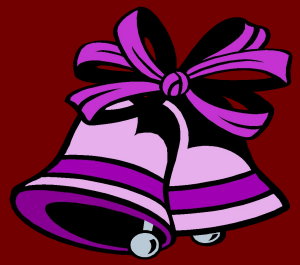

Математика

1 класс

...те загадку

Что ж пора в путь!

путешествовать по замечательной стране – Математике!

И в лесу, заметьте, дети,
Есть ночные сторожа.
Сторожей боятся этих
Мыши, прячутся, дрожа!

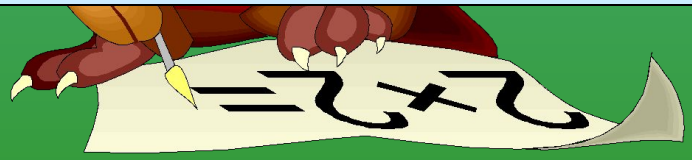

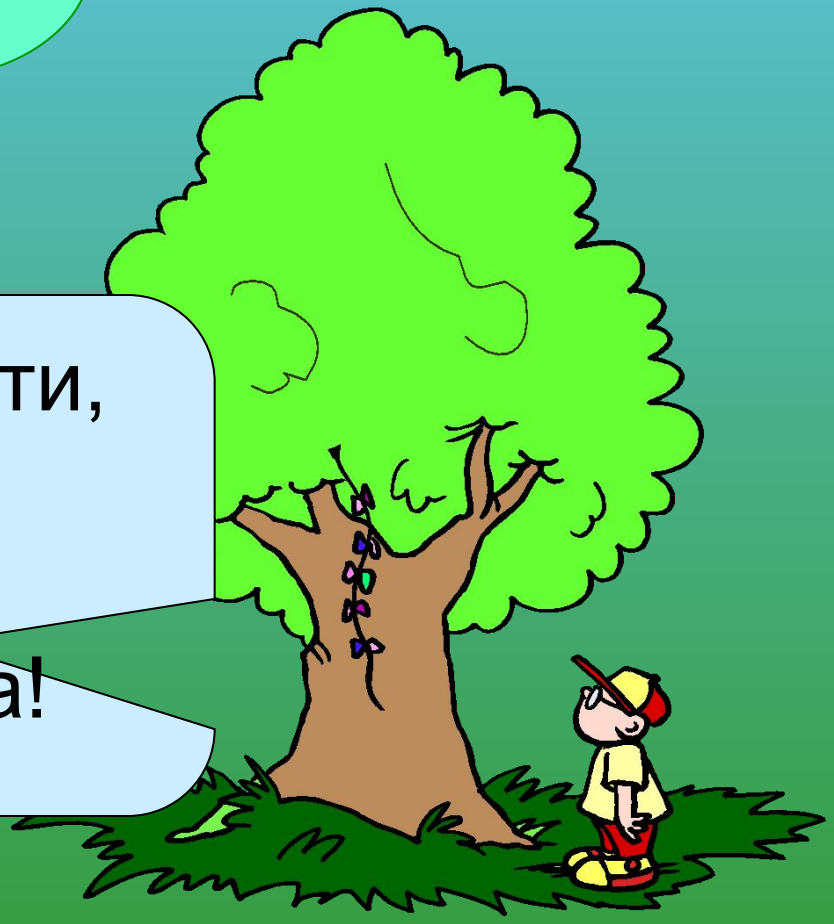

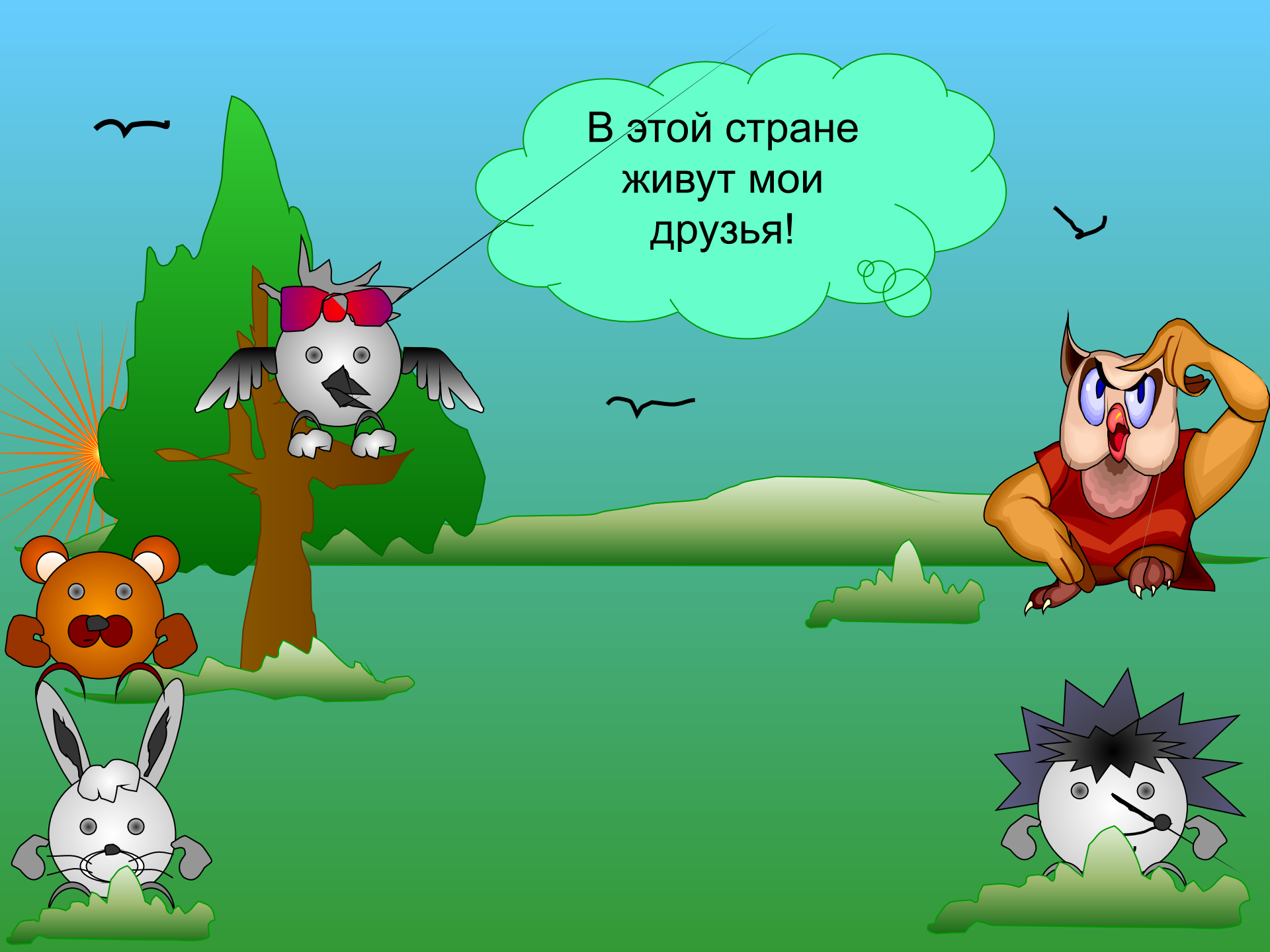
В этой стране живут мои друзья!

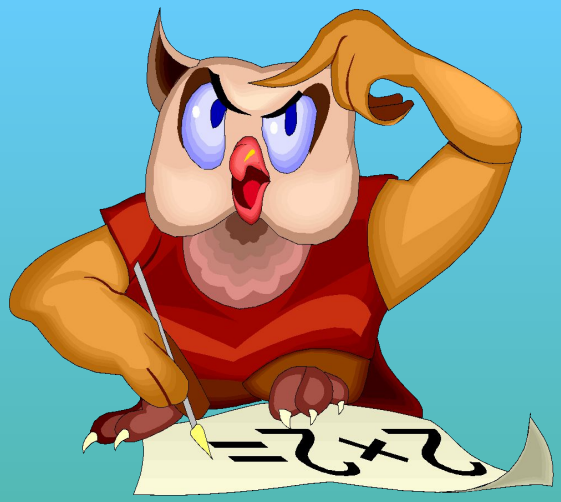

Назовите эти числа в порядке увеличения, а потом в порядке уменьшения.

8 4 1

9 7 2 5 10

3 6

Начерти в тетради

Вспомни!

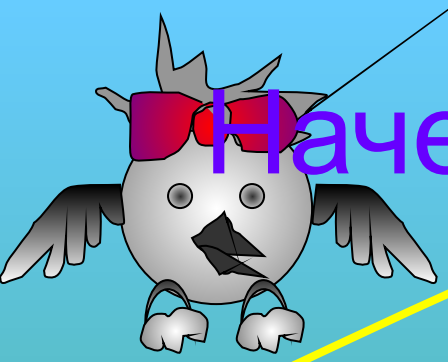

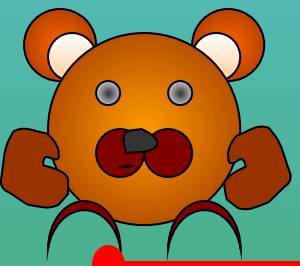

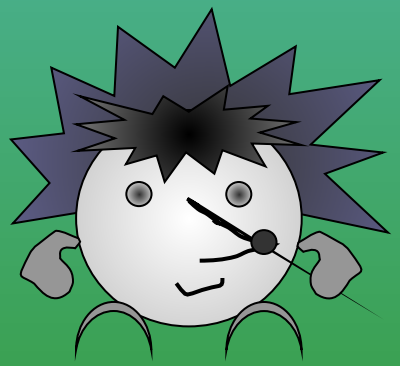

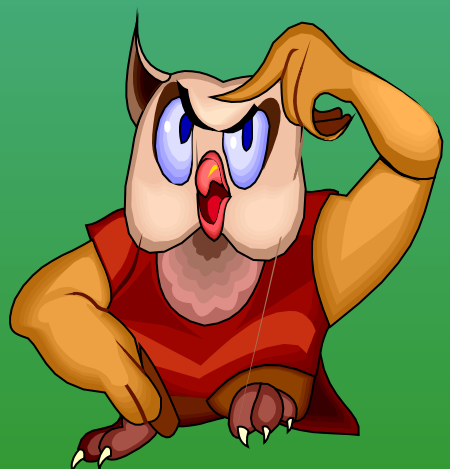

Какие бывают линии?

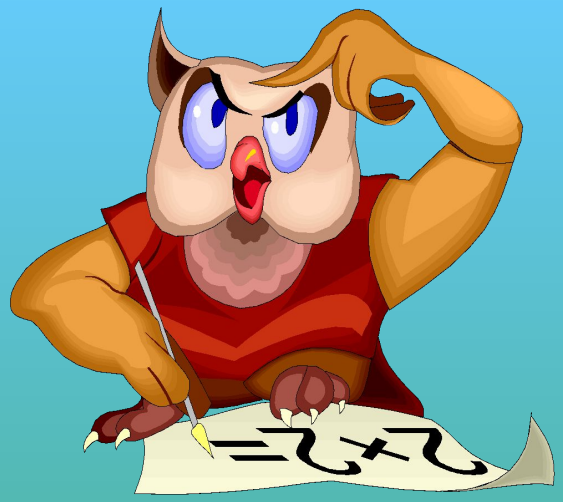

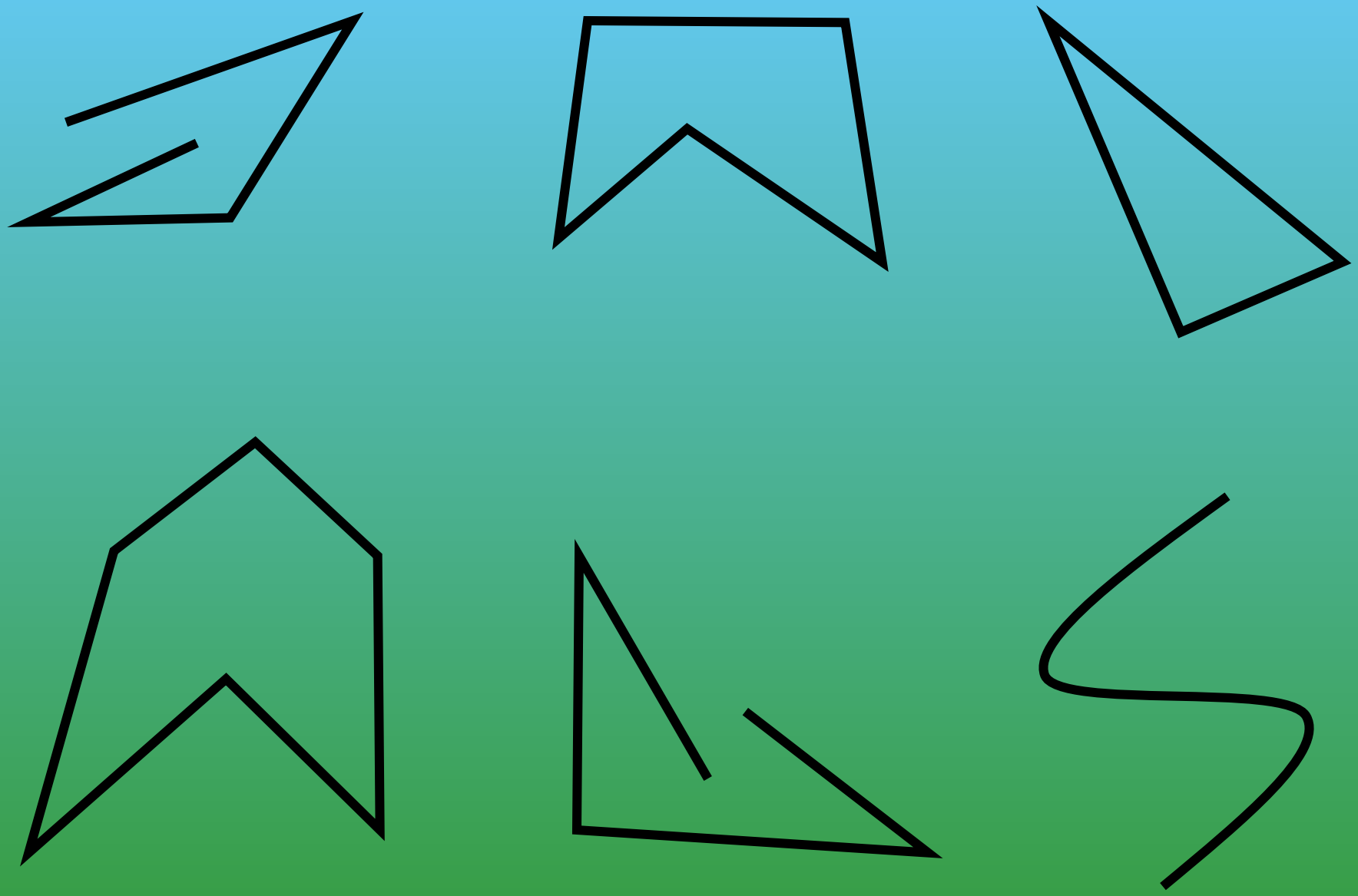

Какие фигуры вы видите на слайде?

РАБОТАЕМ С УЧЕБНИКОМ

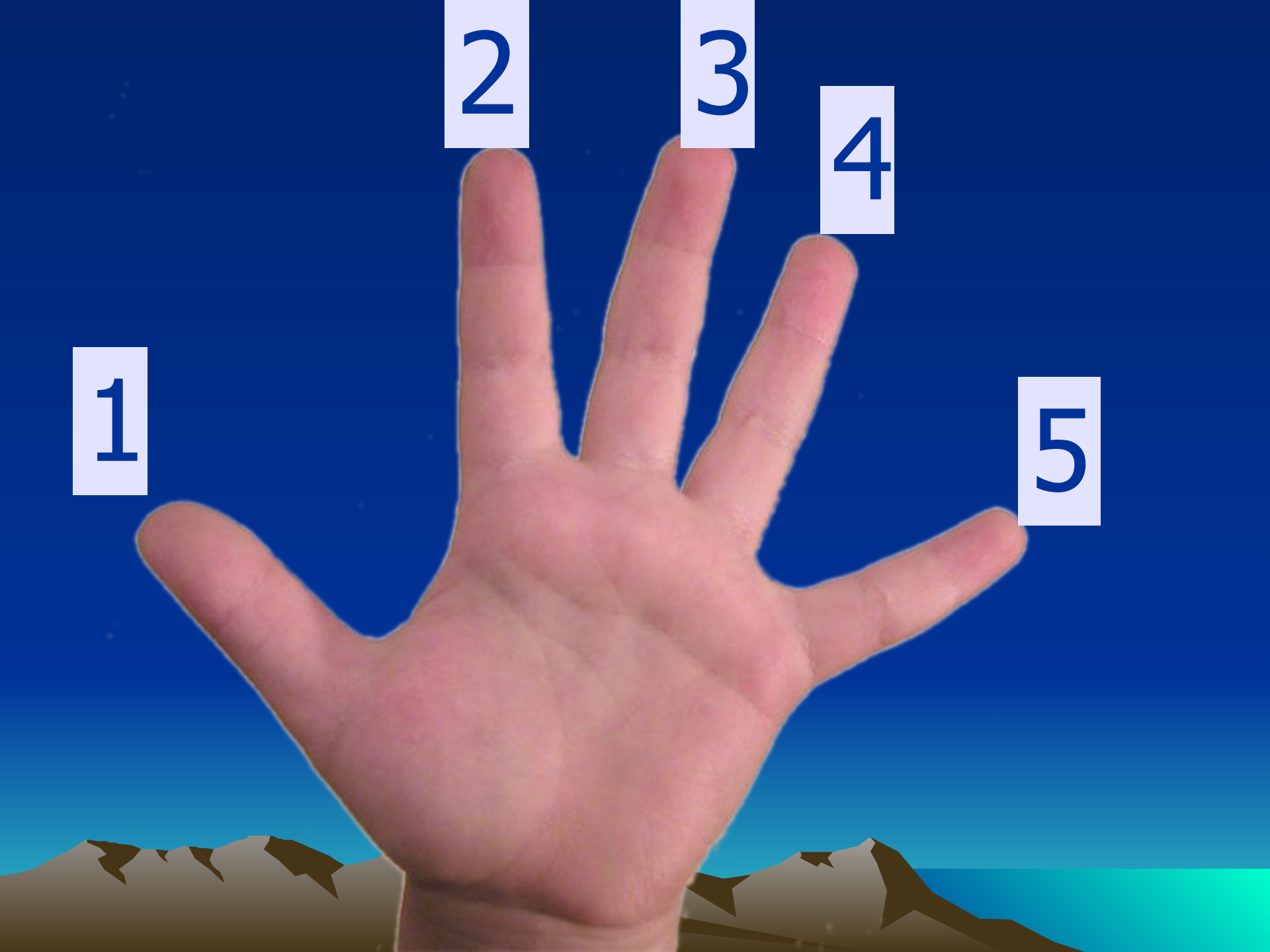

страница 67

1
2
3
4
5

РАБОТАЕМ С УЧЕБНИКОМ

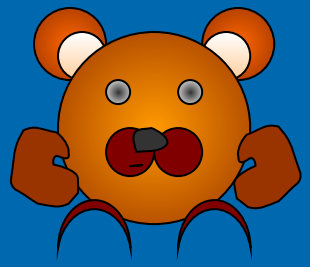

страница 70

7 + 1 = 8

6 - 1 = 5

9 + 0 = 9

8 - 0 = 8

3 + 2 = 5

5 - 1 = 4

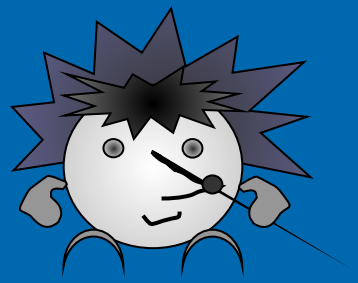

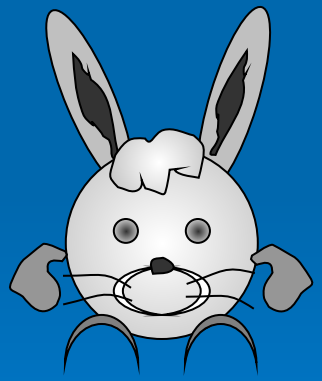

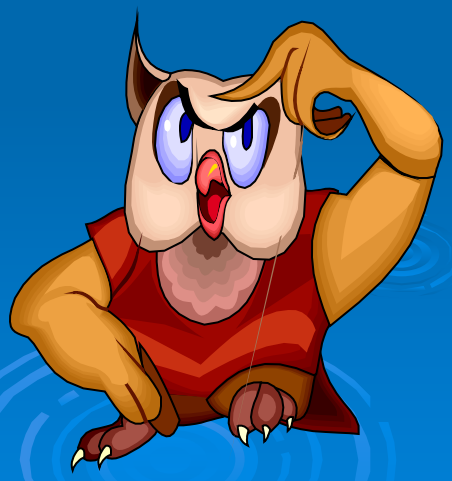

Молодцы !

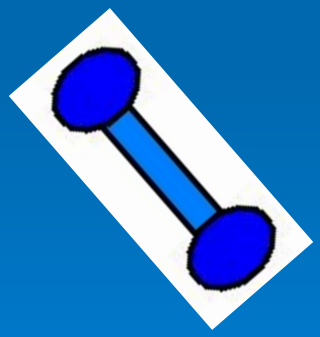

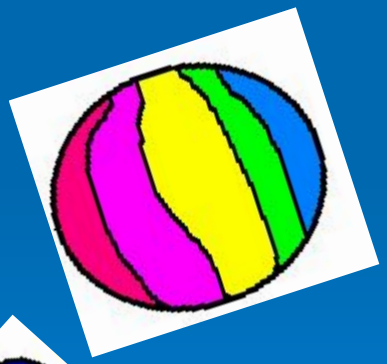

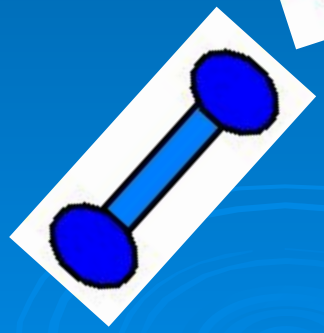

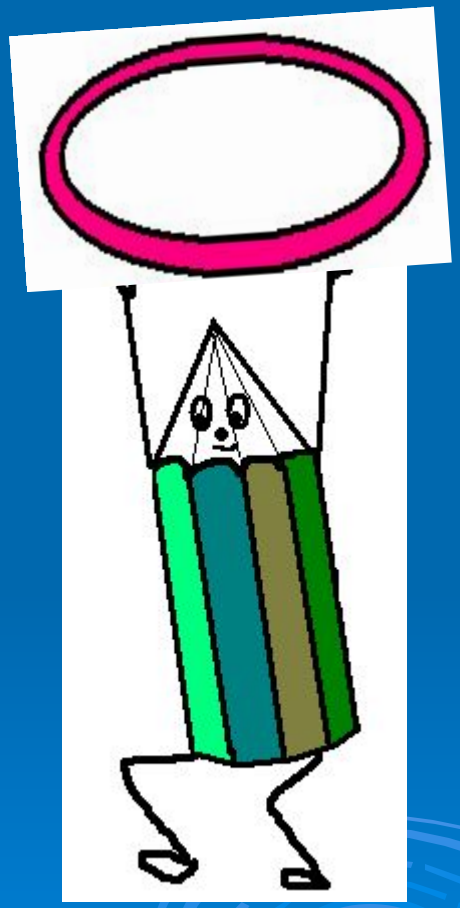

Пришло время отдохнуть!

Раз – потянулся.

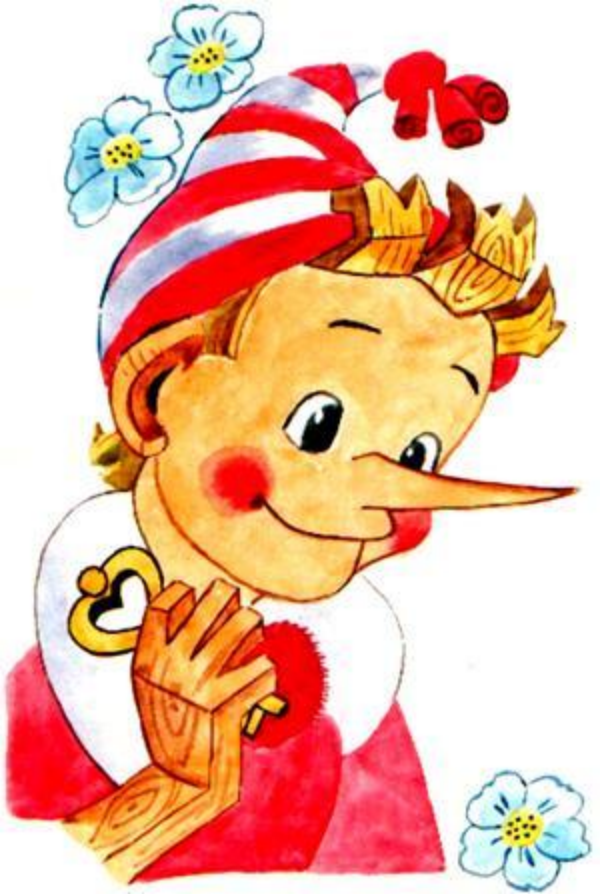

Раз – нагнулся.

Два – прогнулся.

Руки в стороны развёл.

Видно, ключик не нашёл.

Чтобы ключик нам достать,

Нужно на носочки встать.

Лови ошибку!

$2 + 2 = 4$

~~$3 - 1 = 1$~~

~~$2 + 3 = 4$~~

$4 - 1 = 3$

Шепталочка

Вариант 1

1

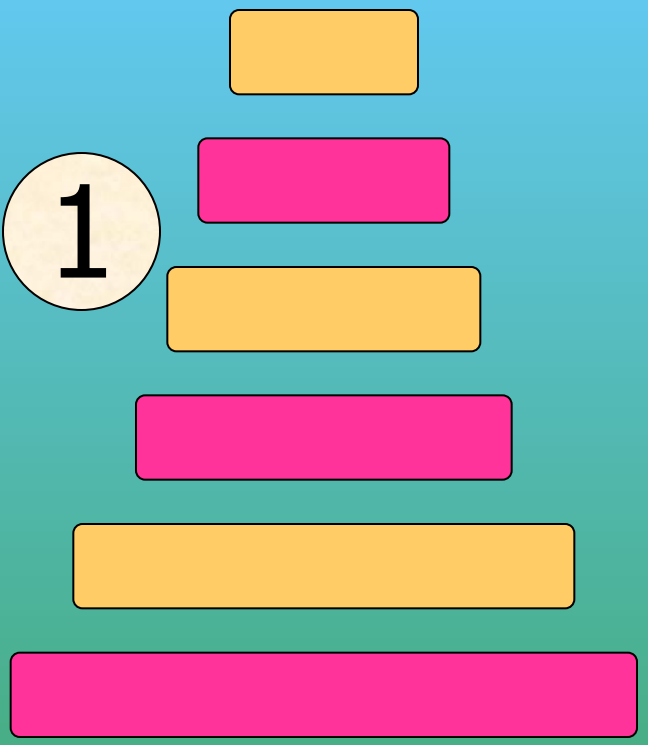

2

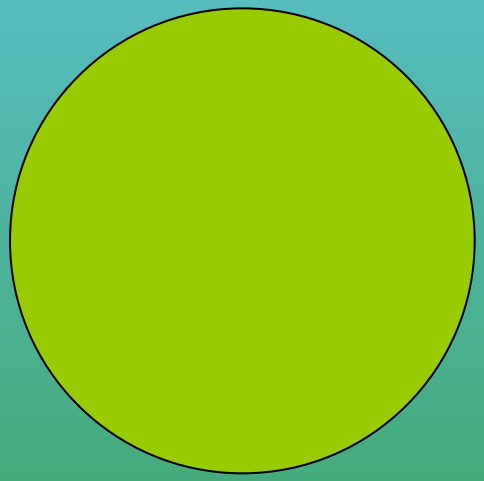

3 5 3

4 6–2

Шепталочка

Вариант 2

1

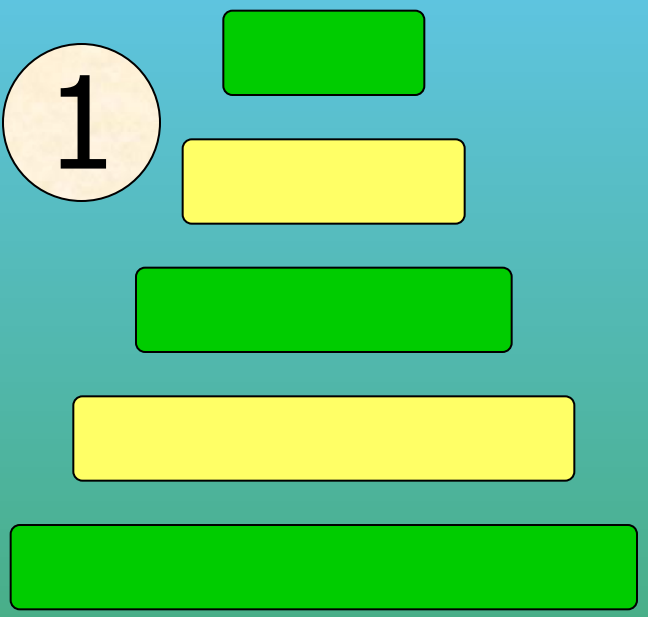

2

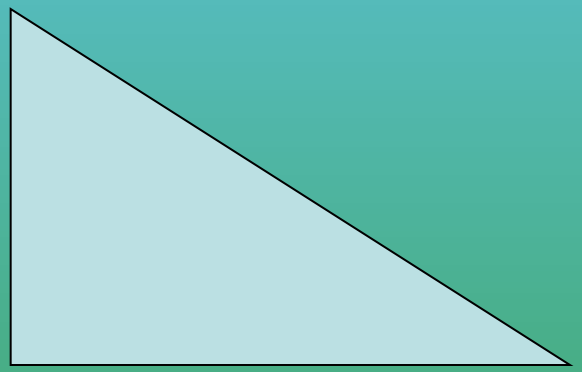

3 2 6

4 5–4

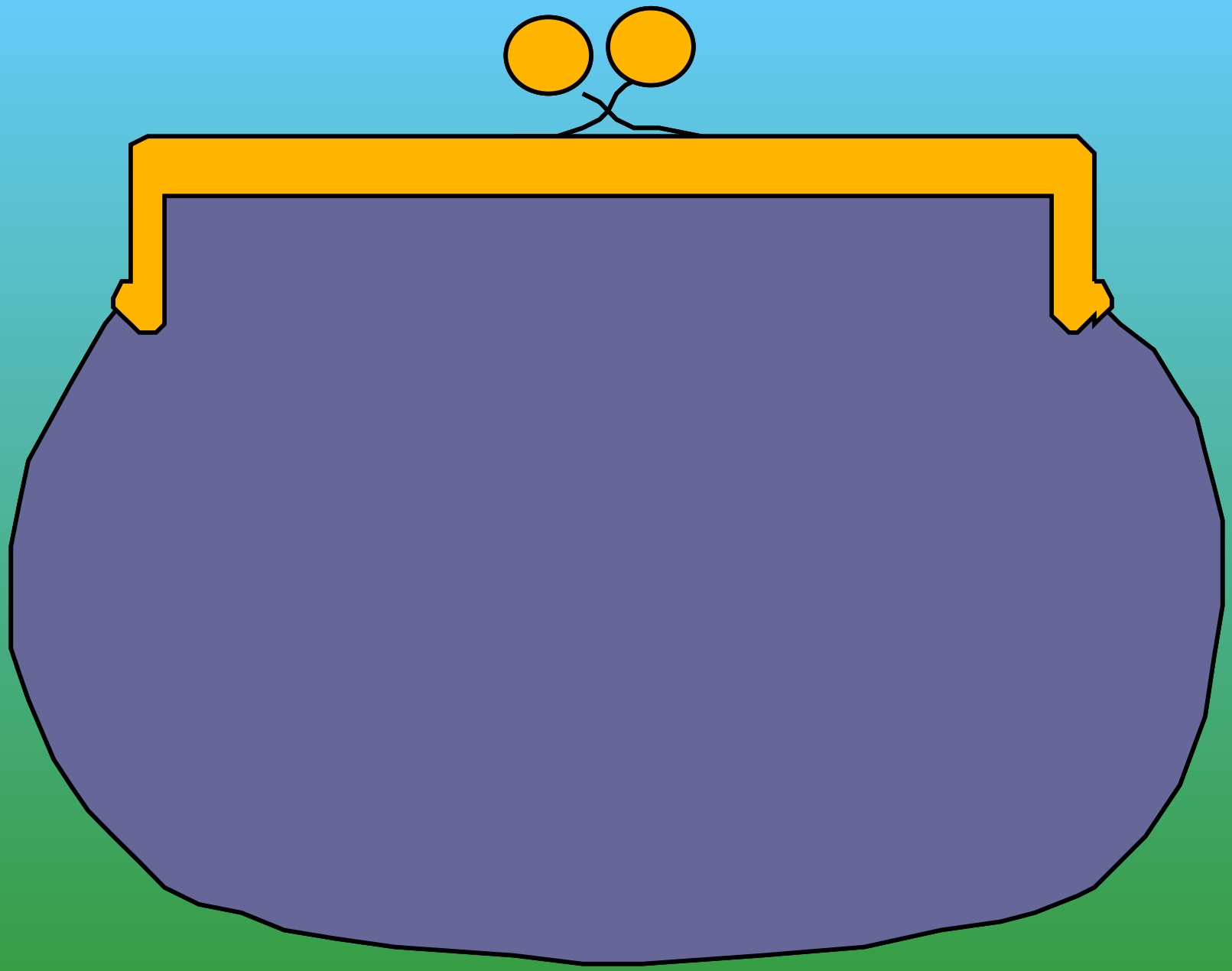

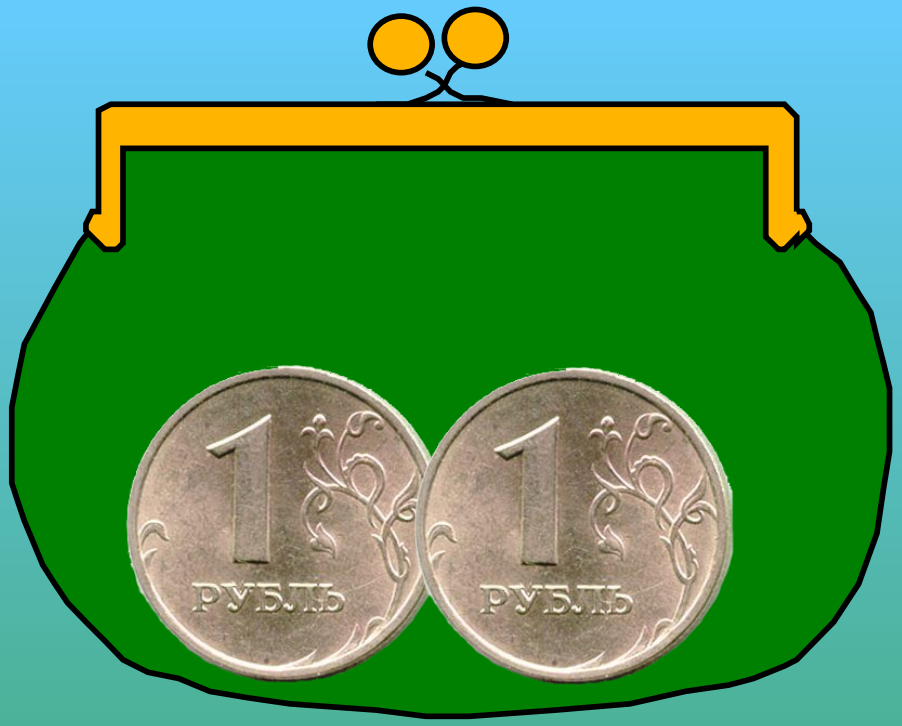

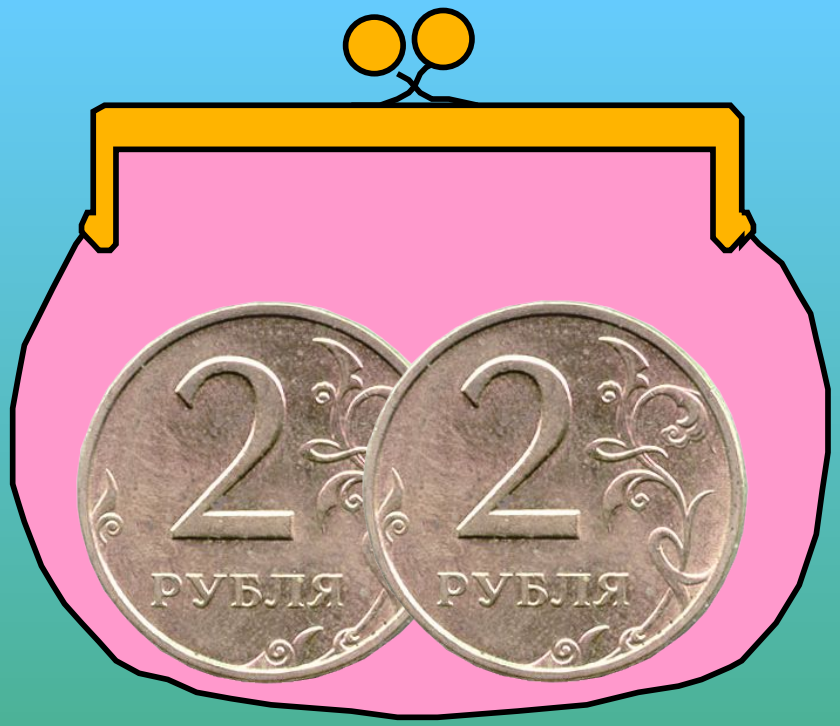

$$2 < 4$$

РАБОТАЕМ В ТЕТРАДИ

страница 19

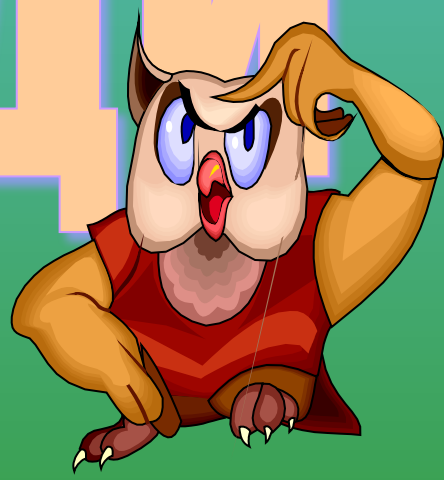

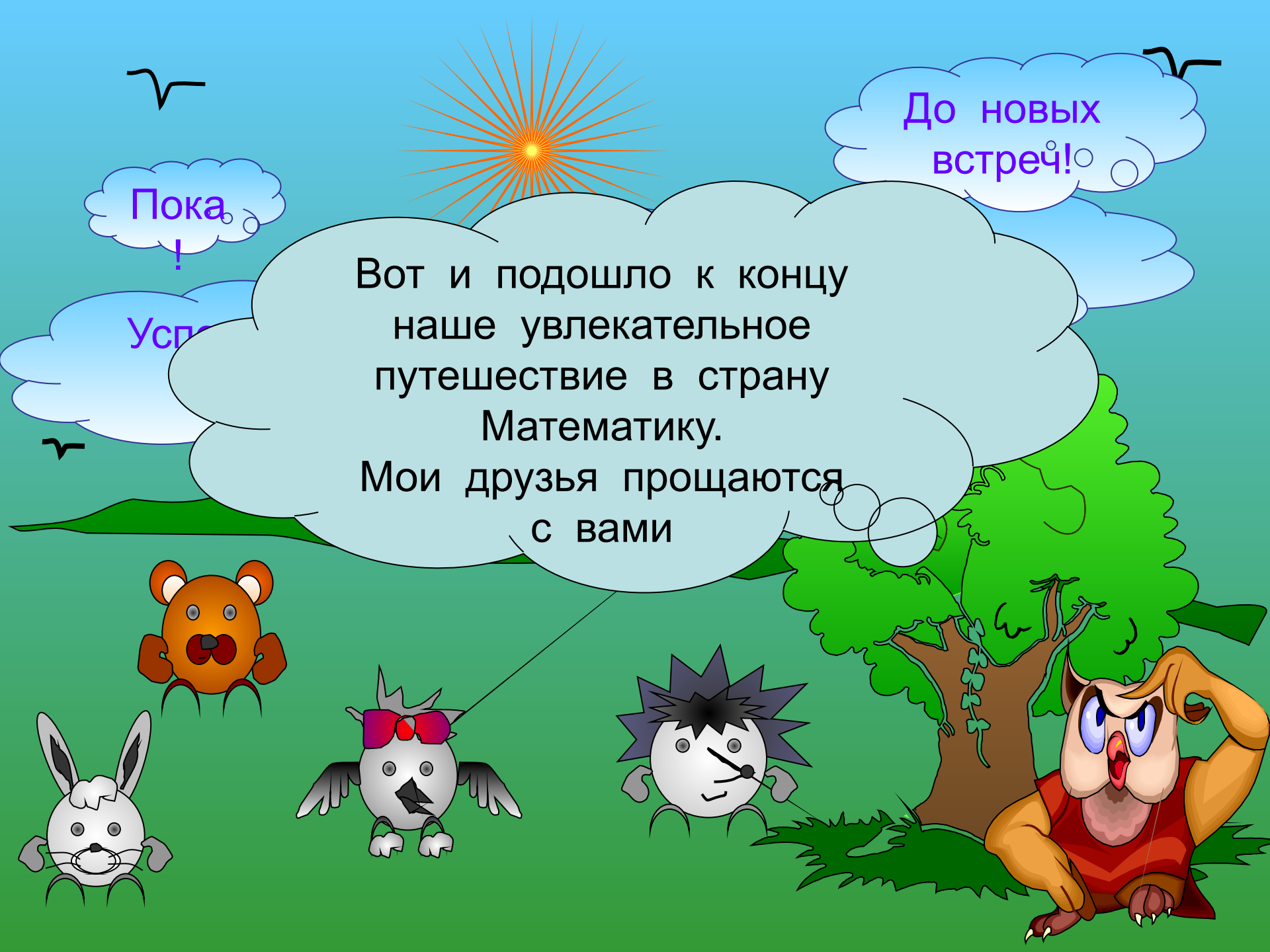
До новых встреч!
Пока !
Вот и подошло к концу наше увлекательное путешествие в страну Математику.
Мои друзья прощаются с вами

Желаем Вам хорошо научиться считать,
Делить, умножать, прибавлять, вычитать.

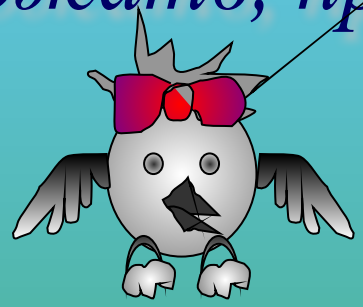

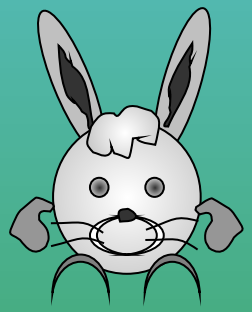

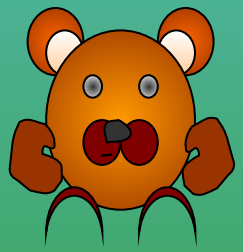

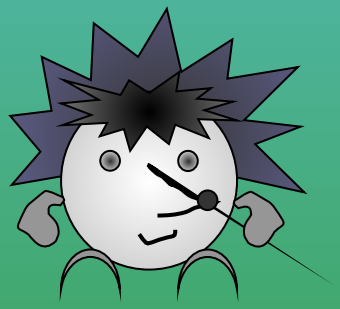

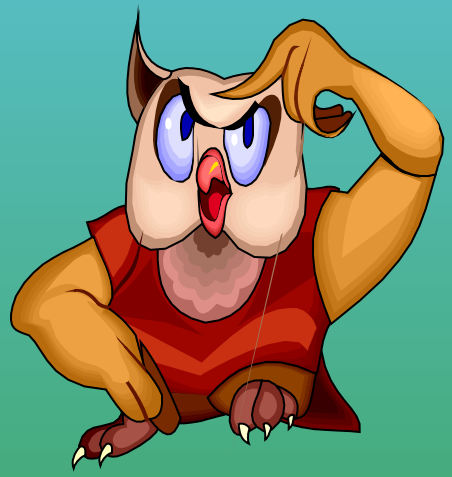

Запомните все, что без точного счета
Не сдвинется с места любая работа!

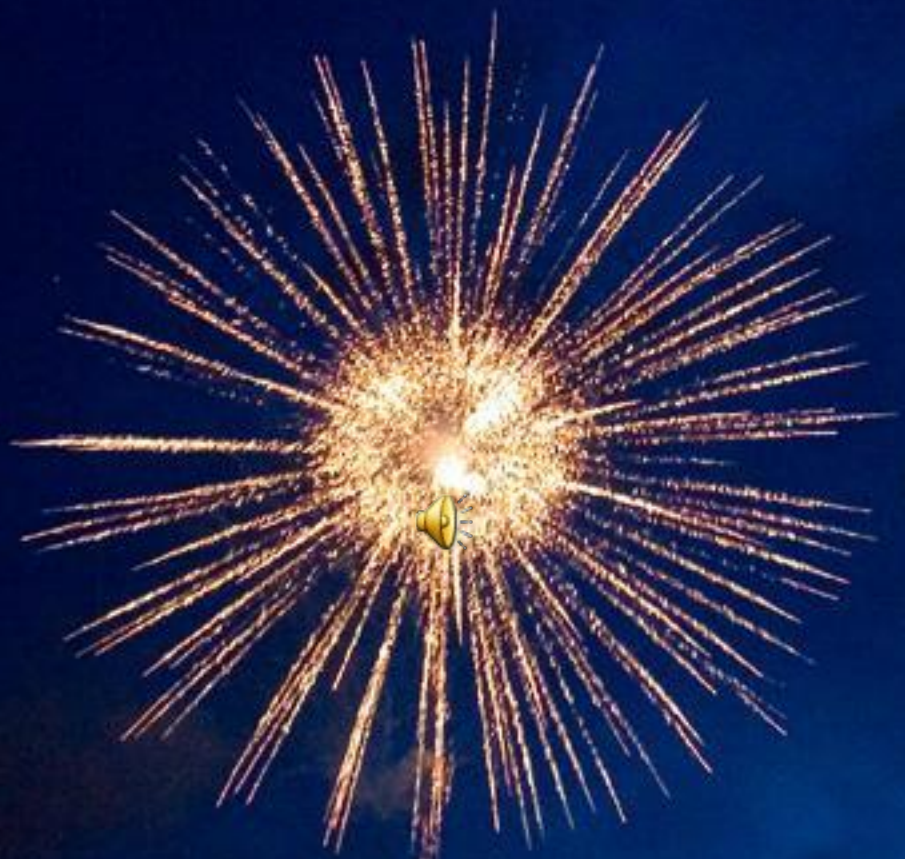

МАТЕМАТИКА