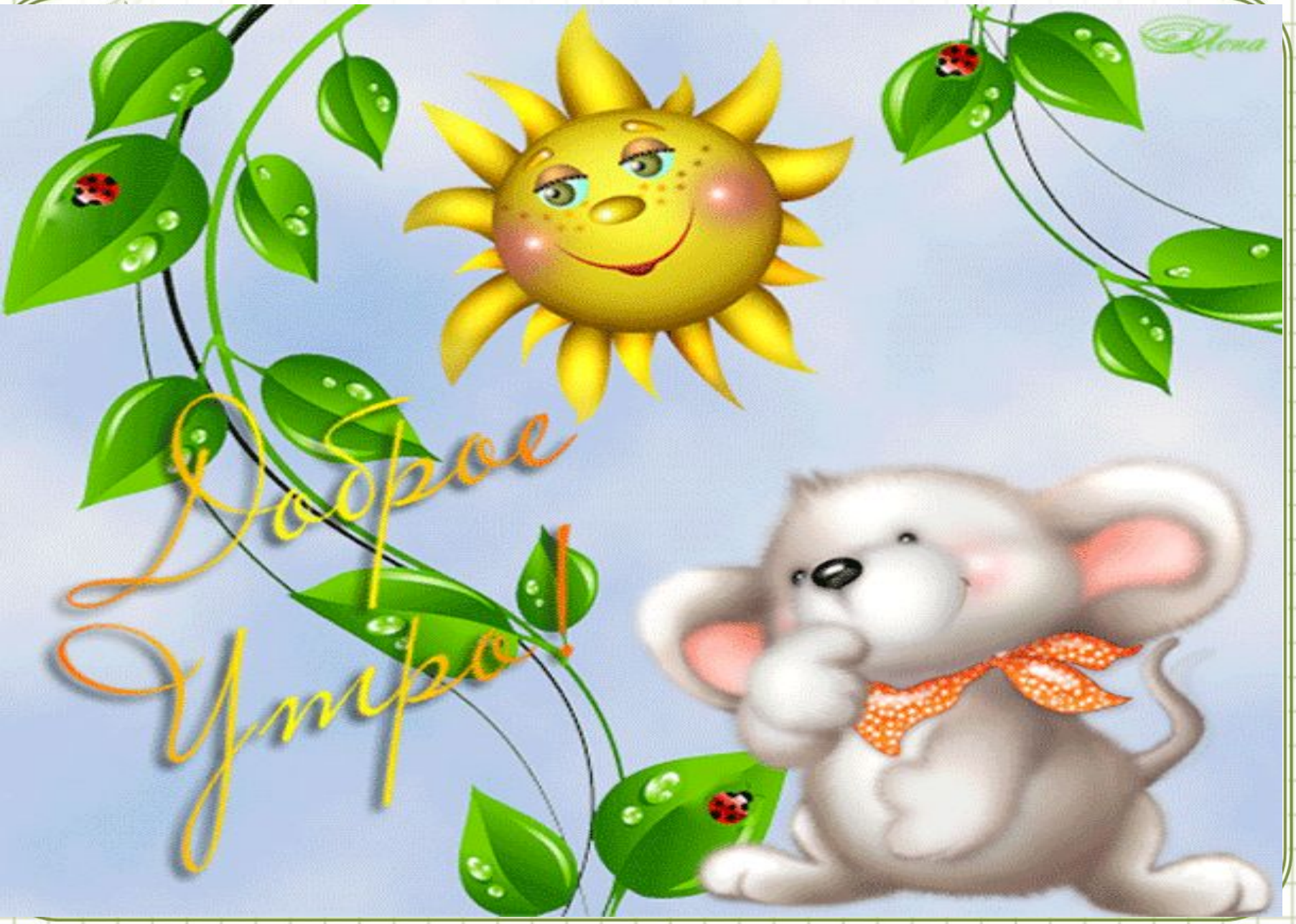

Ранько Е.А.

Математика

Математический тренажер.

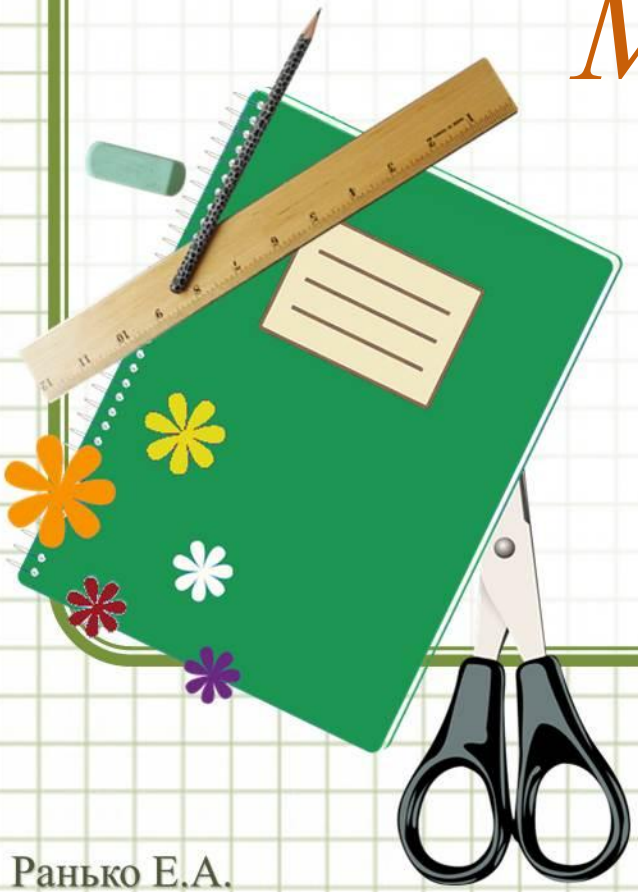

Ранько Е.А.

1 5 мая.

Классная работа.

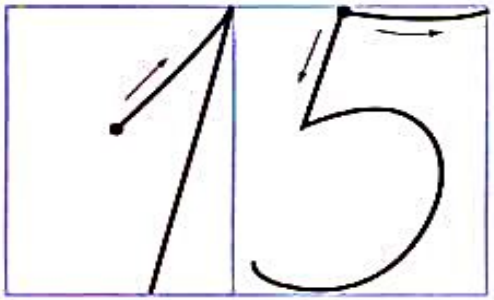

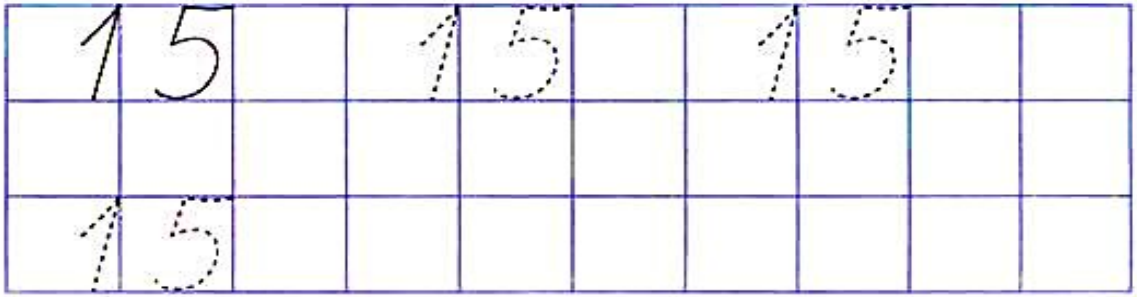

Какие цифры использовали для записи числа 15?

14 15 16

1дес.

5 ед.

15

Двузначное число

Нечетное число

Считаем устно.

Запишем только ответы!

1.

б) $5 + 4 = \ldots$

$15 + 4 = \ldots$

$35 + 4 = \ldots$

$85 + 4 = \ldots$

$6 - 4 = \ldots$

$16 - 4 = \ldots$

$26 - 4 = \ldots$

$56 - 4 = \ldots$

Проверь себя:

9, 19, 39, 89

2, 12, 22, 52

Оцени себя:

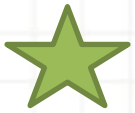 - у тебя всё верно решено.

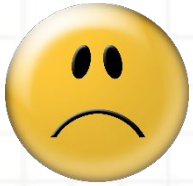 - ты ошибся в вычислениях.

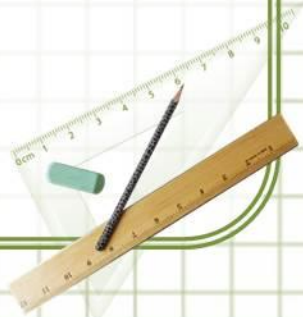

№ 1, стр.112. «Решаем цепочкой»
Запишем только ответы!

$12 + 5 = \ldots$

$36 + 3 = \ldots$

$42 + 8 = \ldots$

$63 + 7 = \ldots$

$18 - 4 = \ldots$

$24 - 3 = \ldots$

$47 - 4 = \ldots$

$79 - 7 = \ldots$

Проверь себя:

17, 39, 50, 70

14, 21, 43, 72.

Оцени себя:

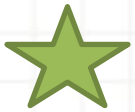 - у тебя всё верно решено.

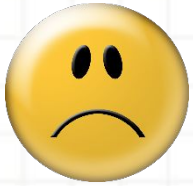 - ты ошибся в вычислениях.

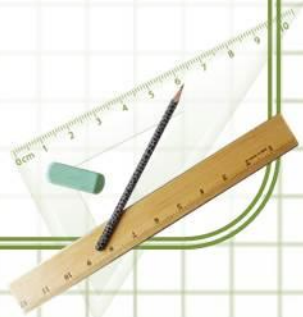

№3, стр. 113

Ваня заплатил 58 рублей за пакет молока и пачку масла. Масло стоит 30 рублей. Сколько стоит молоко?

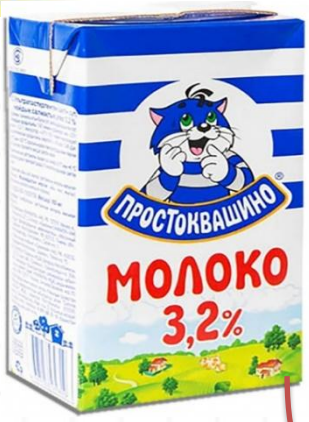

?р.

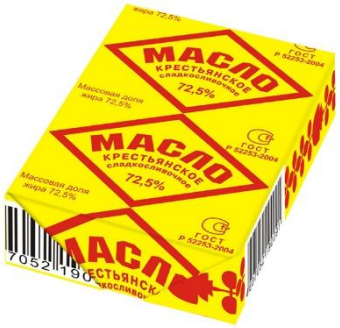

30 р.

58р.

Нарисуйте схему, решите задачу.

Ранько Е.А.

Проверьте себя:

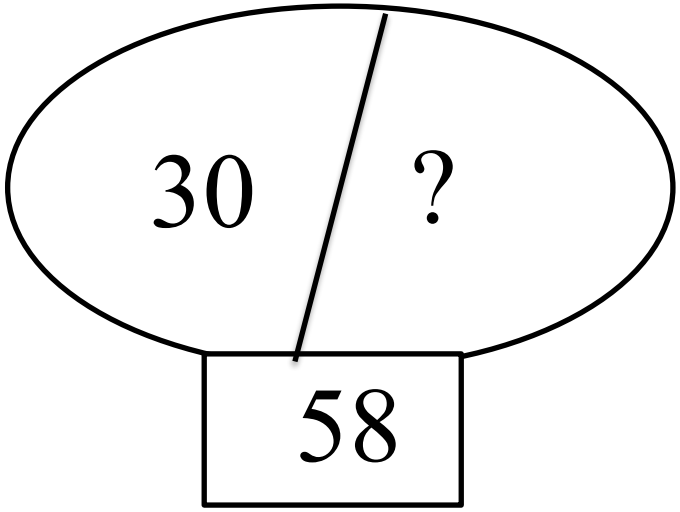

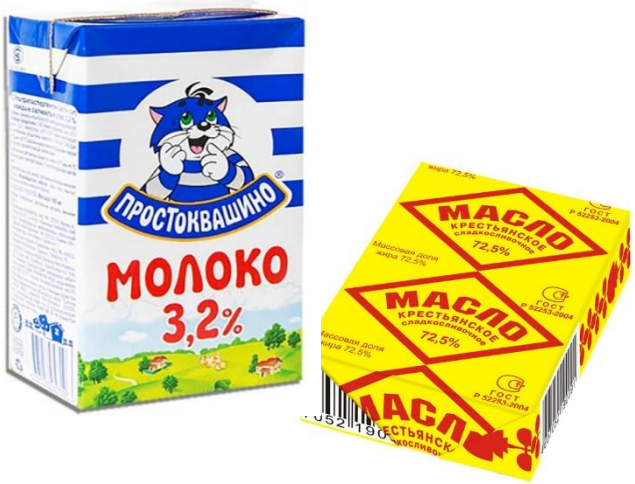

58 - 30 =28(р.)

Ответ: 28 рублей.

Задача 8.

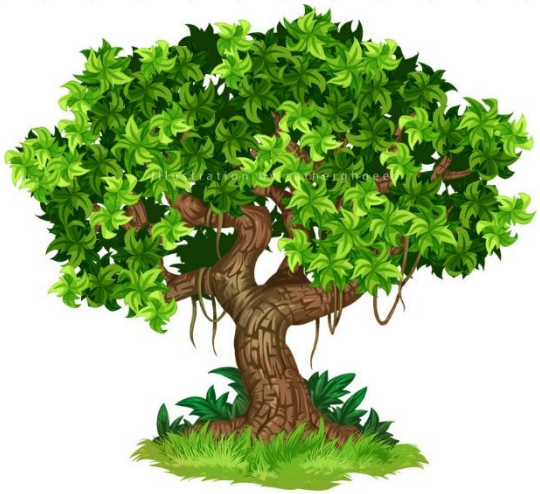

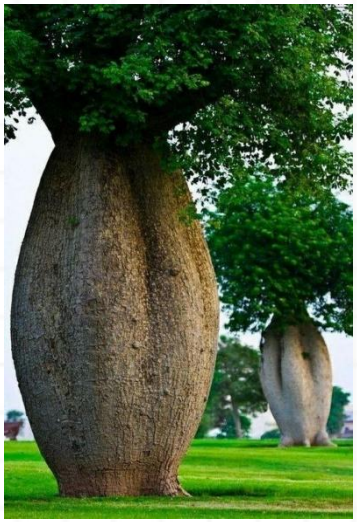

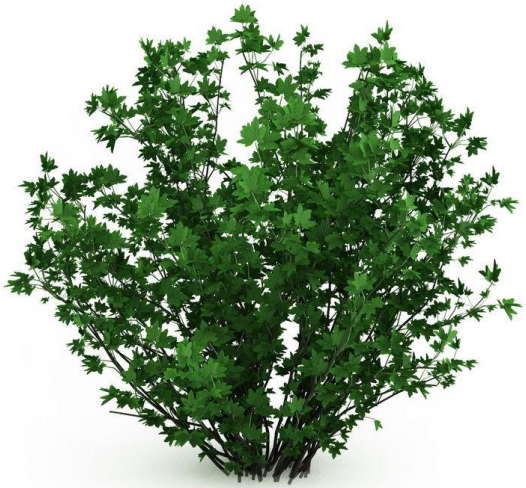

В оранжерее 45 редких деревьев и 20 кустарников. Сколько редких растений в оранжерее?

Нарисуйте схему, решите задачу.

Проверьте себя:

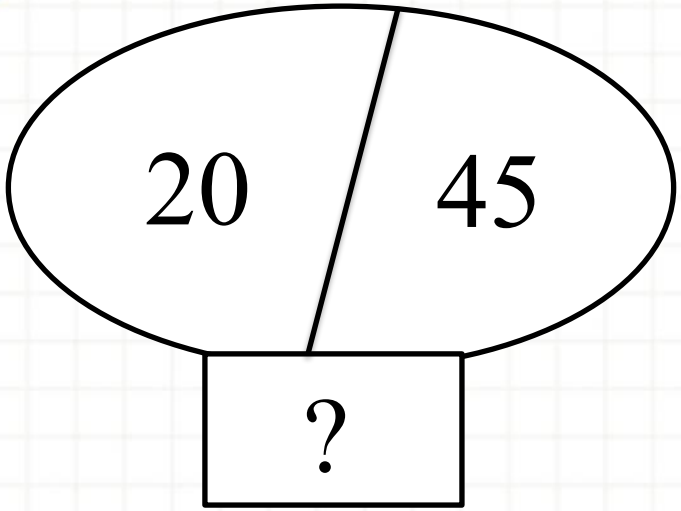

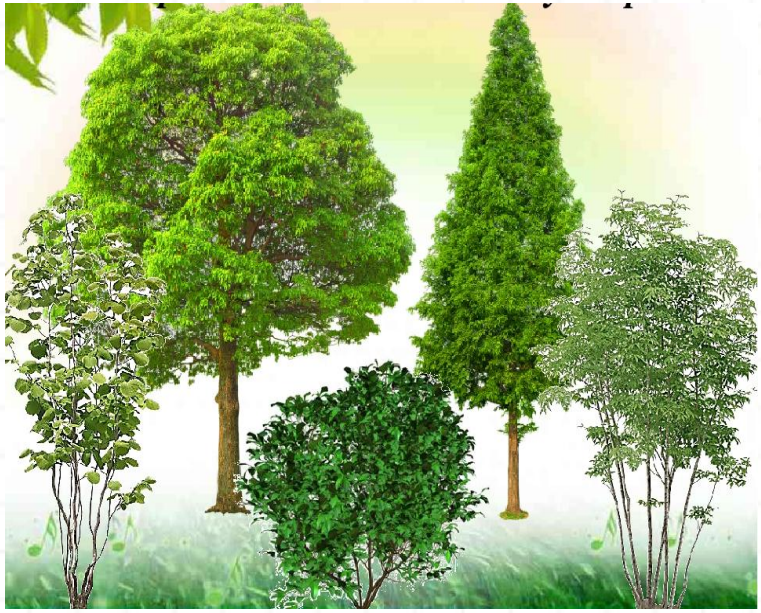

45 + 20 =65(р.)

Ответ: 65 растений.

Самостоятельная работа.

№ 1(в), стр.112.

в) $30 + 20 = \ldots$
$30 - 20 = \ldots$
$25 + 10 = \ldots$
$25 - 10 = \ldots$

$50 + 20 = \ldots$
$50 - 20 = \ldots$
$42 + 20 = \ldots$
$42 - 20 = \ldots$

$60 + 30 = \ldots$
$60 - 30 = \ldots$
$58 + 30 = \ldots$
$58 - 30 = \ldots$

$35 - 24 = \ldots$
$46 - 31 = \ldots$
$55 - 22 = \ldots$
$77 - 34 = \ldots$

Домашнее задание:

Математический тренажёр:

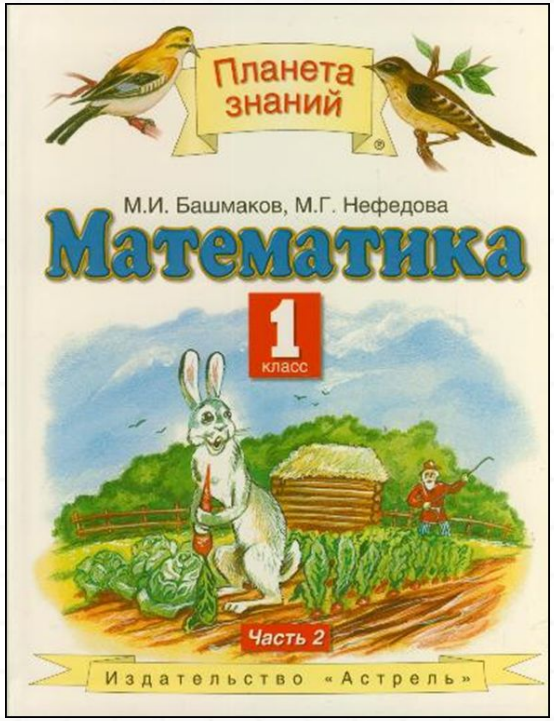

Стр.113, №1(г)

Стр.113.№4

Выполнить карточки на Учи.ру