8 Какие два из представленных изображений являются памятниками культуры России, а какие — памятниками культуры зарубежных стран? Запишите в таблицу порядковые номера соответствующих памятников культуры.

Ответ:

Памятники культуры России		Памятники культуры зарубежных стран	

9 Выберите один из этих четырёх памятников культуры и укажите название города, в котором этот памятник культуры находится в настоящее время.

Выбранный Вами памятник культуры: ☐ (укажите порядковый номер).

Город: _____

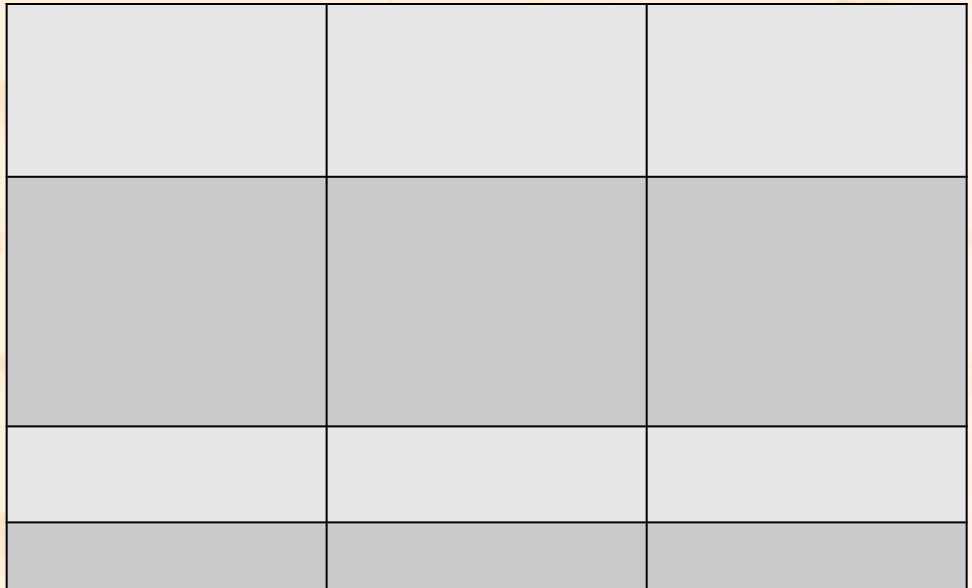

1)

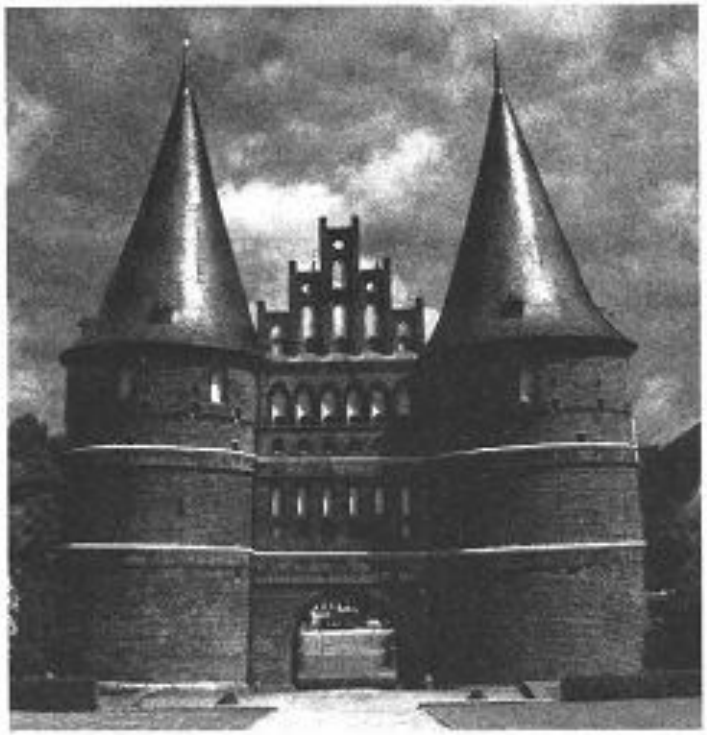

2)

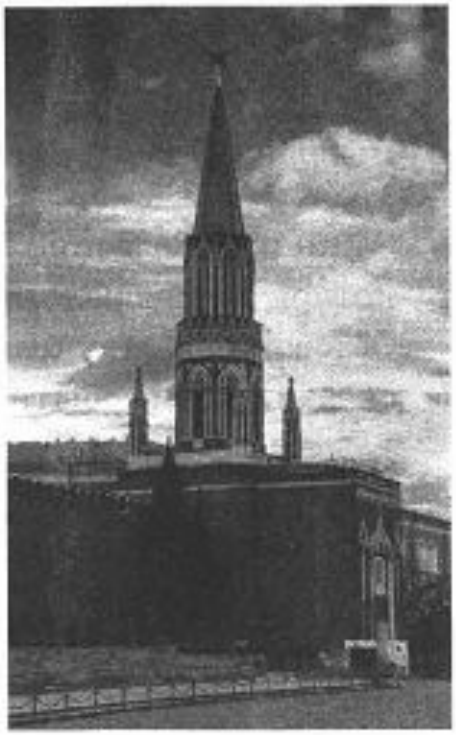

3)

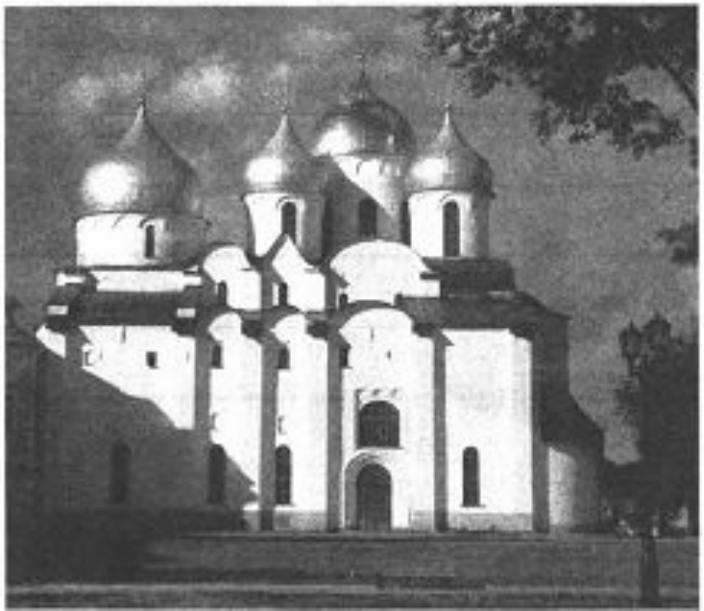

4)

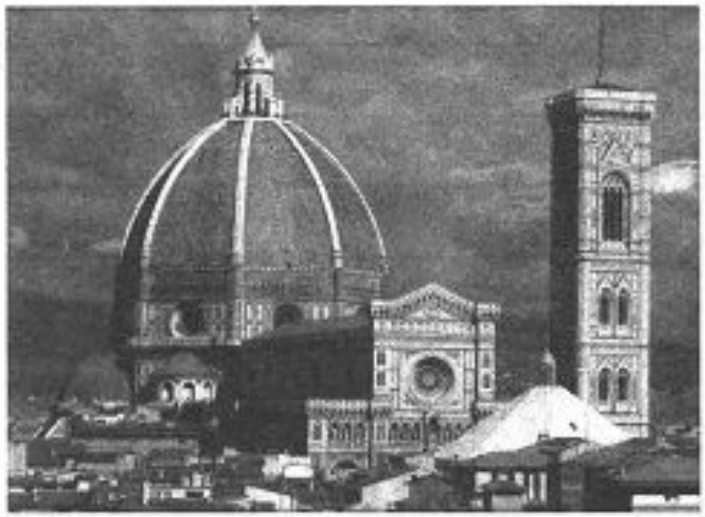

1)

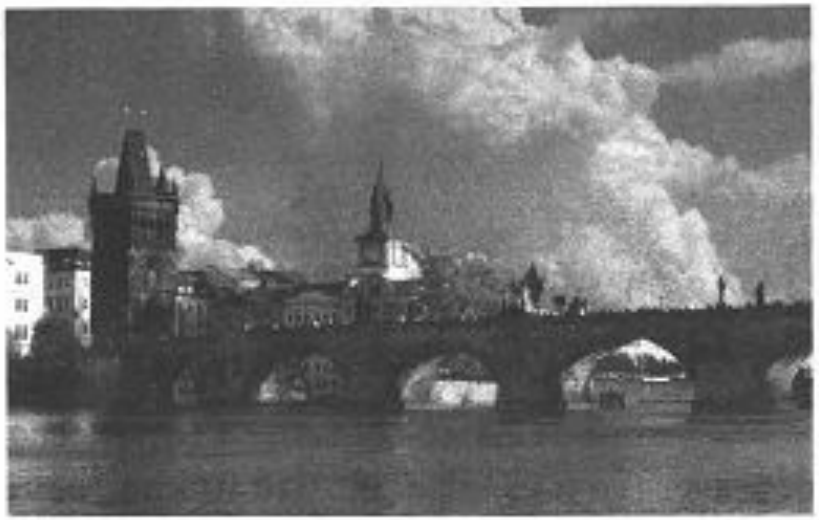

2)

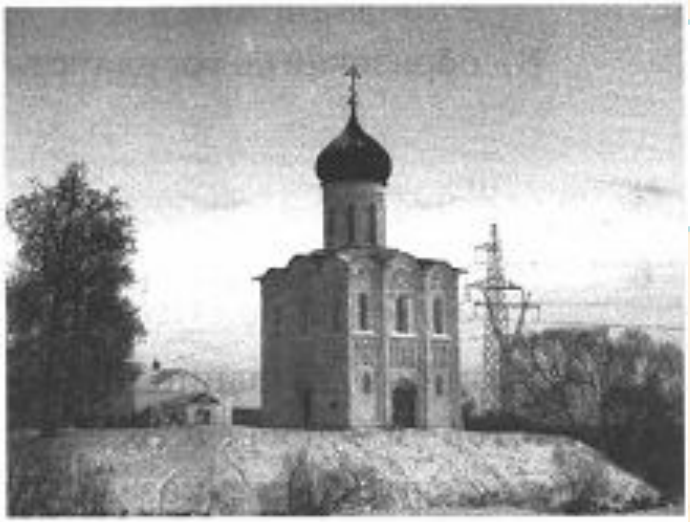

3)

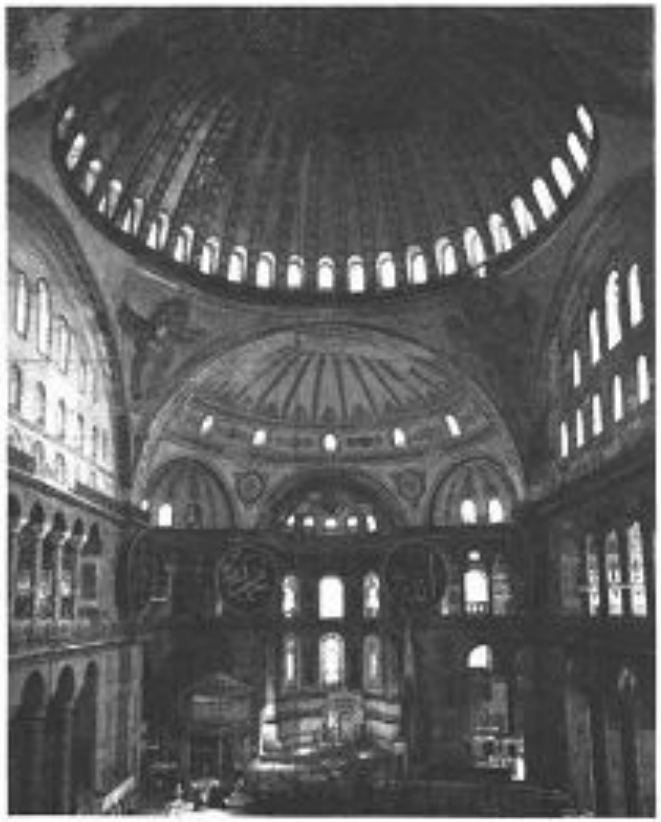

4)

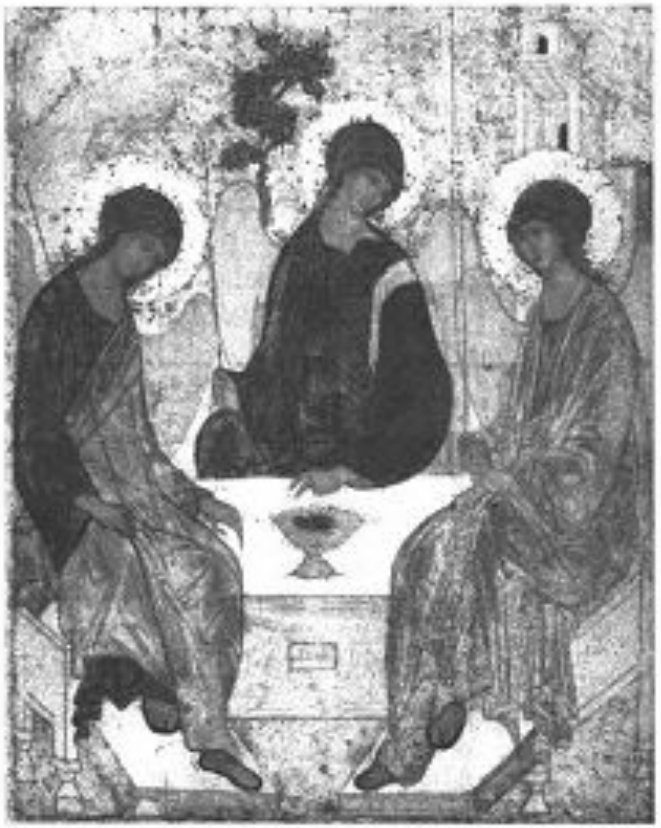

1)

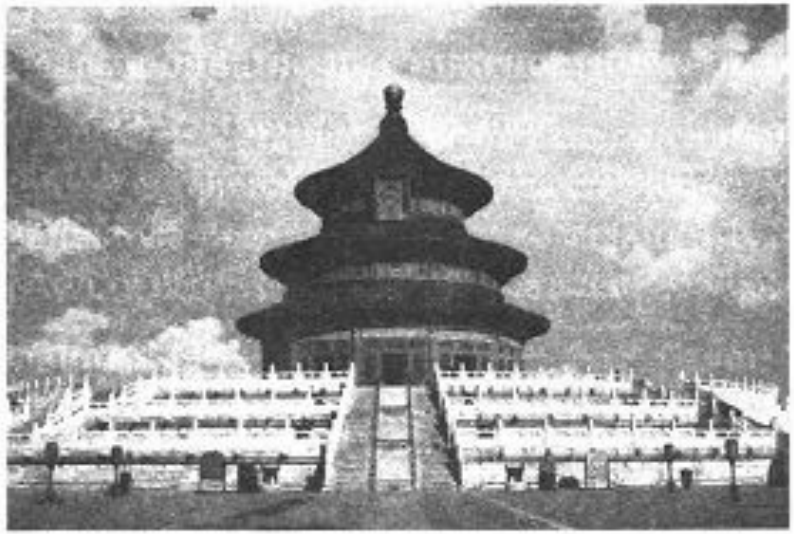

2)

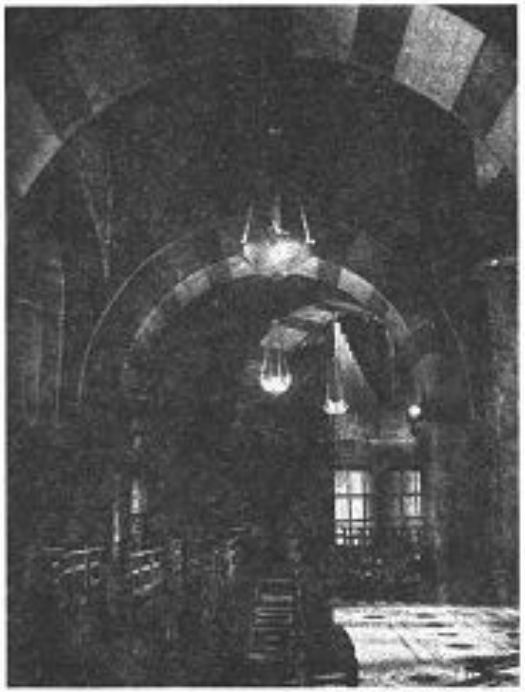

3)

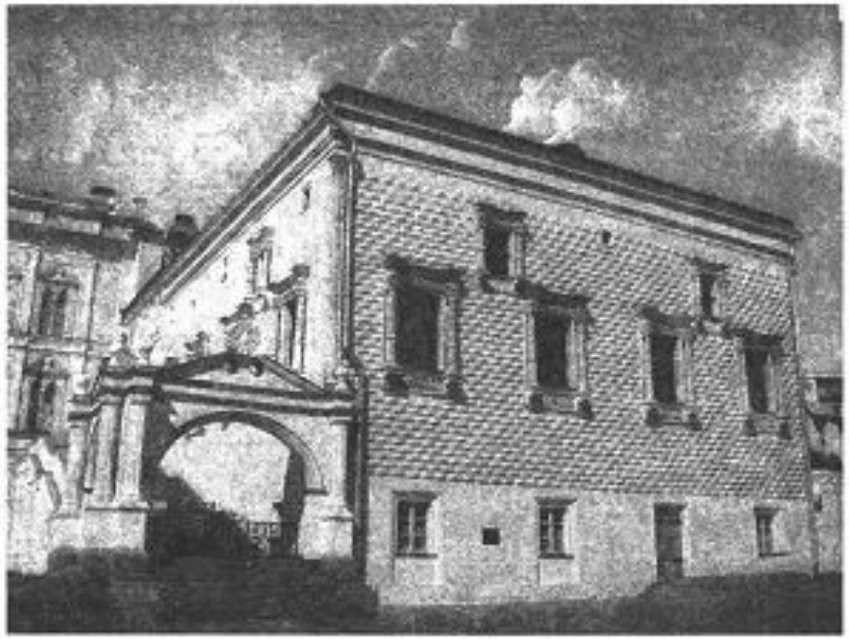

4)

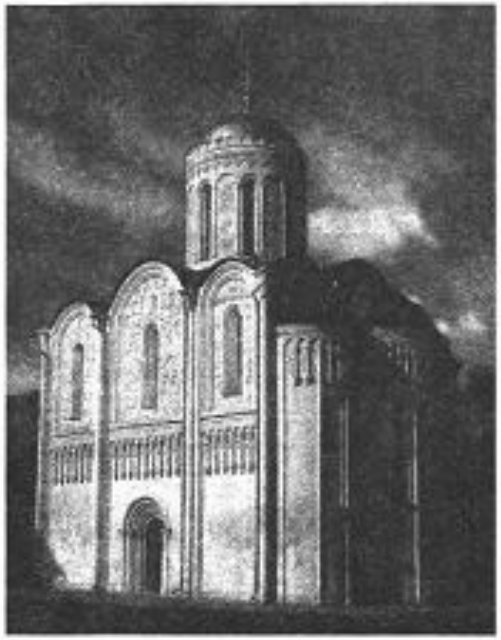

1)

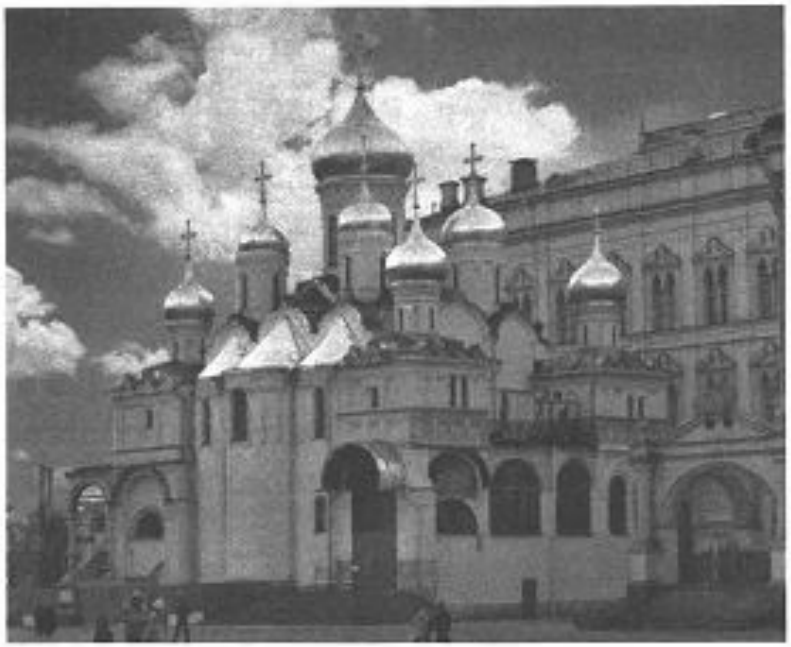

2)

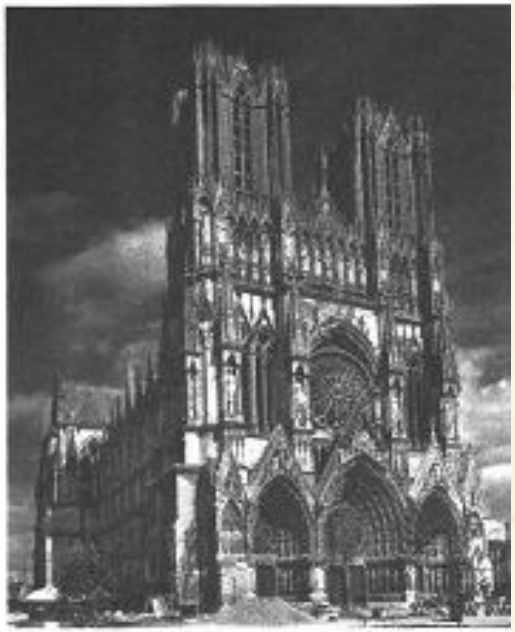

3)

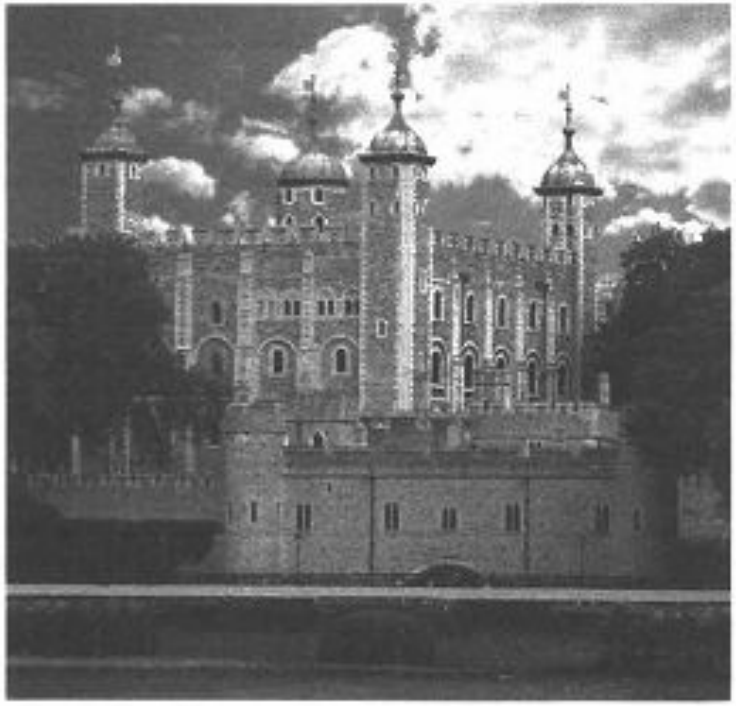

4)

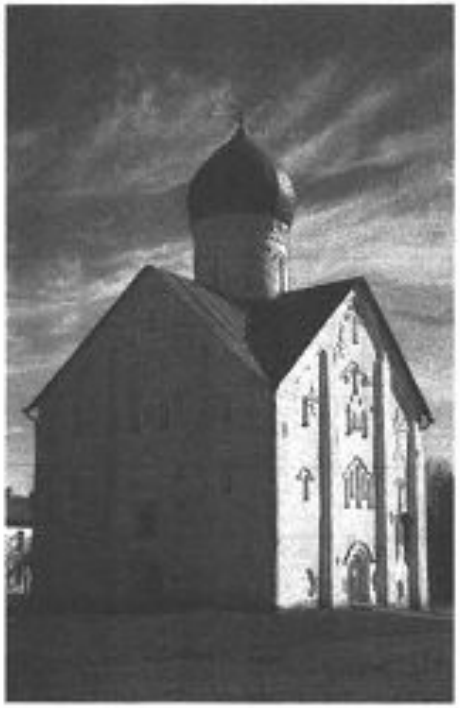

1)

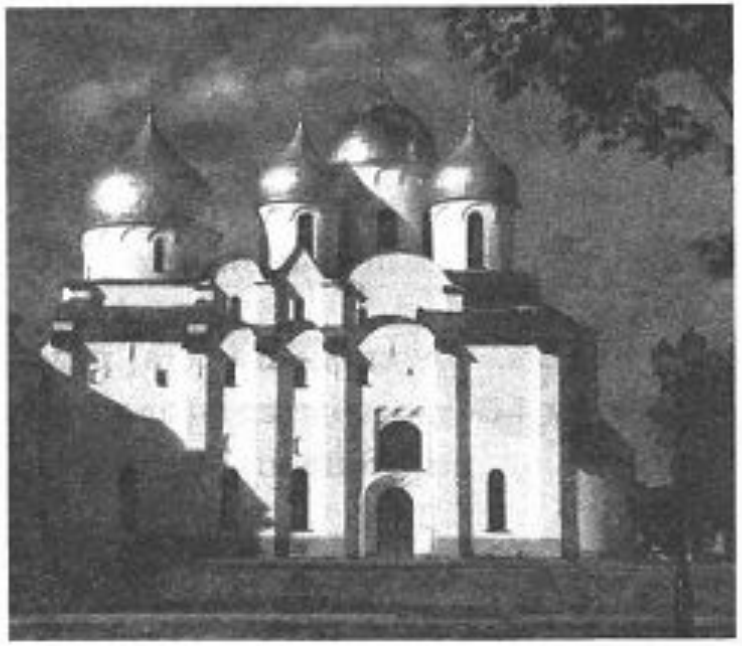

2)

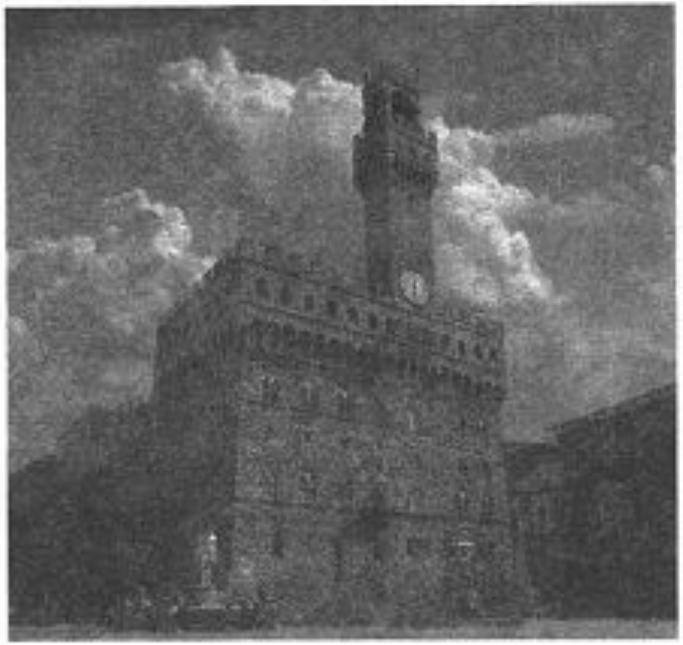

3)

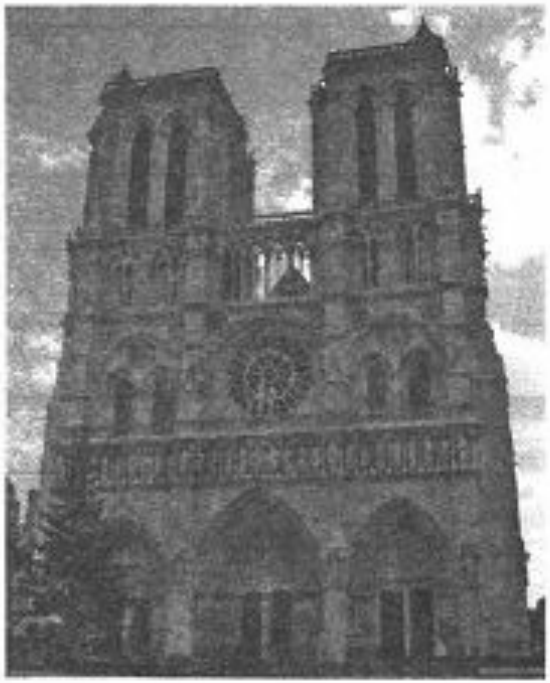

4)

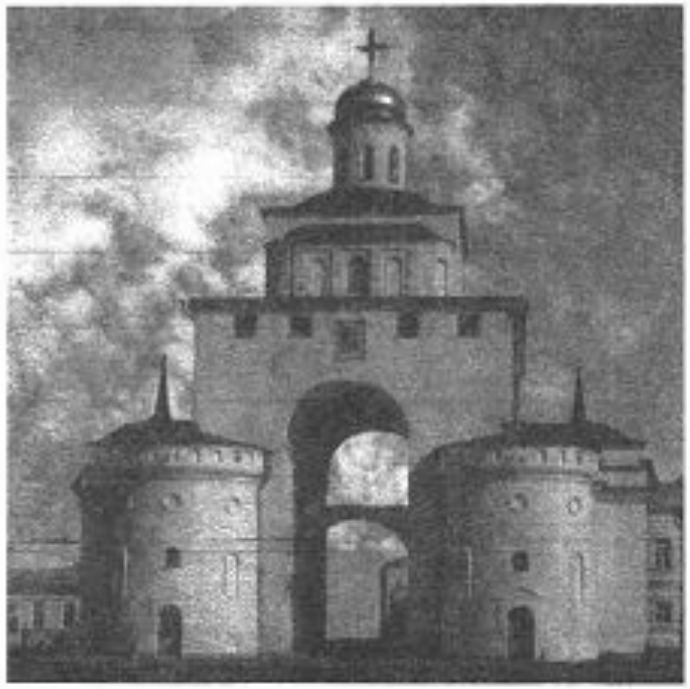

1)

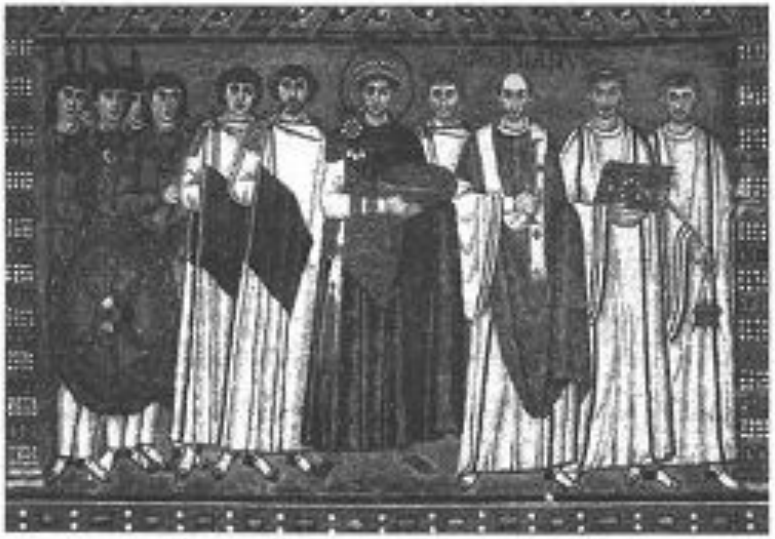

2)

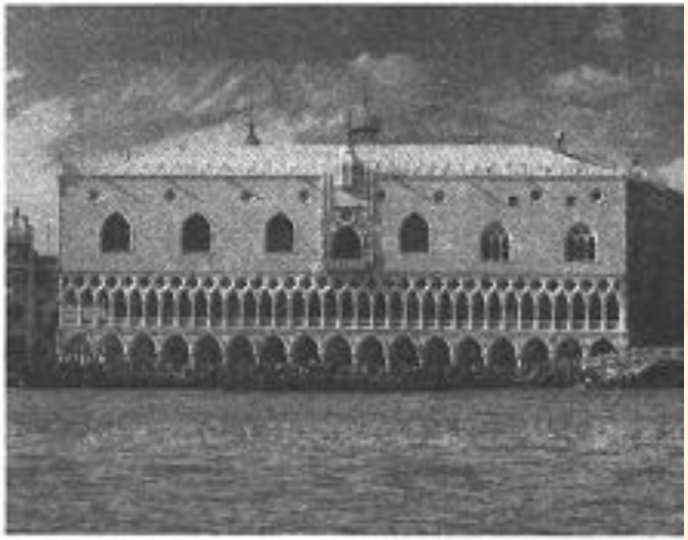

3)

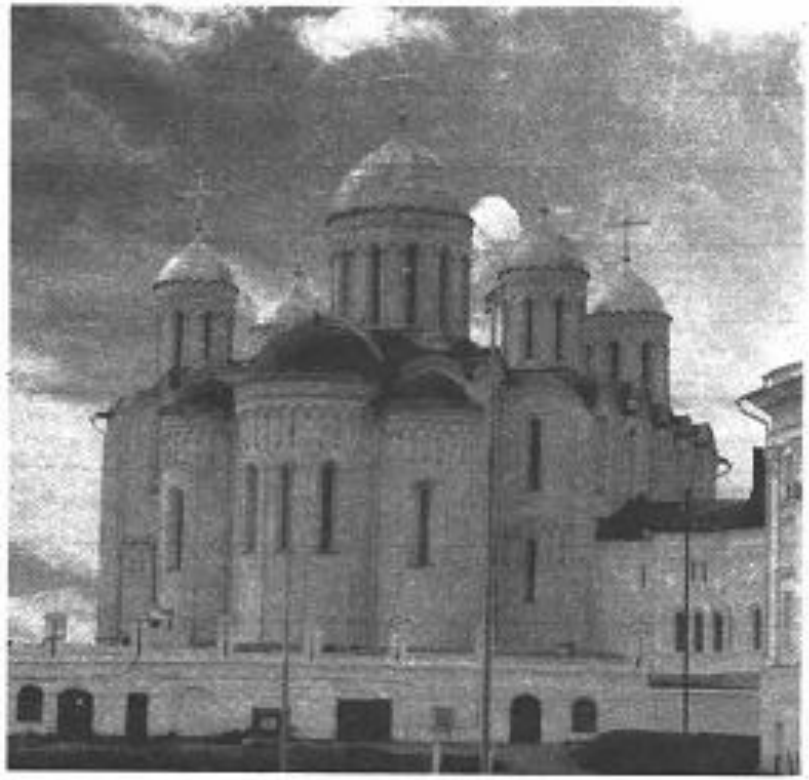

4)

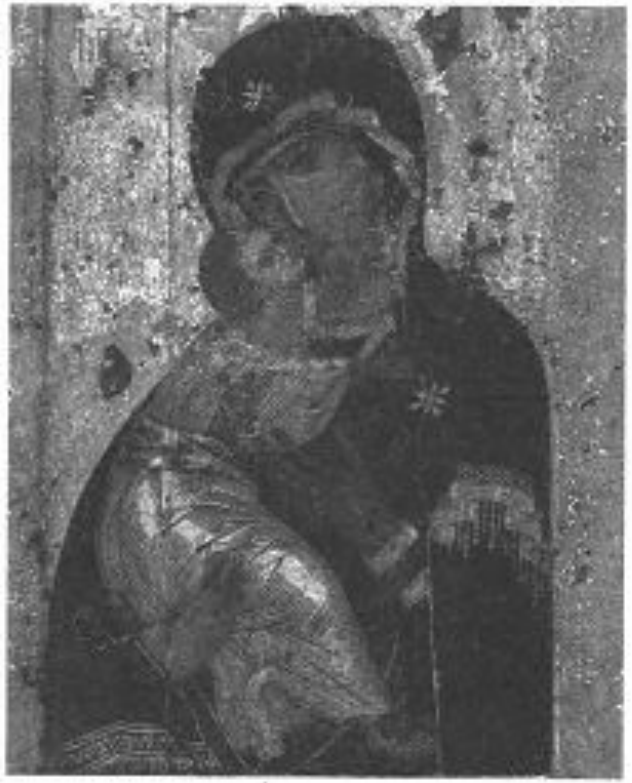

1)

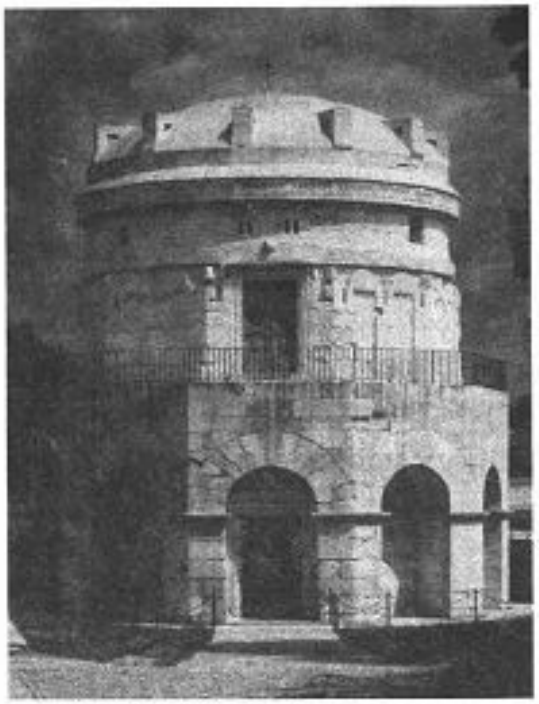

2)

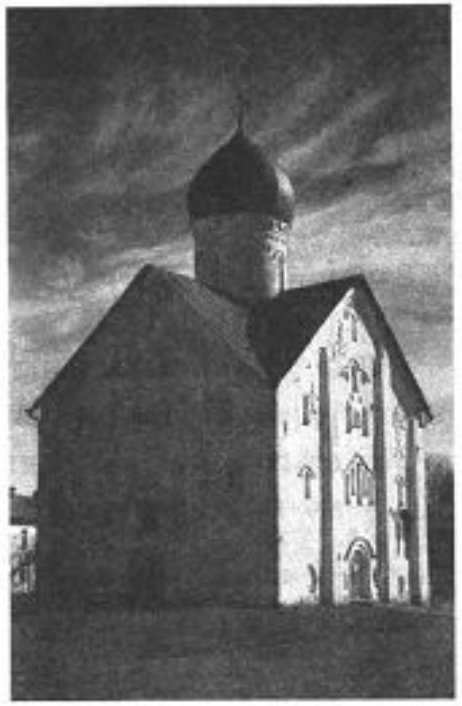

3)

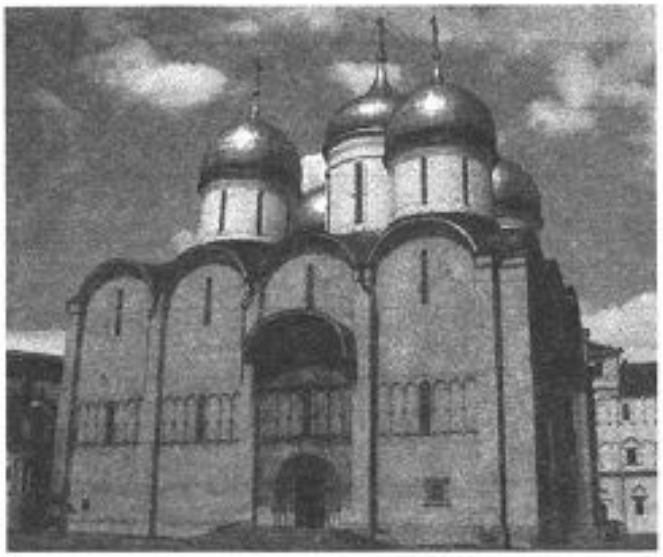

4)

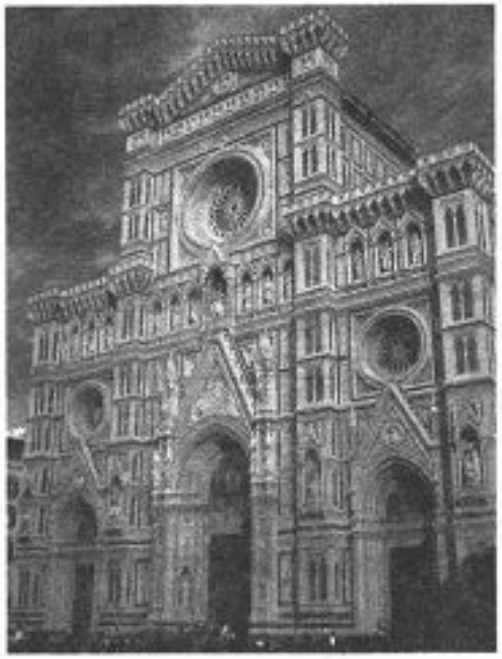

1)

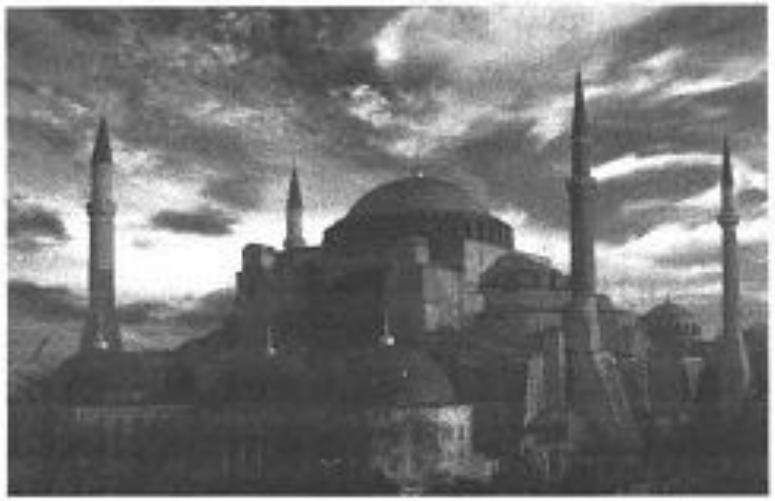

2)

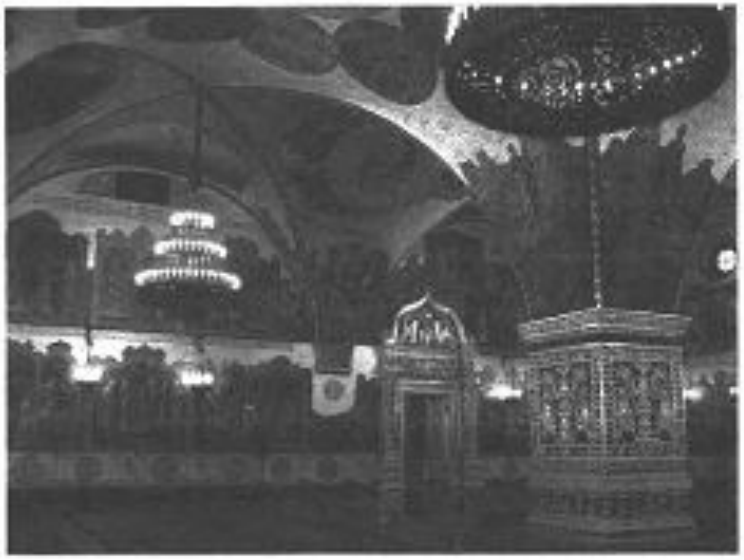

3)

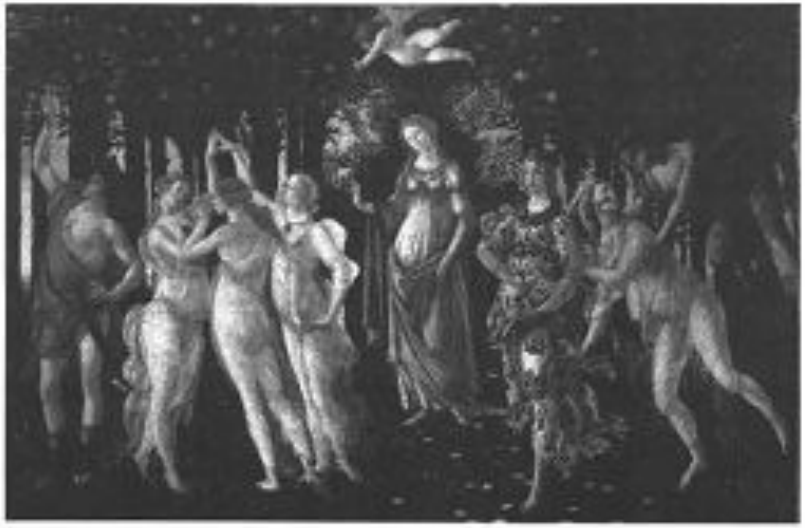

4)

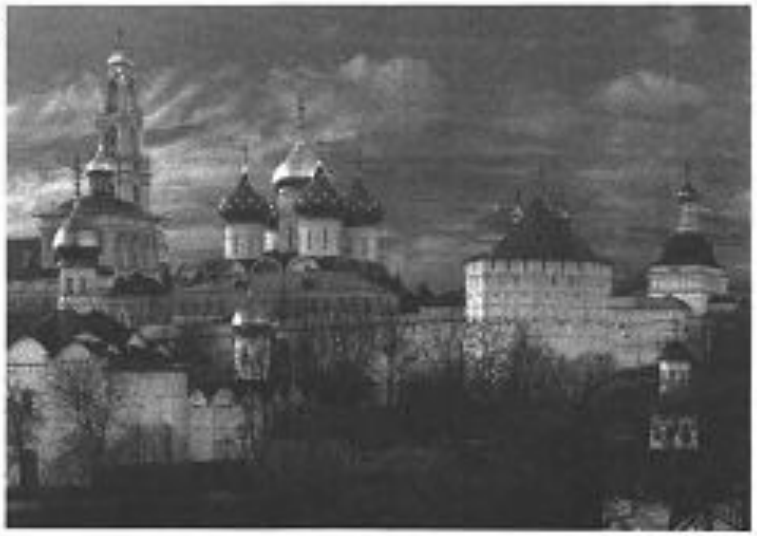

1)

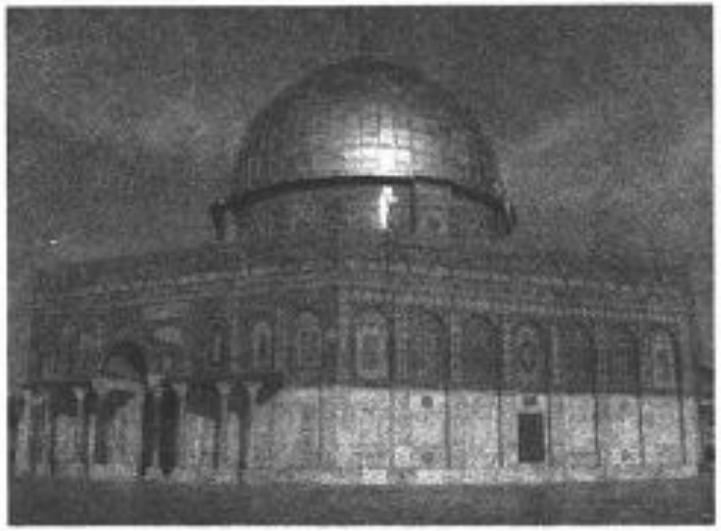

2)

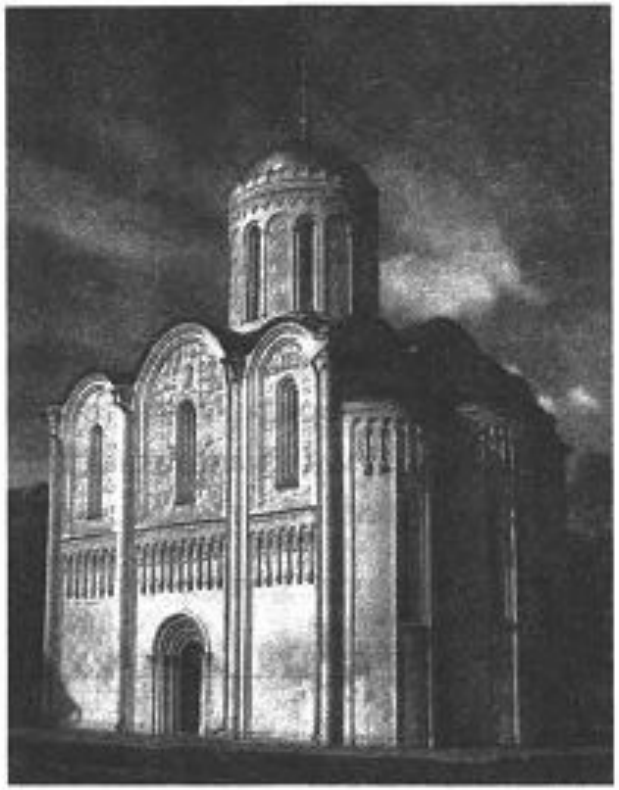

3)

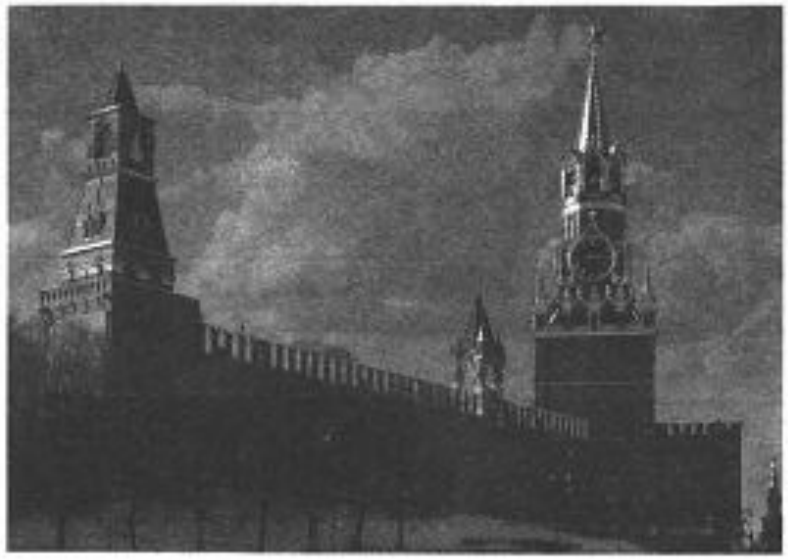

4)

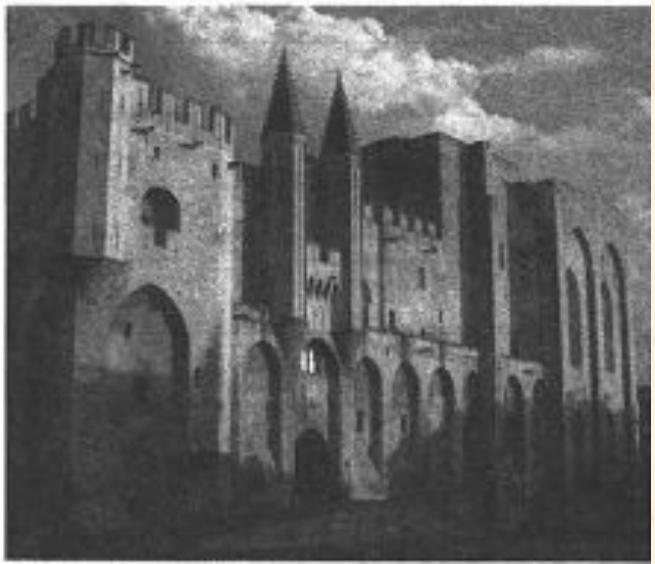

1)

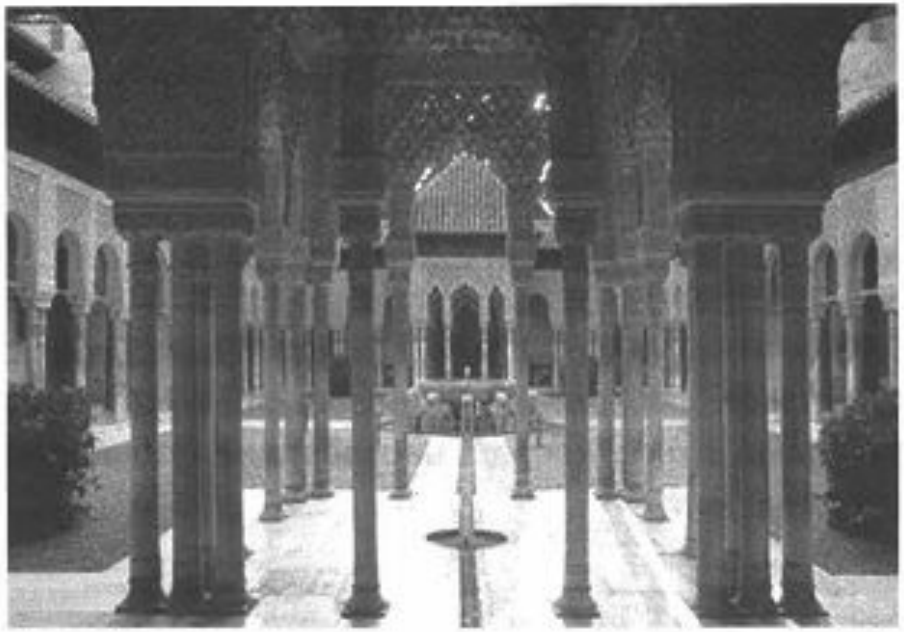

2)

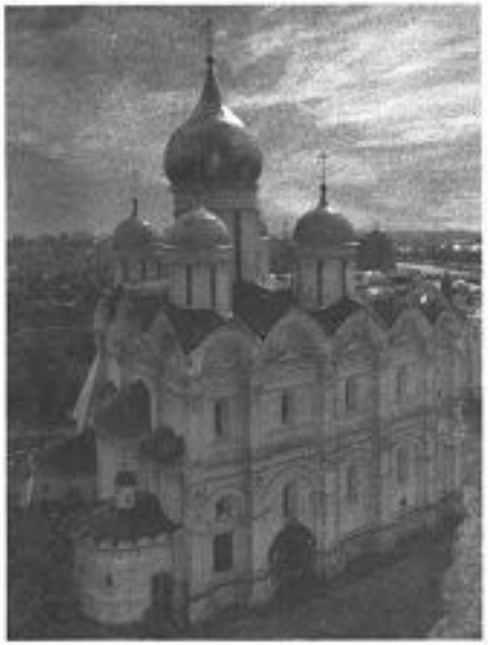

3)

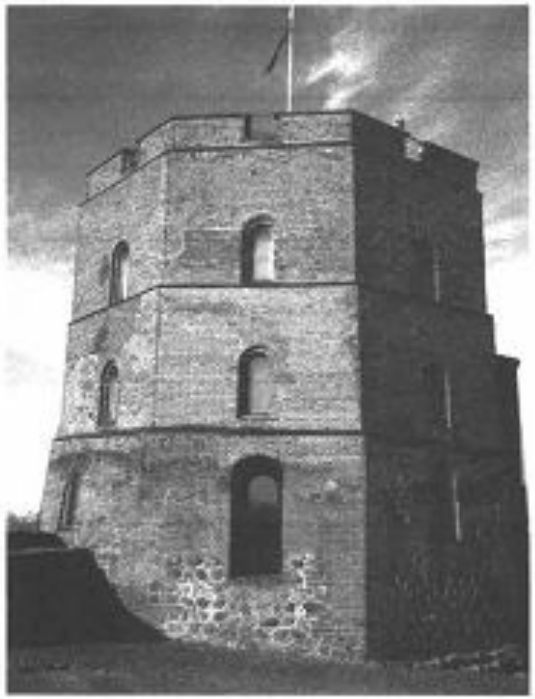

4)

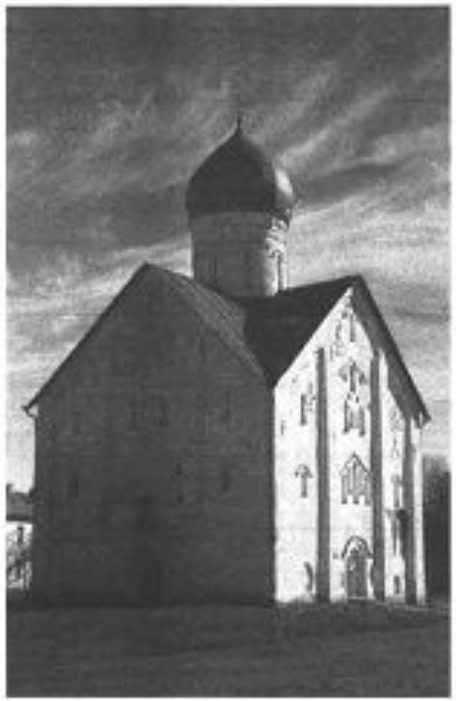

