Определите, как отформатирован текст, если панели инструментов выглядят следующим образом.

1)

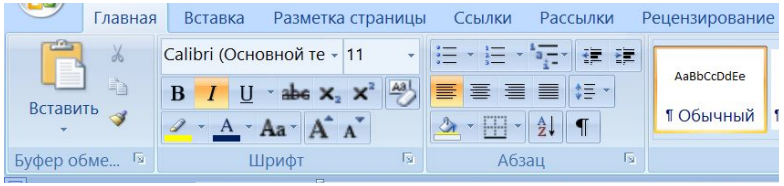

2)

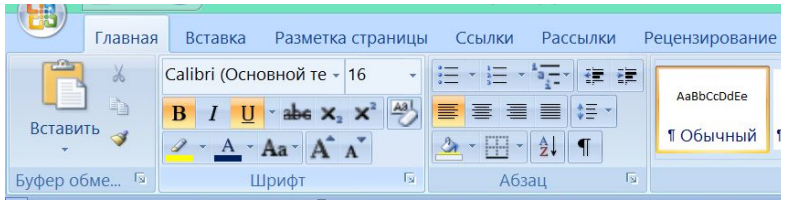

3)

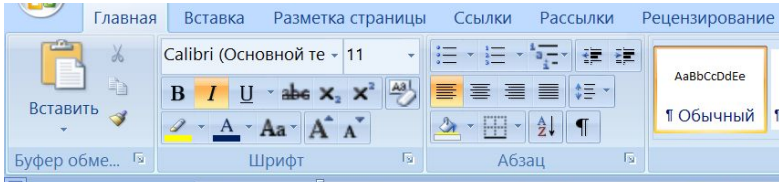

4)

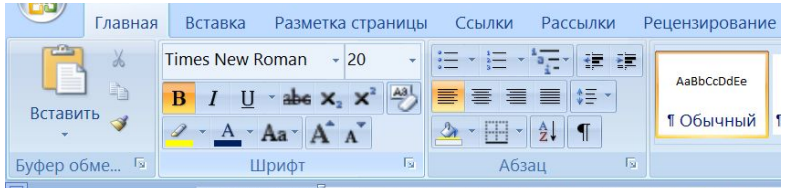

5)

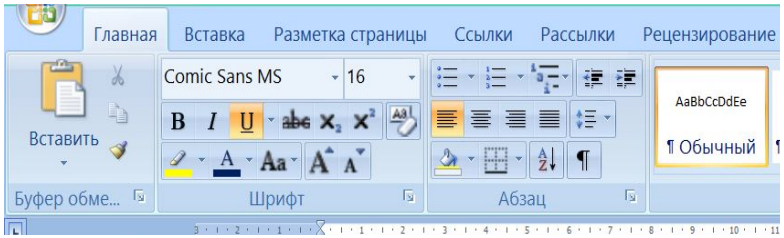

6)

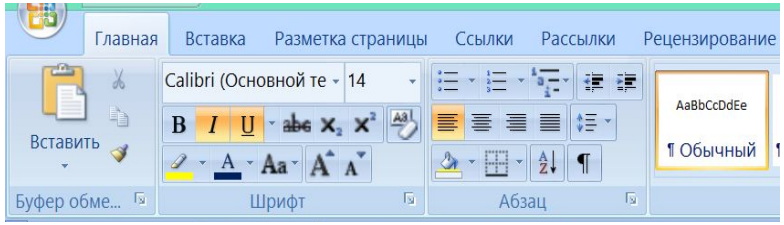

Для каждого задания укажите

Шрифт:_____

Размер шрифта:_____

Способ начертания:_____

Задание1: набрать и отформатировать текст по образцу.

Объявление.

Сегодня, в 12^{00} приглашаем всех ~~учащихся и студентов~~ «Солнечного промышленного техникума» посетить выставку

«Наше творчество».

На выставке представлены работы учащихся и студентов вашего учебного заведения.

Авторы работ и их руководители будут рады видеть вас на выставке.

Организаторы выставки.

Задание 2: **Набрать и отформатировать текст по образцу.**

Дано: AA_1A_2- прямоугольный треугольник, AA_1- гипотенуза, A_1A_2=6см, AA_1=10 см.

Найти: AA_2.

Решение:

$c^2=a^2+b^2$ – *по теореме Пифагора*

$10^2=6^2+(AA_2)^2$

$(AA_2)^2=100-36=64$, *отсюда* AA_2=8 см.

Ответ: 8 см.

Задание: укажите какое форматирование произведено в с текстом в сравнении с исходным.

- Один *Один*
- Два **Два**
- Три *Три*
- Четыре *Четыре*
- Пять ~~Пять~~
- Шесть ***Шесть***