Урок математики

Тема: «Присчитывание и отсчитывание по 2»

Подготовила Быкова Надежда Васильевна
учитель начальных классов
МКОУ Никольскаяская СОШ
Новоусманского района
Воронежской области

Продолжи ряд чисел

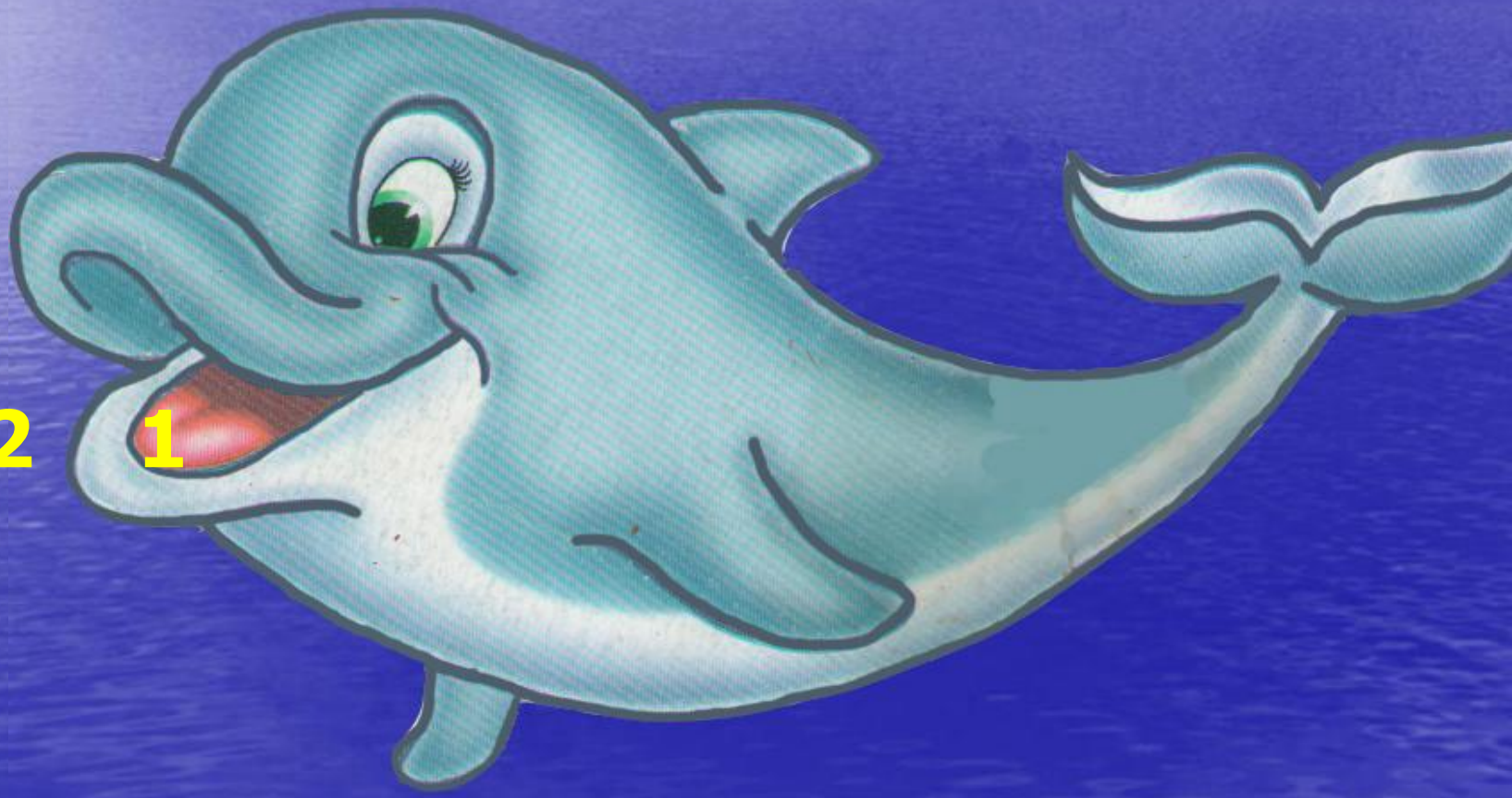

10

?

?

?

?

?

?

?

2 1

Продолжи ряд чисел

10

9

?

?

?

?

?

?

?

1

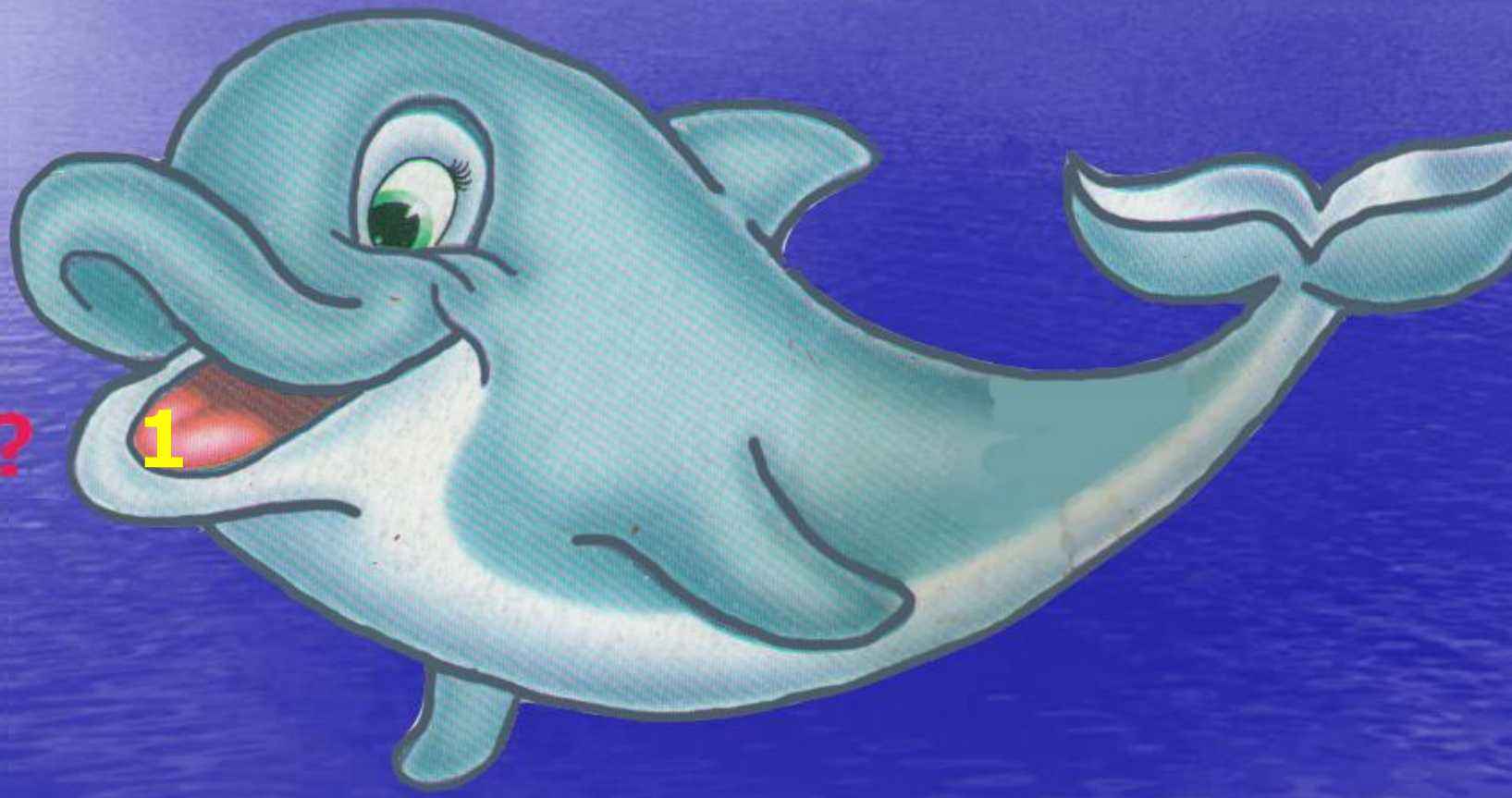

5 +2 → 7 -1 → 6 +2 → 8 +2 → 10

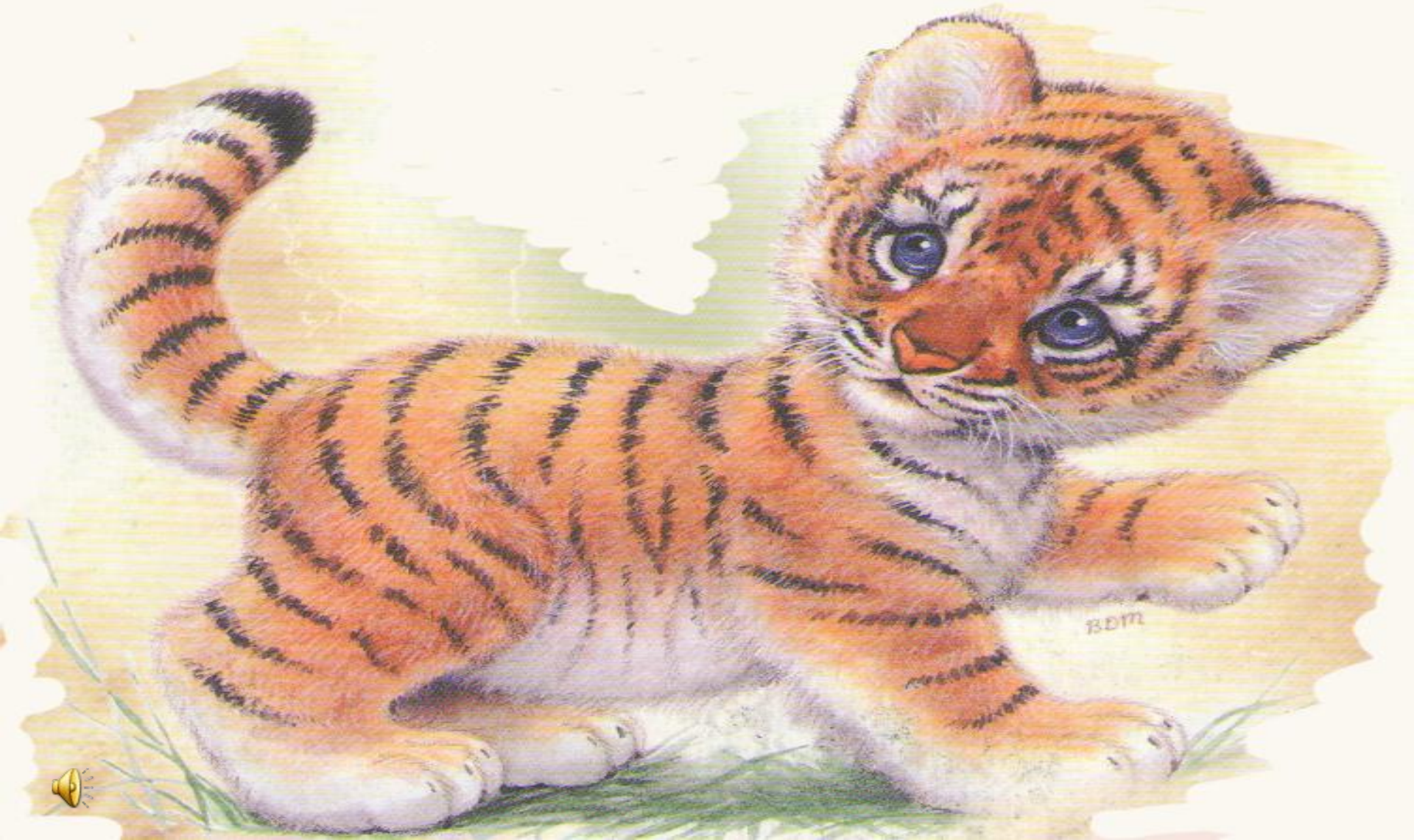

Какая фигура лишняя ?

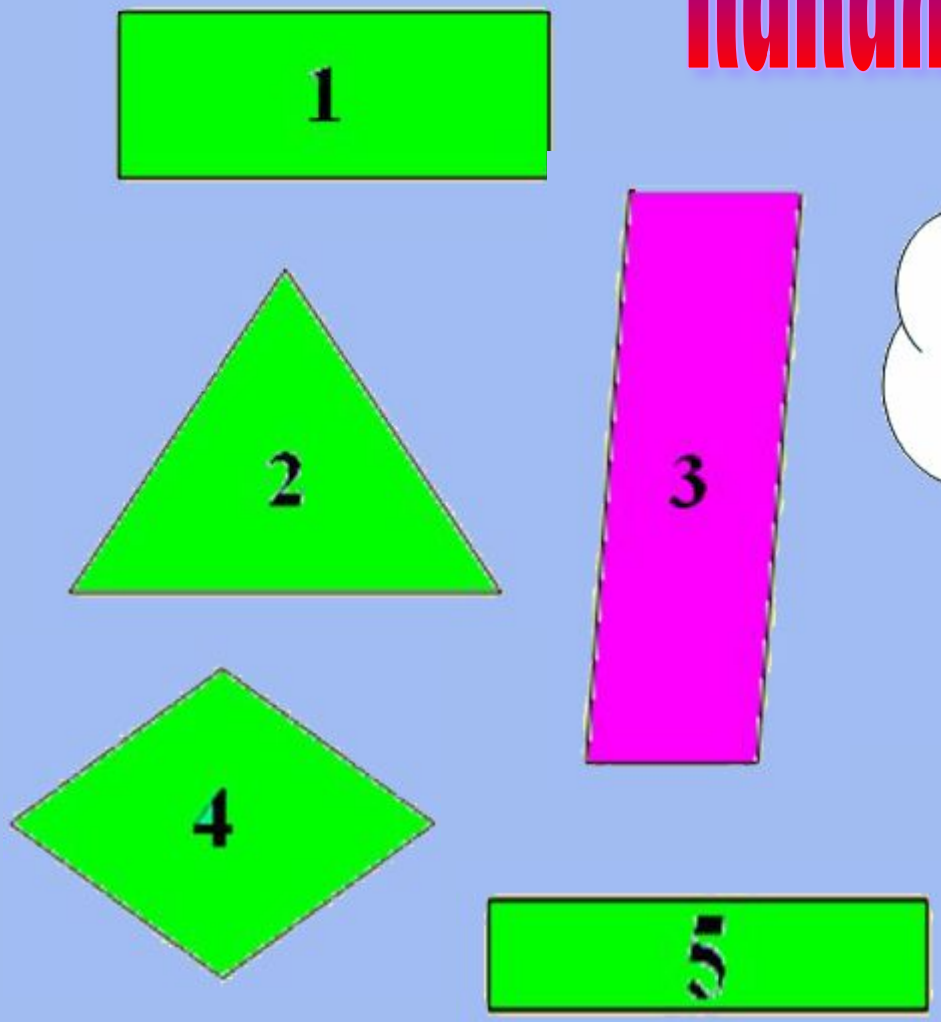

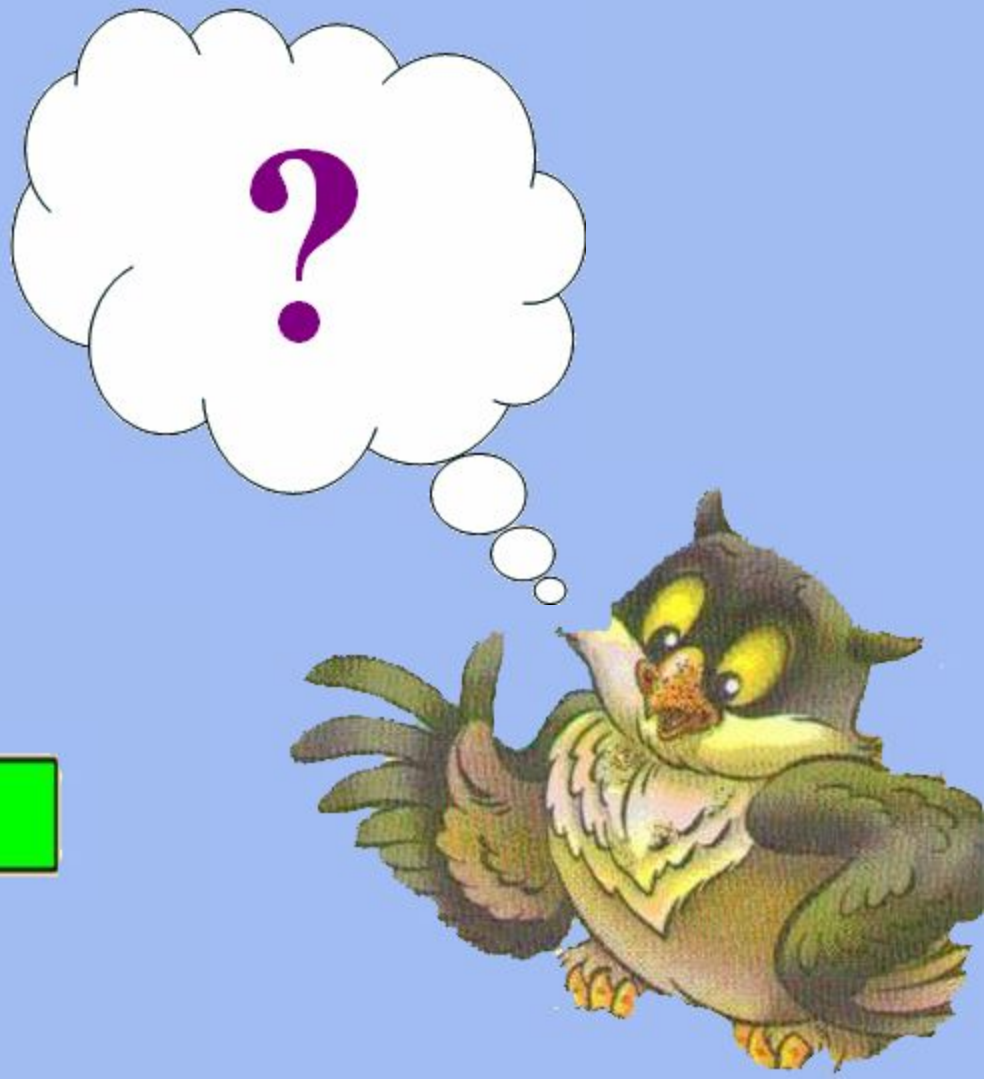

Заполни пропуски в таблице

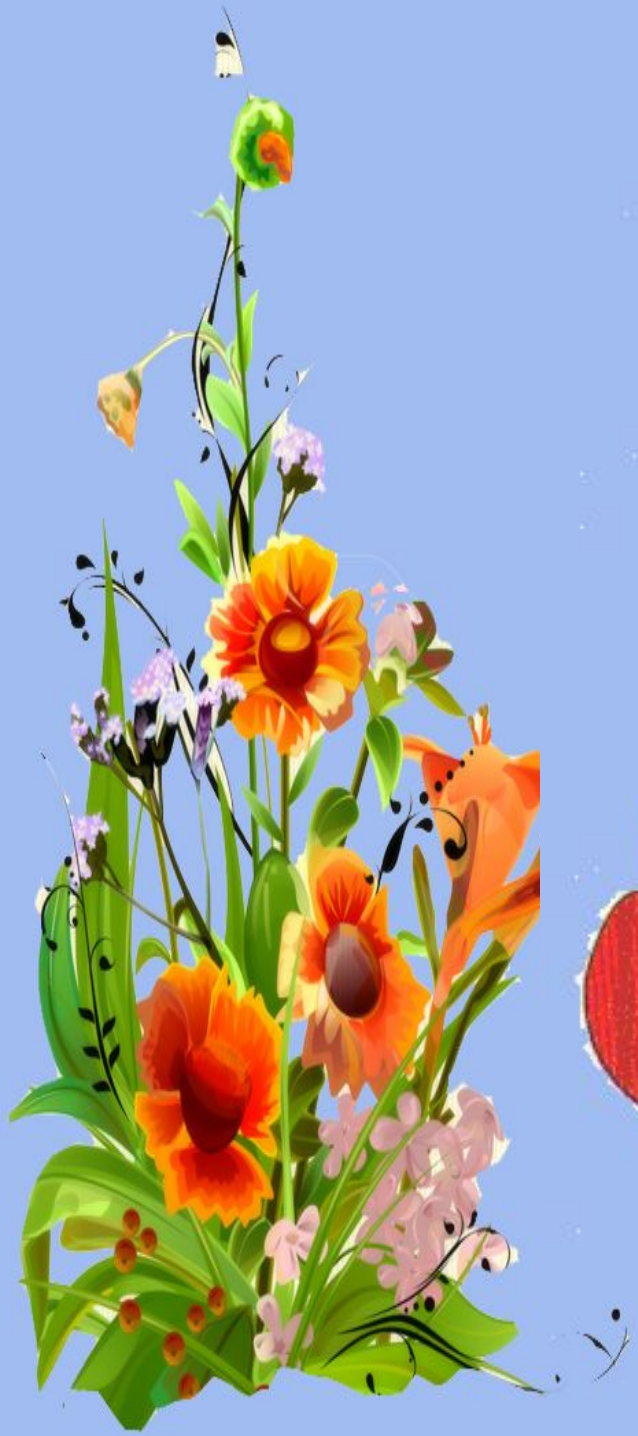

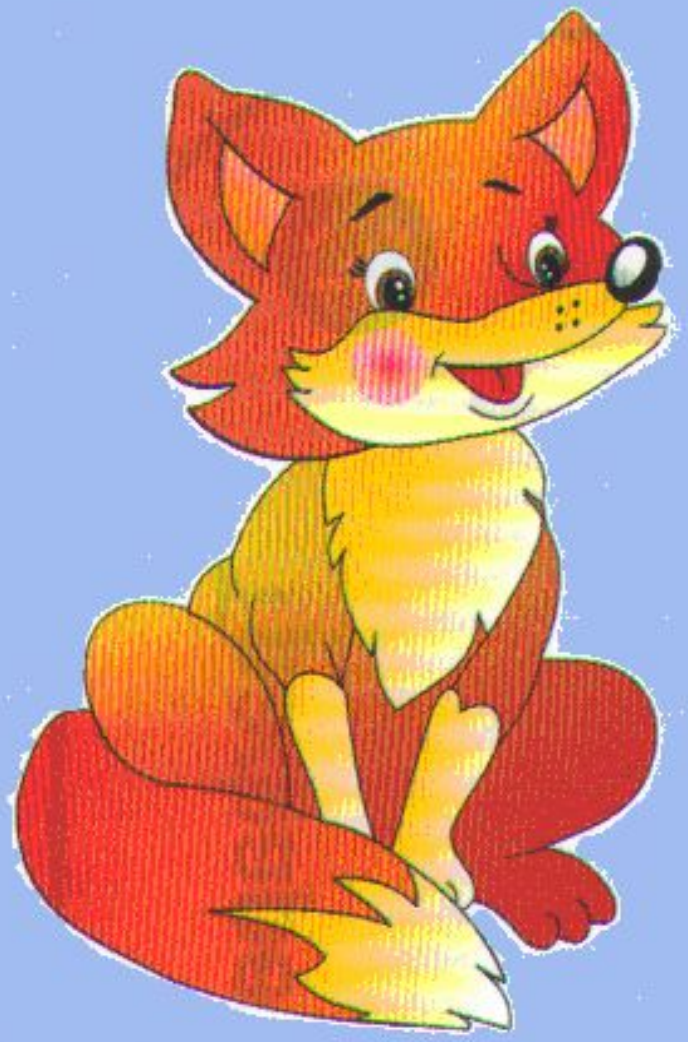

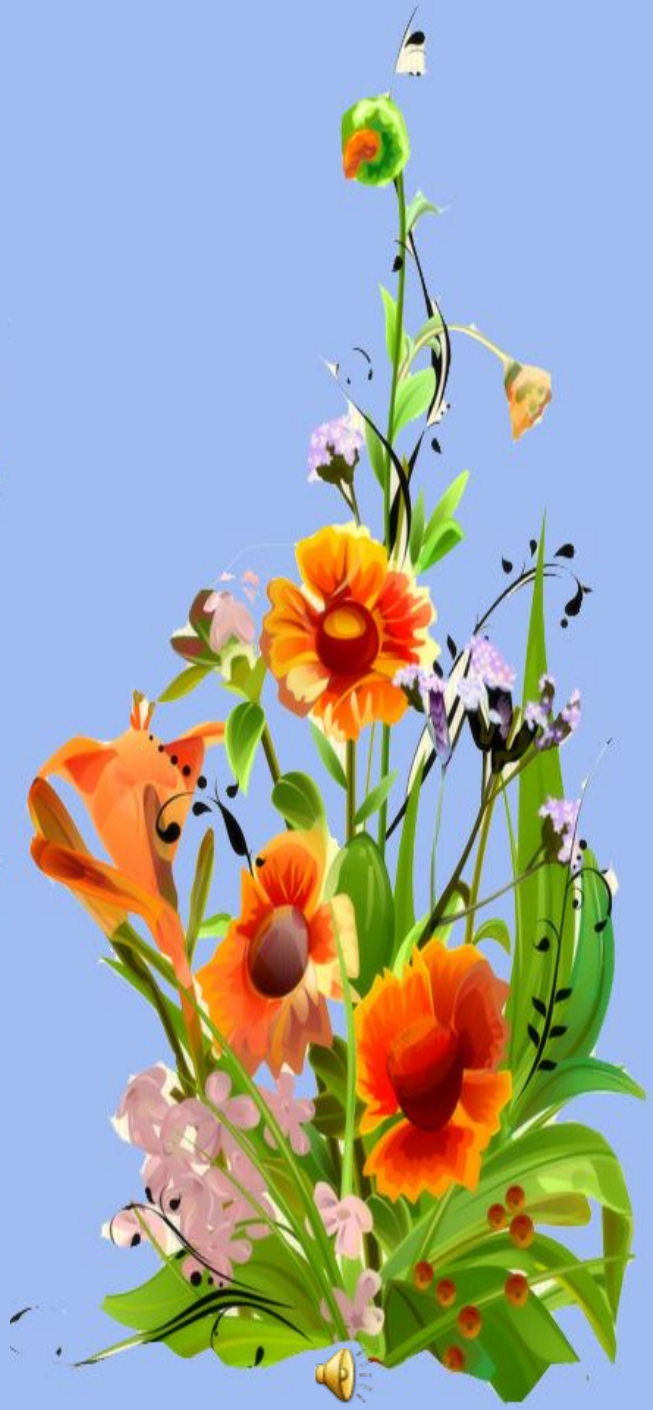

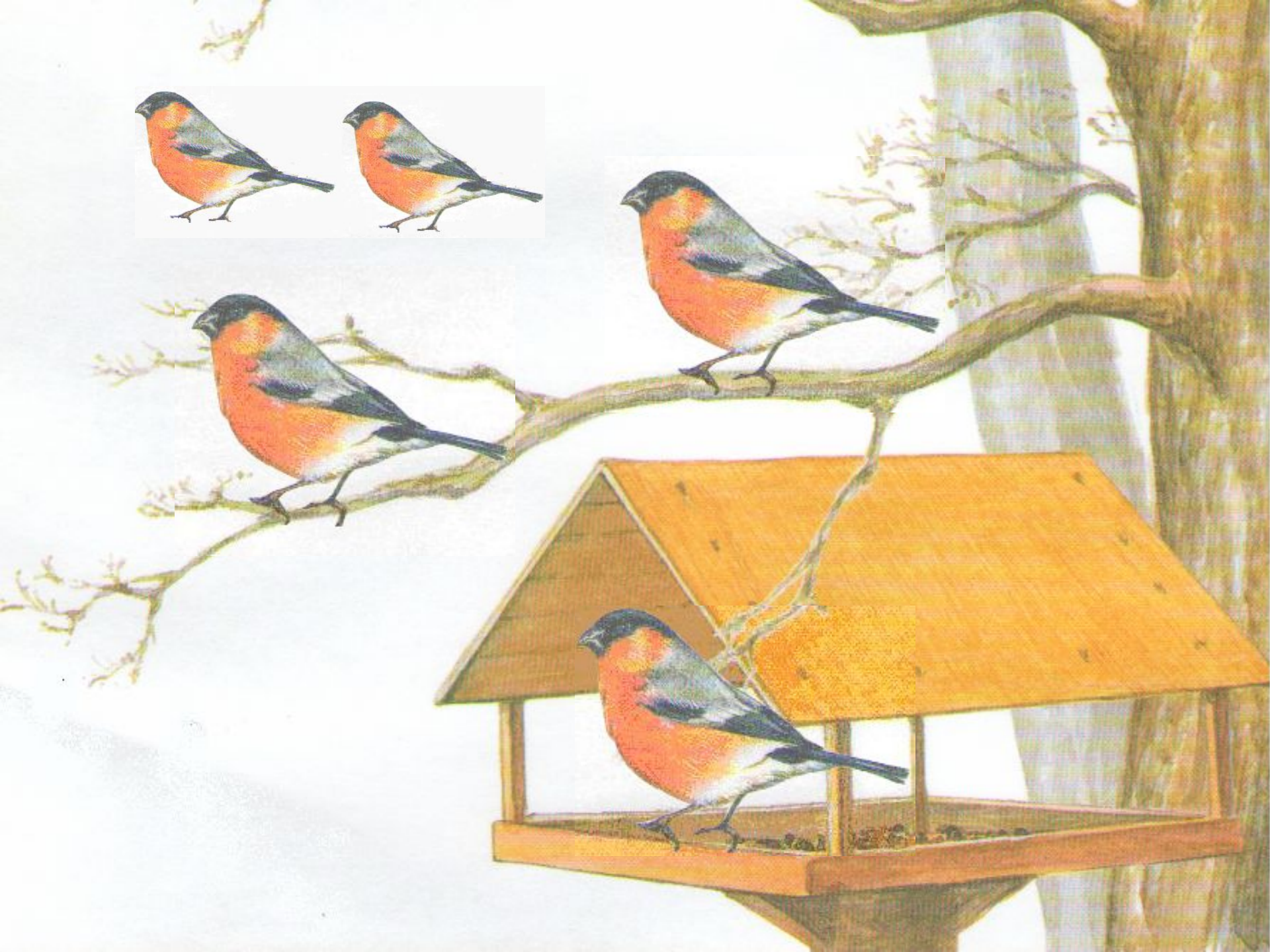

слагаемое	5	6	3	4	2	7
слагаемое	2	2	2	2	2	2
сумма	7	8	5	6	4	9

ЗАДАЧИ

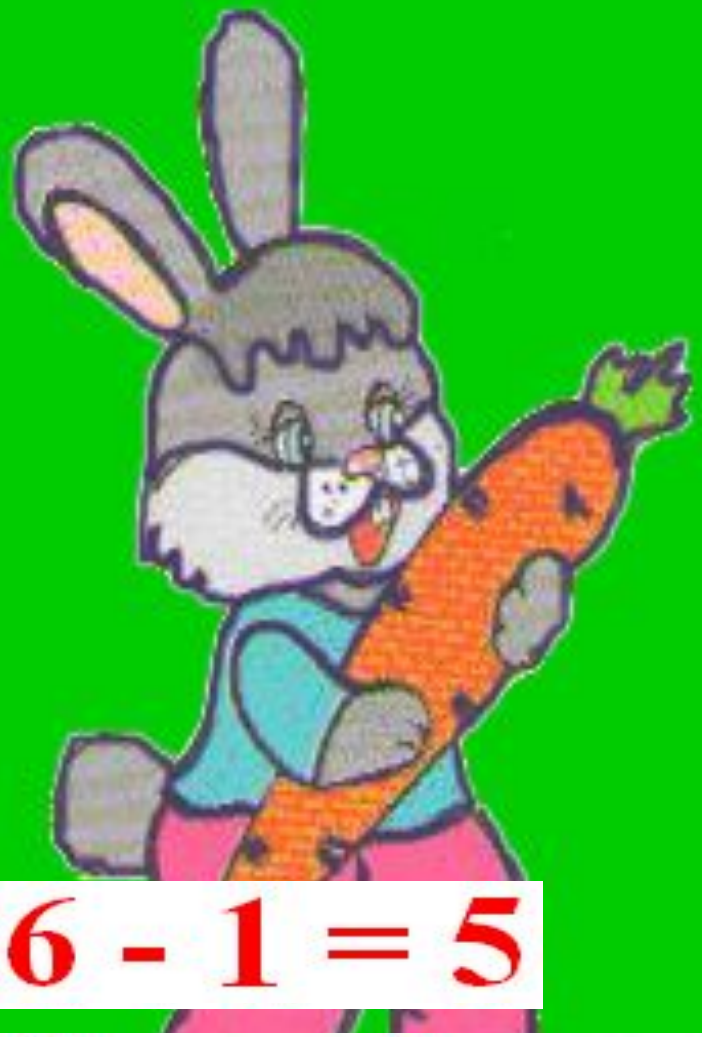

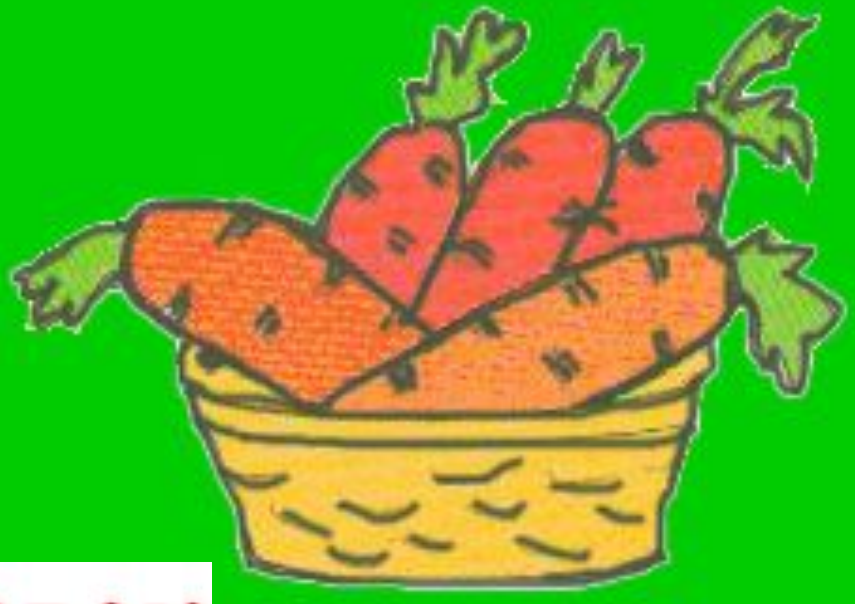

6 - 1 = 5

Ответ: 5 морковок

Найди ошибки

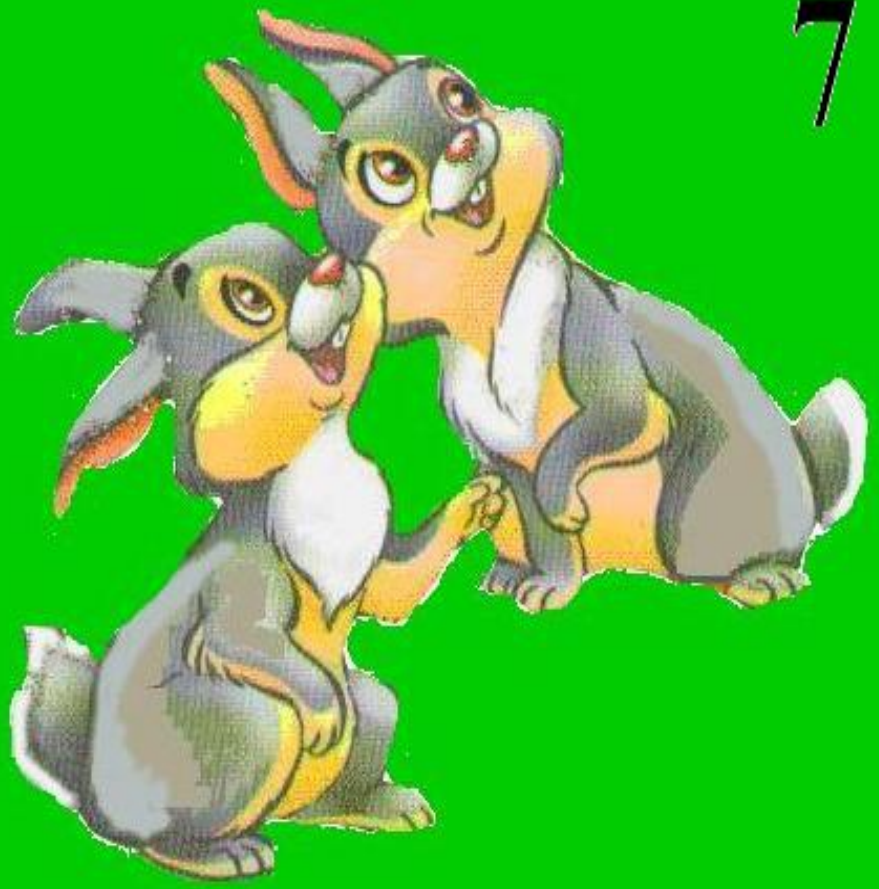

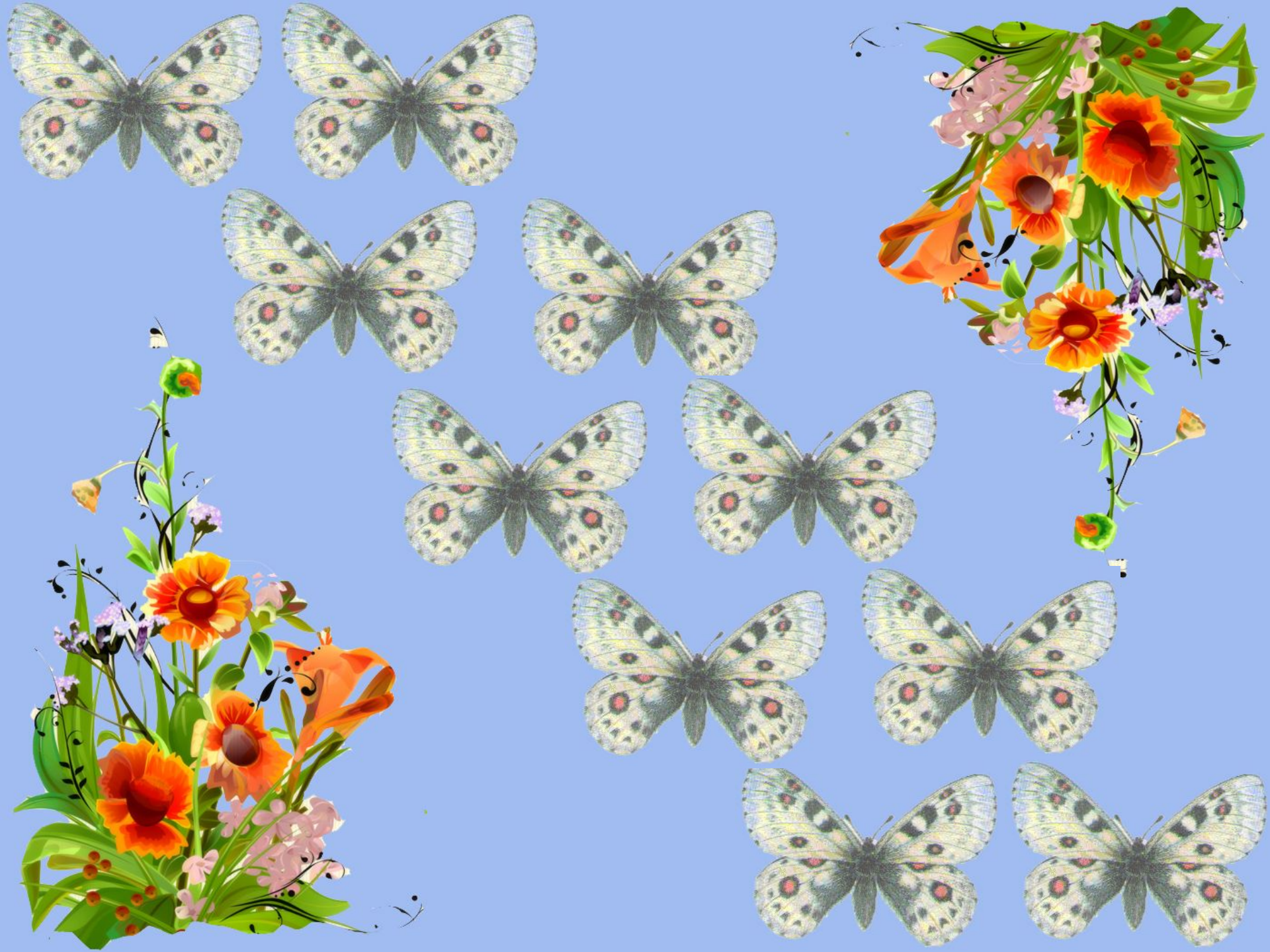

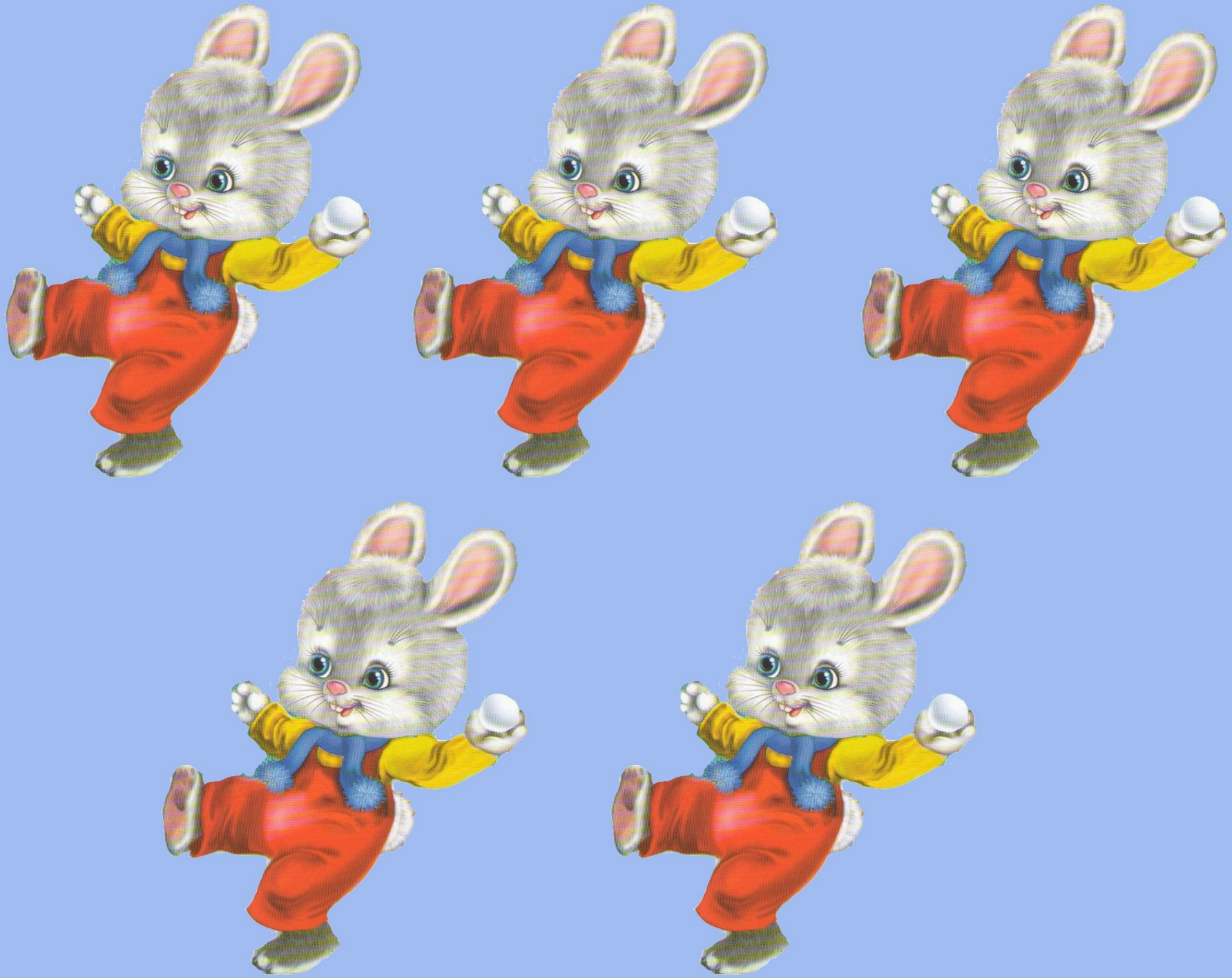

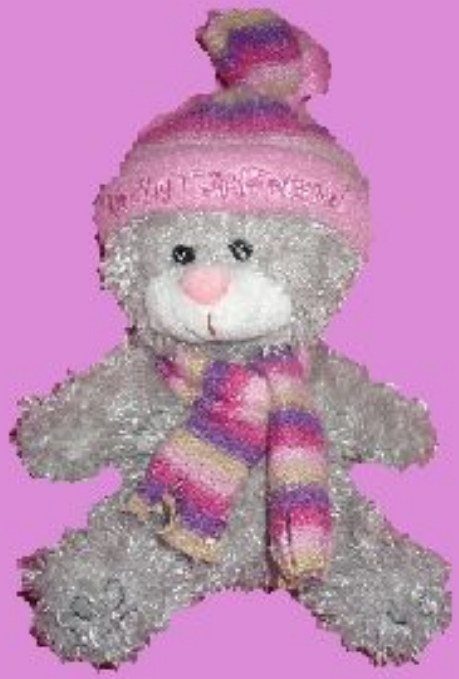

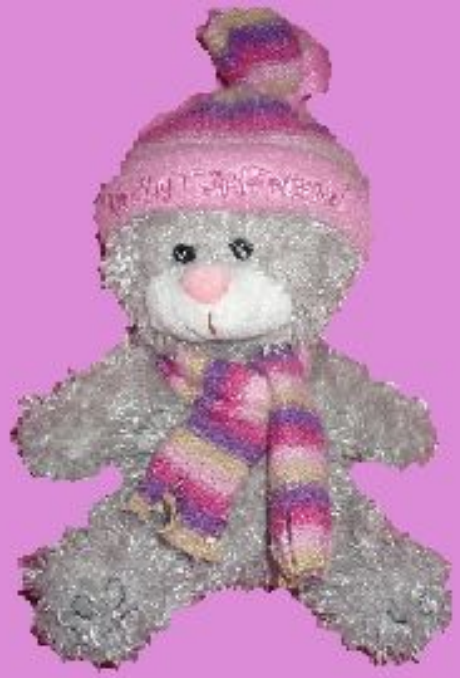

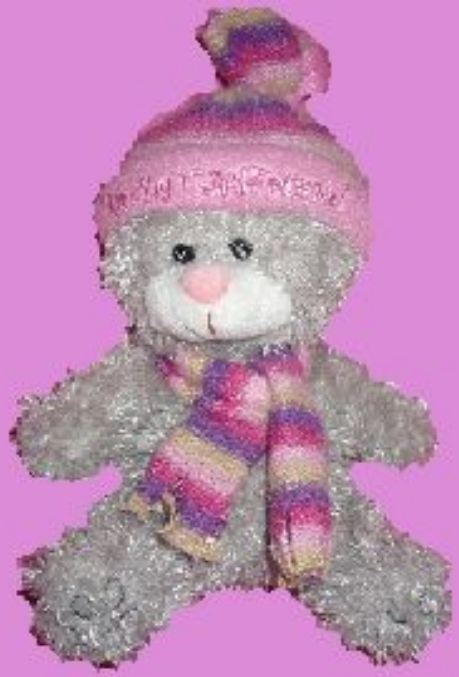

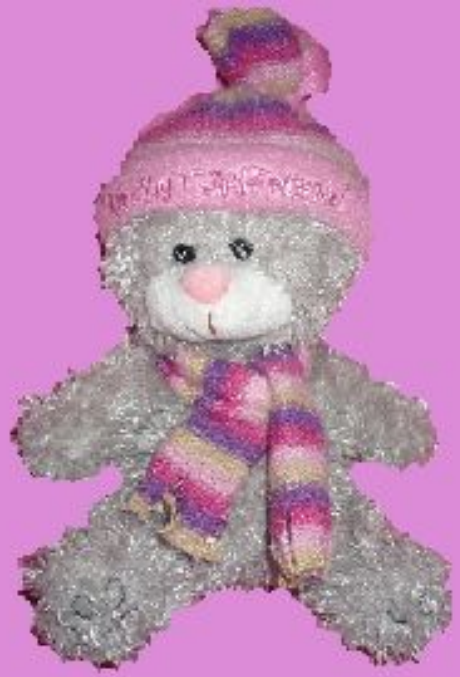

5 + 2 = 7

7 - 1 = 6

9 - 1 = 8

3 + 2 = 5

2 + 2 = 4

МОЛОДЫ!