Математика 1 класс

7+1

6+2

8 - 2

5+3

СРАВНИТЬ

5

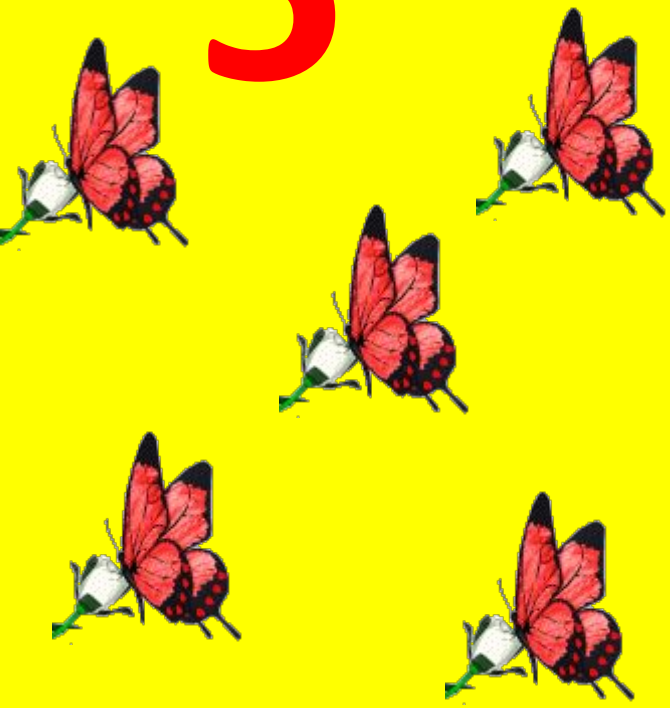

>

3

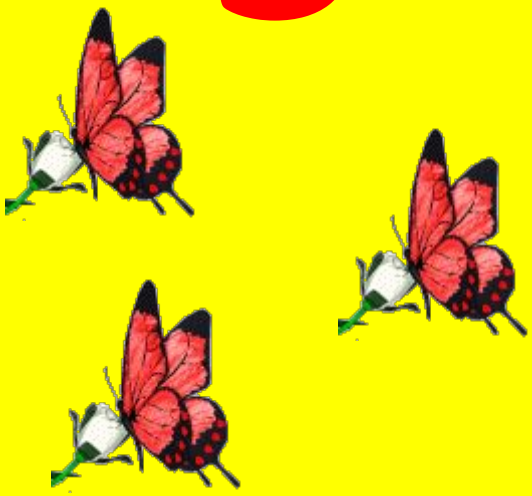

СРАВНИТЬ

3

4

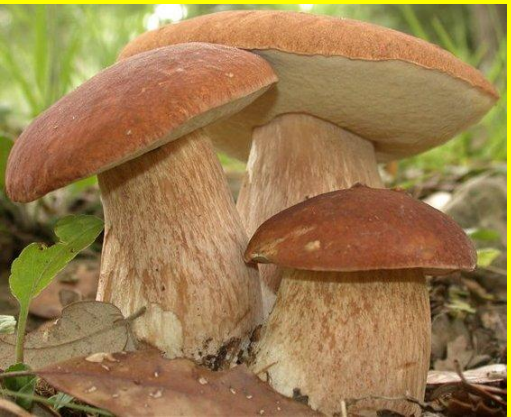

<

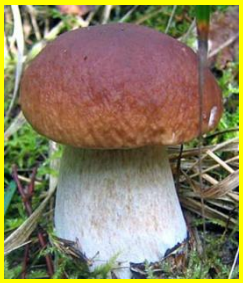

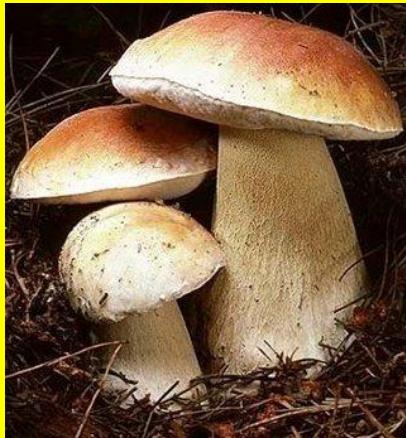

СРАВНИТЬ

8

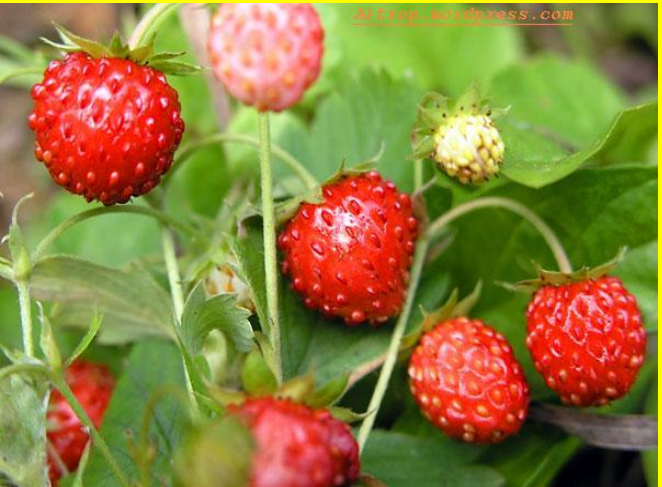

>

4

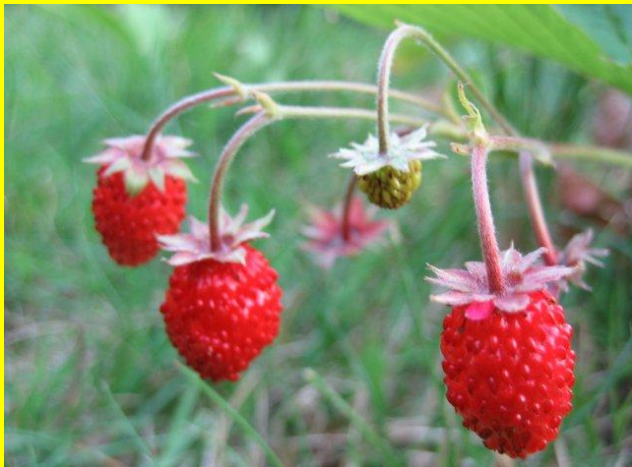

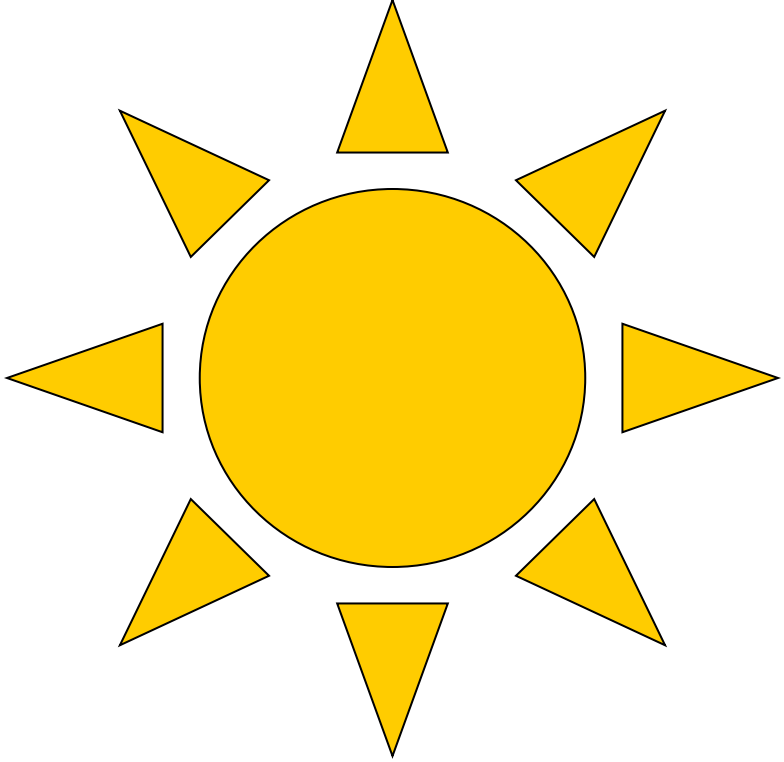

Посчитай, сколько фигур в солнышке.

ЧИСЛО И ЦИФРА 9

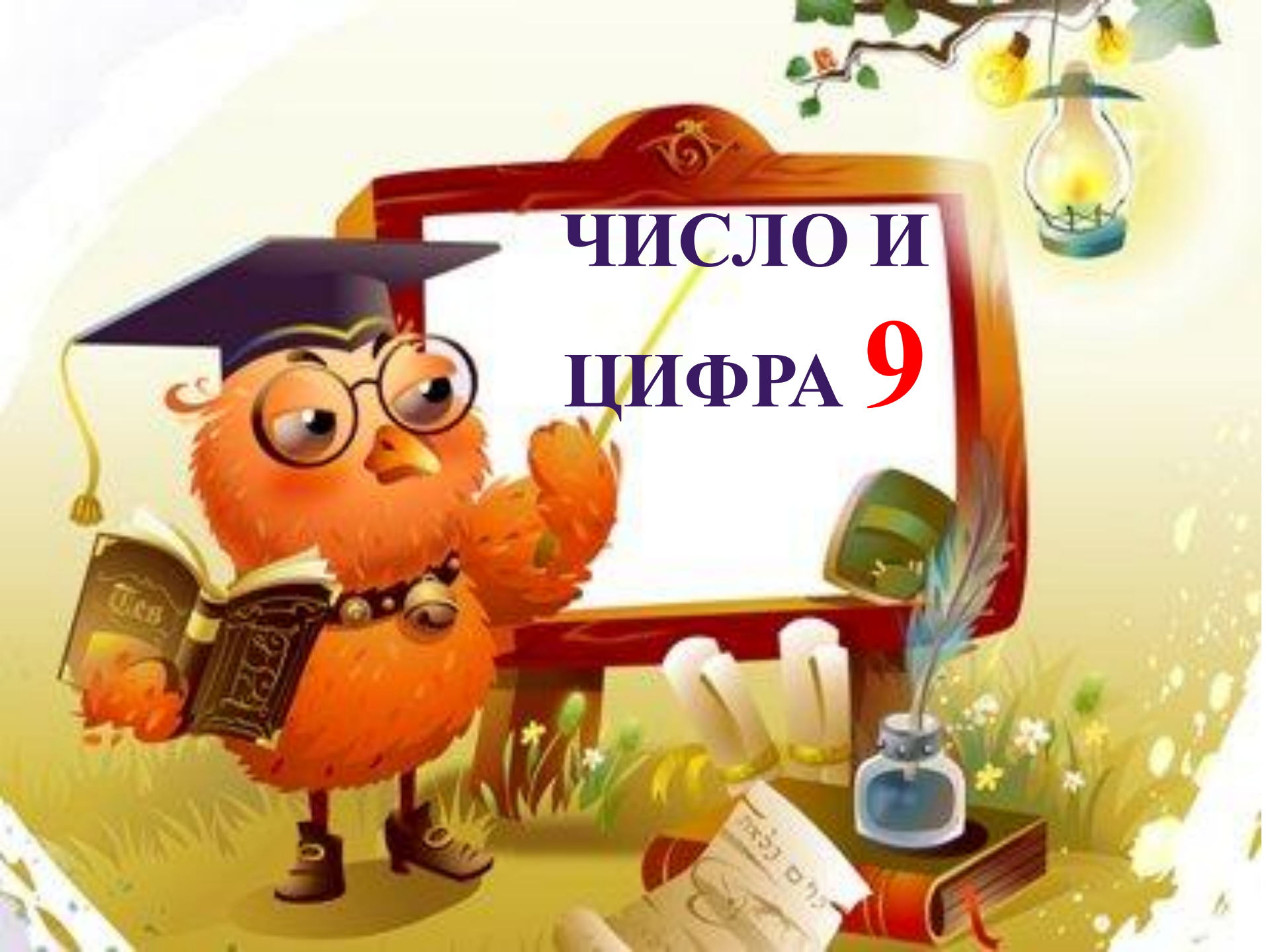

«Число 9. Цифра 9.»

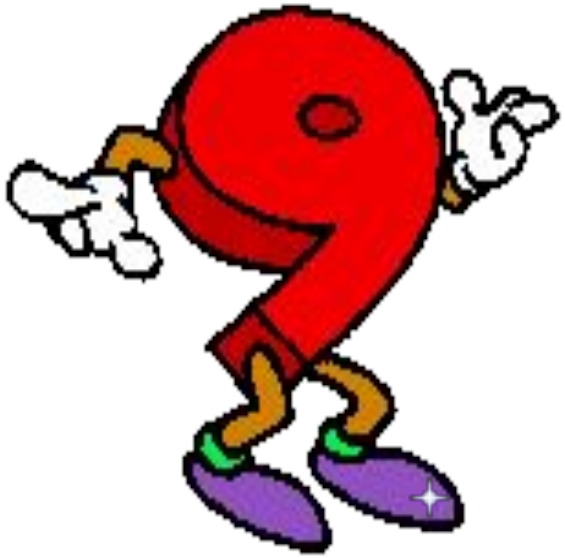

В гости к нам пришла девятка –
Цирковая акробатка.
Если на голову станет,
Цифрой шесть девятка станет.

С. Маршак

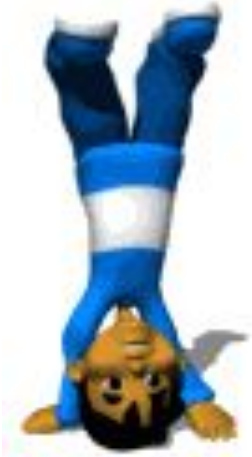

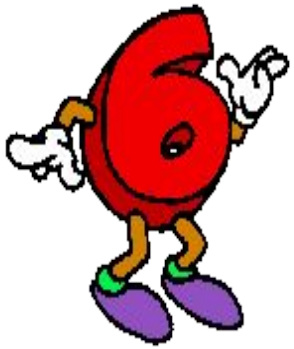

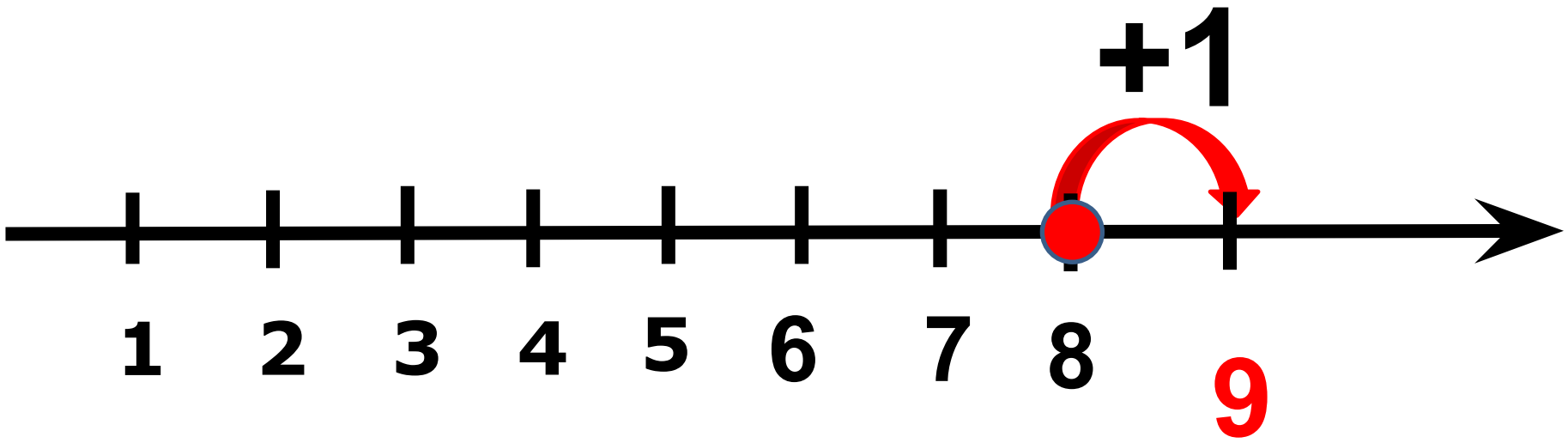

$$8 + 1 = 9$$

?

2.

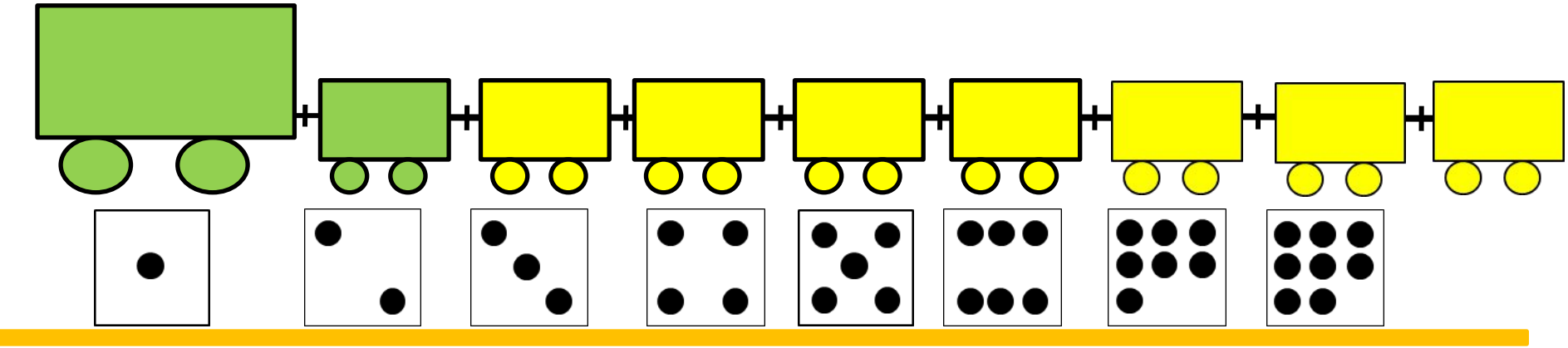

Сколько точек надо нарисовать Пете на последней карточке?

? Сколько всего вагонов? Какой по счёту последний?

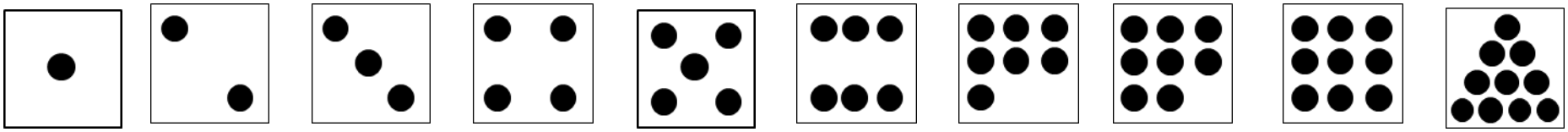

1. Помоги Пете ответить на вопросы.

Сколько вагонов было?

Сколько стало?

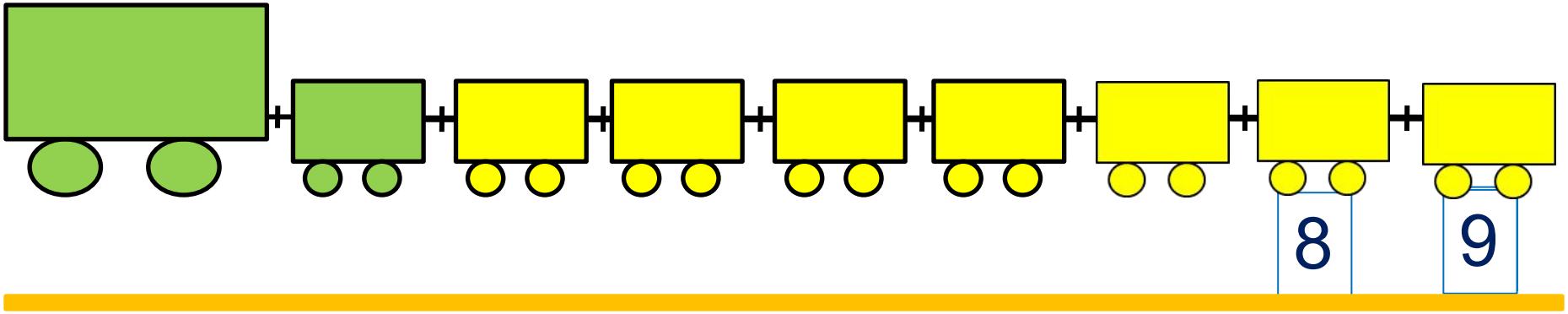

Составьте выражение к рисунку: 8 + ☐ =

1 2 3 4 5 6 7 8 9

3.

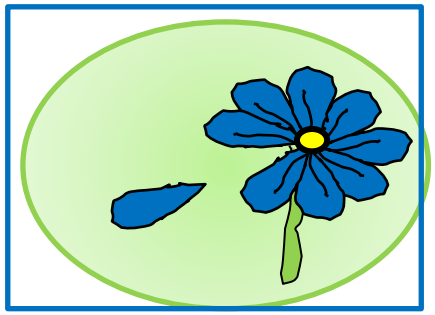

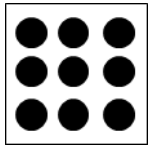

Назови числа.

1 + 8 = 9
8 + 1 = 9
девять

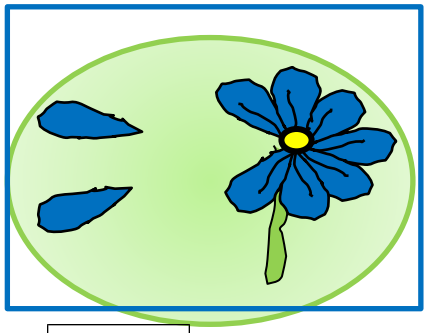

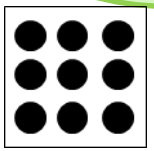

2 + 7 = 9
7 + 2 = 9
девять

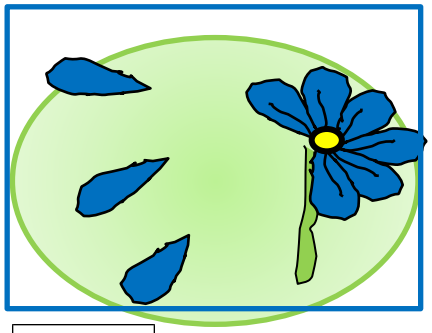

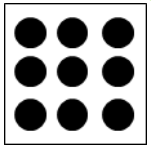

3 + 6 = 9
6 + 3 = 9
девять

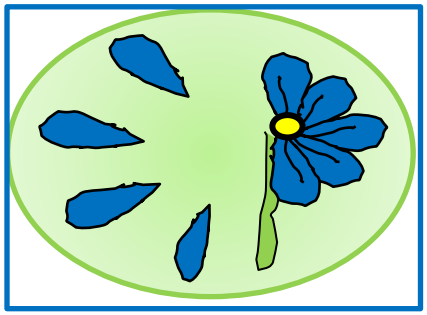

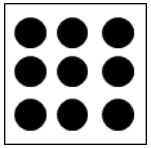

4 + 5 = 9
5 + 4 = 9
девять

! Число девять записывают знаком - **цифрой 9.**

9

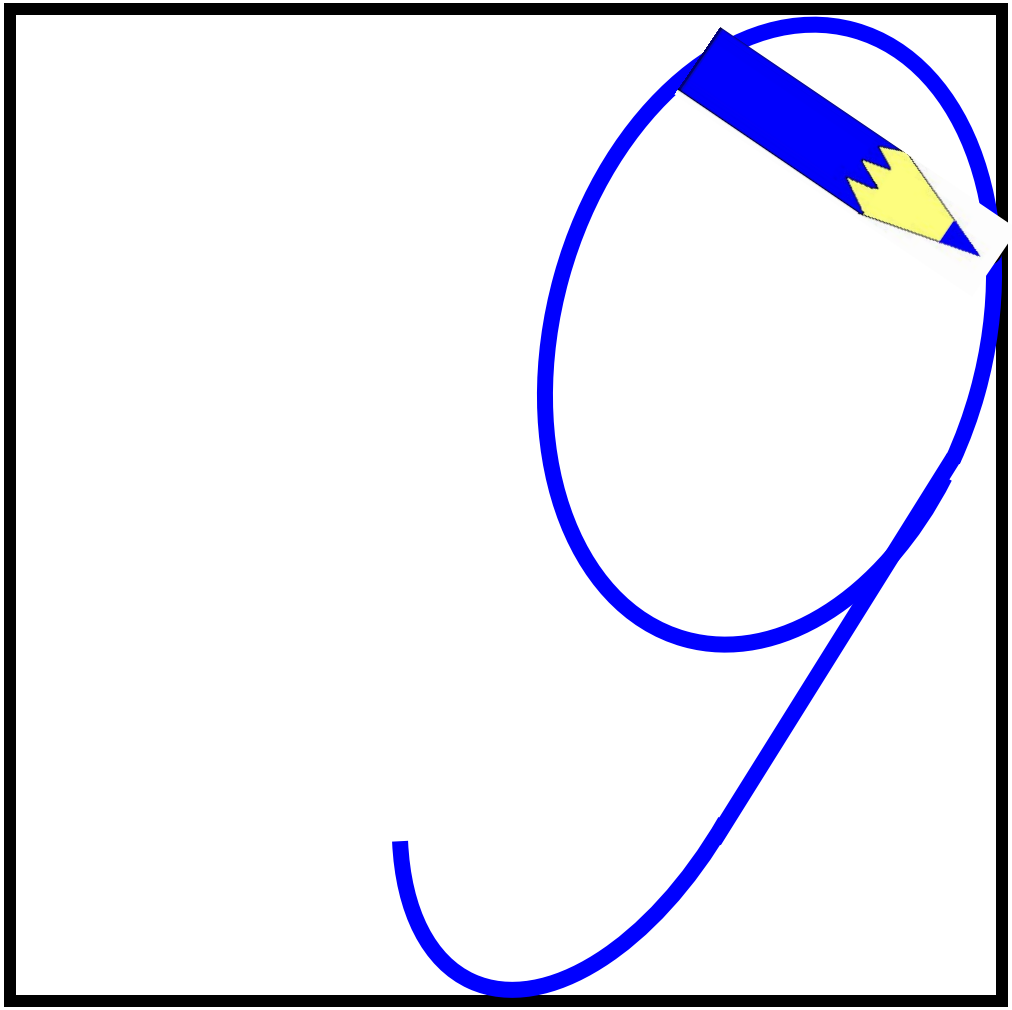

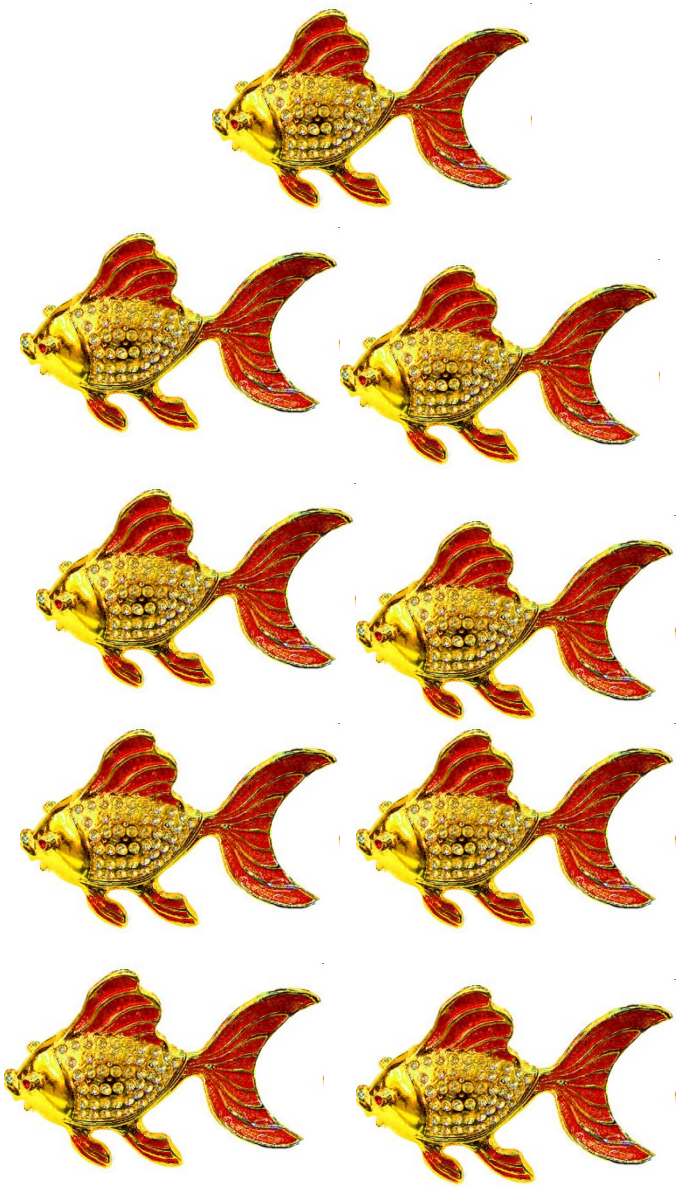

! Число девять записывают знаком - **цифрой 9.**

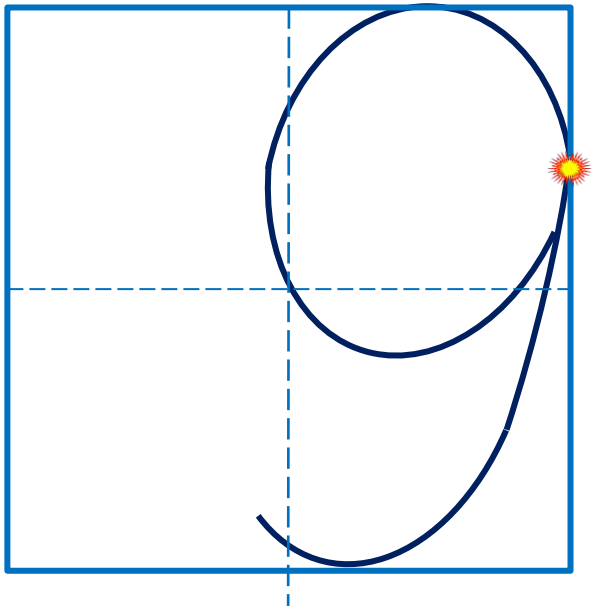

5. Какие равенства можно записать к рисункам?

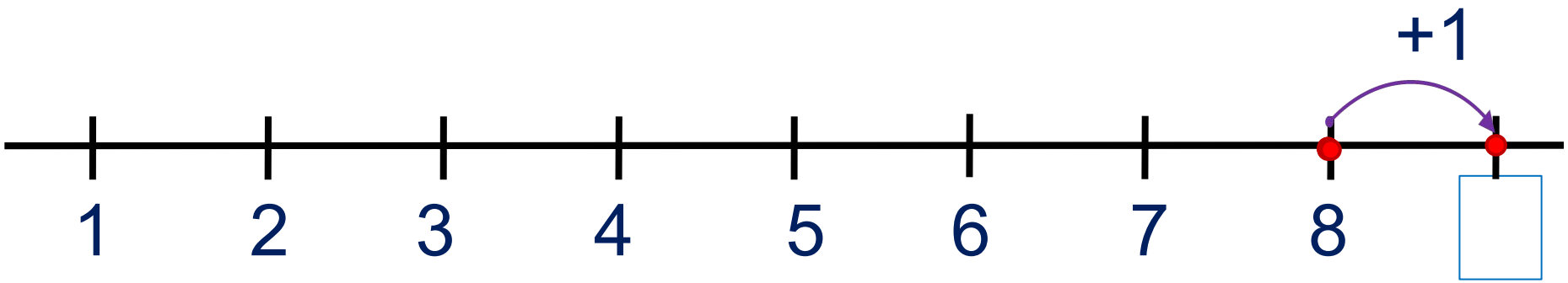

Вправо - плюс

1	2	3	4	5	6	7	8	9	+	-	=

5. Какие равенства можно записать к рисункам?

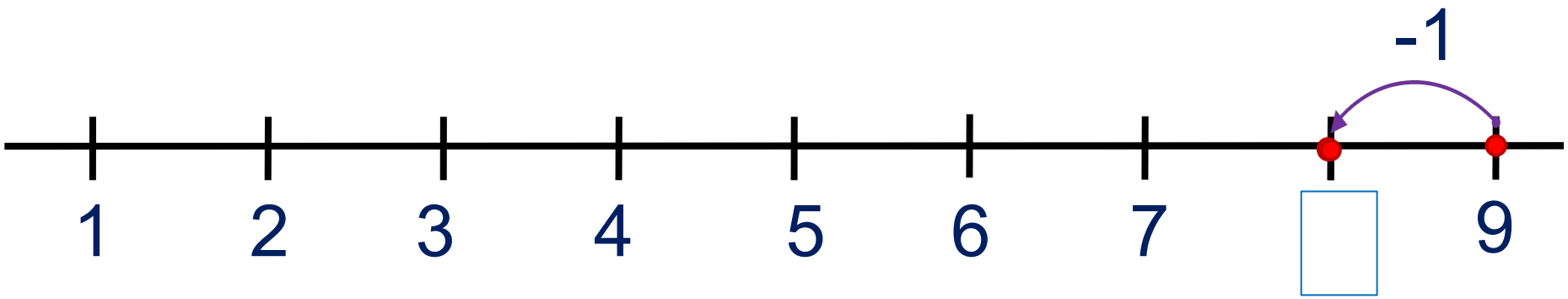

Влево - минус

1 2 3 4 5 6 7 8 9 - + =

5. Какие равенства можно записать к рисункам?

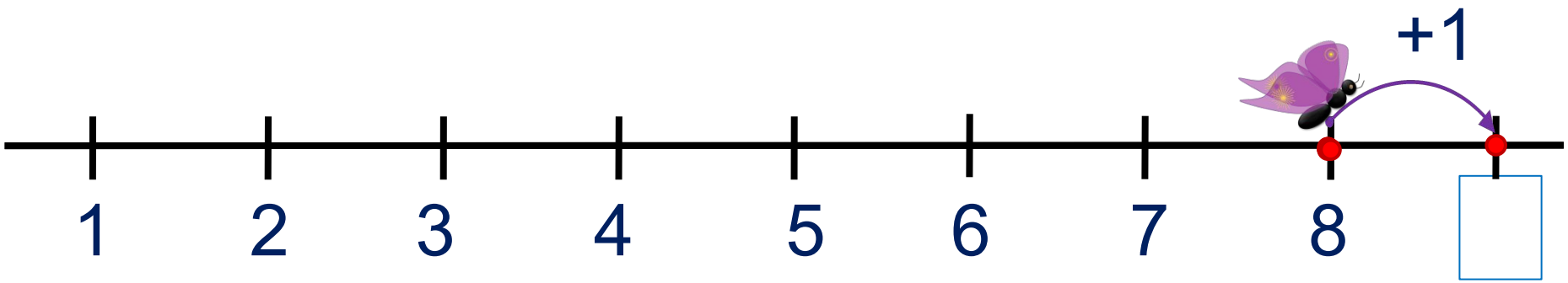

Вправо - плюс

ПРОВЕРЬ!

1	2	3	4	5	6	7	8	9	+	-	=

5.

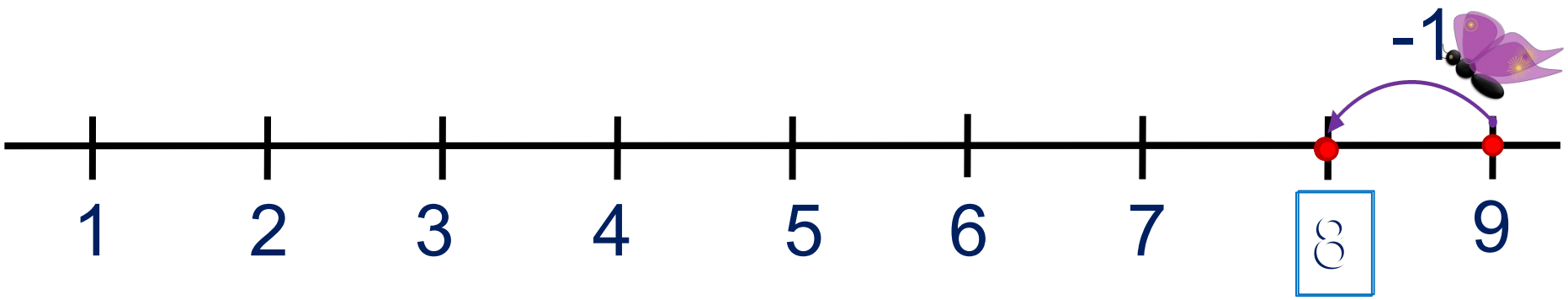

Какие равенства можно записать к рисункам?

Влево - минус

ПРОВЕРЬ!

1	2	3	4	5	6	7	8	9	-	+	=

6.

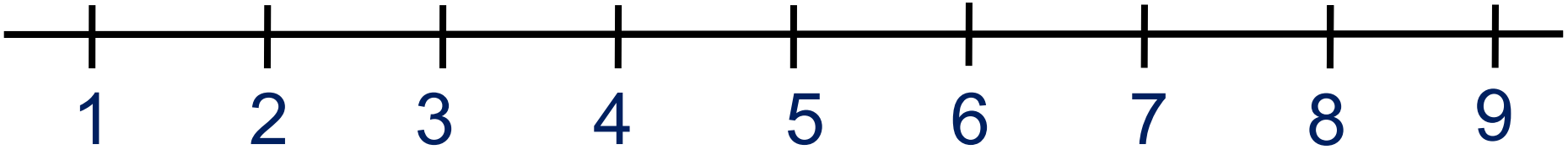

Сравни числа (>, <, =)

1 ☐ 9

9 ☐ 8

2 ☐ 9

3 ☐ 9

9 ☐ 6

> = <

6.

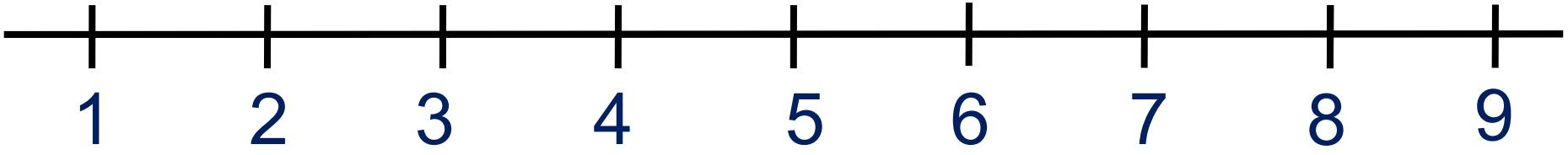

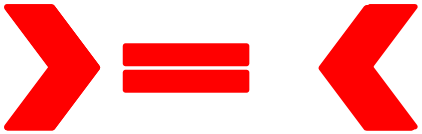

Сравни числа (>, <, =)

1 ☐ 9

9 ☐ 8

2 ☐ 9

3 ☐ 9

9 ☐ 6

ПРОВЕРЬ!

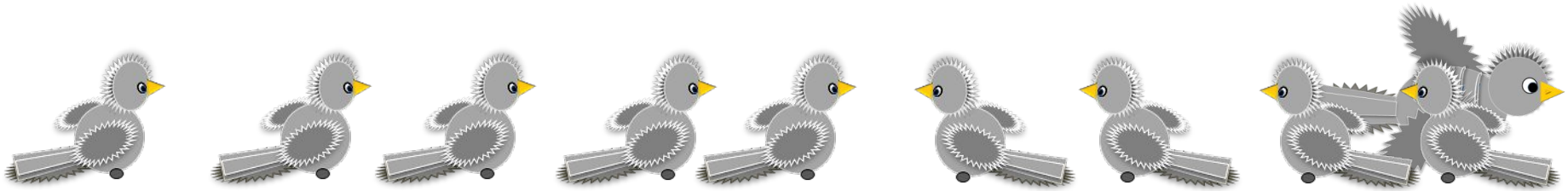

7· Расскажите о числе девять:

9	9	9	9	9	9	9	9
1 8	2 7	3 6	4 5	5 4	6 3	7 2	8 1

· Какие числа можно записать в «окошках»?

1 2 3 4 5 6 7 8

9

6

1

1 2 3 4 5 6 7 8 9

ПРОВЕРЬ!

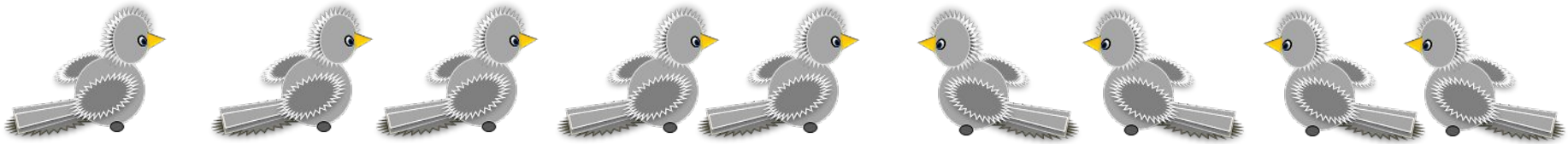

7· Расскажите о числе девять:

9	9	9	9	9	9	9	9
1 8	2 7	3 6	4 5	5 4	6 3	7 2	8 1

· Какие числа можно записать в «окошках»?

	1	2	3	4	5	6	7	8
9	8	7	6	5	4	3	2	1

1 6 9

ПРОВЕРЬ!

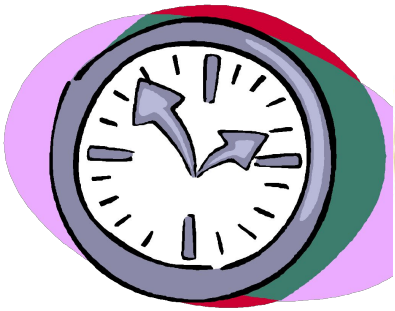
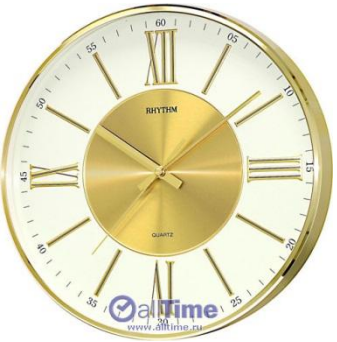
RHYTHM
QUARTZ
allTime
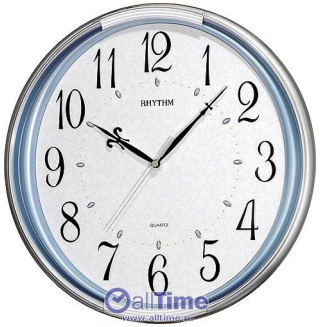
RHYTHM
QUARTZ
allTime
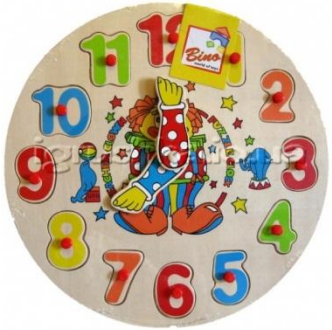
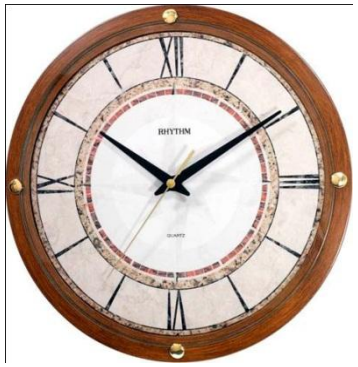
RHYTHM
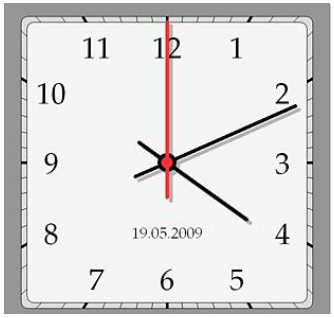
19.05.2009
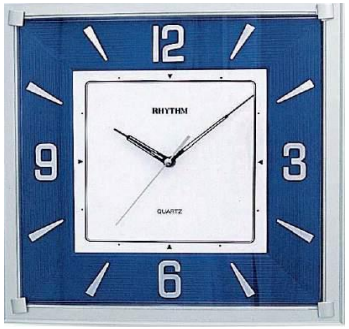
RHYTHM
QUARTZ
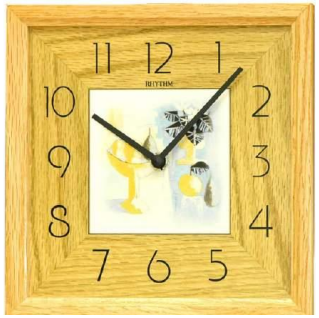
RHYTHM
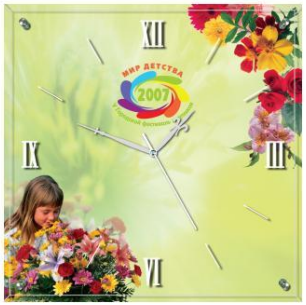
МИР ДЕТСТВА
2007

5 + 4 = 9

4 + 5 = 9

9

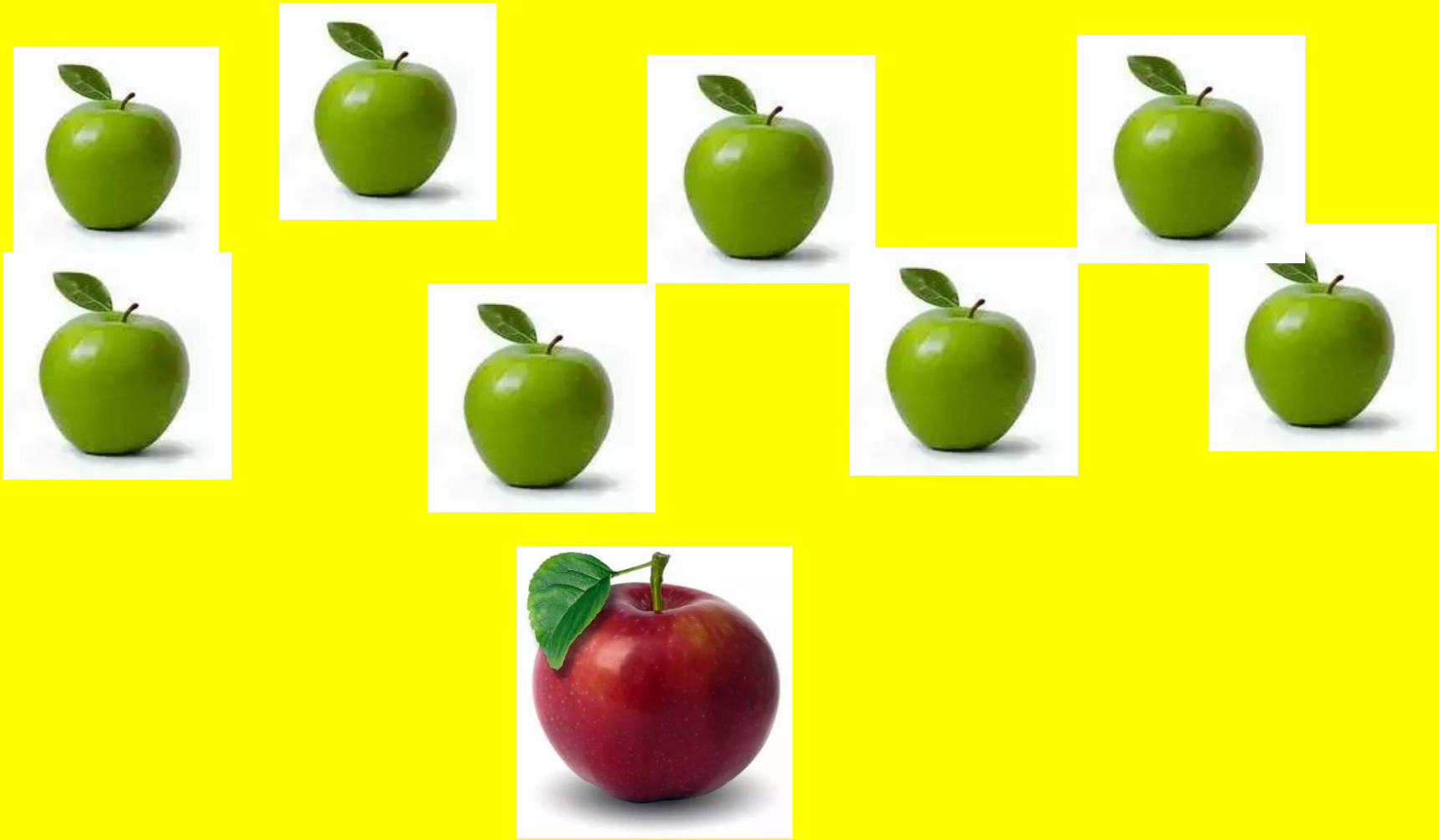

5	4
4	5
6	3
3	6
7	2
2	7
8	1
1	8

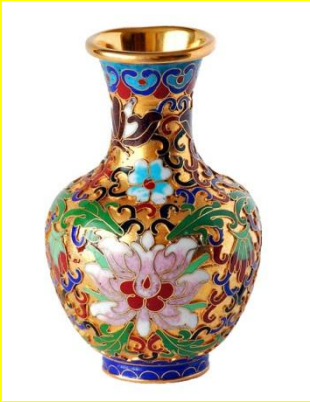

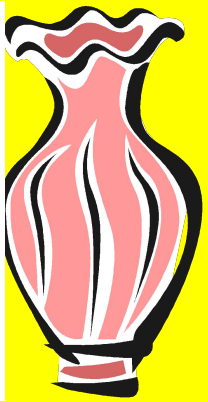

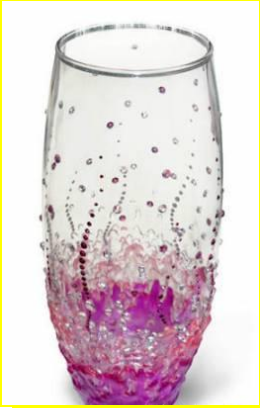

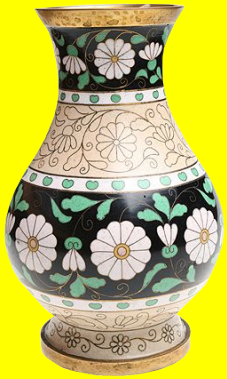

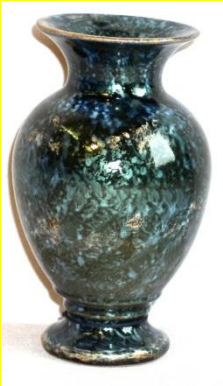

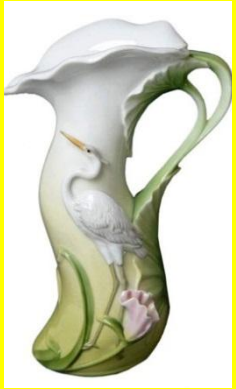

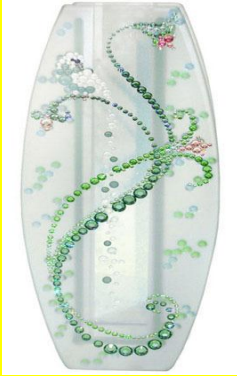

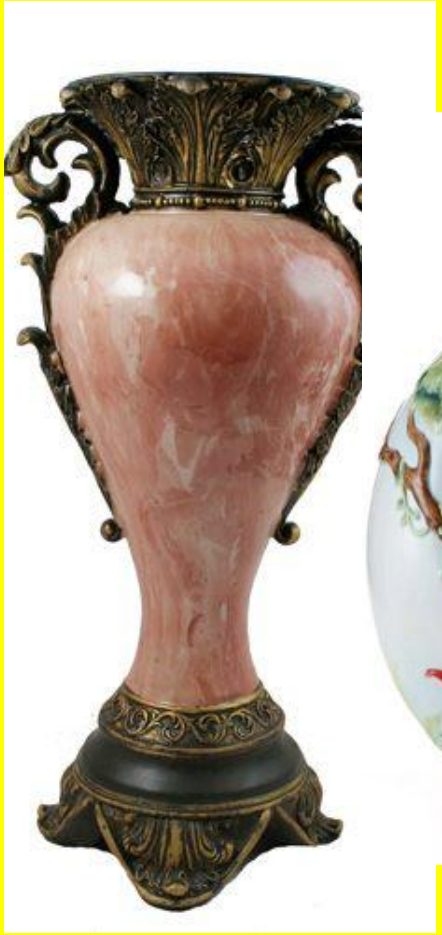

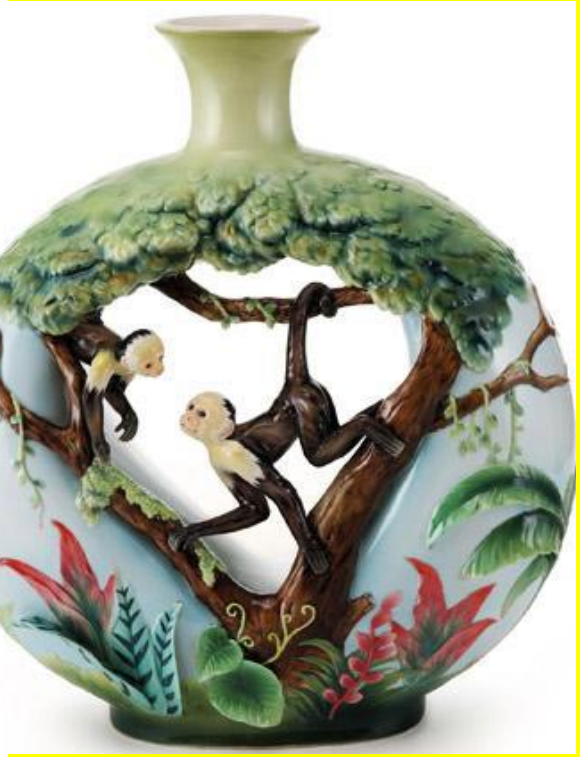

8+1=9

1+8=9

7+2=9

2+7=9

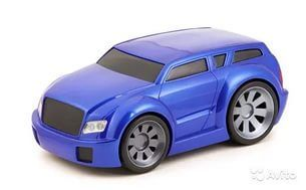
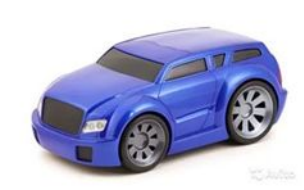
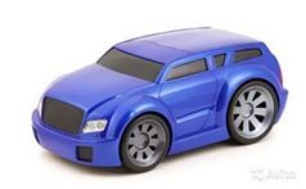
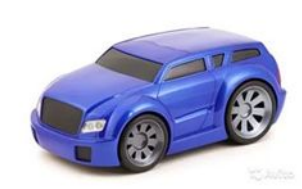
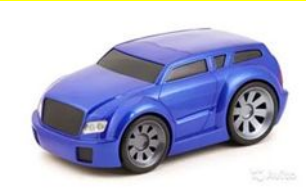
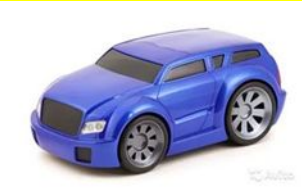
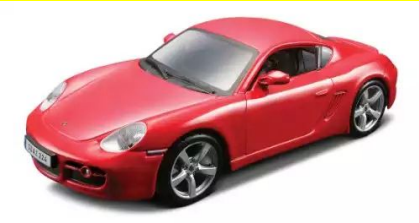
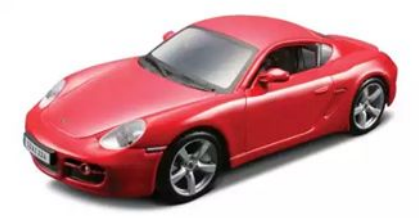
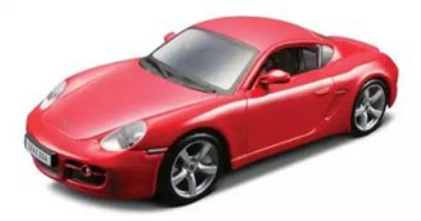

6+3=9 3+6=9

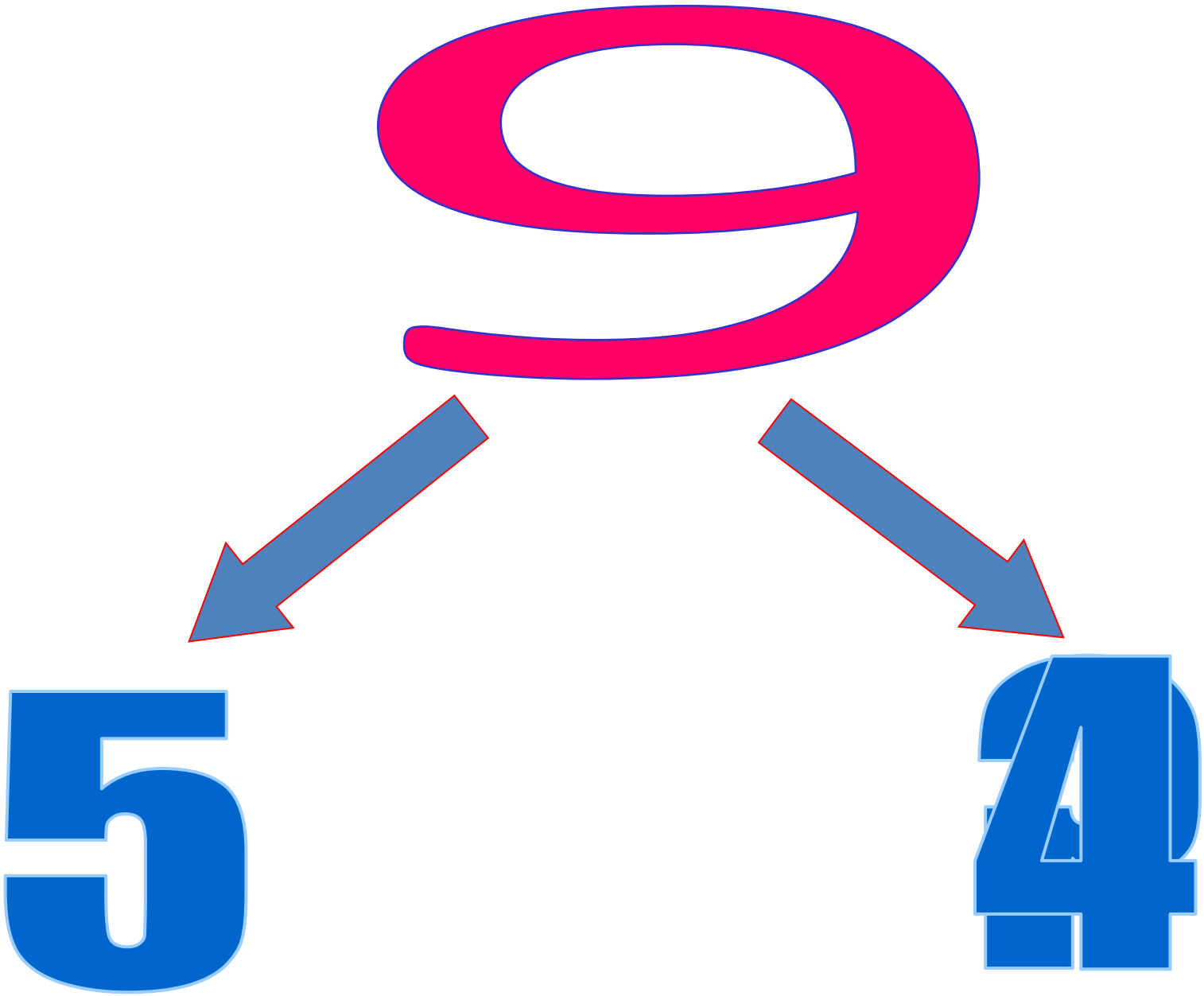

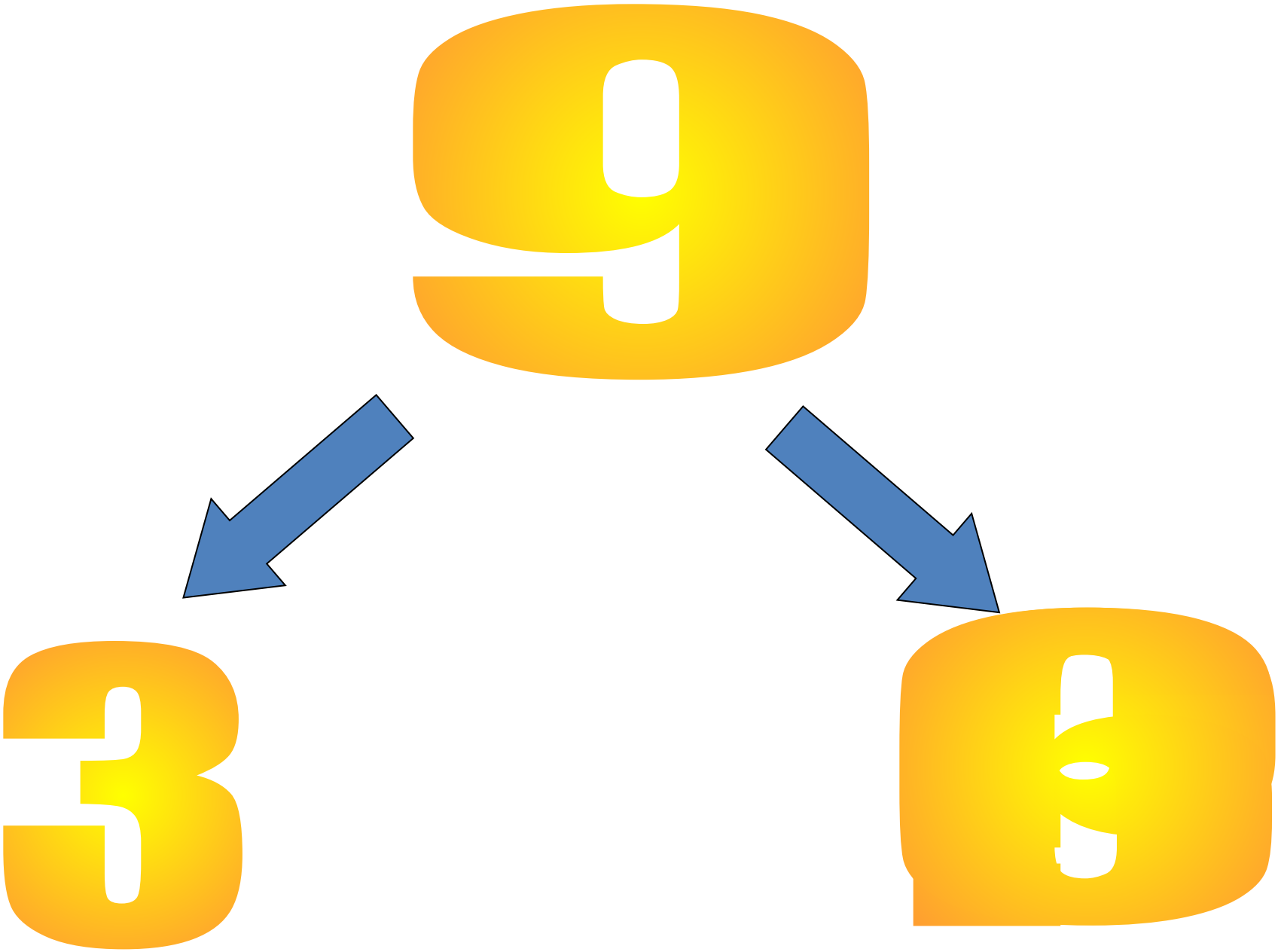

9
5
4

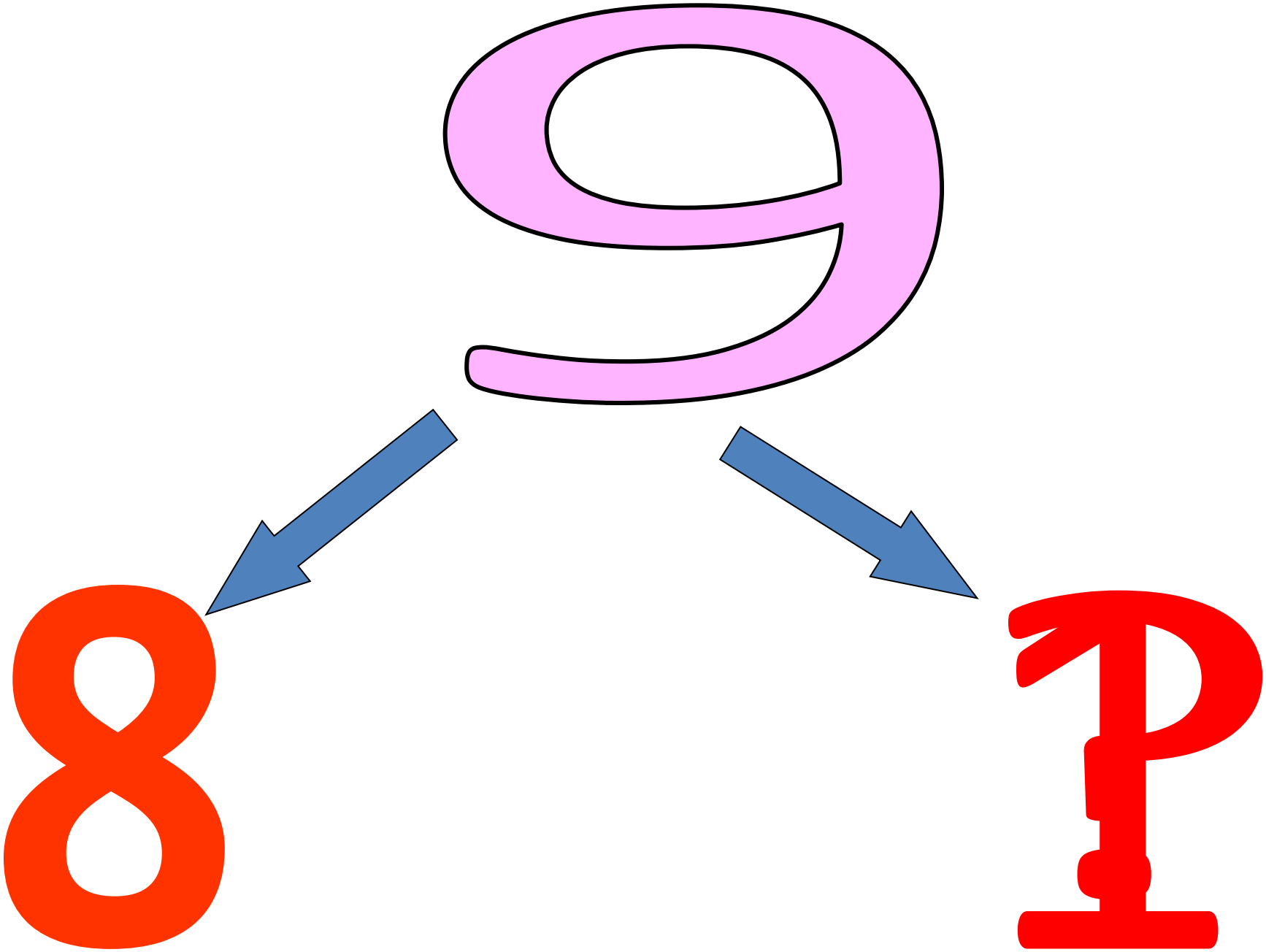

9
3
6

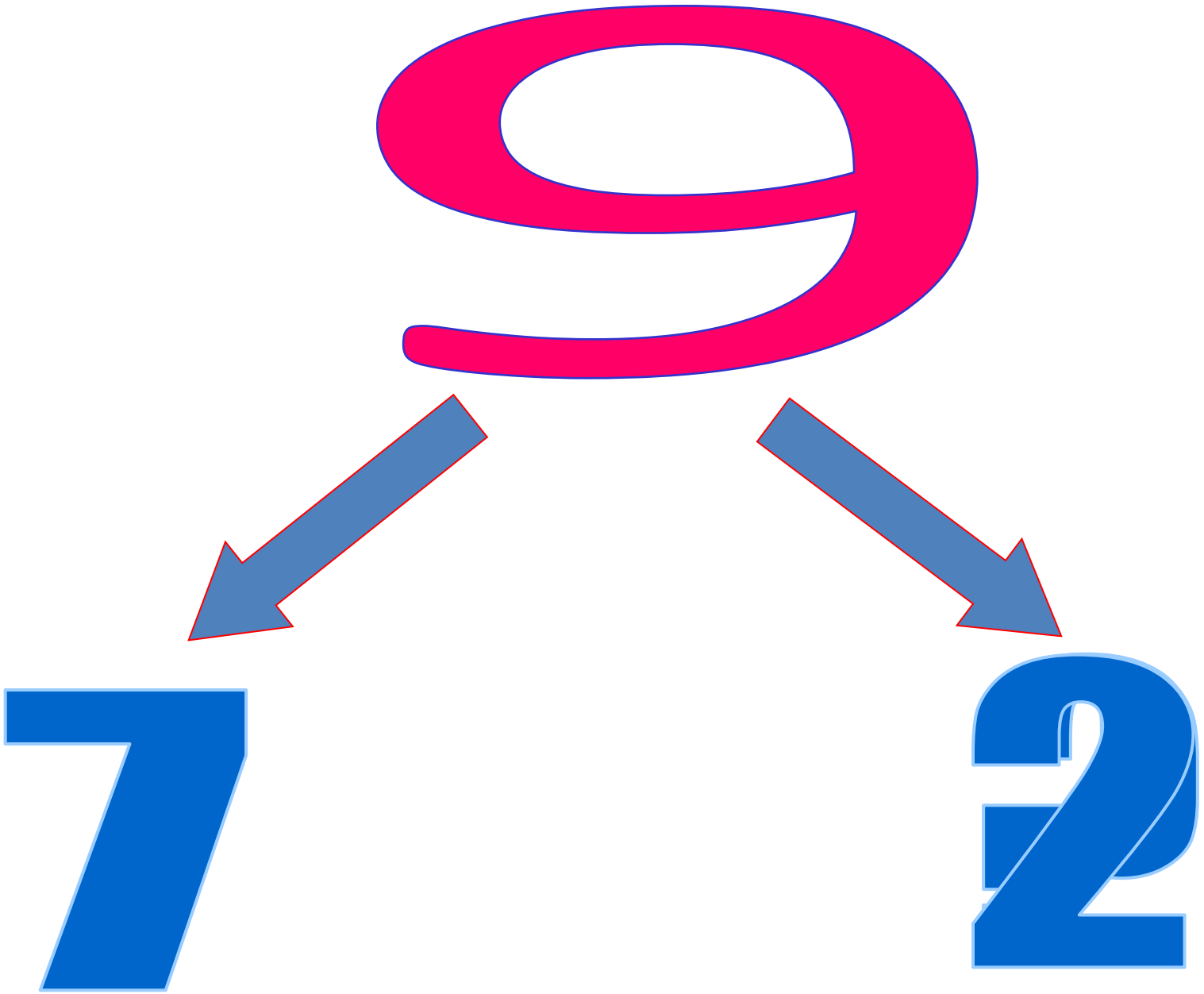

9
8
P

9
7
2

День Победы

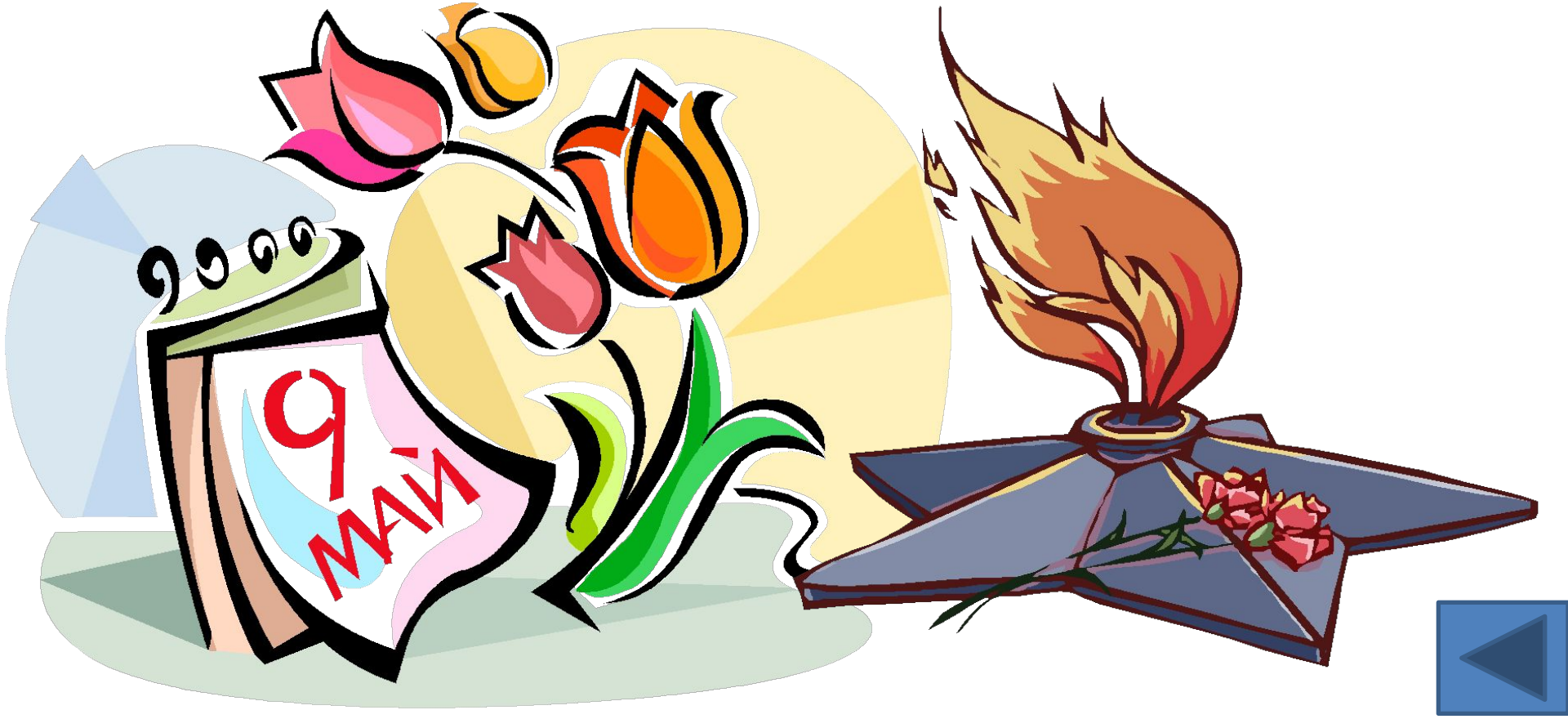

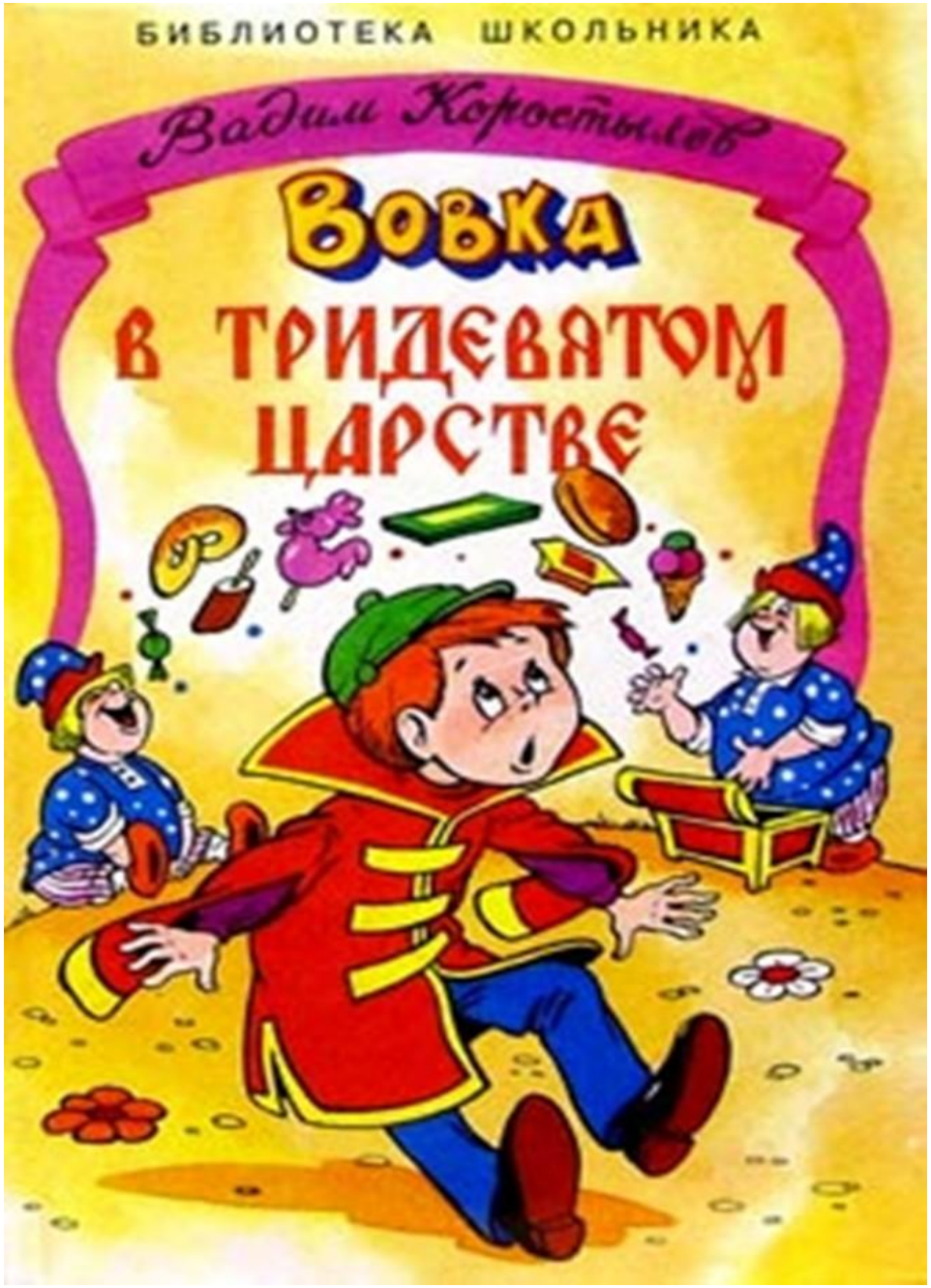
БИБЛИОТЕКА ШКОЛЬНИКА
Вадим Коростылёв
Вовка
в тридевятом царстве