ГККП «Детский сад №13 «Кораблик»

Формирование элементарных математических представлений

Тема: Предметы геометрической формы.

Логические задания.

Подготовила
воспитатель :
Терехова О.С.

г.Темиртау 2020

http://aida.ucoz.ru

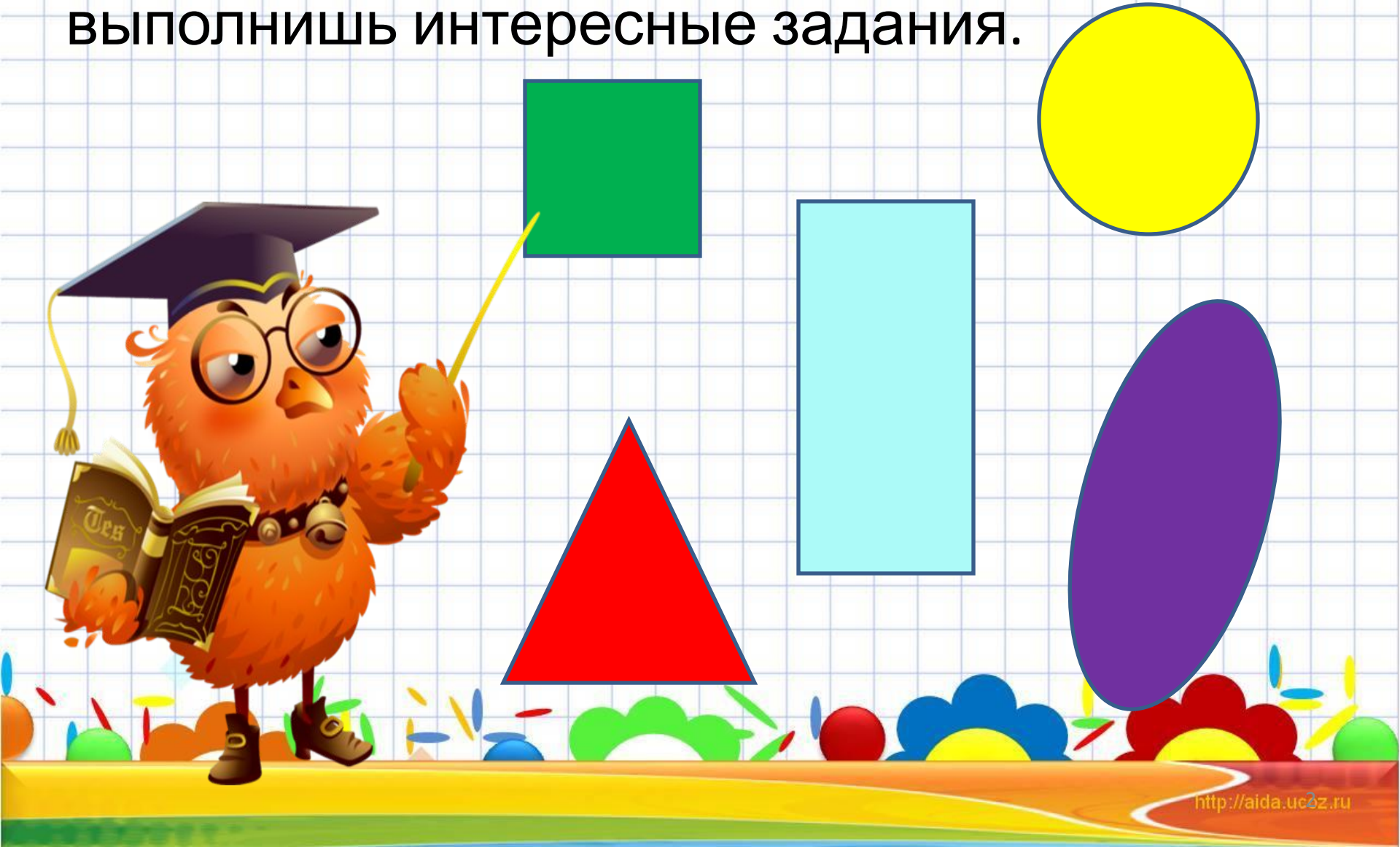

Посмотри на эти фигуры. Они все разные. Здесь ты узнаешь, как они называются, и выполнишь интересные задания.

круги

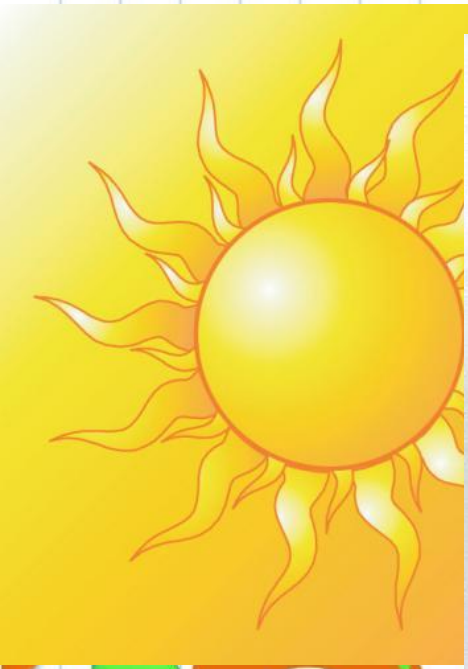

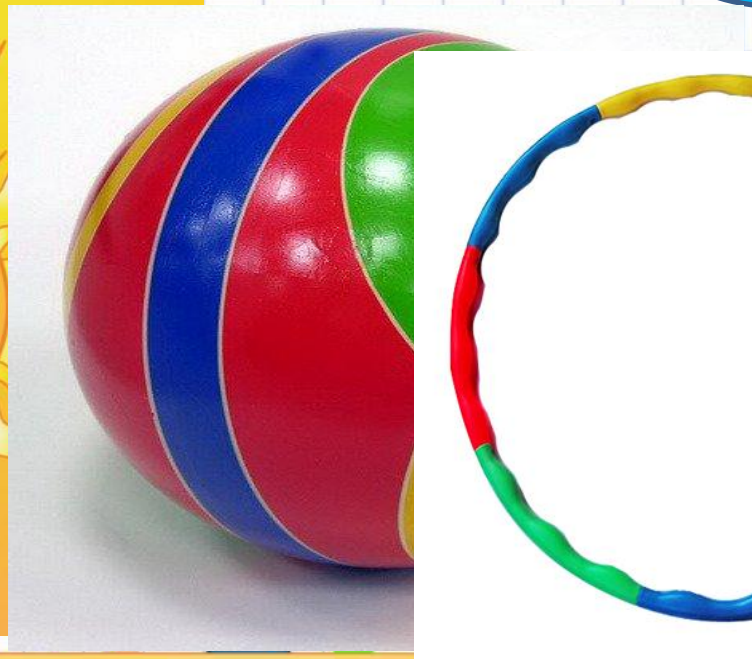

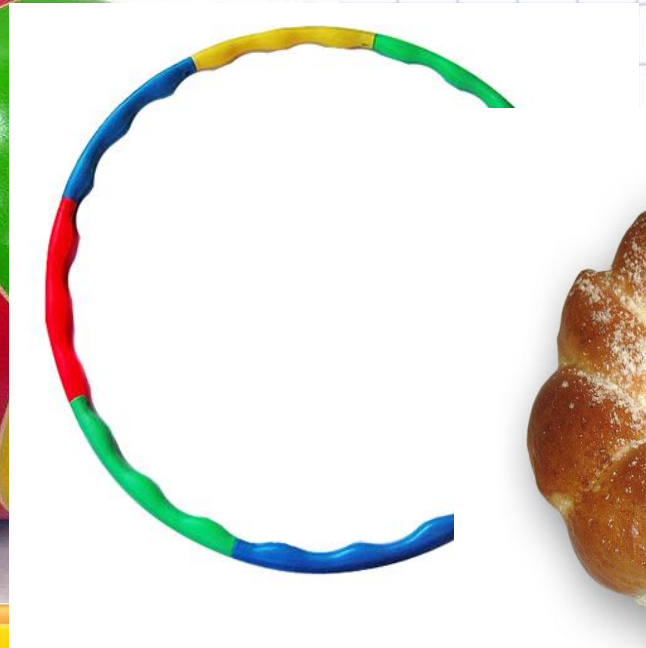

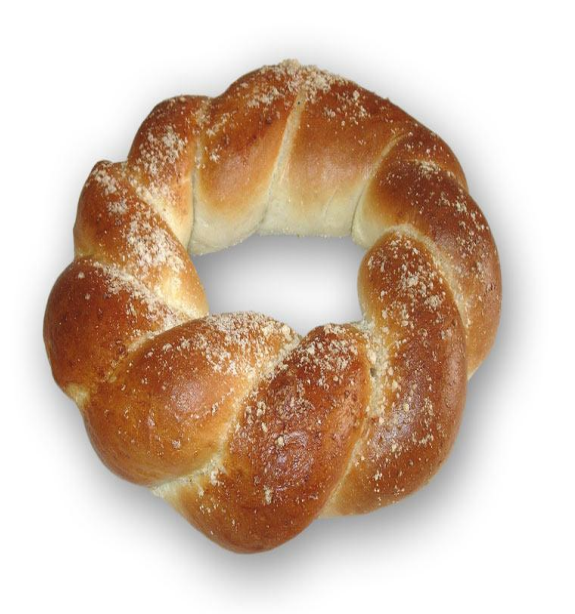

Это круг, и это круг,
Много есть кругов вокруг!
Солнце круглое и мяч,
Круглый обруч и калач.

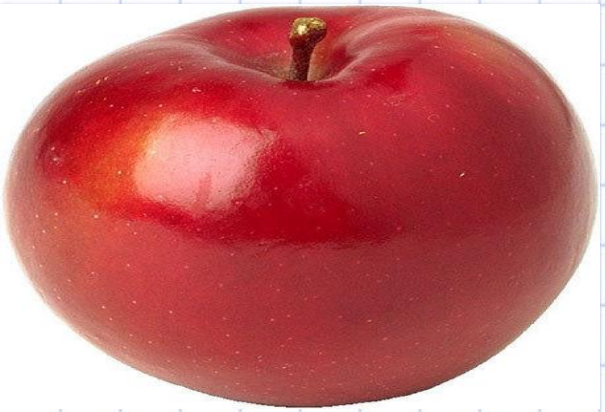

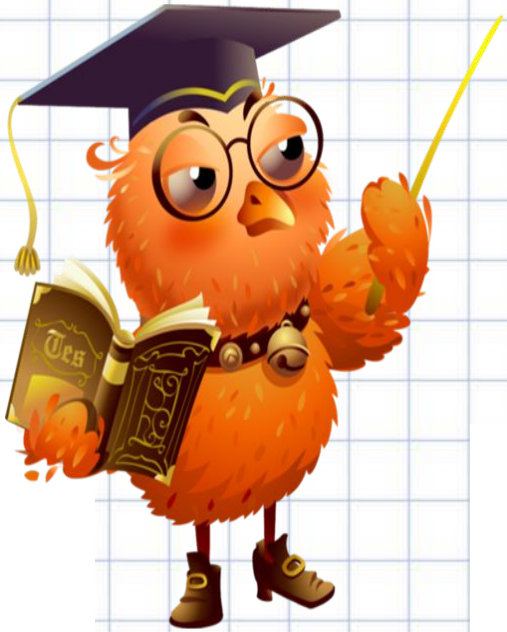

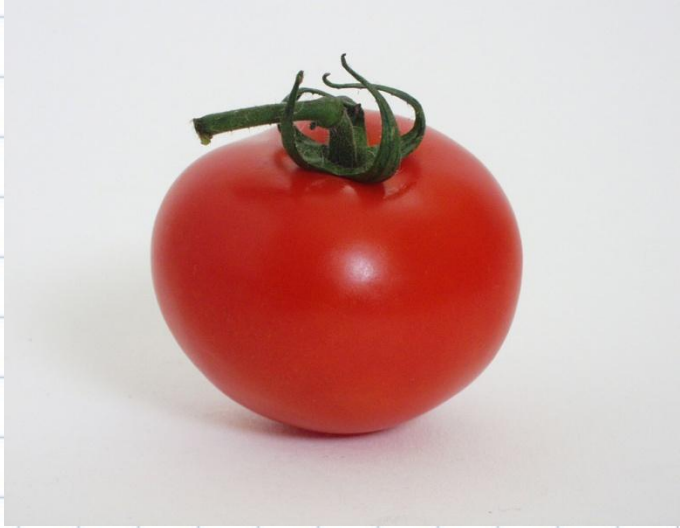

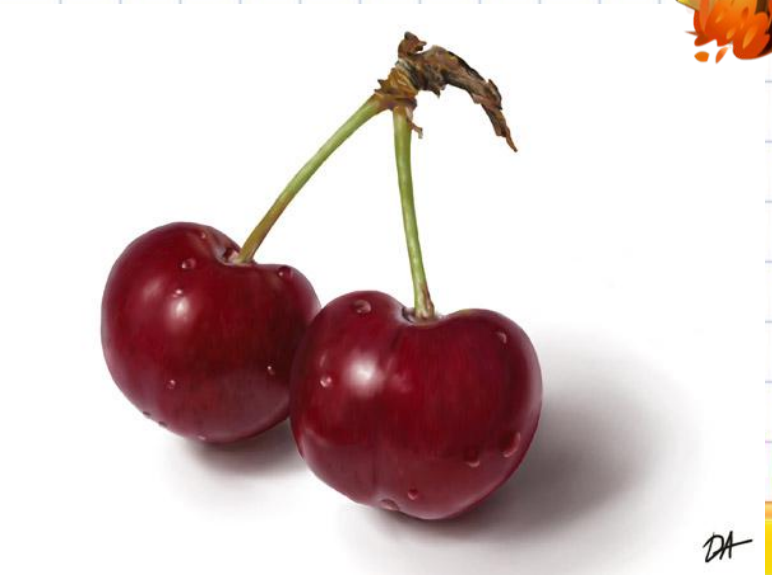

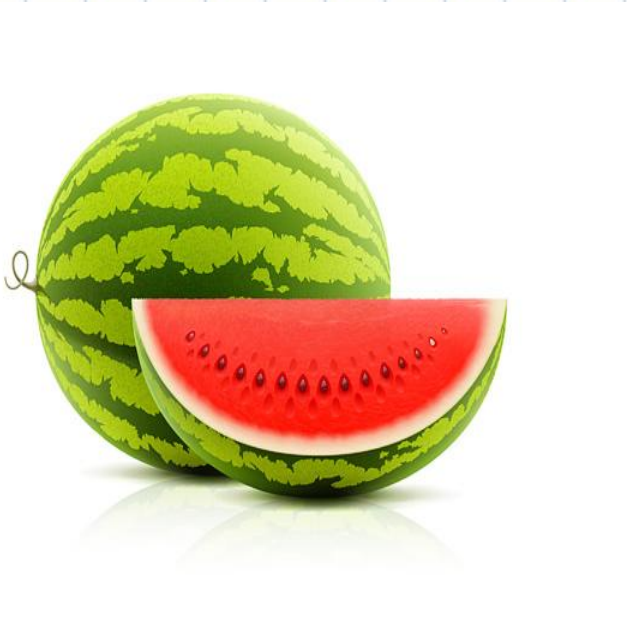

Все эти предметы круглые. А какие ещё предметы круглой формы ты знаешь?

квадраты

Что похоже на квадрат?
Я, друзья, ответить рад:
«Это кубик, и окно,
И большой экран в кино».

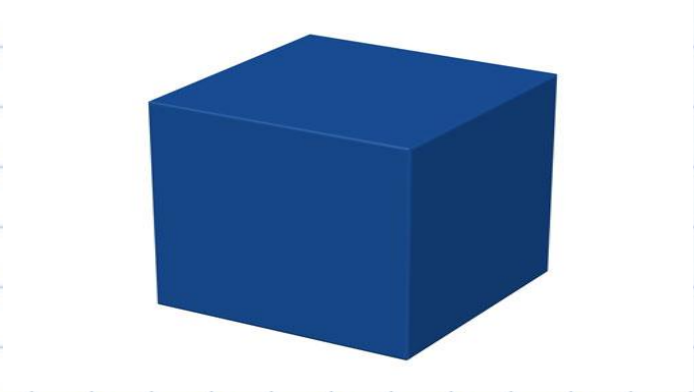

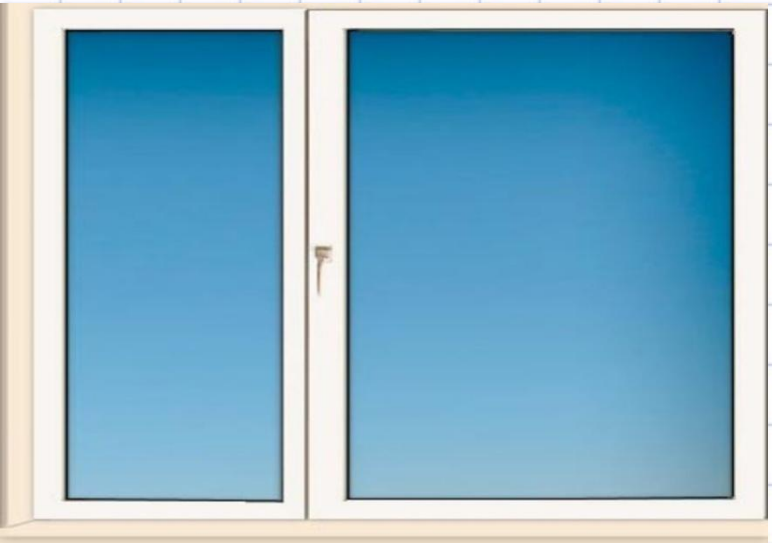

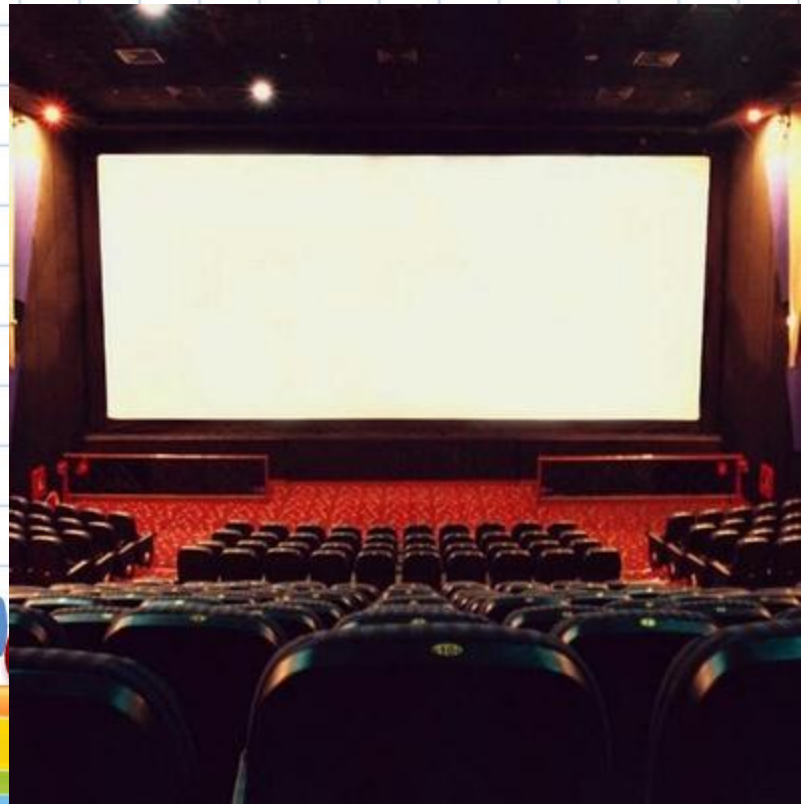

Все эти предметы похожи на квадрат.

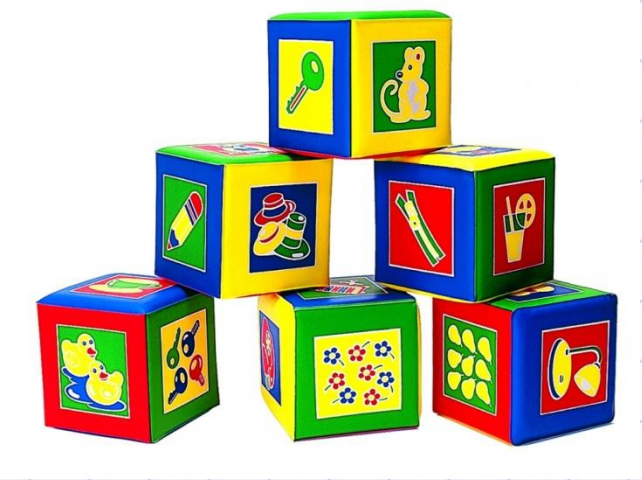

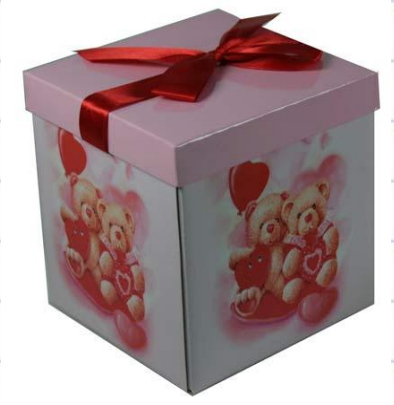

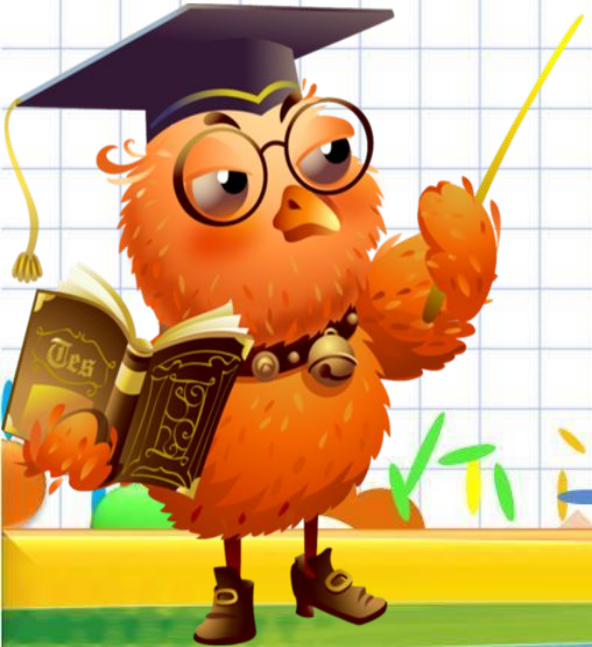

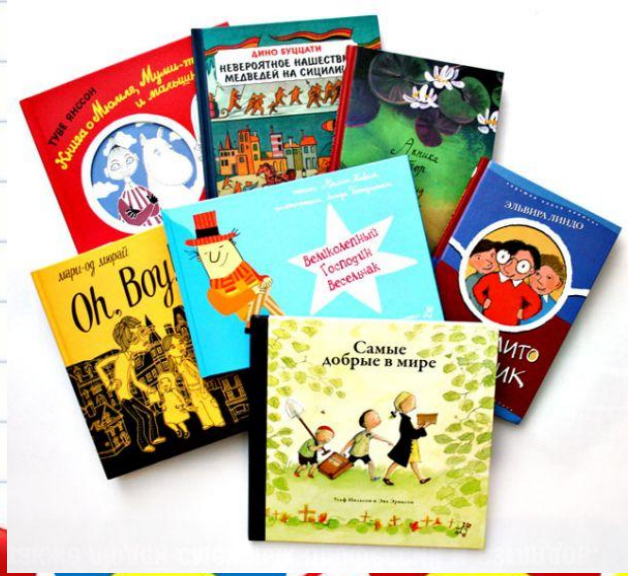

Какие ещё предметы квадратной формы ты знаеш

http://aida.uc6z.ru

треугольники

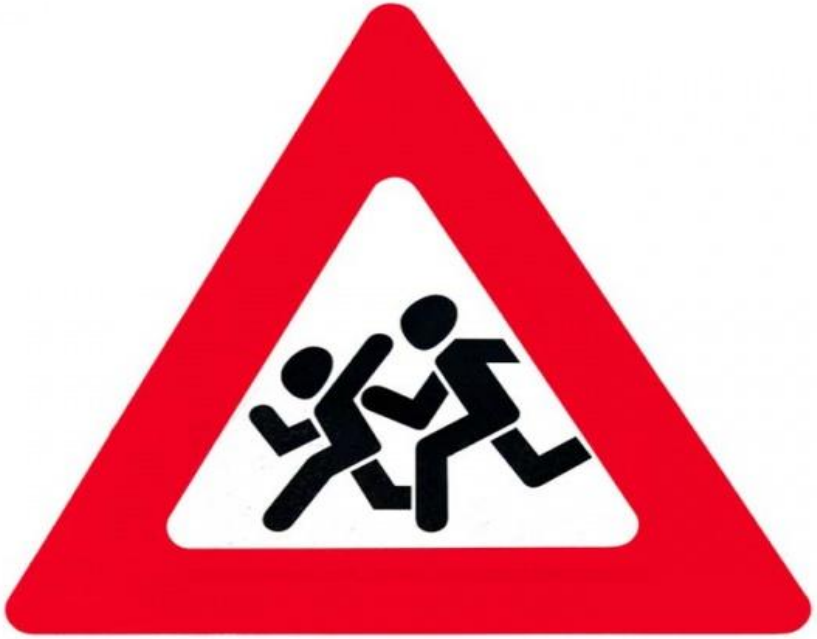

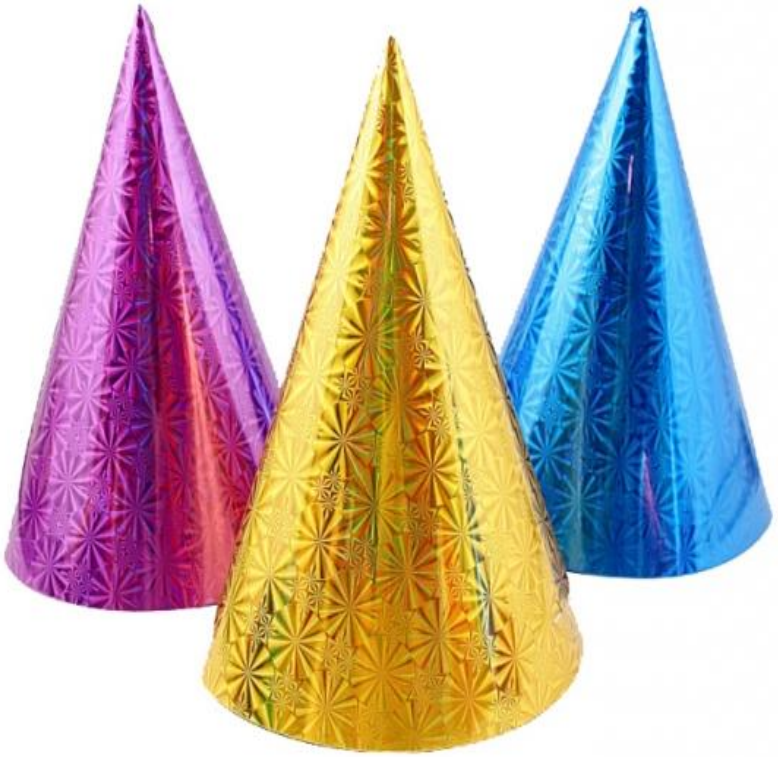

Что такое треугольник,
Должен знать любой дошкольник.
Это клоунский колпак
И ещё дорожный знак.

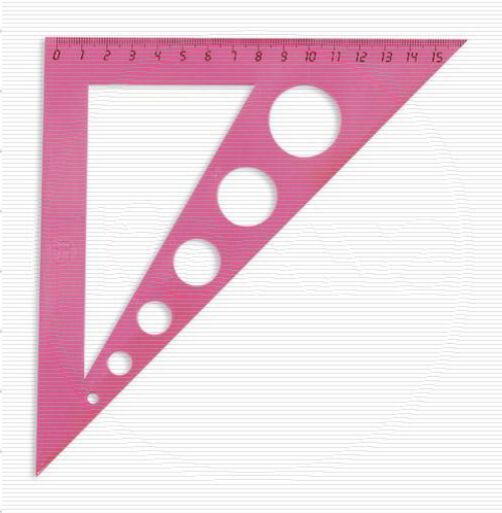

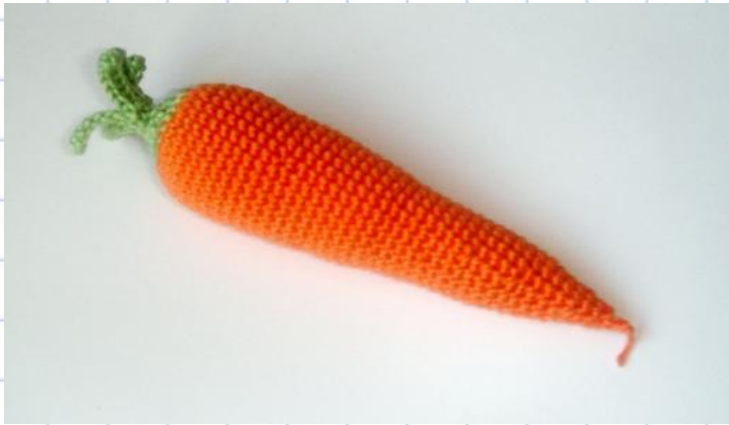

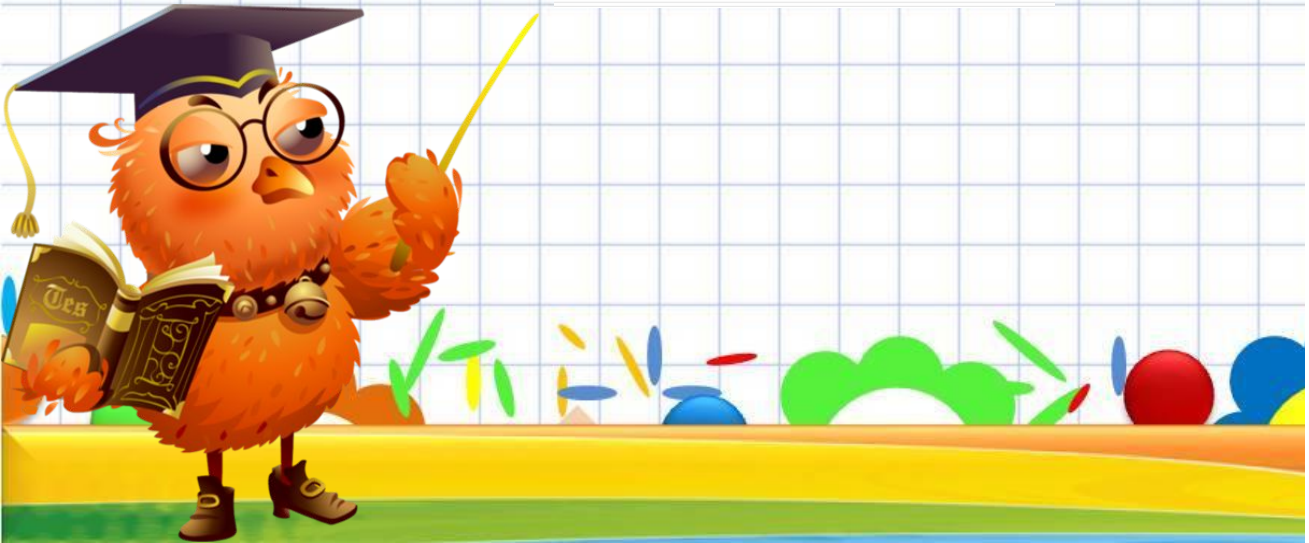

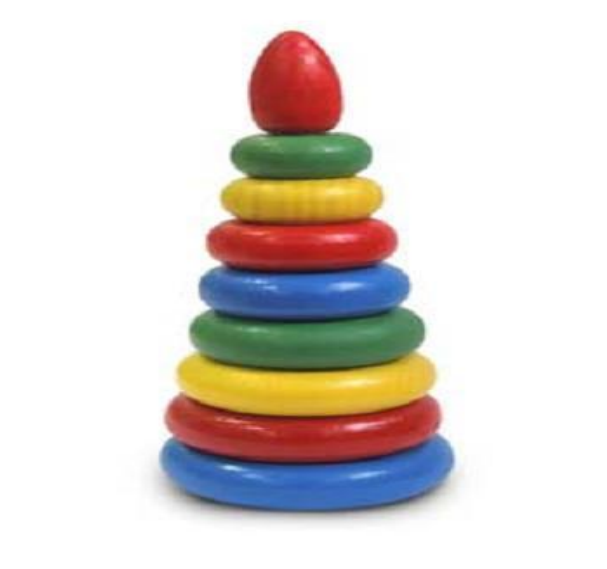

Все эти предметы похожи на треугольник. Какие ещё предметы треугольной формы ты знаешь?

прямоугольники

У прямоугольника
Четыре уголка,

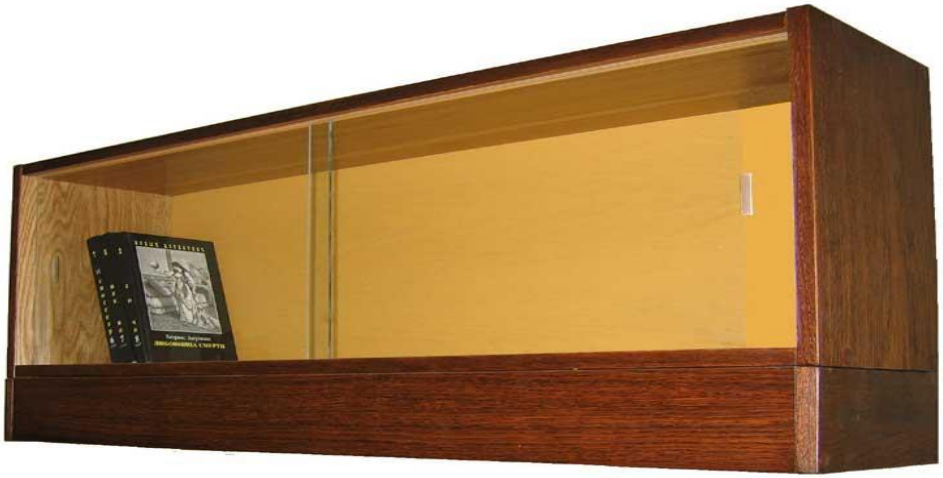

На него похожи

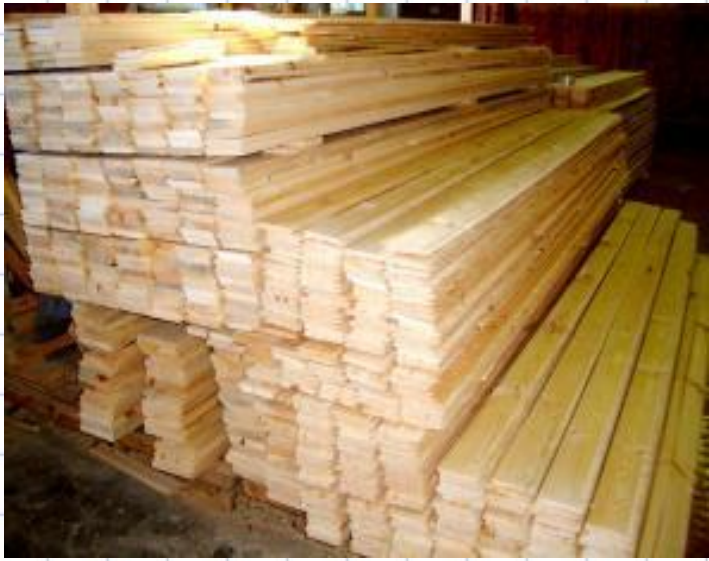

Полка и доска.

http://aida.ucoz.ru

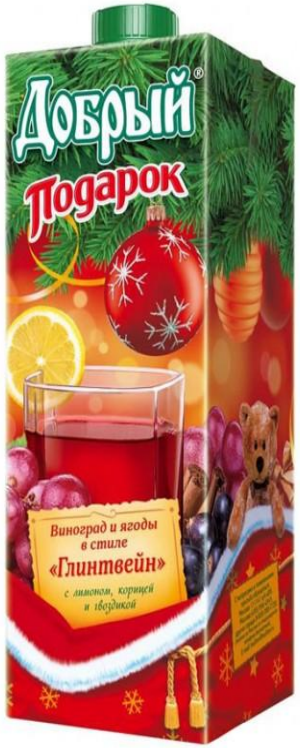

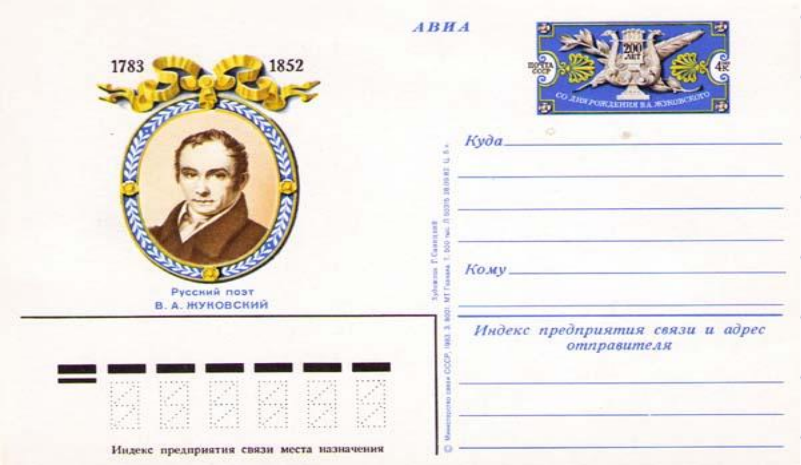

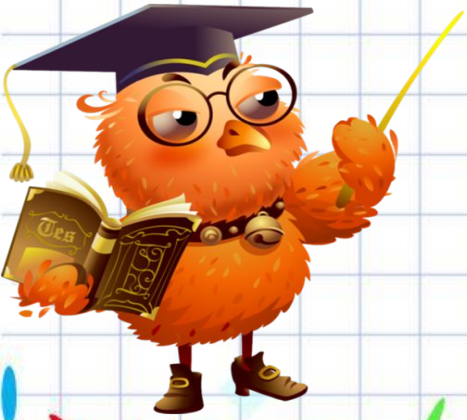

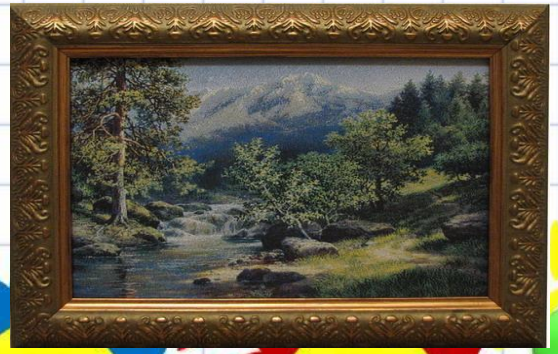

Эти предметы прямоугольной формы.
Какие ещё предметы, похожие на прямоугольник, ты знаешь?

овалы

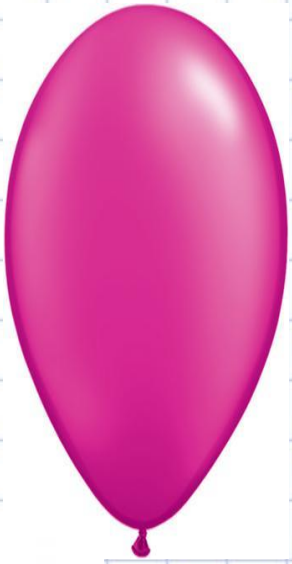

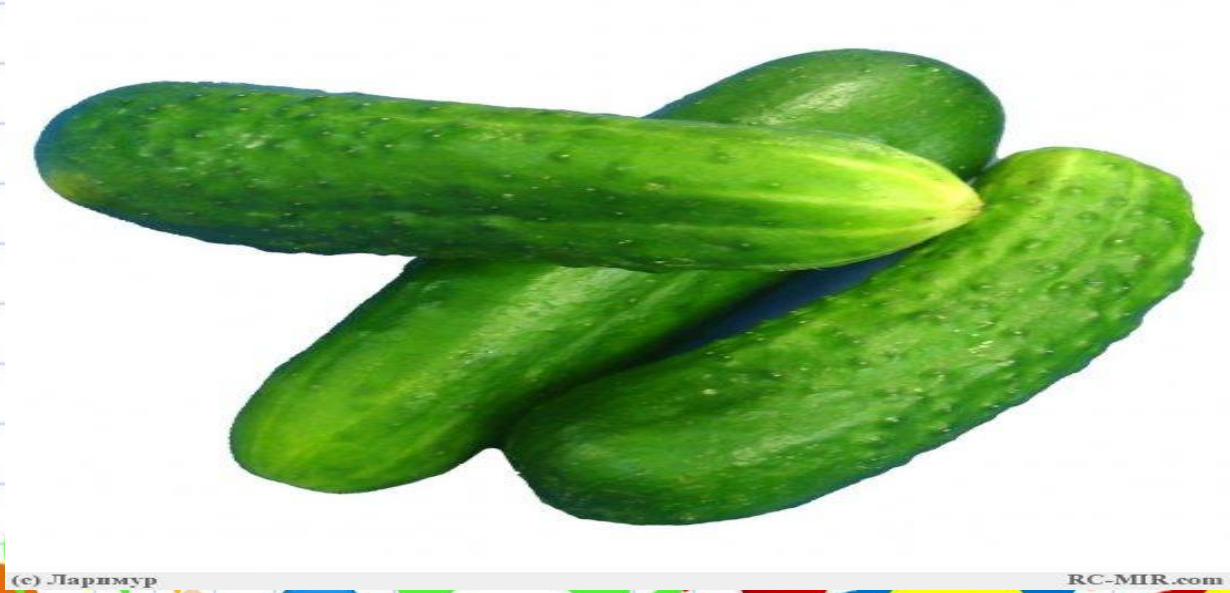

Шар, похожий на овал,
Я за ниточку держал.
А овальный огурец
Созрел на грядке наконец.

http://aida.ucoz.ru

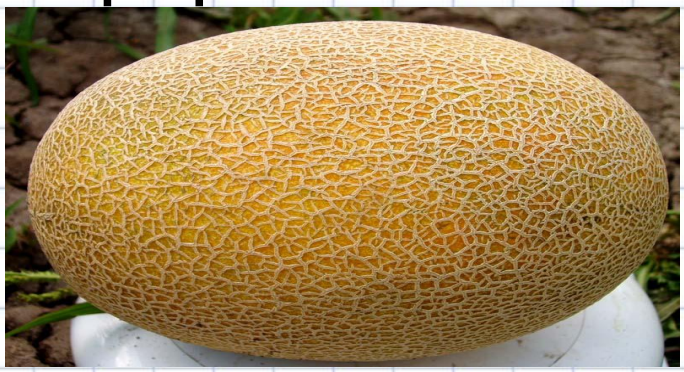

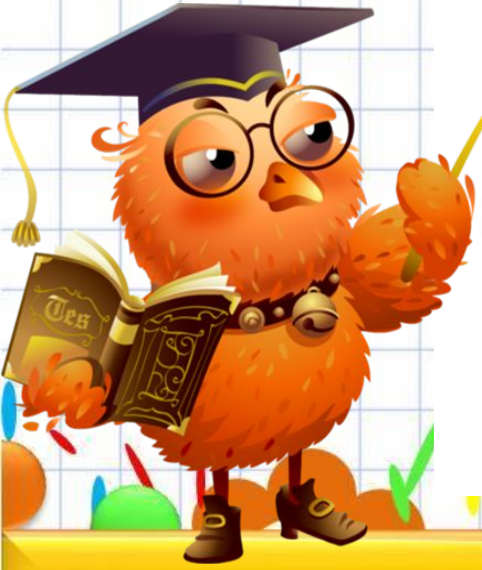

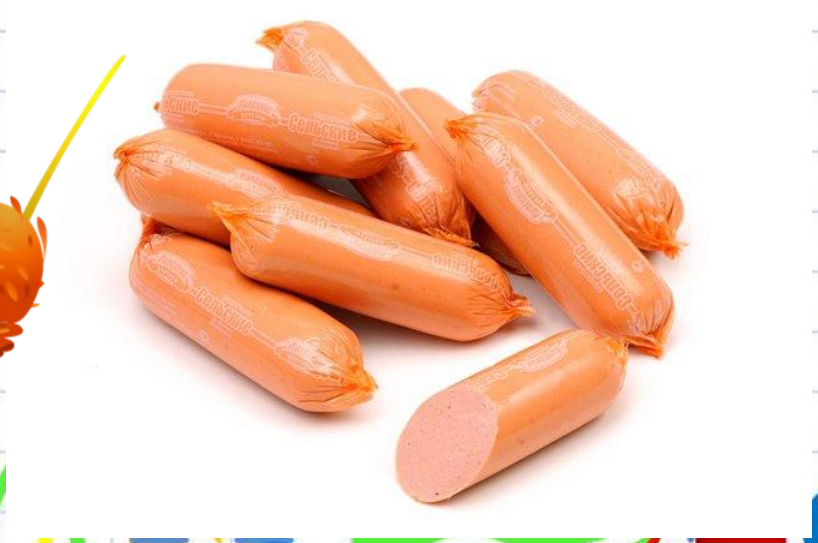

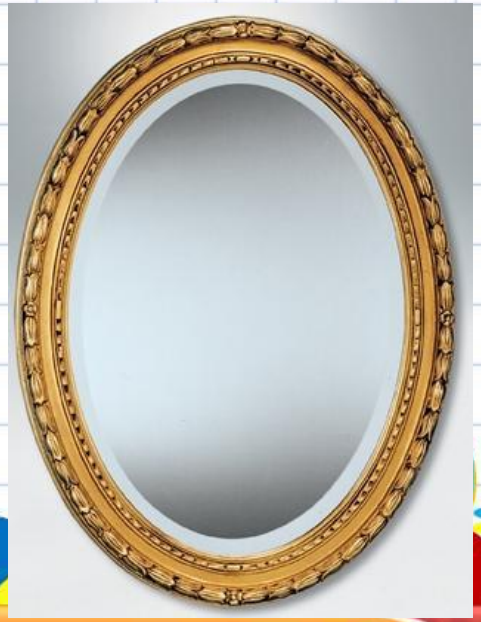

Все эти предметы похожи на овал. Какие ещё предметы овальной формы ты знаешь?

http://aida.ucoz.ru

Из каких фигур составлена эта картинка?

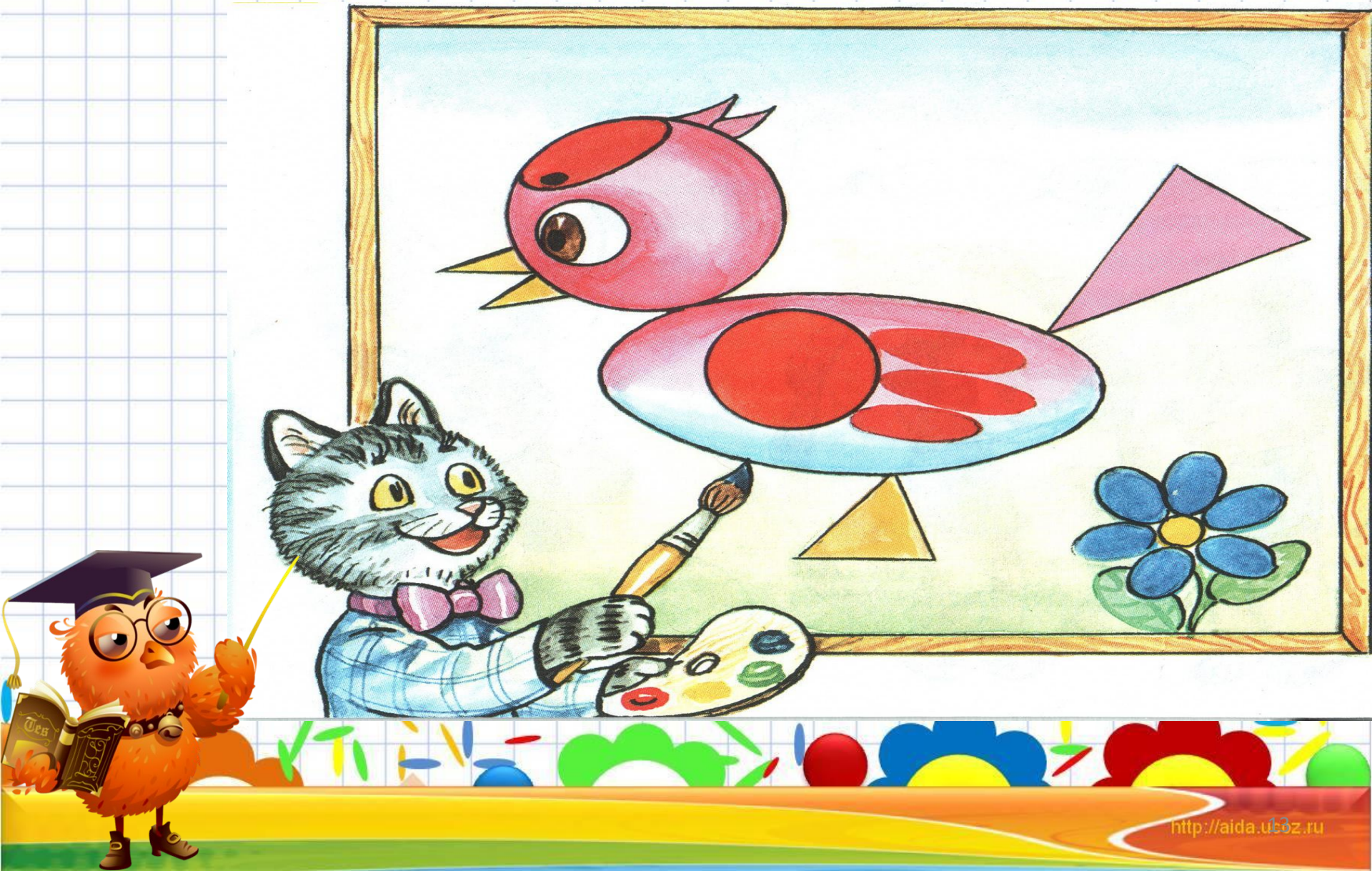

http://aida.ucoz.ru

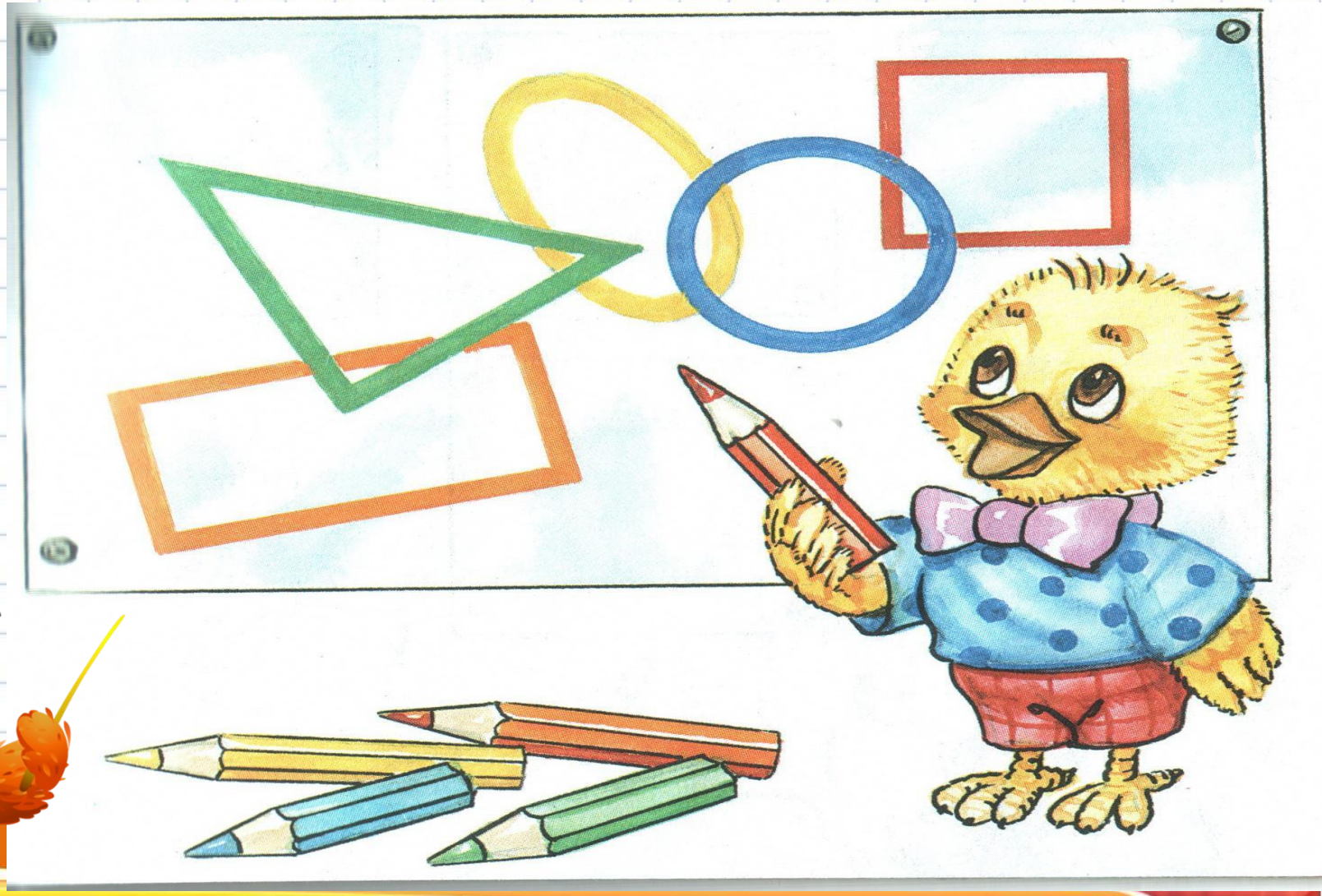

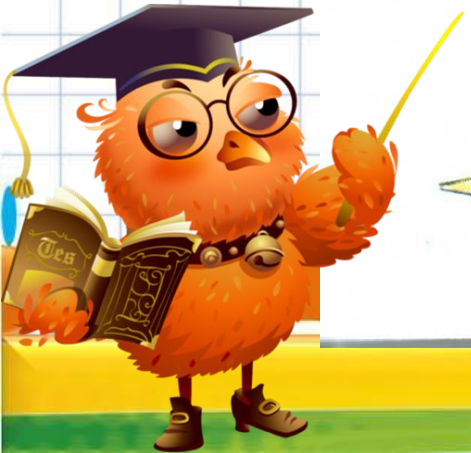

Какие фигуры нарисовал цыплёнок?
Какого они цвета?

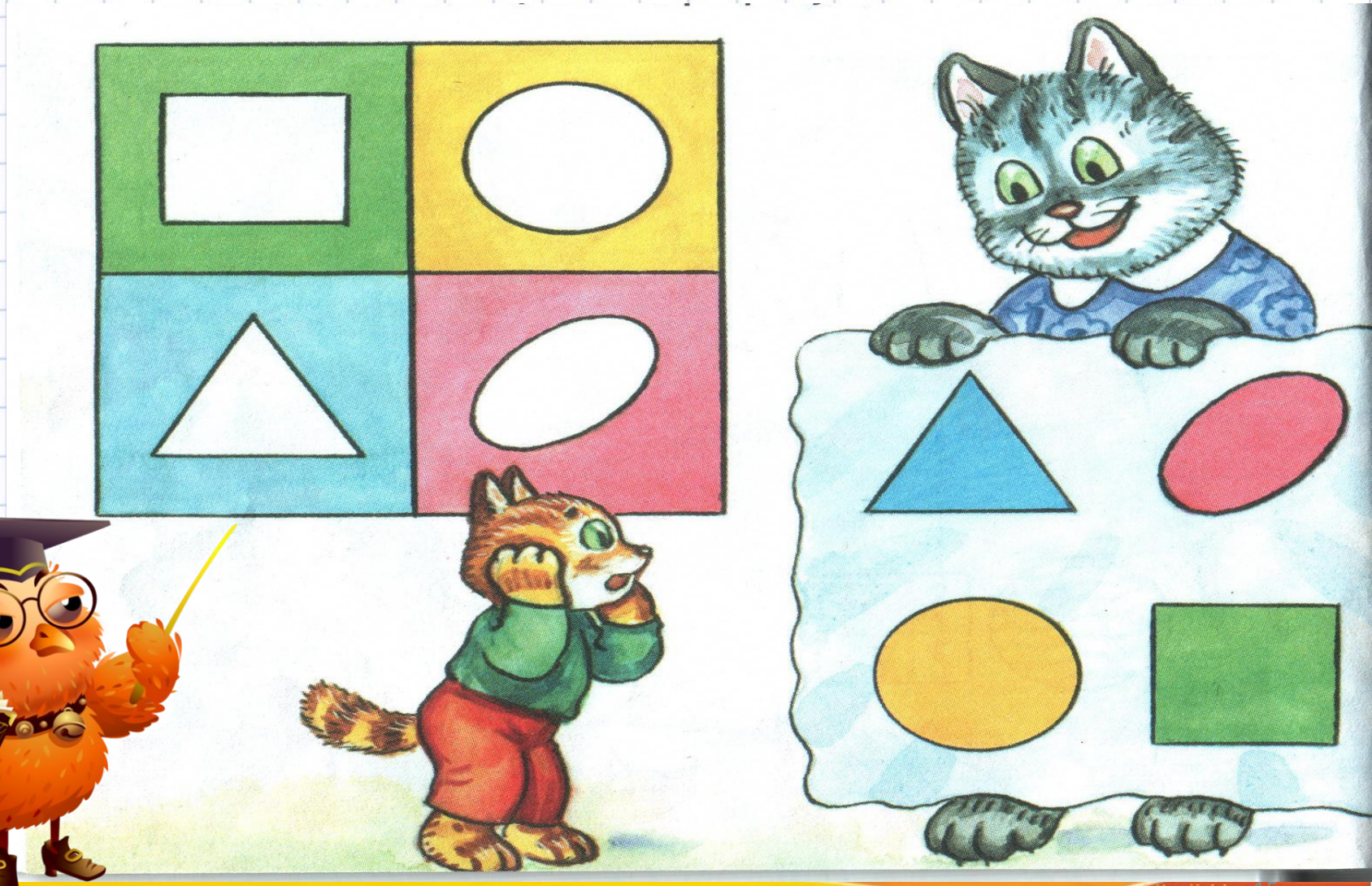

Подбери заплатку к каждой дырке.
Обрати внимание на цвет и форму.

http://aida.ucoz.ru

Из каких фигур мышки построили сказочный город?

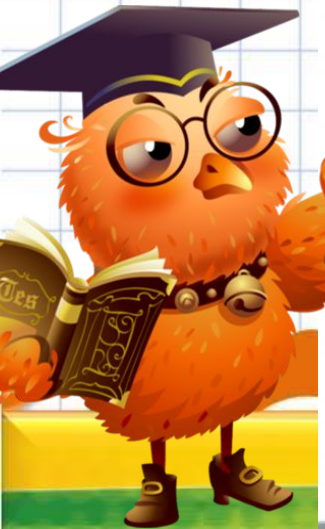

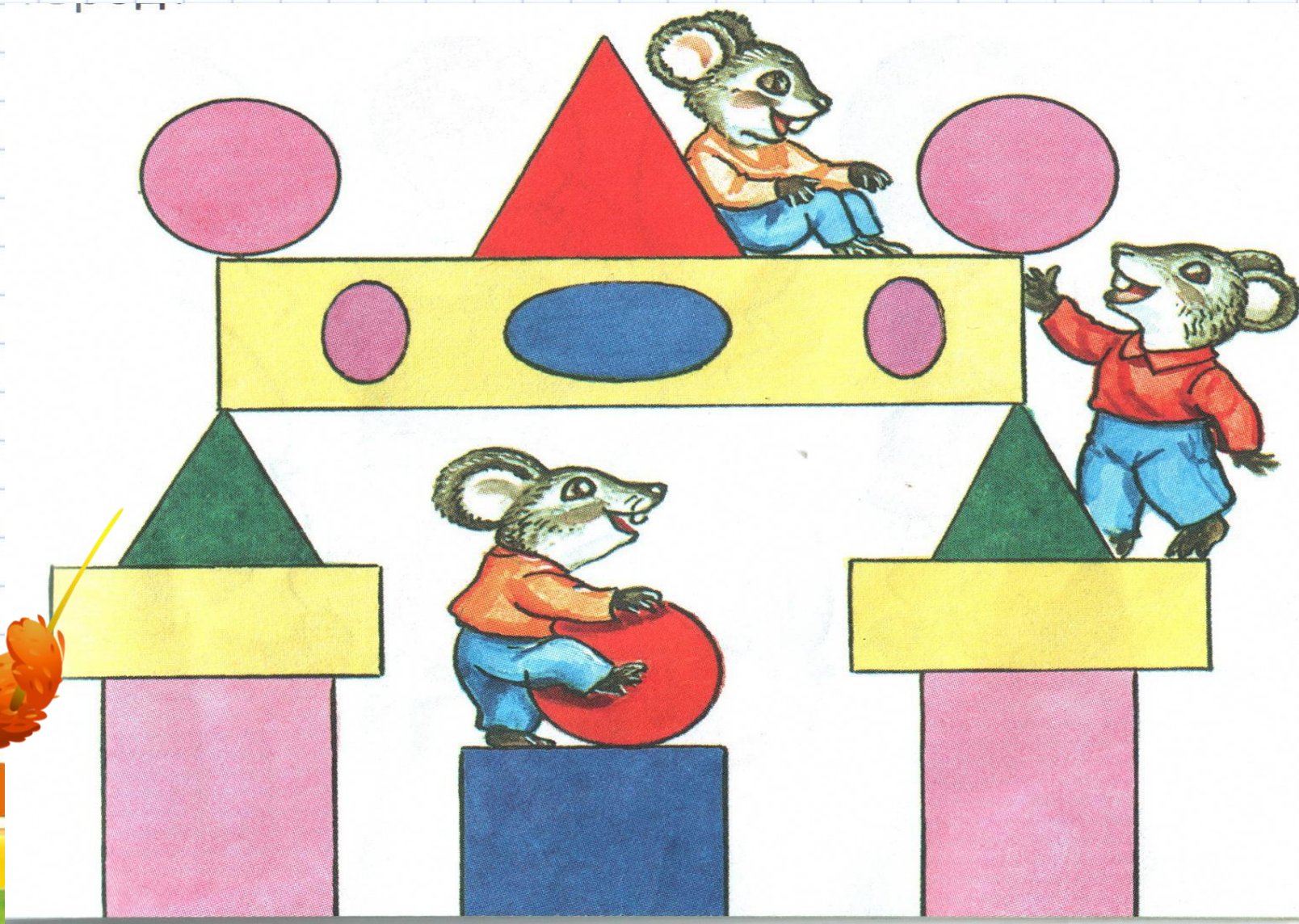

Какие интересные рыбки! На какие фигуры они похожи?

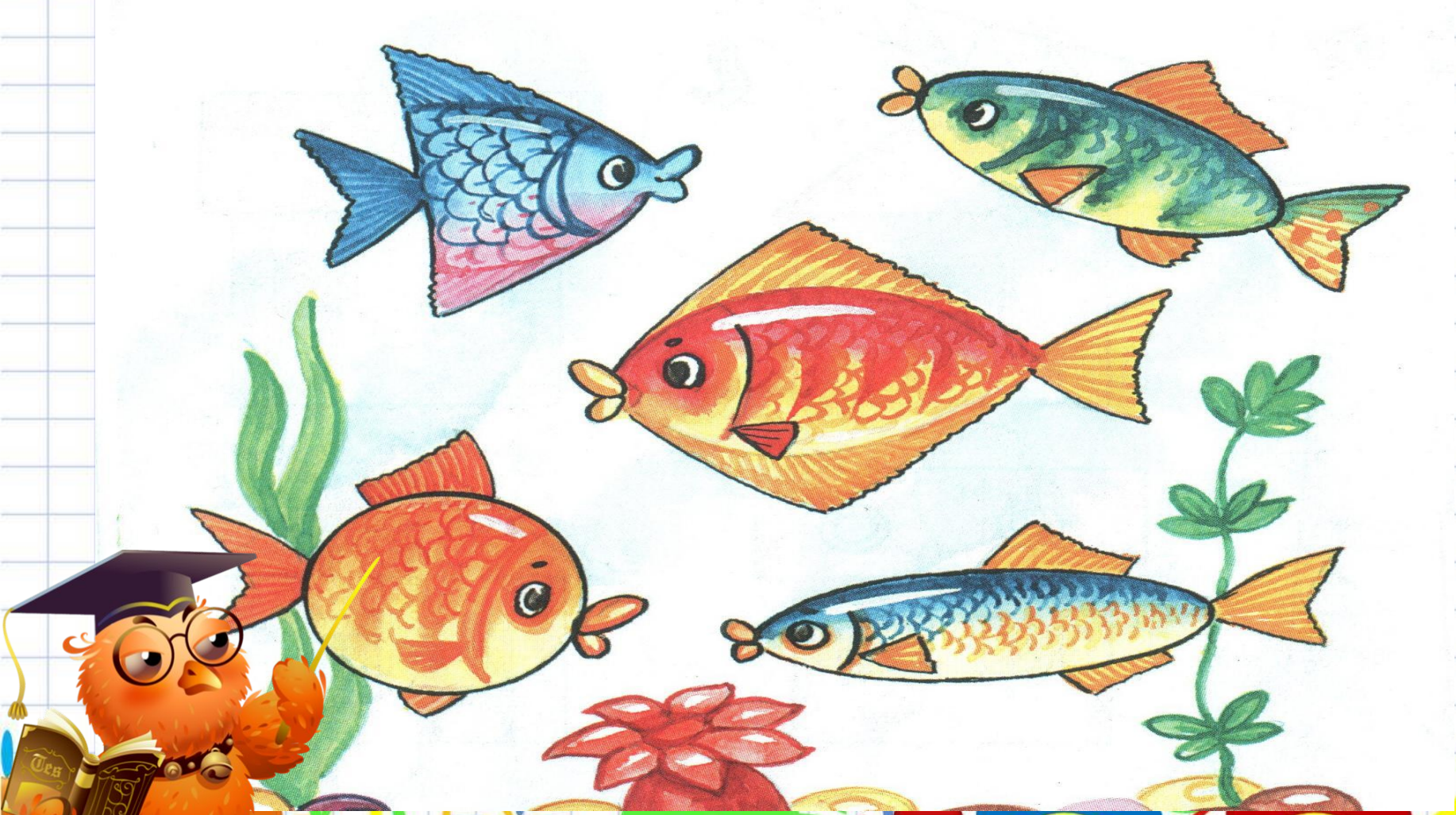

http://aida.ucoz.ru

Расскажи, из каких фигурок составлены бусы?

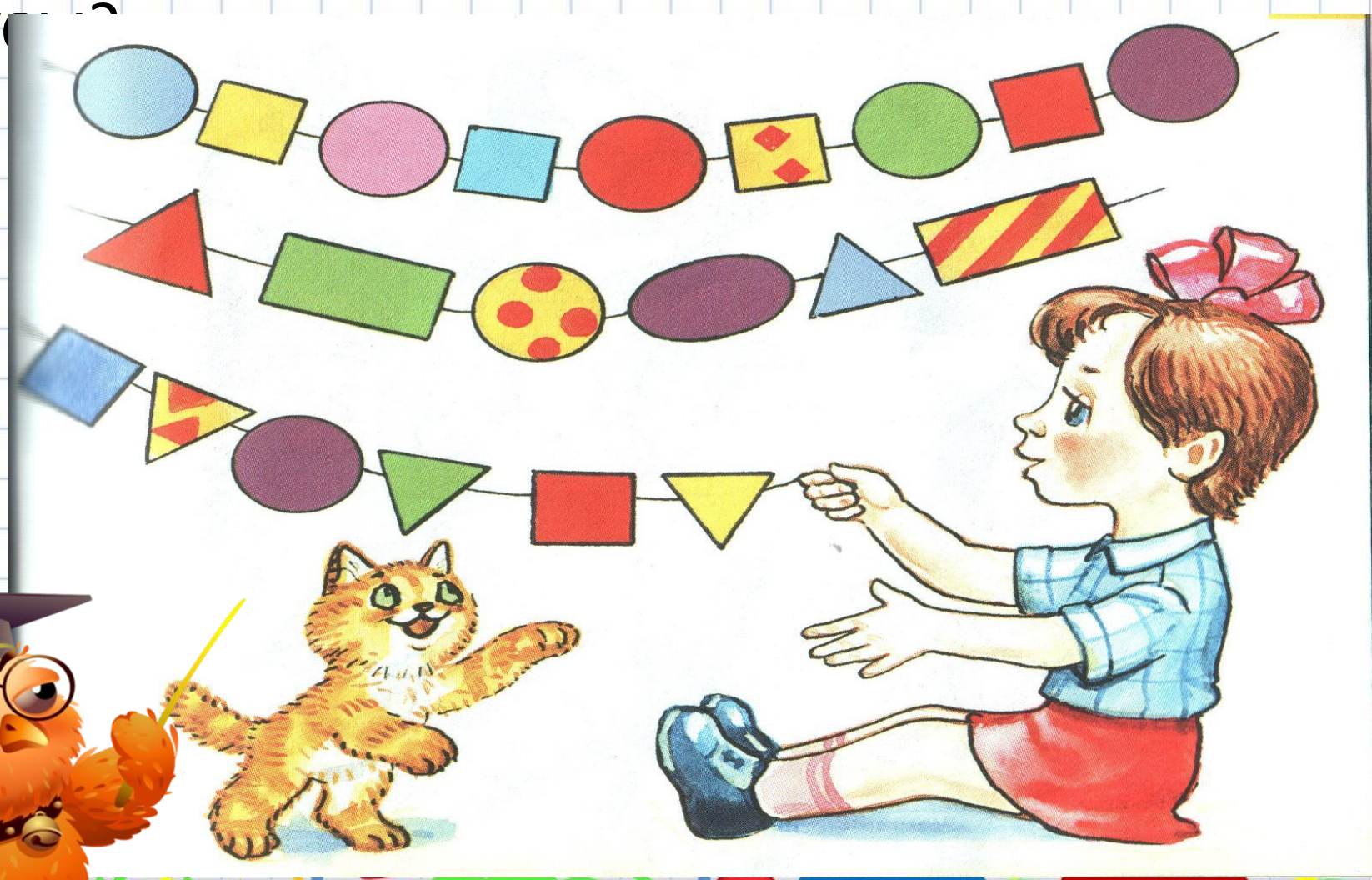

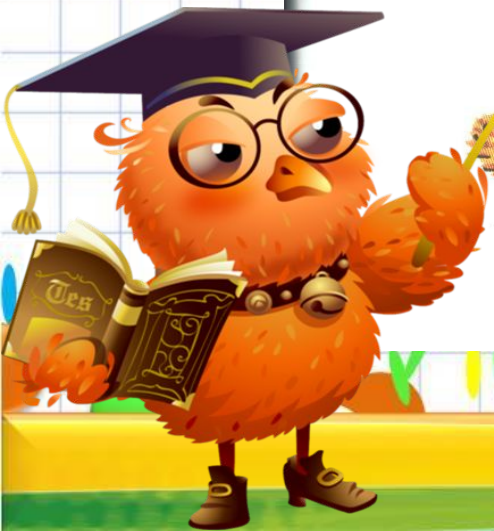

http://aida.ucoz.ru

Какие красивые цветы выросли на полянке! Расскажи, какой формы у них лепестки.

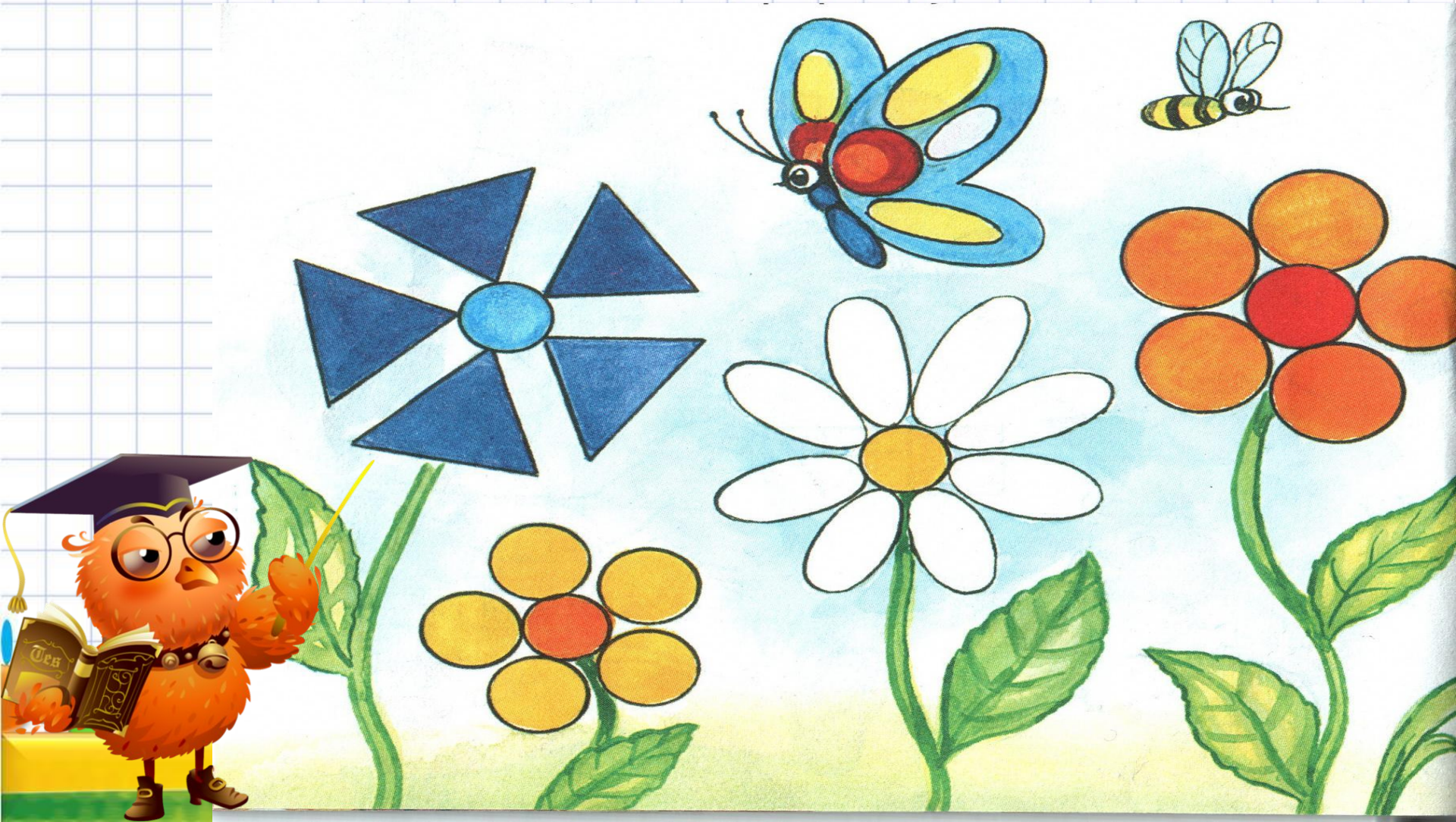

Покажи на рисунке треугольники, квадраты и прямоугольники.

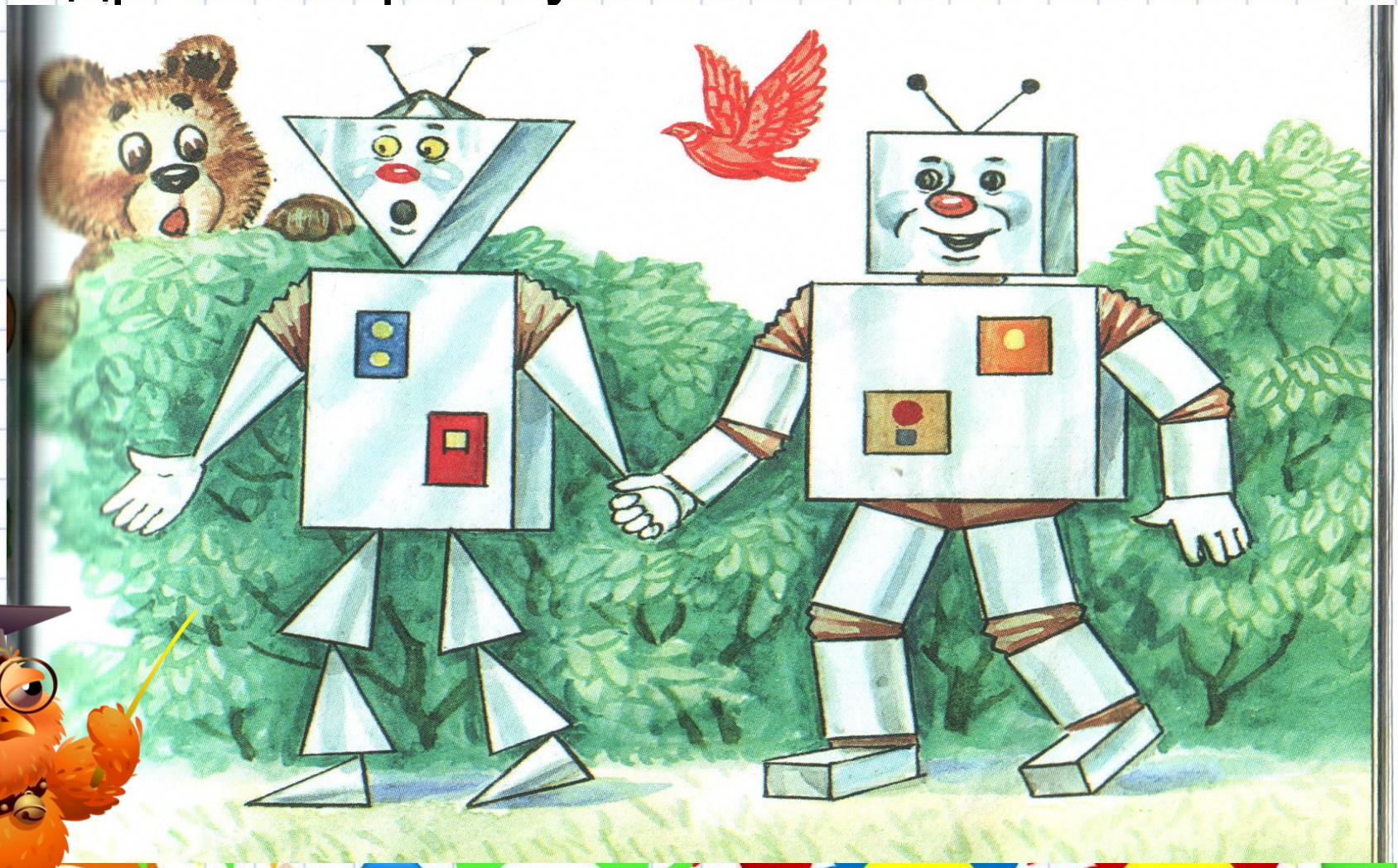

http://aida.ucoz.ru

Домашние задание

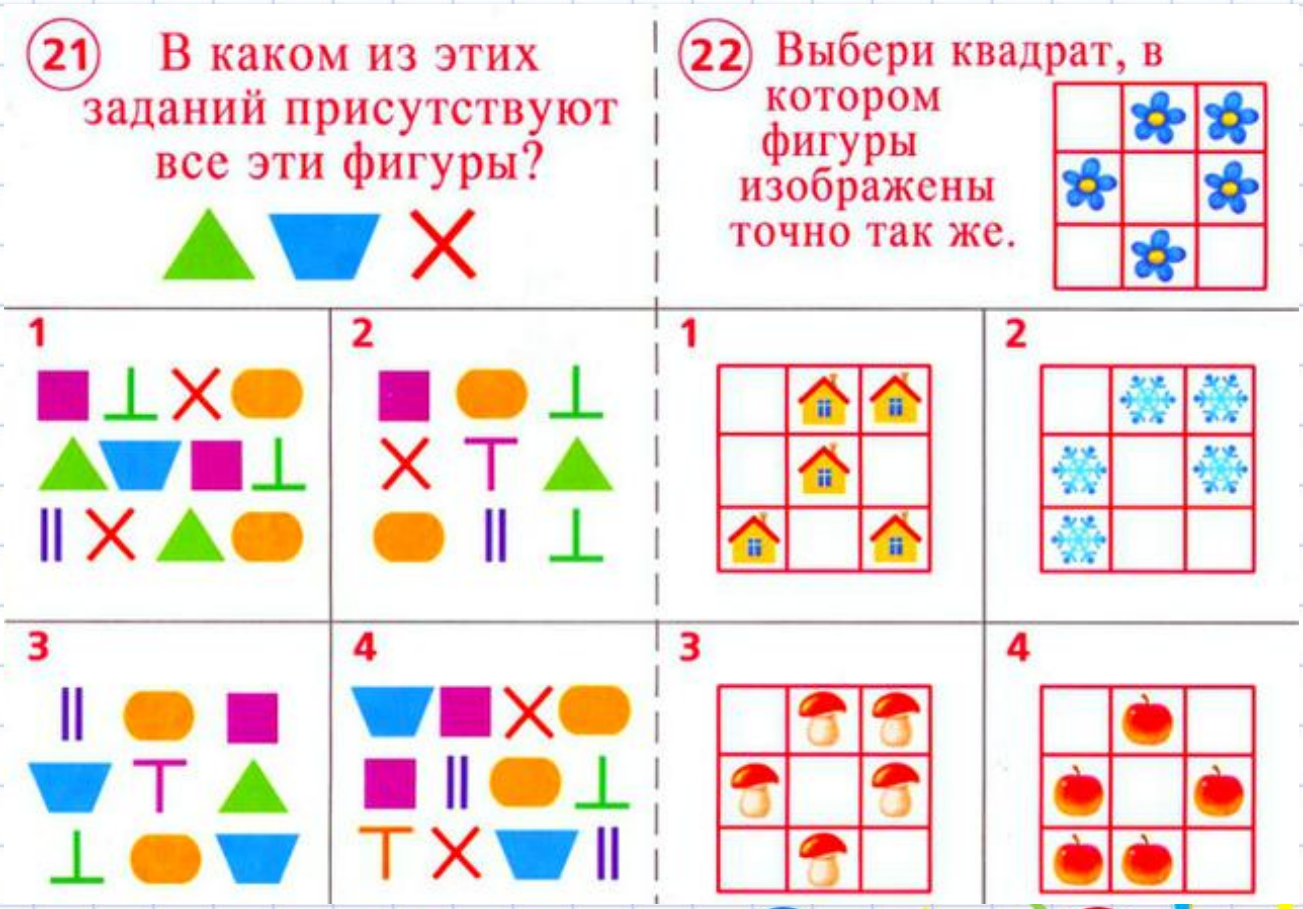

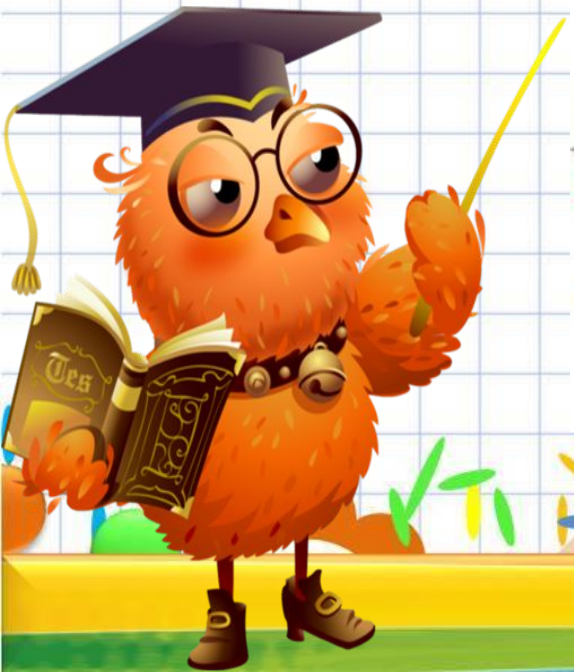

Домашние задание

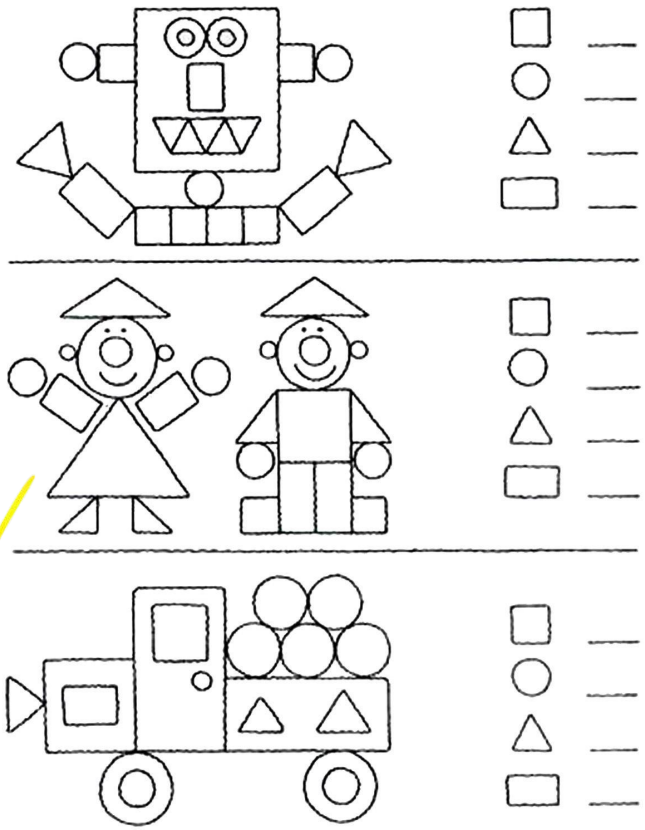

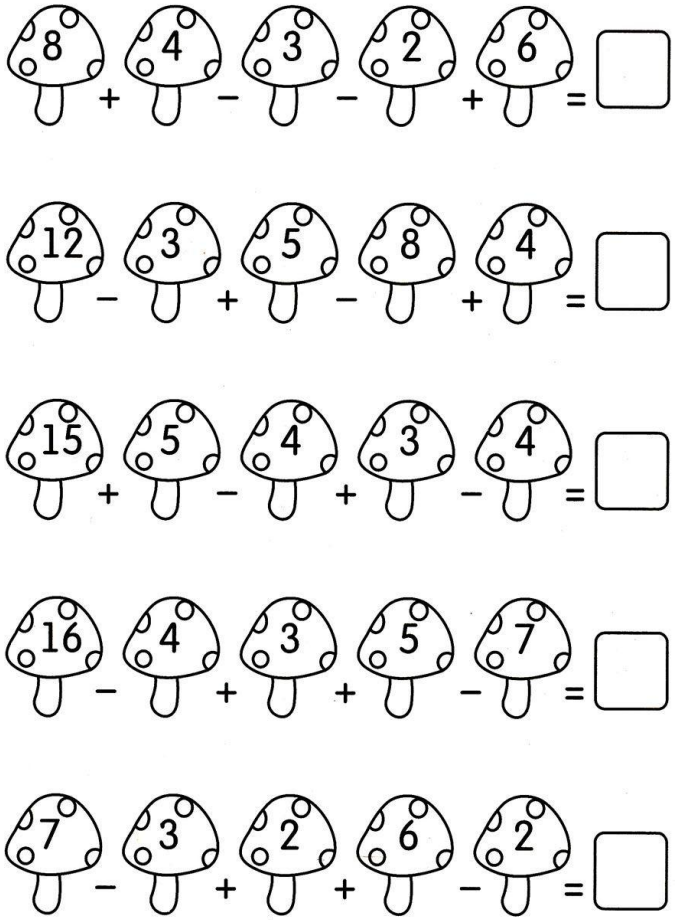

Посчитай, из скольких фигур состоит картинка

ped-kopilka.ru

http://aida.ucoz.ru

Домашние задание

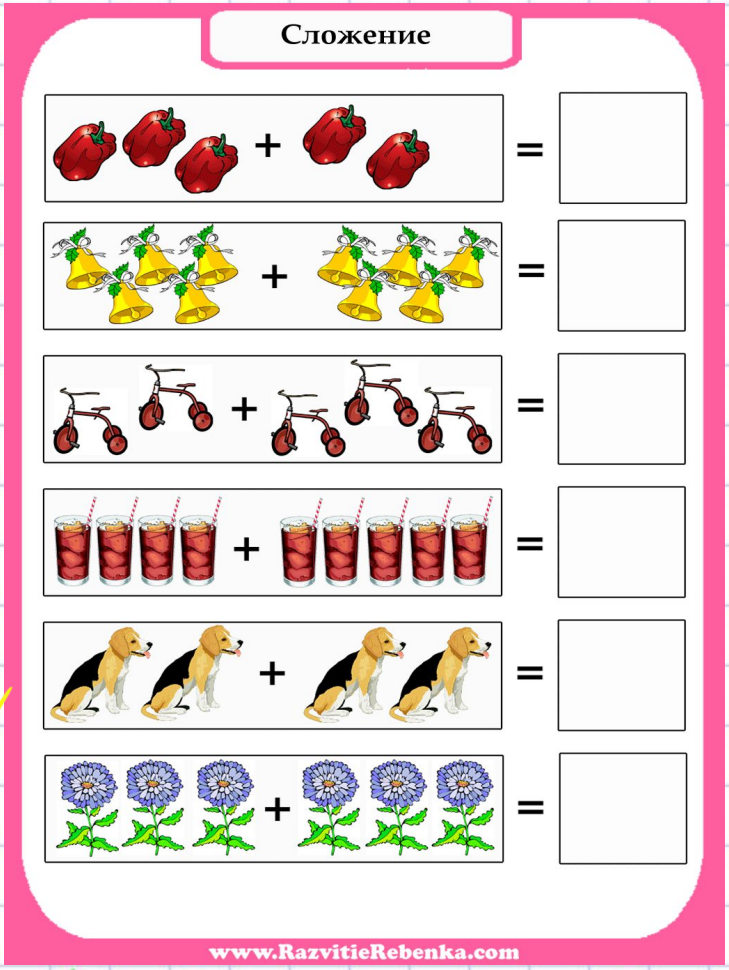

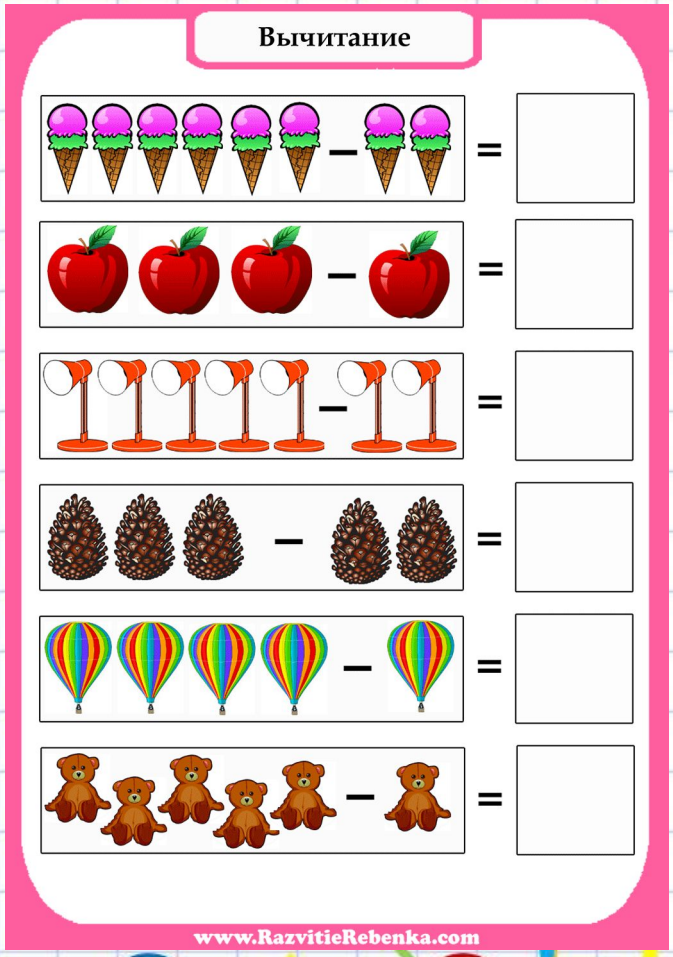

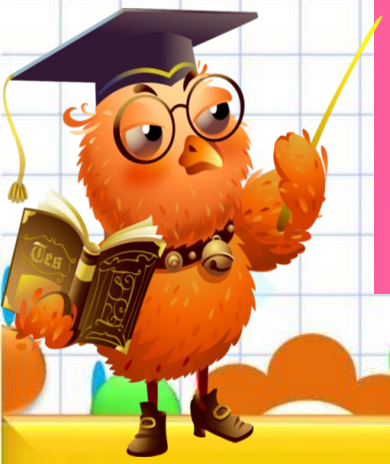

http://aida.ucoz.ru

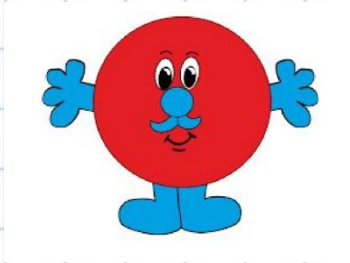

До новых встреч!

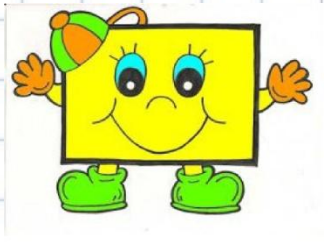

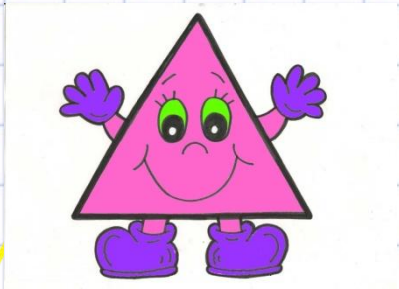

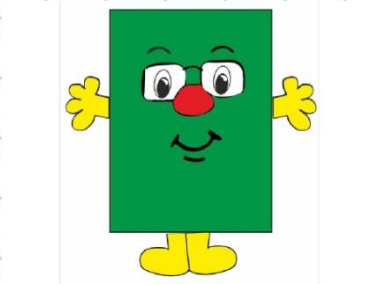

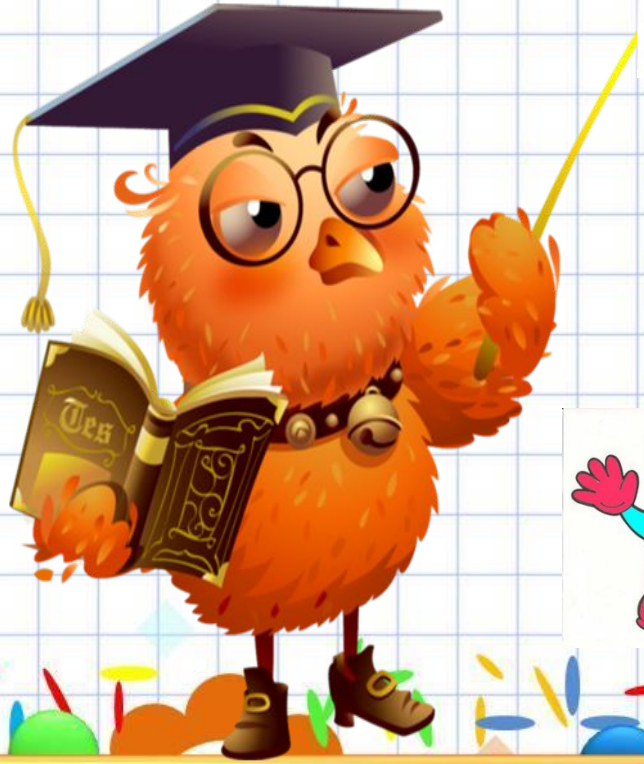

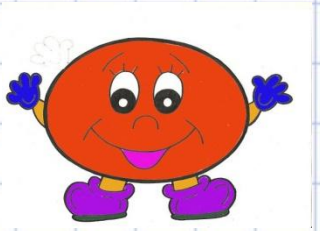

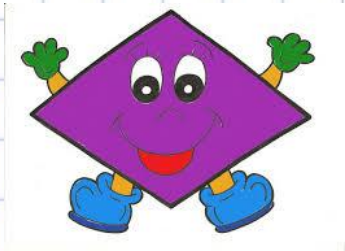

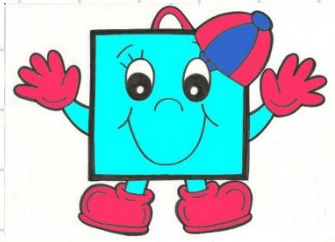

http://aida.ucoz.ru