Управляющие процессы и их формализованное описание.

Пример:

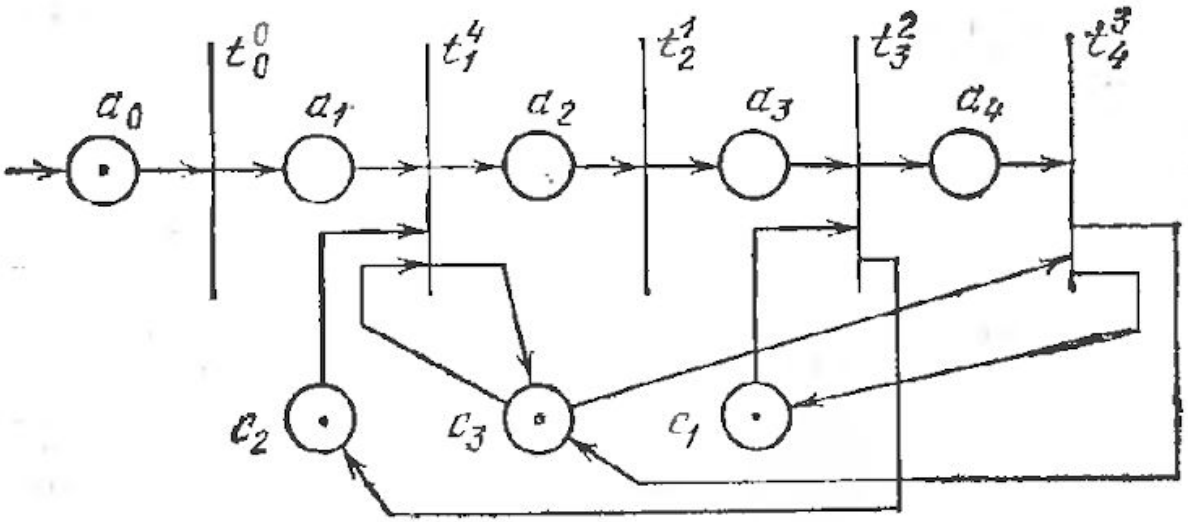

Процесс из 5-и последовательно выполняемых процедур A_i при следующем распределении 3-х ФР C_j:

$A_1(\{C_2\}, \{-\}, \{-\})$;

$A_2(\{C_2\}, \{C_1\}, \{C_2\})$;

$A_3(\{C_1\}, \{C_3\}, \{C_1, C_3\})$;

$A_4(\{-\}, \{C_2, C_3\}, \{C_3\})$.

C_j – ресурсные внутренние позиции

$T_д^i$- длительные переходы

a_μ - основные внутренние позиции

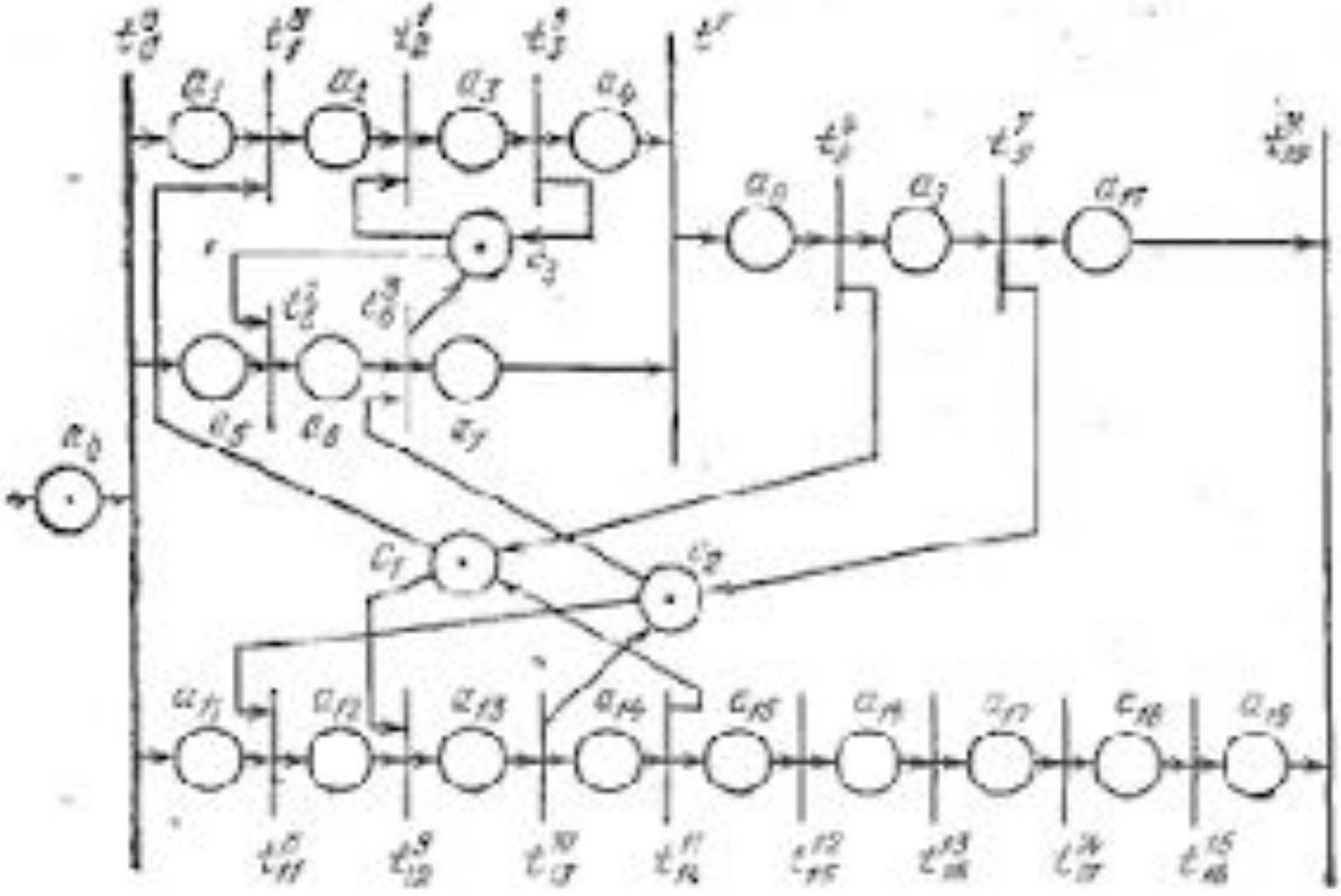

$A_1(\{C_1\}, \{C_3\}, \{-\})$; $A_2(\{-\}, \{C_3\}, \{-\})$; $A_3(\{C_2\}, \{C_2\}, \{C_2\})$; $A_4(\{C_1, C_2\}, \{-\}, \{C_1\})$; $A_5(\{-\}, \{C_1\}, \{-\})$; $A_6(\{C_1, C_3\}, \{-\}, \{C_3\})$; $A_7(\{C_2\}, \{-\}, \{C_2\})$; $A_8(\{\ \}, \{C_2\}, \{-\})$; $A_9(\{C_2\}, \{C_1\}, \{-\})$; $A_{10}(\{C_1, C_2\}, \{-\}, \{C_2\})$; $A_{11}(\{C_1\}, \{-\}, \{C_1\})$.

Пример разветвленного процесса:

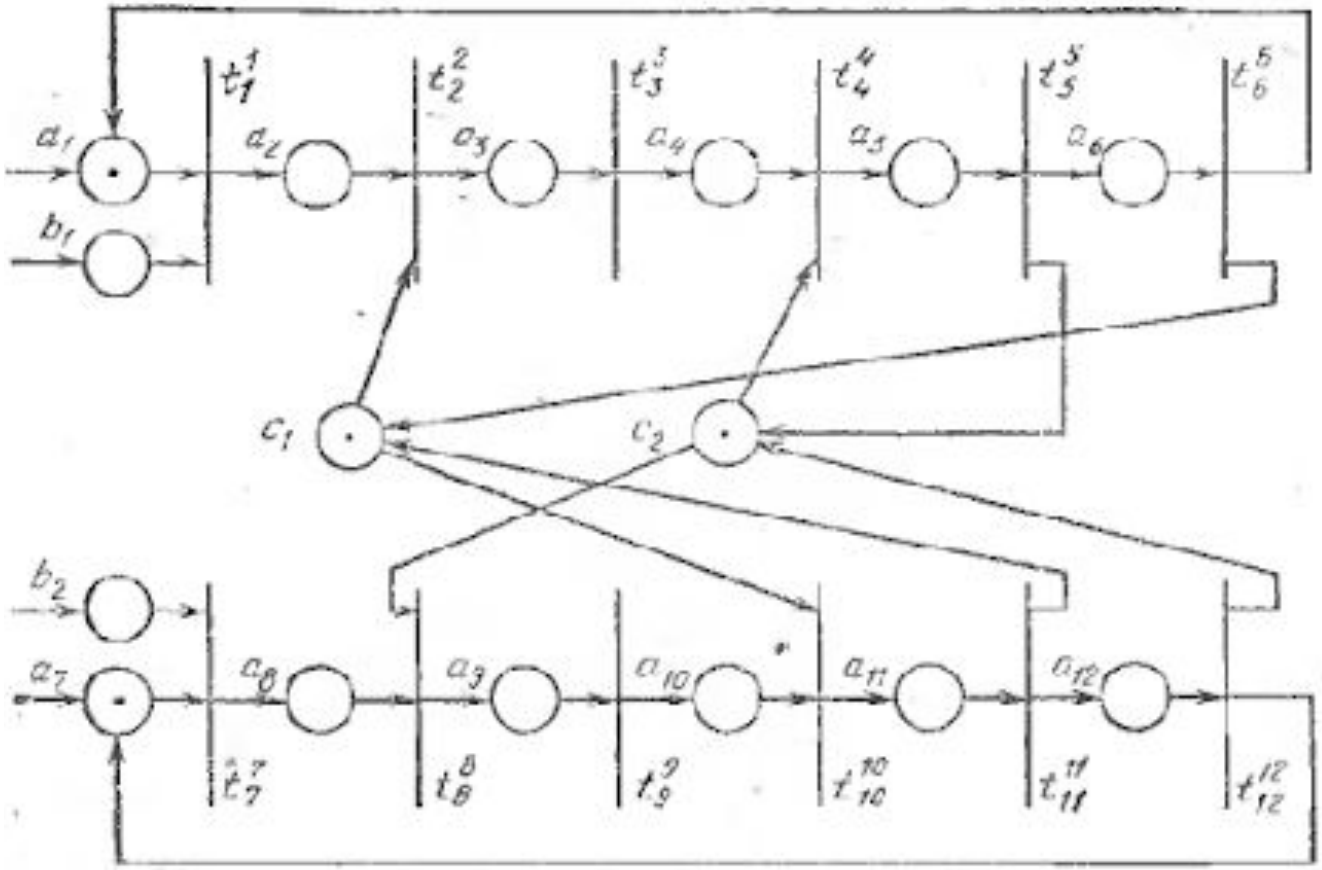

Домашнее задание:

1. Описать все процедуры множествами.
2. Предполагая, что нет позиций альтернативного разветвления b1 и b2, определить какую нужно ввести кратность у функциональных ресурсов C1 и C2.

Пример 1:

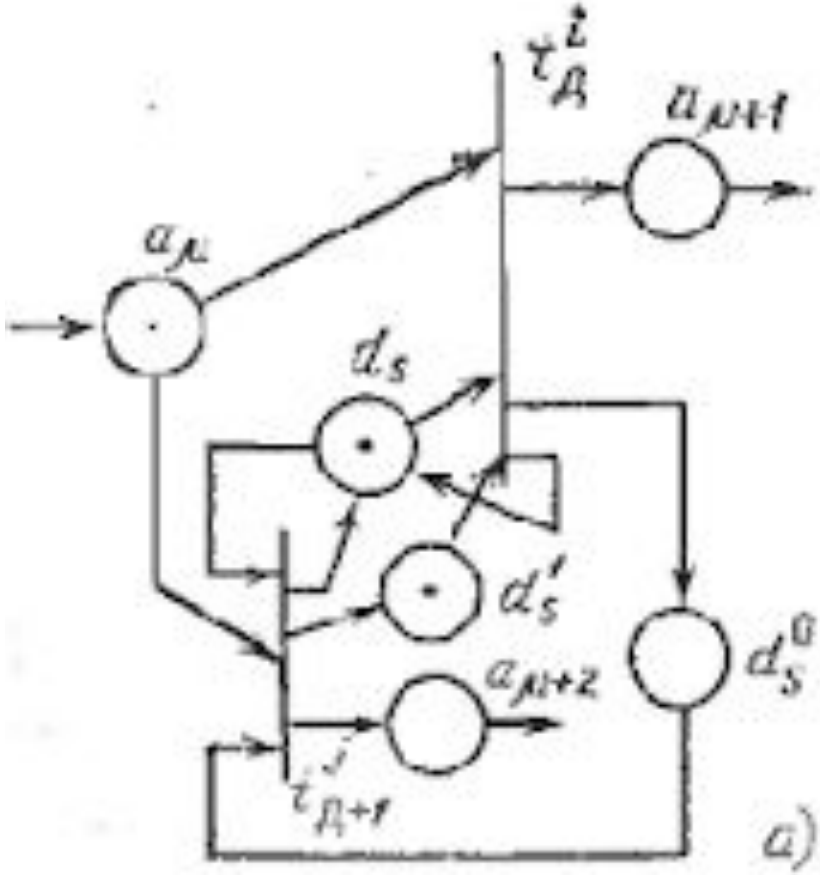

A_i зависит от ЛУ ($p_s \epsilon D_s$)

и изменяет его (p_s)

A_i ($\{p_s\}$, $\{\overline{p_s}\}$) и A_j ($\{\overline{p_s}\}$, $\{p_s\}$)

входные позиции для $t_д^i$ ($t_д^j$):

a_μ, d_s и d_s^1 (d_s и d_s^0)

выходные позиции для $t_д^i$ ($t_д^j$):

$a_{\mu+1}$($a_{\mu+2}$), d_s и d_s^0 (d_s и d_s^1)

Пример 2:

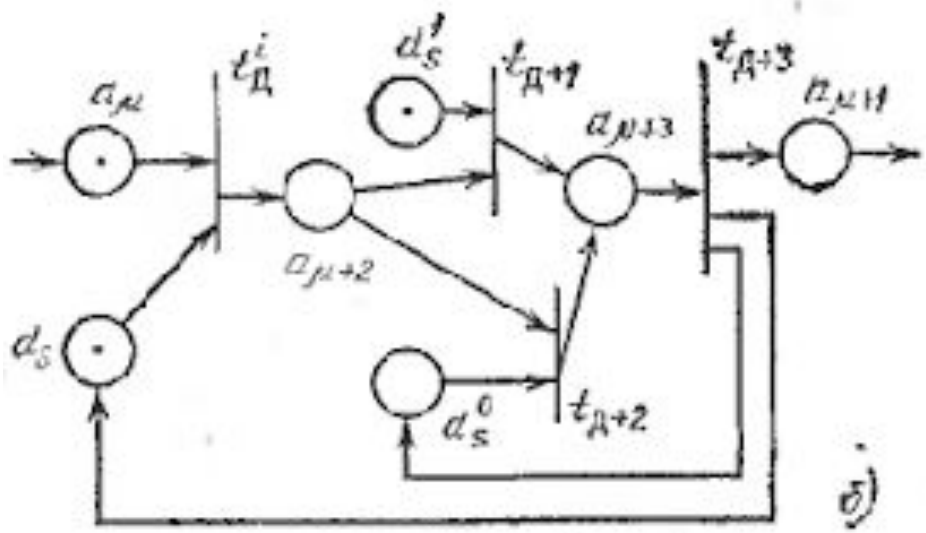

A_i не зависит от p_s, но меняет его.

входные позиции $t_д^i$:

a_μ, d_s

Т.к. p_s не проверяется в начале, то:

1. удаляется метка из d_s^0 (или d_s^1)
2. помещается метка в d_s^0 (или d_s^1)

если после A_i $p_s = 0$ (или 1)

Пример 3:

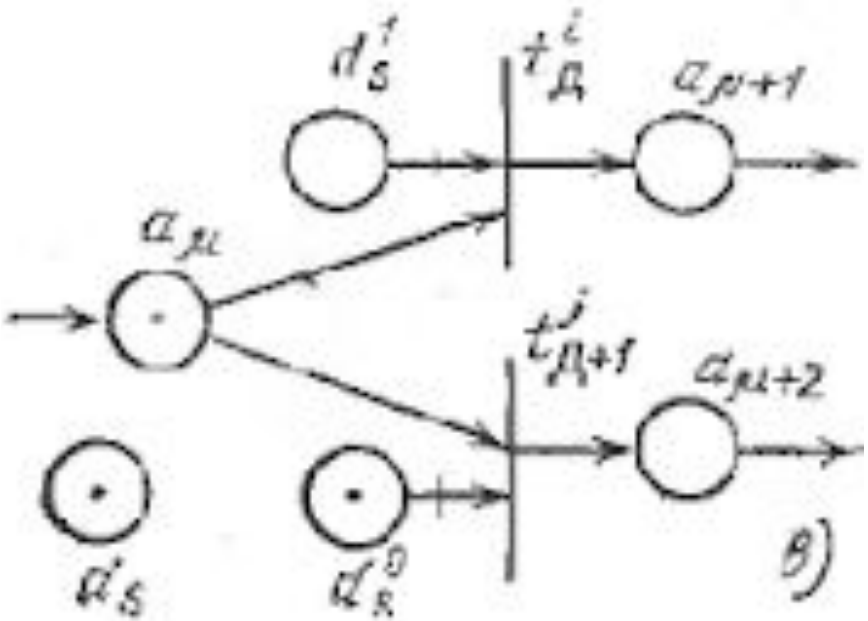

A_i зависит от p_s, но не меняет его.

↓

новый тип дуг – **неизменяющиеся**.

t_v с a_μ неизменяющейся дугой, то

в a_μ должна быть метка, но она **не удаляется**

Если A_i ($\{p_s\}$, $\{-\}$), то d_s^1 с $t_д^i$ неизменяющейся дугой

Если A_i ($\{p_s\}$, $\{-\}$), то d_s^0 с $t_д^j$ неизменяющейся дугой

d_s не используется