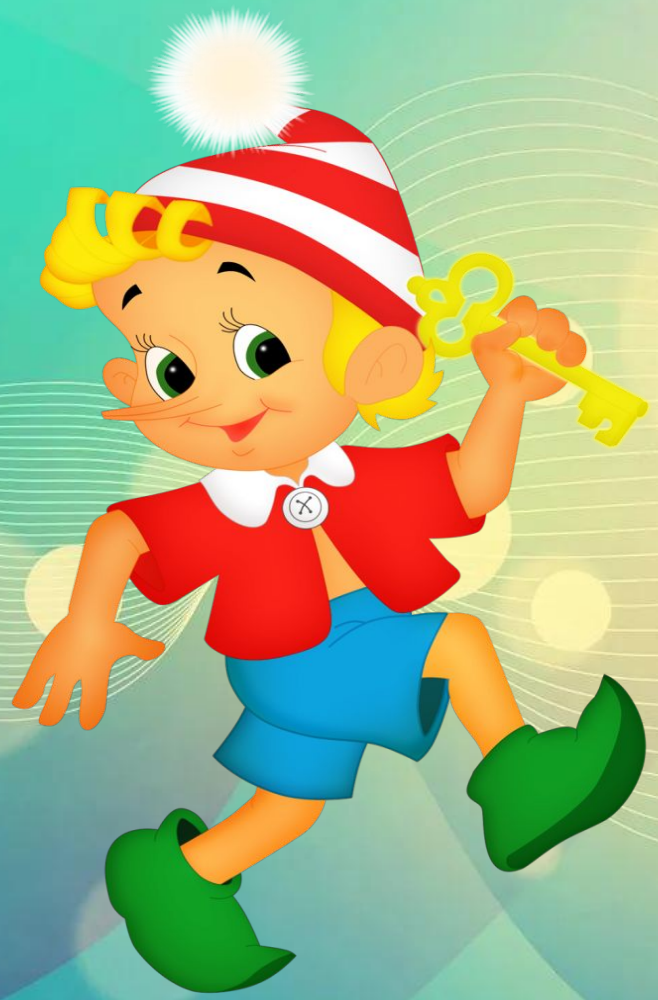

«Поможем Буратино!»
Цель: формировать мыслительные операции – сравнение; развивать логическое мышление, внимание, мелкую моторику.

Раздели шоколадки для близнецов

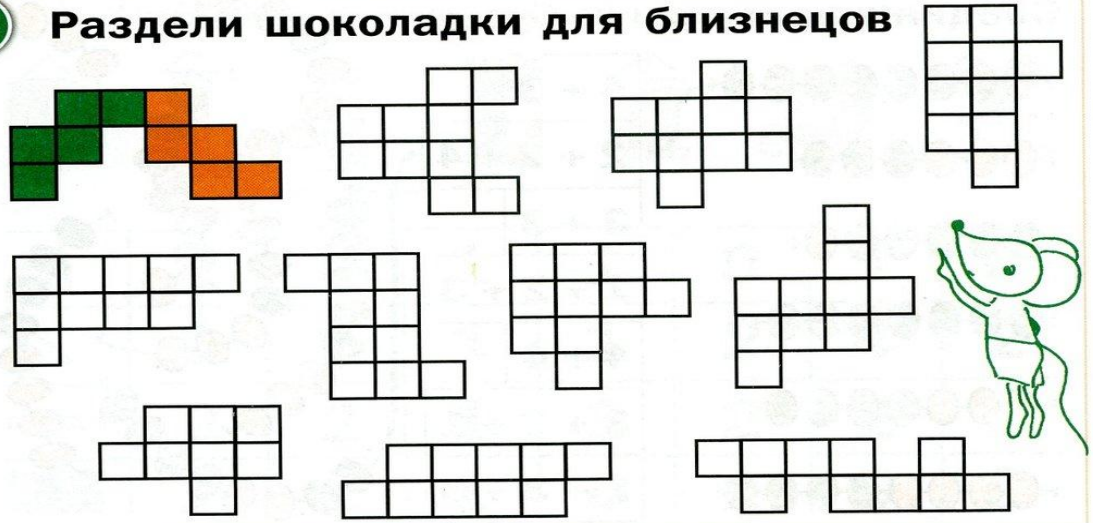

Сделай картинки одинаковыми

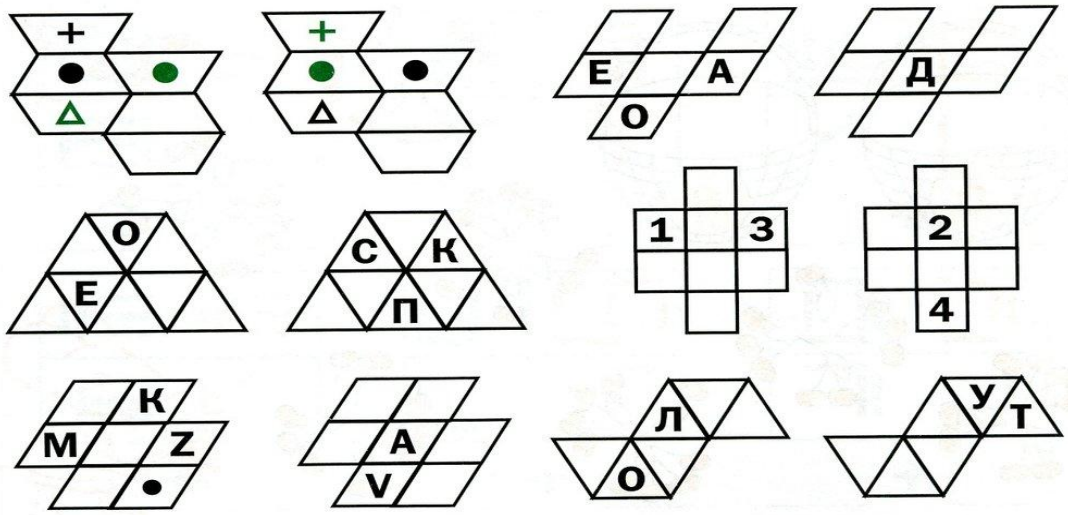

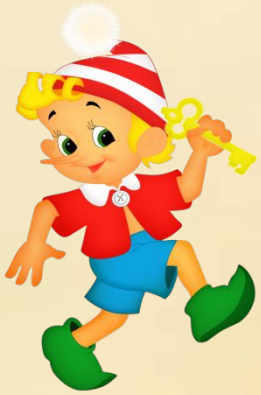

Заполни пропуски в таблицах

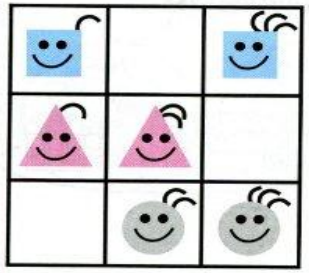

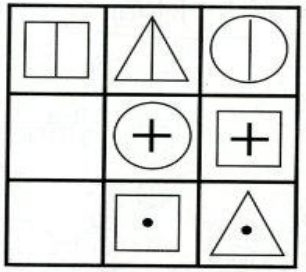

	А	
	К	М
К		А

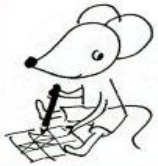

Аа

У Миши 4 машинки.
У Гоши 5 машинок.
У Вани меньше всех

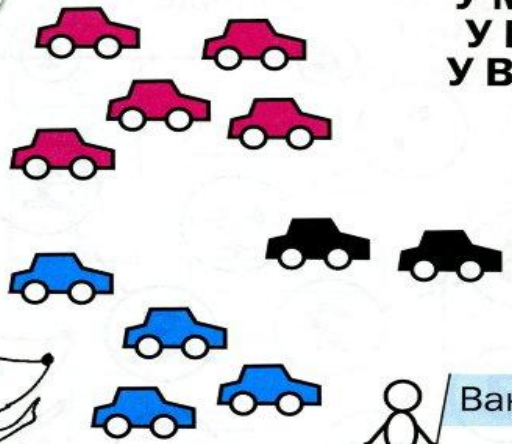

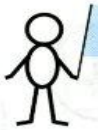

Миша

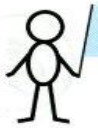

Гоша

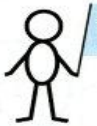

Ваня

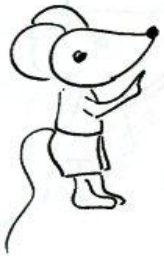

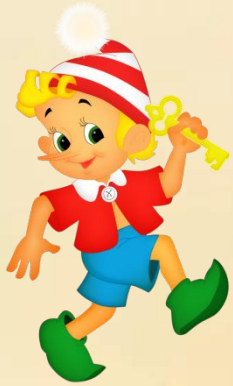

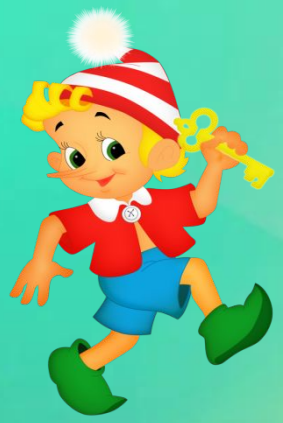

Где чьи машинки?

3

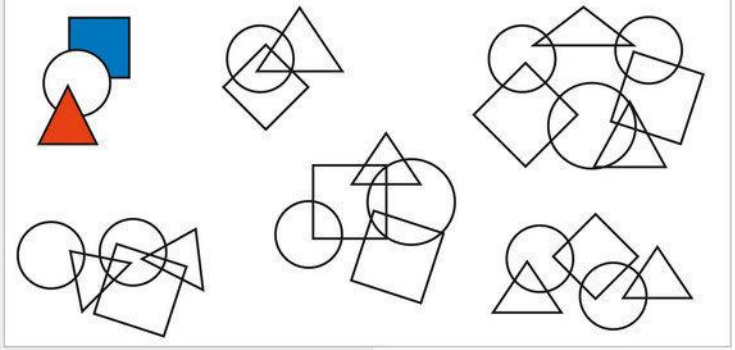

Закрась картинки так, чтобы круги лежали выше квадратов, но ниже треугольников

На каждой нитке 10 красных бусин и 10 синих. Сколько бусин спрятали?

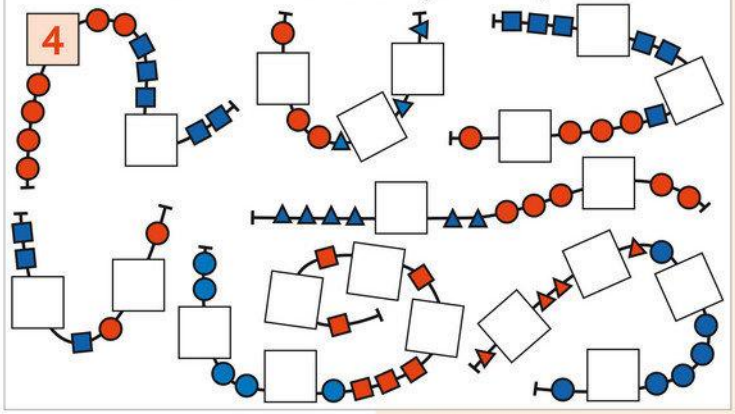

janemouse.ru

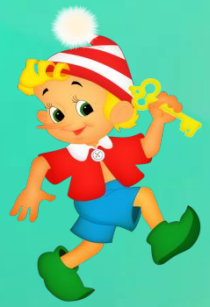

Сколько фигур нужно для башни?

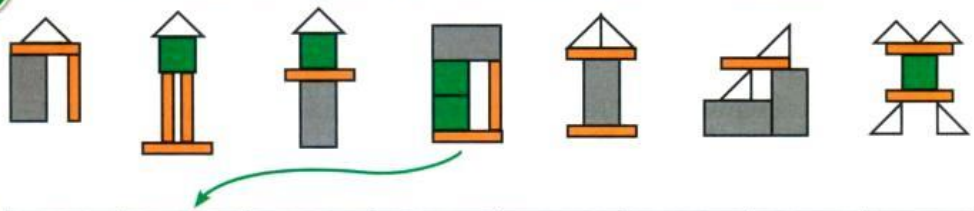

2	0	1	1	0	1	0
0	1	1	1	2	4	2
2	2	1	3	2	2	1
1	1	1	0	1	0	2

Сколько палочек убрали? Дорисуй их

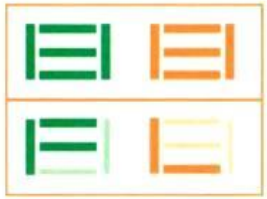

2 + 3

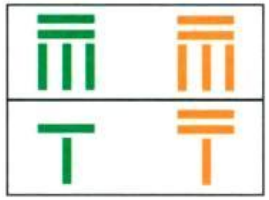

___ + ___

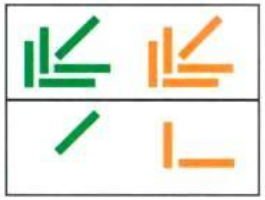

___ + ___

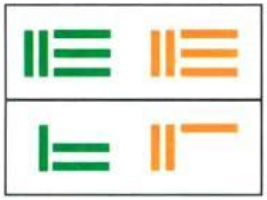

___ + ___

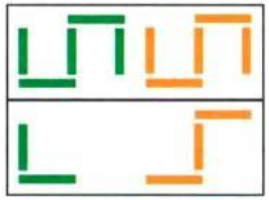

___ + ___

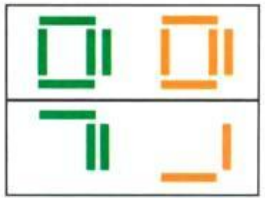

___ + ___

Сравни предметы

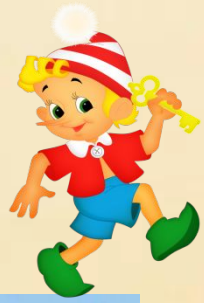

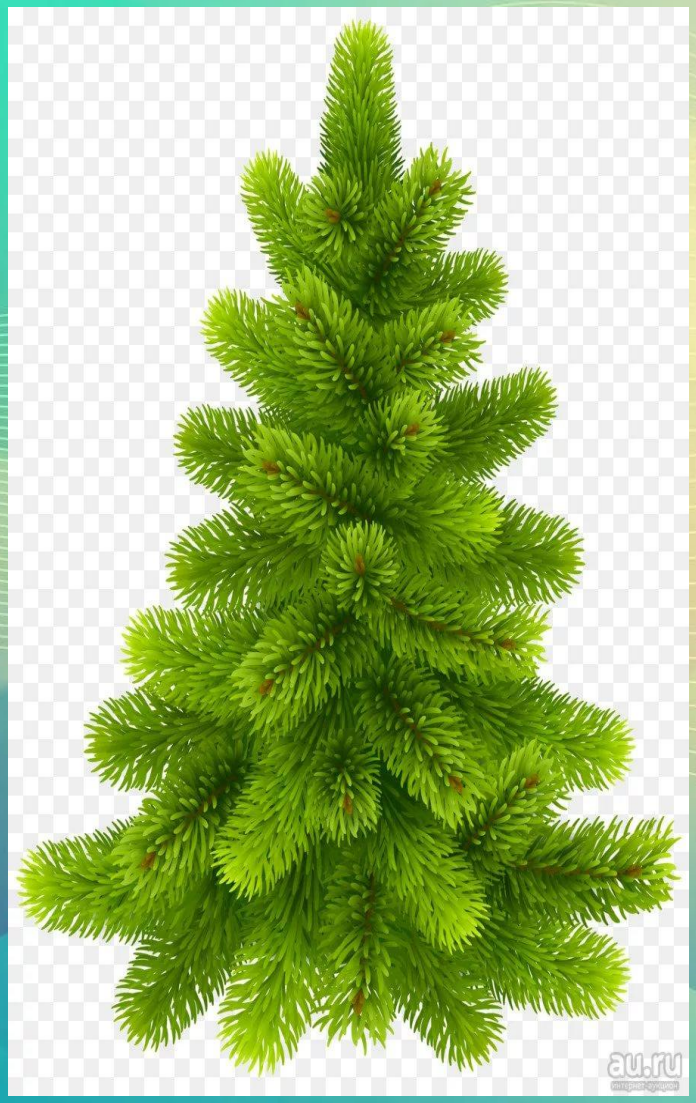

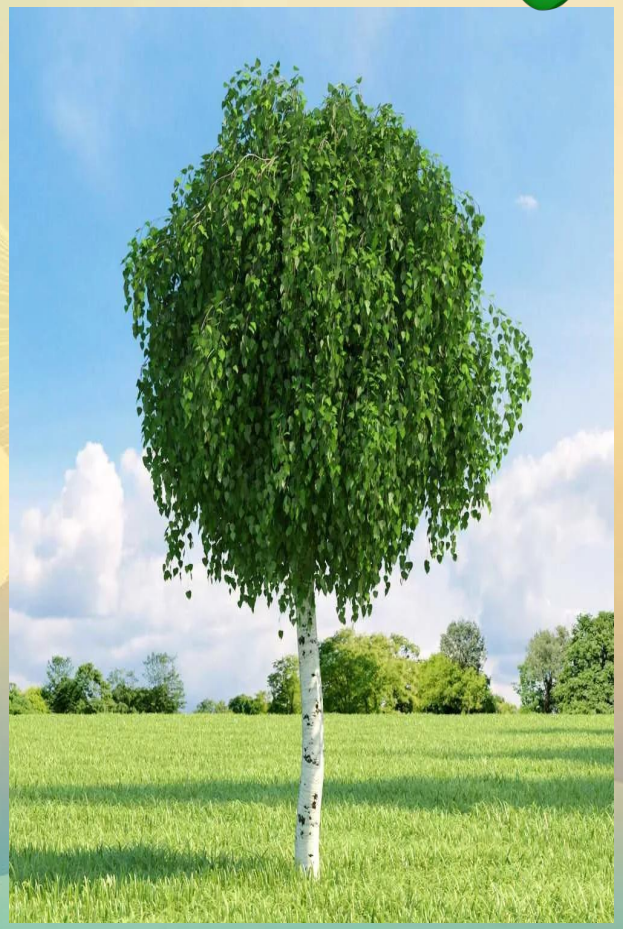

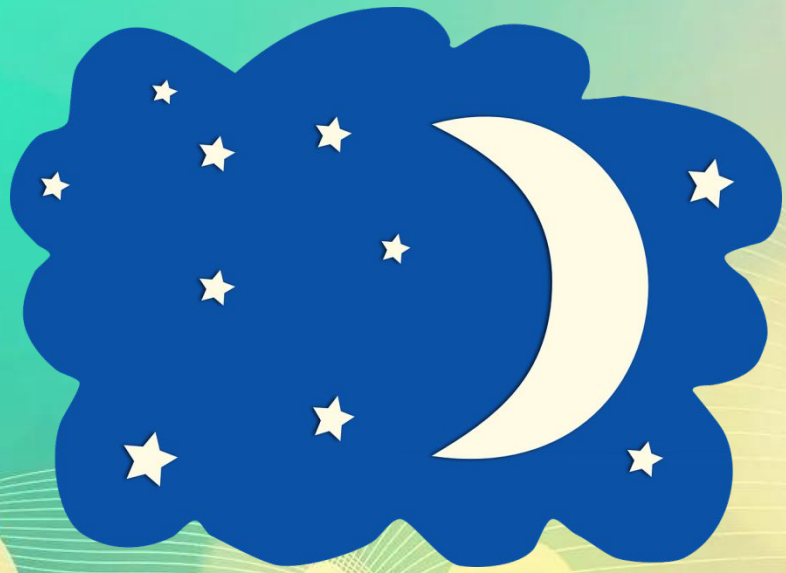

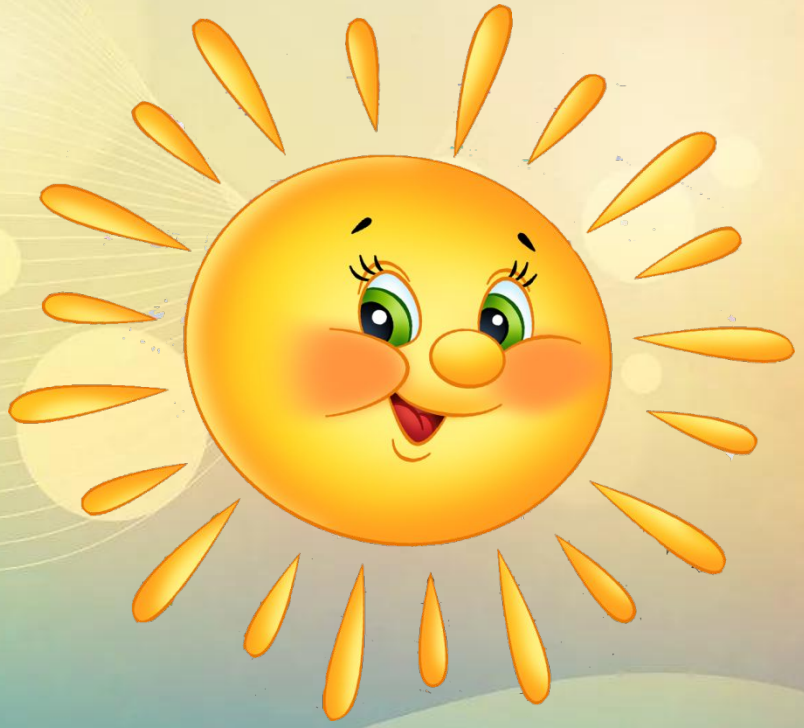

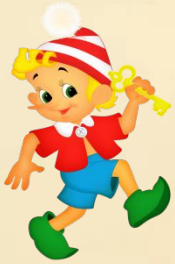

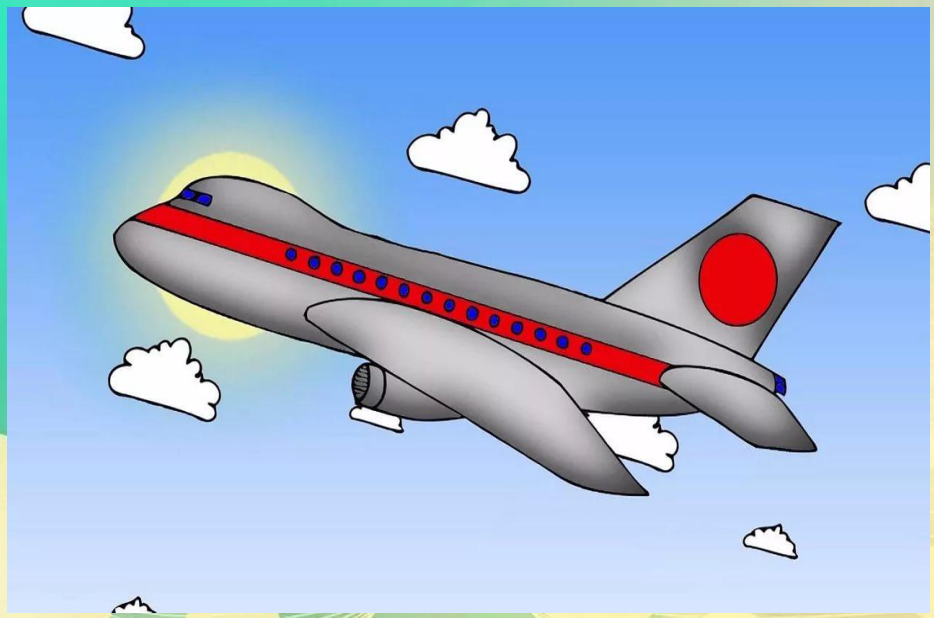

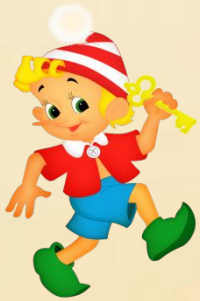

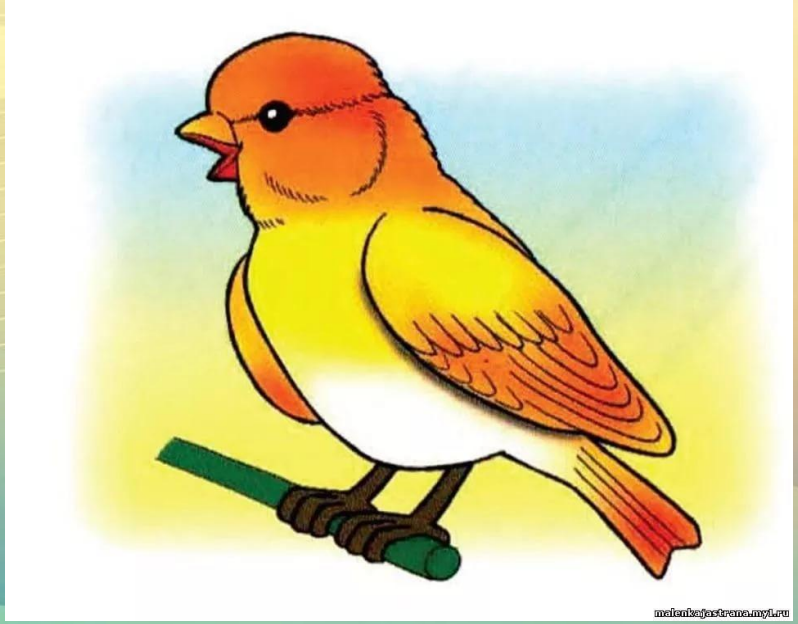
malenkajastrana.my1.ru

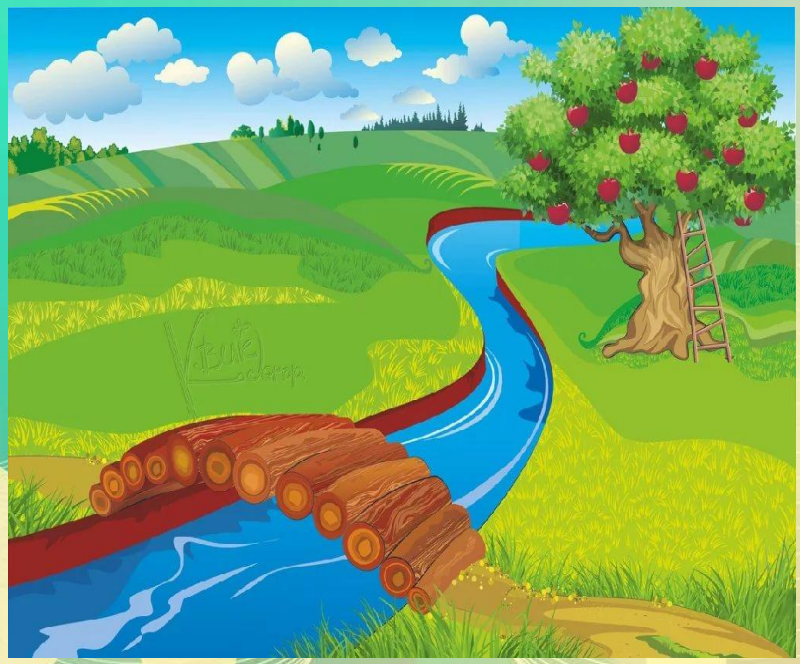

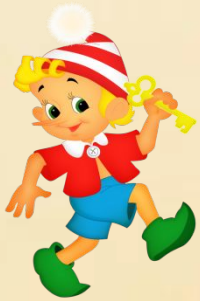

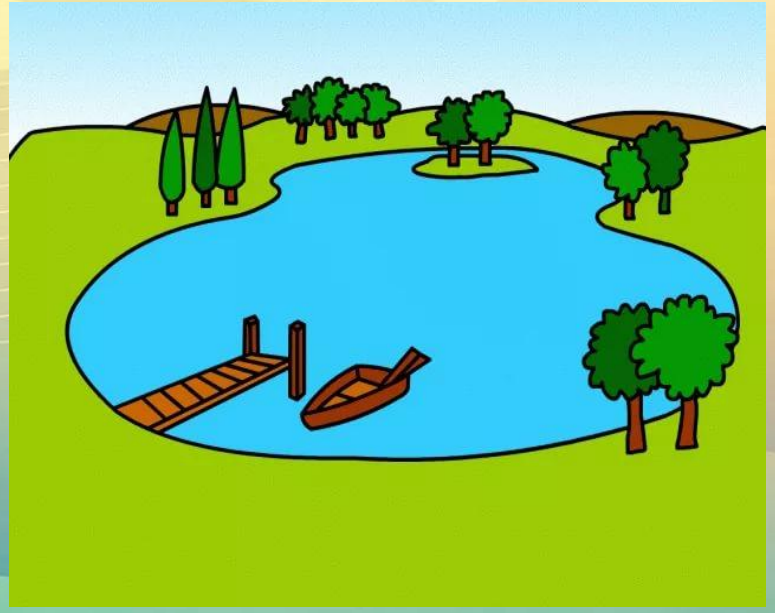

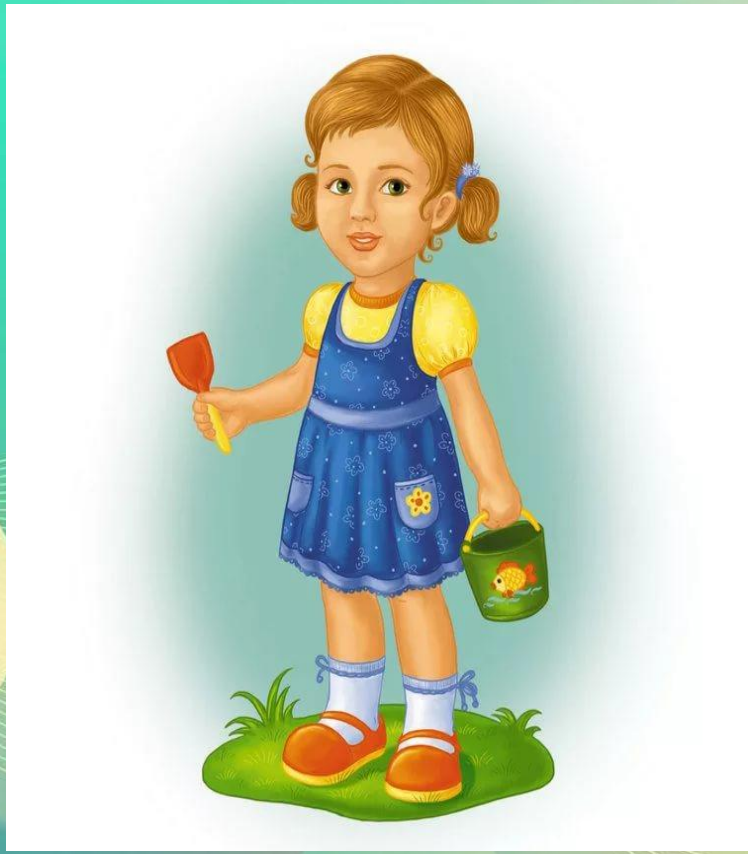

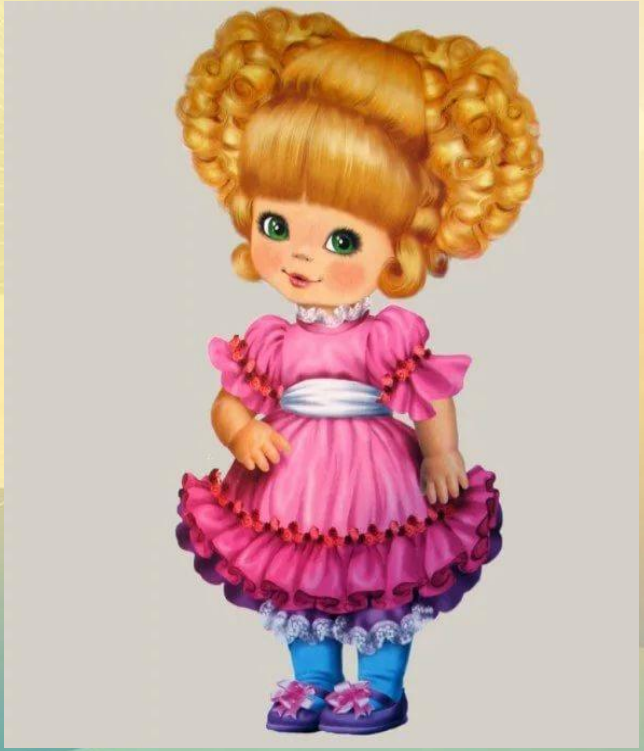

---Какую игрушку поставят на полку за пирамидкой (сохрани последовательность)

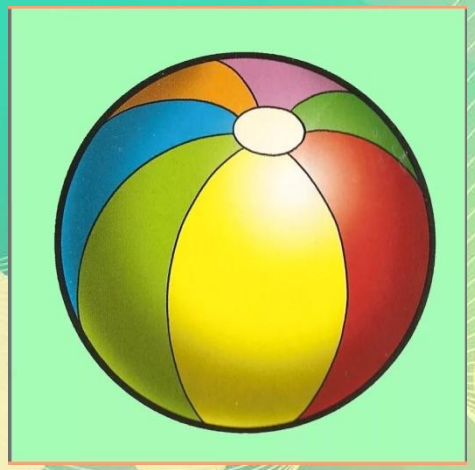

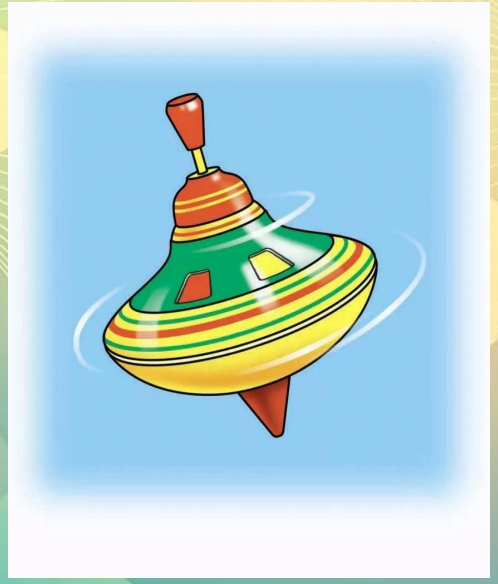

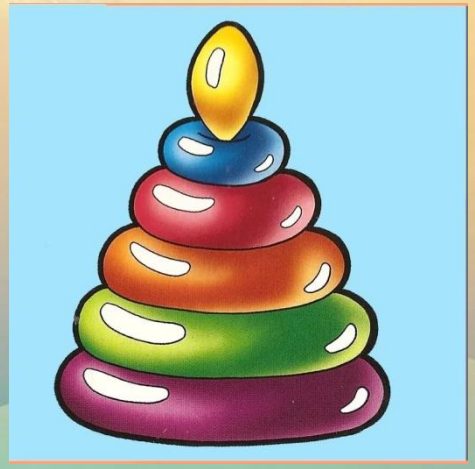

За листом поставим…

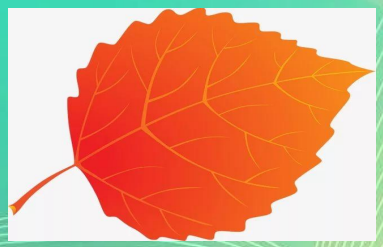

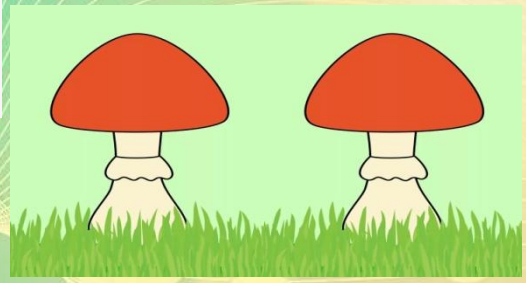

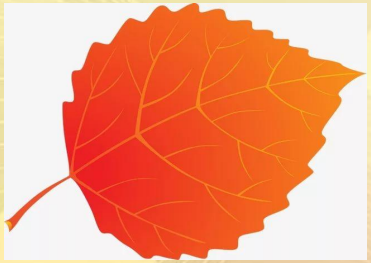

Маше- конфета, Саше – пирожное, Маше – конфета Саше…, Маше -……

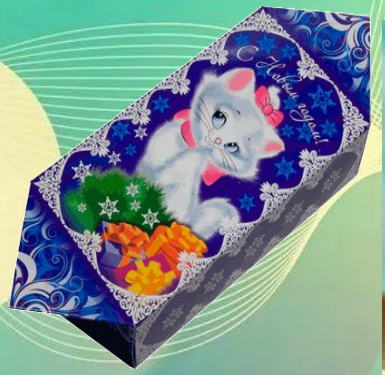

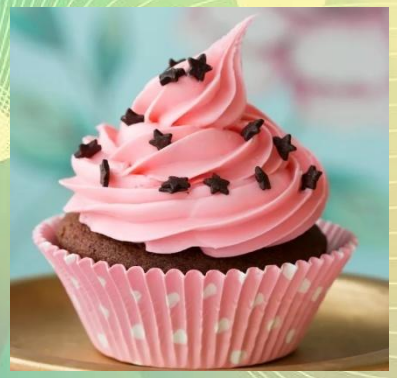

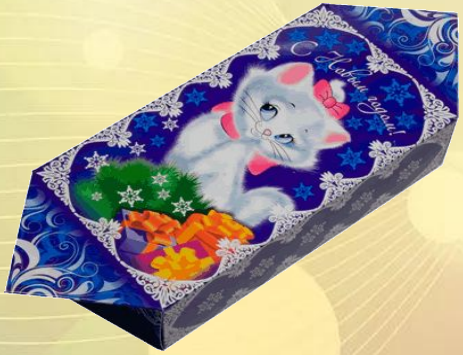

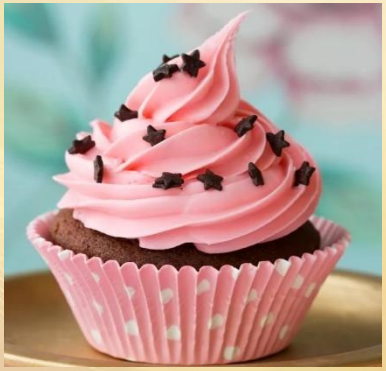

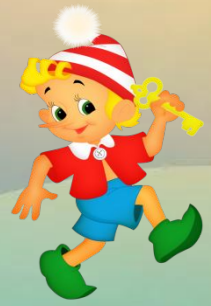

Гимнастика для глаз

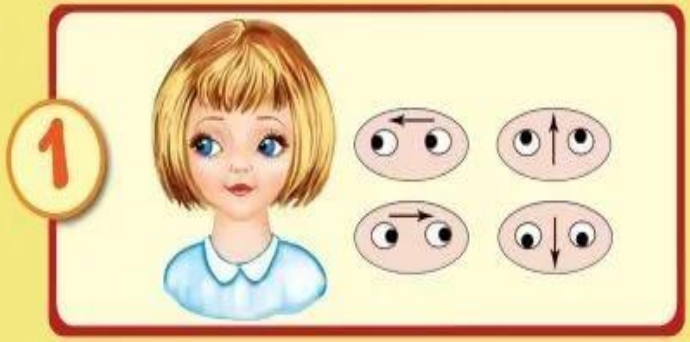

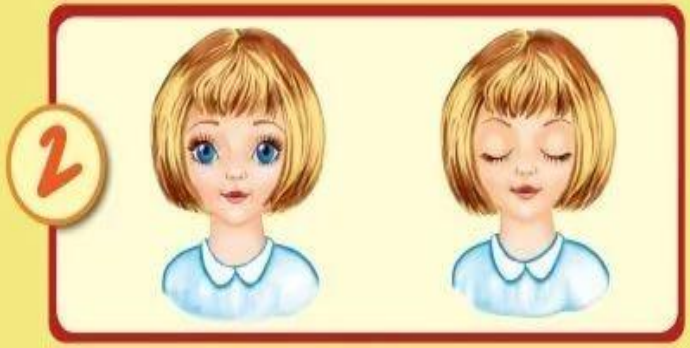

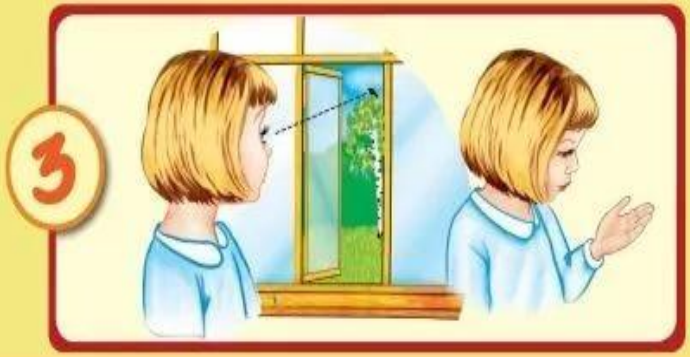

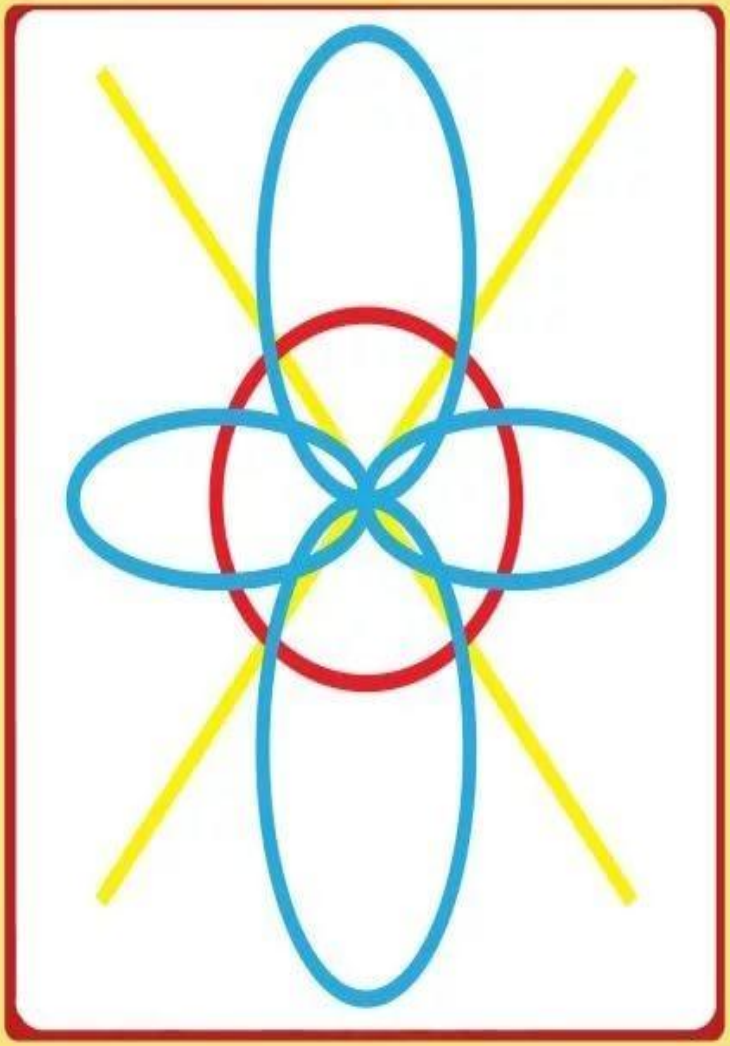

mezdurech.ucoz.ru

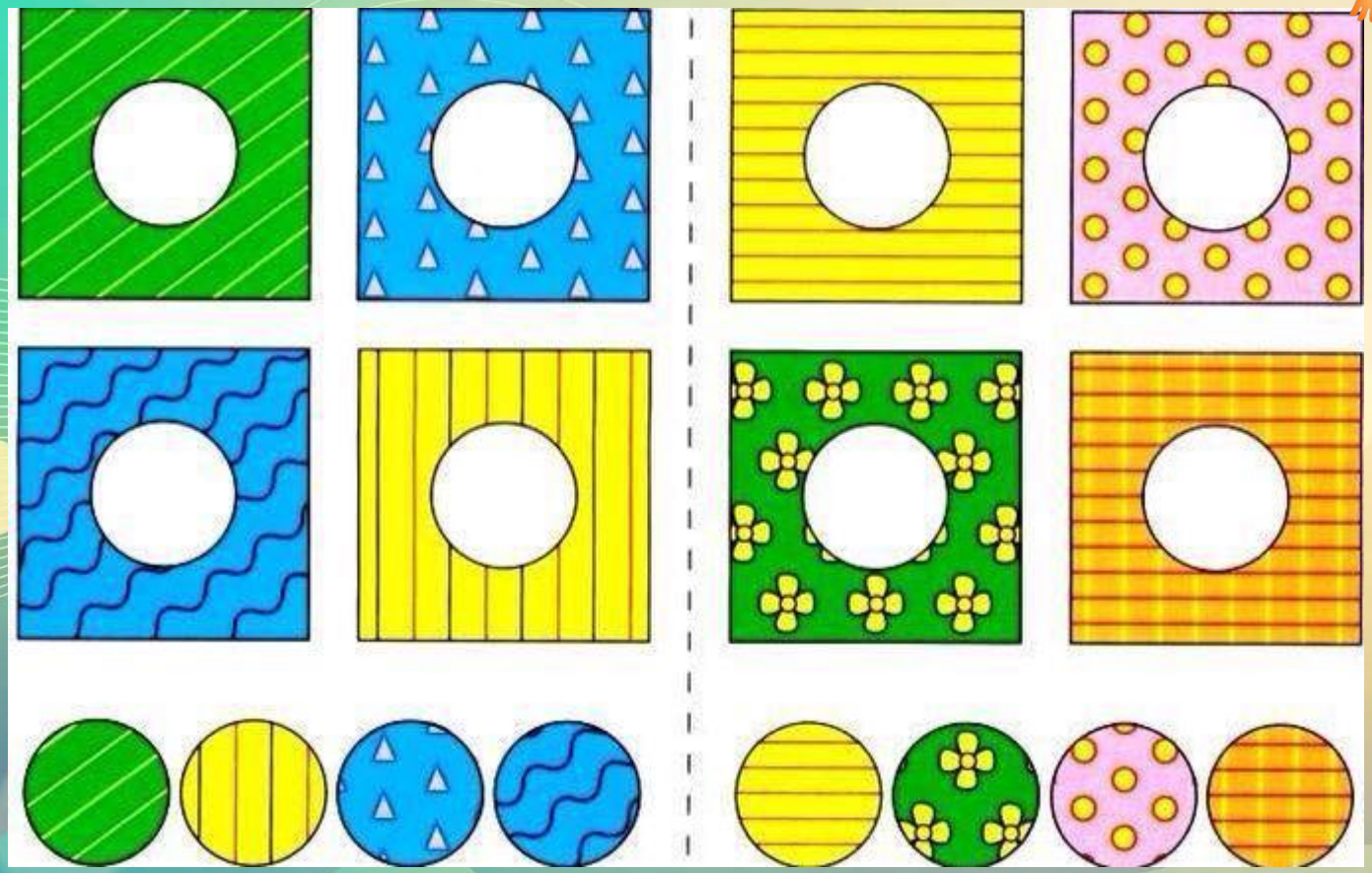

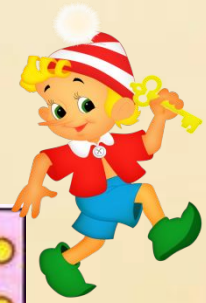

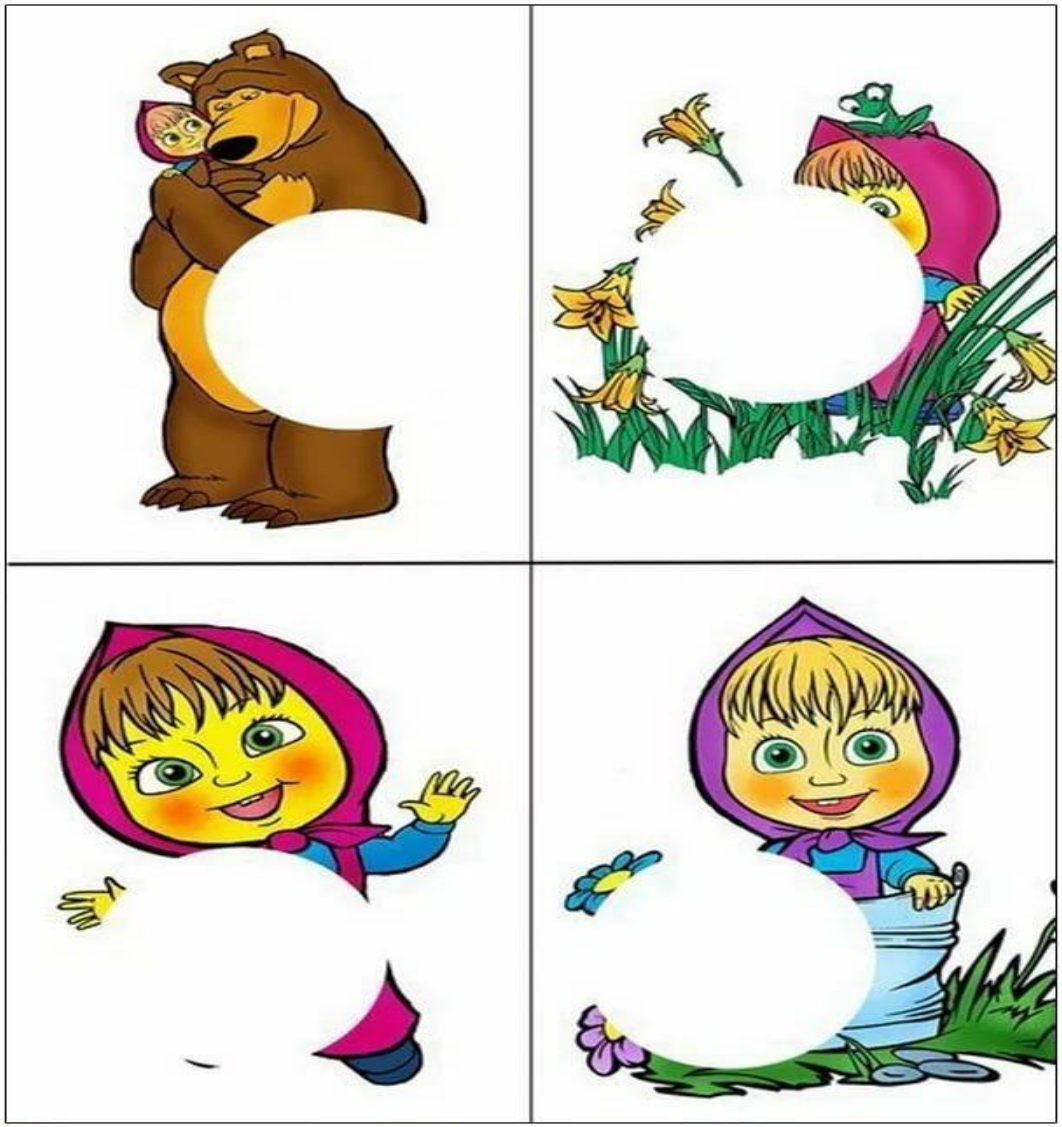

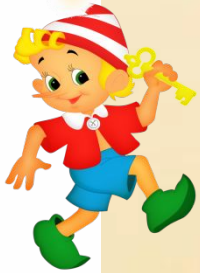

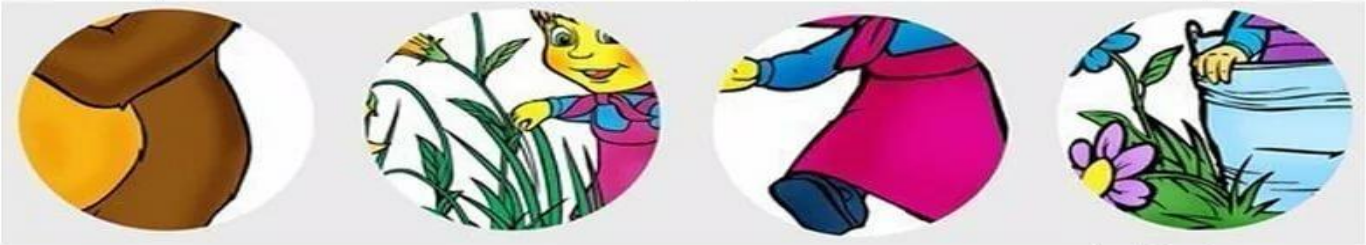

AaBaby.ru

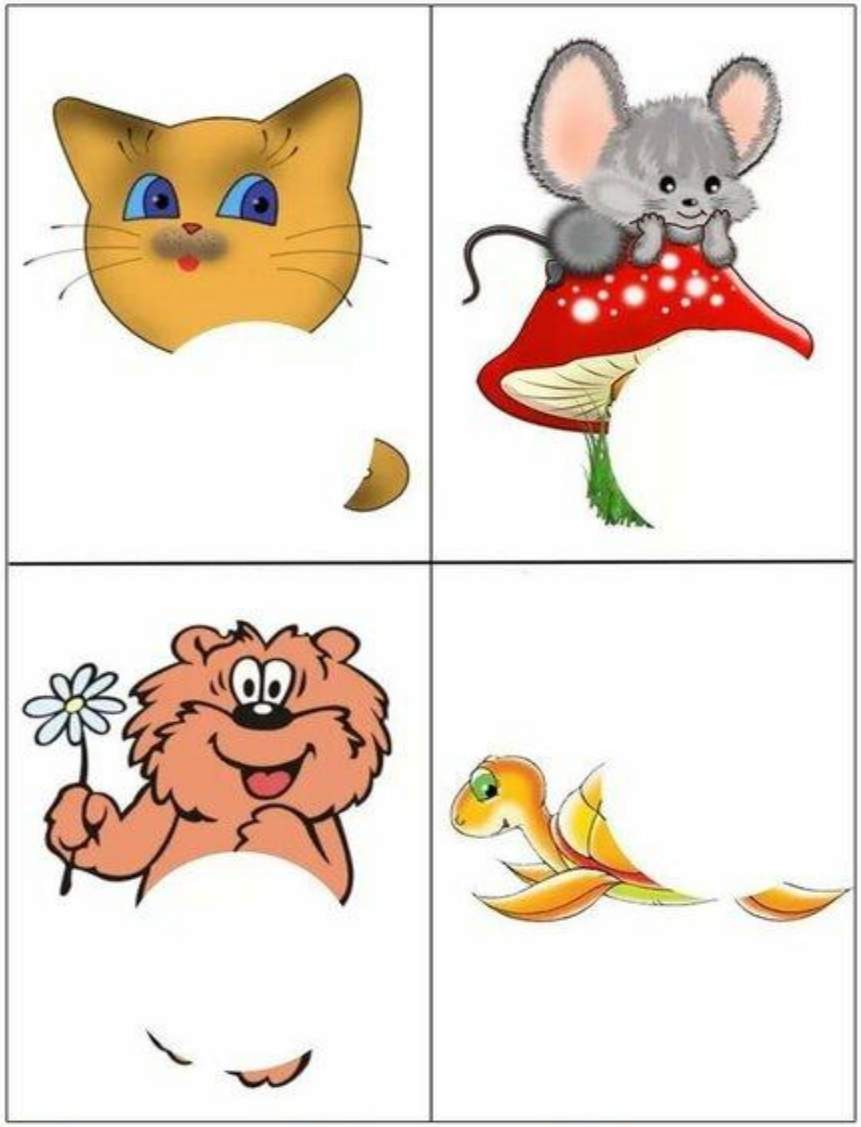

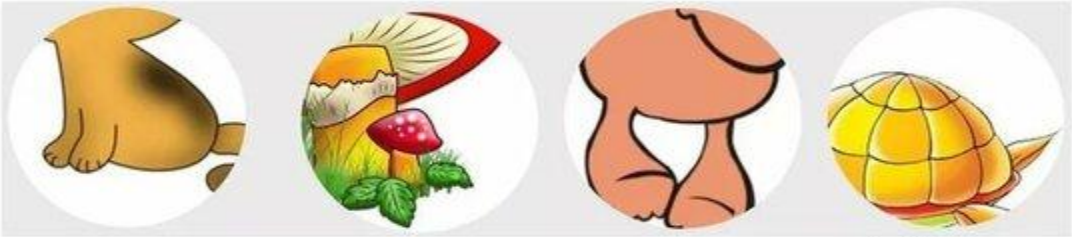

AaBaby.ru

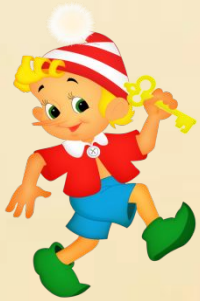

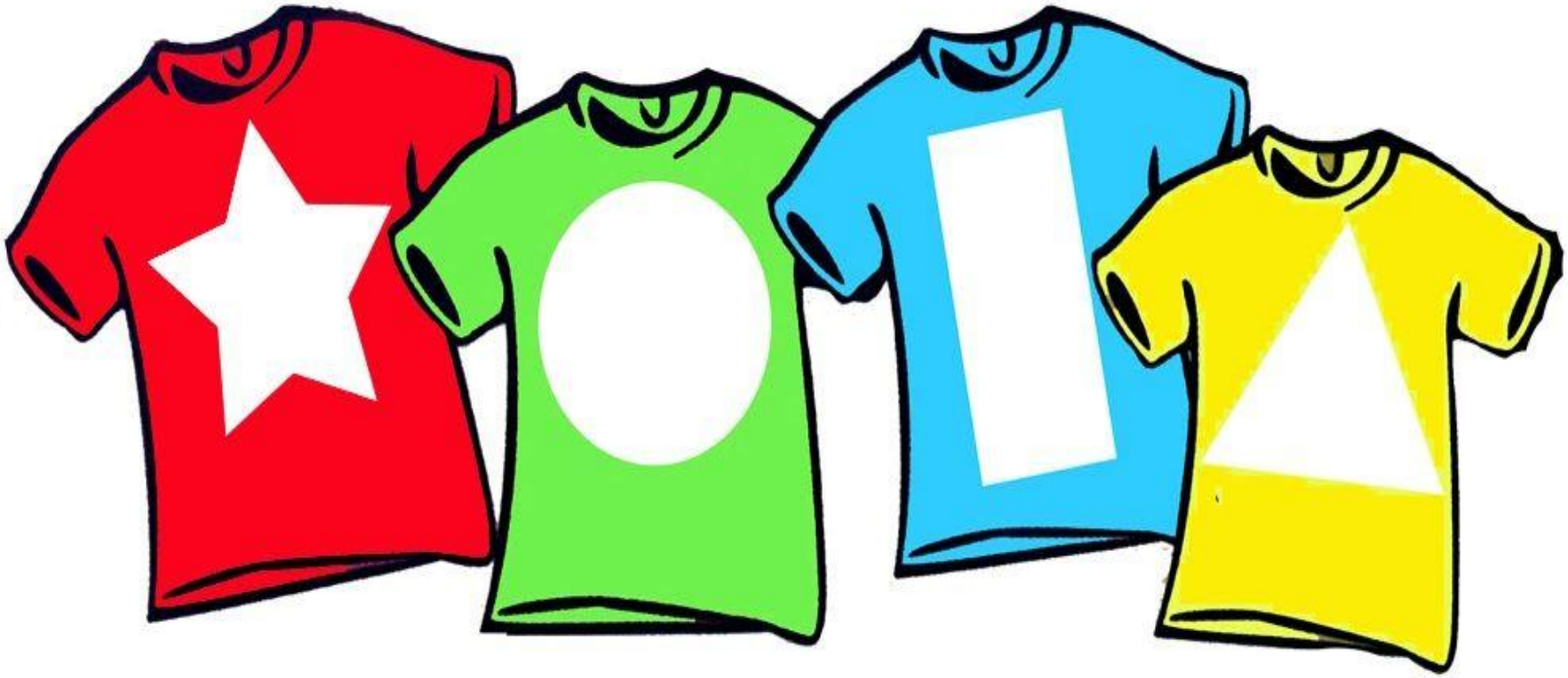

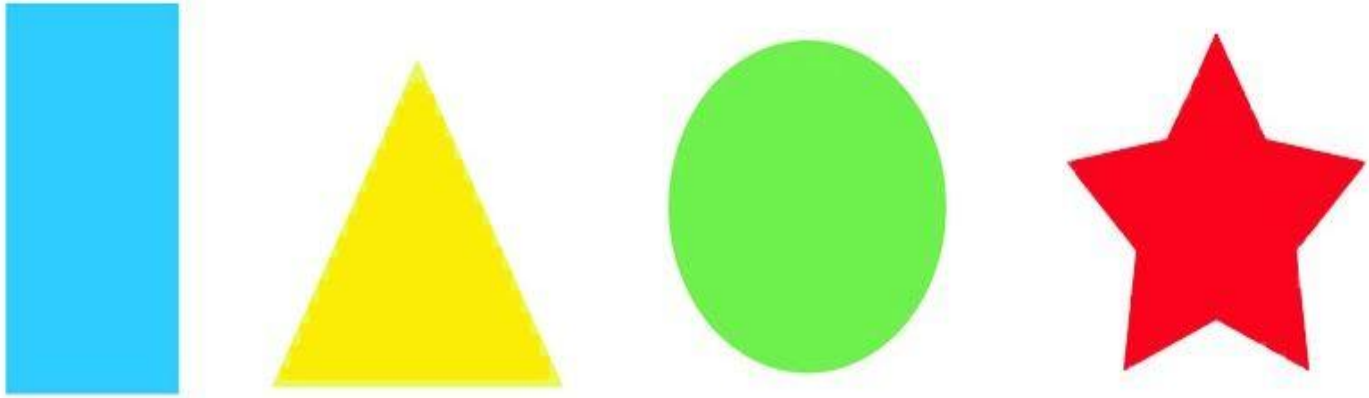

Пальчиковая гимнастика

Жили-были в домиках,
Маленькие гномики (сжимают и разжимают кулаки)
Токи, Пики, Лики, Чики, Мики (загибают пальцы, начиная с большого пальца)
1-2-3-4-5 – стали гномики играть (стучат пальцами по столу, имитируя игру на фортепиано)

PHOTOSHABLON.RU

Логическая задача

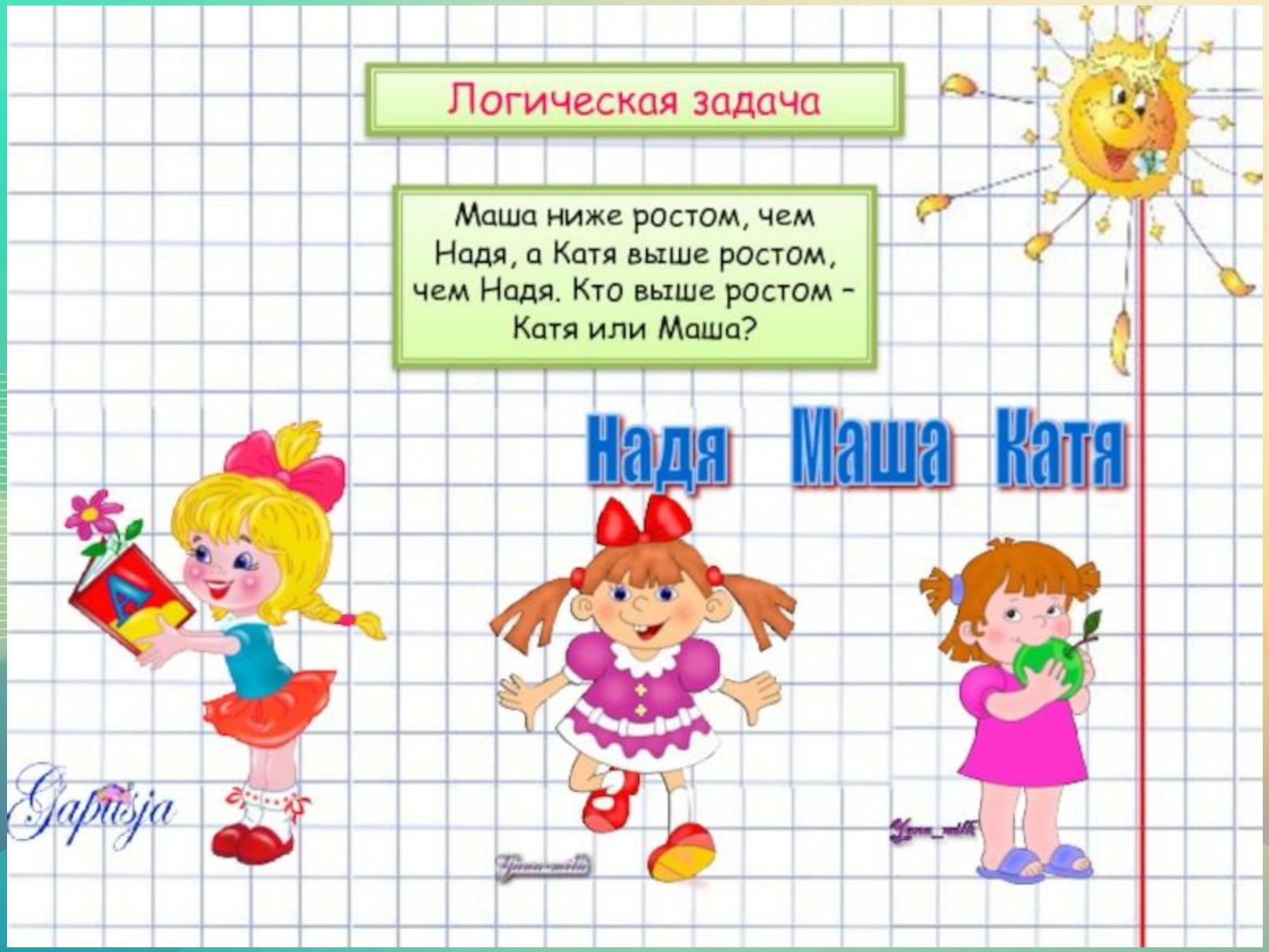

Маша ниже ростом, чем Надя, а Катя выше ростом, чем Надя. Кто выше ростом – Катя или Маша?

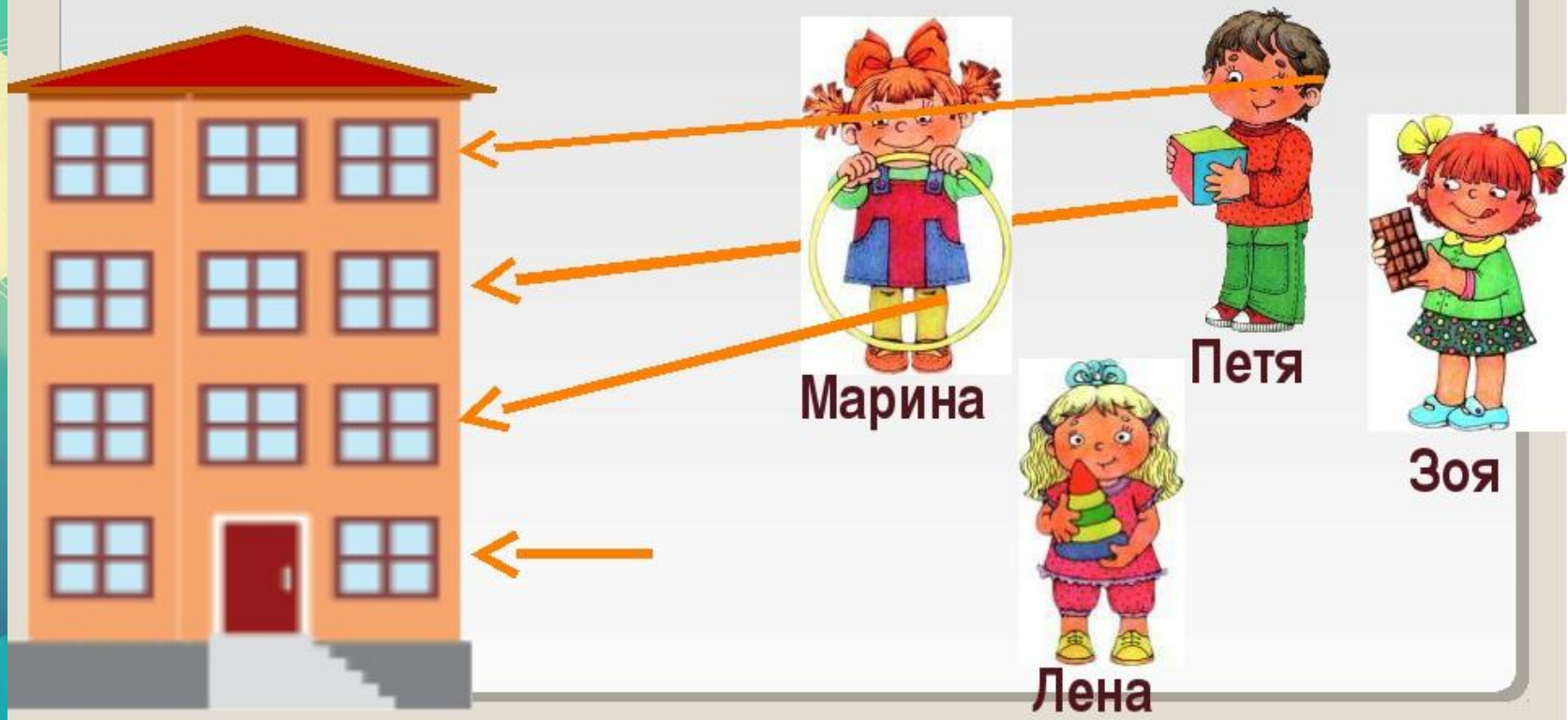

Слайд 8

Зоя живет выше Пети, но ниже Лены, а Марина живет ниже Пети. На каком этаже четырёхэтажного дома живёт каждый из них?

Задача в стихах

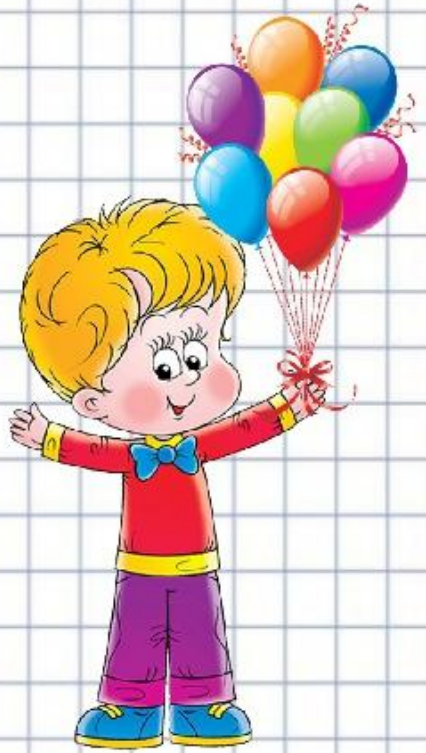

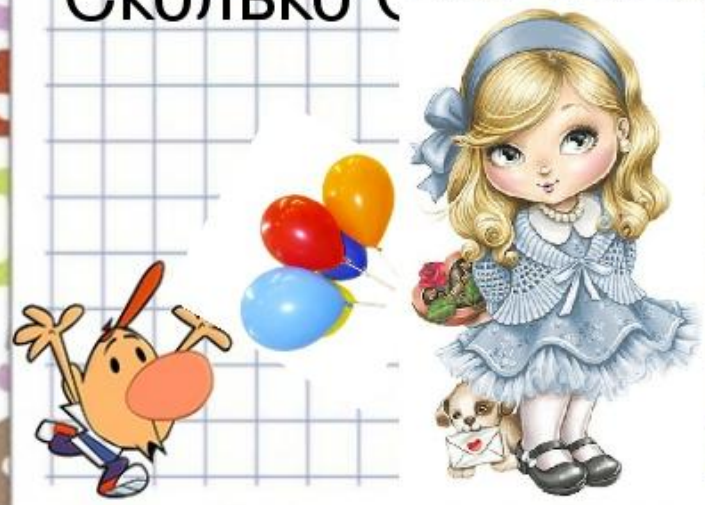

Восемь шариков у Коли,

А у Оли только пять.

Чтобы было, как у Коли,

Сколько Оле надо взять?

Молодцы!

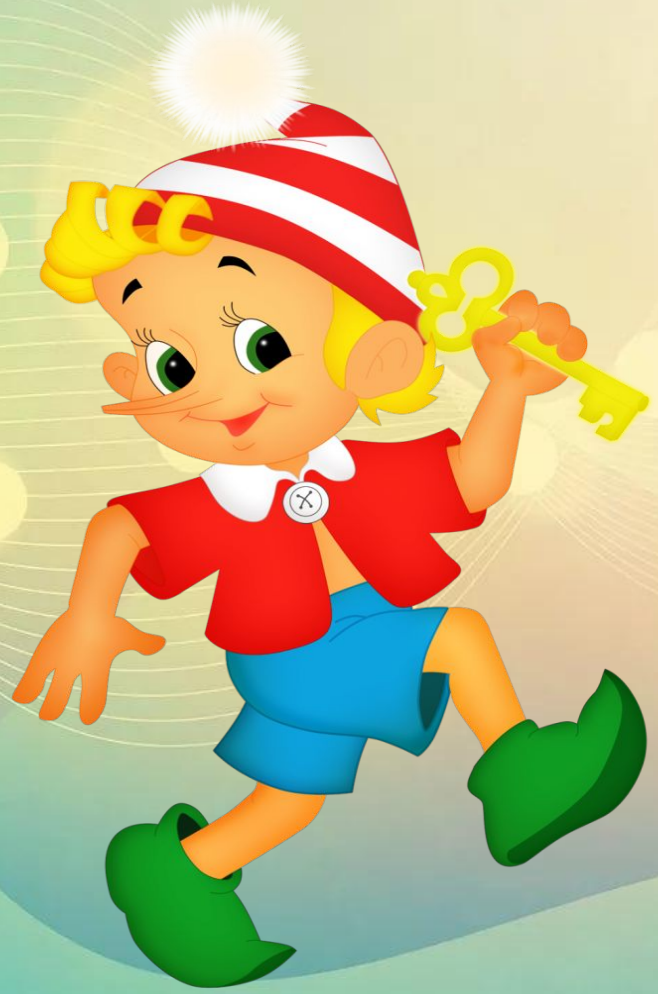