Закономерность

3 класс

5

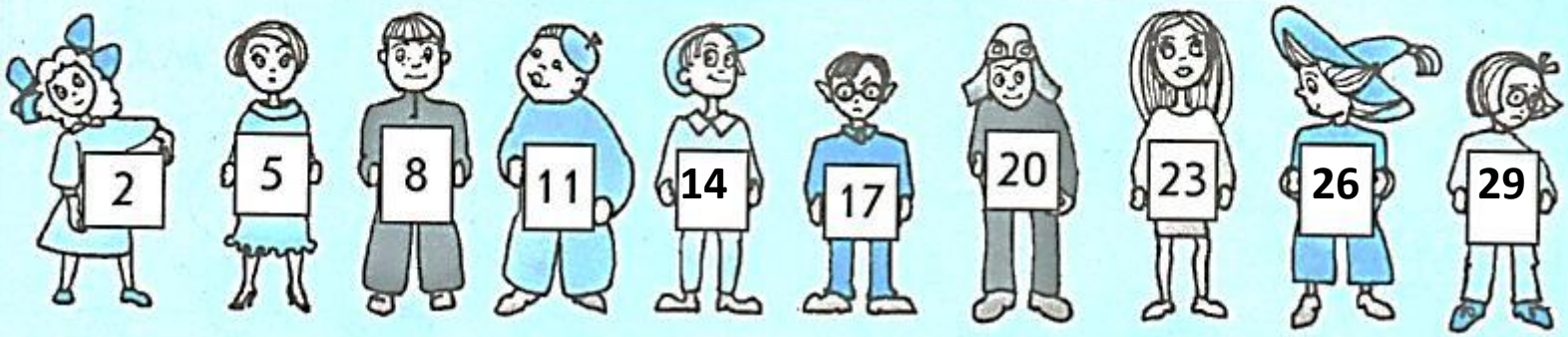

По какому правилу числа следуют друг за другом? Заполни пустые карточки.

6

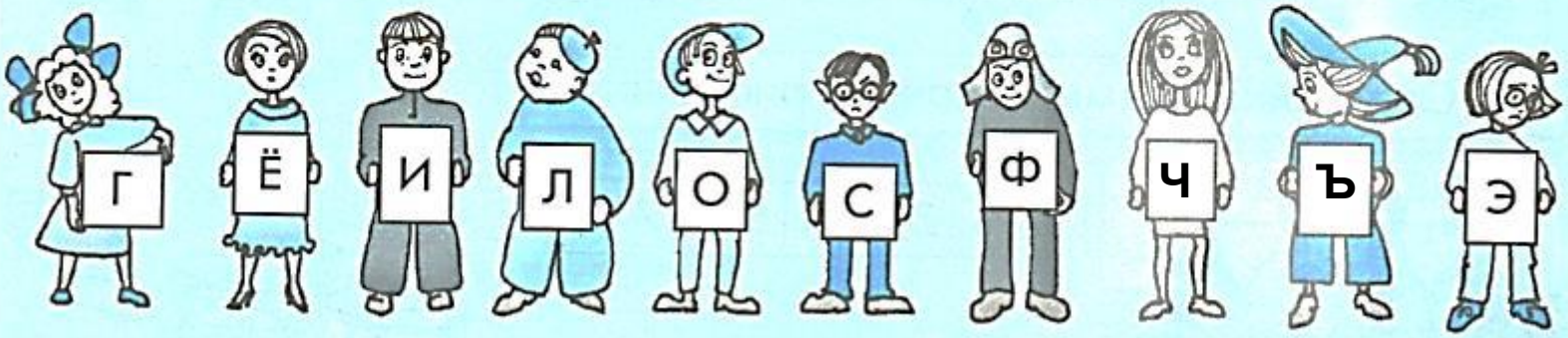

По какому правилу буквы следуют друг за другом? Заполни пустые карточки.

7

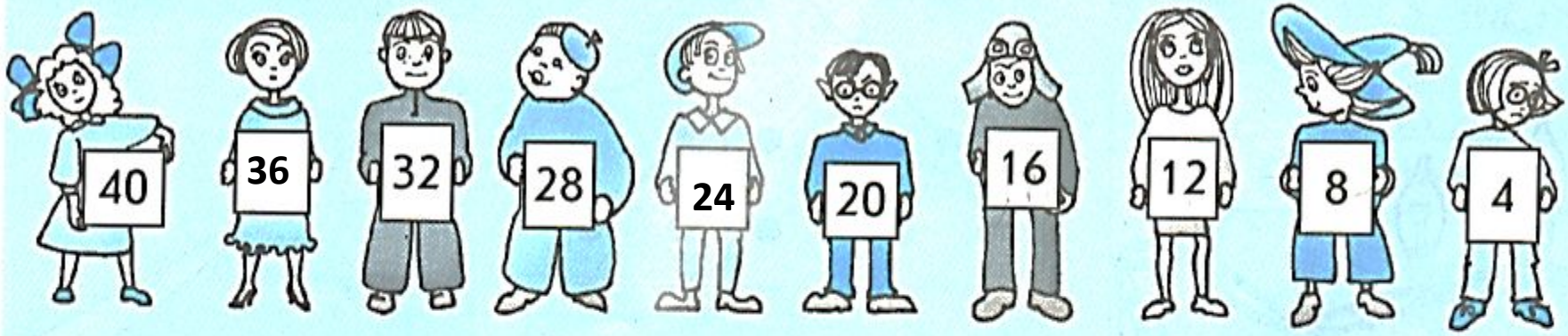

Впиши числа на пустых карточках.

8

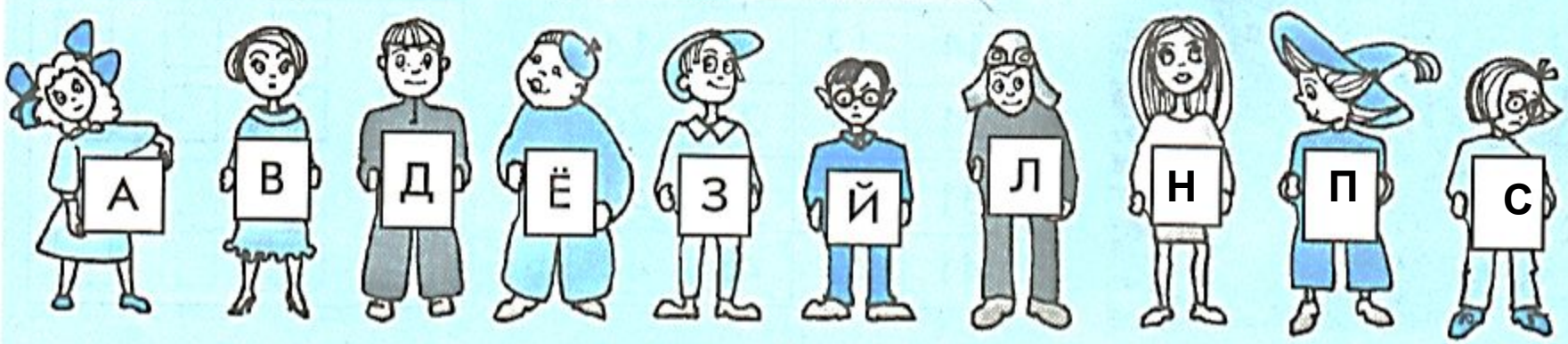

Впиши буквы на пустых карточках.

9

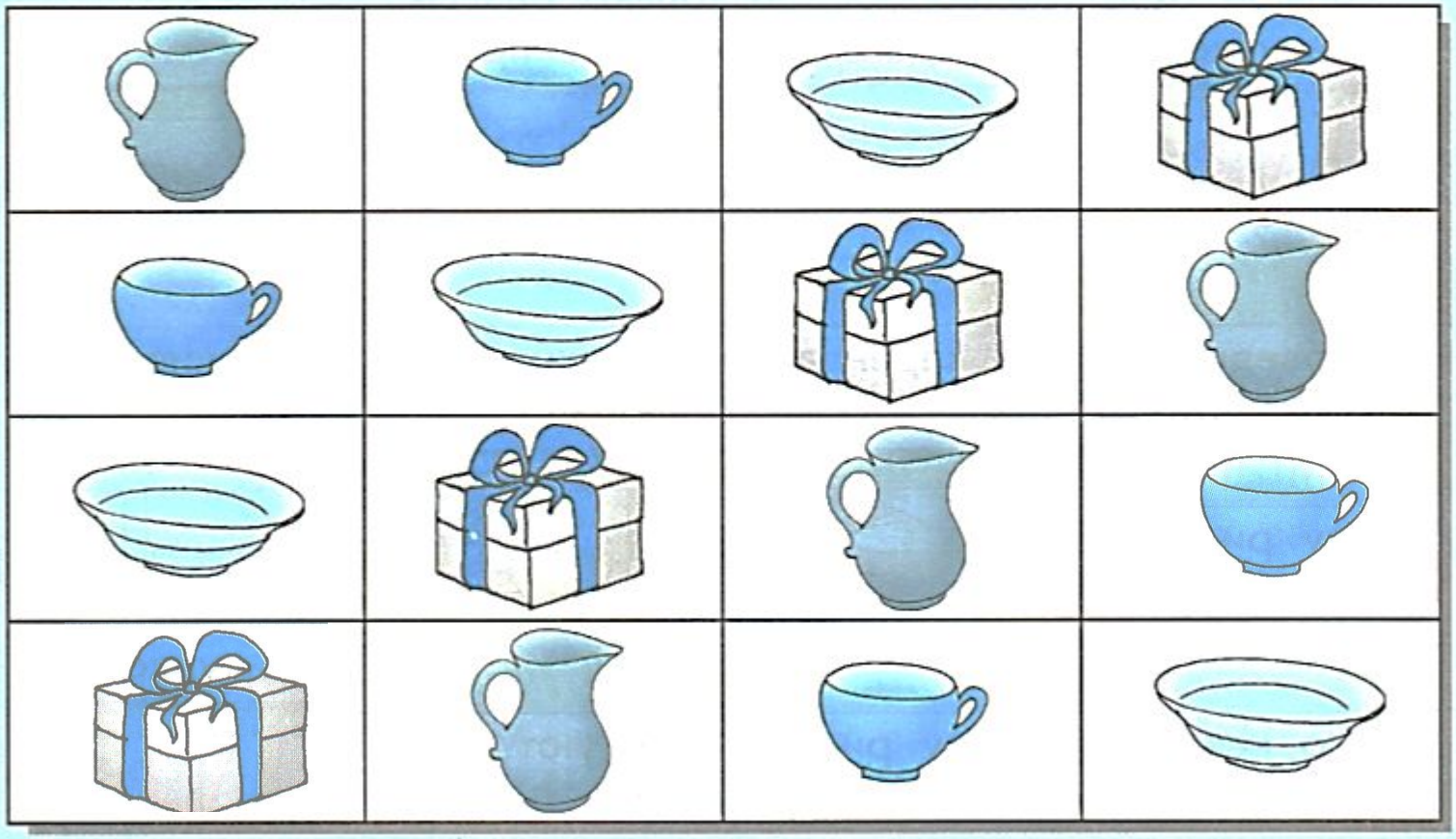

По какому правилу нарисованы предметы в таблице? Заполни пустые клетки.

10

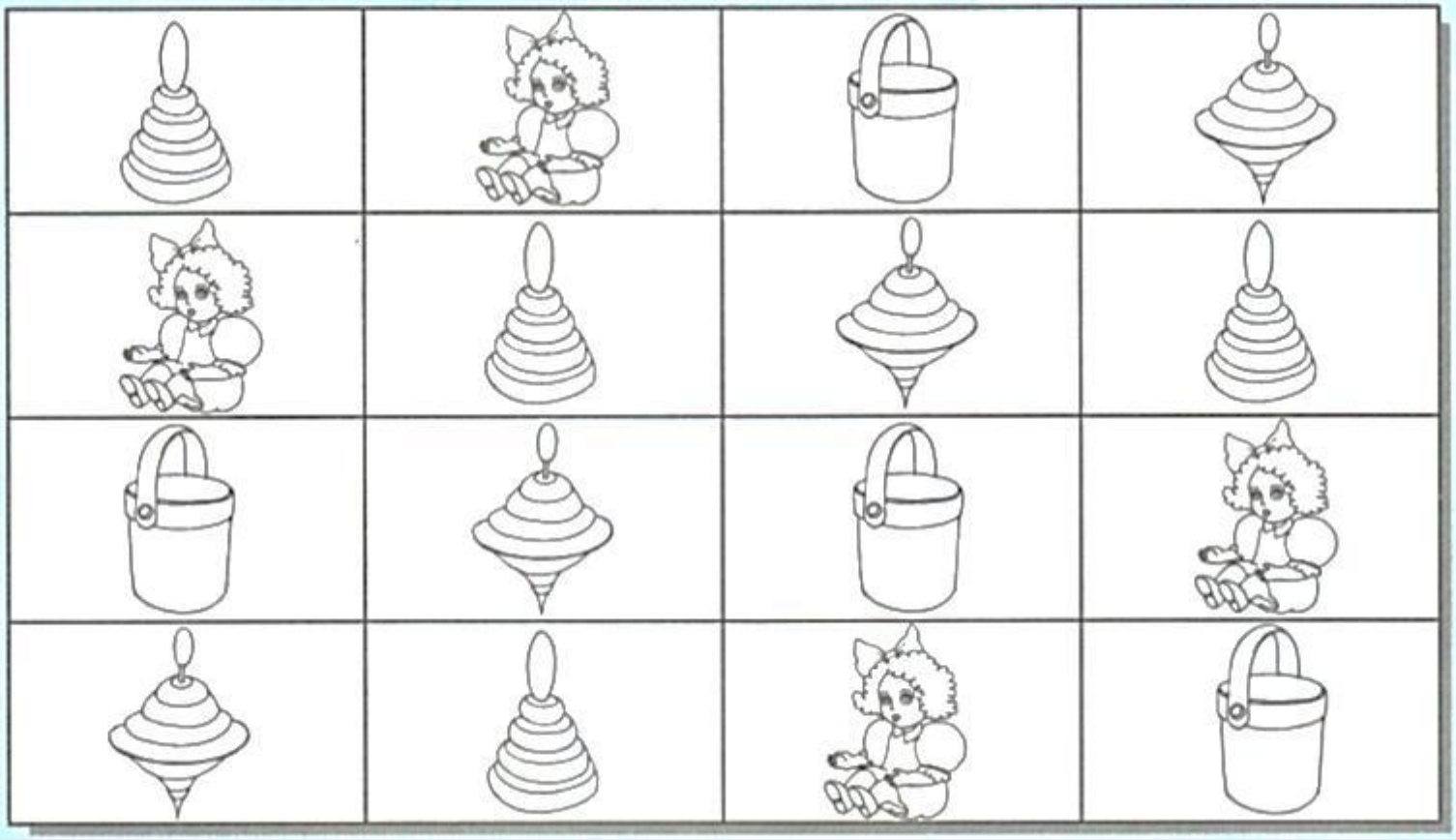

Раскрась предметы, которые нужно поменять местами, чтобы соблюдалось правило.

11

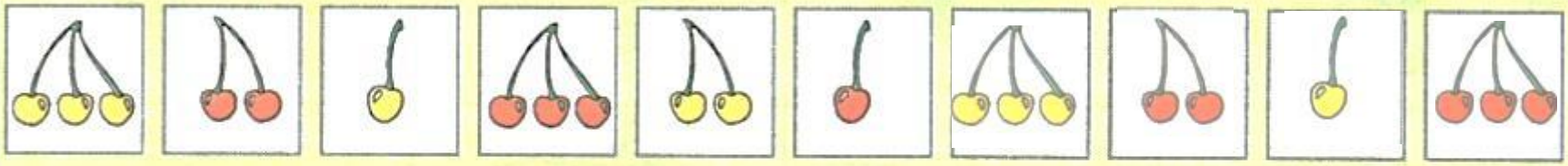

По какому правилу рисунки следуют друг за другом? Нарисуй ягоды в пустых клетках.
Впиши ответ на вопрос: «Сколько разных рисунков можно сделать по этому правилу?». 6

12

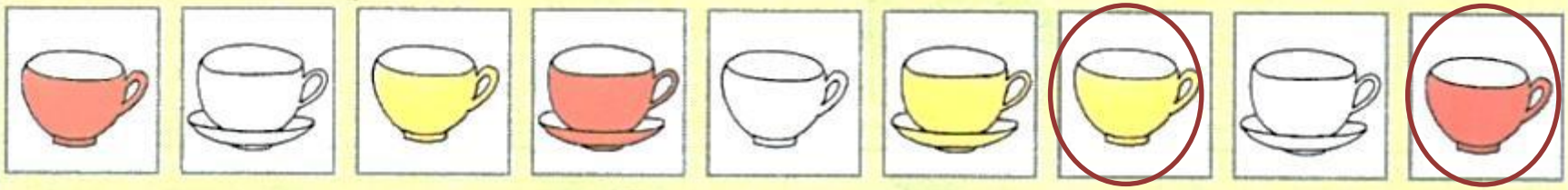

Обведи цветным карандашом клетки, которые нужно поменять местами, чтобы соблюдалось правило.

14

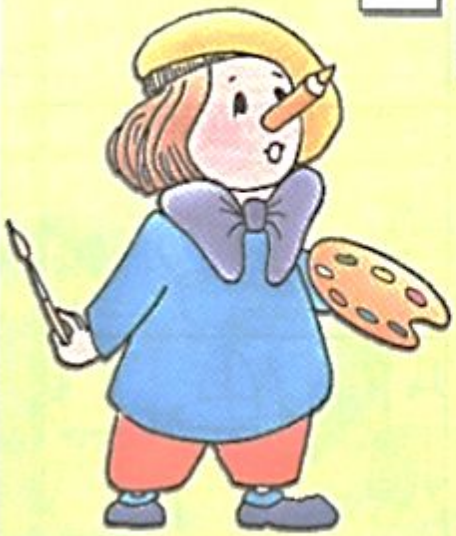

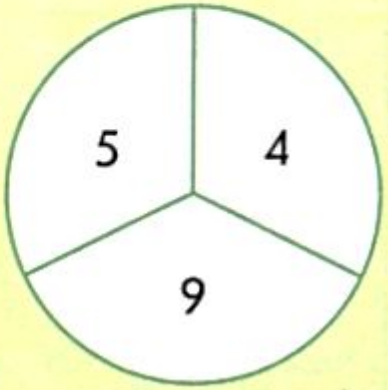

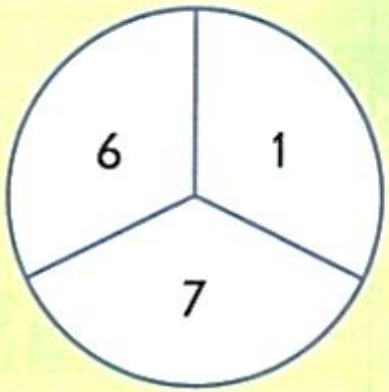

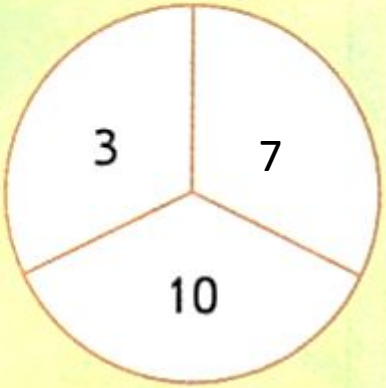

По какому правилу записаны числа?
Впиши пропущенное число.

16 По какому правилу следуют друг за другом слова? Придумай и впиши правильную рифму.

АПЕЛЬСИН
ОГУРЕЦ

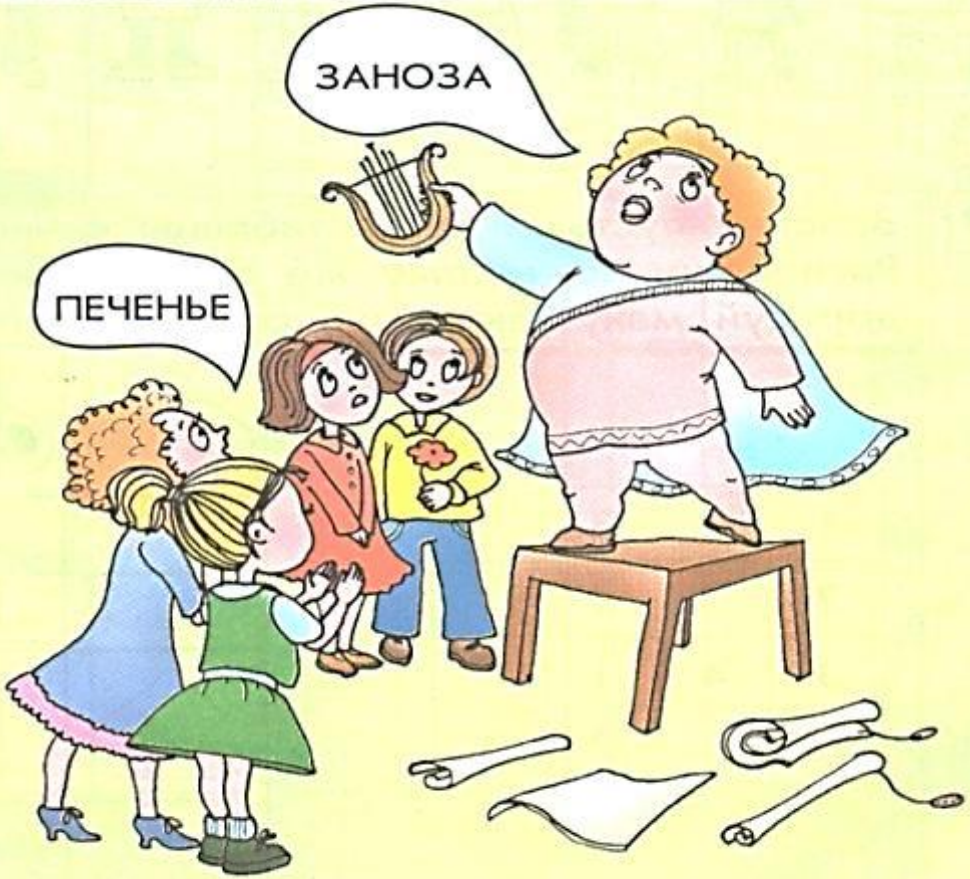

МИМОЗА

АПЕЛЬСИН
ПОМИДОР
Р
О
ЗА

ОСЕНЬ
СУББОТА
ОКТЯБРЬ

ЗИМА
ВОСКР
ЕС
ЕНЬЕ
СЕНТЯБРЬ

Домашнее задание

с. 36, з. 13

с. 37, з. 15