Урок 2
Признаки равенства прямоугольных треугольников

Сформулируйте свойст
прямоугольных
треугольников

- **Вспомните признаки равенства треугольников**

Докажите, что АОВ равнобедренный

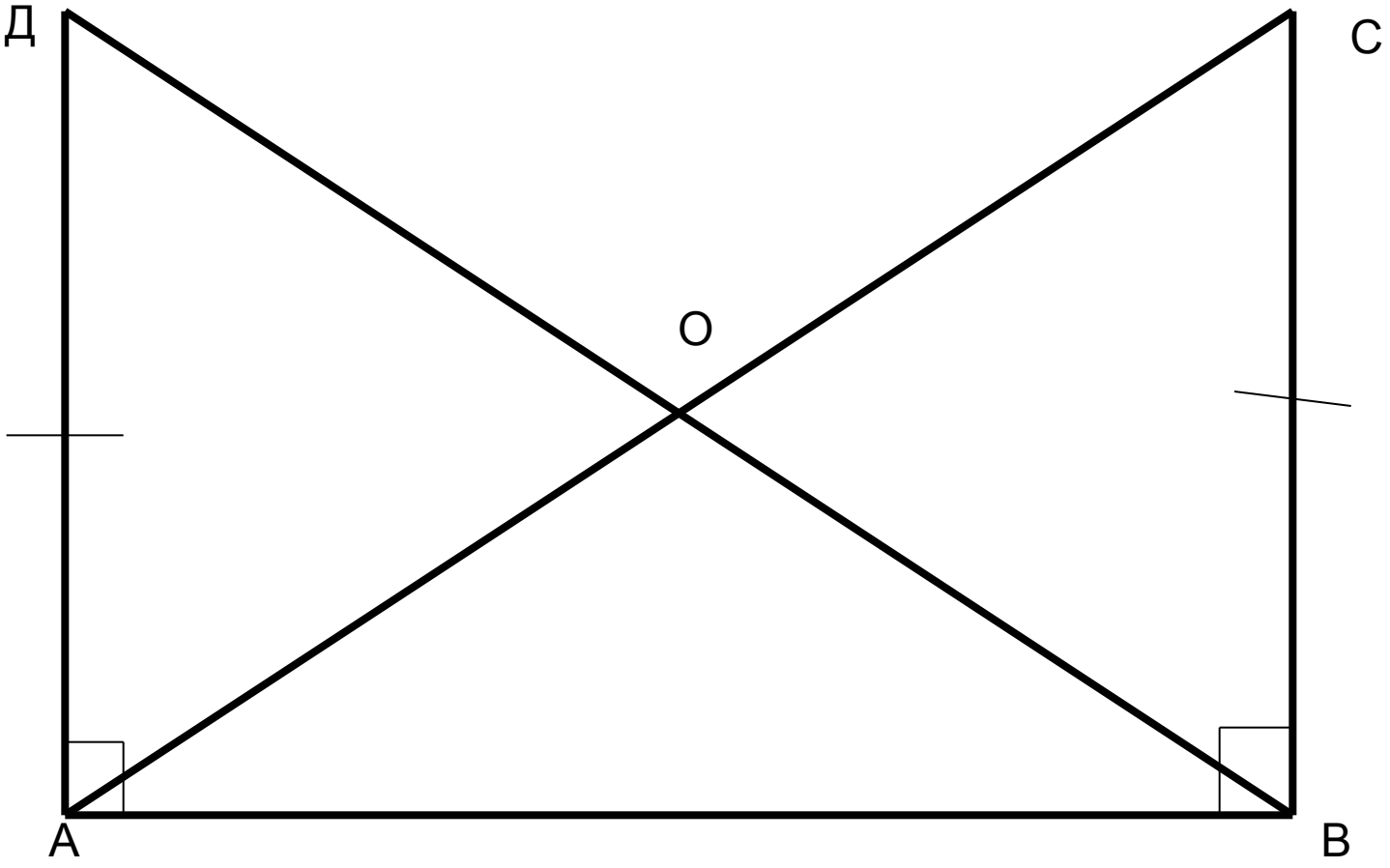

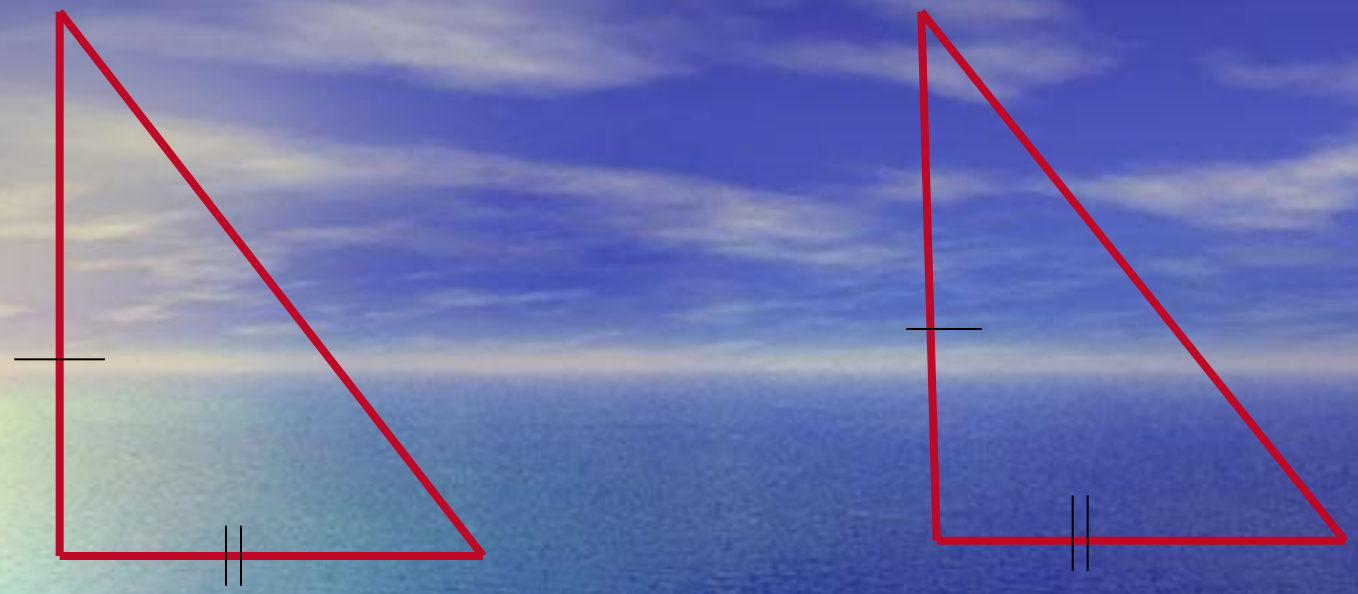

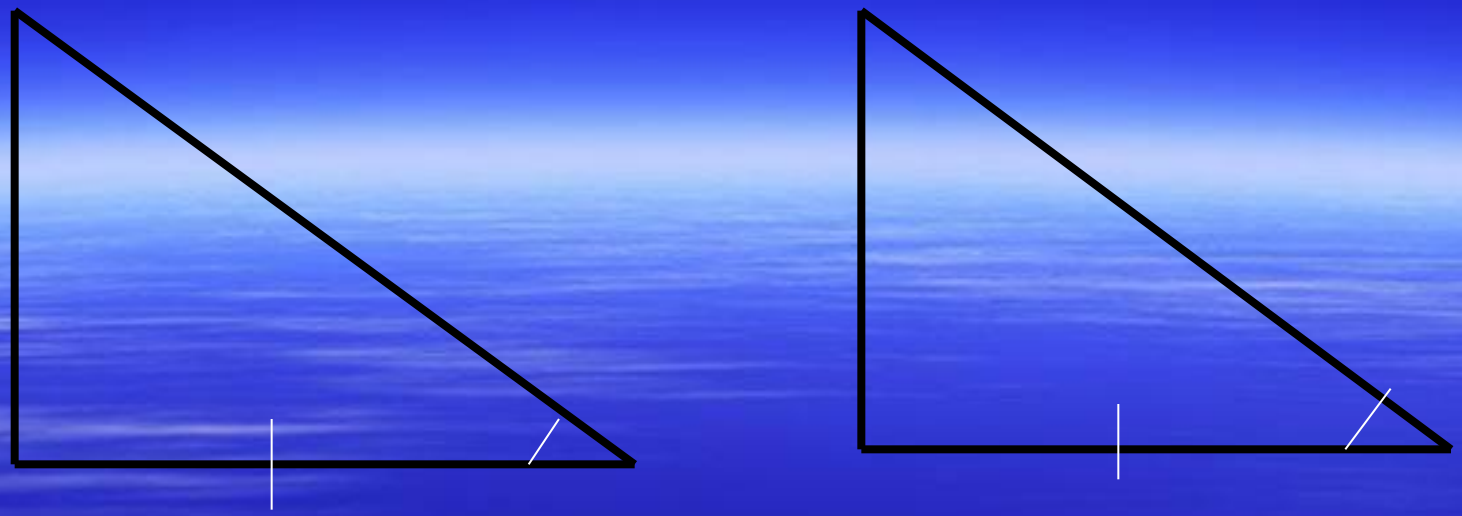

Если катеты одного прямоугольного треугольника соответственно равны катетам другого, то такие треугольники равны

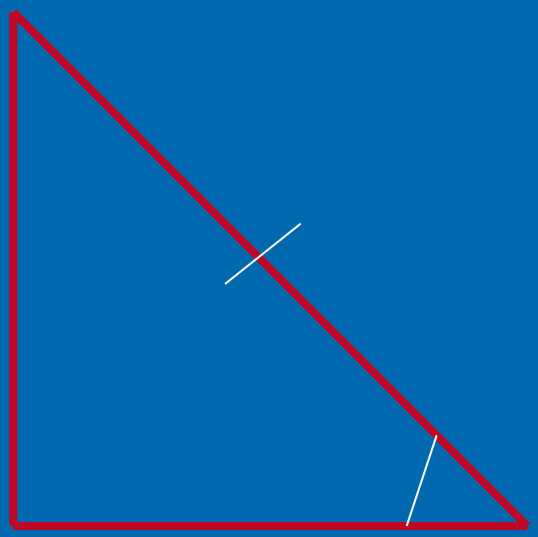

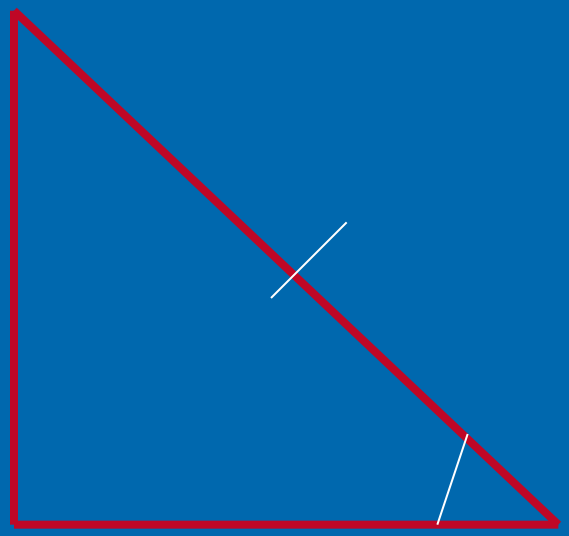

Если катет и прилежащий к нему острый угол одного прямоугольного треугольника соответственно равны катету и прилежащему к нему острому углу другого, то такие треугольники равны

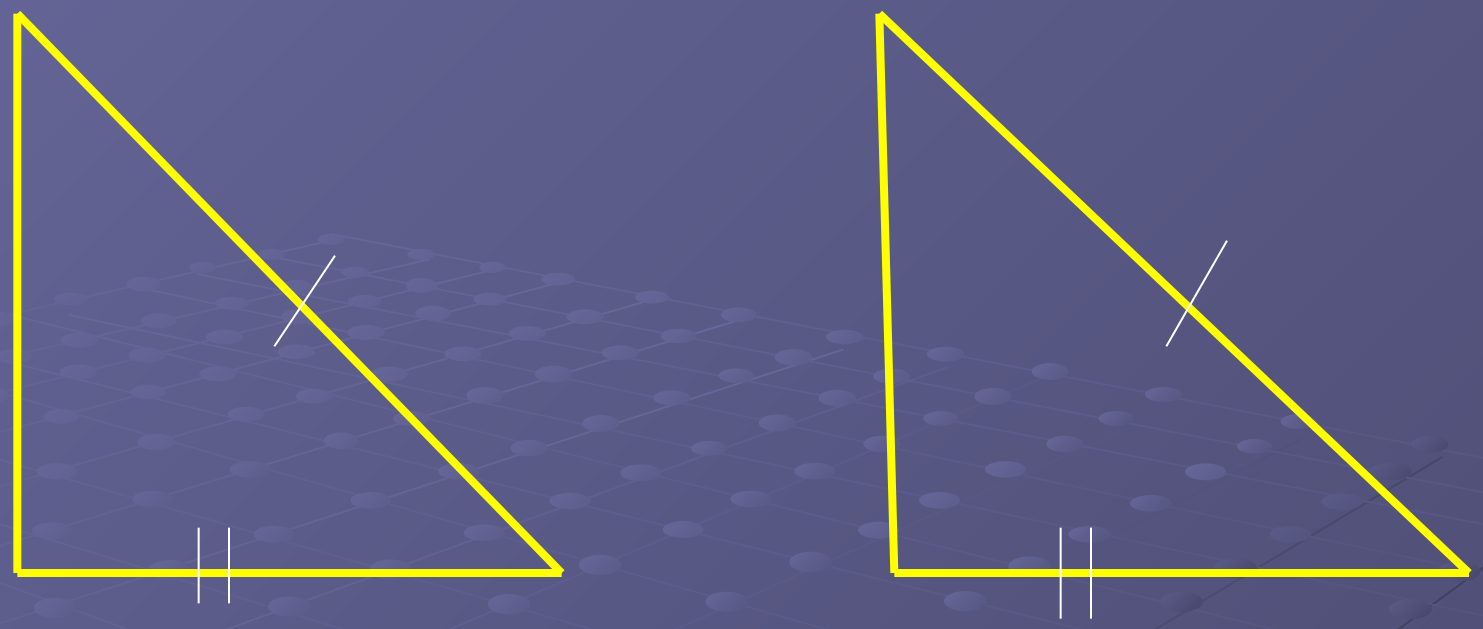

Если гипотенуза и острый угол одного прямоугольного треугольника соответственно равны гипотенузе и острому углу другого, то такие треугольники равны

Если гипотенуза и катет одного прямоугольного треугольника равны гипотенузе и катету другого прямоугольного треугольника, то такие треугольники равны

№ 261

№ 260

Домашнее задание

п 35

№262

№ 264