На сколько больше кругов?

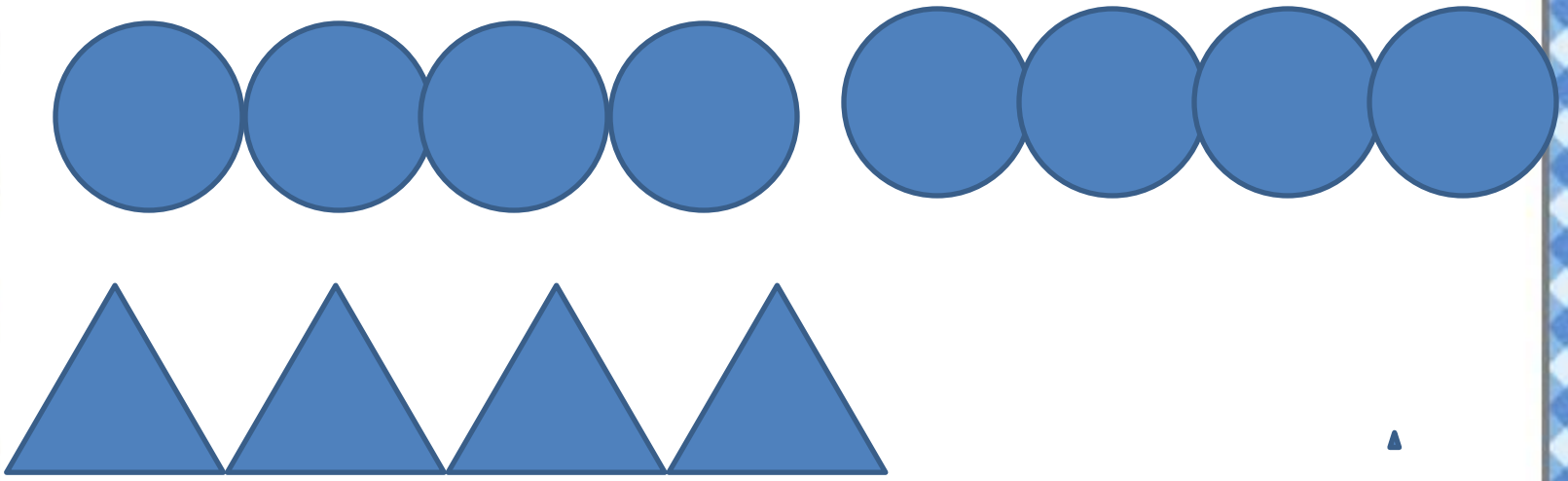

- Надо из большего вычесть меньшее!!!
- 8-4=4(кр)

© Фокина Лидия Петровна

Во сколько раз больше кругов?

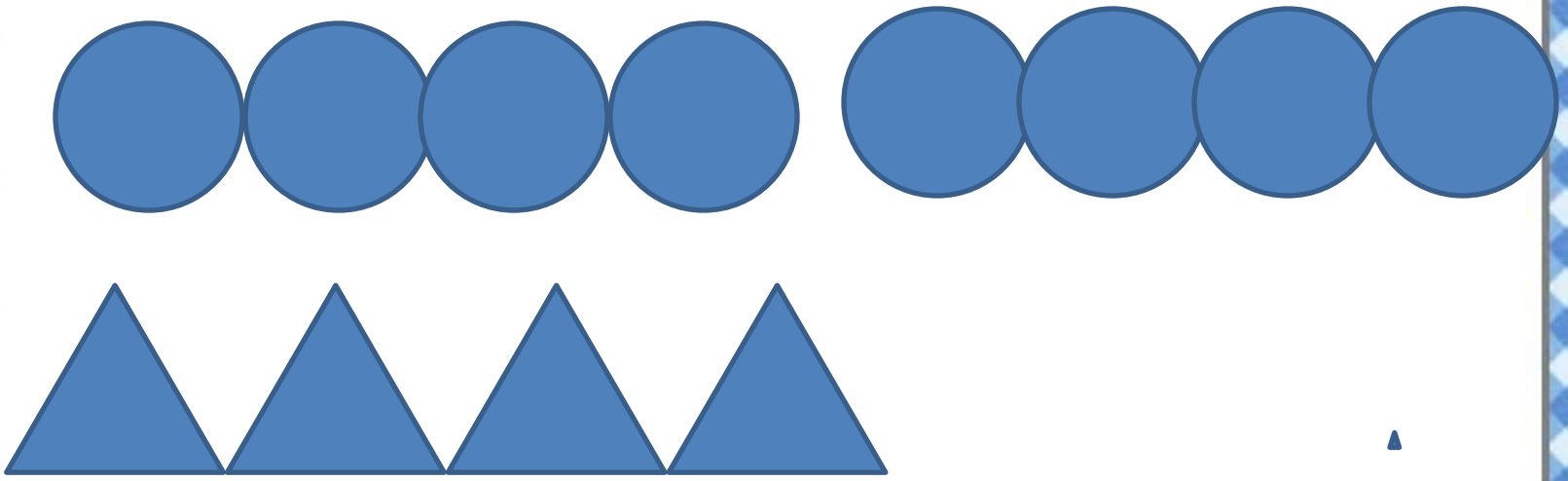

- Надо большее разделить на меньшее!!!
- 8:4=2(раза)

© Фокина Лидия Петровна

На сколько меньше квадратов?

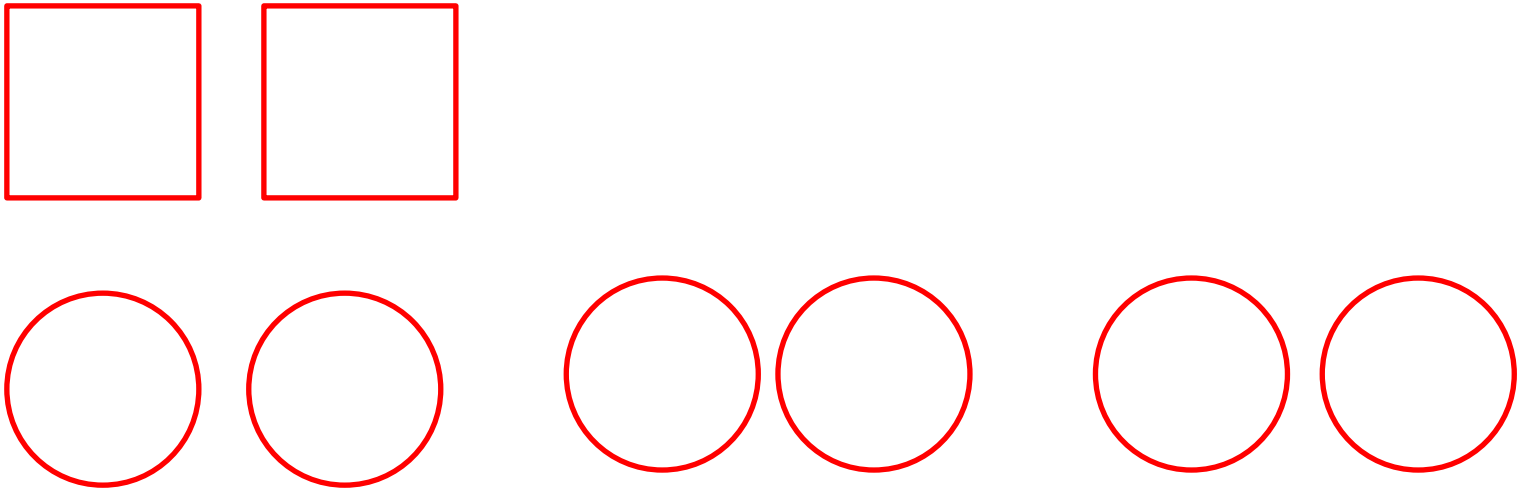

- Надо из большего вычесть меньшее!!!
- **6-2=4(кв)**

© Фокина Лидия Петровна

<u>Во сколько раз</u> меньше квадратов?

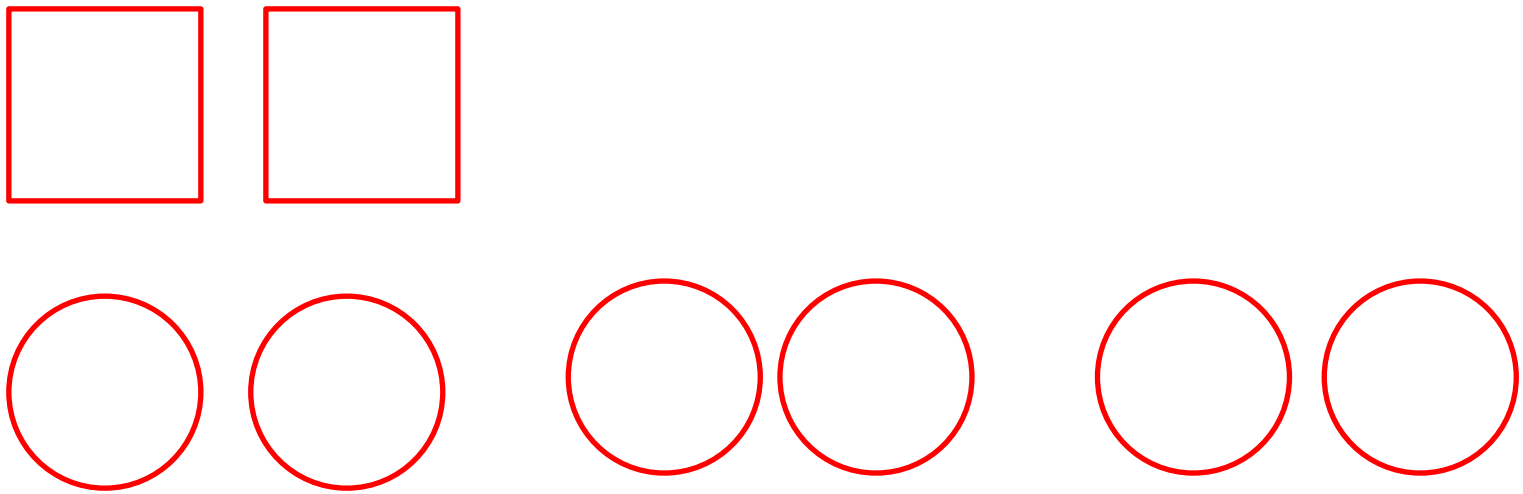

- Надо большее разделить на меньшее!!!
- **6:2=3(раза)**

© Фокина Лидия Петровна