nachalo4ka.ru

Игра-тренажёр по теме: «Сложение с переходом через десяток» Математика, 1 класс.

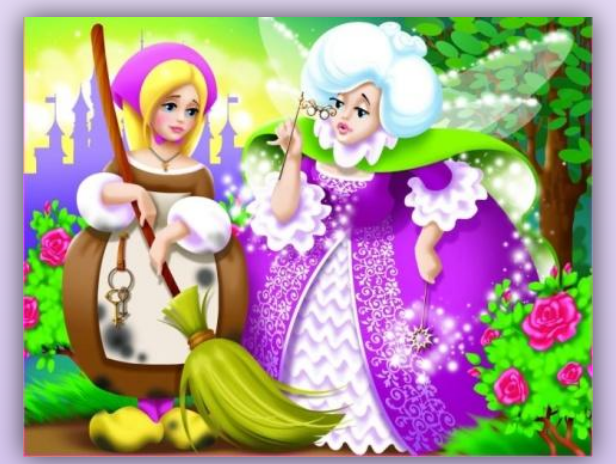

9+2=	11

6×

4+8= 12

5

Дорогой друг!

Реши правильно примеры и ты соберёшь картинку из пазлов «Золушка». Из ряда чисел выбирай щелчком правильный ответ.

При выборе правильного ответа будет появляться кусочек пазла. При выборе неправильного ответа число исчезнет, и конечно, кусочек пазла не появится. Чтобы продолжить игру жми на стрелочку.

Желаю успеха!

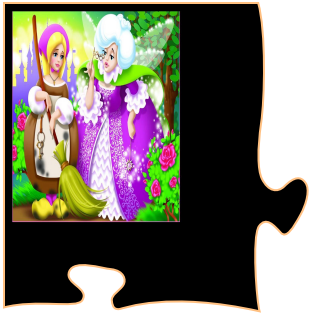

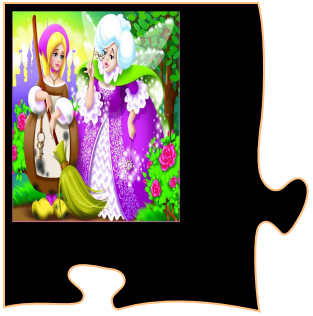

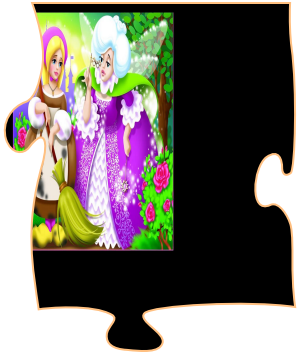

9+2=	11

11	12	13	14	15	16

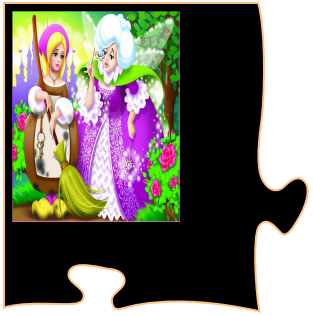

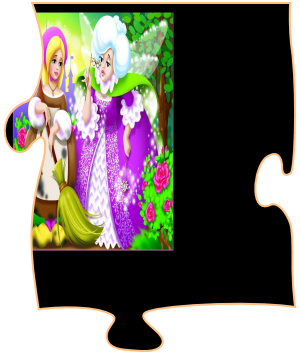

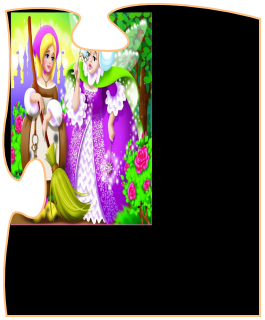

8+8= 16

11 12 13 14 15 16

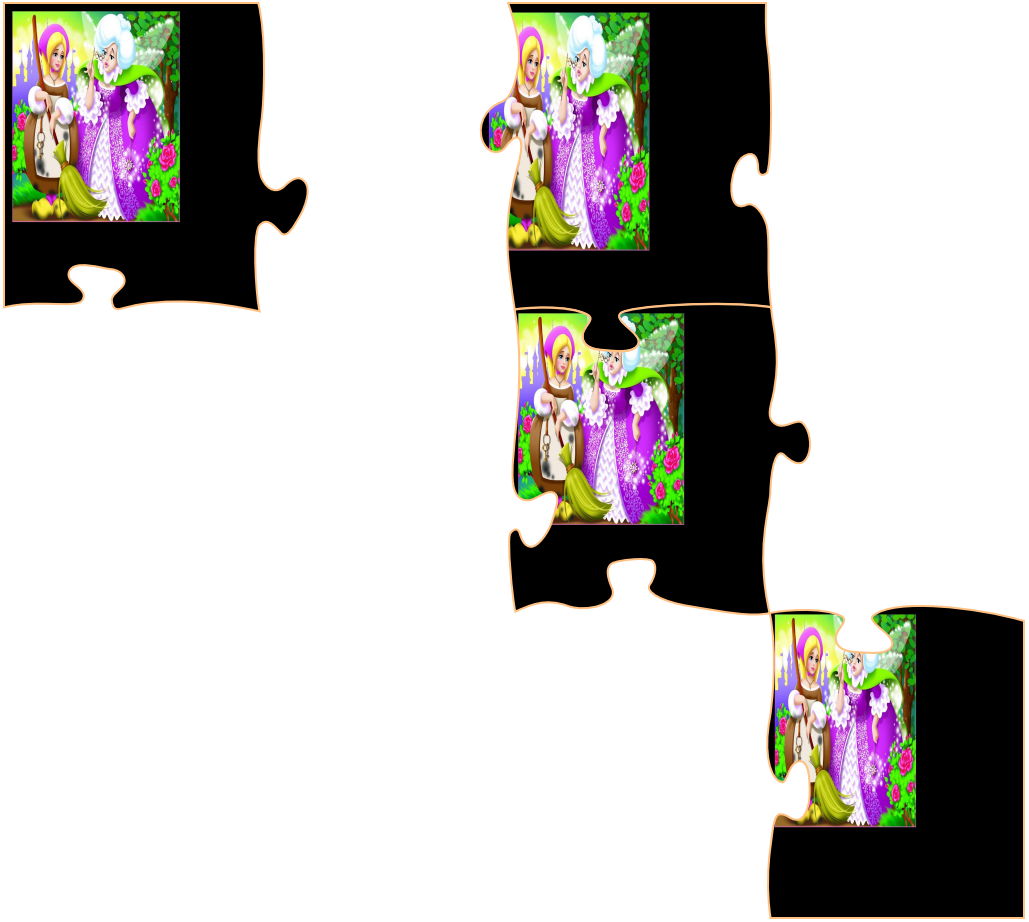

7+6= 13

11 12 13 14 15 16

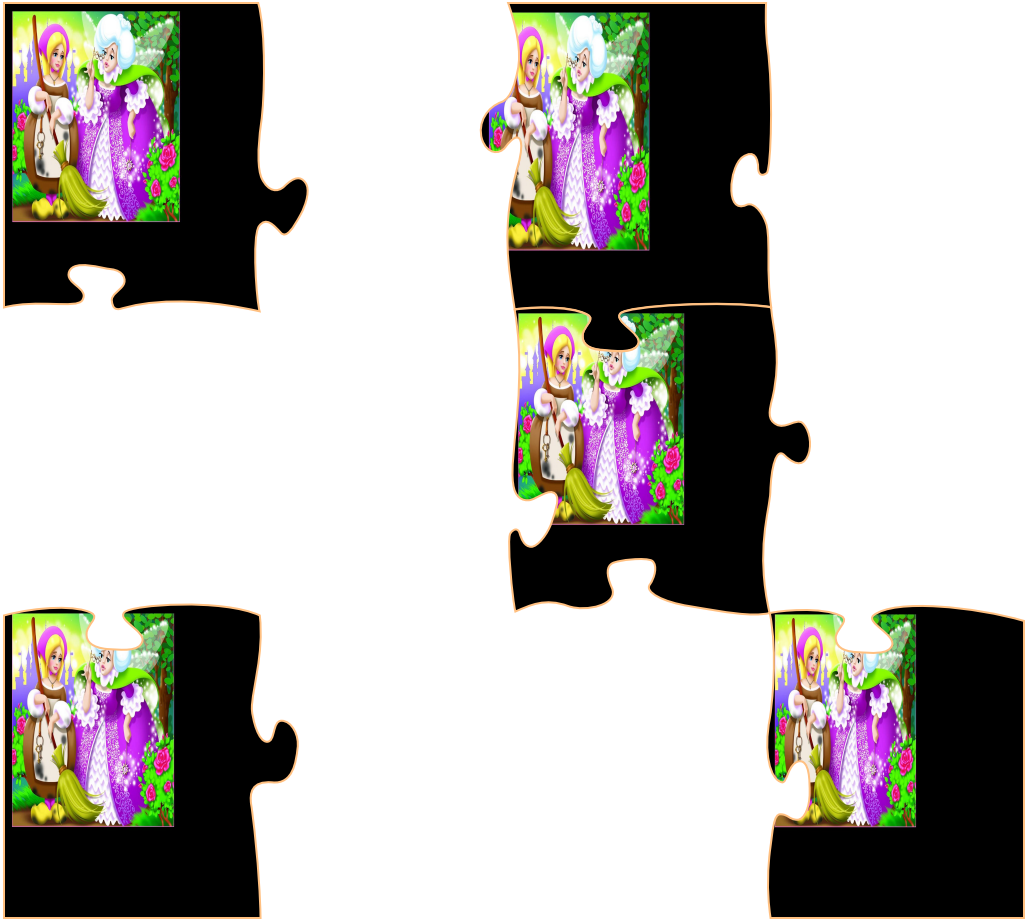

6+9= 15

11 12 13 14 15 16

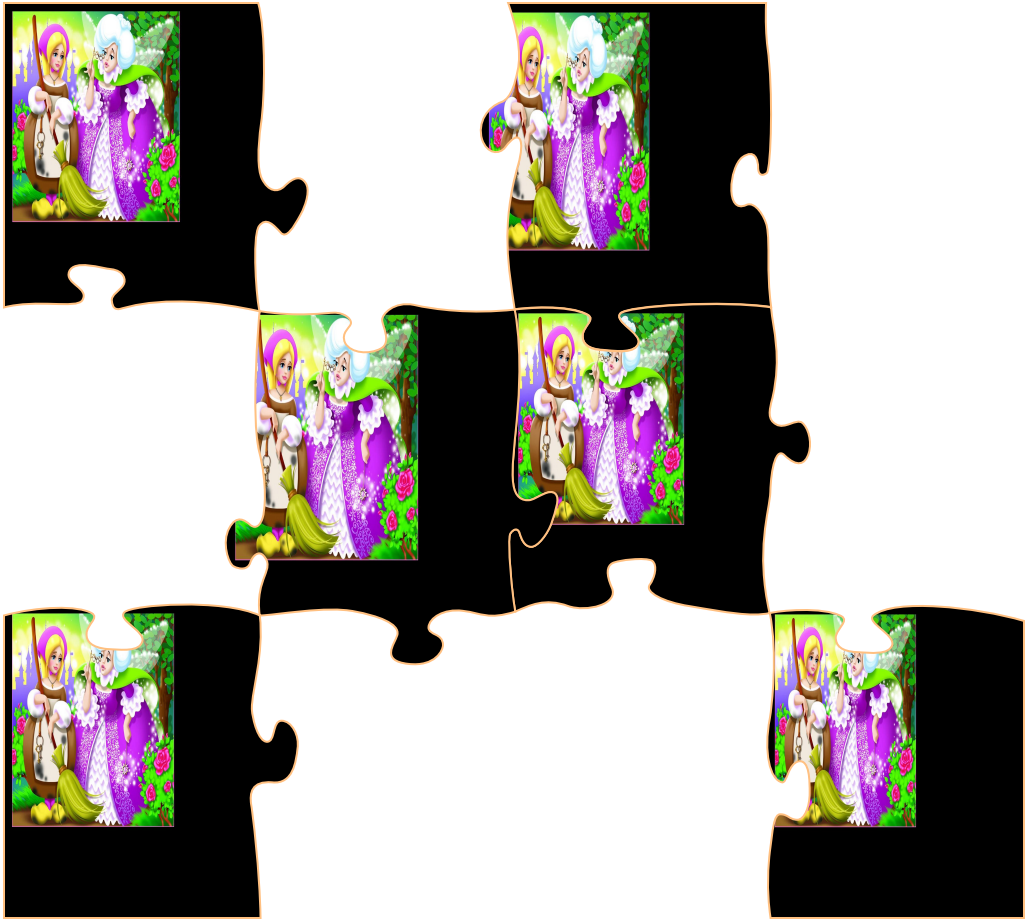

4+8= 12

11 12 13 14 15 16

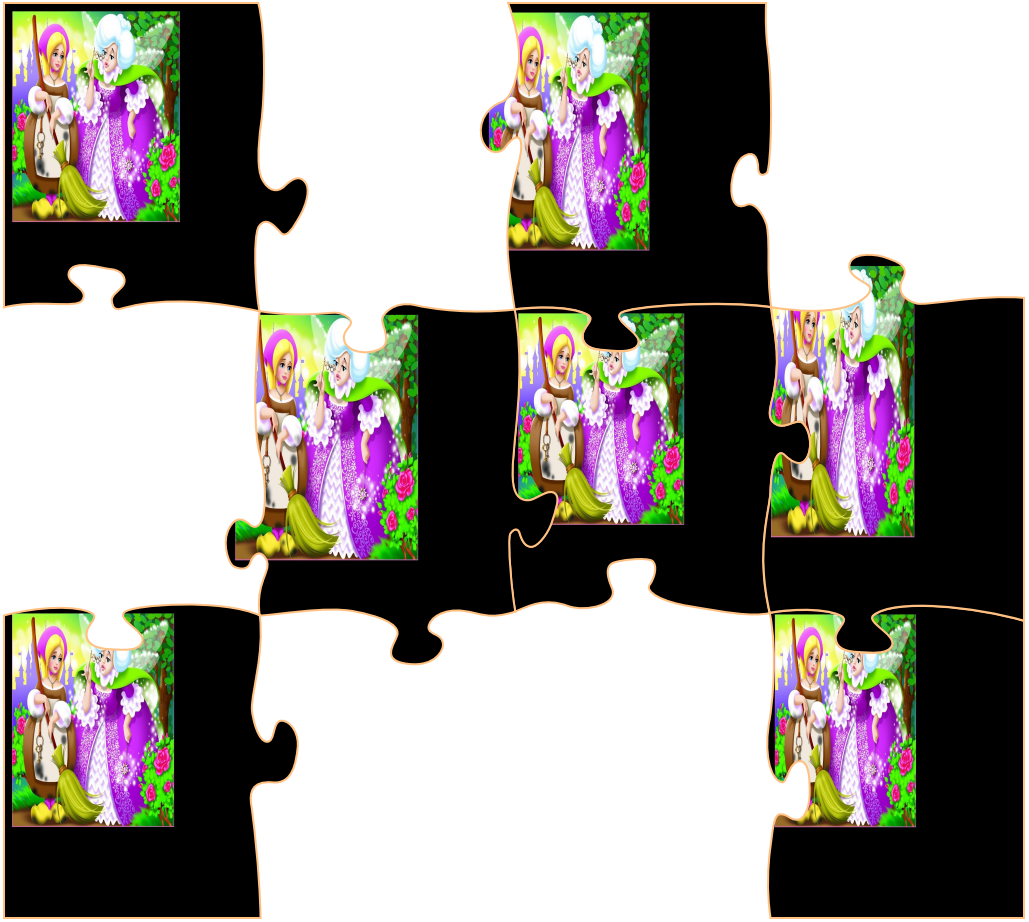

8+6= 14

11 12 13 14 15 16

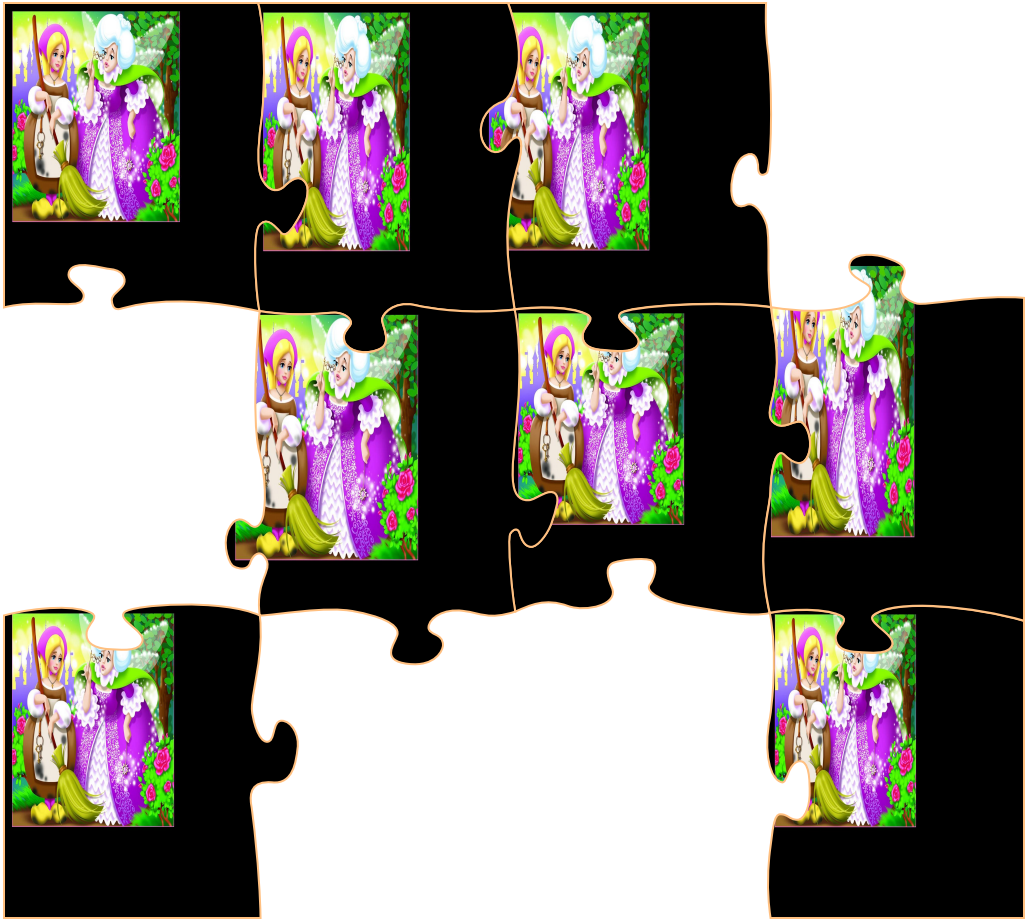

9+4=	13

11	12	13	14	15	16

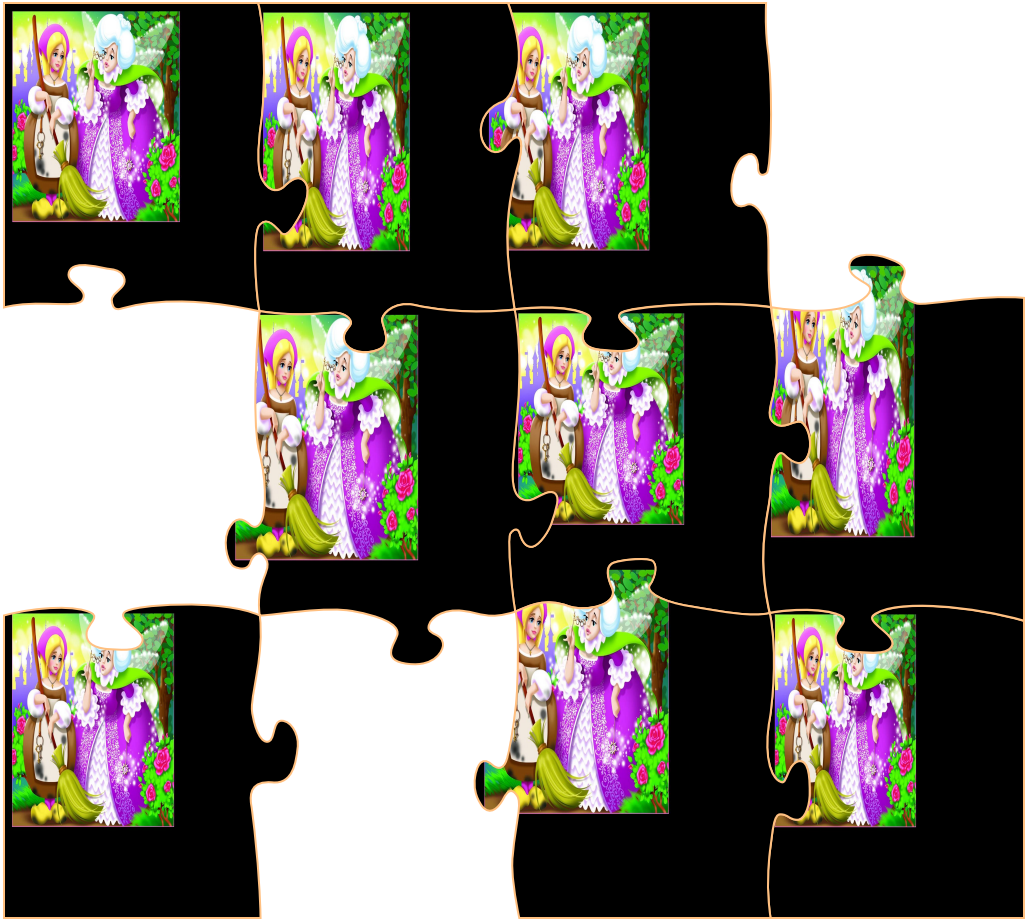

3+8=	11

11	12	13	14	15	16

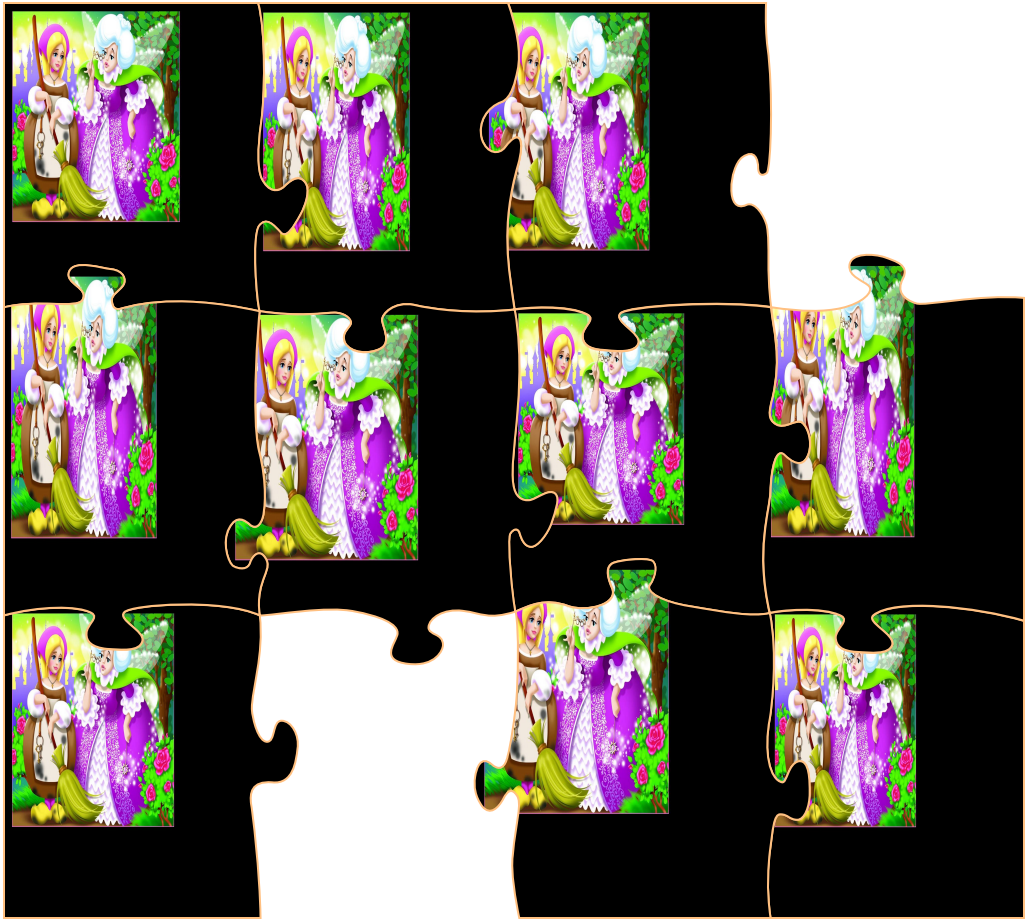

7+8= 15

11 12 13 14 15 16

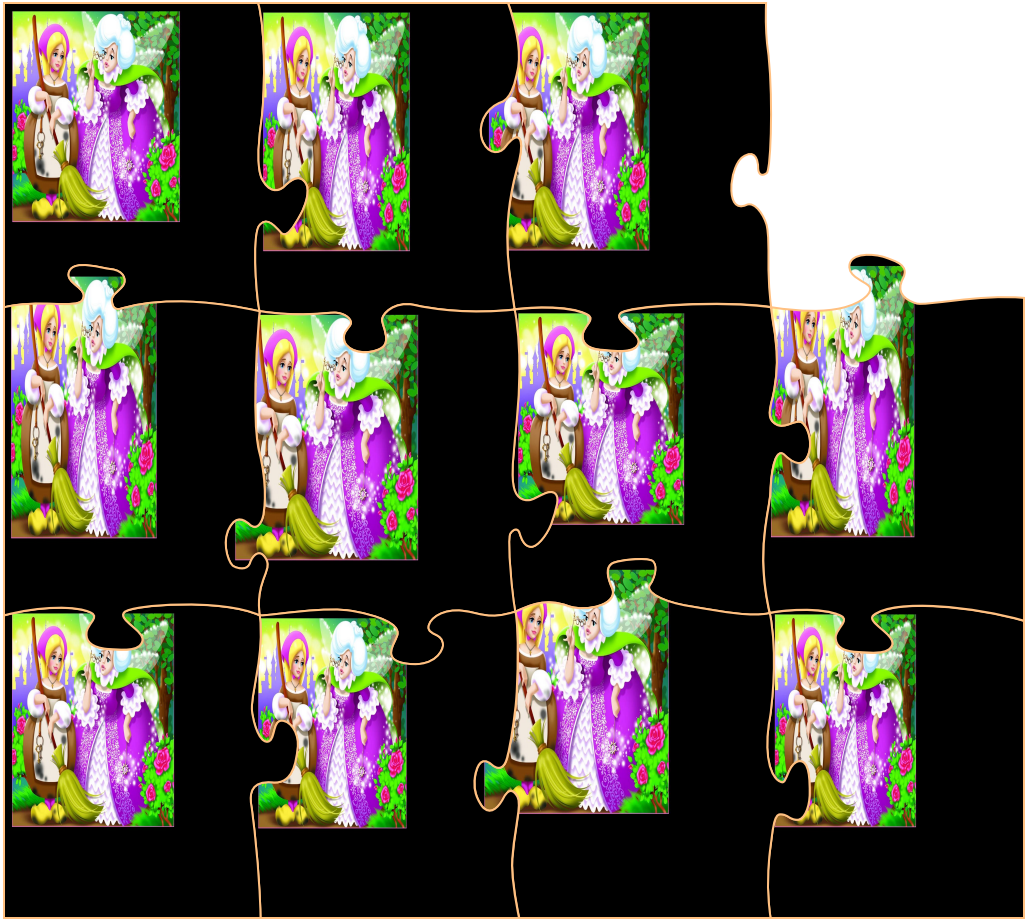

7+7= 14

11 12 13 14 15 16

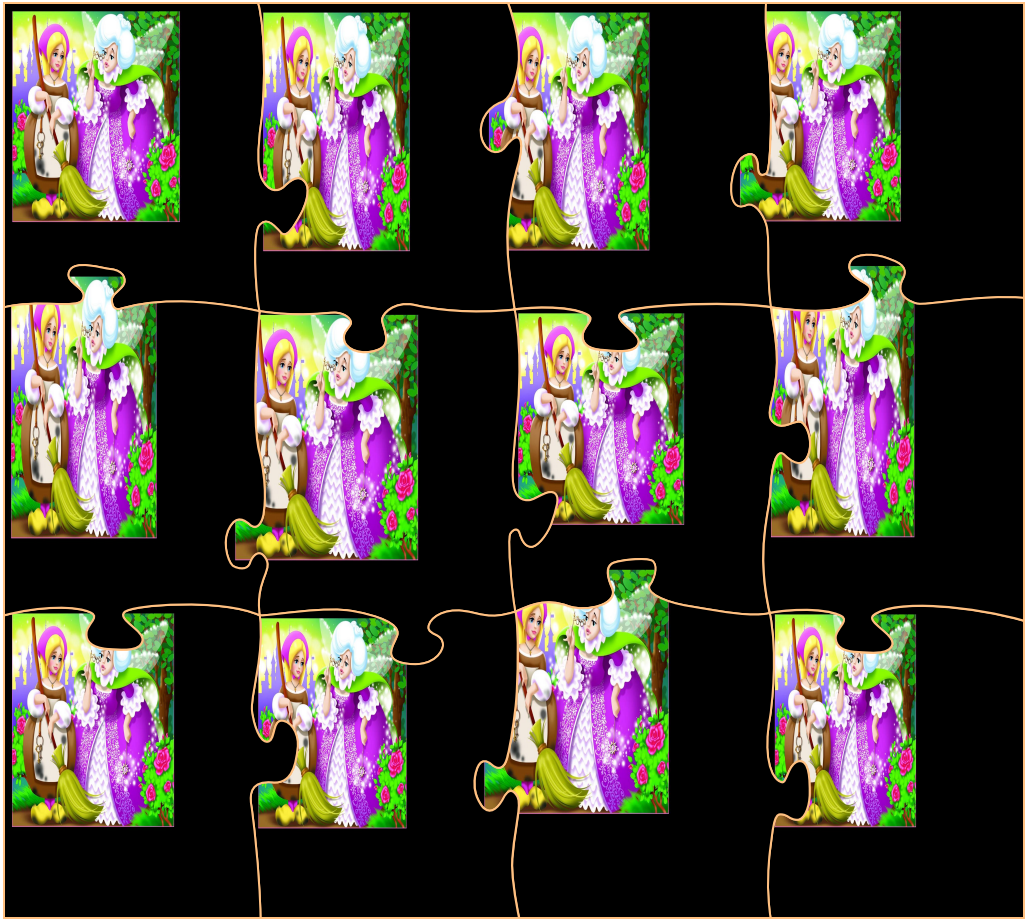

5+8= 13

11 12 13 14 15 16

4+8= 12

11 12 13 14 15 16

Молодец!