СТРОЕНИЕ АТОМА

O +q -q

Атом = ядро + электроны

$^{0}_{-1}e$; $\bar{e}$

=> заряд ядра равен числу электронов

+q +q 0

Ядро = протоны + нейтроны

$^{1}_{+1}p$ $^{1}_{0}n$

=> заряд ядра равен числу протонов и электронов

presentation-creation.ru

Физический смысл порядкового номера элемента

- заряд ядра;
- количество протонов в ядре;
- количество электронов в атоме.

№ атома натрия равен 11, => заряд его ядра равен +11; протонов 11; электронов 11.

presentation-creation.ru

Как узнать количество нейтронов в атоме?

Ar = Z + №эл-та ==>

Z = Ar - №эл-та

где Z – число нейтронов;

Ar – относительная атомная масса элемента.

==> в атоме натрия 12 нейтронов (23-11=12)

presentation-creation.ru

!Заполните таблицу!

элемент	+q	$^{1}_{+1}p$	$^{1}_{0}n$	$^{0}_{-1}e$
B	+5	5	6	5
O	+8	8	8	8
Al	+13	13	14	13
P	+15	15	16	15
K	+19	19	20	19
Br	+35	35	45	35

presentation-creation.ru

ИЗОТОПЫ

Элементы, имеющие одинаковый заряд ядра (порядковый номер), но разное число протонов (относительную атомную массу) называются ИЗОТОПАМИ.

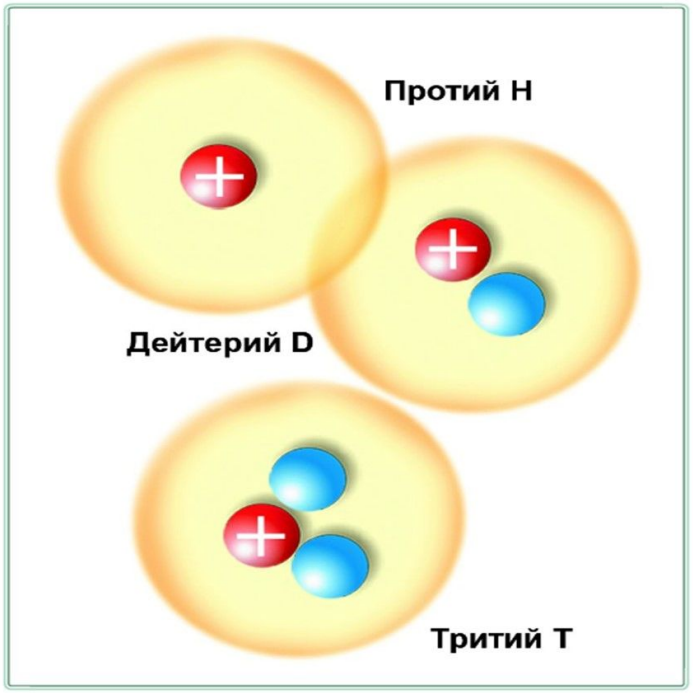

Изотопы водорода

Изотоп водорода	Относительная атомная масса	Число в ядре атома	
		протонов	нейтронов
Протий H	1		0
Дейтерий D	2		
Тритий T	3		

presentation-creation.ru

Заполните пропуски в предложениях.

Заряд ядра атома определяется числом _____, и, поскольку атом в целом электронейтрален, очевидно, что число _____ в его ядре равно числу _____.

Таким образом, заряд ядра атома является основной характеристикой, отличающей _____одного вида от _____ другого вида.

Химический элемент – это вид атомов с _____.

Порядковый номер элемента показывает _____ _____ _____

Наличие нейтронов не влияет на _____, при этом найти их количество можно по формуле _____.

Свойства химических элементов, а так же форма и свойства их соединений находятся в периодической зависимости от _____ _____

presentation-creation.ru

!Заполните таблицу!

элемент	+q	$^{1}_{+1}p$	$^{1}_{0}n$	$^{0}_{-1}e$
N	+5	5	6	5
Mg	+6	6	6	6
S	+13	13	14	13
Ar	+15	15	16	15
Fe	+19	19	20	19
Au	+35	35	45	35

presentation-creation.ru