# Презентация к урокам физики в 7 классе по теме: «Действие жидкости на погруженное в нее тело. Сила Архимеда.»

Подготовила Шашлова Т.А.
учитель физики высшей категории,
победитель ПНПО 2007 года
МОУ – СОШ пос. Чайковского Клинского муниципального района Московской области

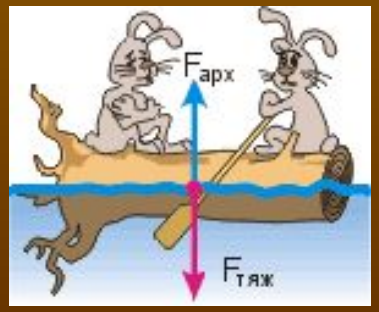

# Действие жидкости на погруженное в нее тело

Повторим и вспомним:

- Какое давление называется гидростатическим?
- Как определить давление жидкости на дно сосуда?
- Чему равна равнодействующая двух сил, направленных в противоположные стороны?

**Мы узнаем:**

- **Что такое выталкивающая сила;**
- **Как определить выталкивающую силу.**

# Действие жидкости на погруженное в нее тело

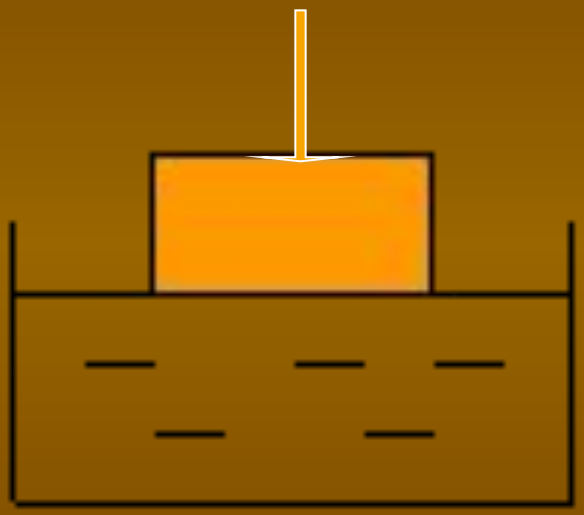

**Что будет, если погрузить в стакан с водой кусочек пробки?**

**Вода вытолкнет пробку на поверхность!**

**Проверим!**

*Но так происходит не всегда… «Пошел камнем на дно»*

# Действие жидкости на погруженное в нее тело

**гипотеза** → Жидкость выталкивает и тяжелые предметы

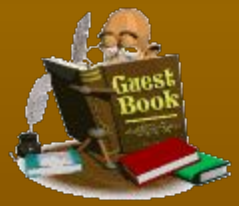


проверка →

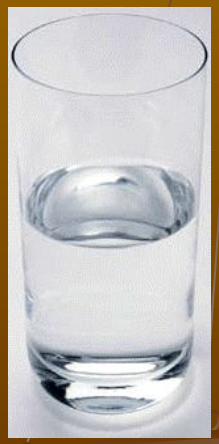

+

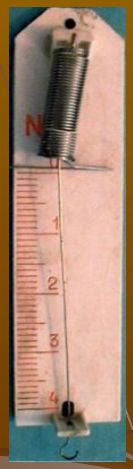

+

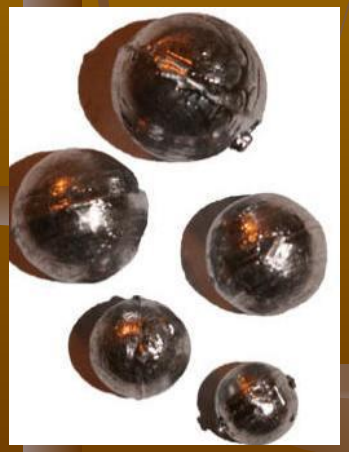

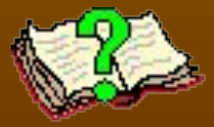

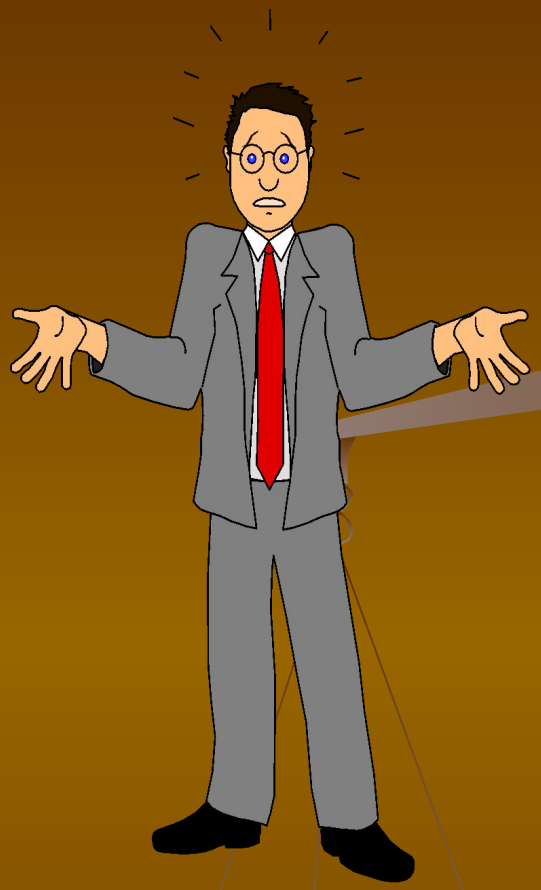

**От чего же зависит величина выталкивающей силы?**

1. объёма тела, Vт
2. плотности жидкости, ρ

**От каких величин она не зависит?**

1. формы тела
2. плотности тела
3. глубины погружения

**Чему равна эта сила?**

**Кто открыл эту силу?**

$$F_{Арх} = P_{ж/г} = g \cdot \rho_{ж/г} \cdot V_{т}$$

$F_{Арх}$ – архимедова сила, Н

$P_{ж/г}$ – вес жидкости/газа, вытесненный телом, Н

$V_{т}$ – объем погруженной в жидкость/газ части тела, $м^3$

$\rho_{ж/г}$ – плотность жидкости/газа, $кг/м^3$

$g$ – ускорение свободного падения, $м/с^2$

# Архимед (287 - 212 до н.э.)

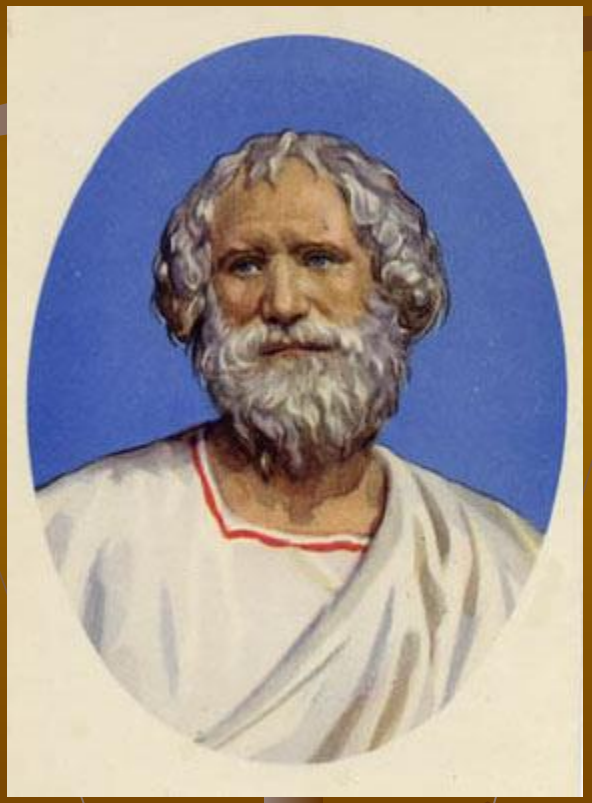

- величайший математик и механик древней Греции,
основоположник теоретической механики и гидростатики.
В работах по статике и гидростатике дал образцы применения математики
к задачам естествознания и техники,
применил физико-математические знания к конструированию машин и сооружений.

$$F_{выт} = g\rho_{ж}V_{т}$$

**Теоретическая формула дает способ экспериментальной проверки этого вывода**

$$F_{выт} = P_{выт.жидк}$$

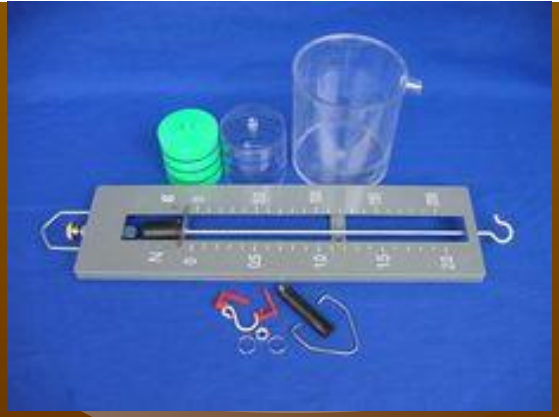

**Как с помощью имеющихся приборов осуществить проверку этой формулы?**

**Весы с разновесами, тело, сосуд с жидкостью, отливной сосуд**

**Проделайте опыт!**

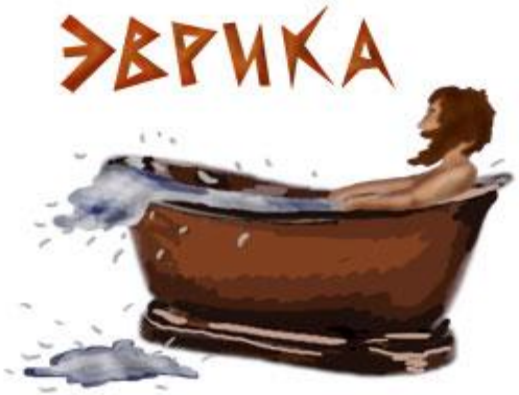

$$F_2 = P_2 S_2 = \rho_{ж} g h_2 S_2$$

$$F_1 = P_2 S_2 = \rho_{ж} g h_1 S_1$$

$$F_{выт} = \rho_{ж} g h_2 S - \rho_{ж} g h_1 S \Rightarrow$$

$$\Rightarrow \rho_{ж} g S (h_2 - h_1) = \rho_{ж} g_2 \underbrace{Sh}_{V_T} = \rho_{ж} g \underbrace{V_T}_{V_{ж}} \Rightarrow$$

$$\Rightarrow \underbrace{\rho_{ж} V_{ж}}_{m_{ж}} g = m_{ж} g = P_{ж}$$

# Проверка закона Архимеда

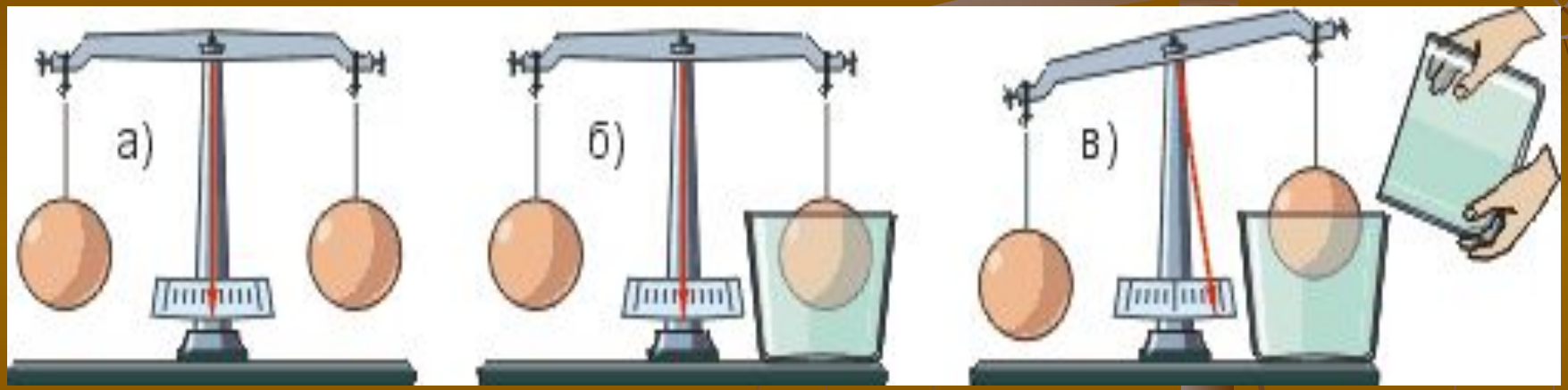

# СООБРАЗИ!

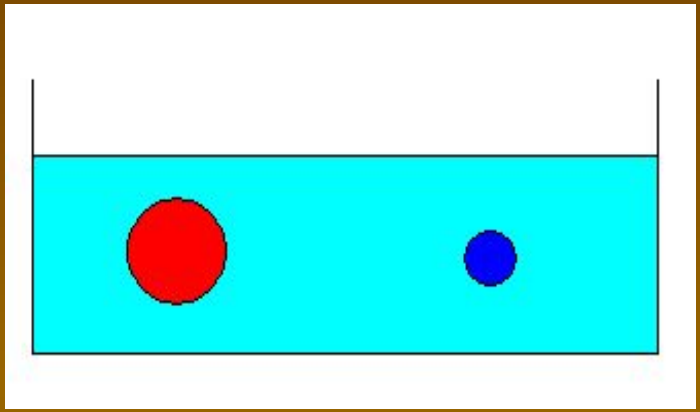

Равны ли архимедовы силы, действующие на мячи? Почему?

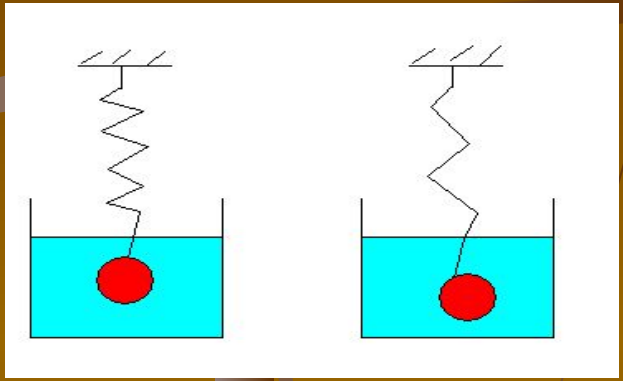

Объемы и массы тел равны, пружины одинаковы, но растянуты различно. Как вы это объясните?

Из куска пластилина 1 вылепили фигурку 2. Изменилась ли выталкивающая сила, действующая на «подводную лодку»?

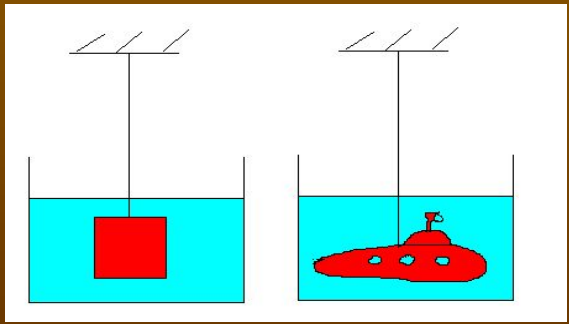

С одинаковой ли силой выталкивает жидкость эти тела? Объемы тел равны.

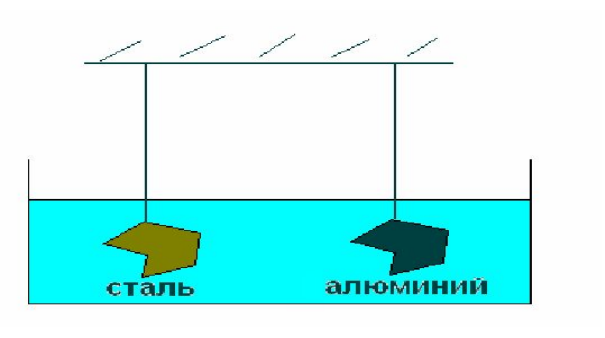

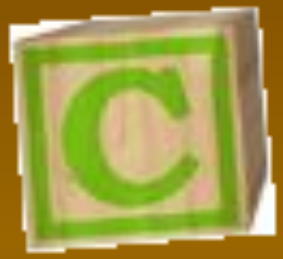
C

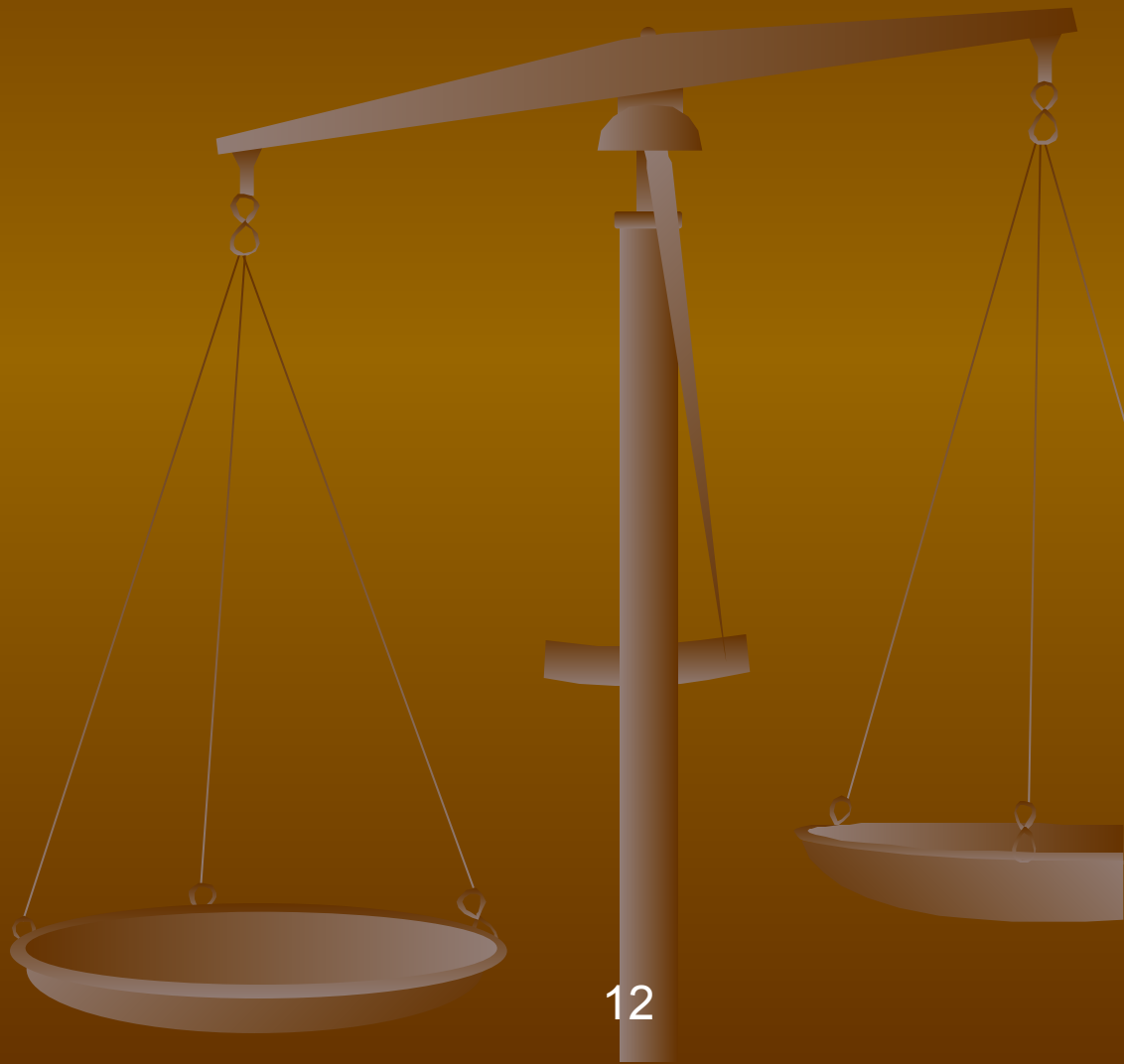