Режим и питание рек

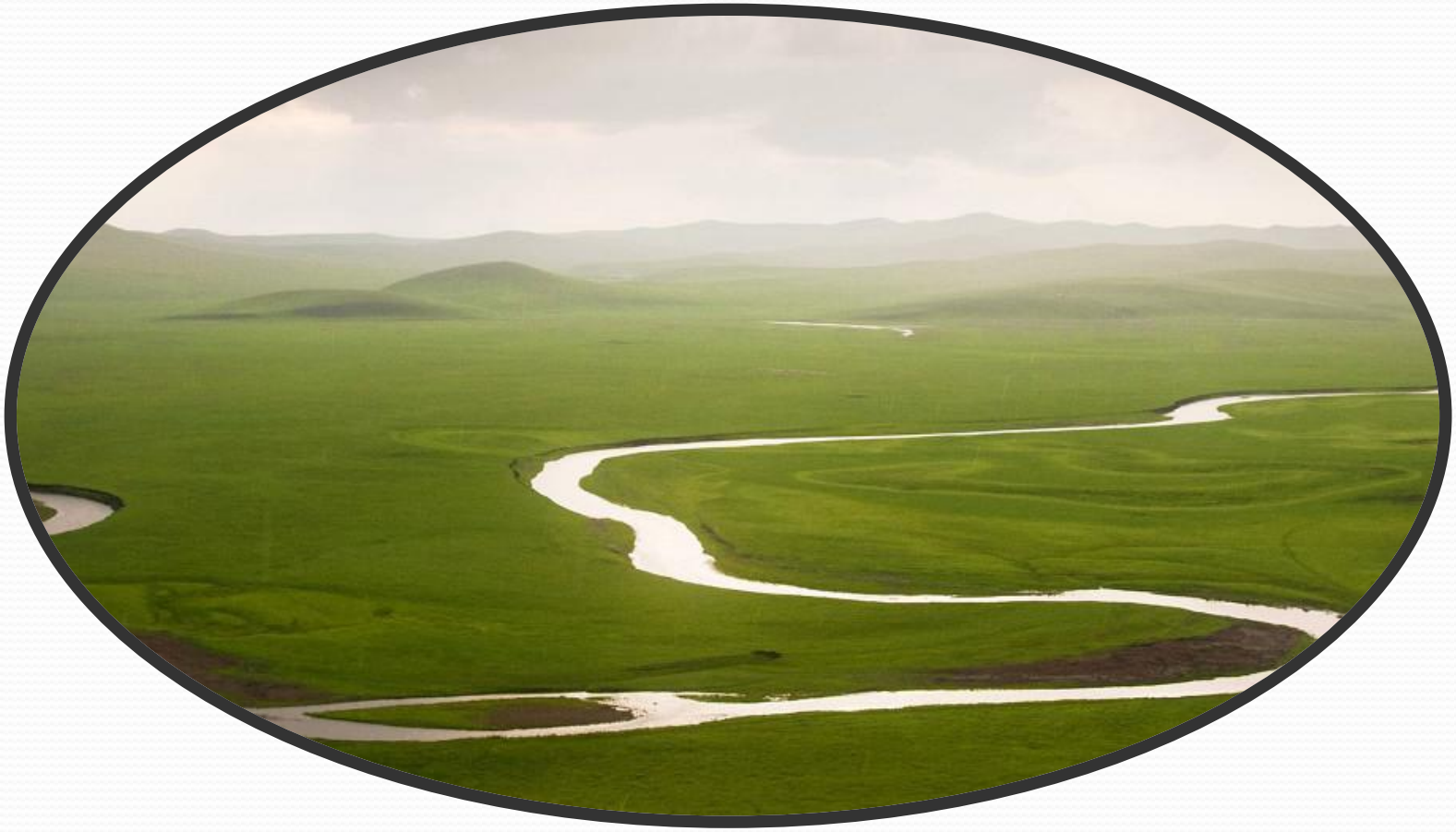

Географический диктант

1	**Бассейн реки**
2	**Водораздел**
3	**Долина реки**
4	**Речная система**
5	**Русло**
6	**Устье**
7	**Исток**
8	**Водопад**
9	**Пороги**

Ответы: 5; 2; 7; 6; 1; 9; 4; 3; 8

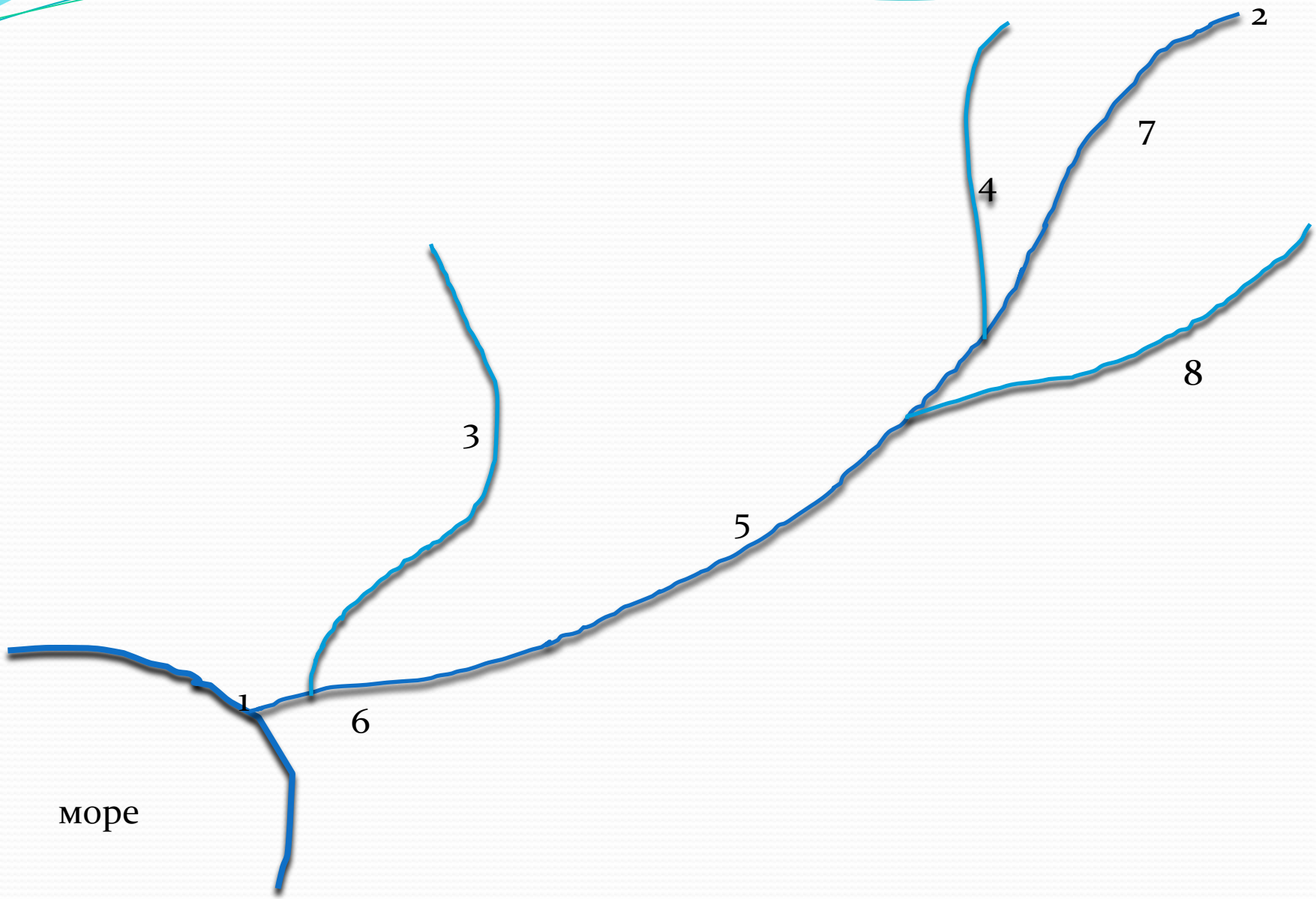
2
7
4
8
3
5
1
6
море

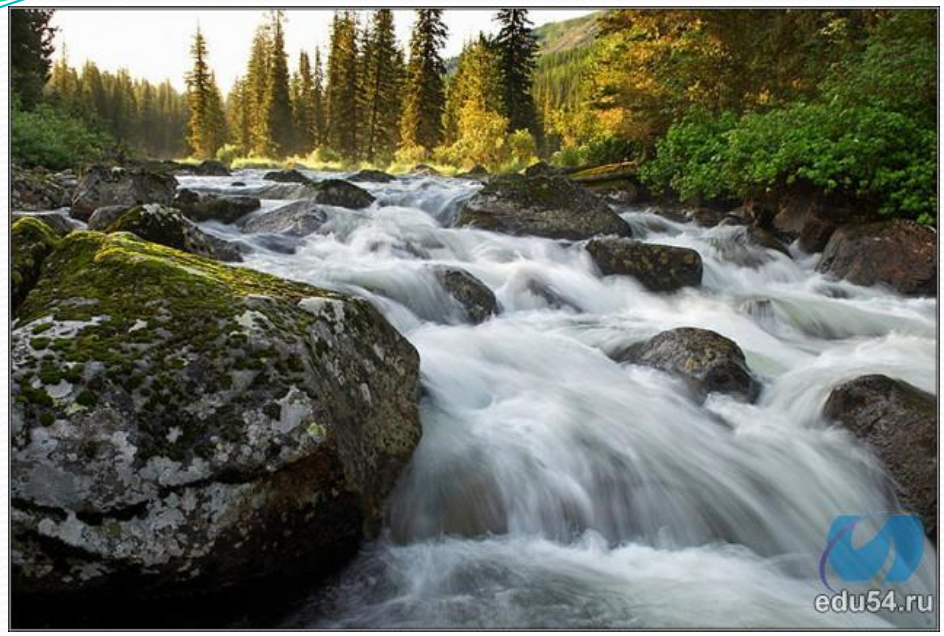

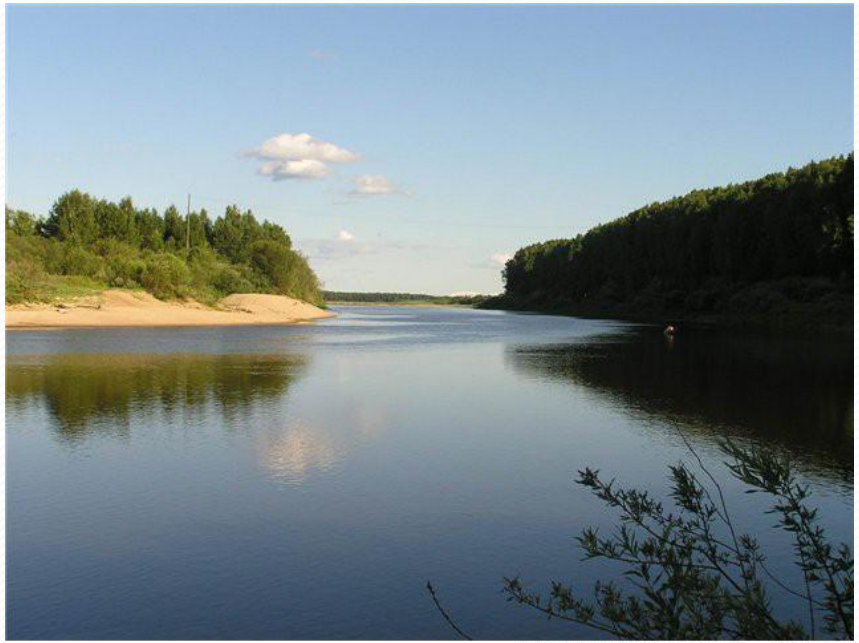

Рыболовные дневники — FION.RU

а)

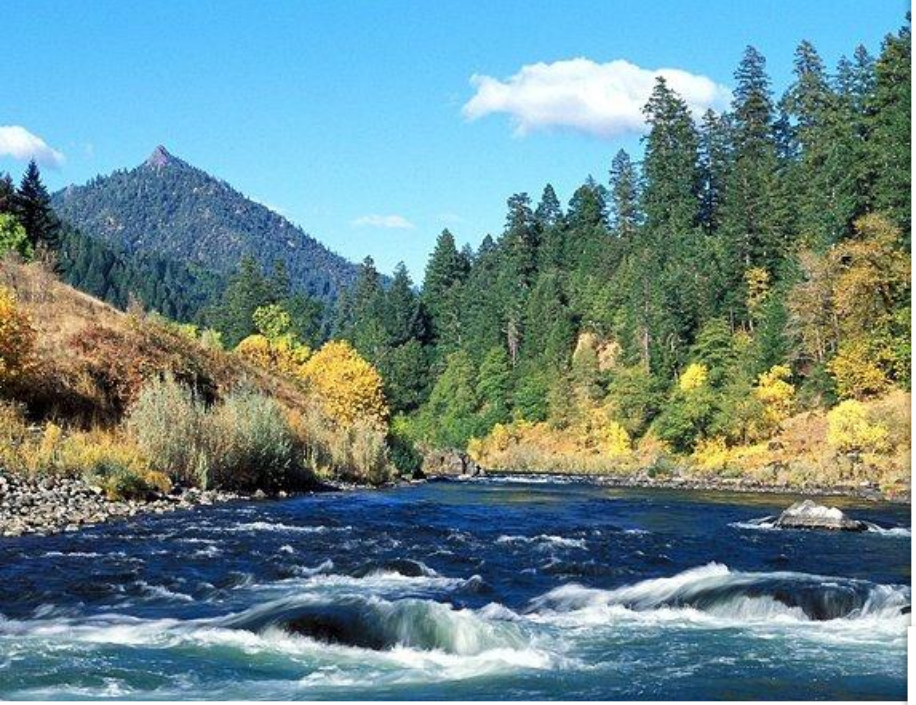

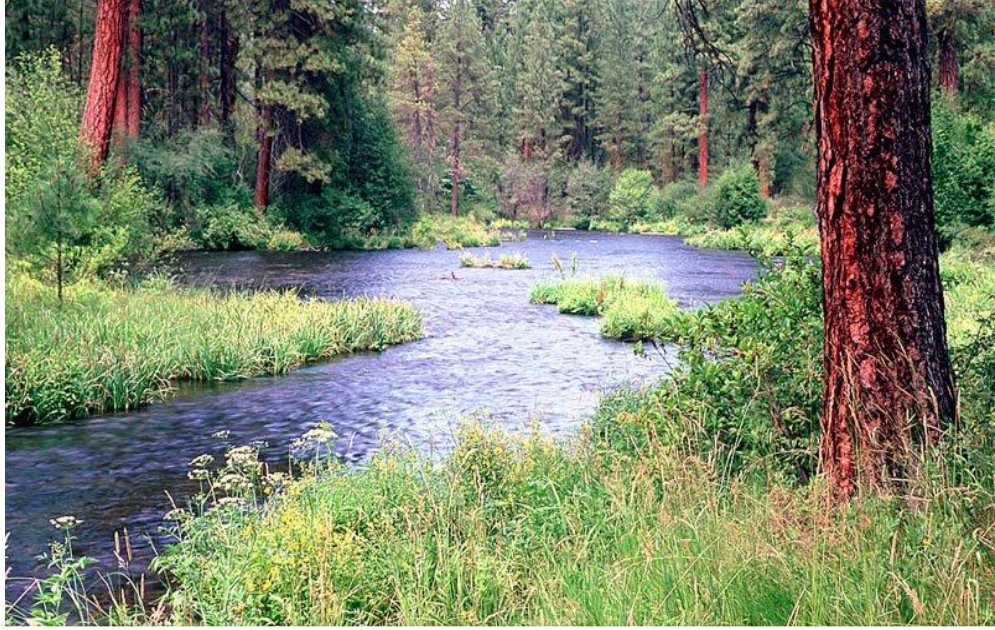

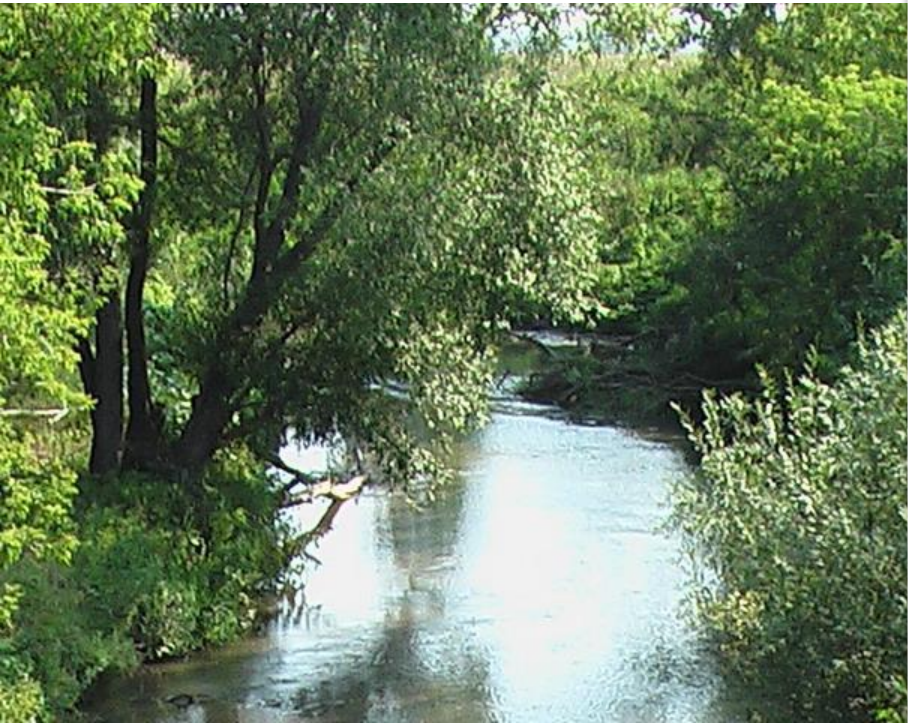

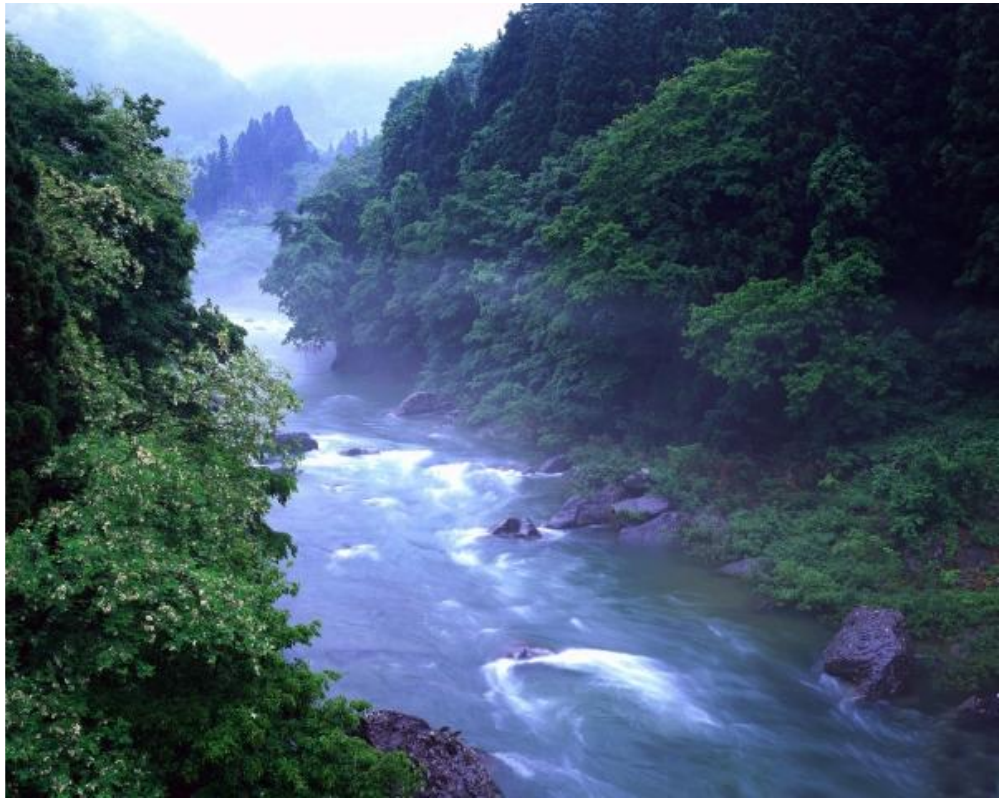

5^0 с.ш., 62^0з.д.

б) 43^0 с.ш., 80^0 з.д.

Питание рек

дождевое

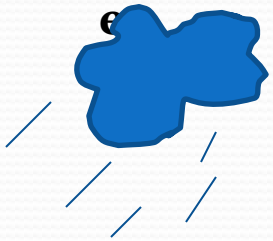

ледниковое

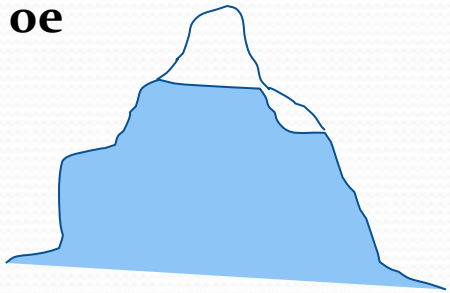

смешанное

подземное (родники)

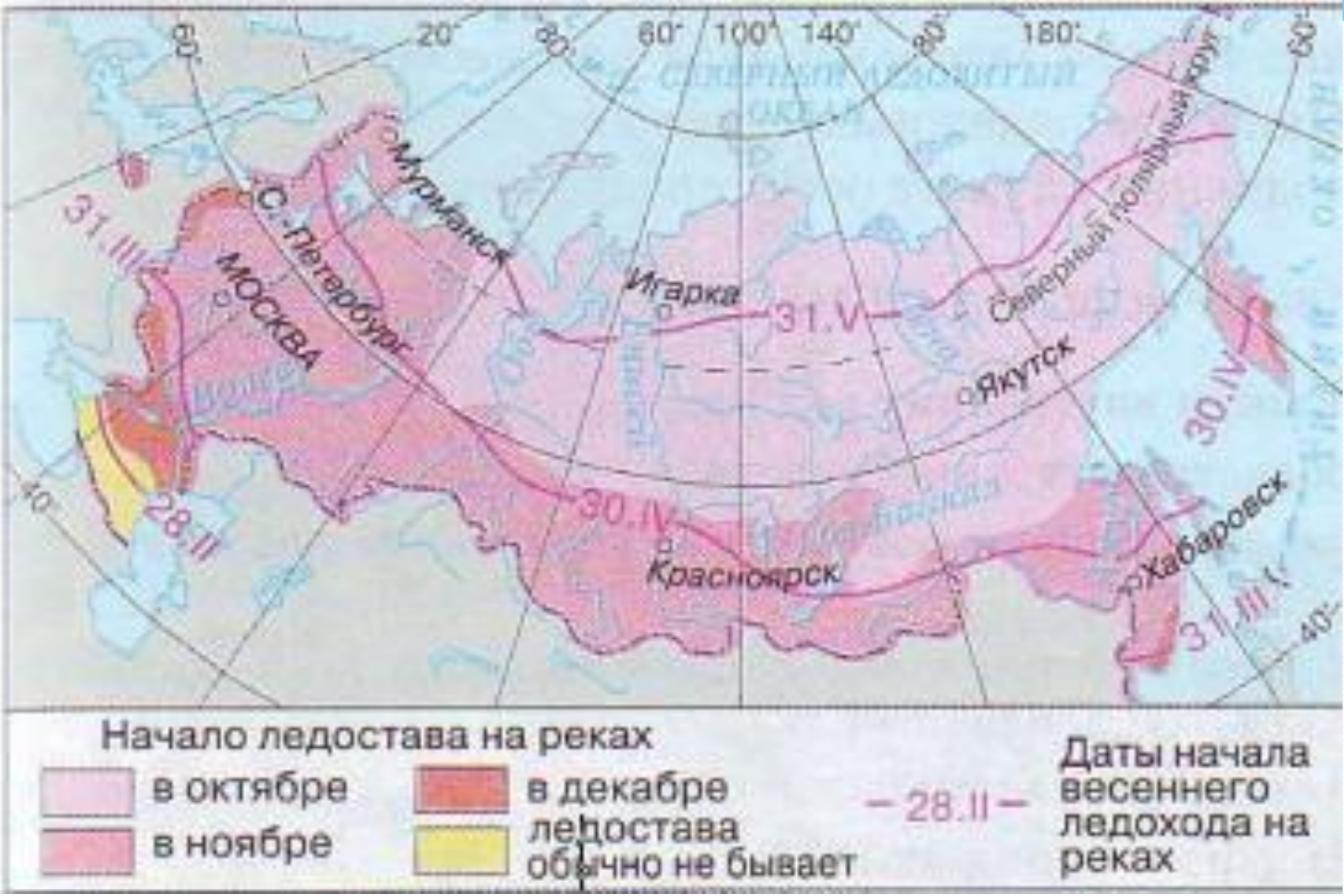

ледостав

пойма

половодье

межень

паводок

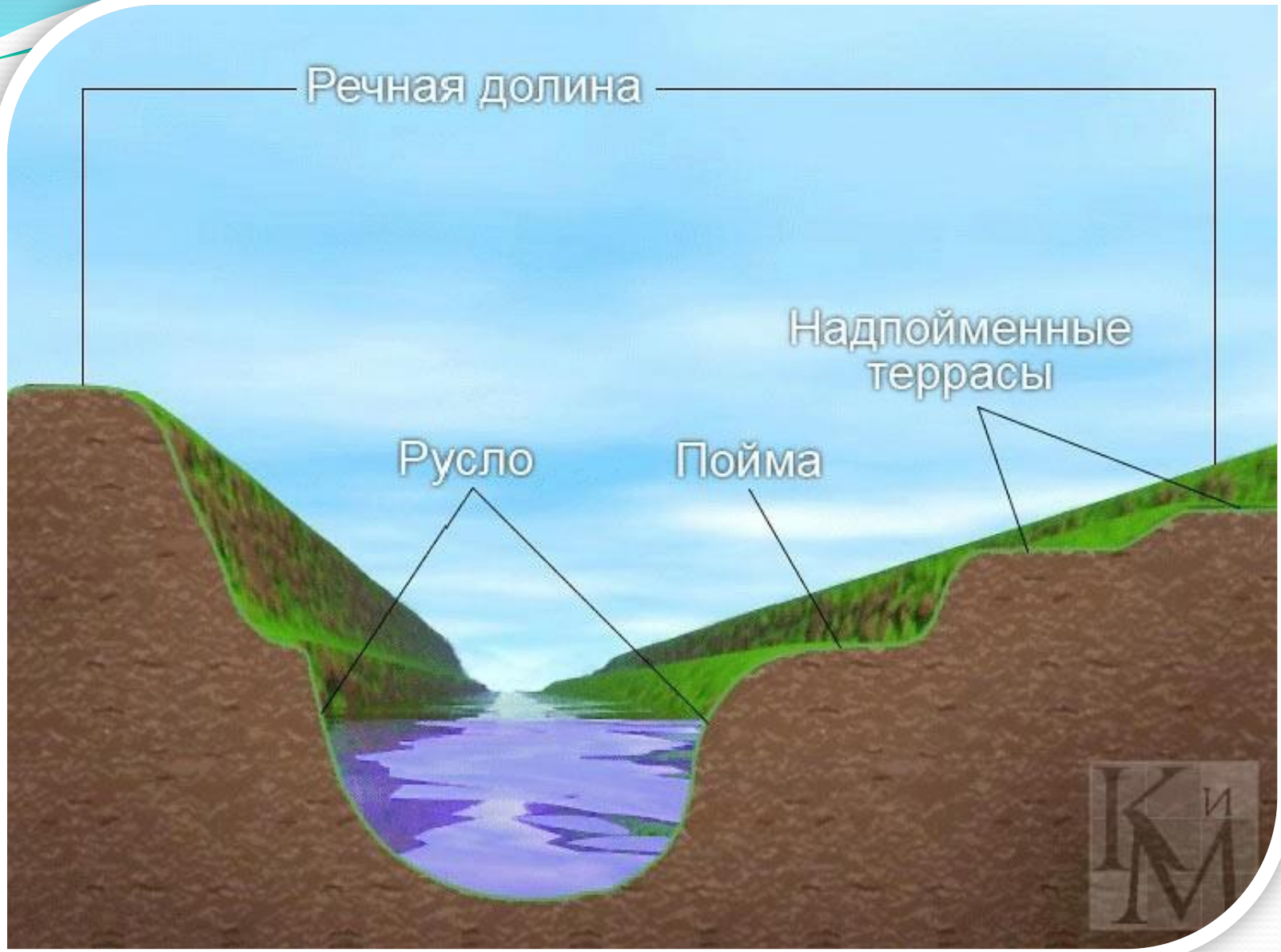

Мурманск
С.-Петербург
МОСКВА
Игарка
Якутск
Красноярск
Хабаровск
Северный полярный круг
31.III
28.II
31.V
30.IV
30.IV
31.III
Начало ледостава на реках
в октябре
в ноябре
в декабре
ледостава обычно не бывает
– 28.II –
Даты начала весеннего ледохода на реках

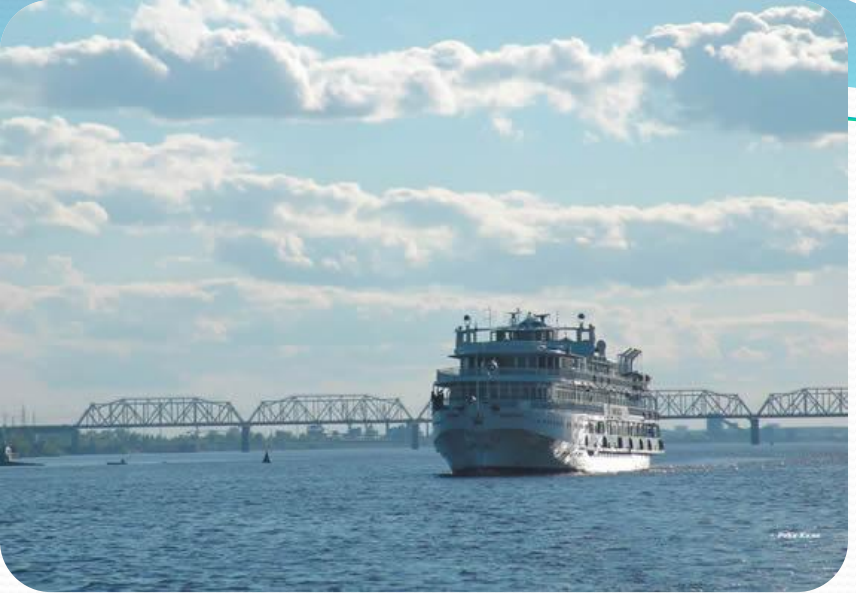

Речная долина
Надпойменные террасы
Русло
Пойма

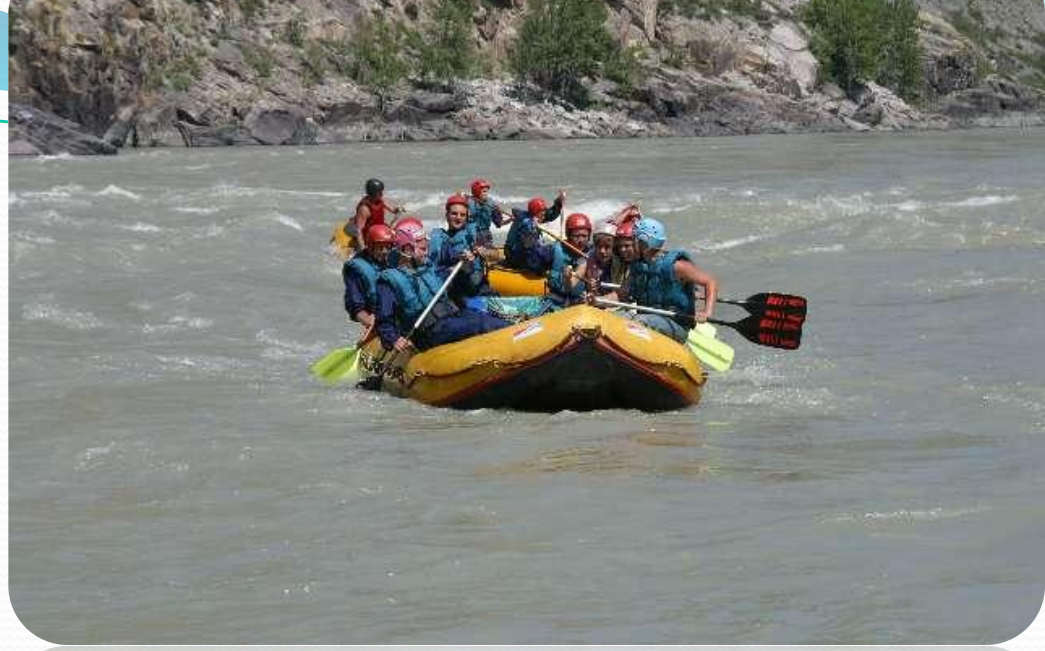

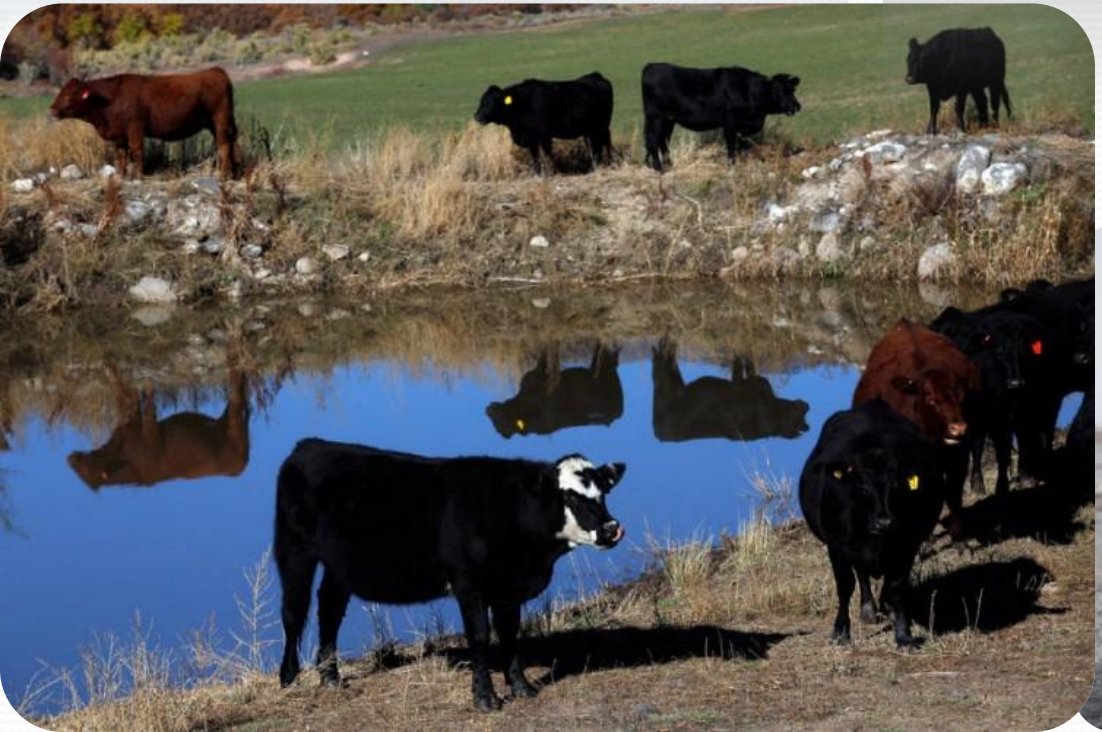

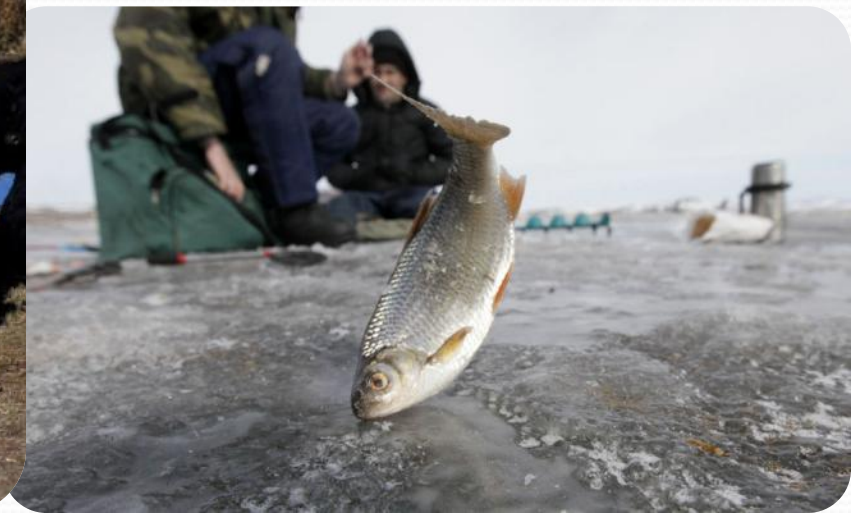

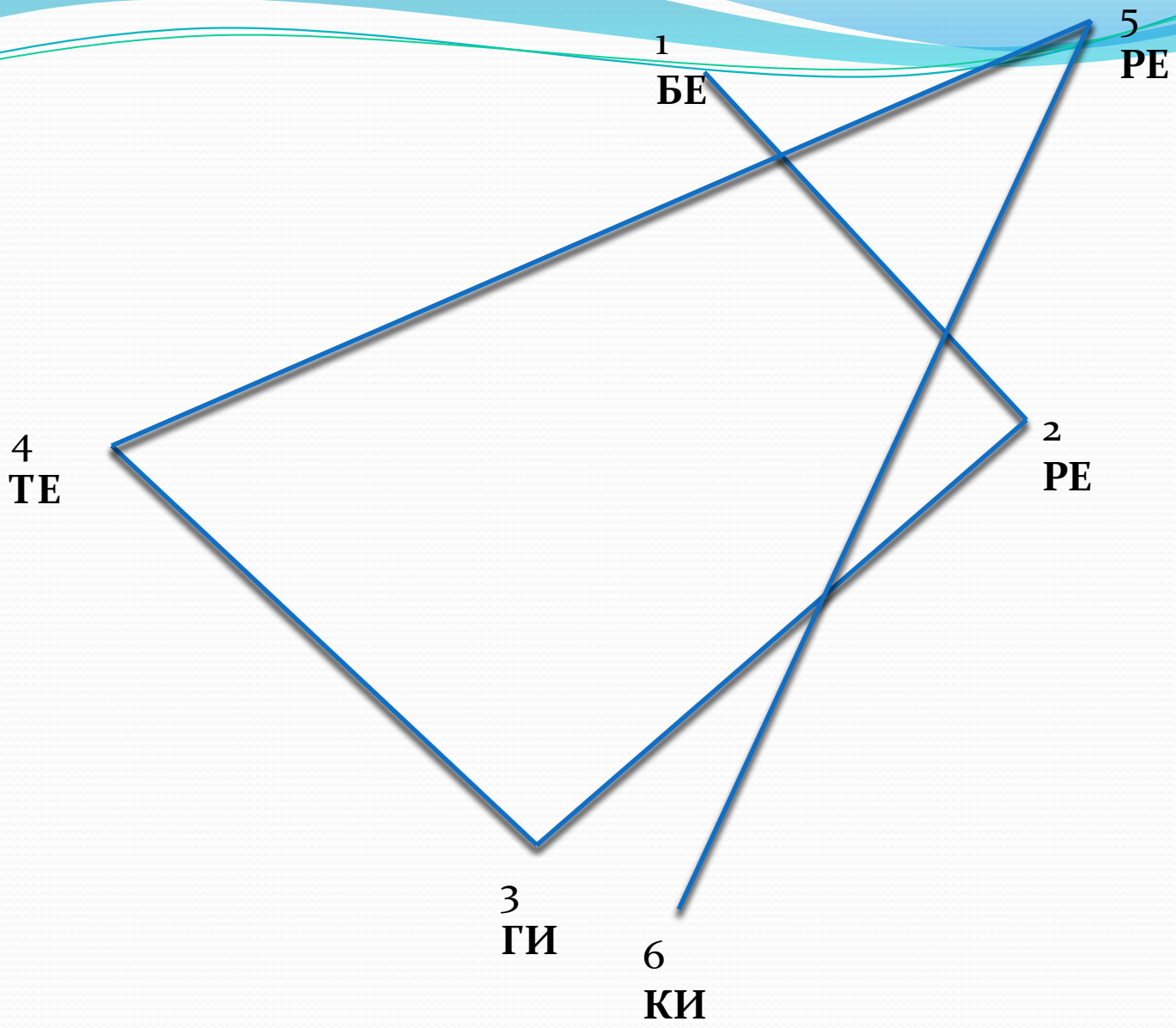
1
БЕ
5
РЕ
4
ТЕ
2
РЕ
3
ГИ
6
КИ

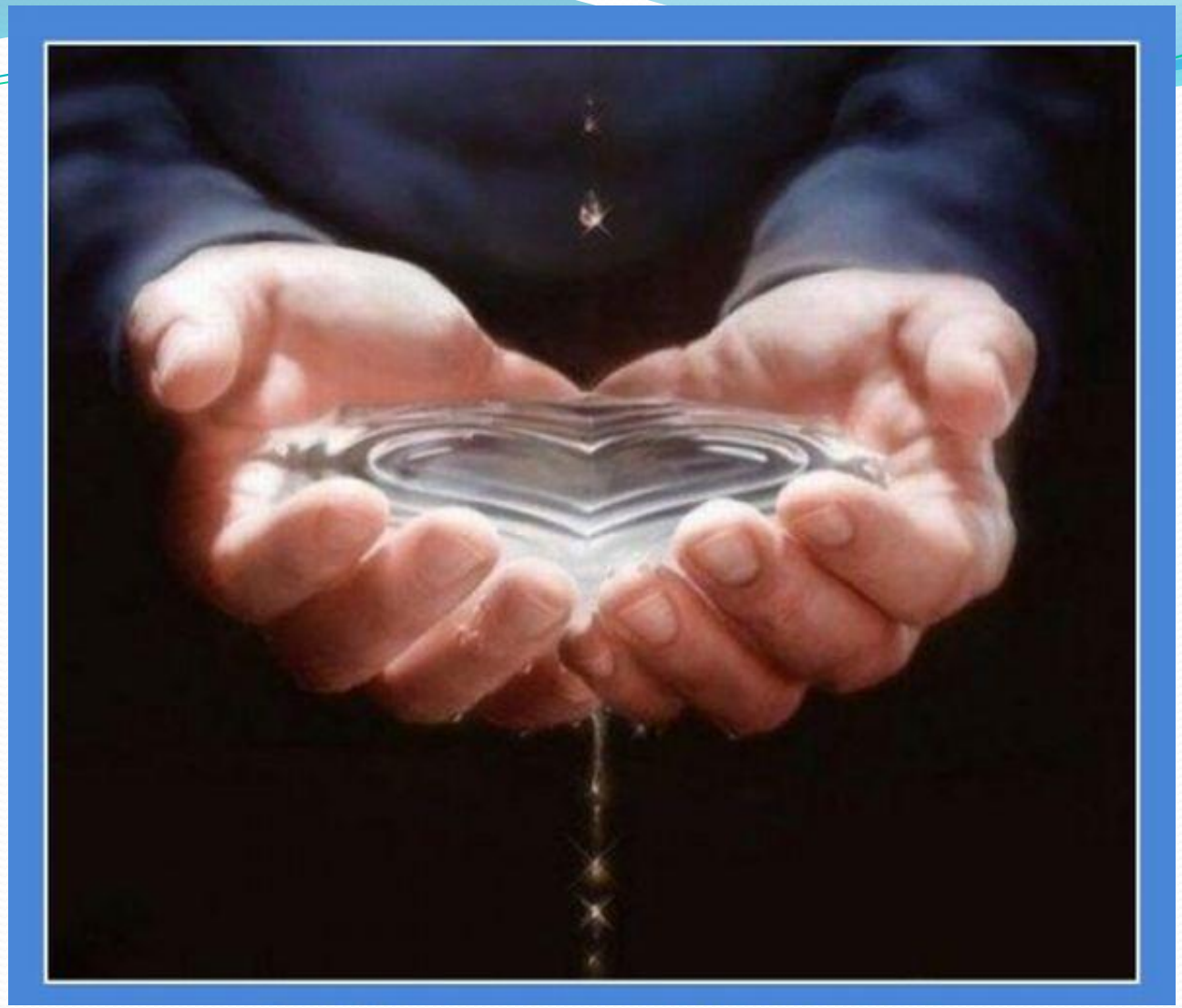

БЕРЕГИТЕ ВОДУ!

План	Действия, соответствующие пунктам плана
1. Название	1. Назвать и показать реку
1. Географическое положение:	2. Определить
а) на метерике	а) на каком материке и в какой его части находится;
б) относительно других объектов	б) положение относительно крупных географических объектов, где начинается, в каком направлении течет, куда впадает, к бассейну какой реки (или озера, моря) относится.

СМЕШАННОЕ ПИТАНИЕ	**ТЕРЕК**
ДОЖДЕВОЕ ПИТАНИЕ	**ВОЛГА**
НЕ ЗАМЕРЗАЕТ	**АМУР**
ЗАМЕРЗАЕТ	**НИЛ**

Вот и к концу подошел урок,
Нам подводить пора итог.
Спасибо за работу, детки,
А я поставлю вам отметки