МАДОУ детский сад комбинированного вида №65

Тематическая игра для интерактивной доски, выполненная в программе Microsoft PowerPoint

«Геометрические фигуры»

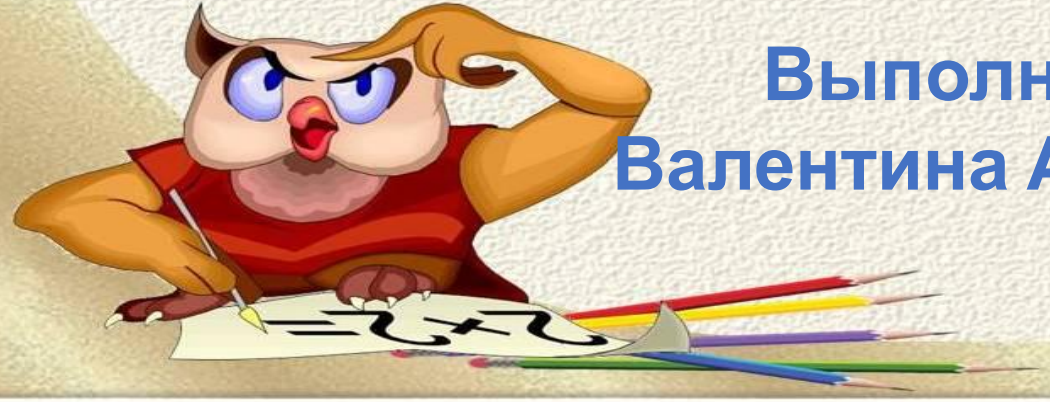

Выполнила: воспитатель,
Валентина Анатольевна Голикова

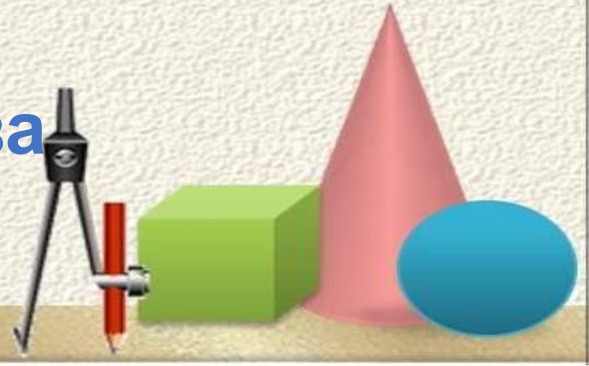

Цель игры: формирование и закрепление знаний о геометрических фигурах у детей старшего дошкольного возраста (5-6 лет, старшая группа) через тематическую игру.

Правила игры: ответить на вопросы и выбрать правильный ответ на экране. Если ответ верный – происходит движение фигуры и звучит колокольчик. При неправильном [illegible]ит глухой взрыв.

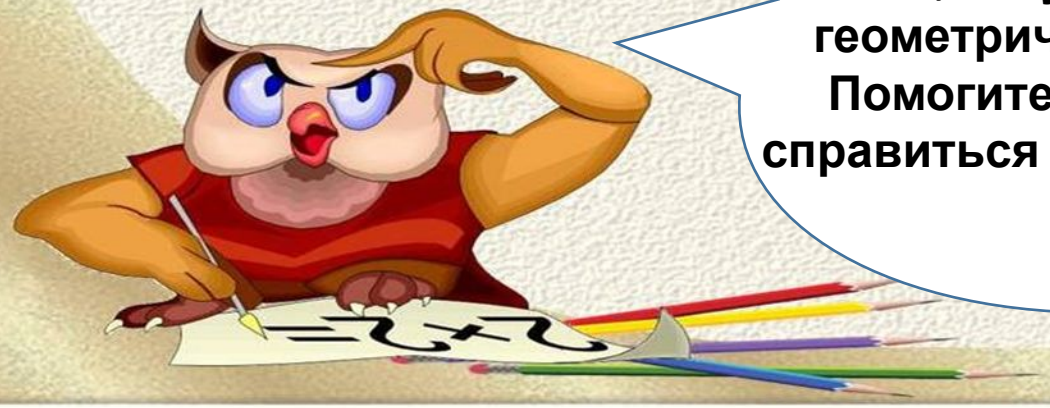

Ребята, вы уже знакомы со всеми геометрическими фигурами… Помогите, пожалуйста, и мне справиться со всеми заданиями…

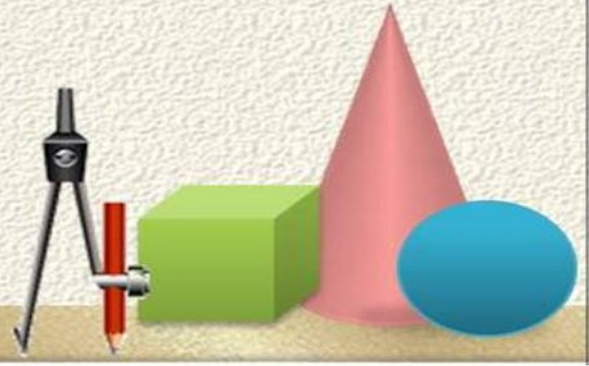

Нет углов у меня
И похож на блюдце я,
На медаль, на блинок,
На осиновый листок.
Людям я старинный друг.
Называют меня …

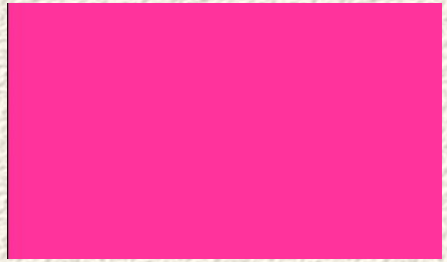

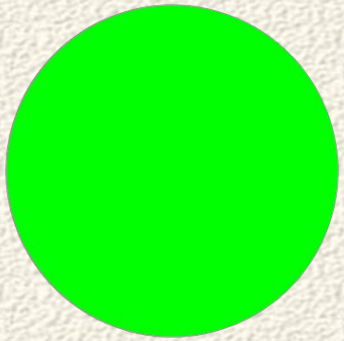

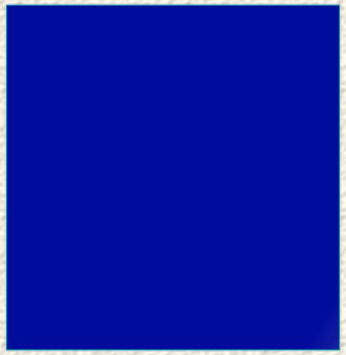

Выбери правильный ответ!!!

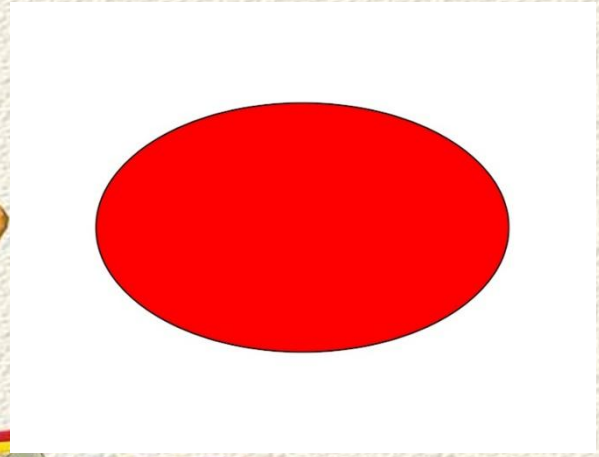

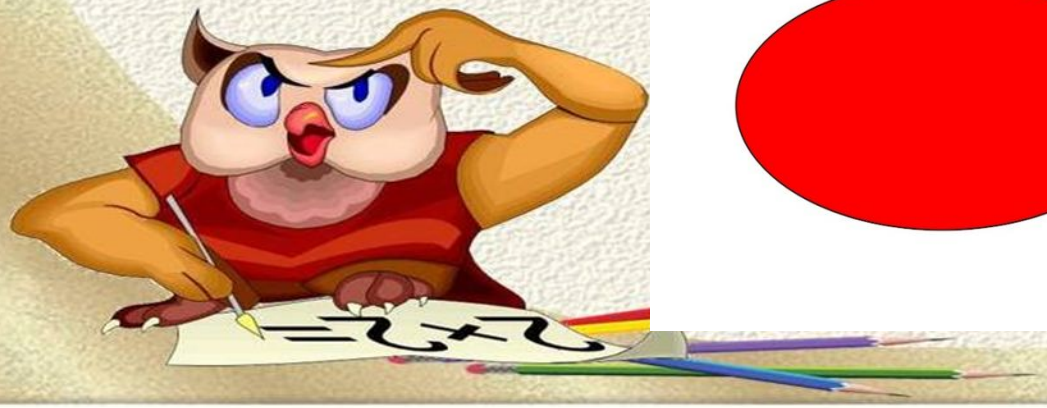

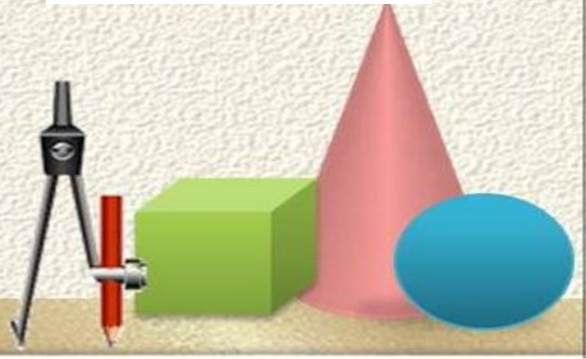

Он давно знакомый мой
Каждый угол в нём прямой,
Все четыре стороны
Одинаковой длины.
Вам его представить рад.
А зовут его …

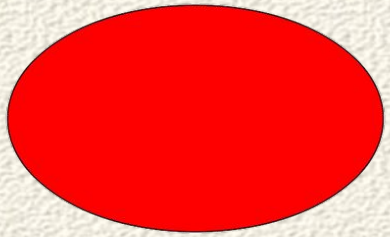

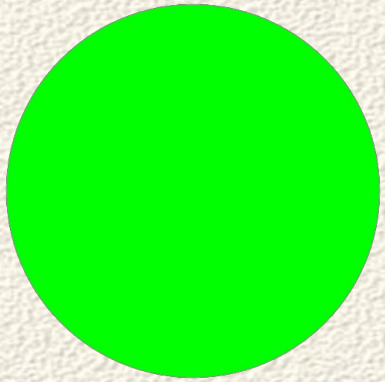

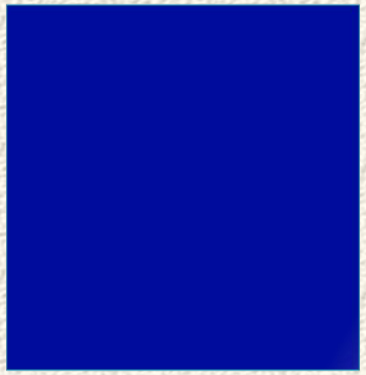

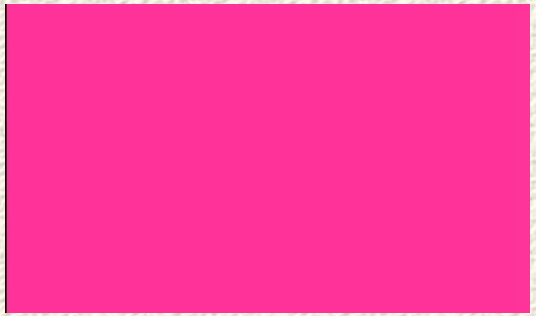

Выбери правильный ответ!!!

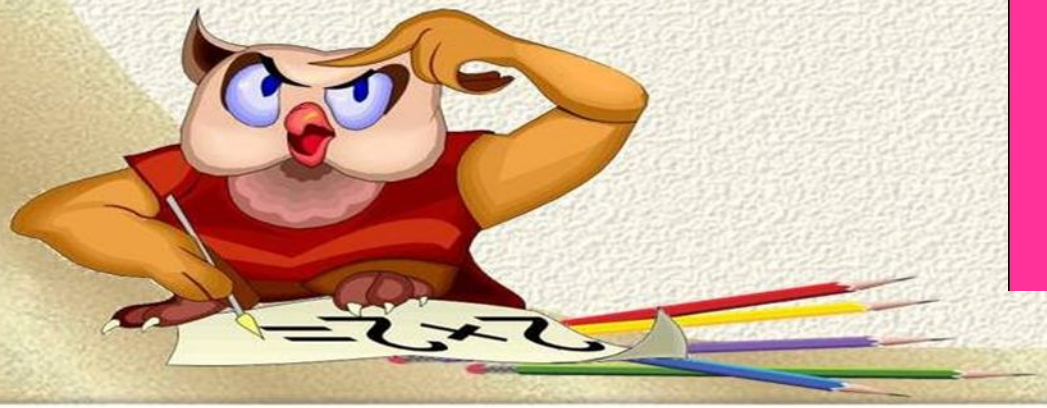

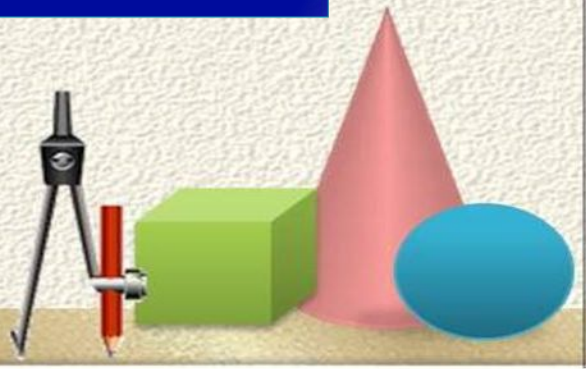

Три вершины тут видны,
Три угла, три стороны, -
Ну, пожалуй, и
довольно! –
Фигуру назови…

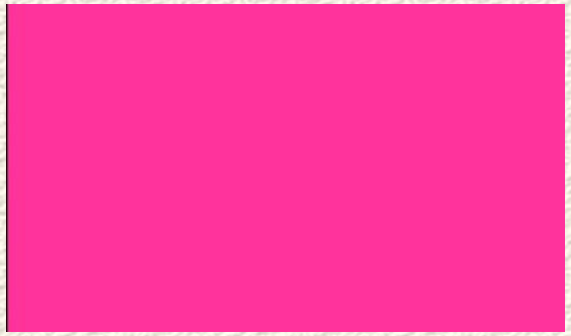

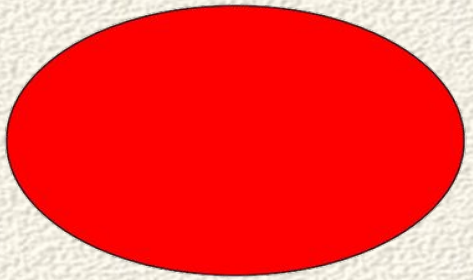

Выбери правильный ответ!!!

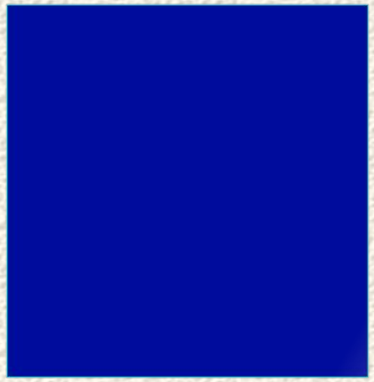

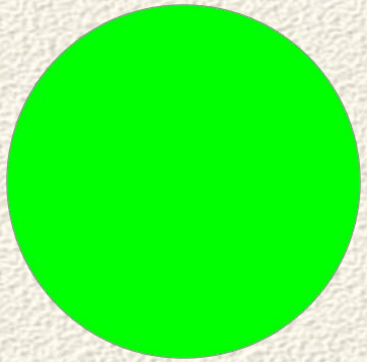

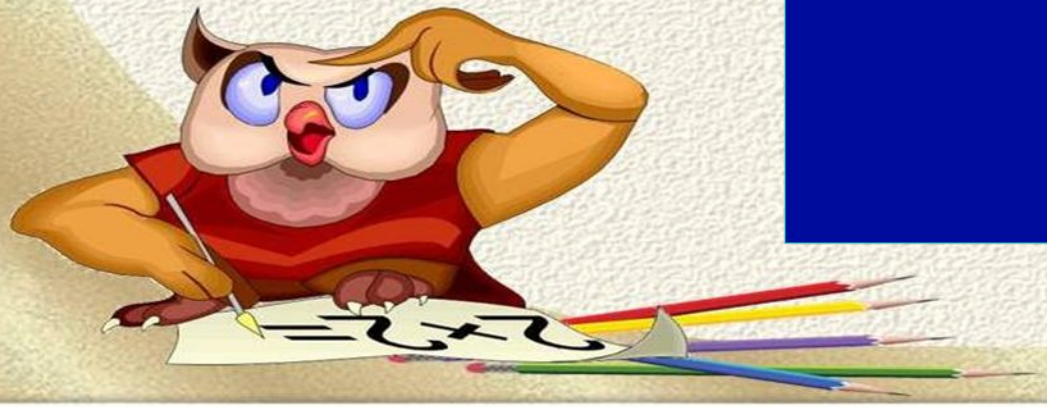

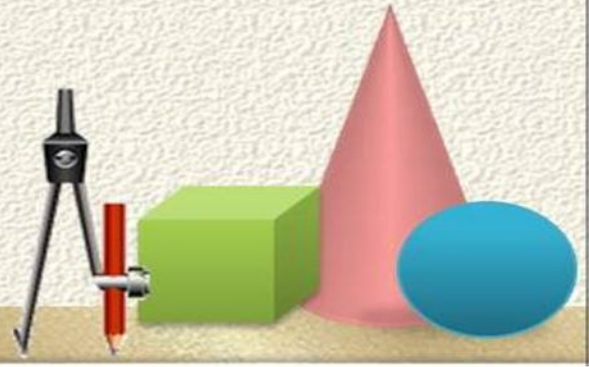

Вы подумайте, скажите…
Только помнить вы должны:
Стороны фигуры этой
Противоположные равны.

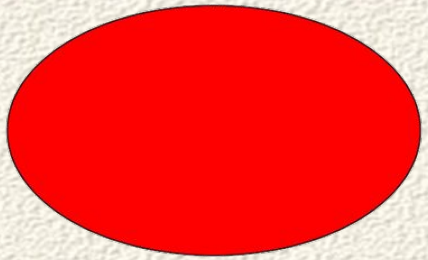

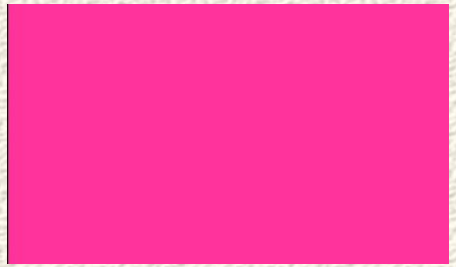

Выбери правильный ответ!!!

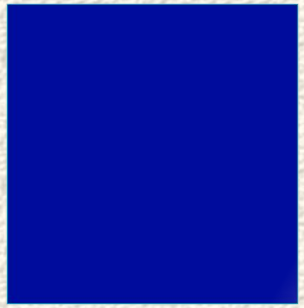

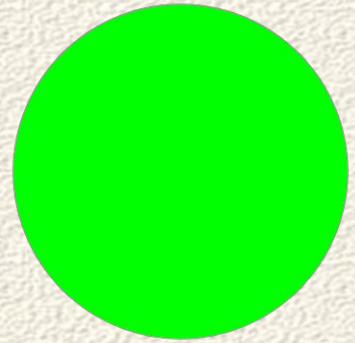

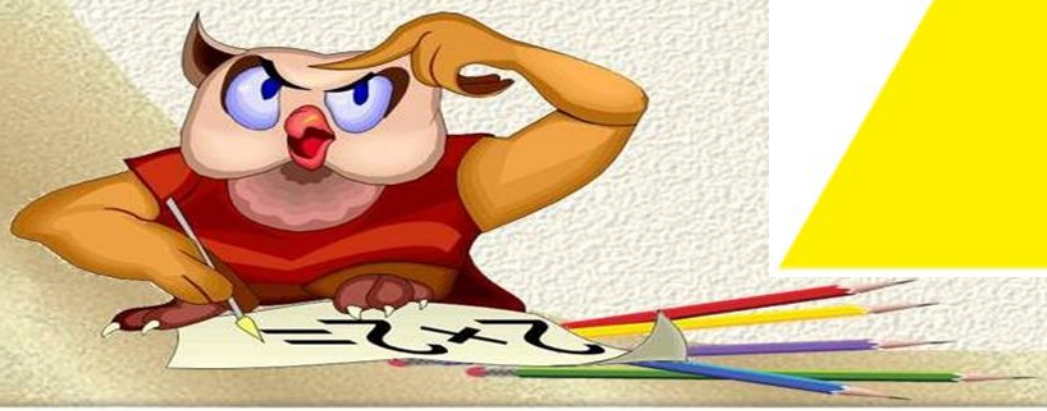

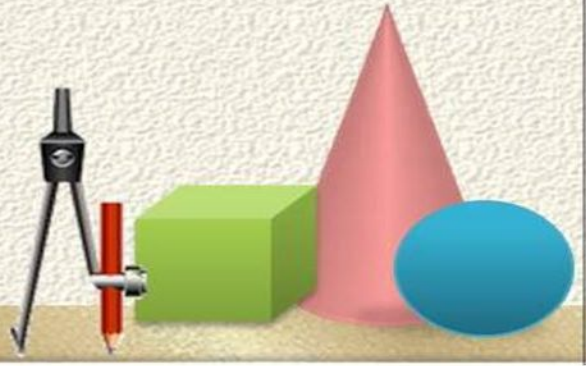

Треугольник с полукругом
Круг дразнили «толстым другом».
Круг, расстроившись до слёз,
Уже встал и вверх подрос.
Кто же угадает тут,
Как теперь его зовут…

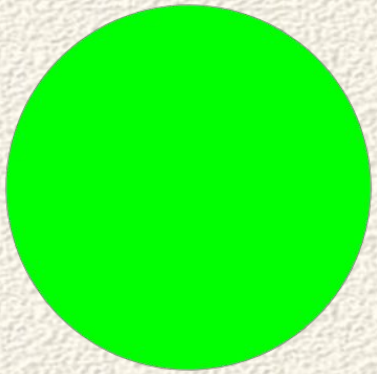

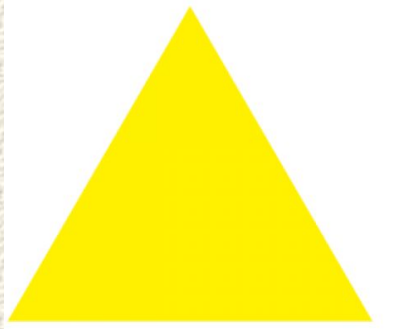

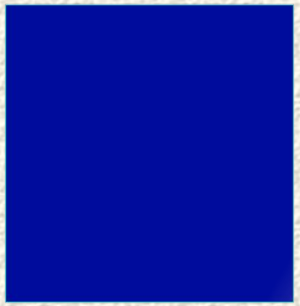

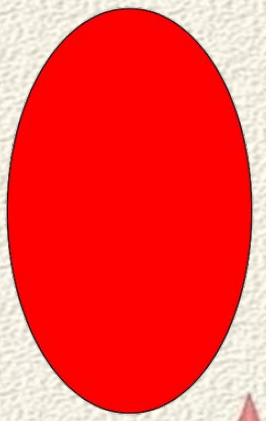

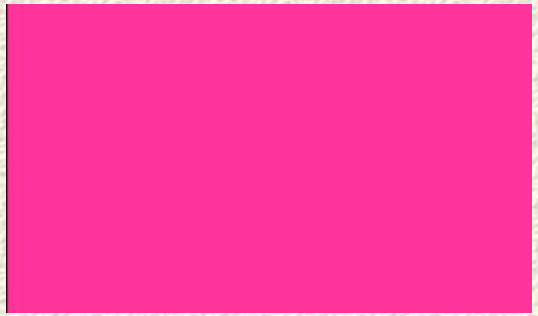

Выбери правильный ответ!!!

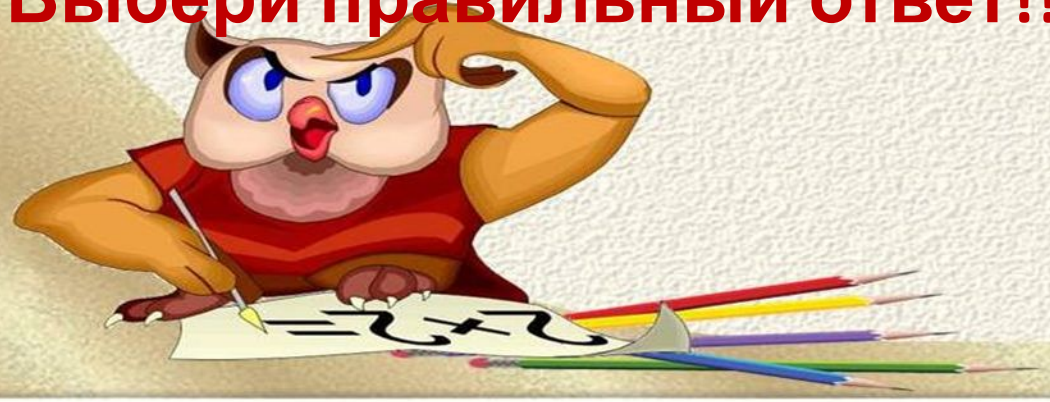

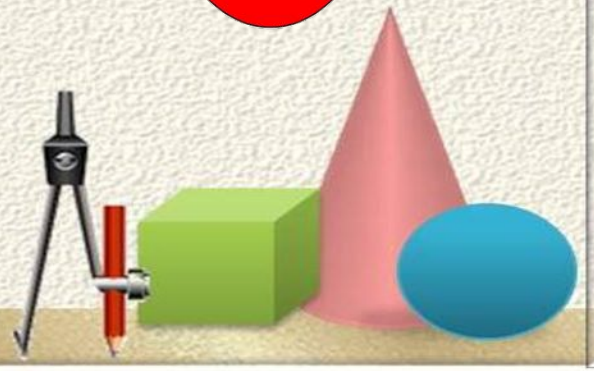

Назови фигуру, посчитай количество углов и выбери соответствующее число (правильный ответ)…

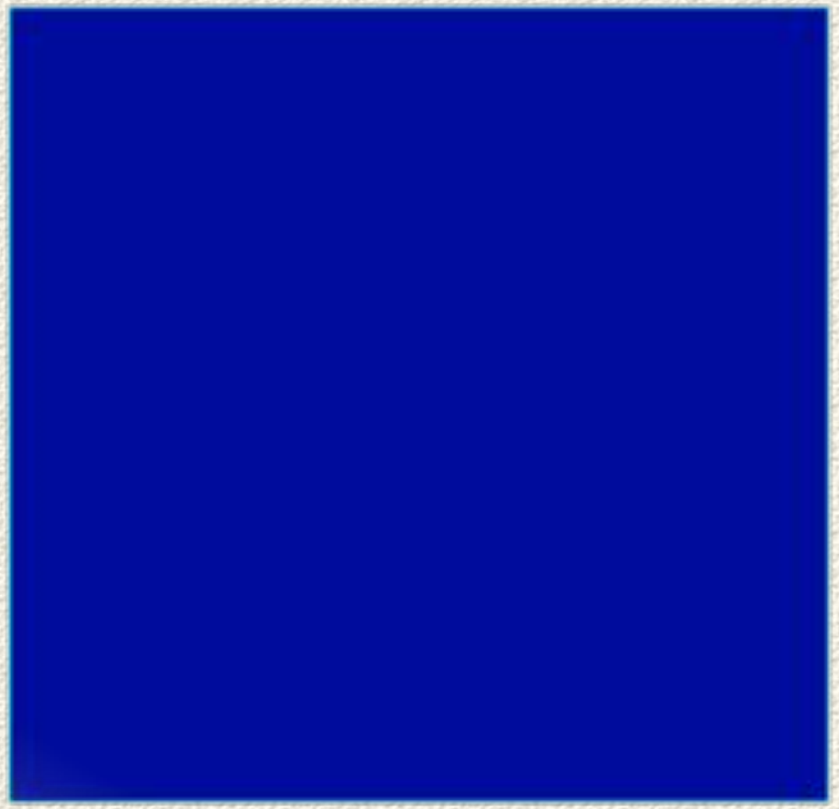

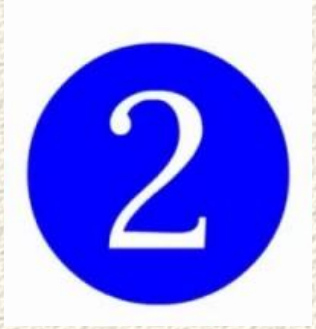

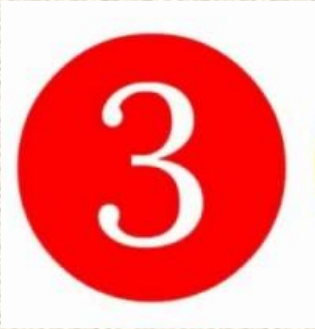

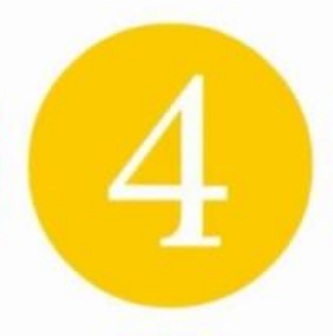

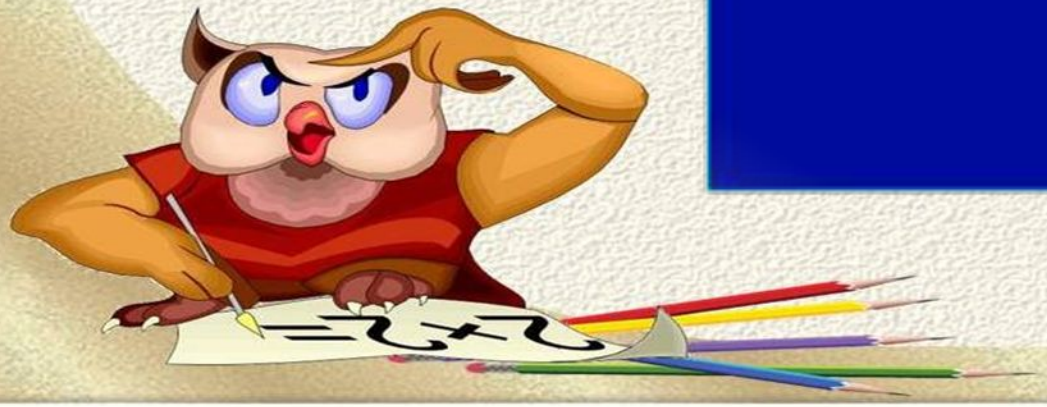

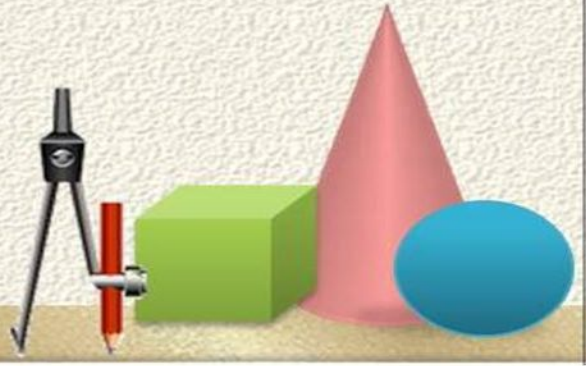

Назови фигуру и посчитай её стороны, выбери соответствующее число (правильный ответ).

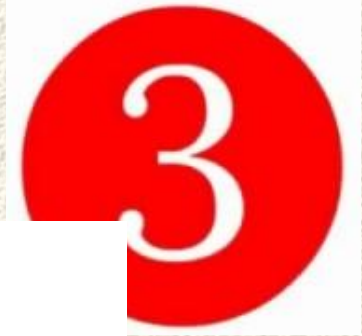

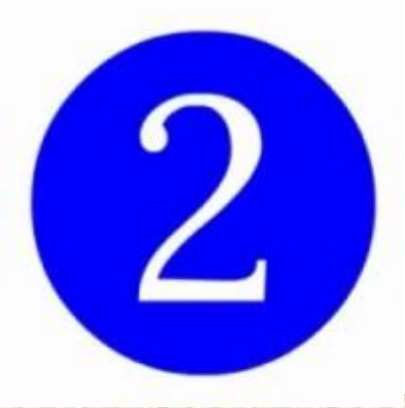

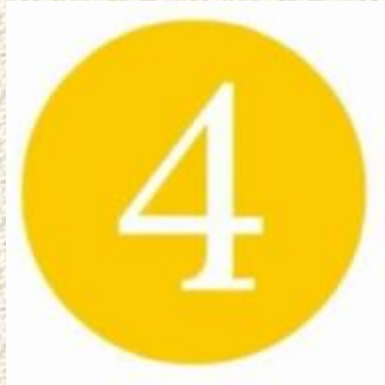

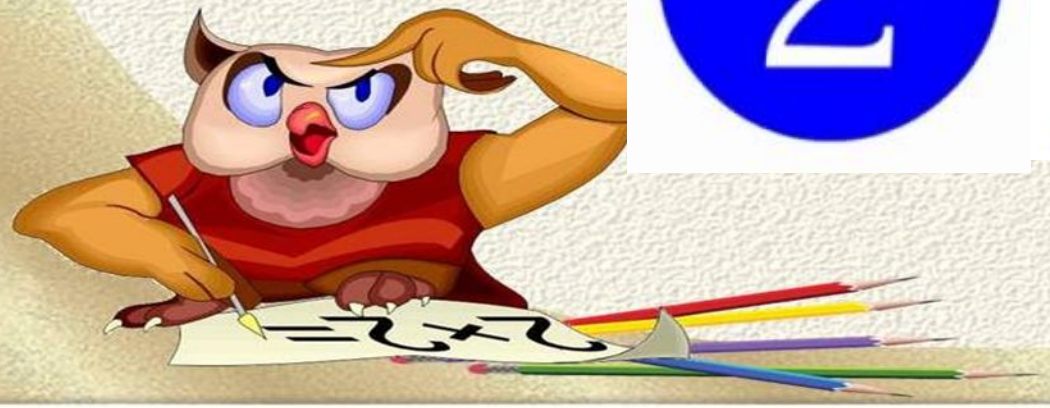

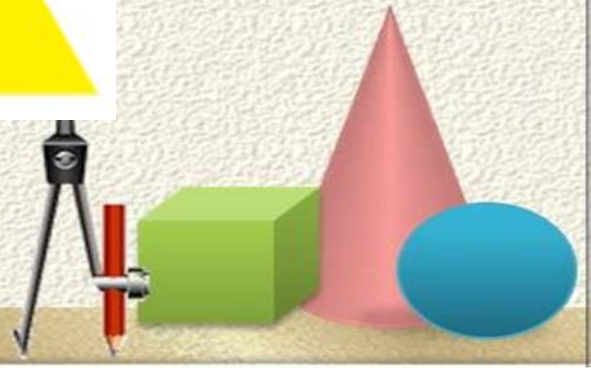

Назови фигуру, посчитай её стороны и выбери соответствующее число (правильный ответ)…

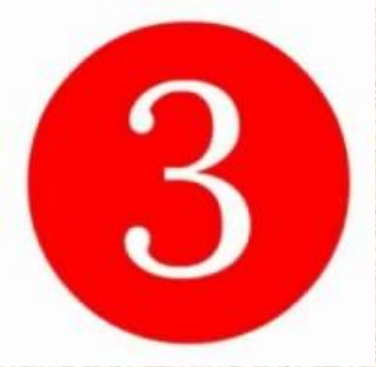

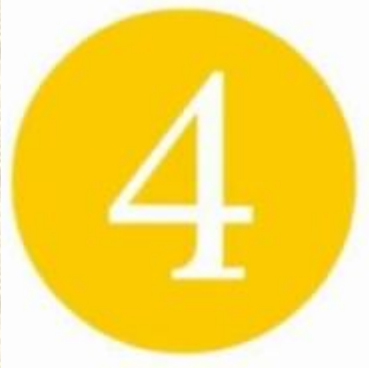

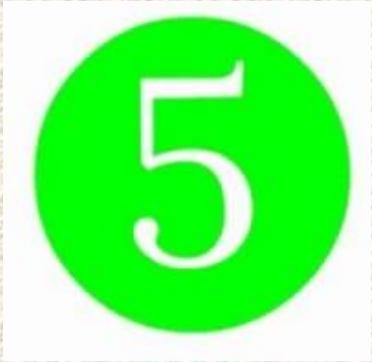

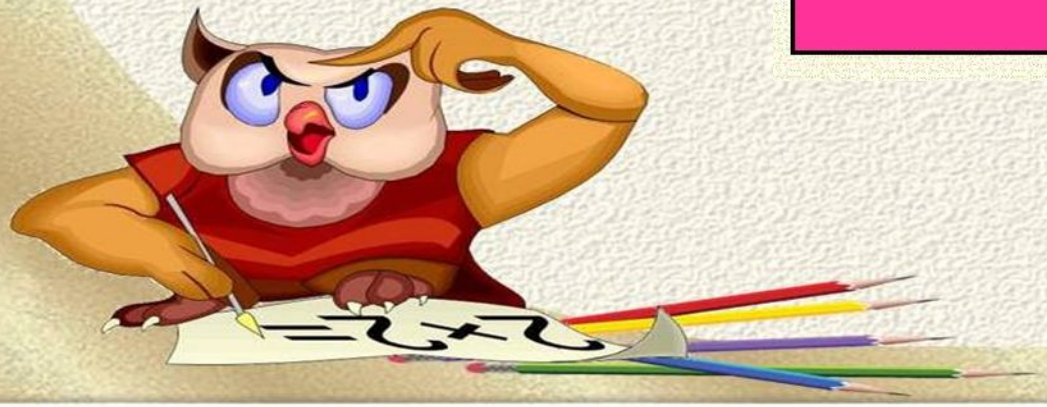

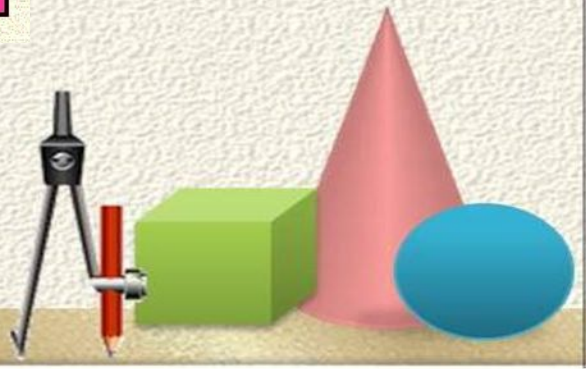

Какой фигуры не хватает в нижнем ряду, выбери правильный ответ.

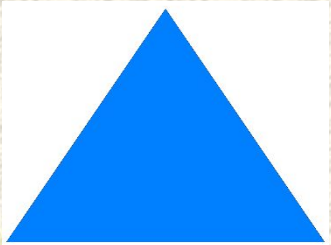

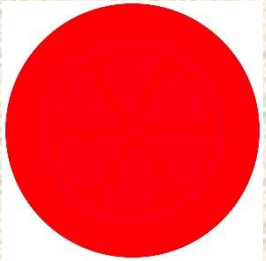

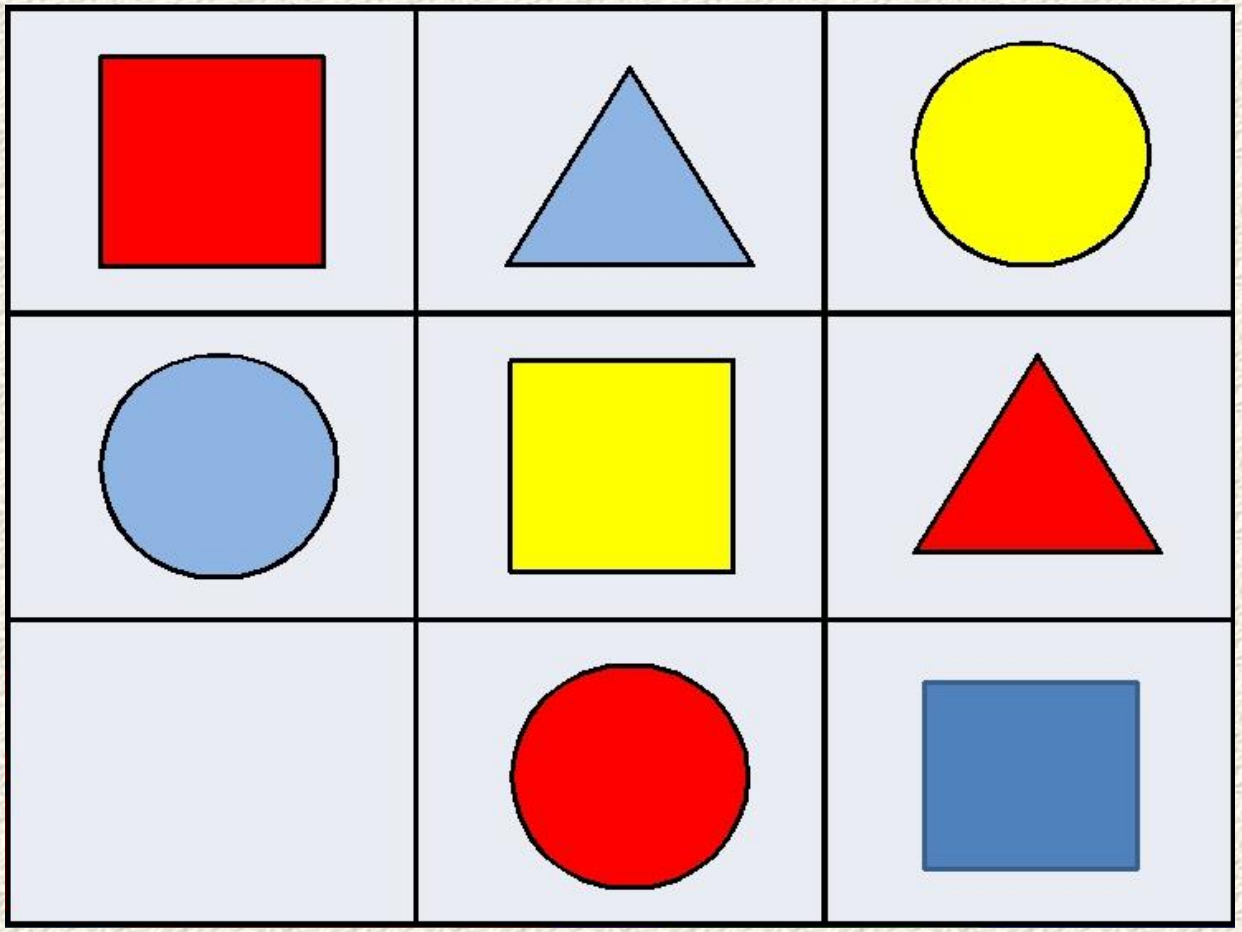

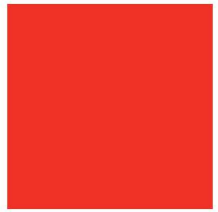

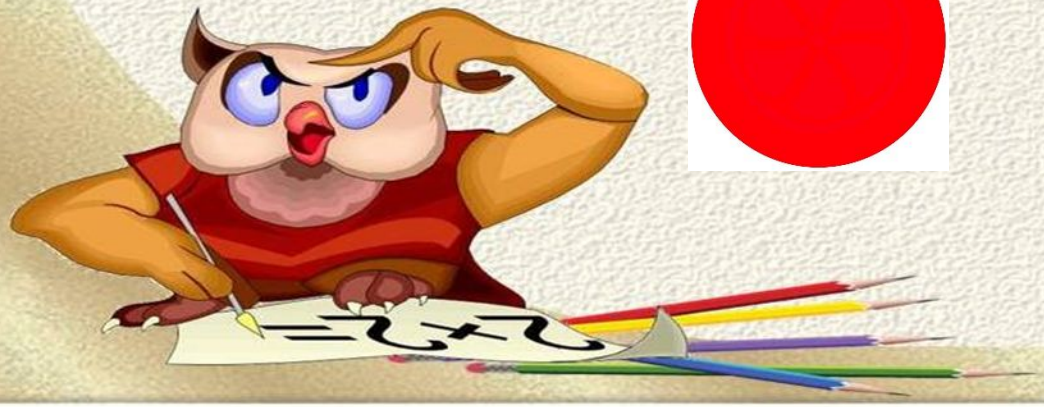

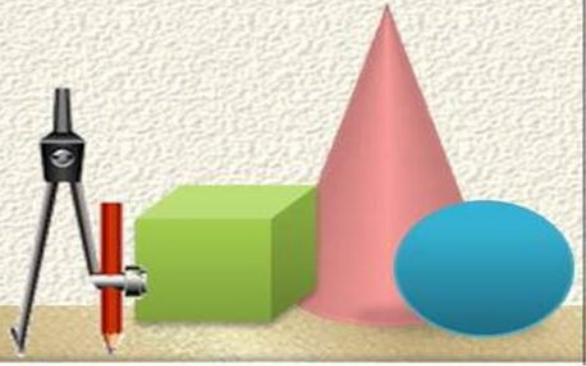

Поставь в каждый ряд недостающую фигуру…

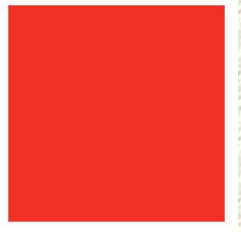

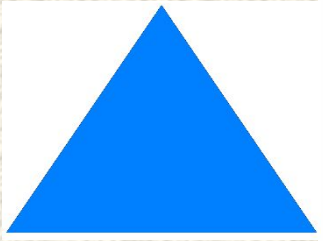

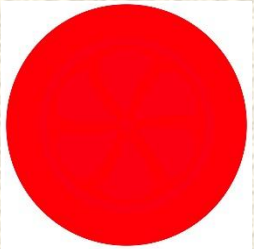

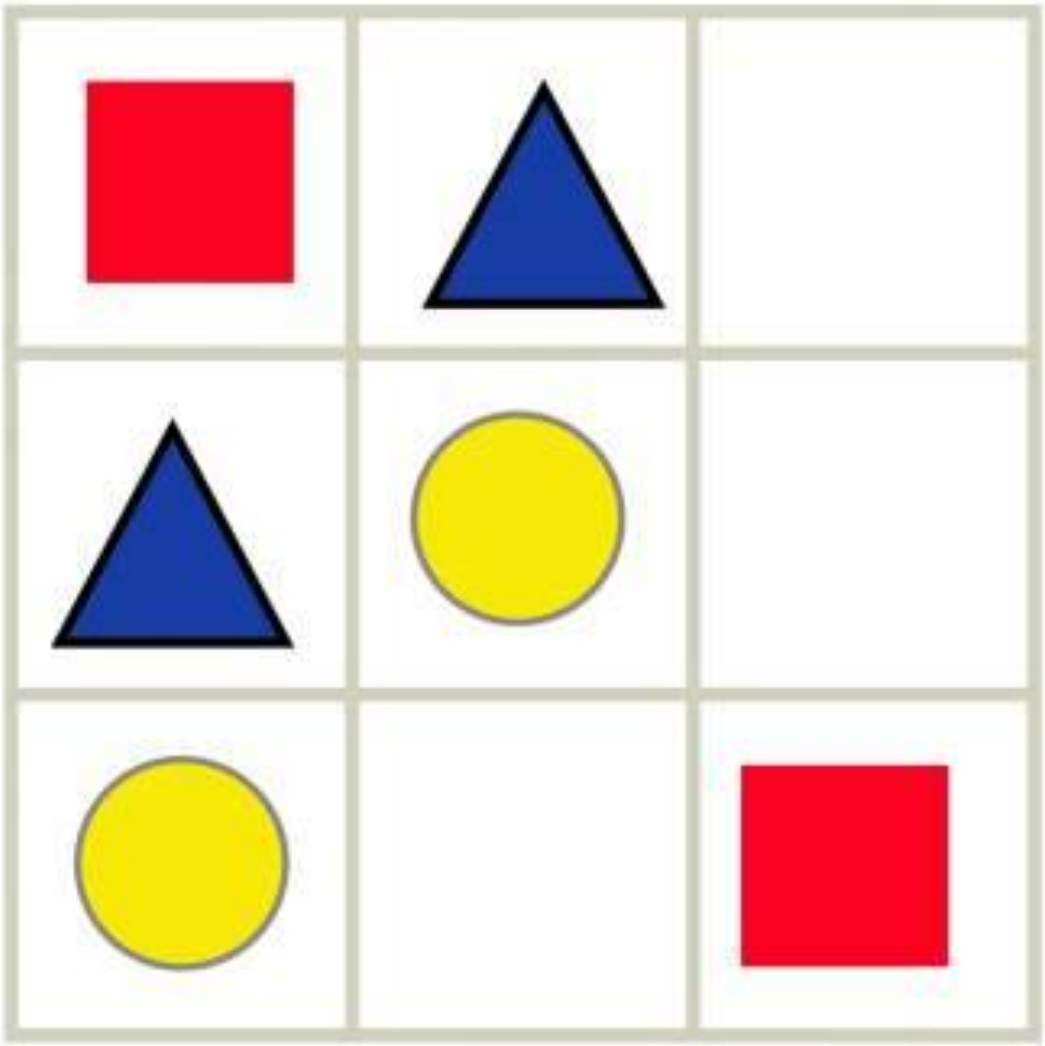

Собери все красные треугольники в коробку…

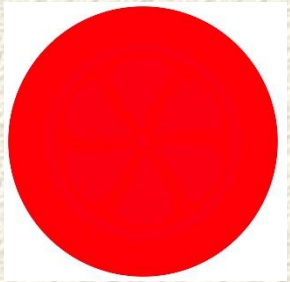

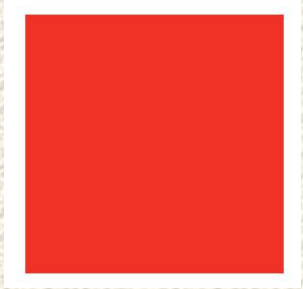

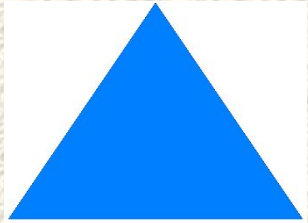

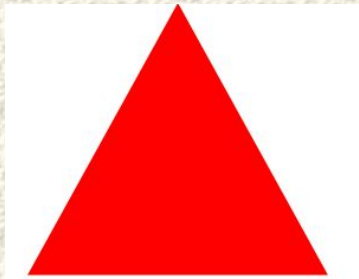

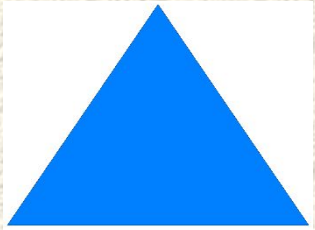

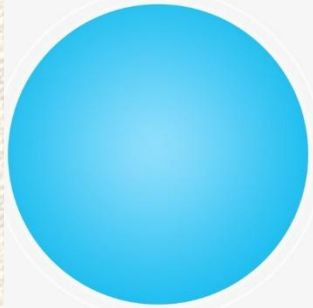

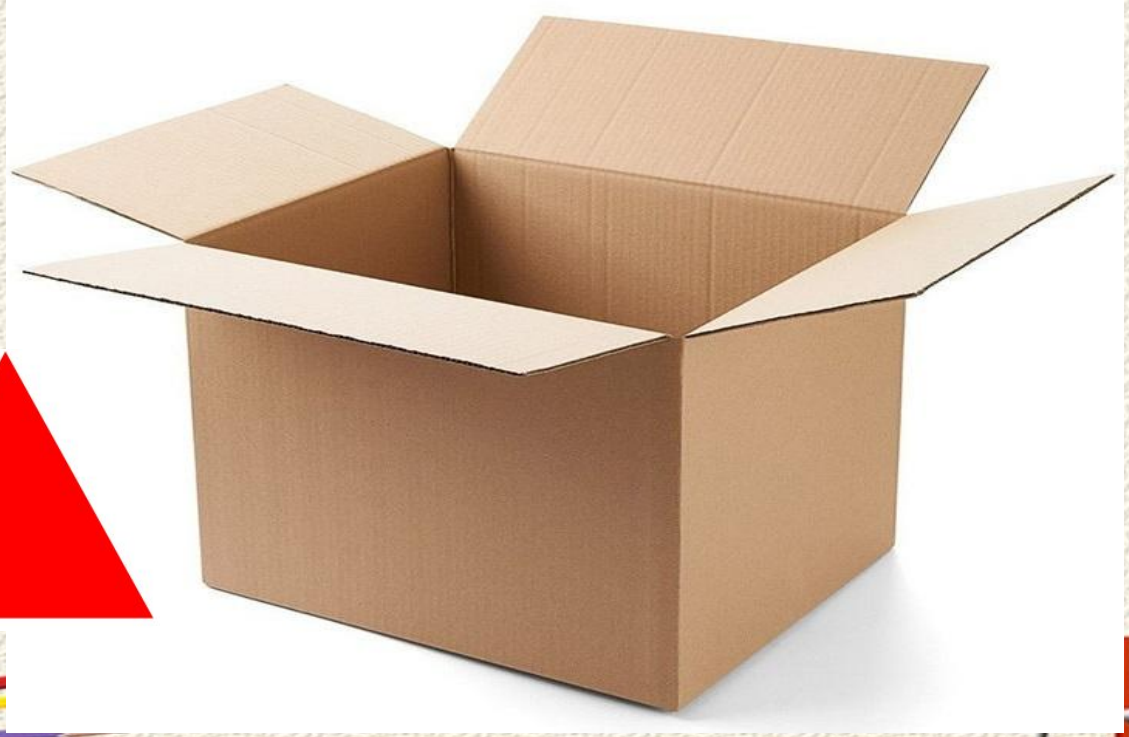

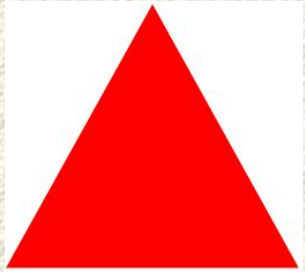

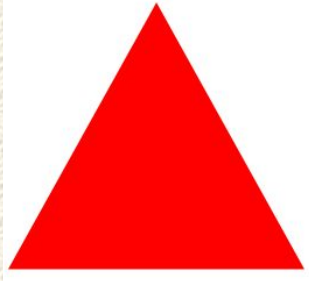

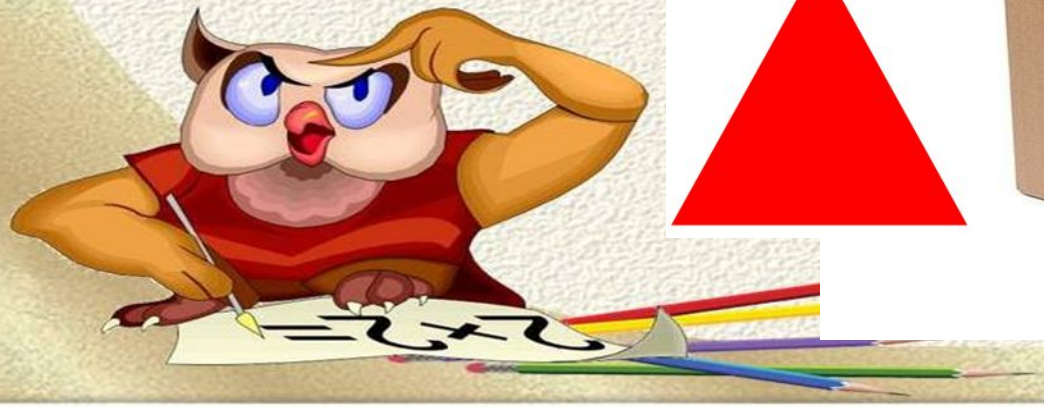

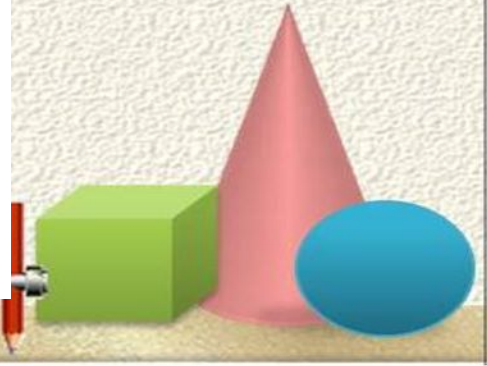

Разложи все фигуры в коробки. По какому признаку мы разложили фигуры?

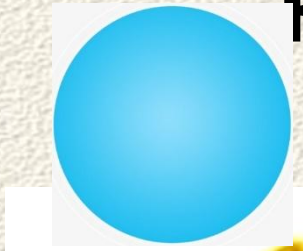

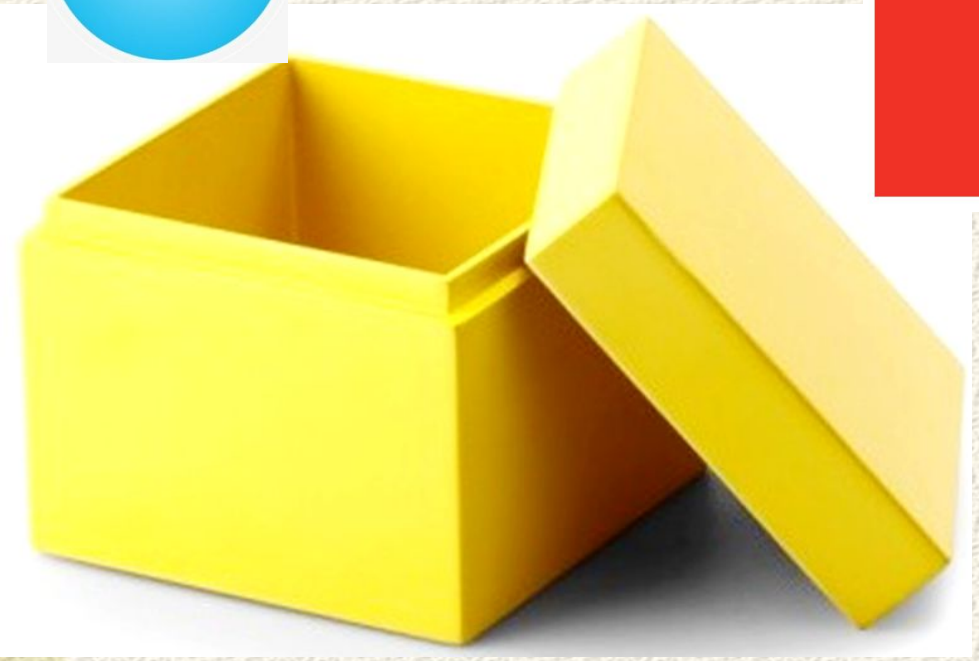

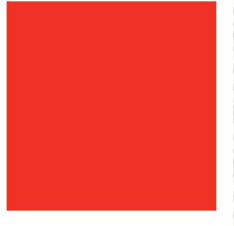

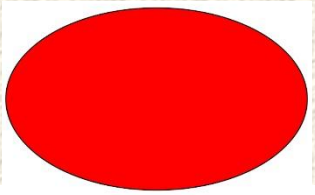

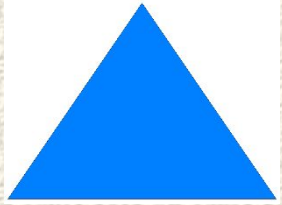

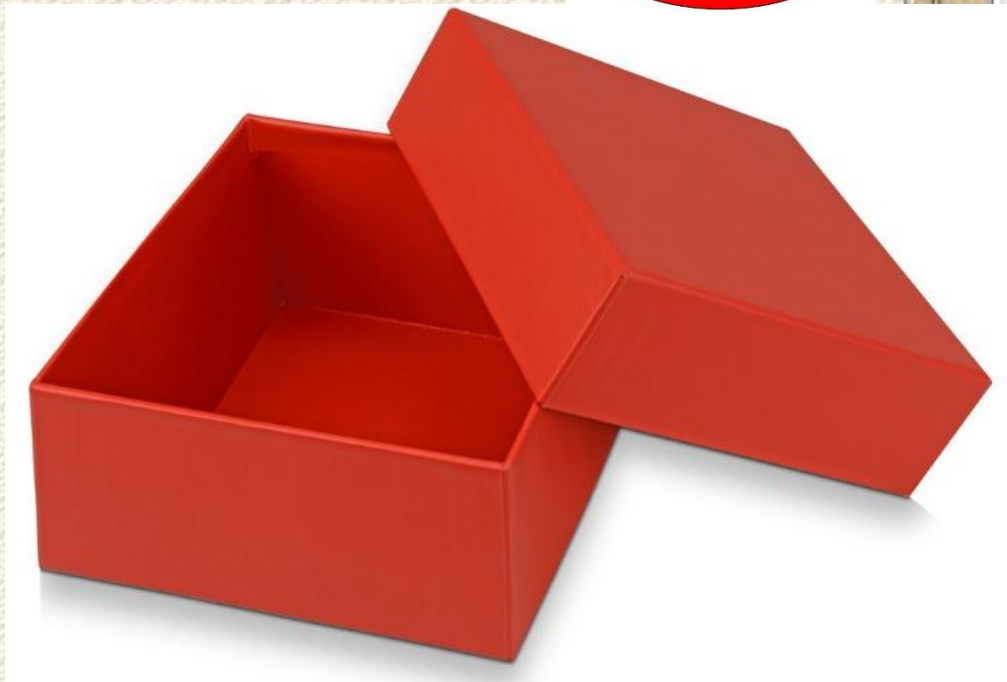

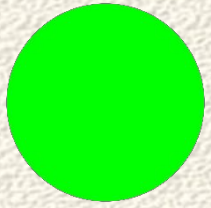

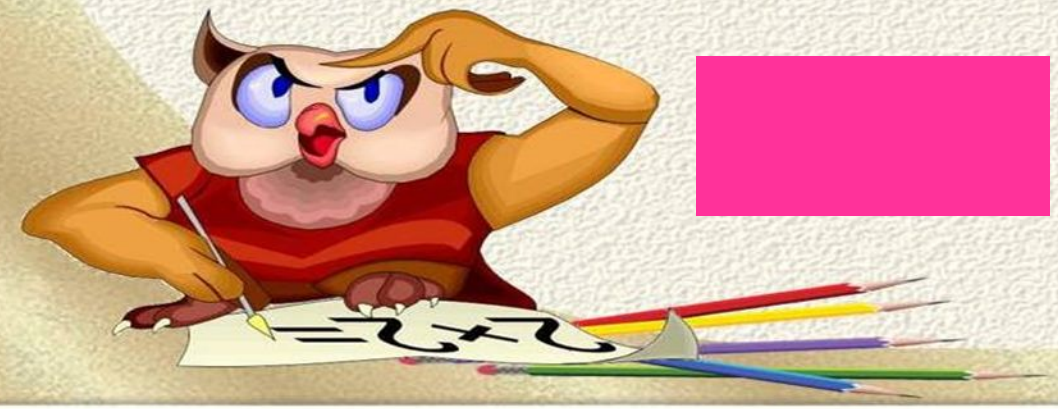

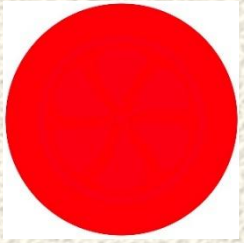

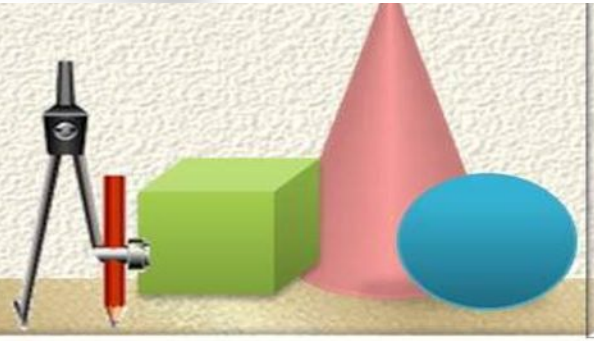

Давай составим рисунок грузовой машины из геометрических фигур… Назови фигуры, использованные в рисунке…

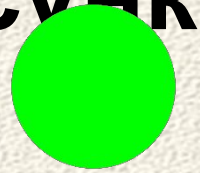

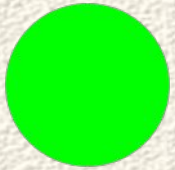

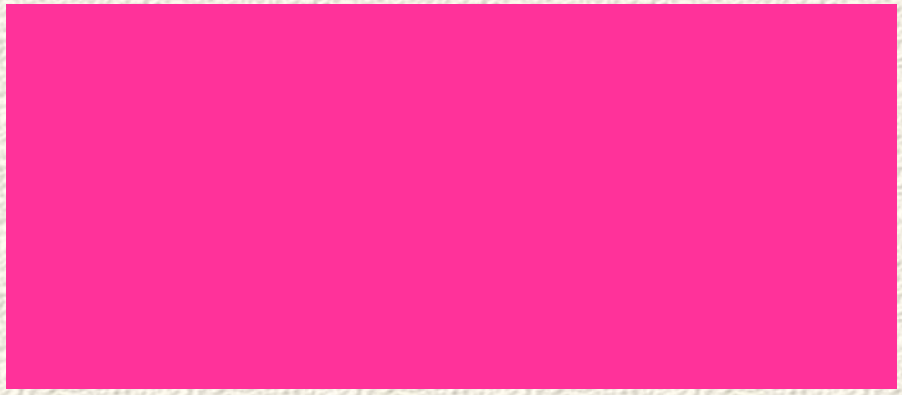

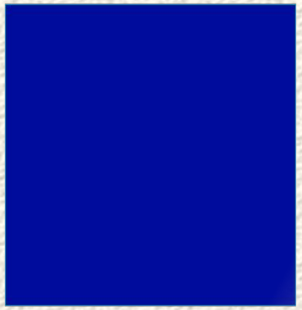

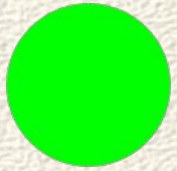

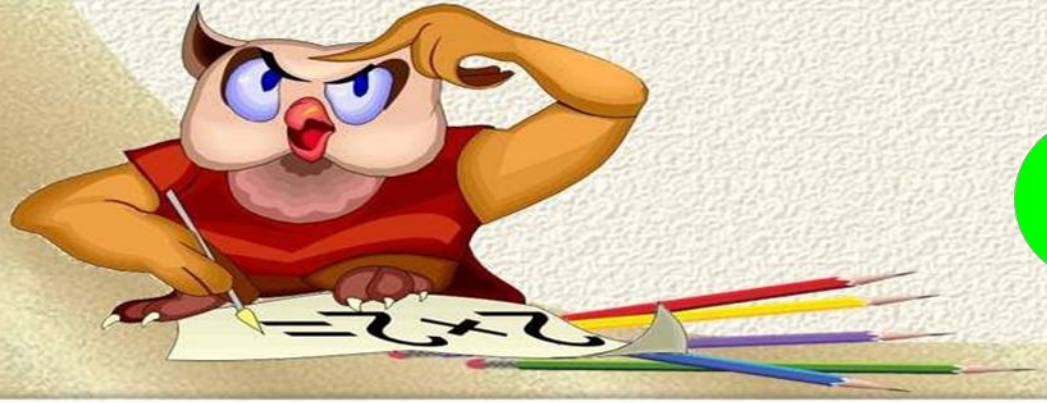

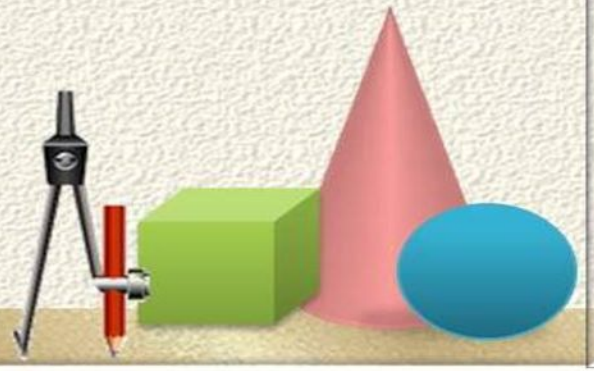

Ты большой молодец!
Вместе мы выполнили все задания и отлично прошли игру!!!

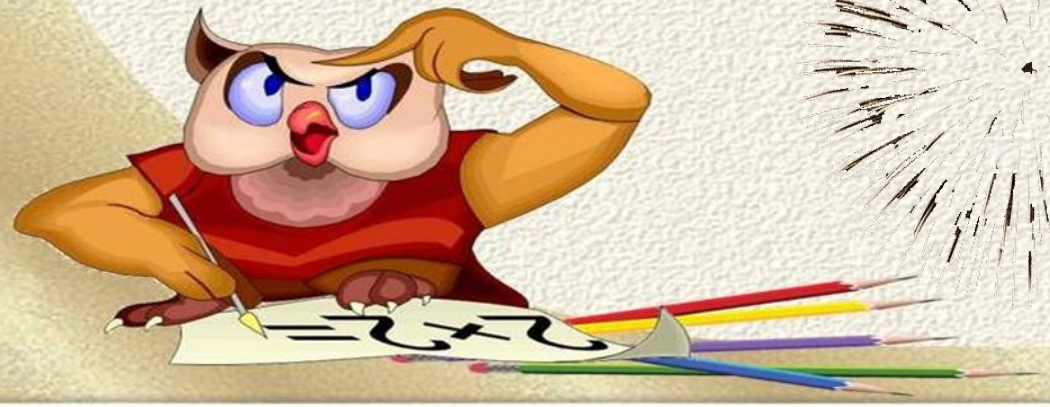

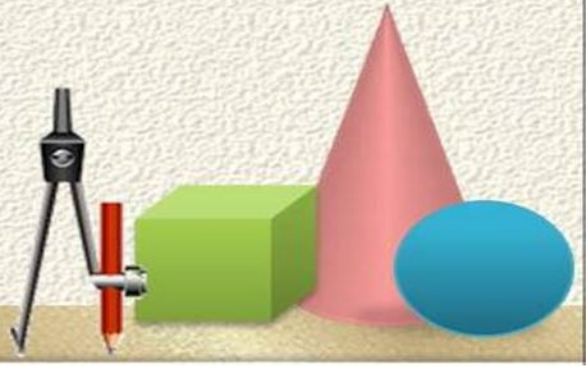