Математика. «Насекомые».

Выполнила: Паталах А.В.

Отгадай загадку

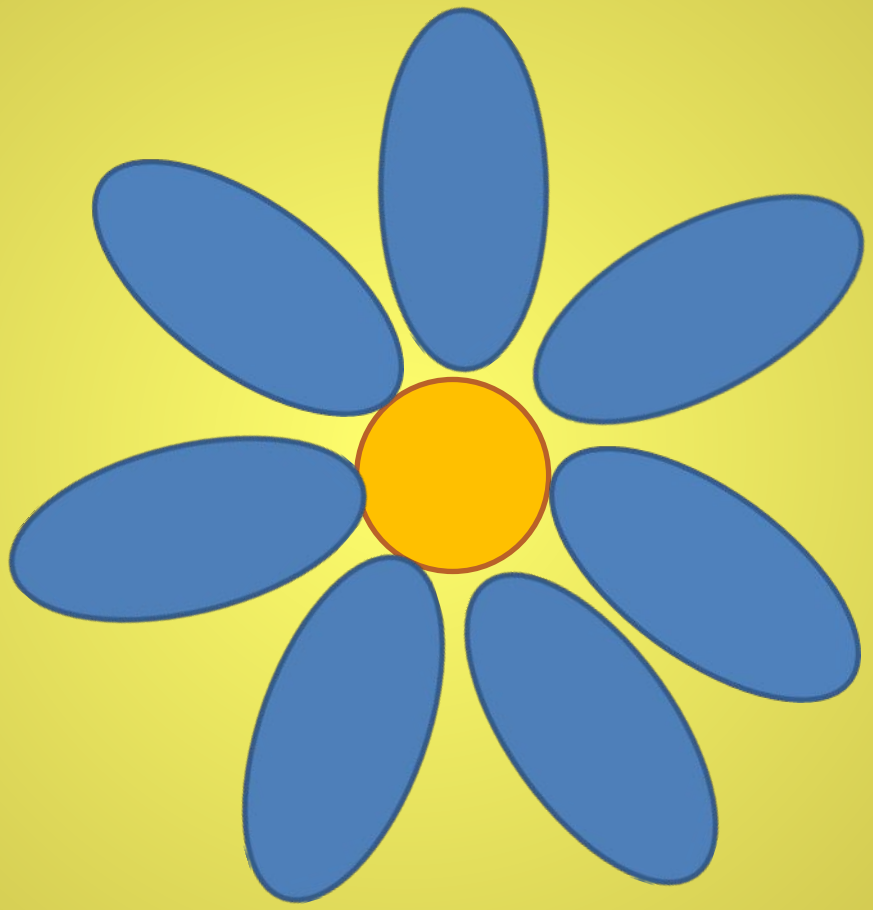

Отгадай загадку. Посчитай

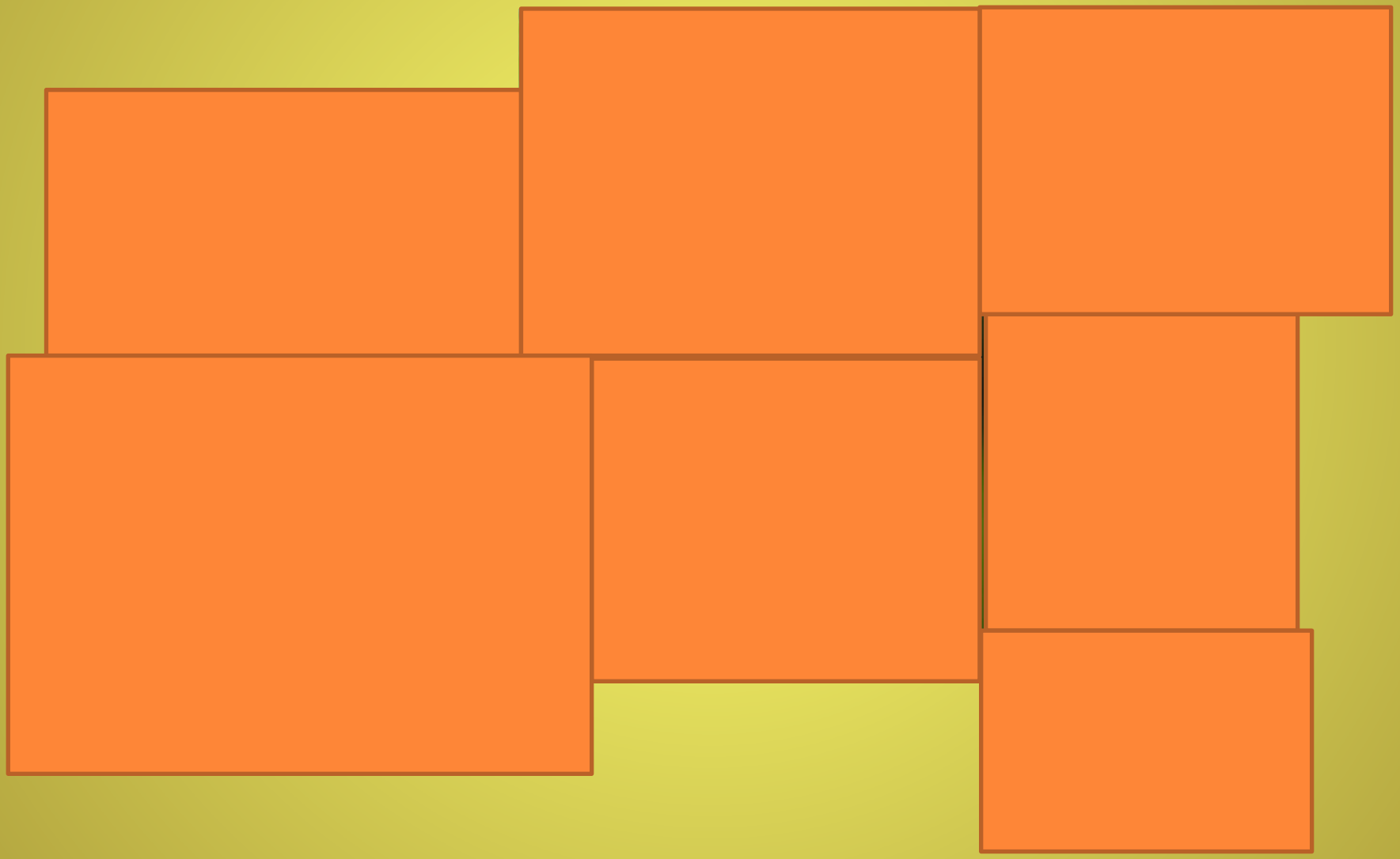

Реши задачу

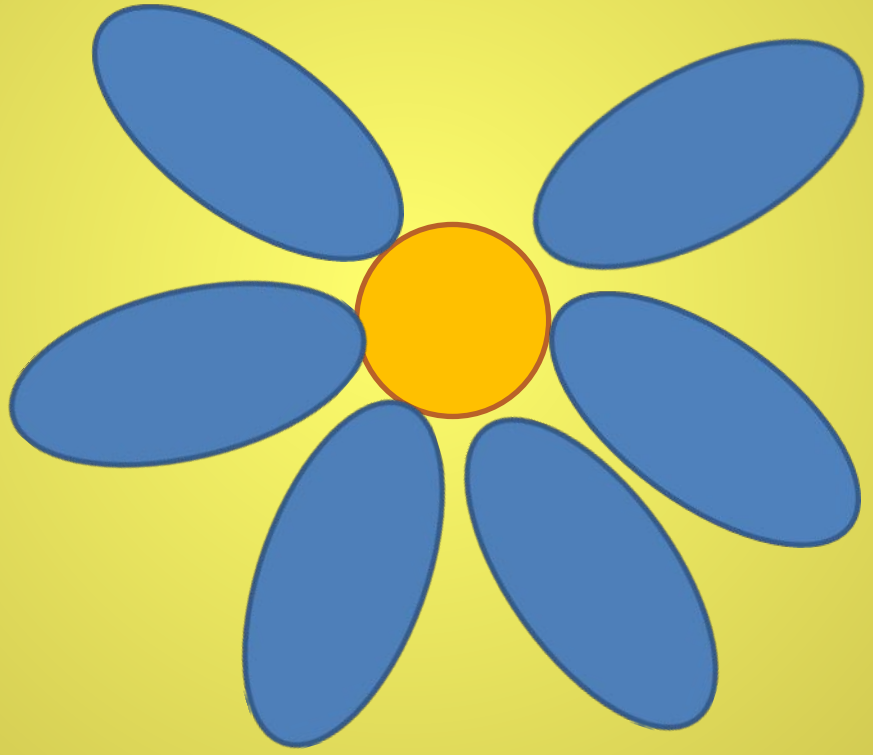

Реши задачу.
Составь условие задачи.

-

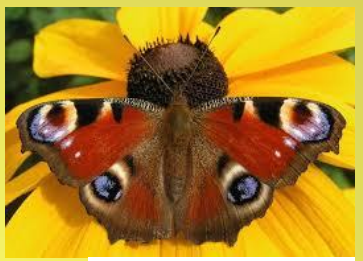

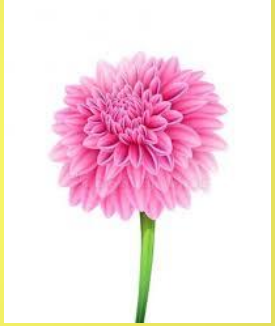

-

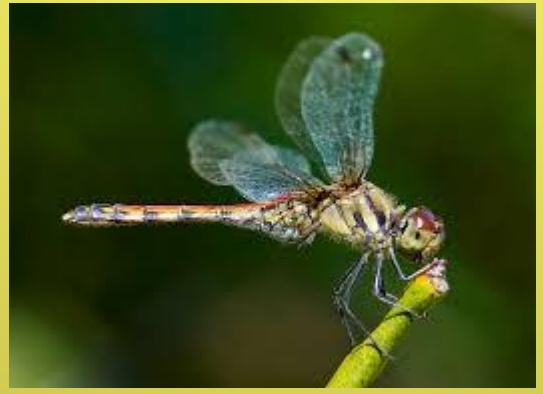

Назови фигуры

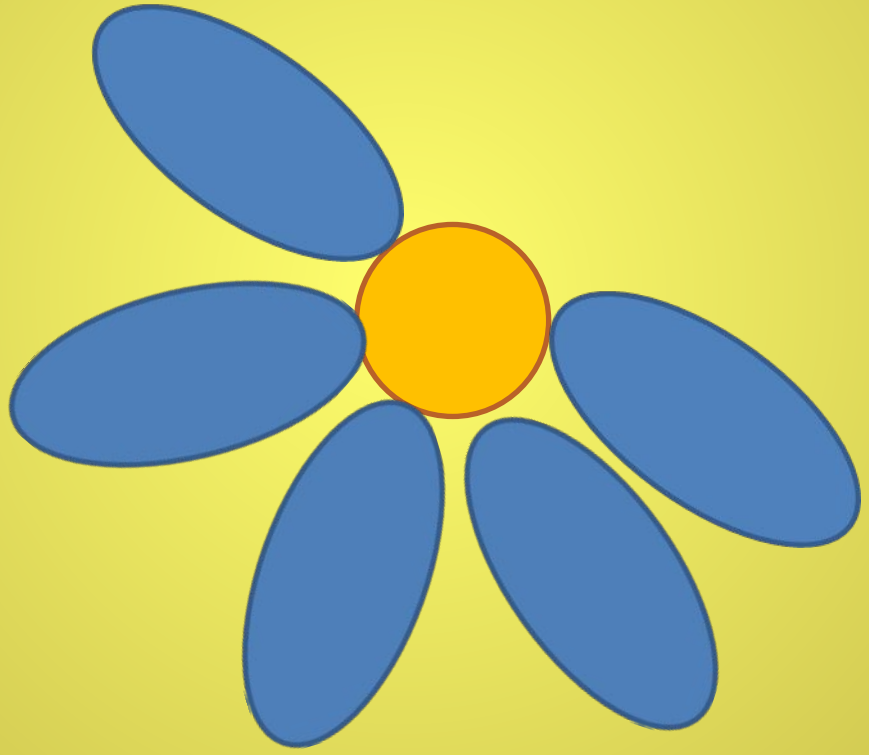

Назови фигуры. Запомни

Выполни физминутку

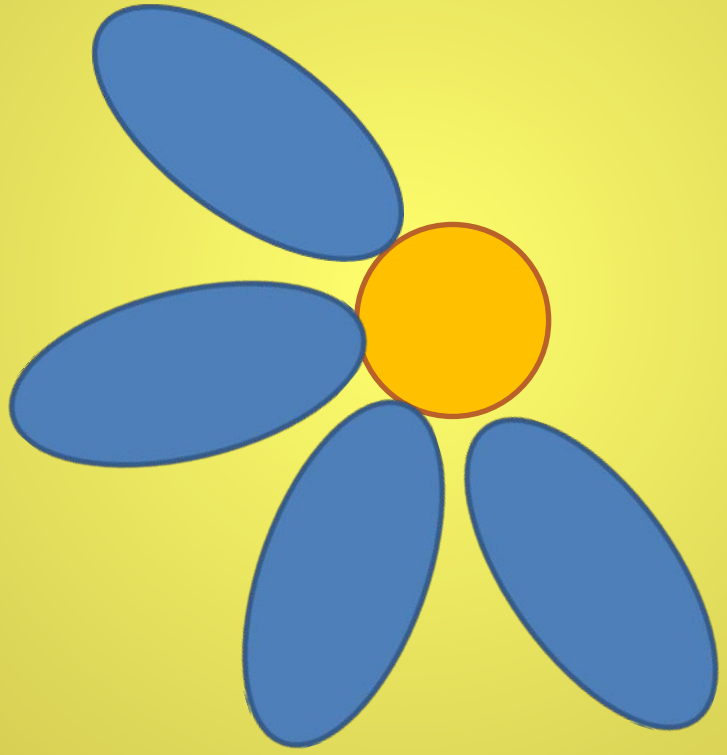

Выполни физминутку

Спал цветок и вдруг проснулся –
Больше спать не захотел.
Шевельнулся, встрепенулся,
Взвился вверх и улетел.

Посчитай

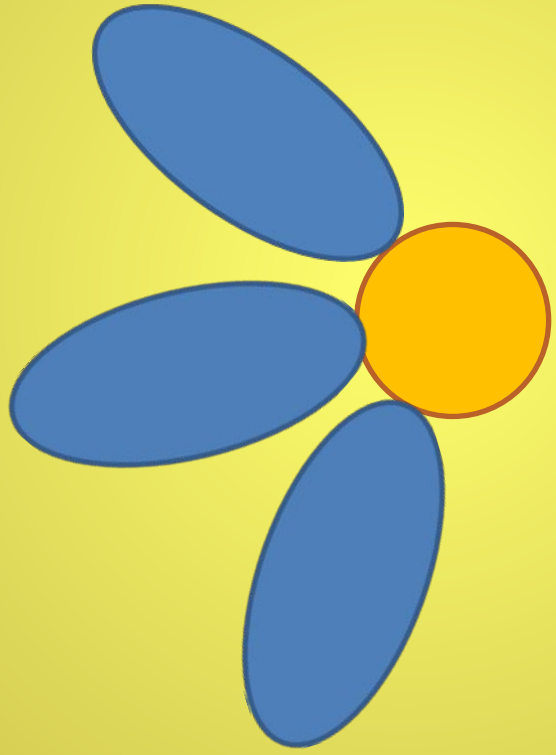

Посчитай

- 1 … … … 5 … … … … 10
- 1
- 20

Счет десятками

- 10 … … … 50 … … … … 100
-

Количественный счет

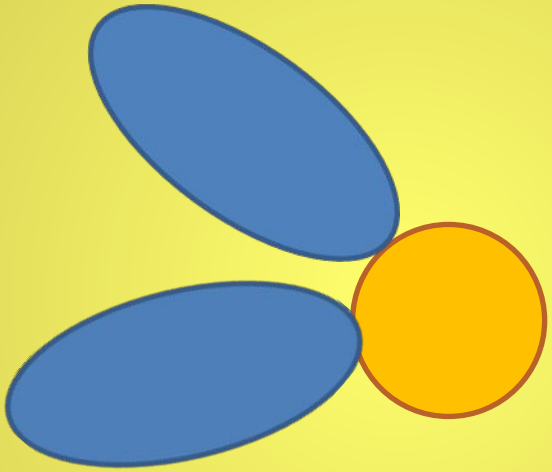

Количественный счет

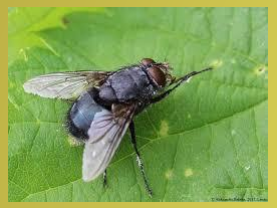
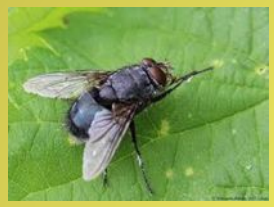
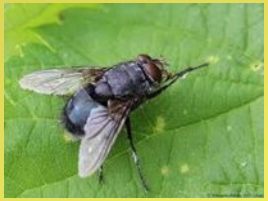
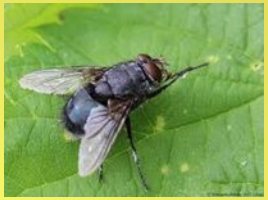
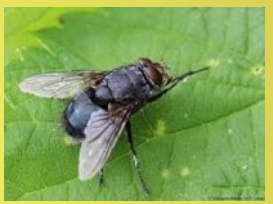
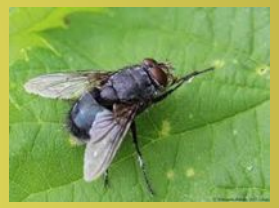
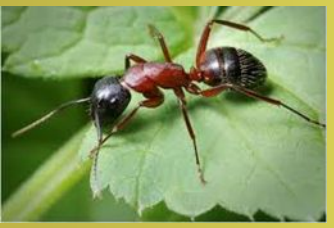
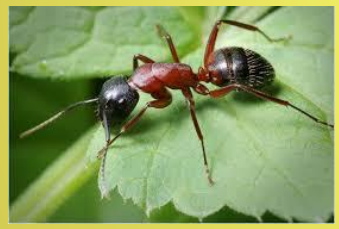
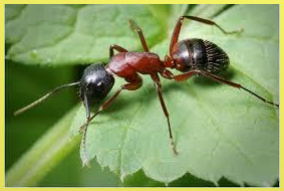
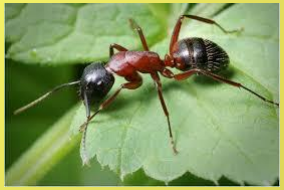
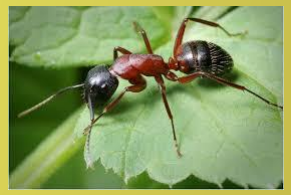

Посчитай от 7 до 1

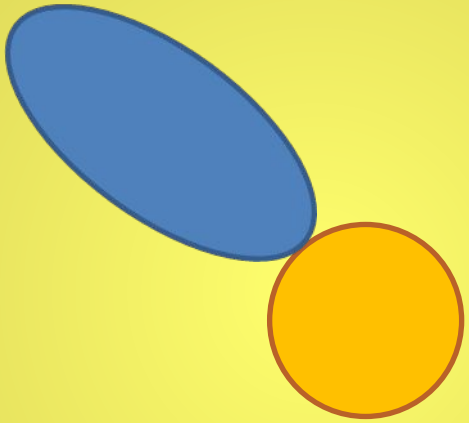

Задание: Найди отличия

- жук

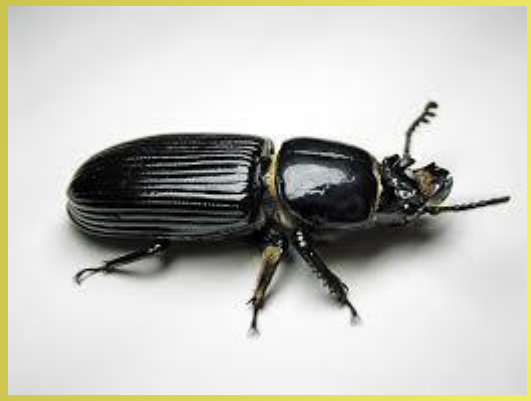

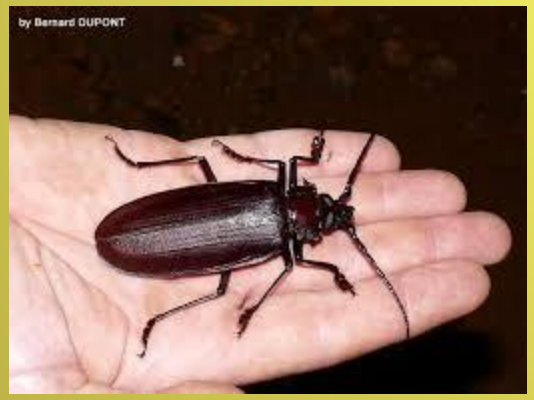

- паук

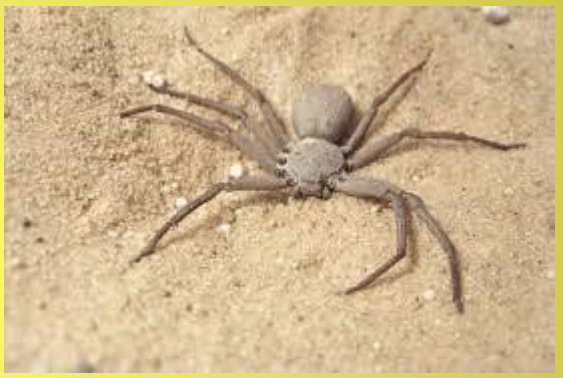

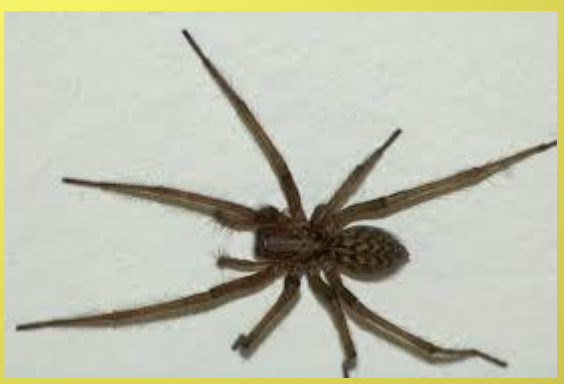

Нарисуй

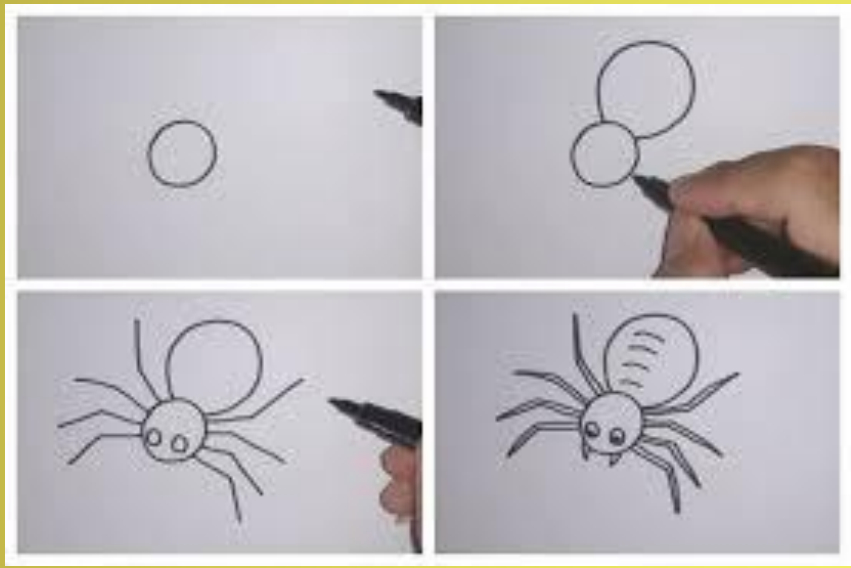

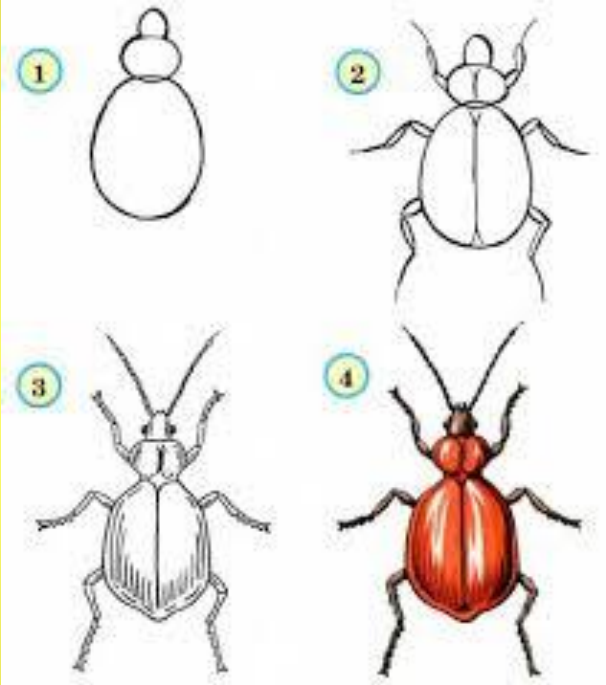

Раскраска жук, паук

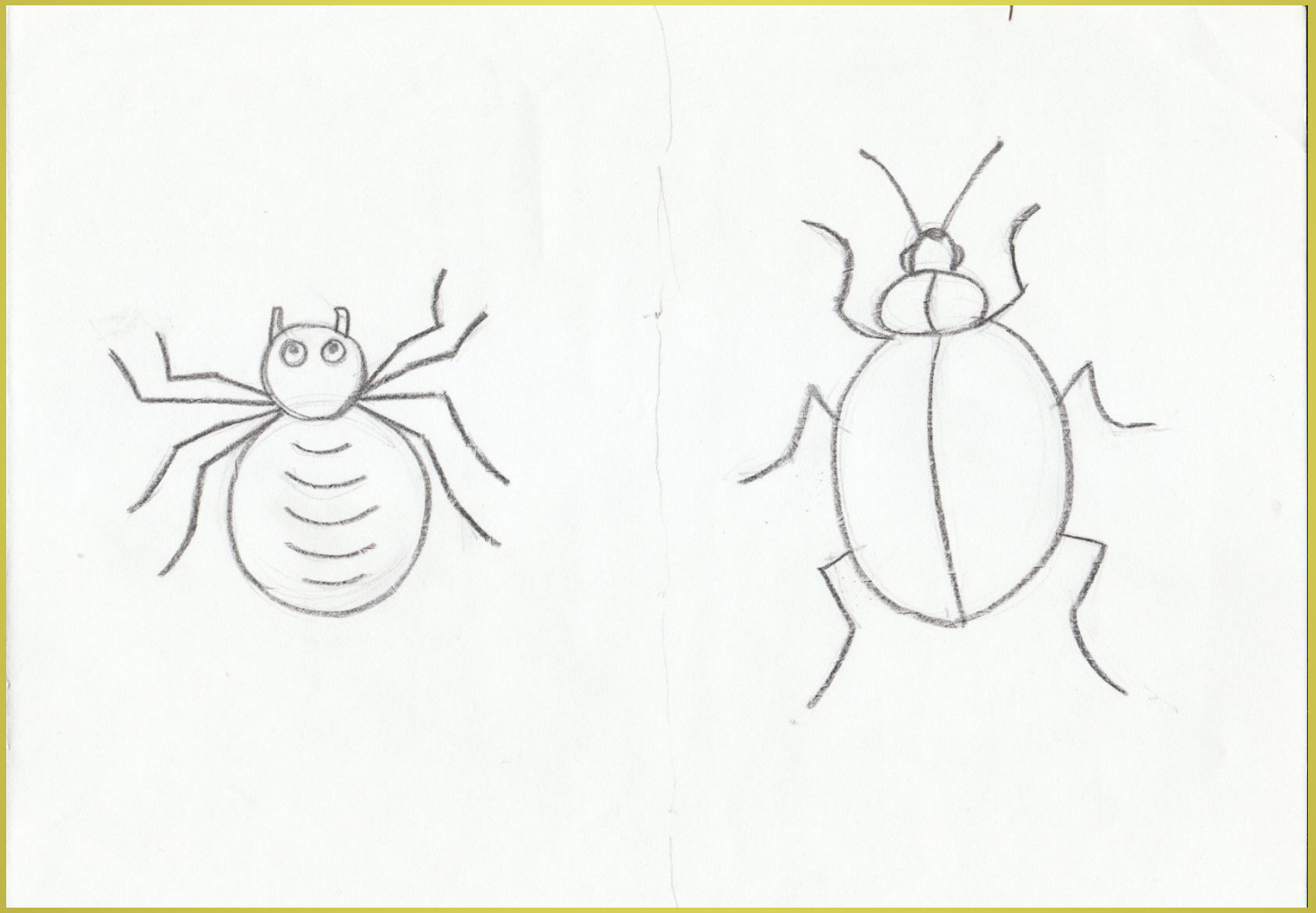

Конец!

- Молодцы!