Древнерусское искусство 10 – 17 веков.

Контрольная работа

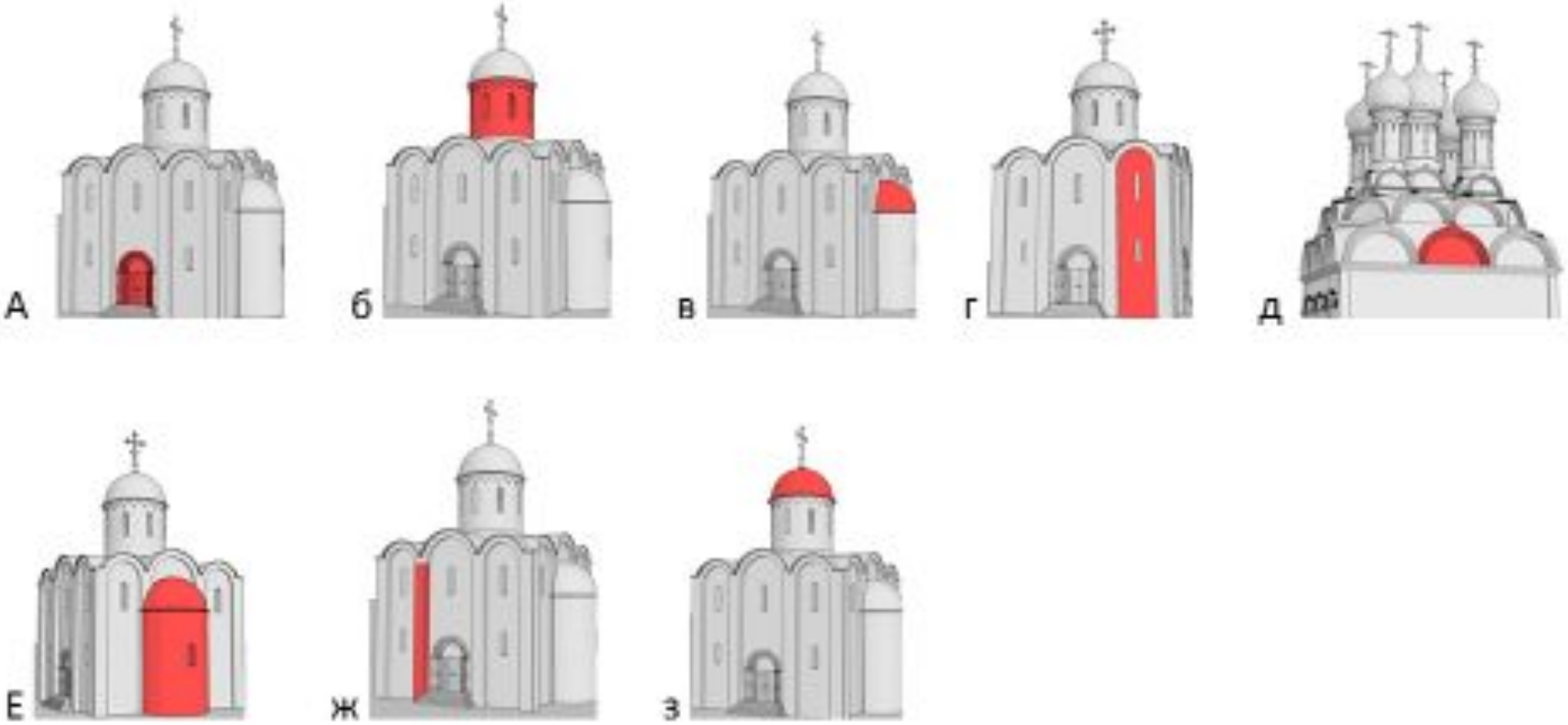

Соотнесите архитектурный элемент с названием:

1 - барабан 2- купол 3- портал 4- кокошник 5- лопатка 6- прясло 7- конха 8- купол

Определи объект изображения

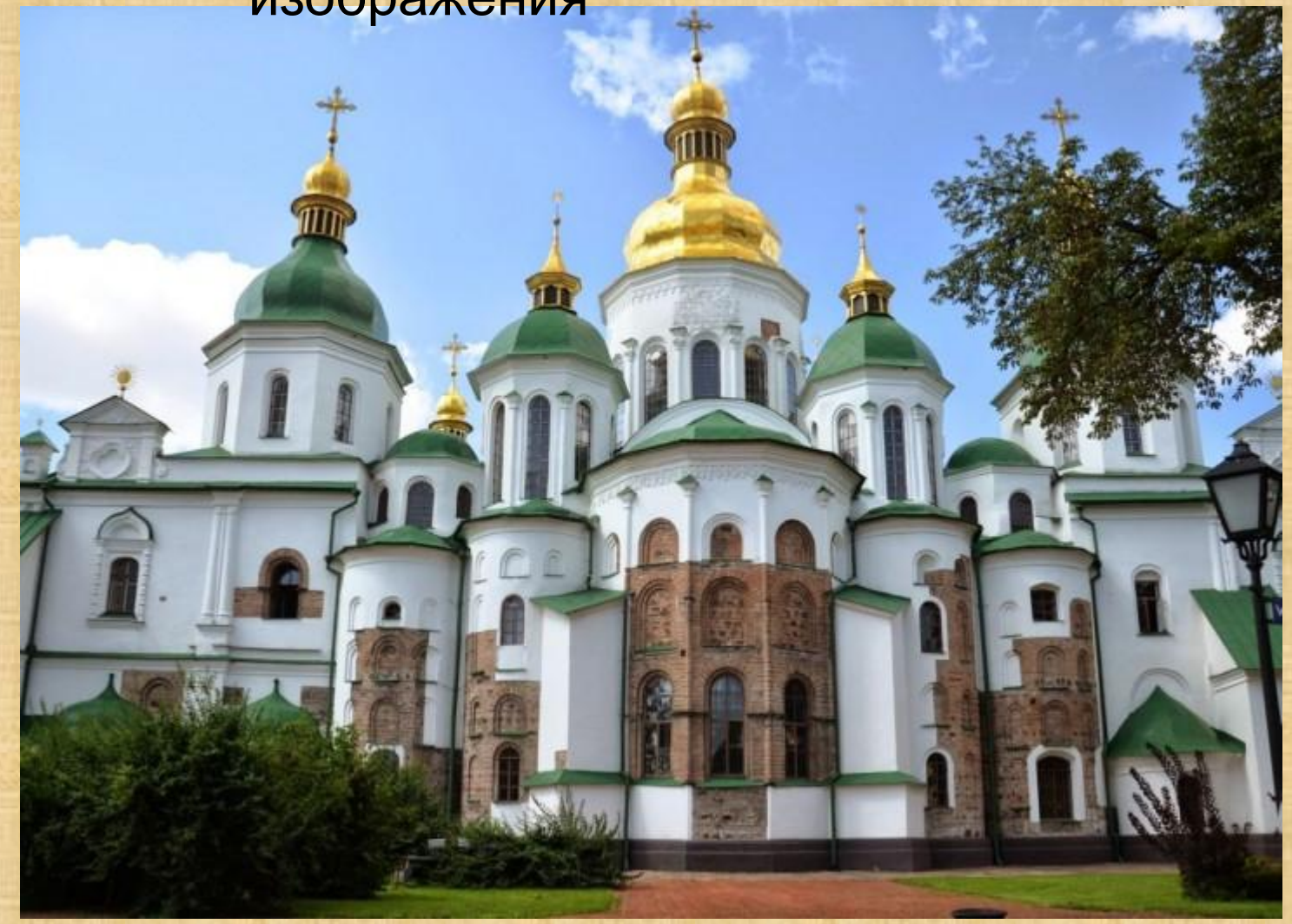

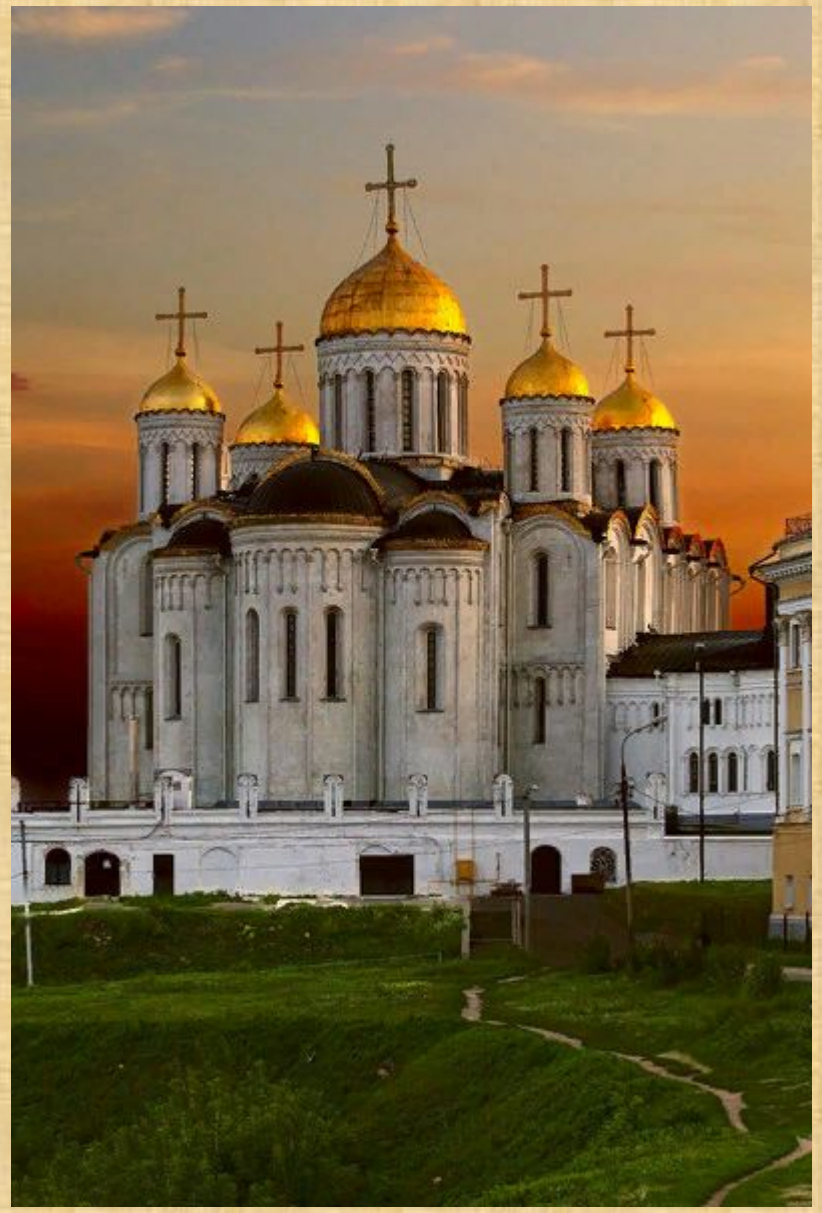

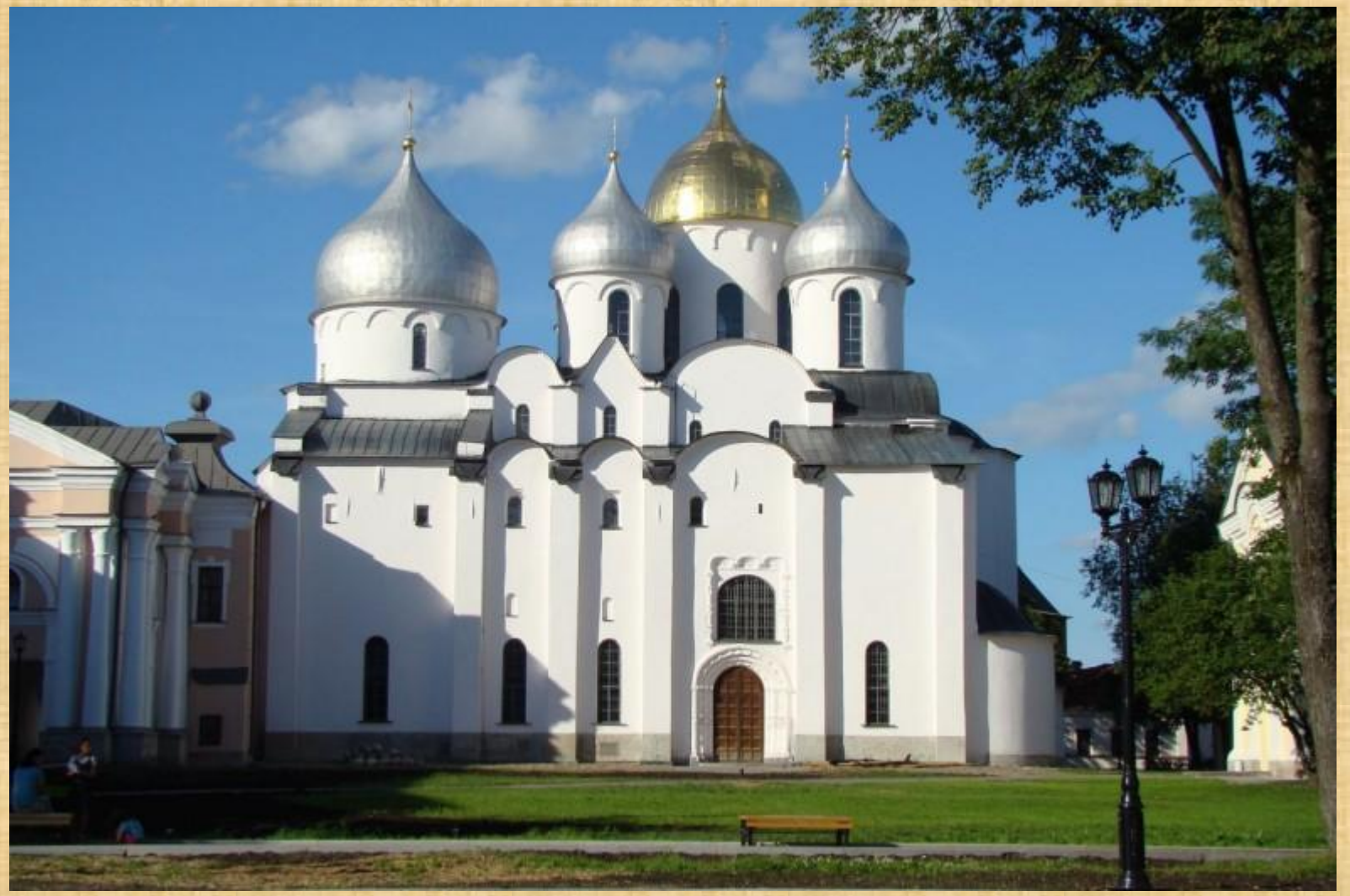

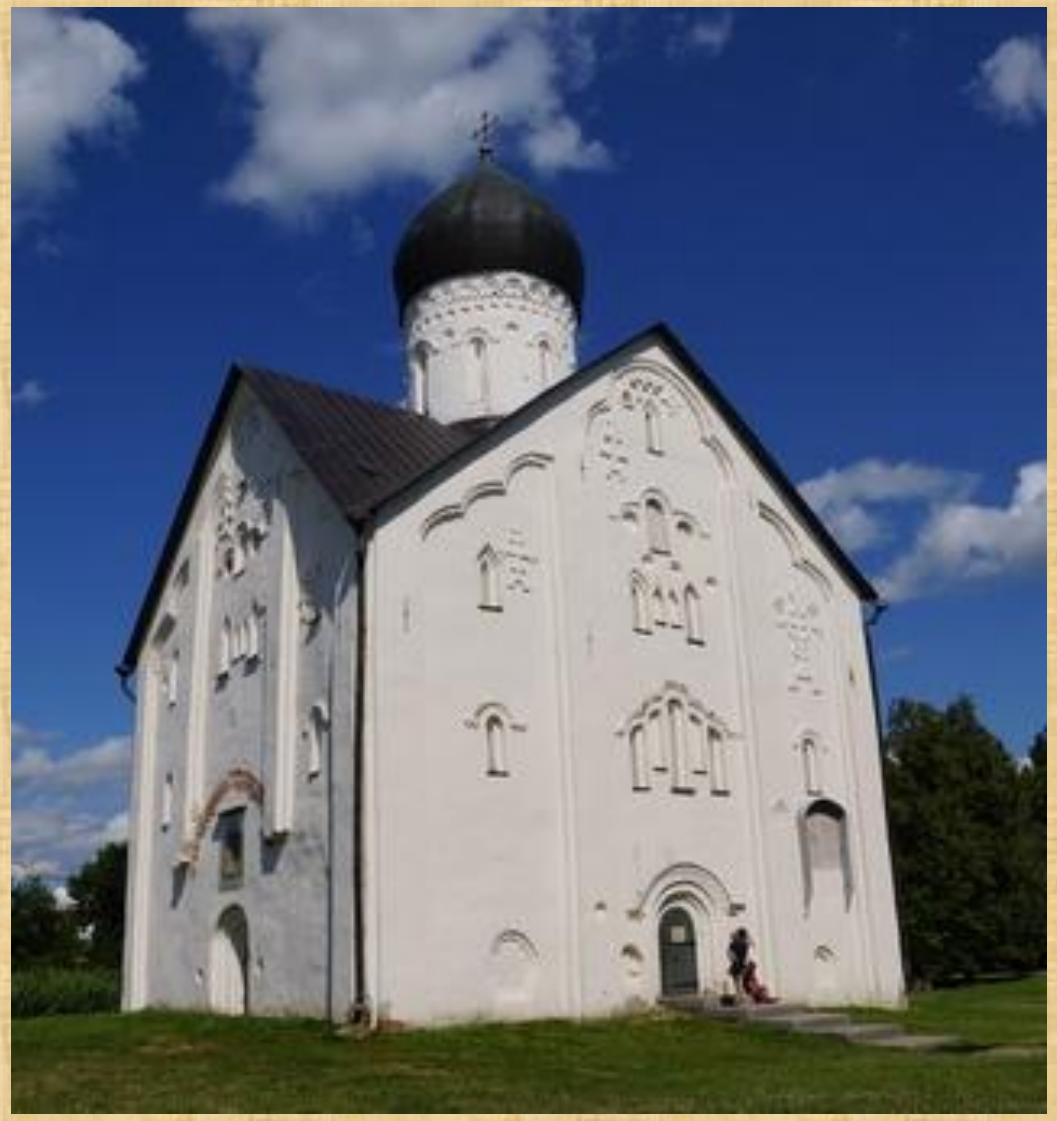

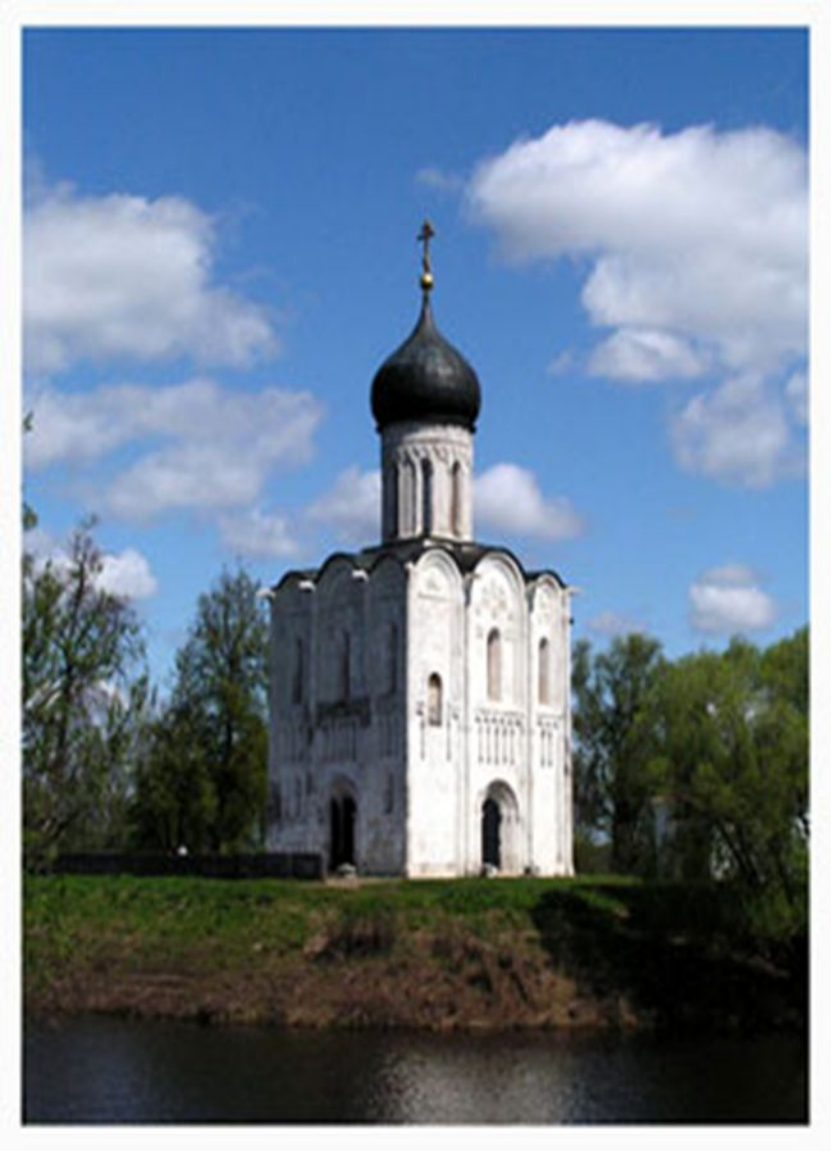

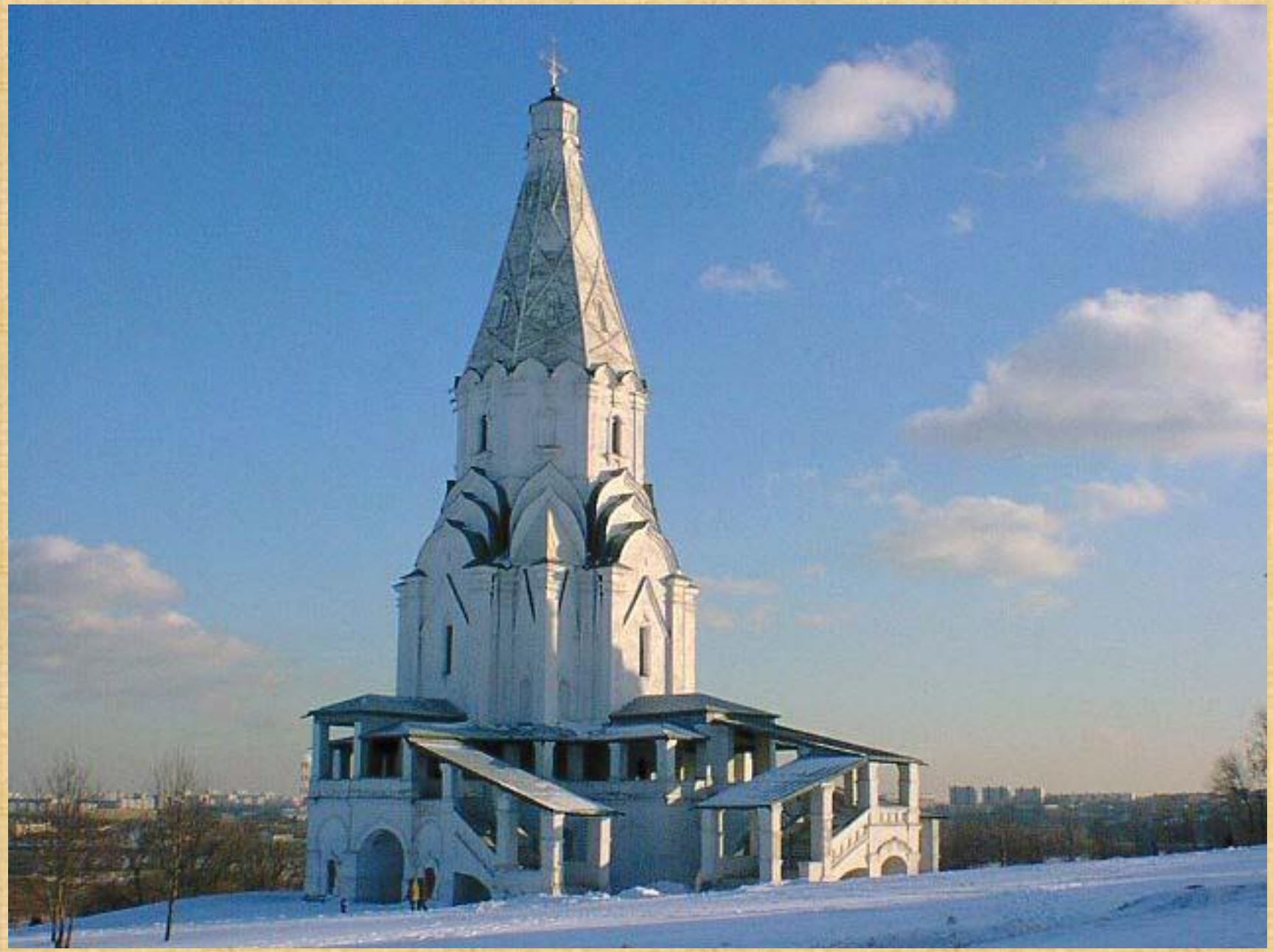

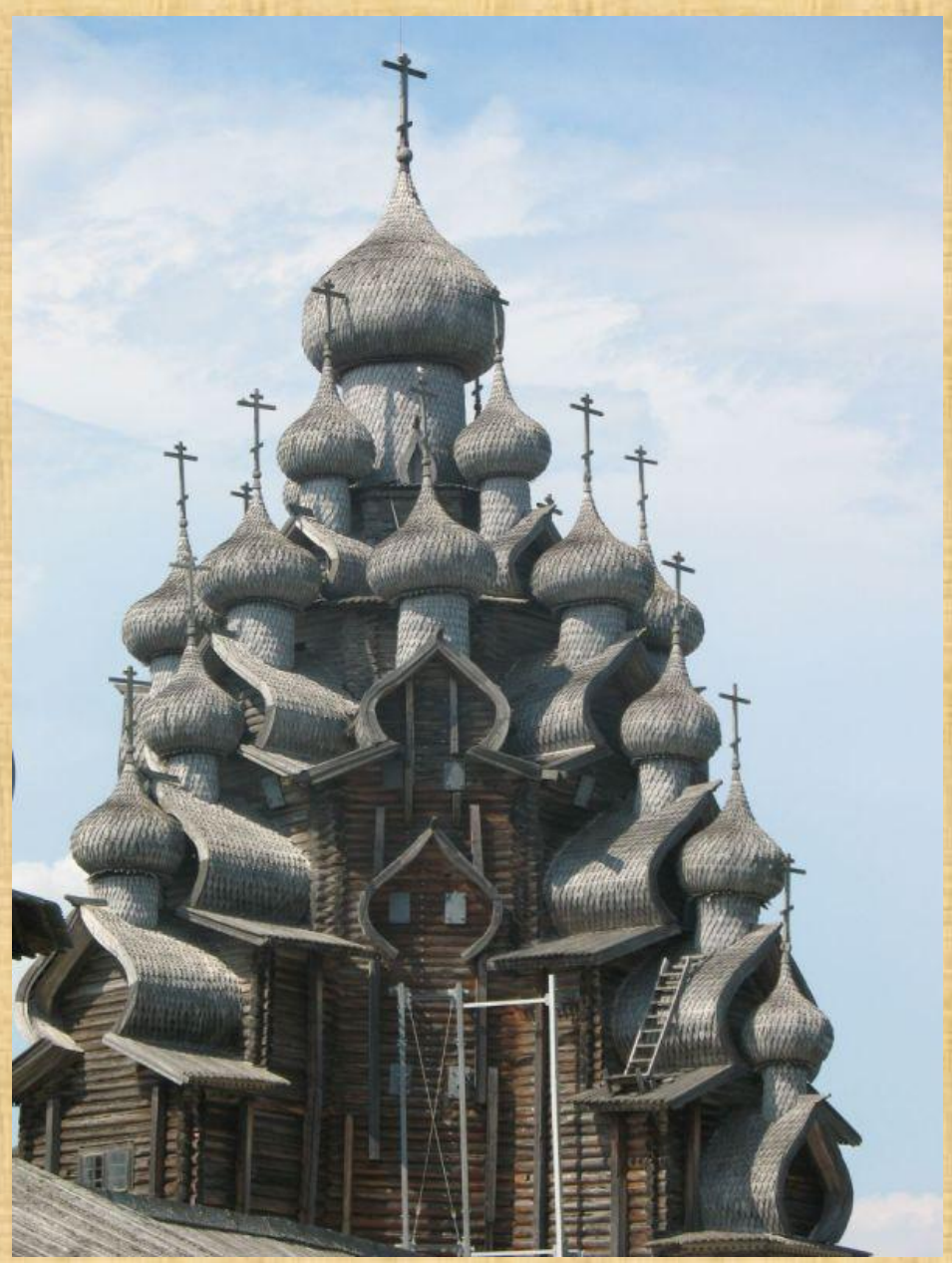

Определи объект изображения Техника.

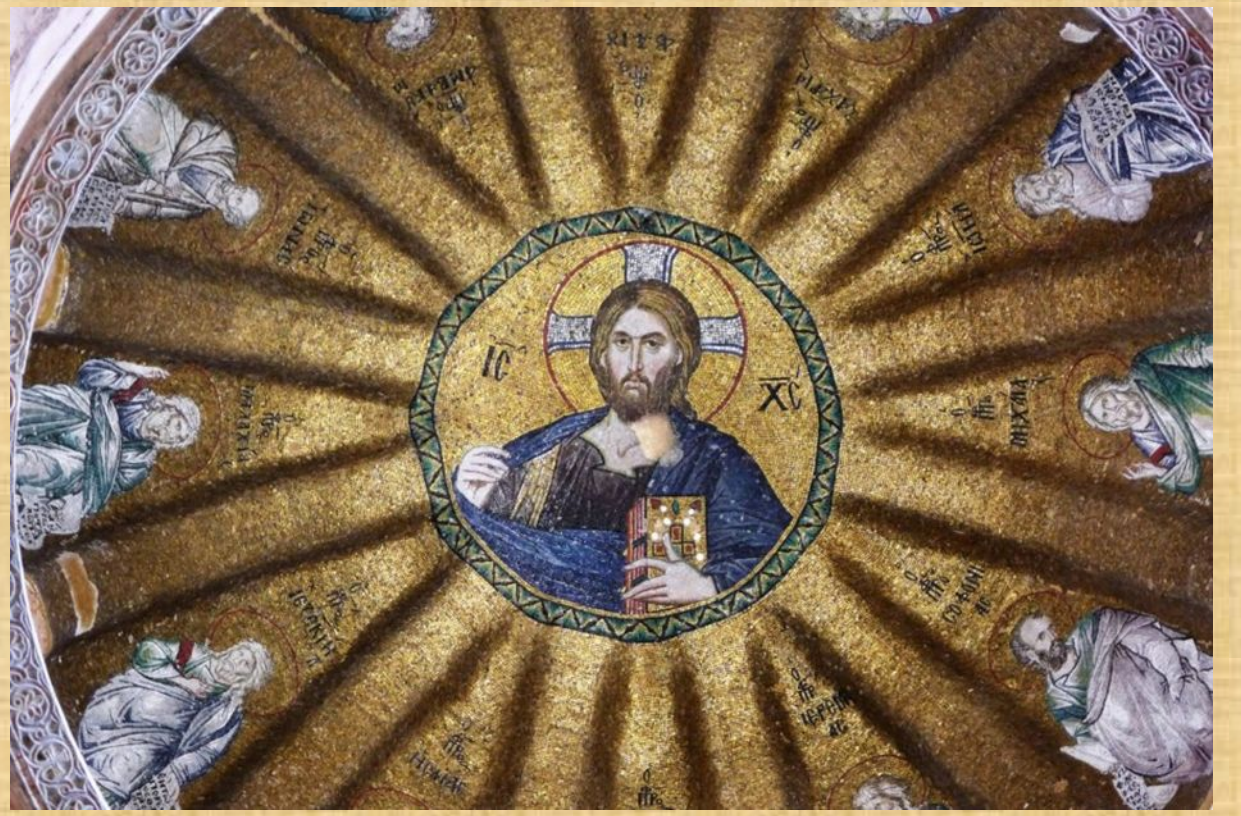

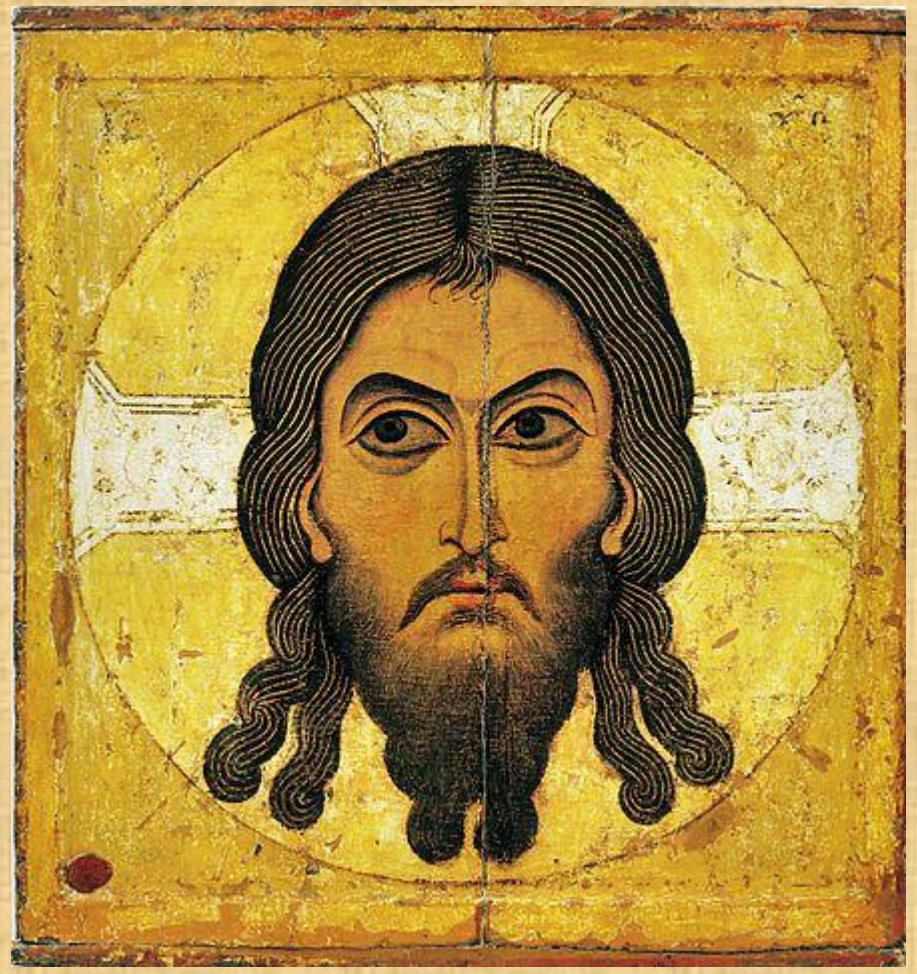

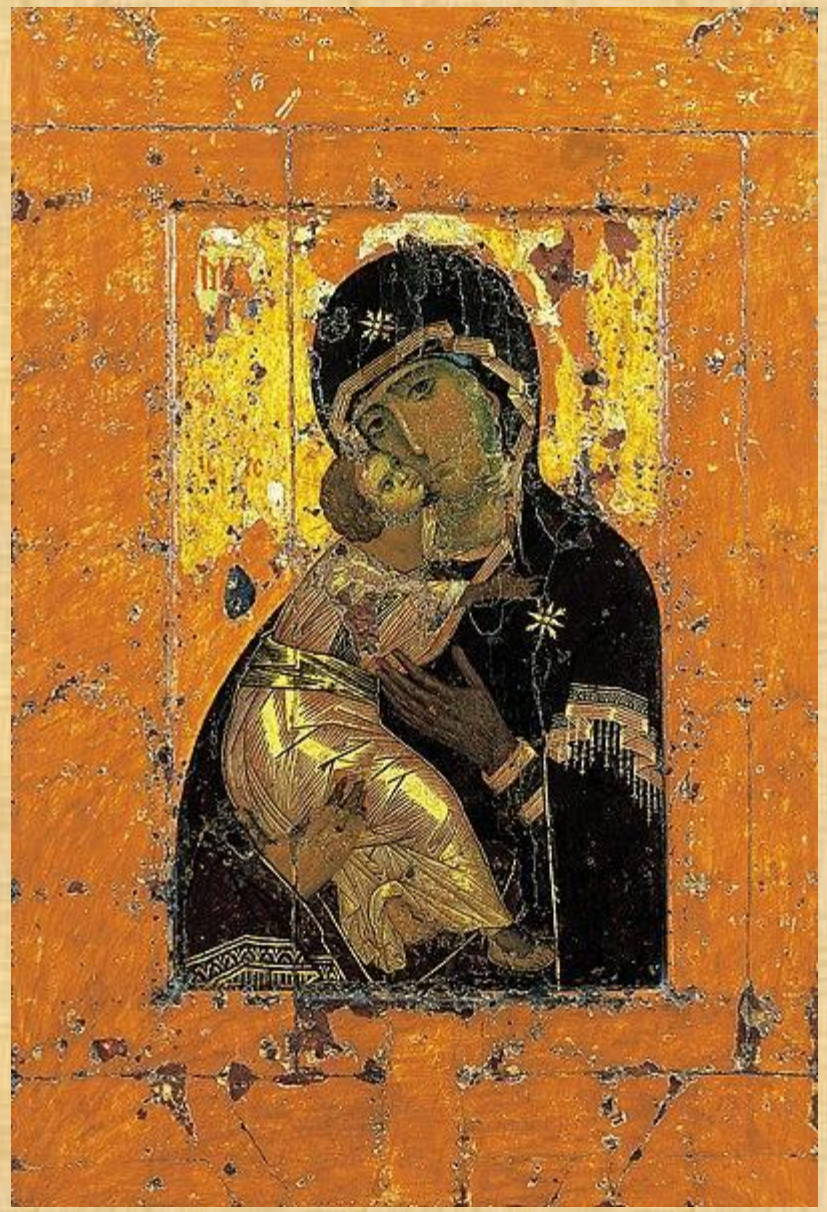

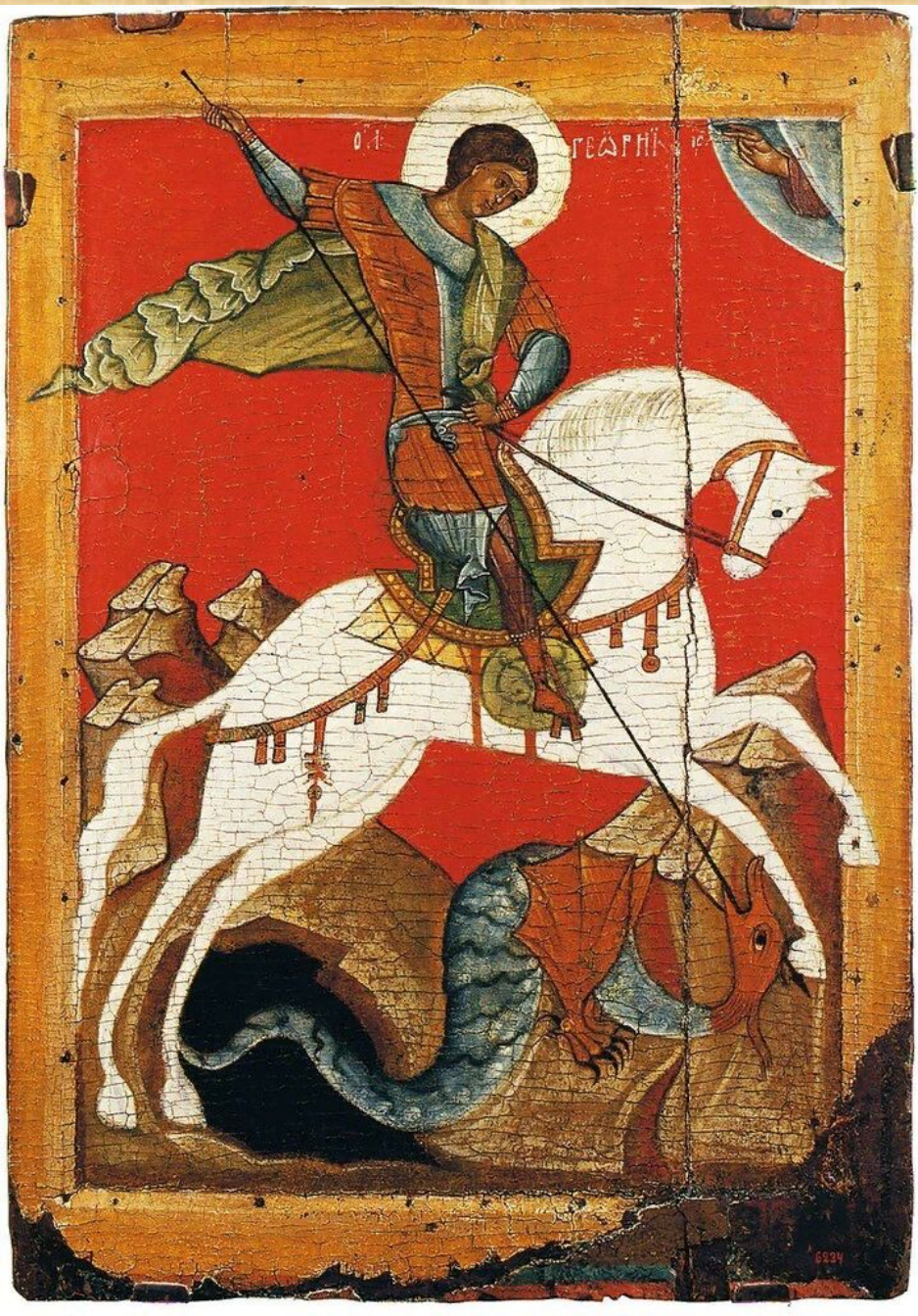
Ο Α
ΓΕΩΡΓΗΣ

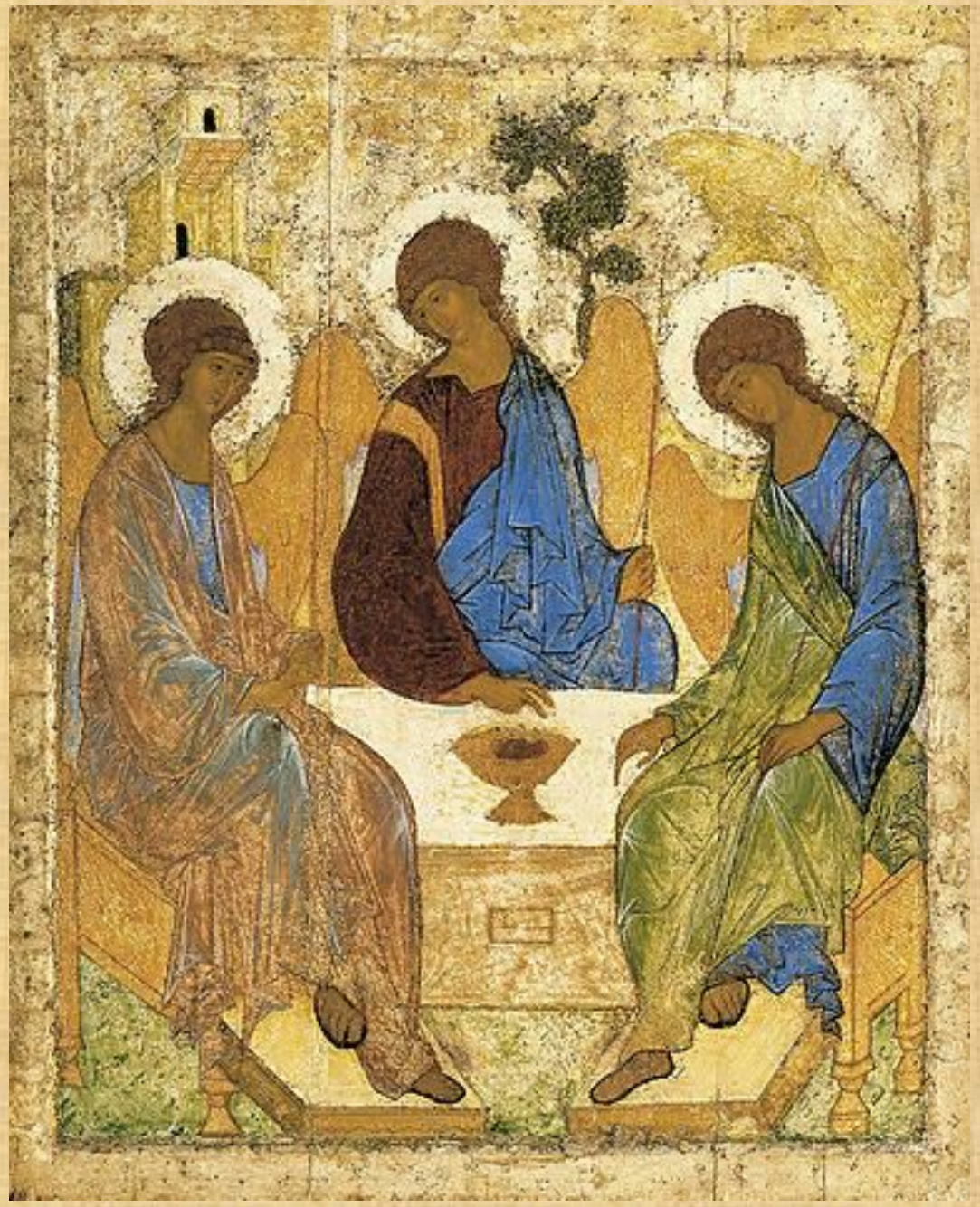

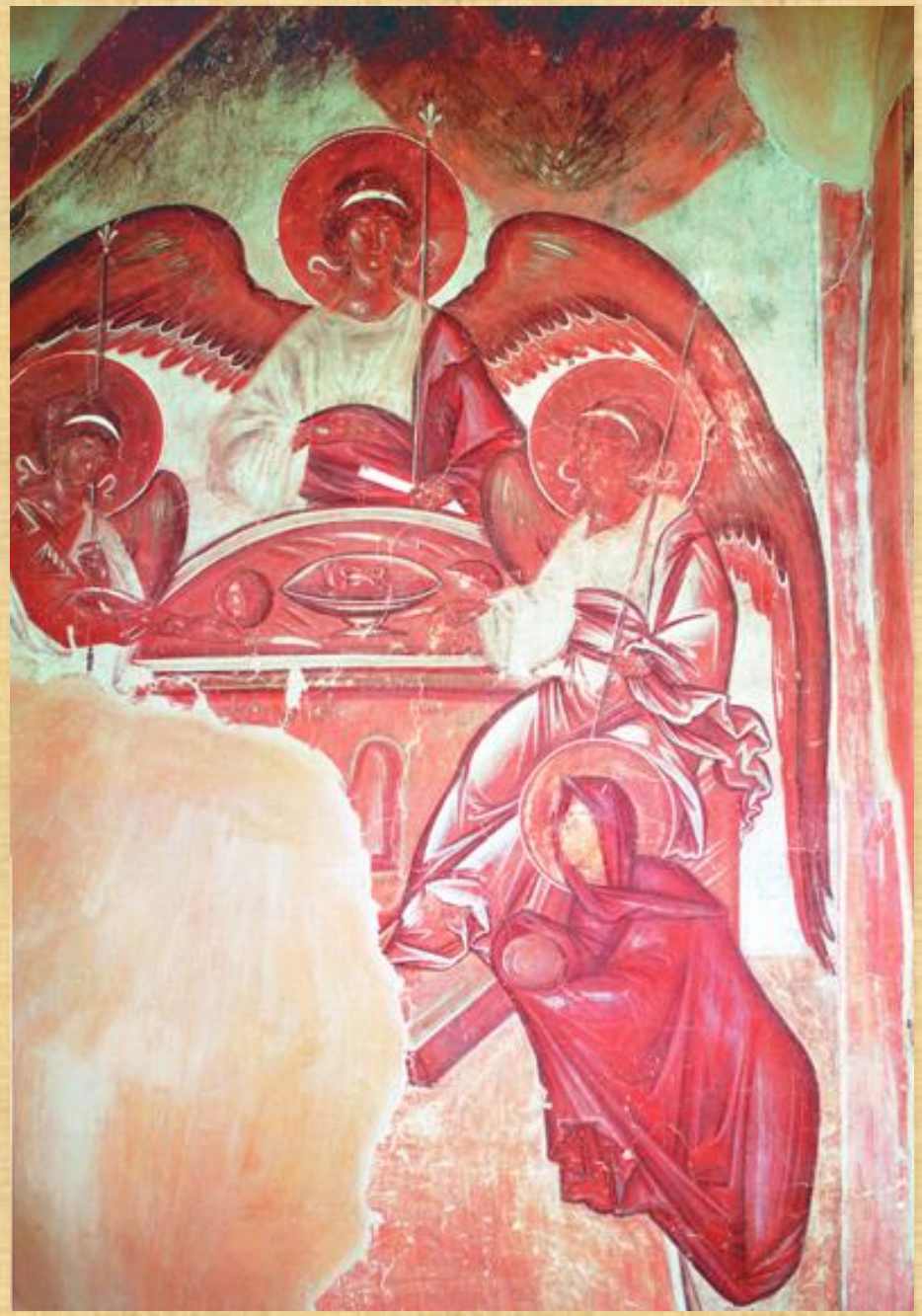

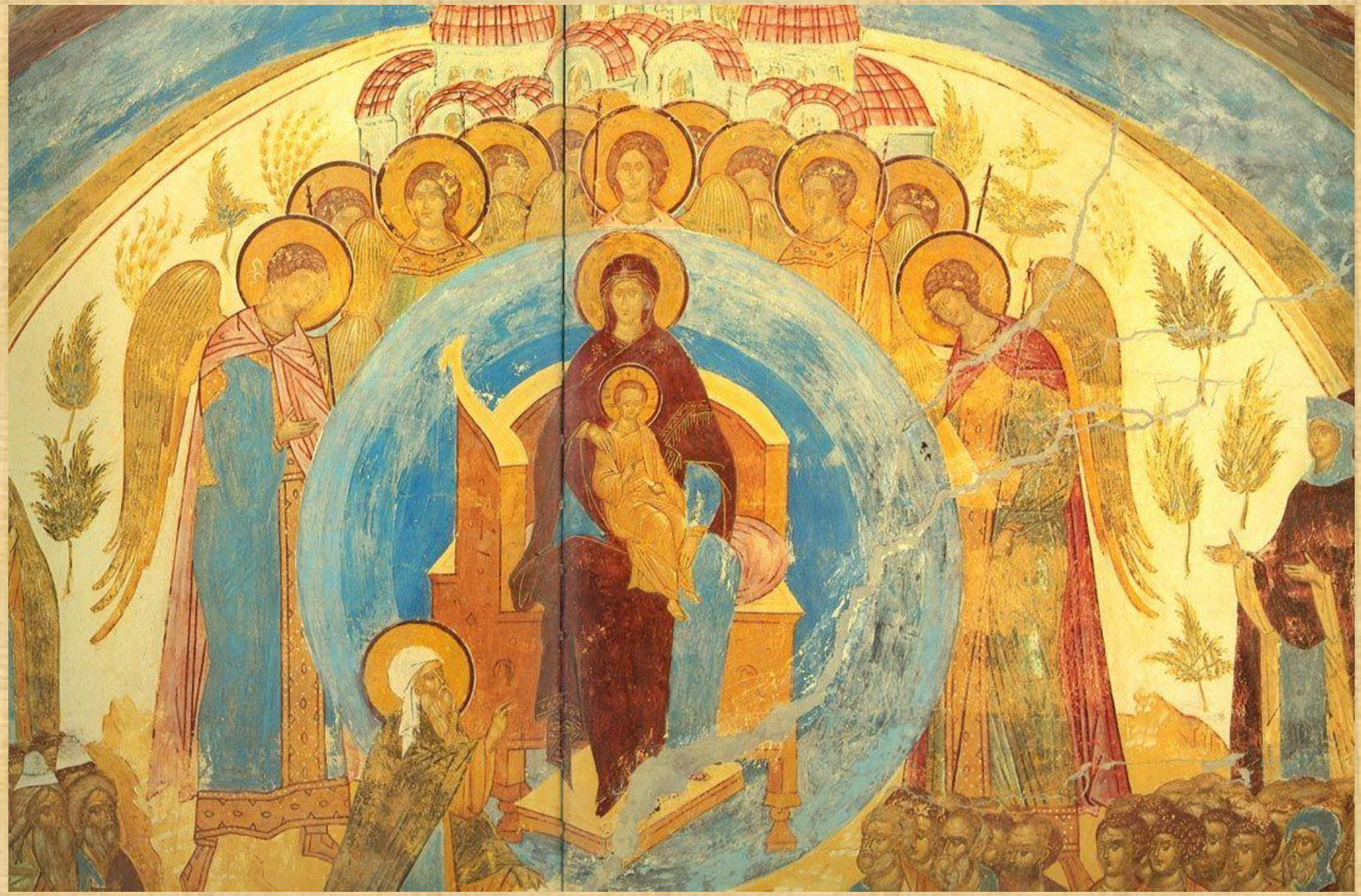

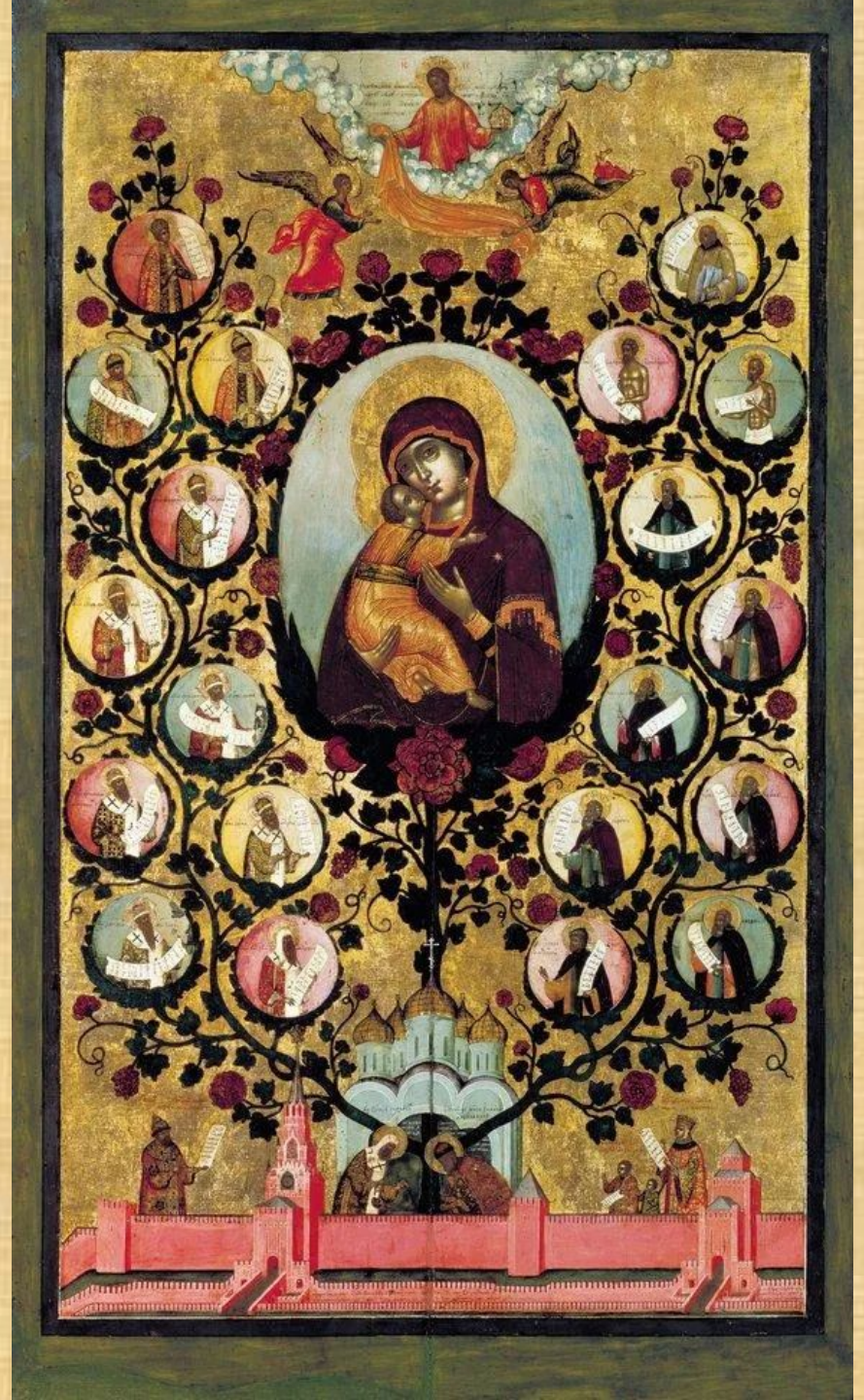

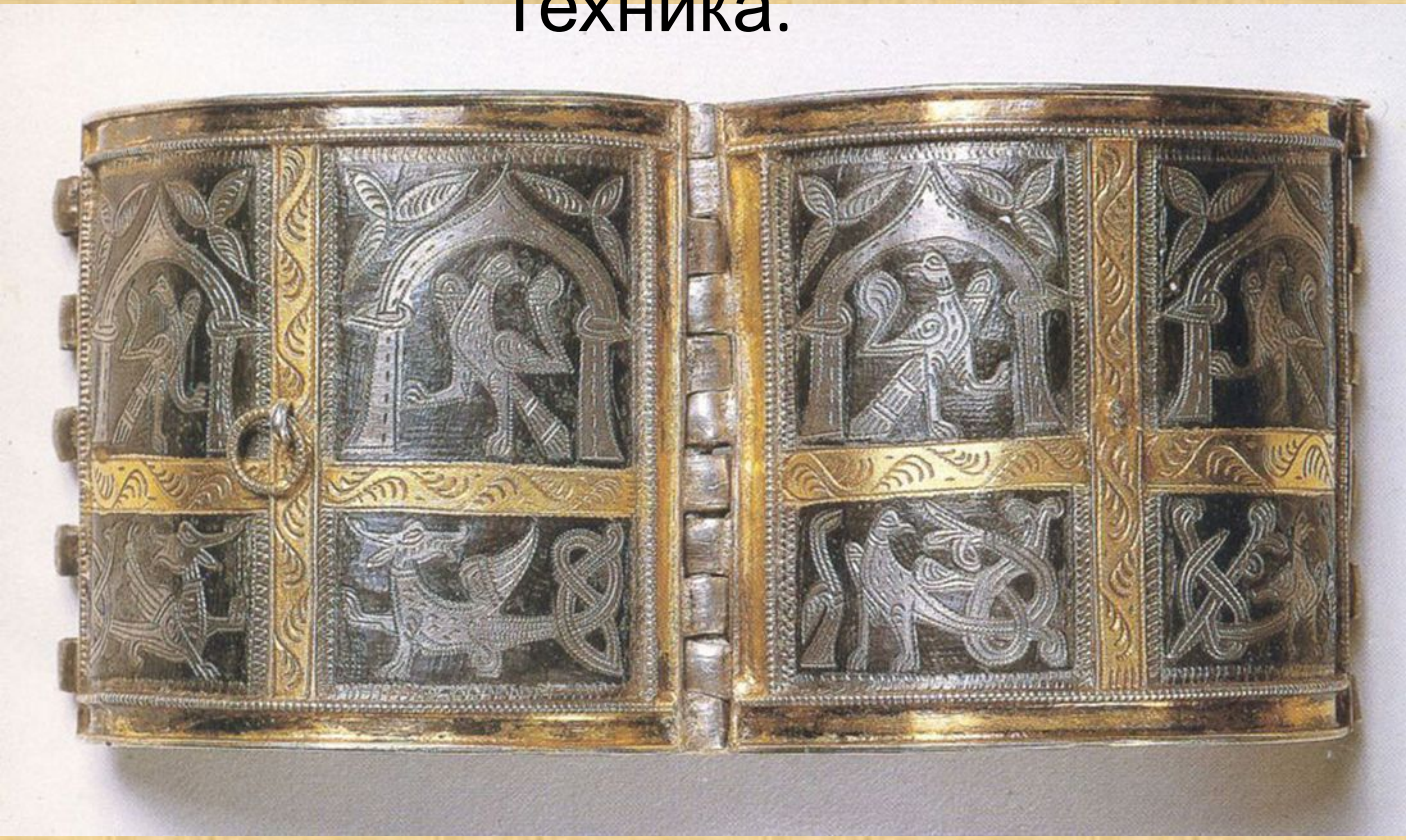

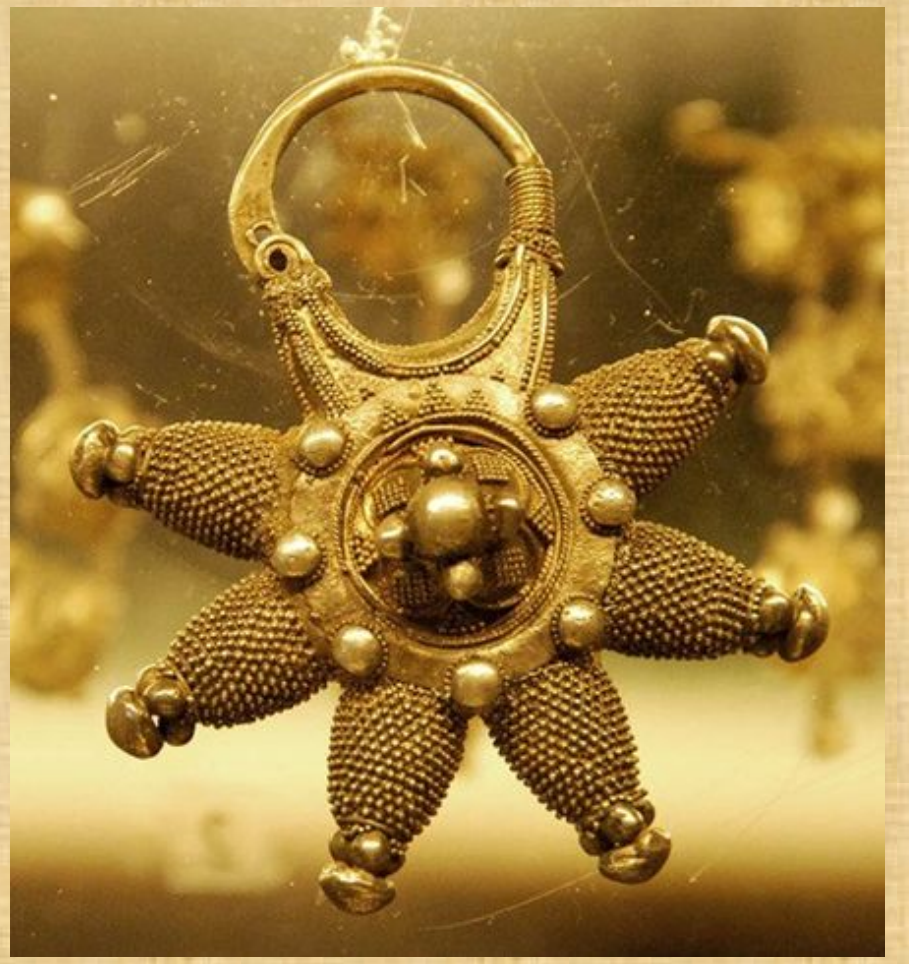

Название.
Техника.

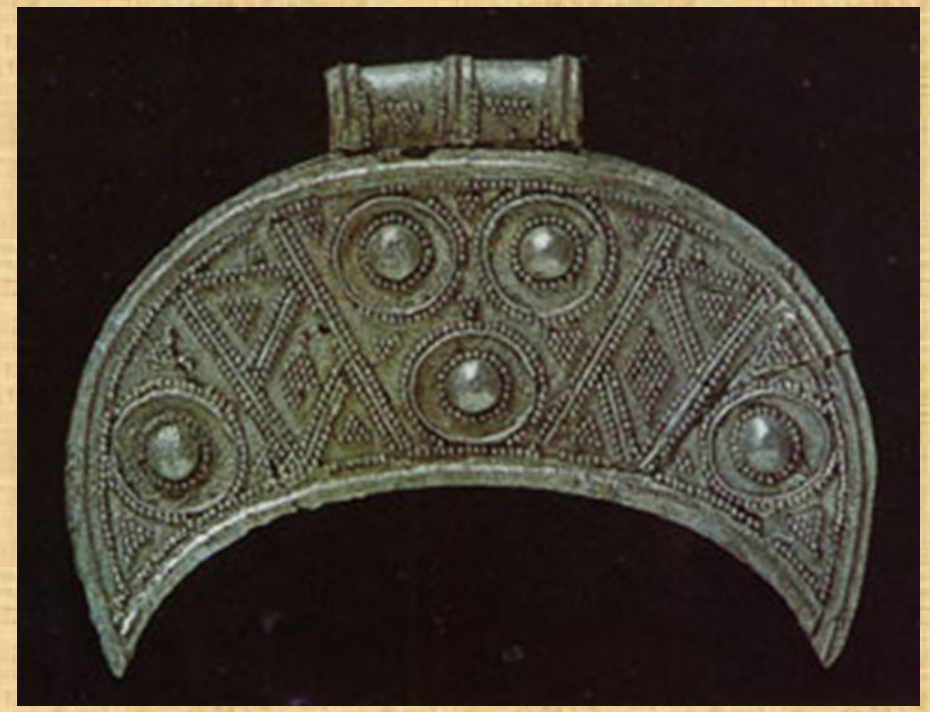

Название.
Техника.

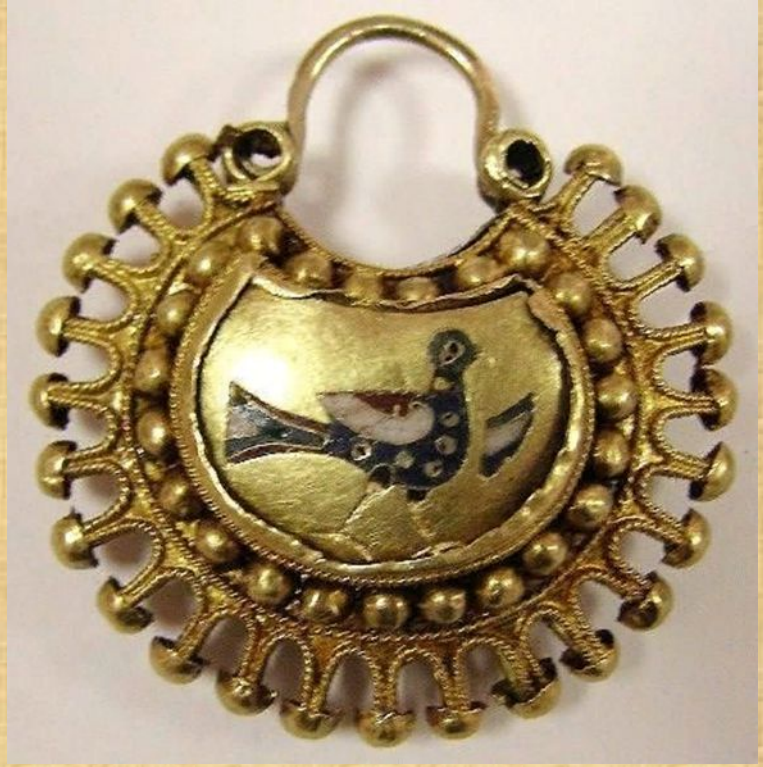

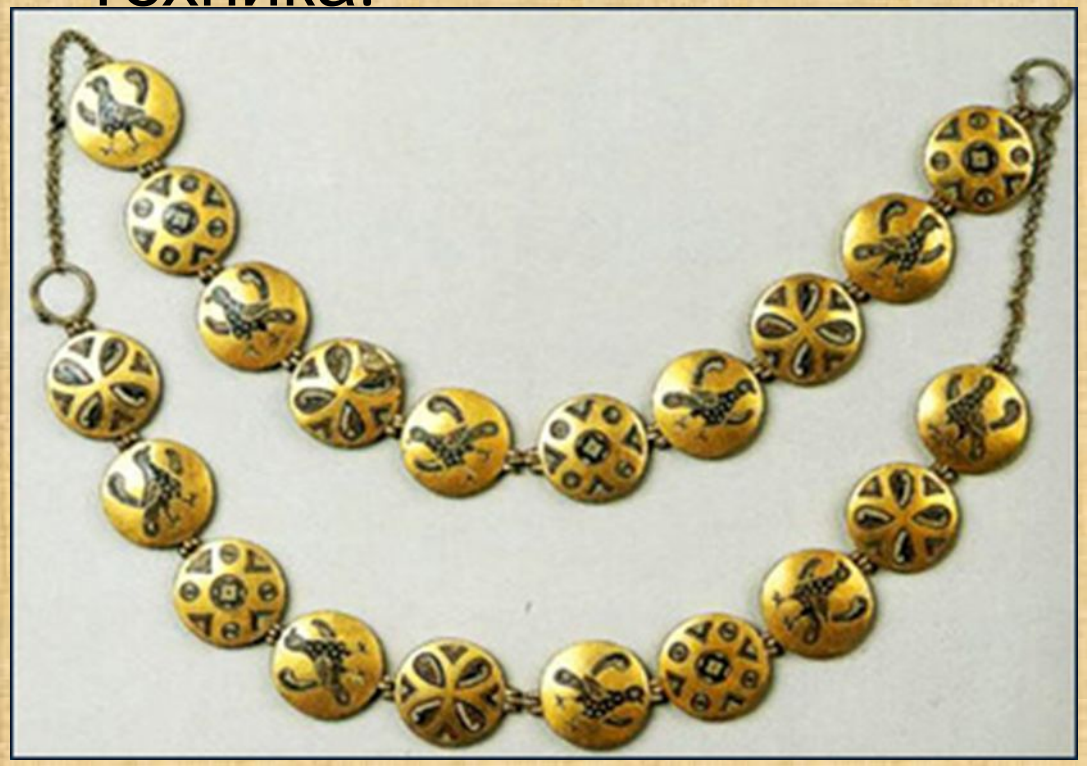

Название.
Техника.