Контрольная работа по теме: Искусство Древней Греции

1. Напиши периодизацию истории и искусства Древней Греции.

2. Назови и нарисуй три вида греческого орнамента.

3.Что главенствует в греческом храме: внешний вид или внутреннее пространство? Почему?

4. а) Акрополь - это
   б) Пропилеи – это
   в) Агора – это

5.

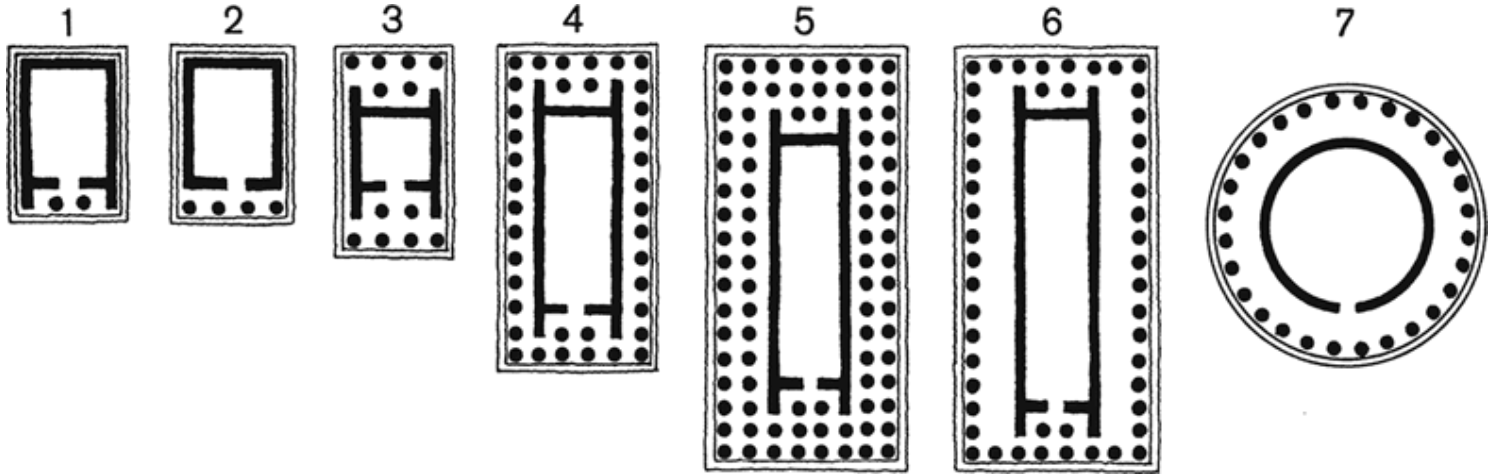

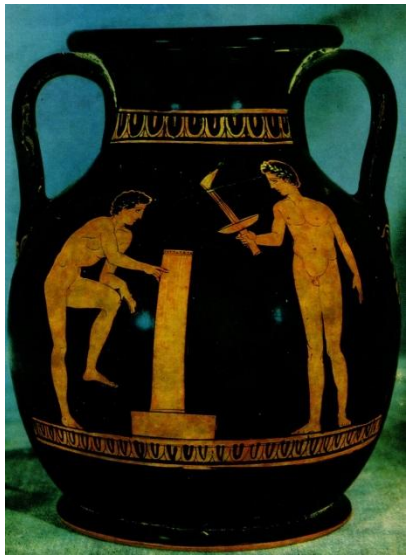

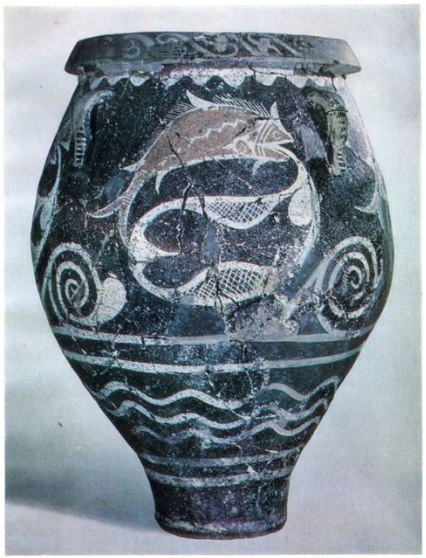

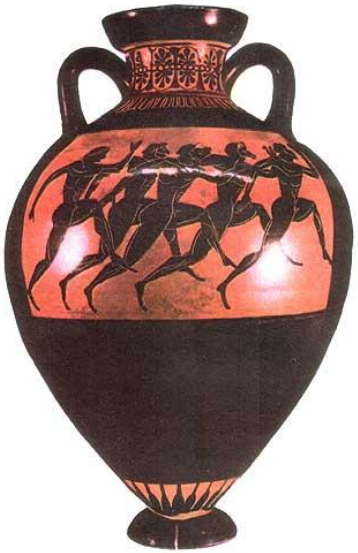

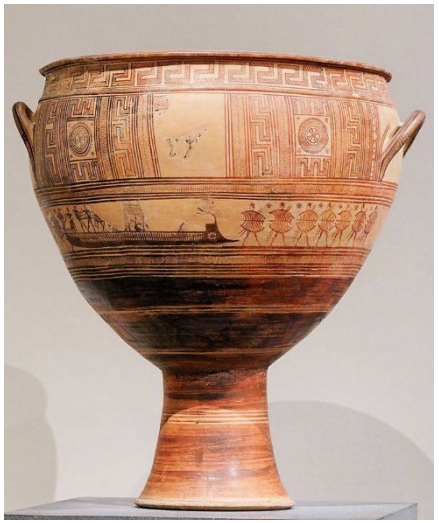

Назови типы древнегреческих храмов:

6. По способу изображения назови стиль вазы.

Под цифрой 1 напиши наиболее ранний из них.

1)
2)
3)
4)

7. Назови типы греческих ваз

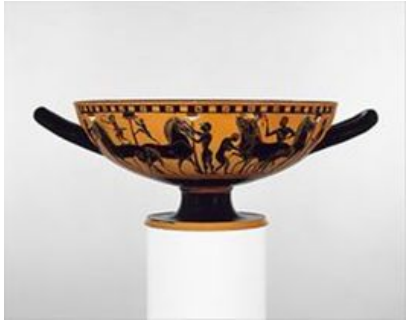

а

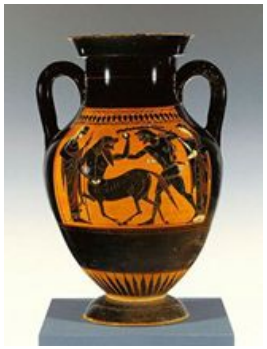

б

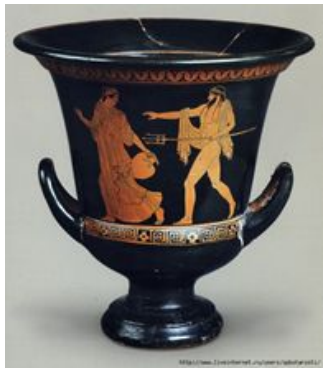

в

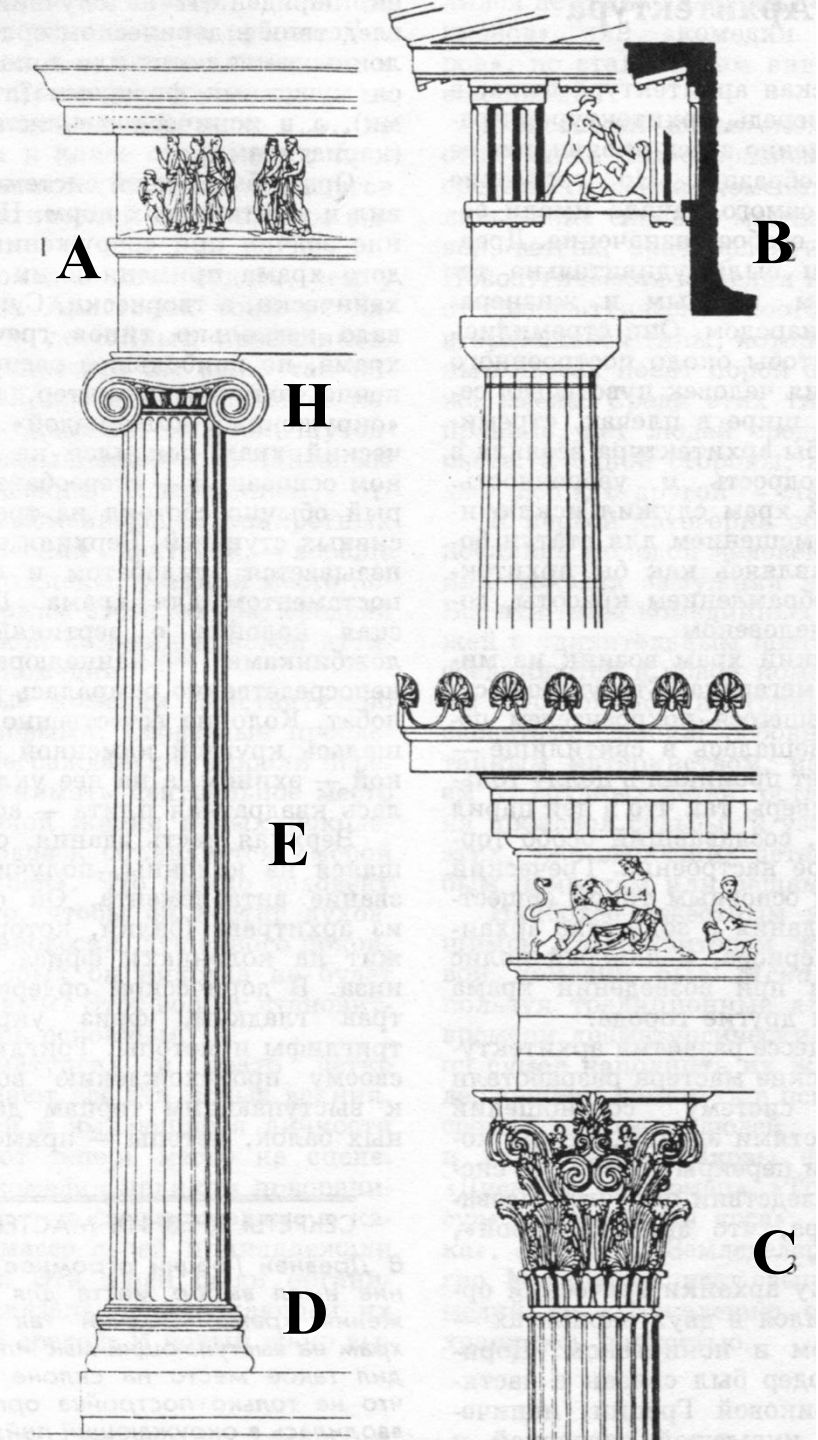

8. Как переводится слово «ордер»?

9. Перечисли ордера:

A
B
C

10. Назови части колонны:

D
E
H

11. Назови греческий ордер

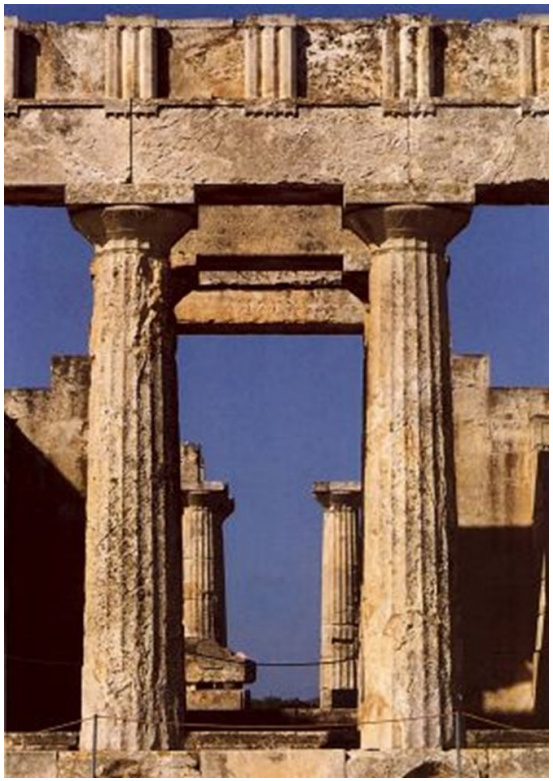

а

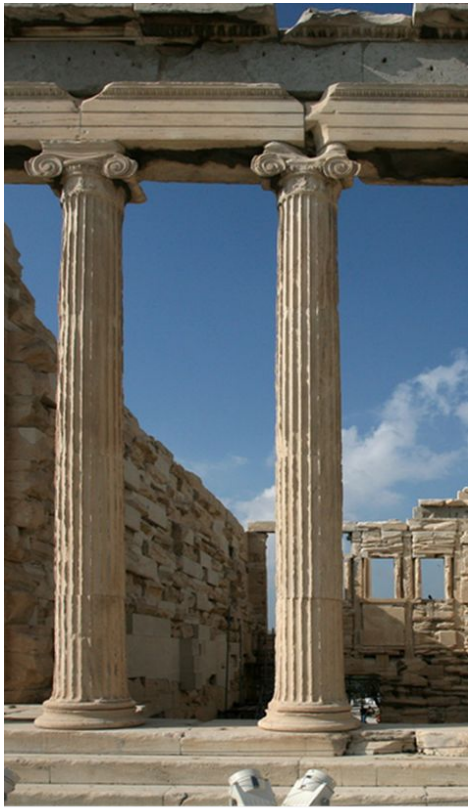

б

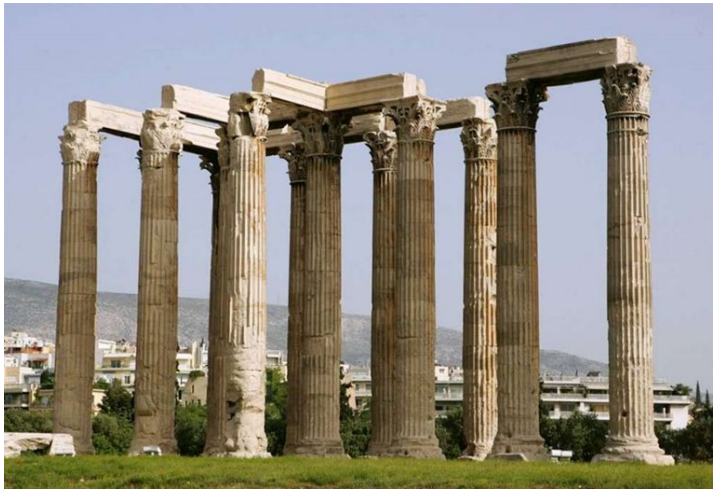

в

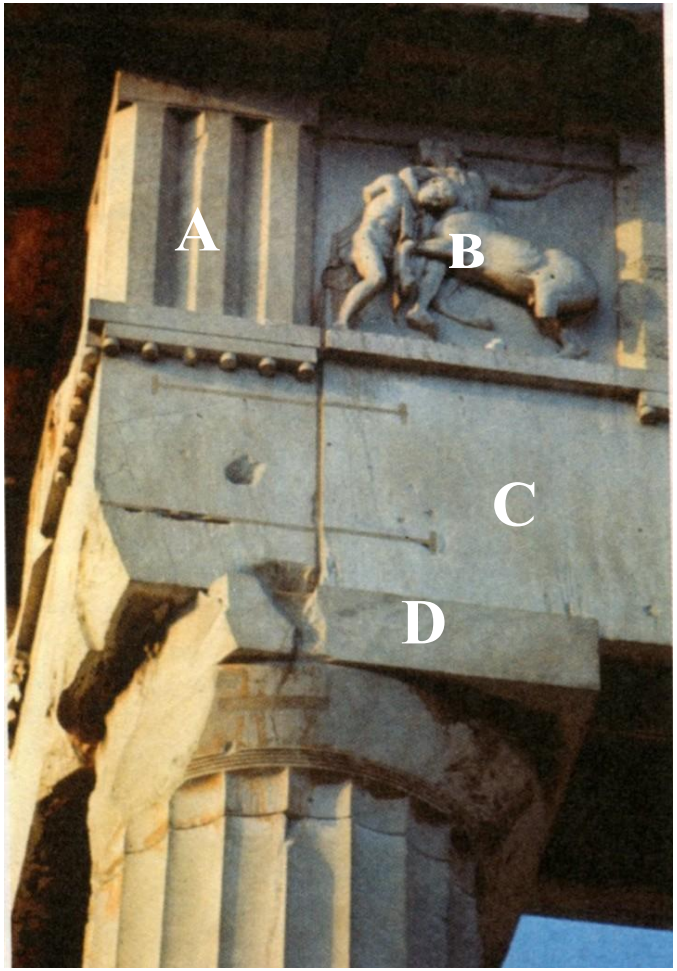

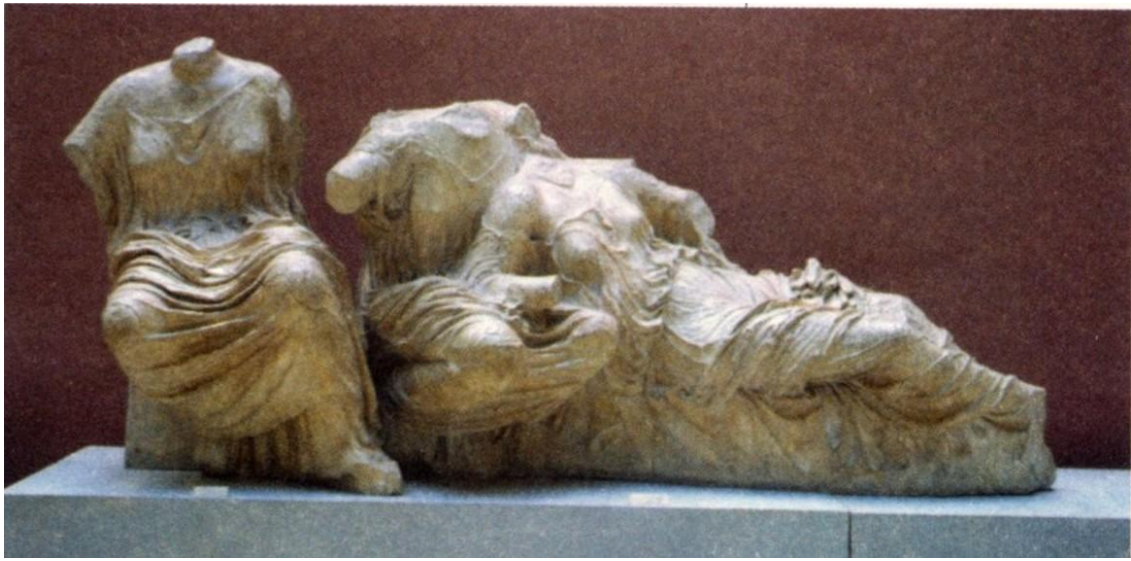

12. На каком храме находилась данная скульптура?
С какой части храма скульптура?

13. Назови элементы украшения фриза (декоративные элементы) дорического ордера:

A

B

14. Назови конструктивные элементы храма:

C

D

15.

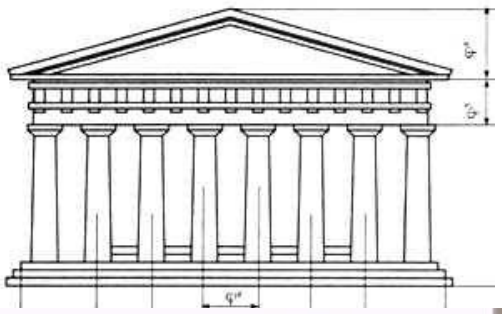

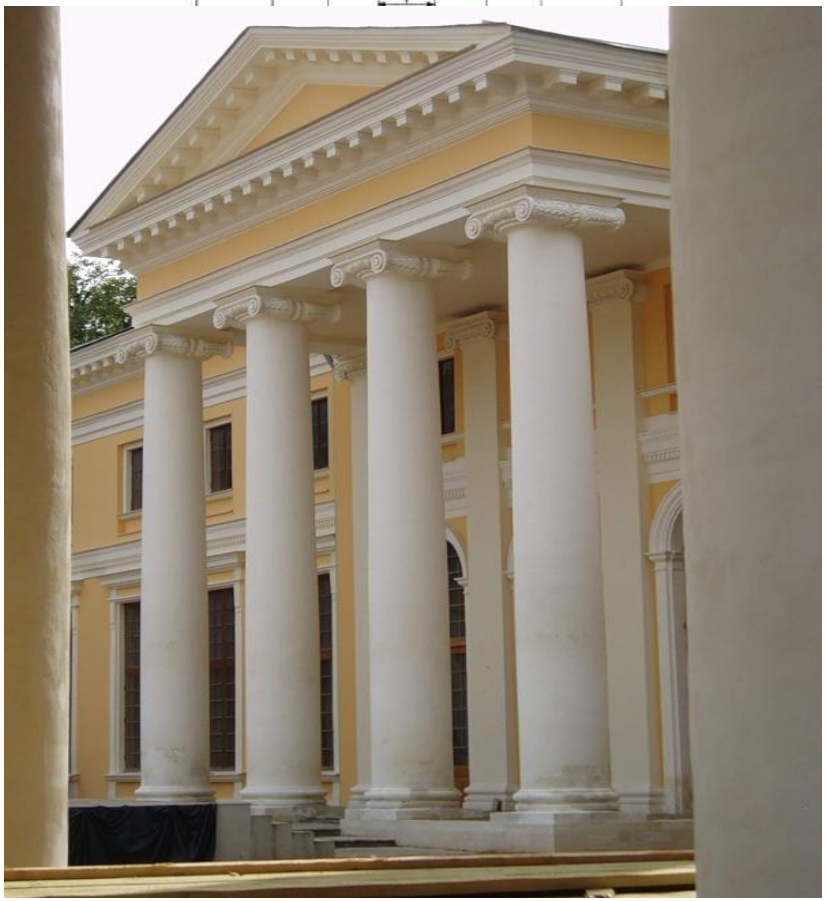

Как называется колоннада, крытая антаблементом и прилегающая к зданию?

16.

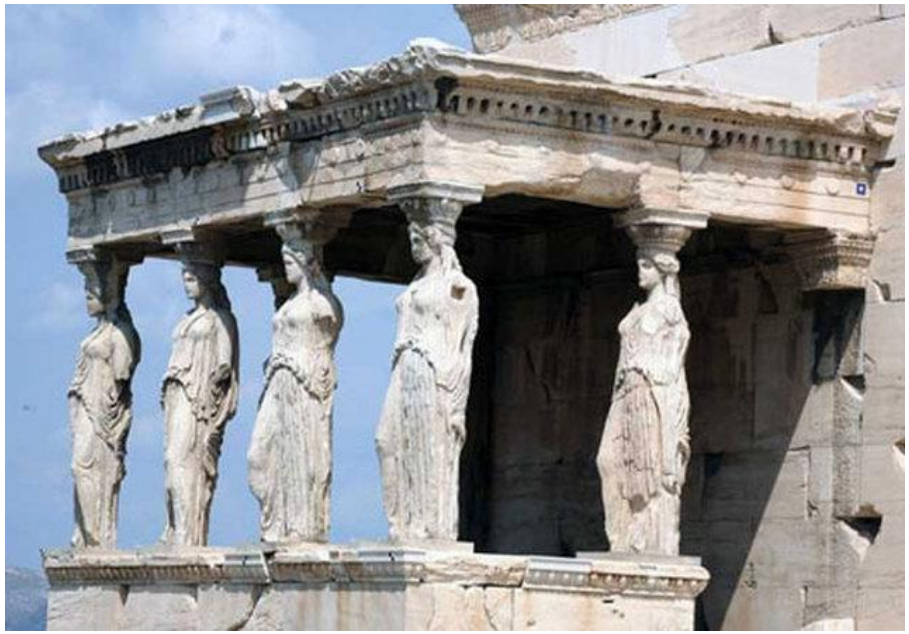

Как называется статуя одетой женщины, которая заменяет колонну или пилястру?

17.

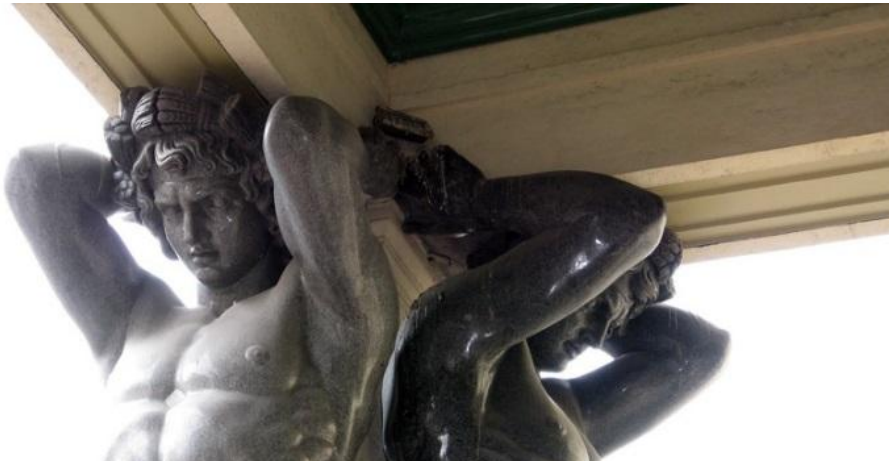

Как называются колонны в виде мужских фигур, которые поддерживают перекрытия здания?

18. Как называется декоративный элемент в форме завитка, украшающий капитель ионической колонны?

19. Лист какого травянистого растения украшает капитель коринфской колонны?

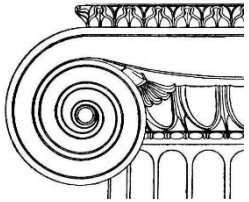

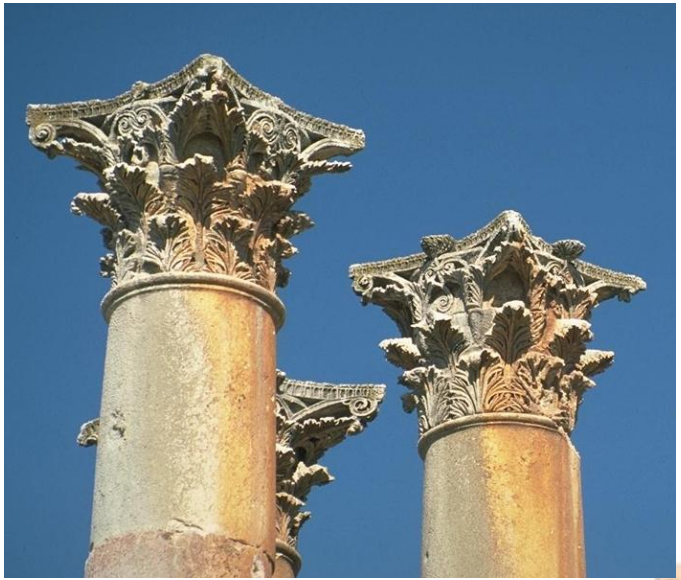

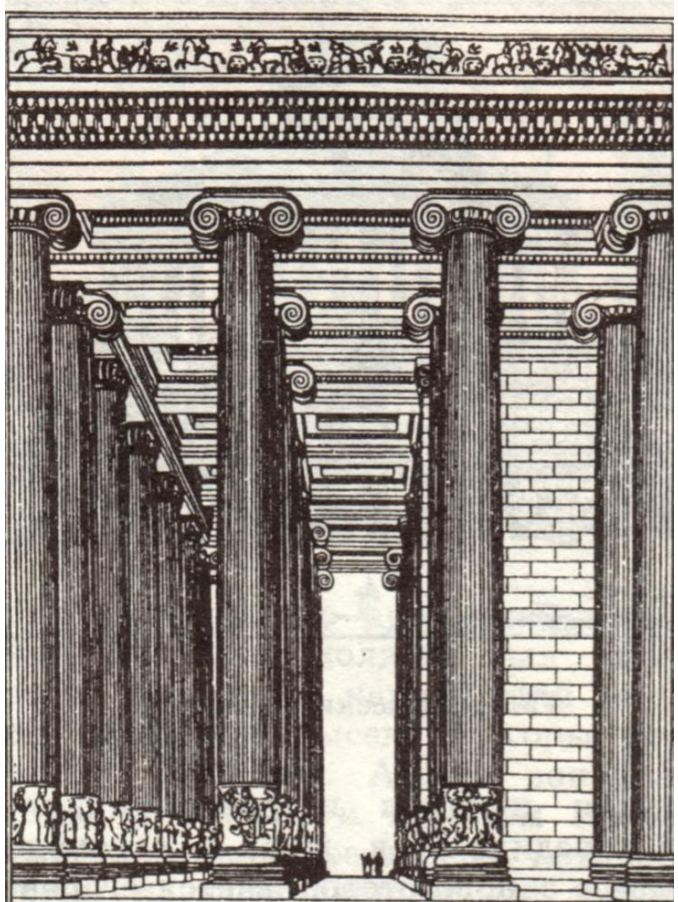

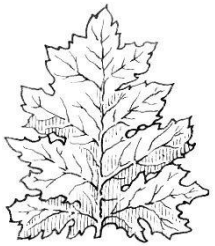

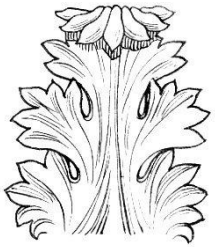

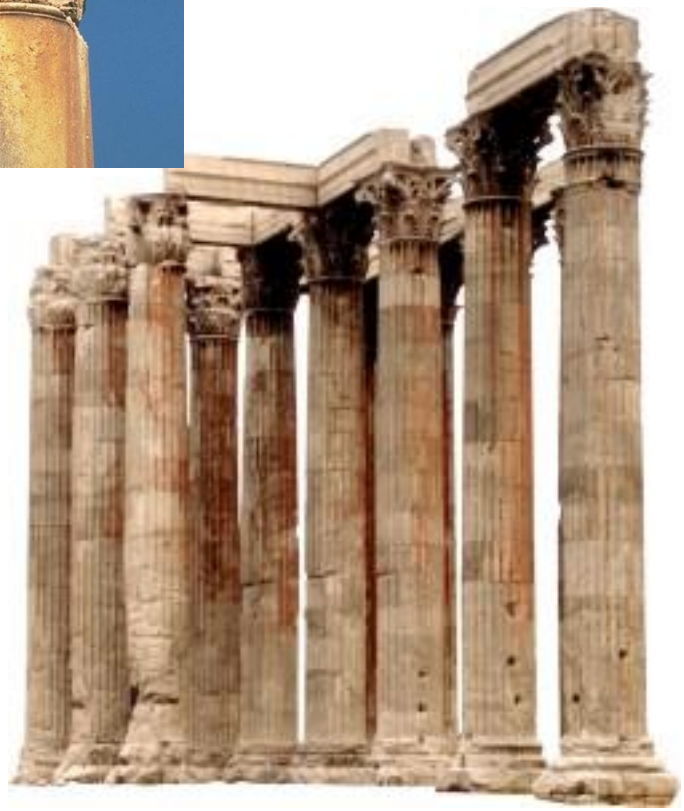

20. Назовите памятники эгейской культуры:

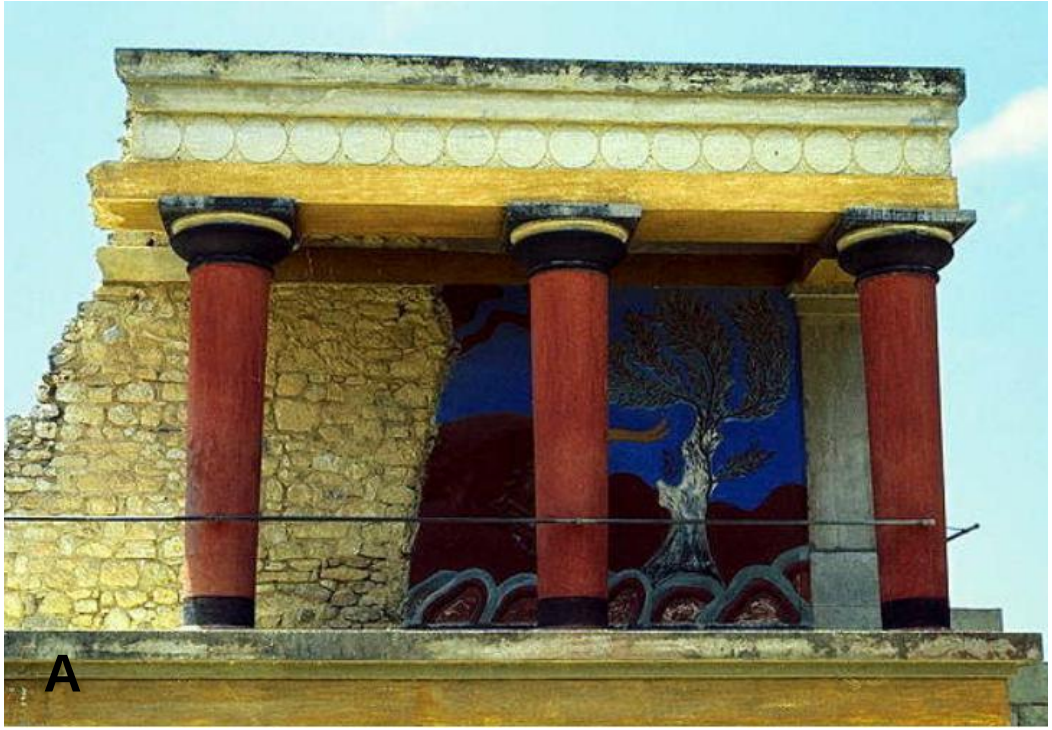

А

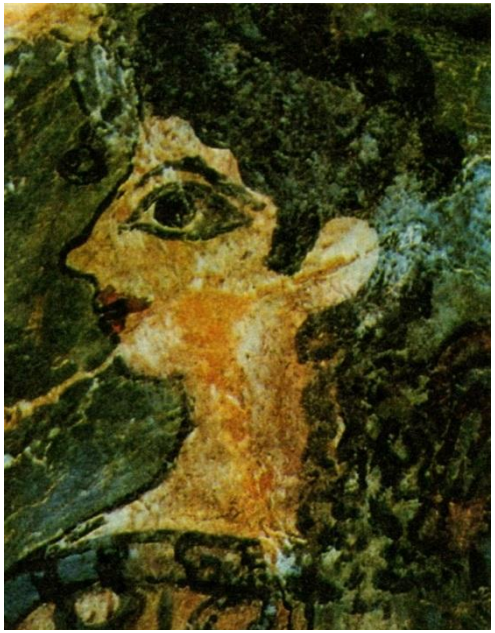

Б

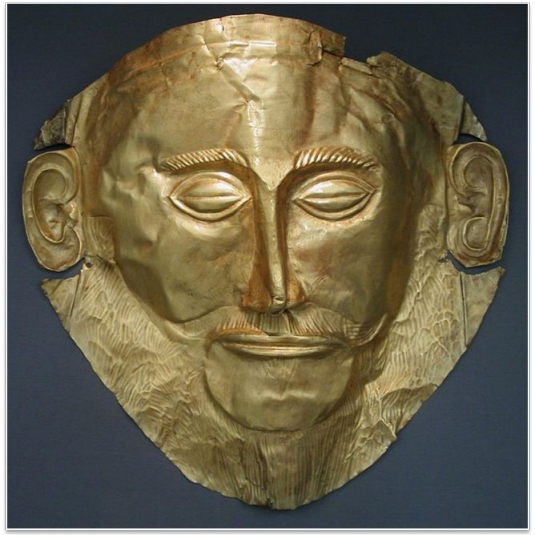

В

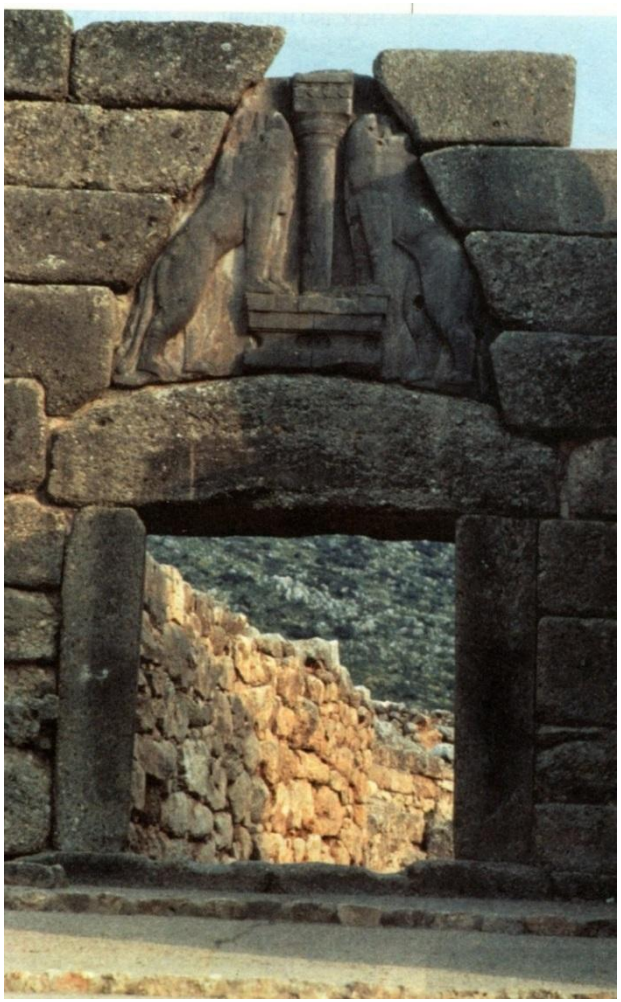

Г

21. Назовите памятник искусства Древней Греции (название, если есть – автор)

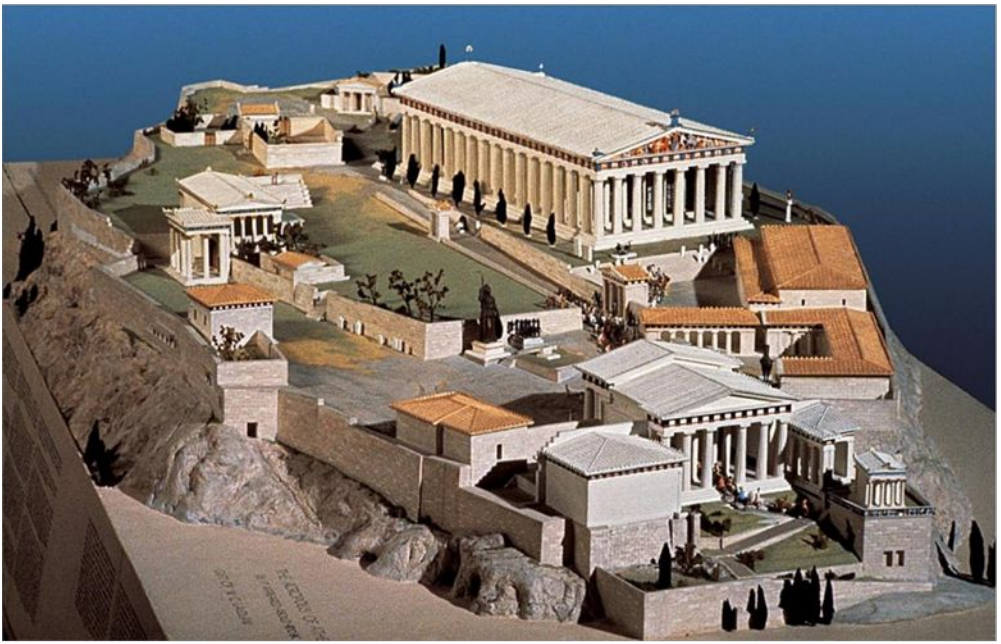

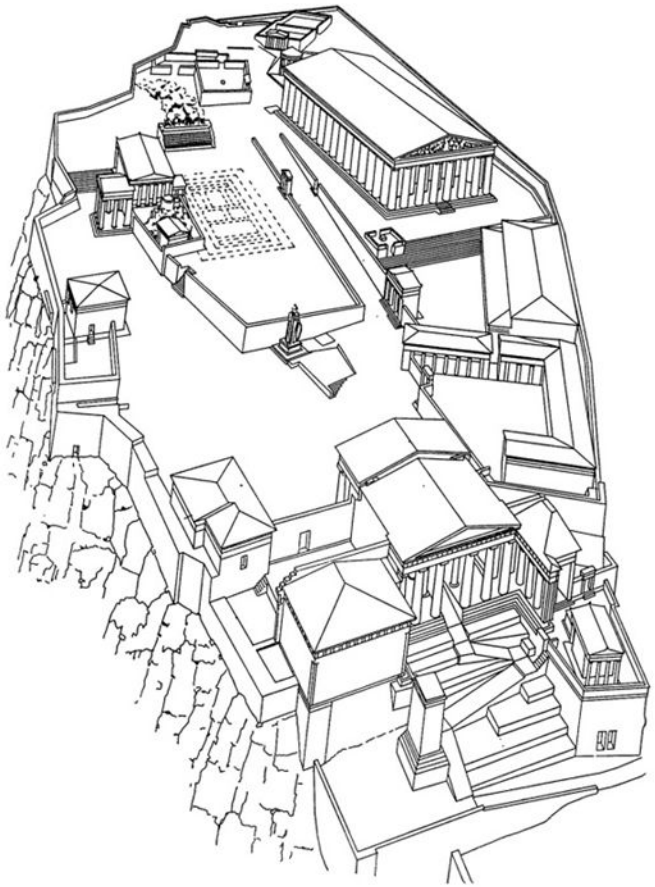

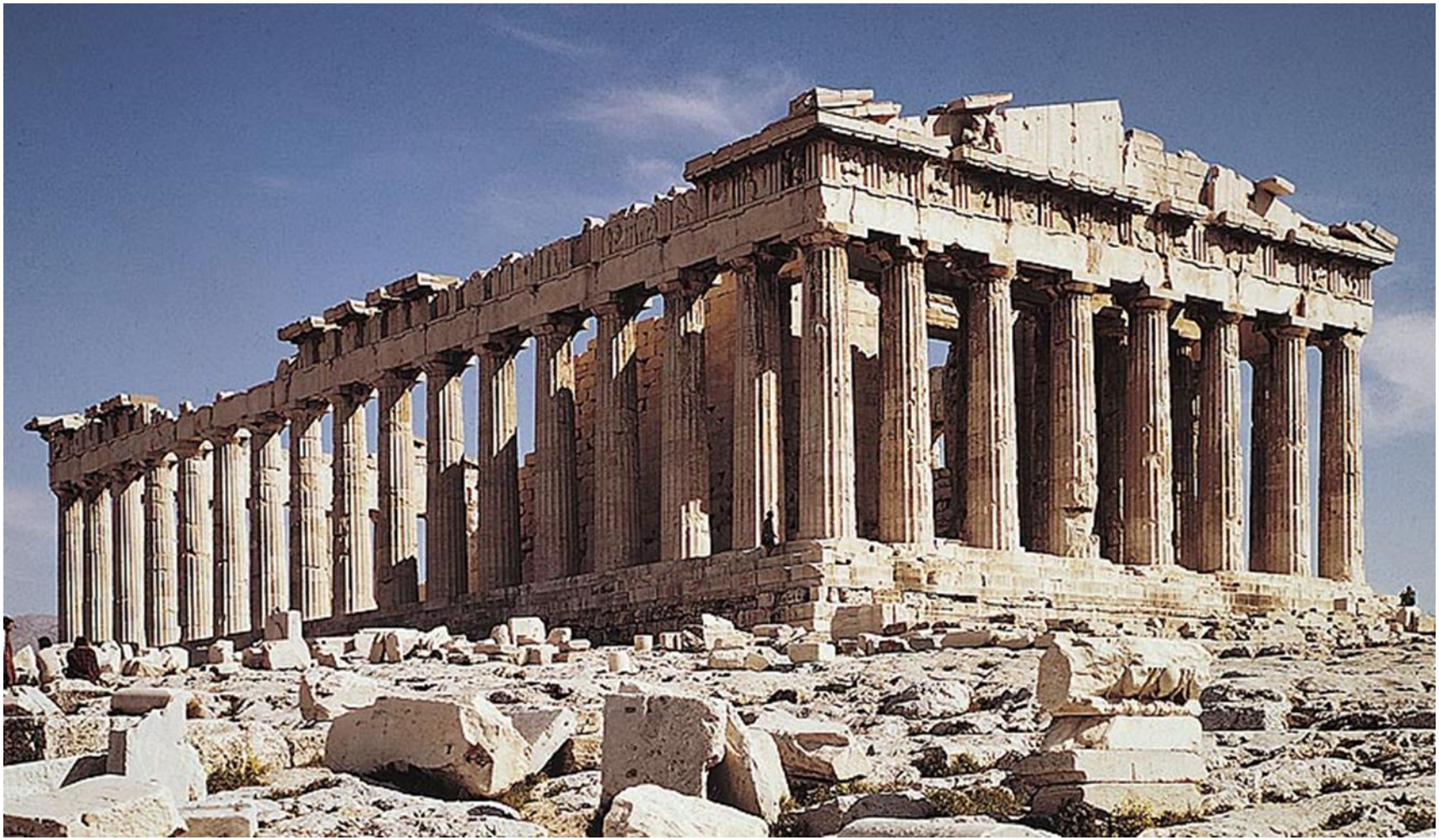

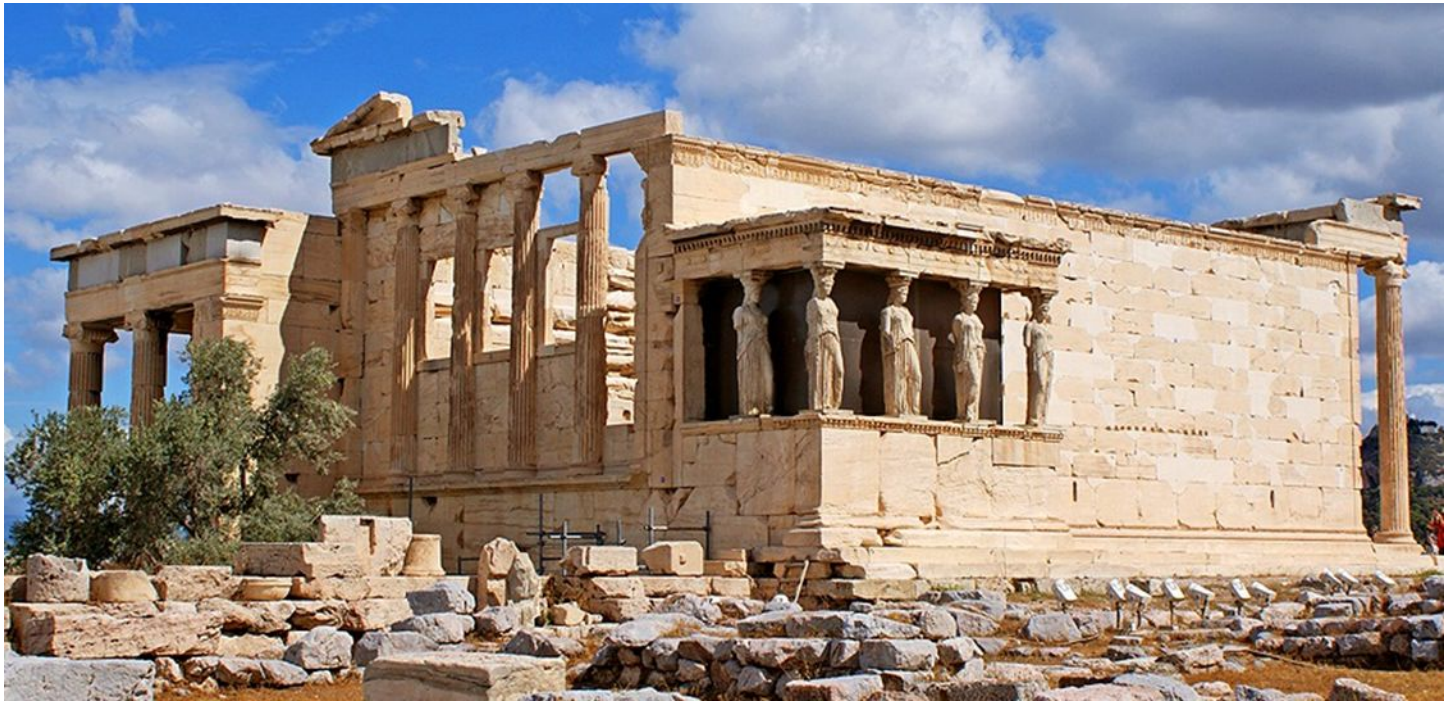

24

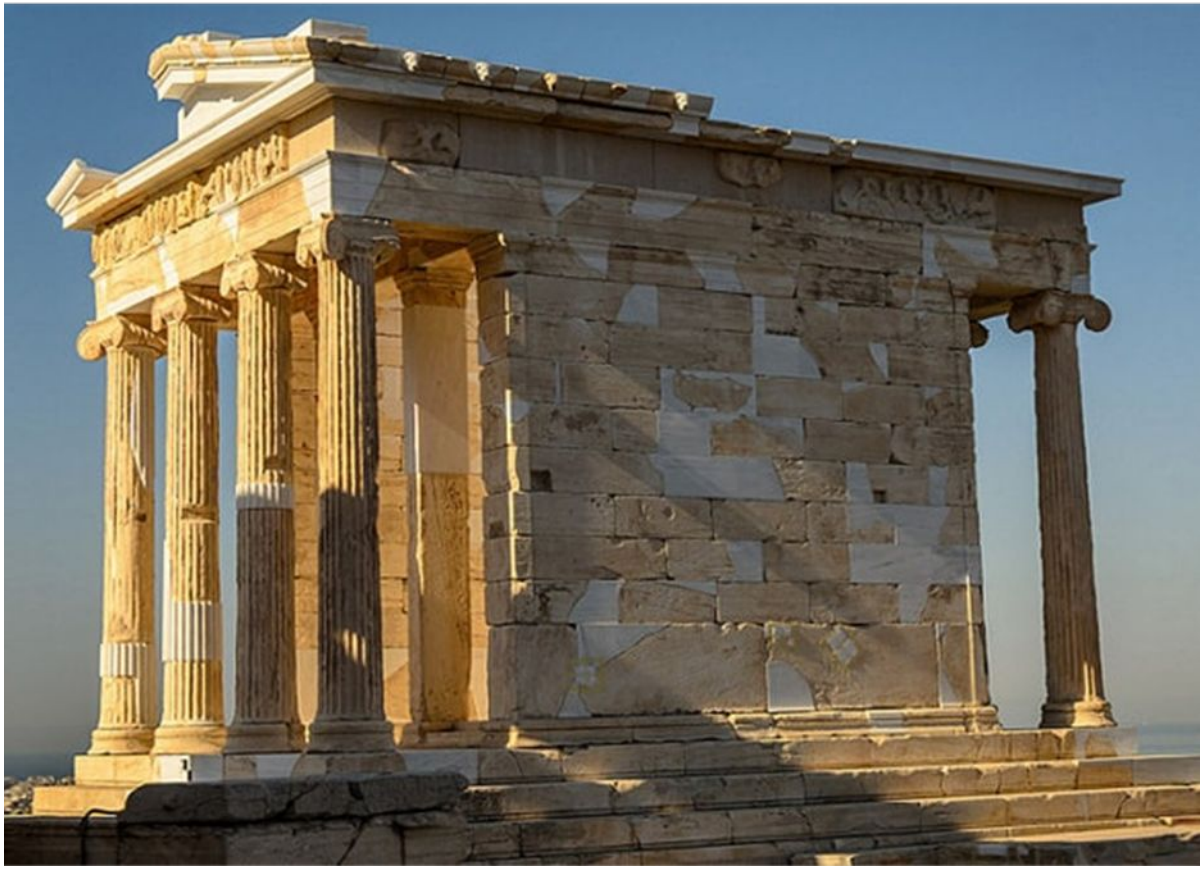

25

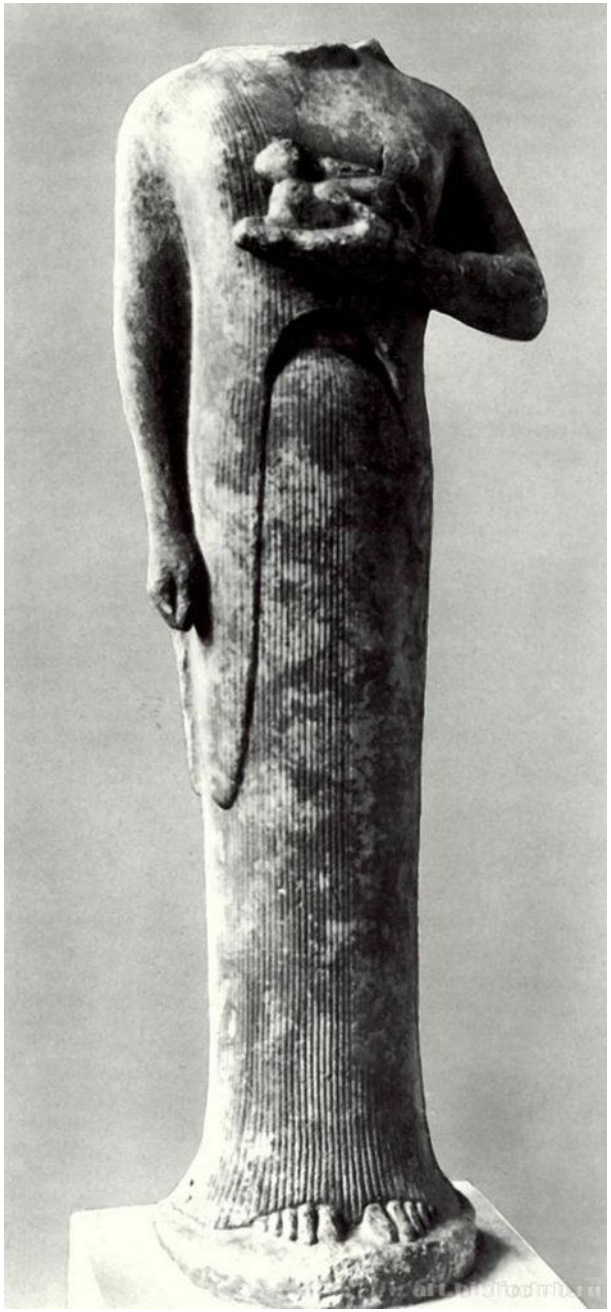

26

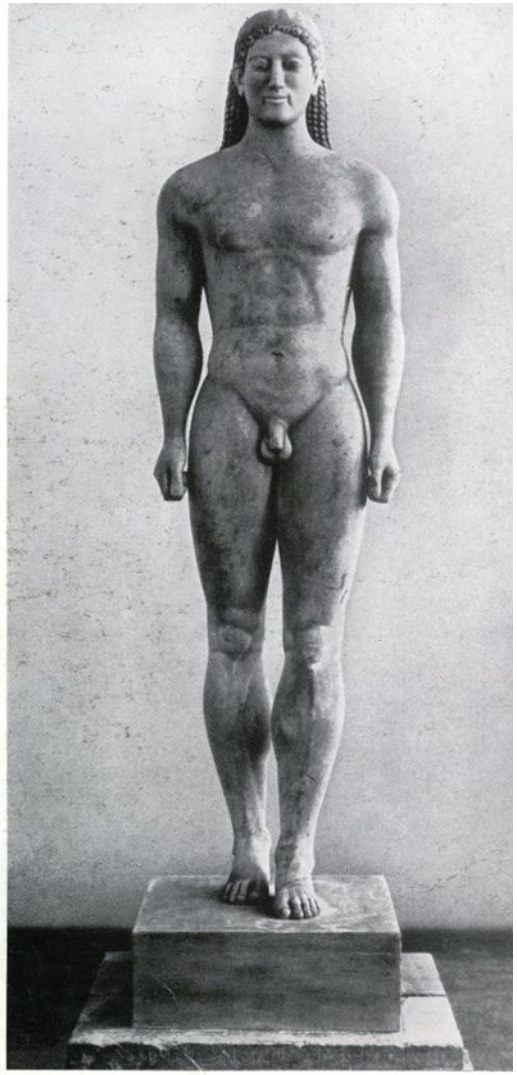

27

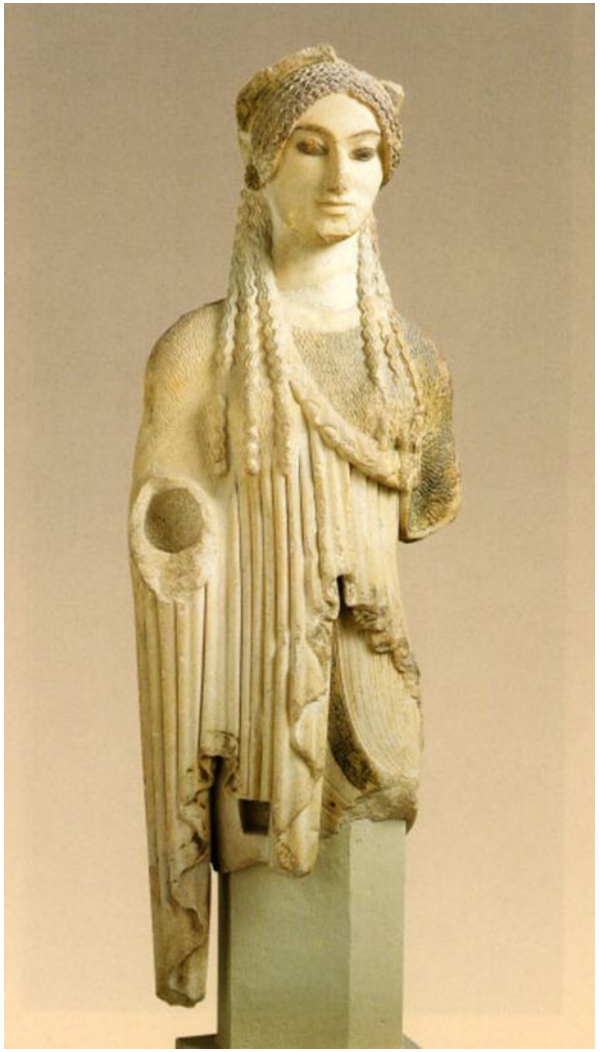

28

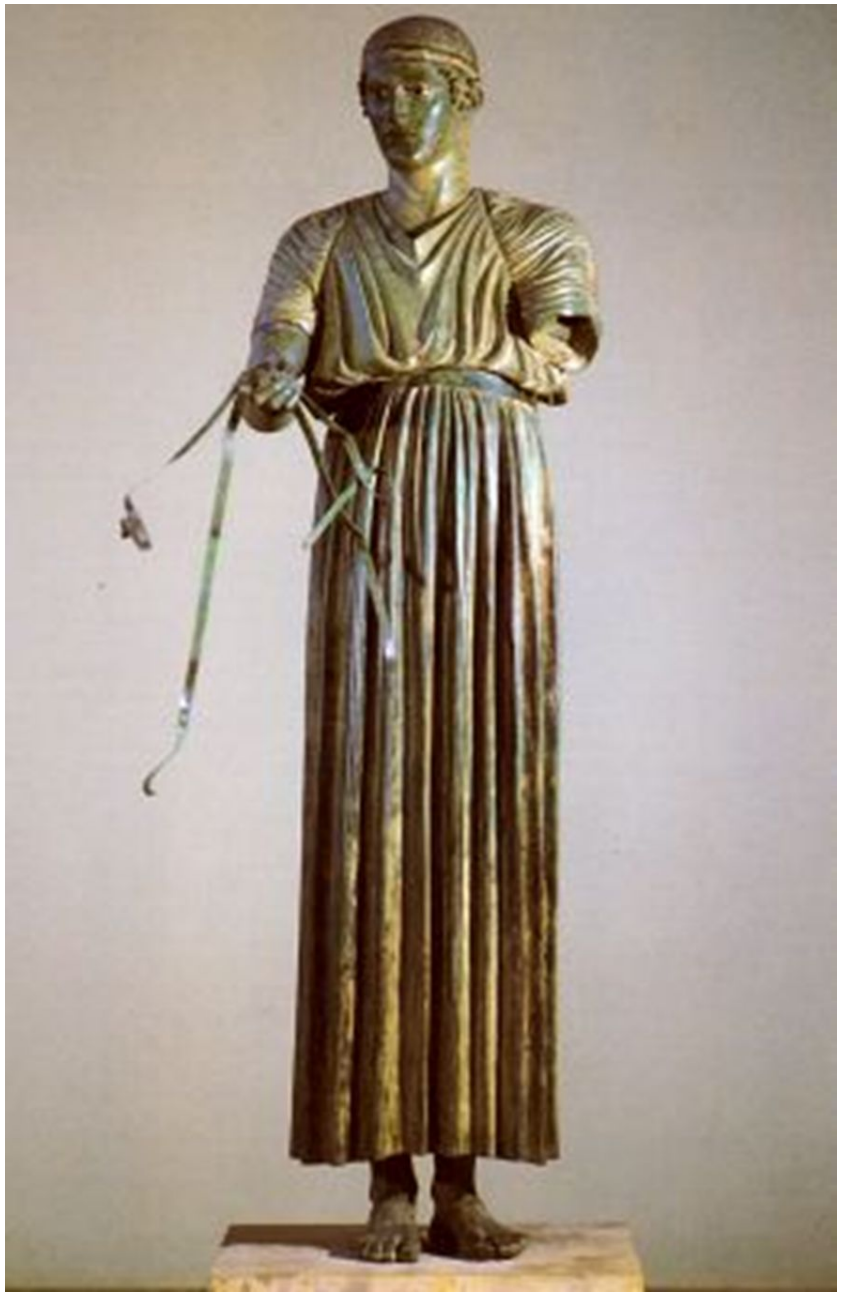

29

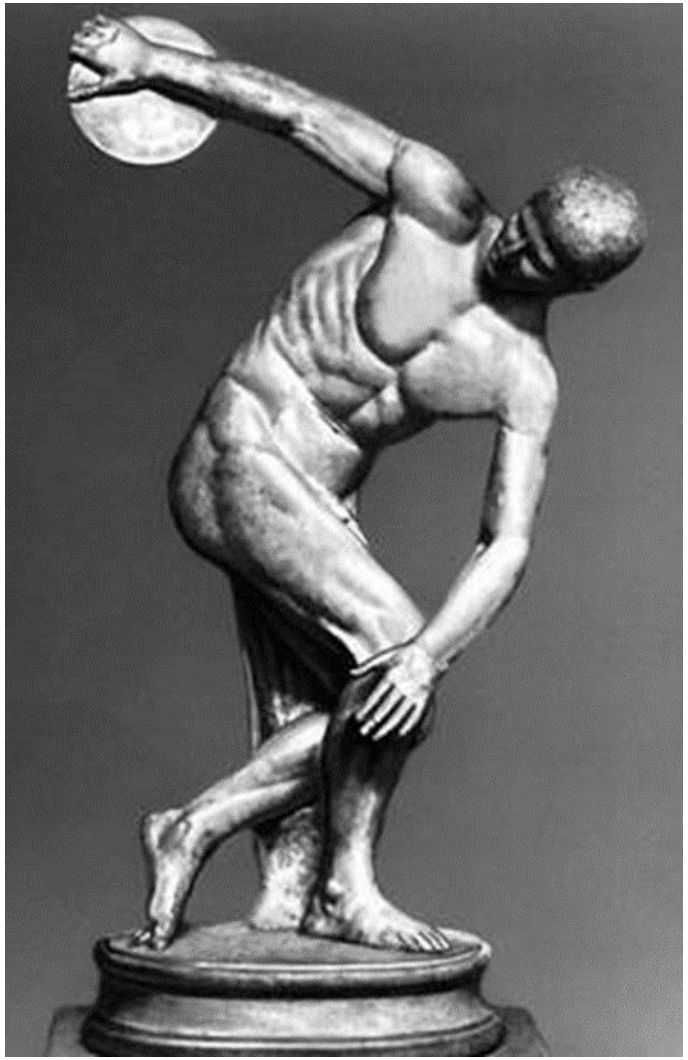

30

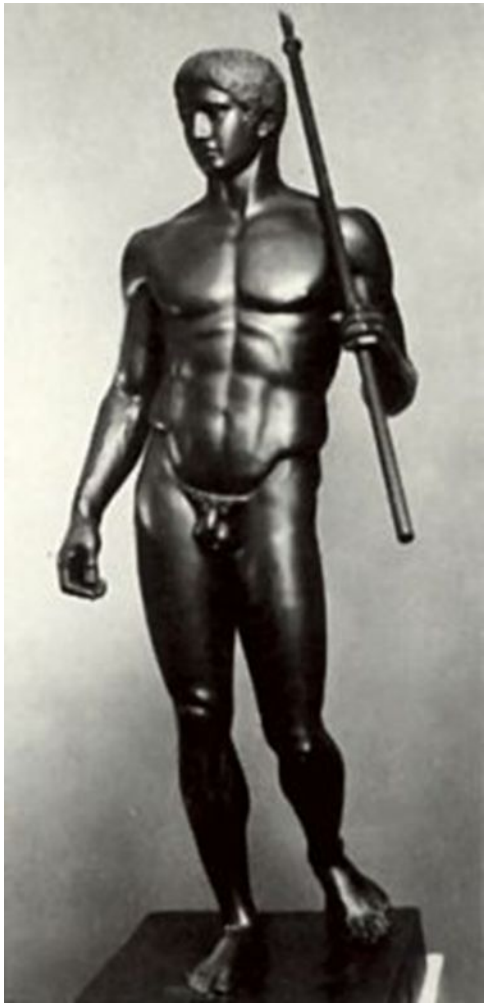

31

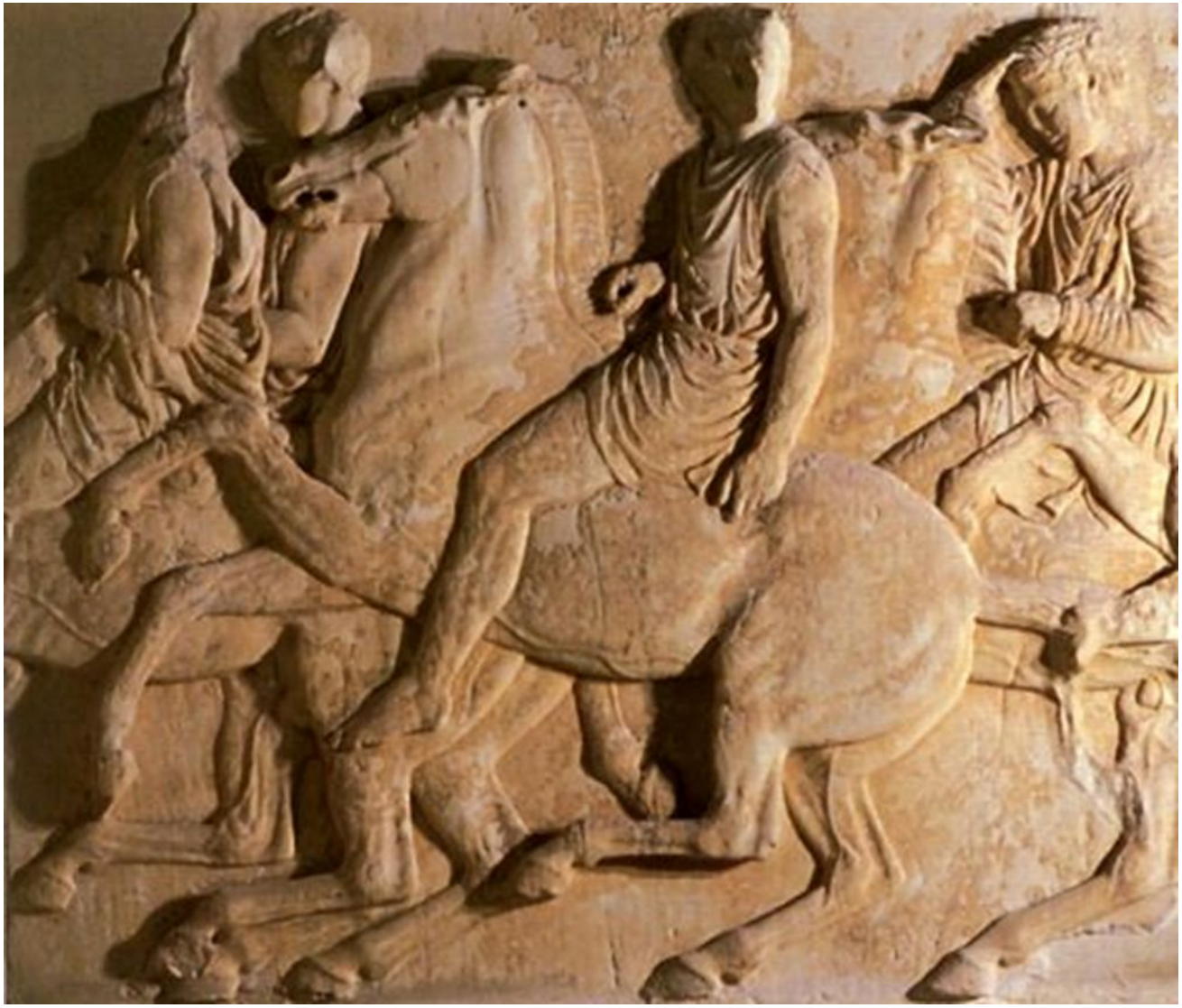

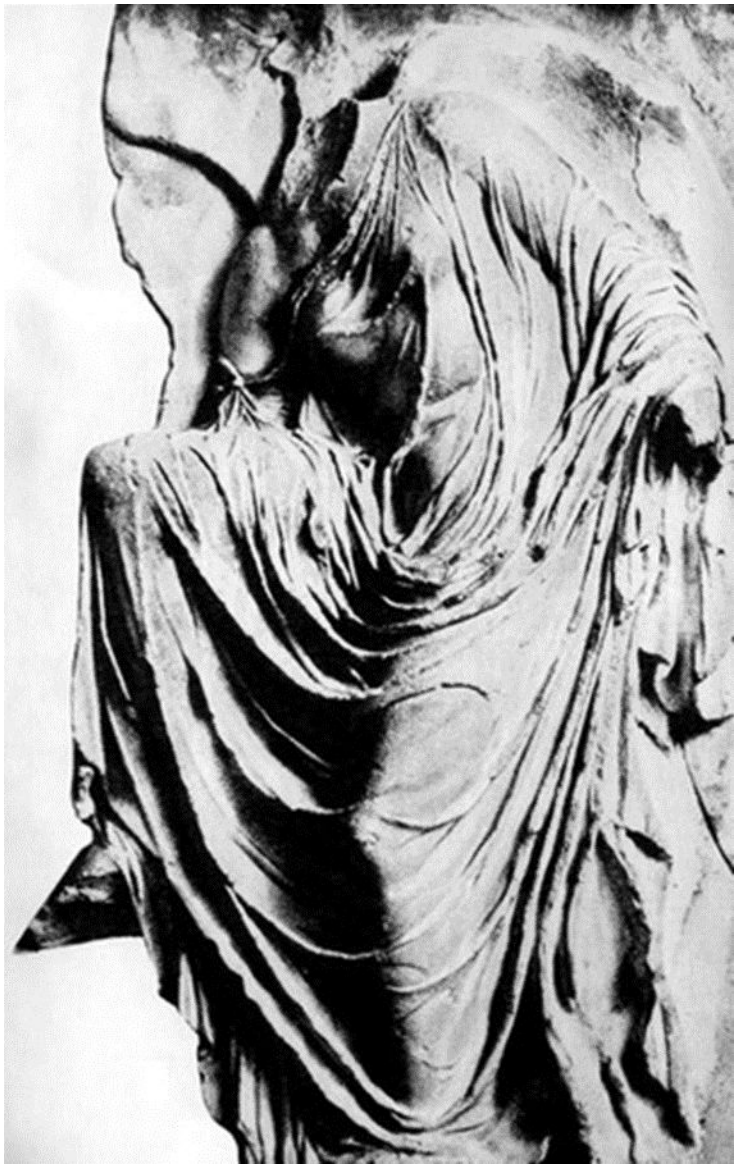

33

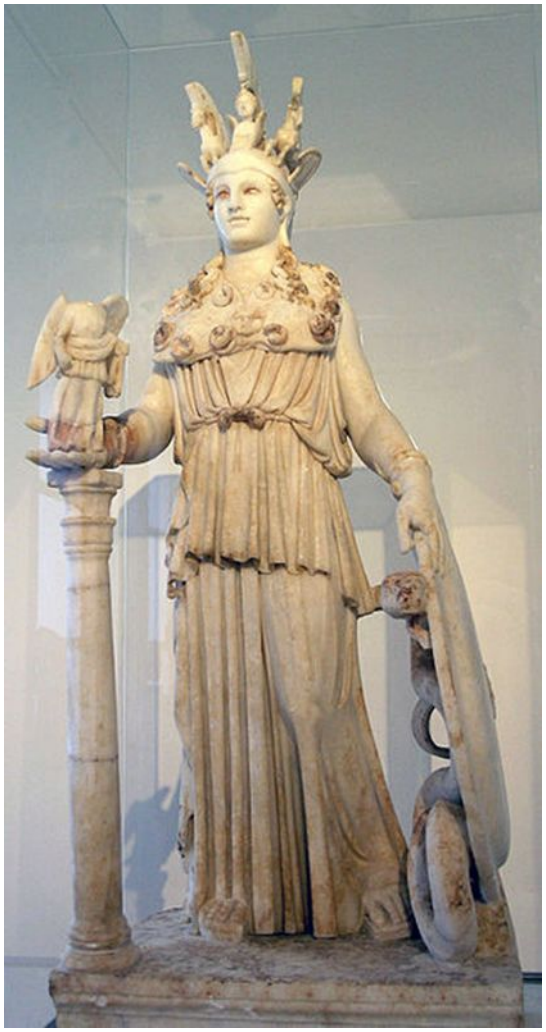

34

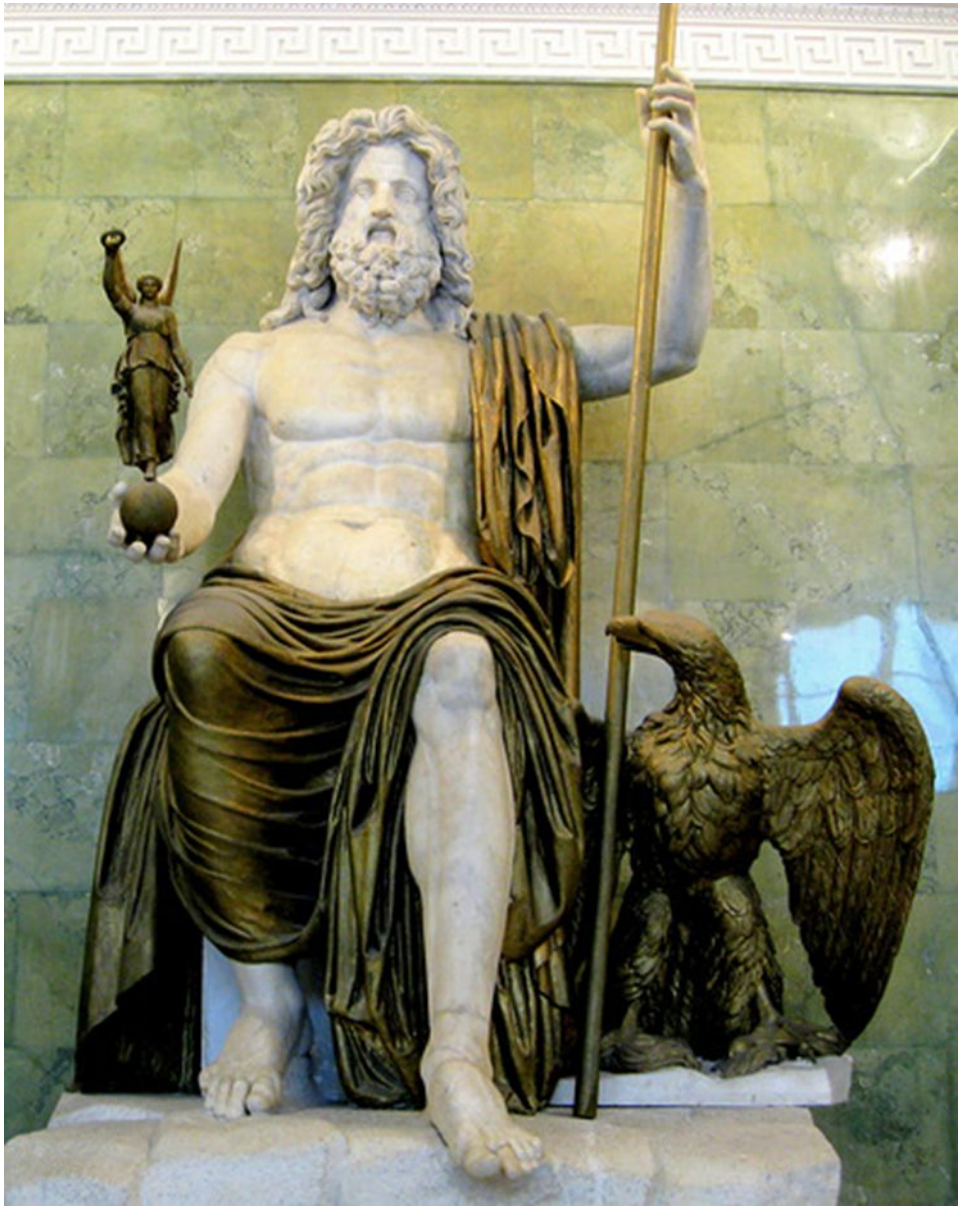

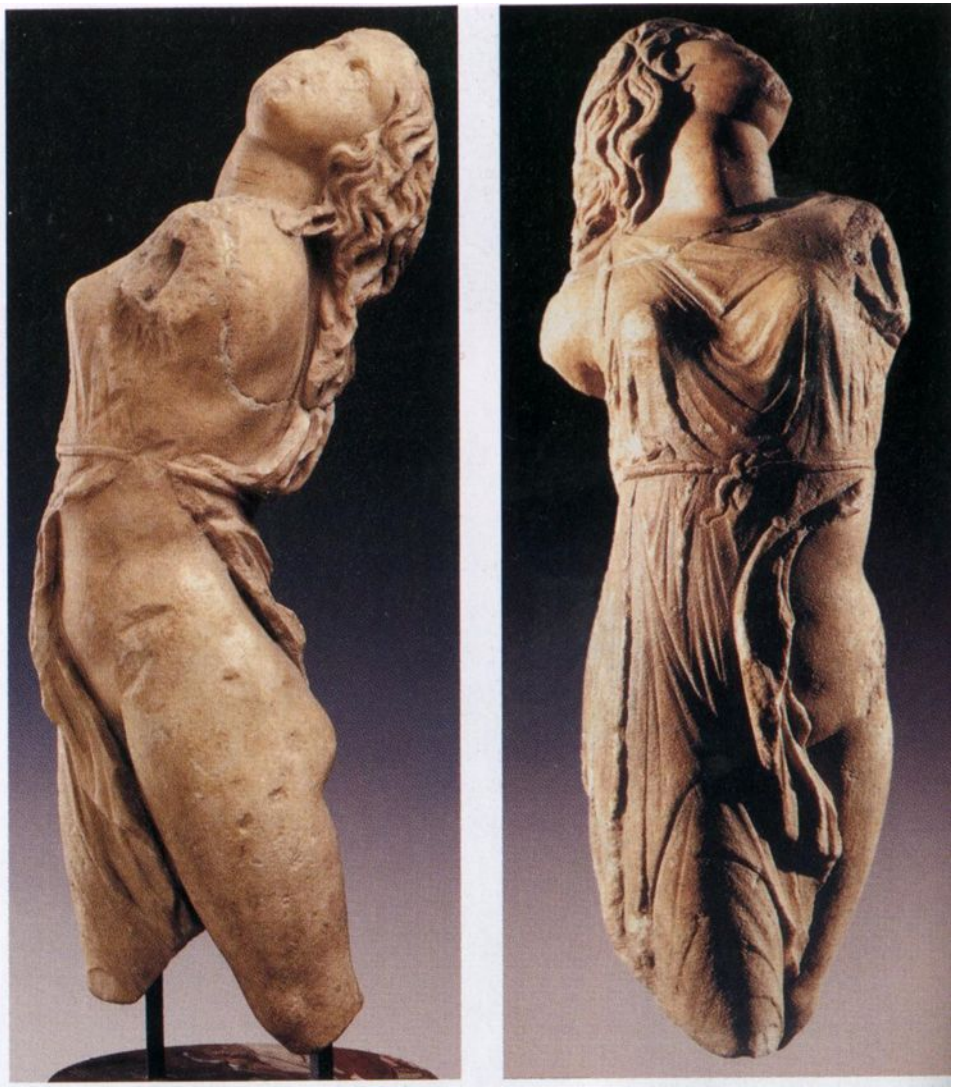

36

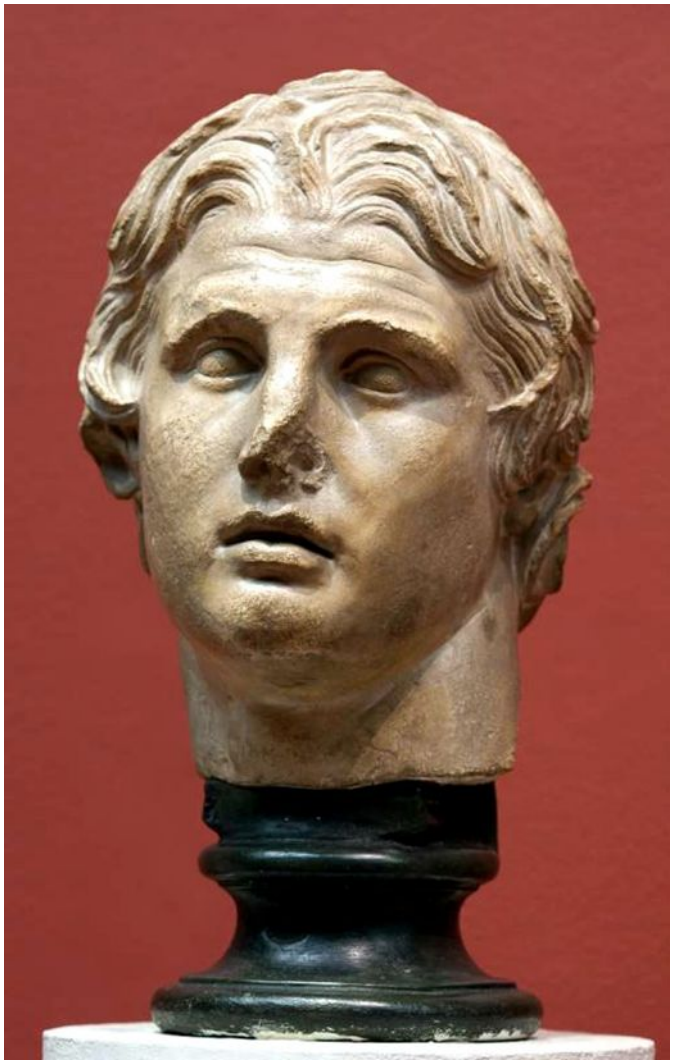

37

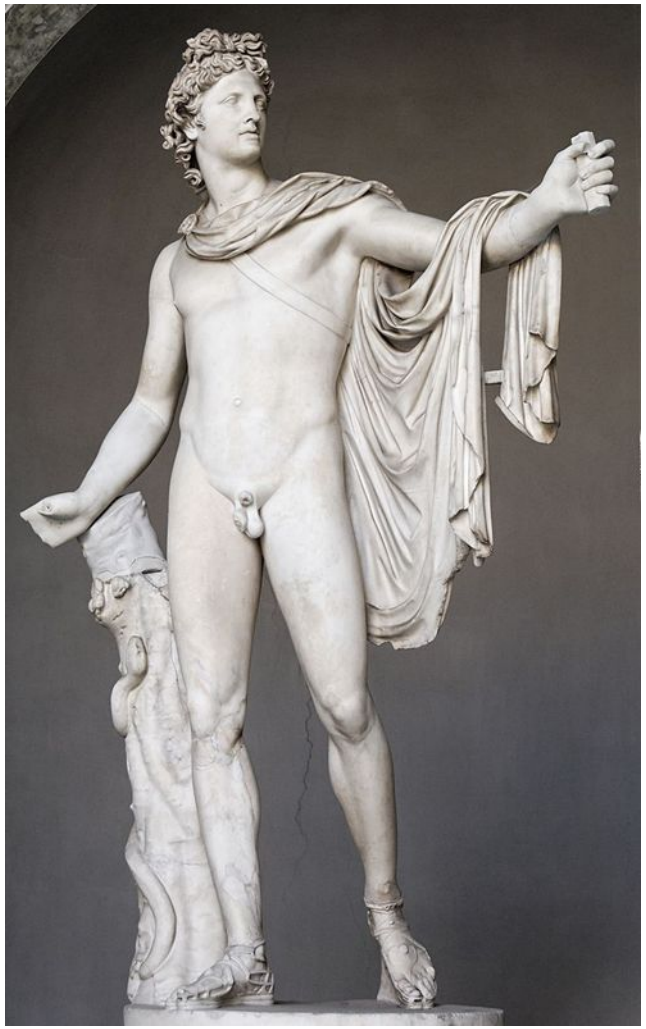

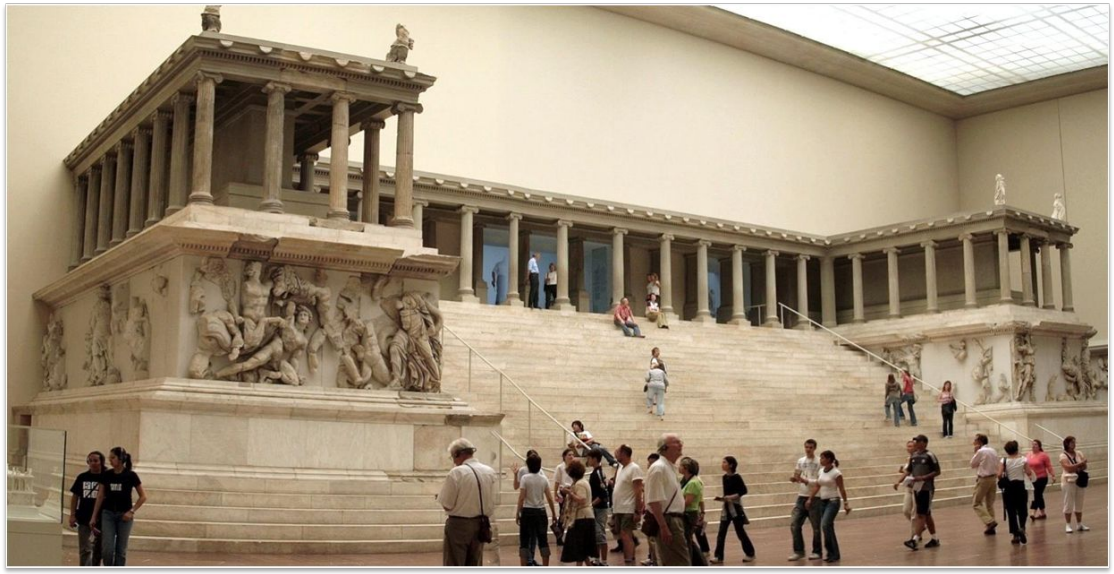

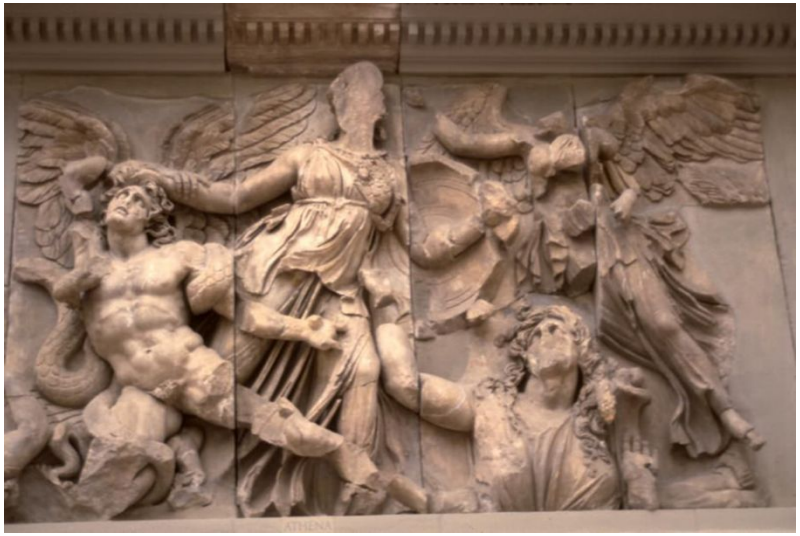

39

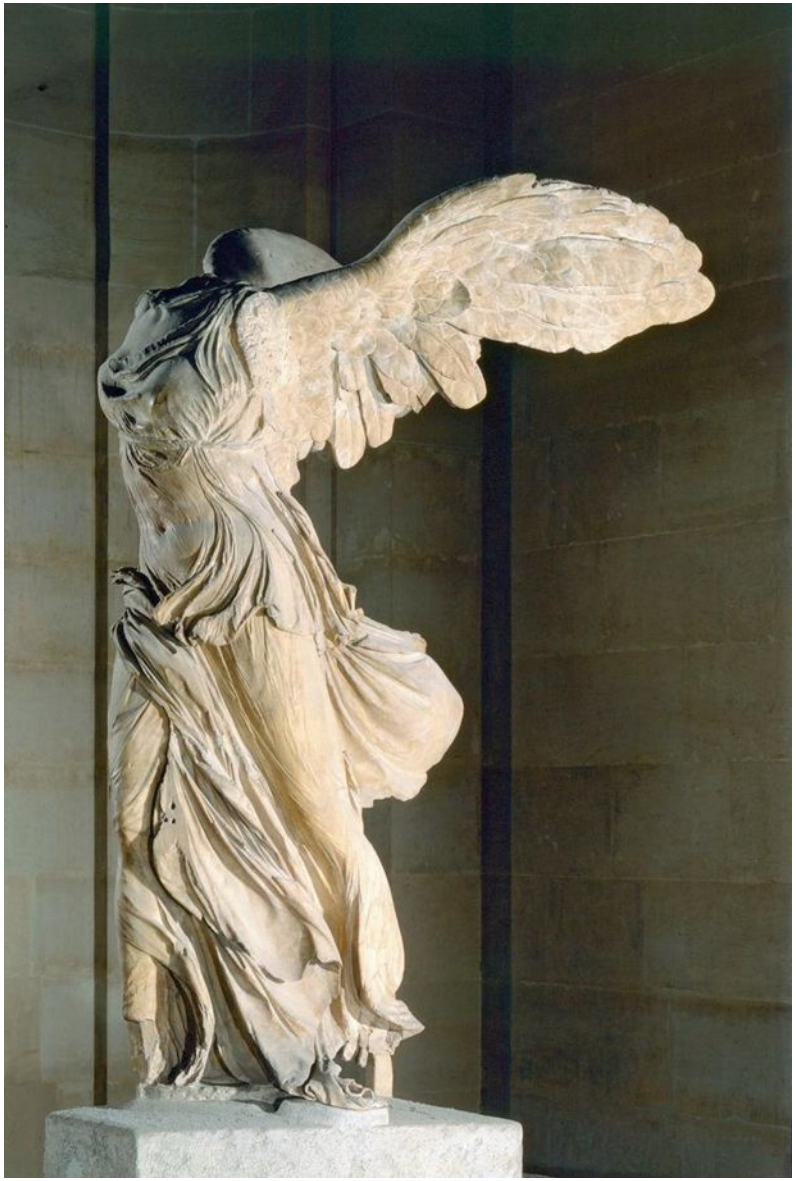

40

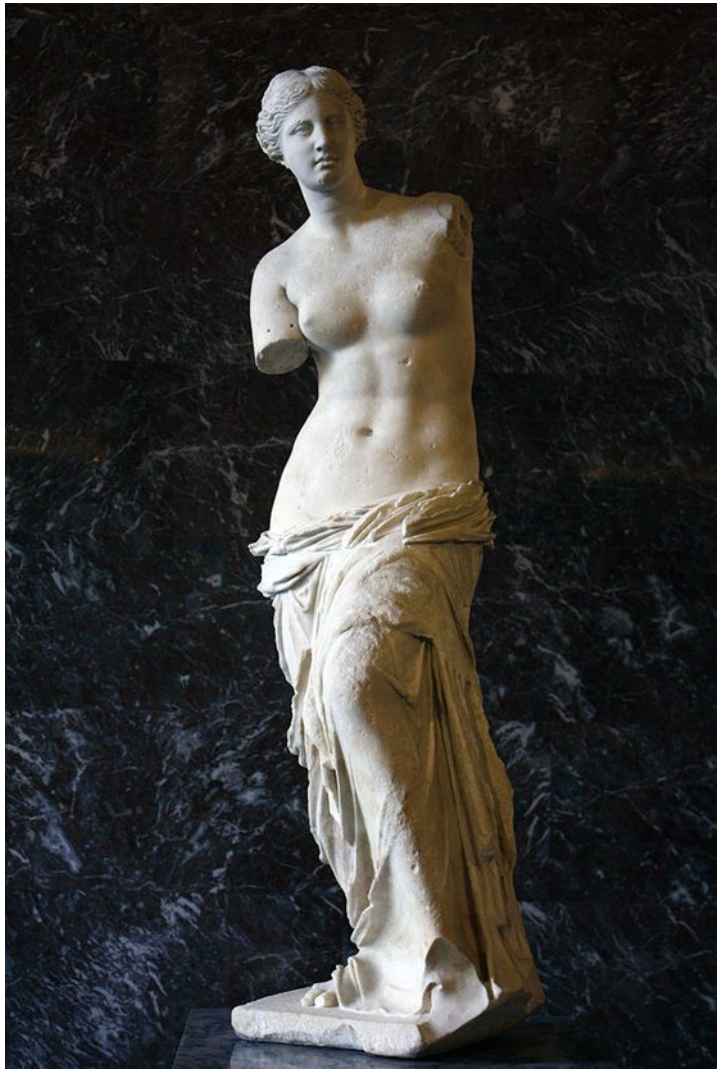

41

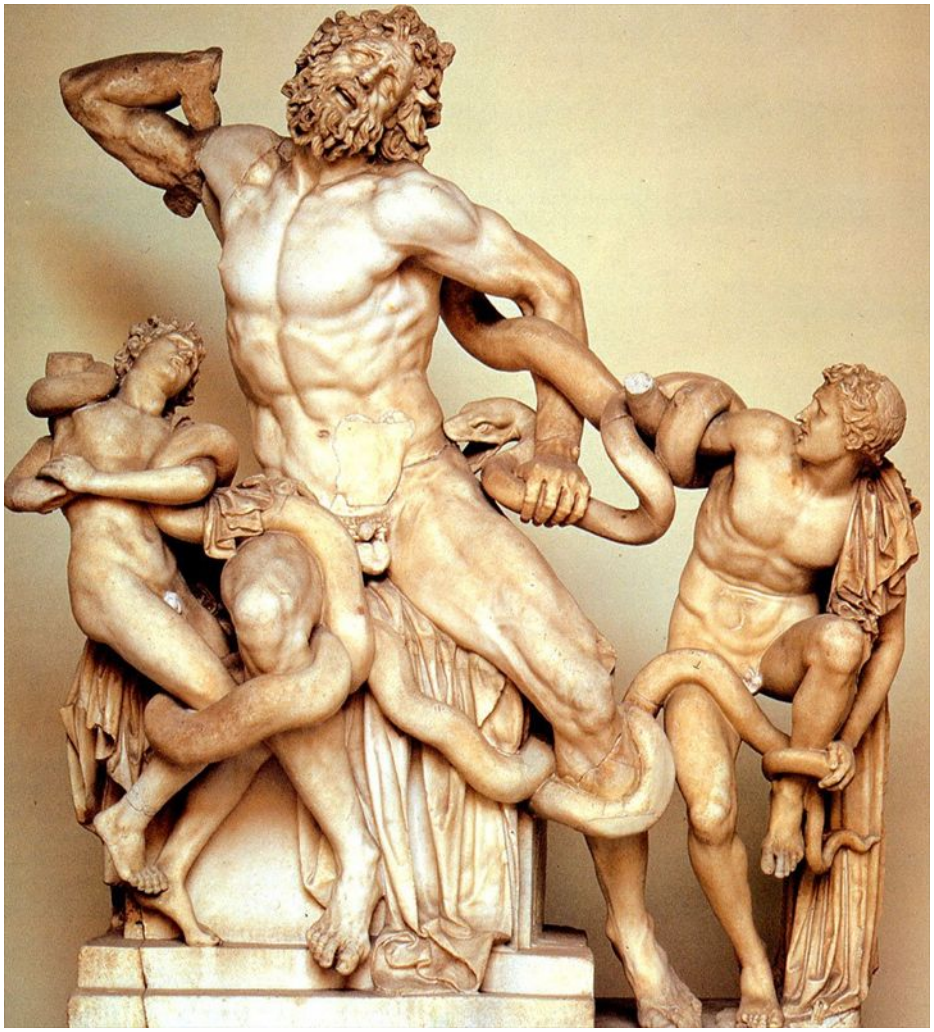