К чаю подали 5 тарелок с пирожками по 7 на каждой. Сколько пирожков подали к чаю?

5 * 7 = 35 (п.) – всего подали к чаю.

В ателье было 80 метров ткани. Из всей ткани сшили 8 одинаковых чехлов для автомобилей. Сколько метров ткани расходовали на один чехол?

80:8 = 10 (м) – ткани расходовали на один чехол.

Ответ: на один чехол расходовали 10 метров ткани.

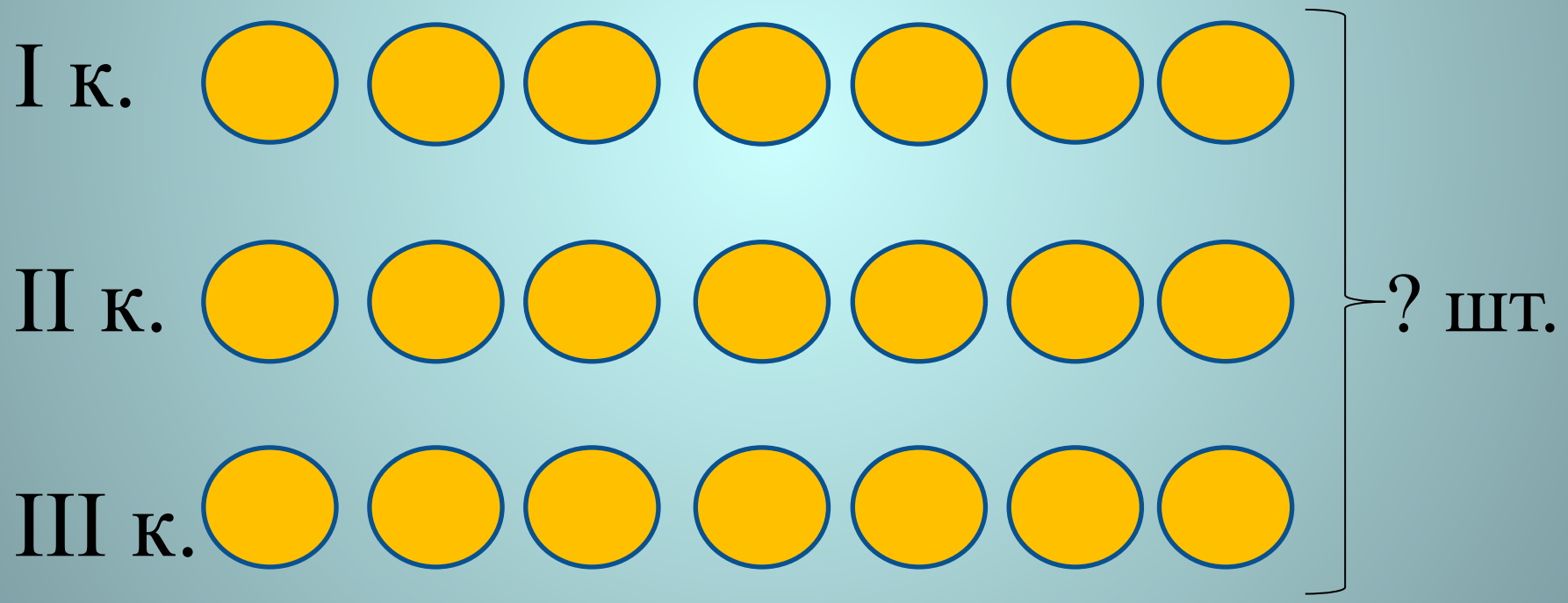

В магазин завезли 3 коробки с яблоками по 7 штук в каждой.

В магазин завезли 3 коробки с яблоками по 7 штук в каждой. Сколько яблок привезли в магазин?

В магазин завезли 3 коробки с яблоками по 7 штук в каждой. Сколько яблок привезли в магазин?

3 * 7 = 21 (ябл.) – привезли в магазин

Ответ: в магазин привезли 21 яблоко.

1

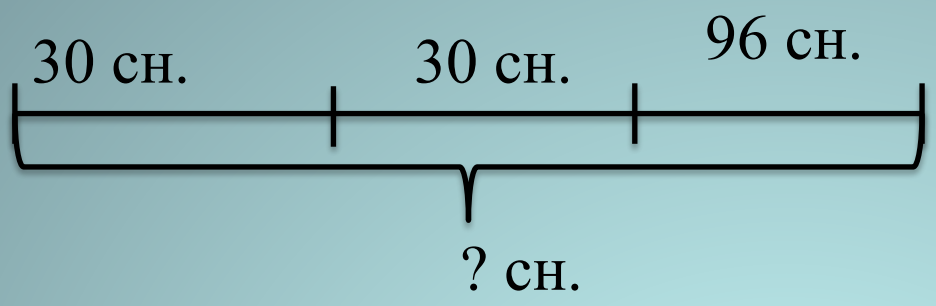

2

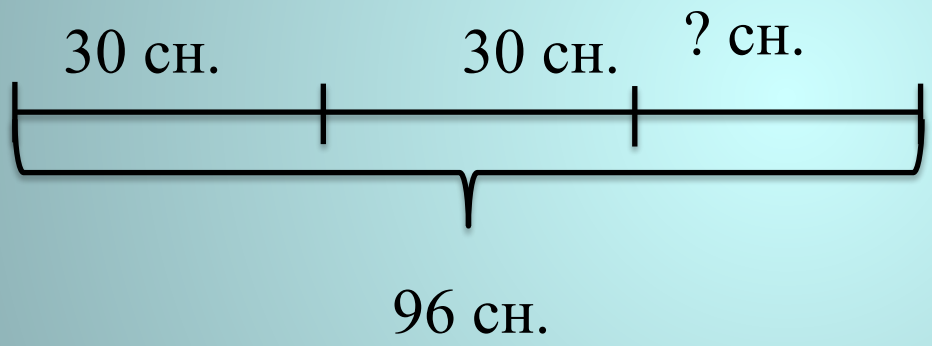

3

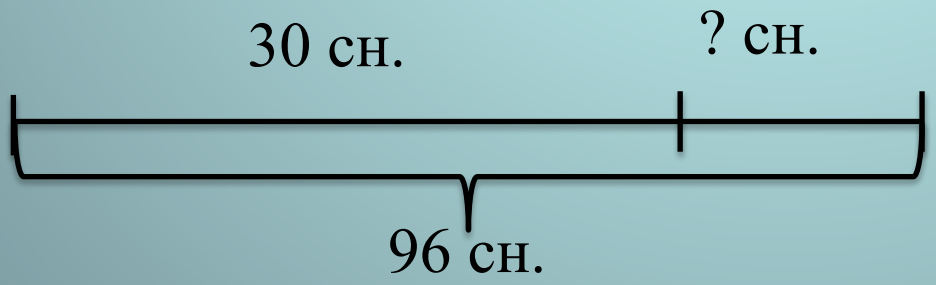

«Дерево рассуждений»

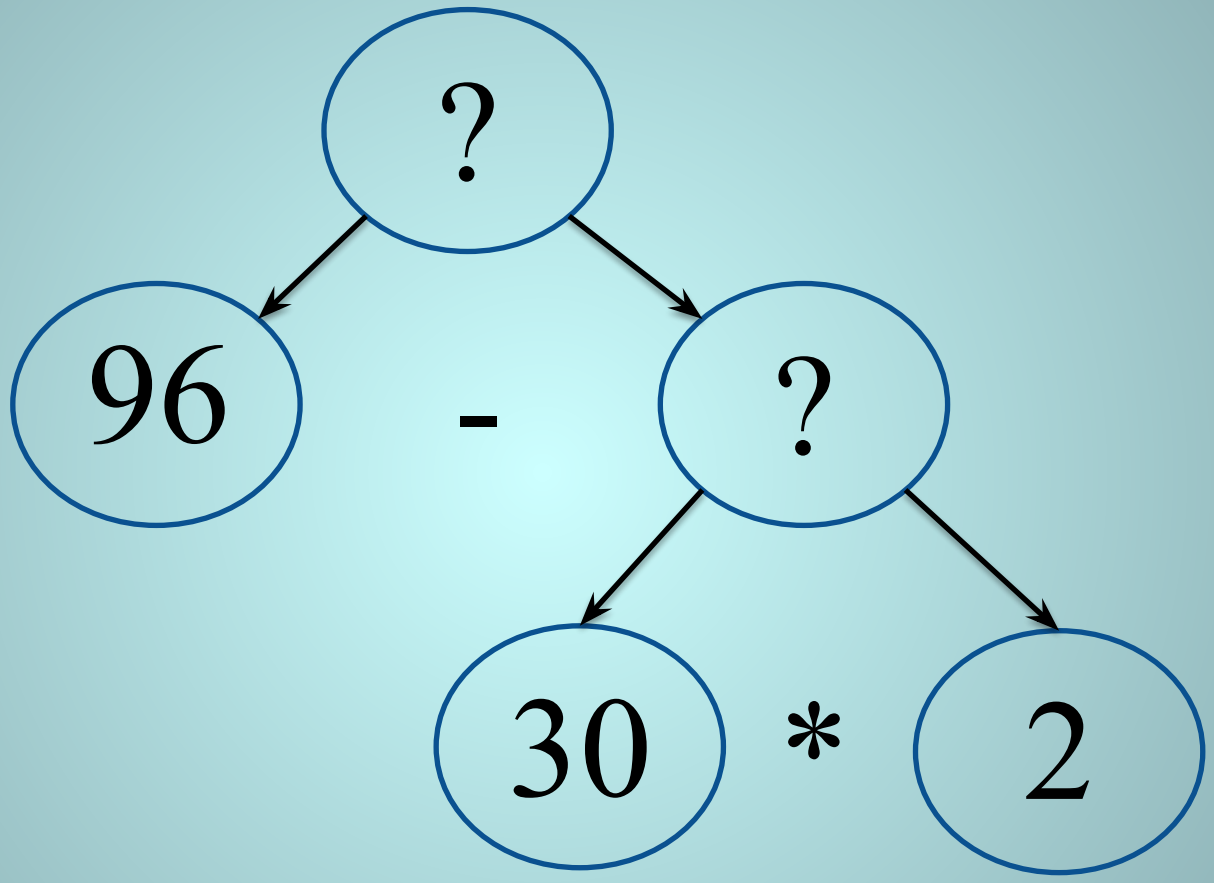

Выбери верную запись

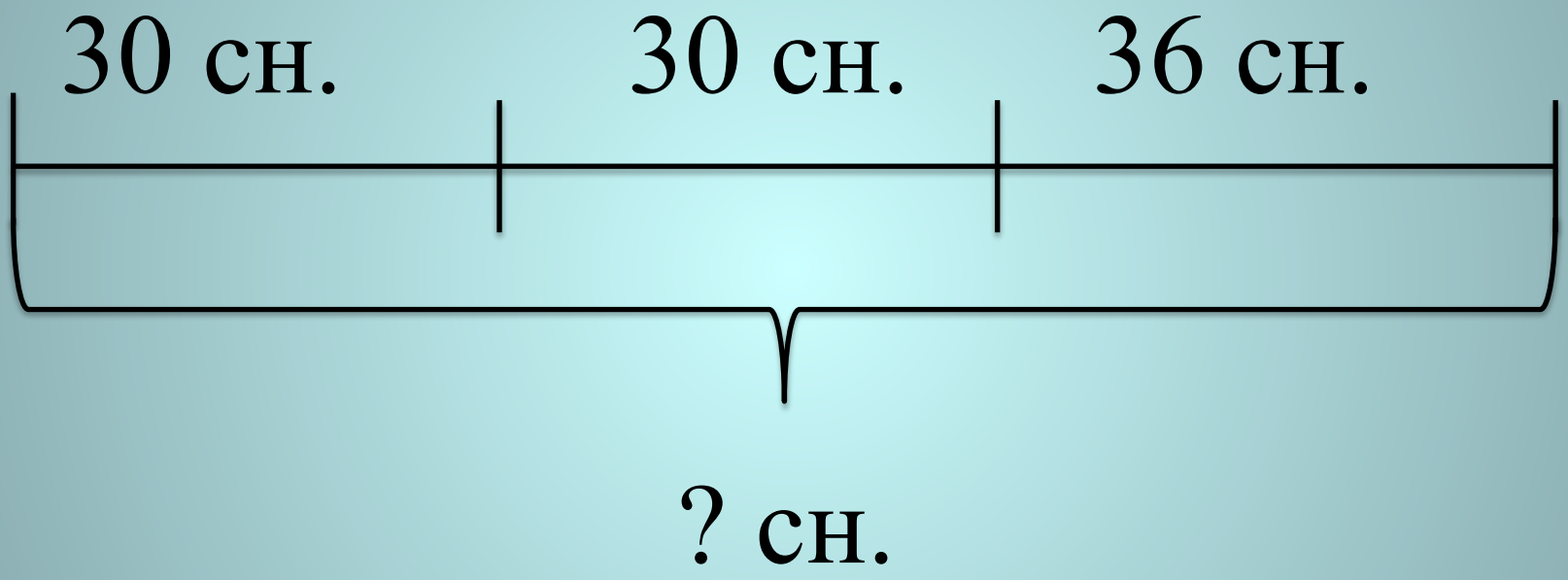

1. $96 + (30 * 2)$

2. $(96 – 30) * 2$

3. $96 – (30 * 2)$

30 сн.
30 сн.
36 сн.
? сн.

«Дерево рассуждений»

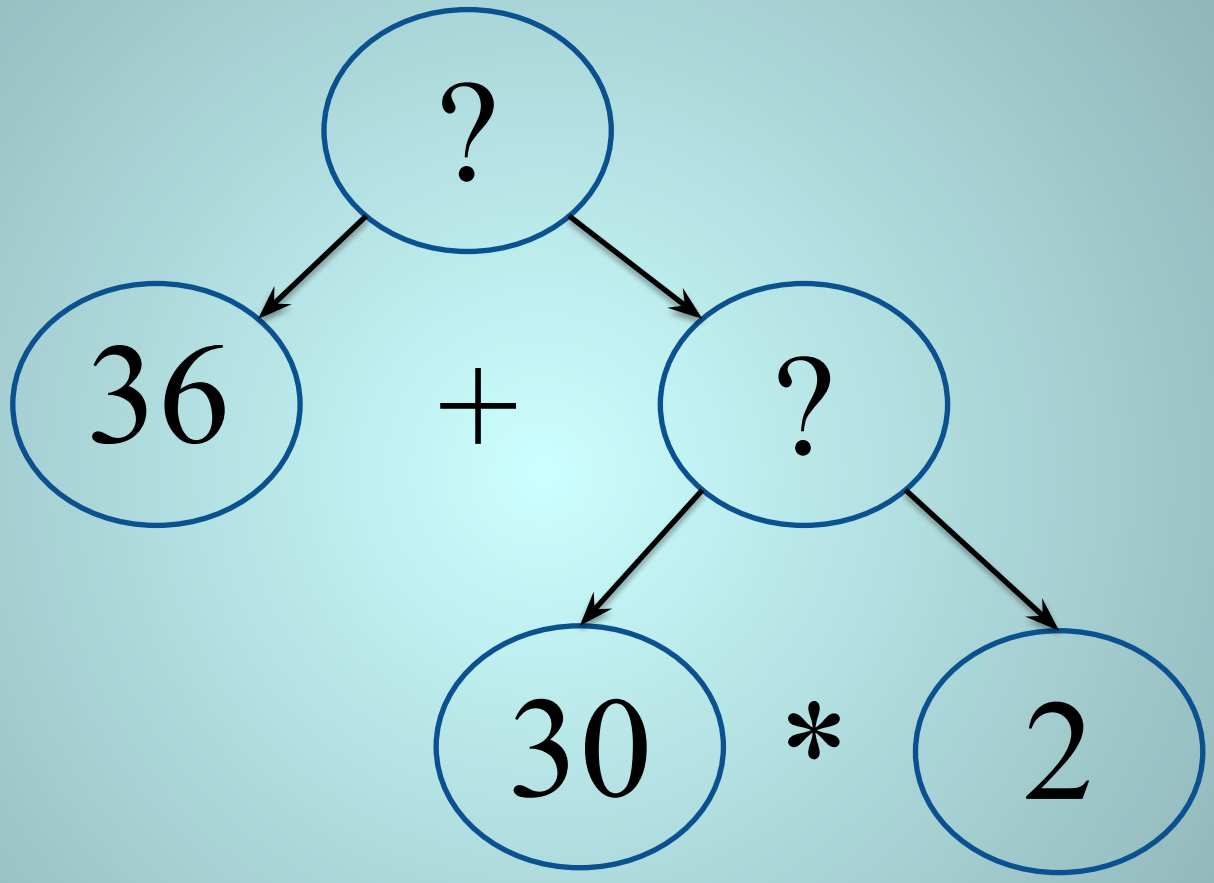