Графики

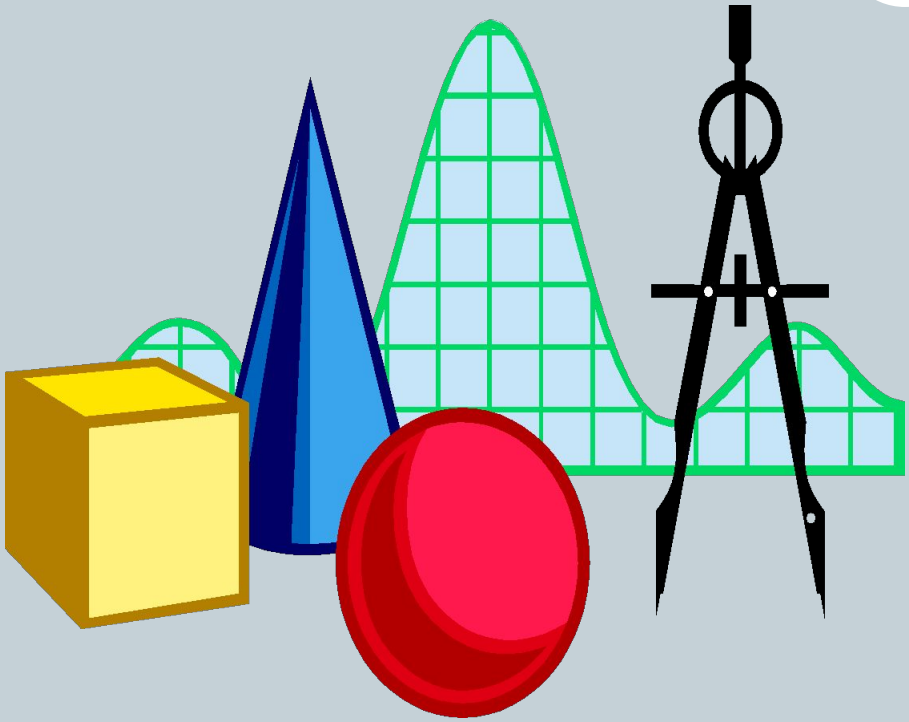

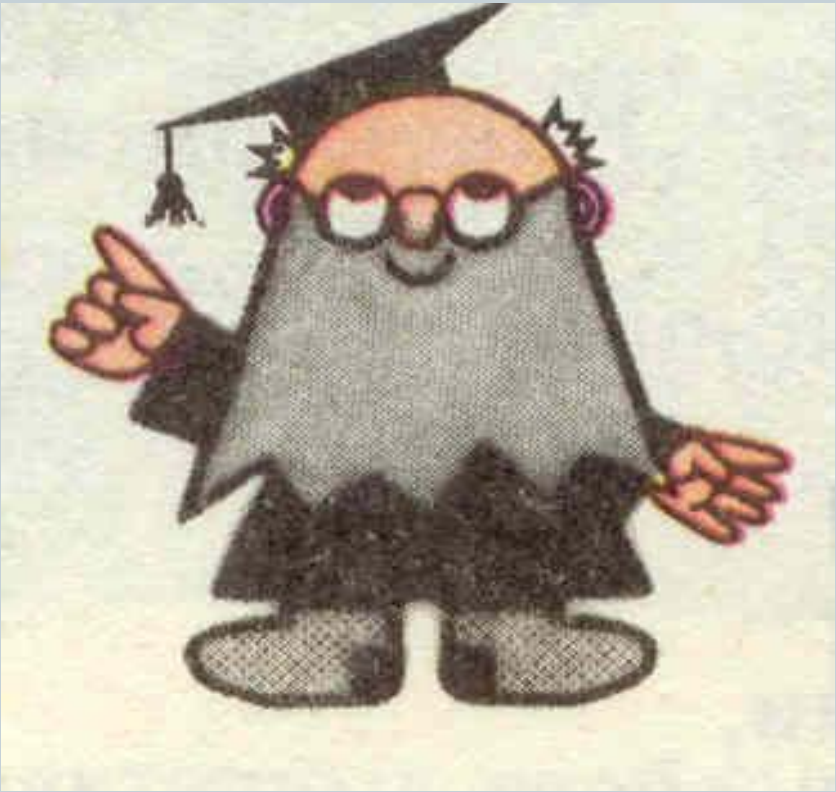

Составим диаграмму роста Маши

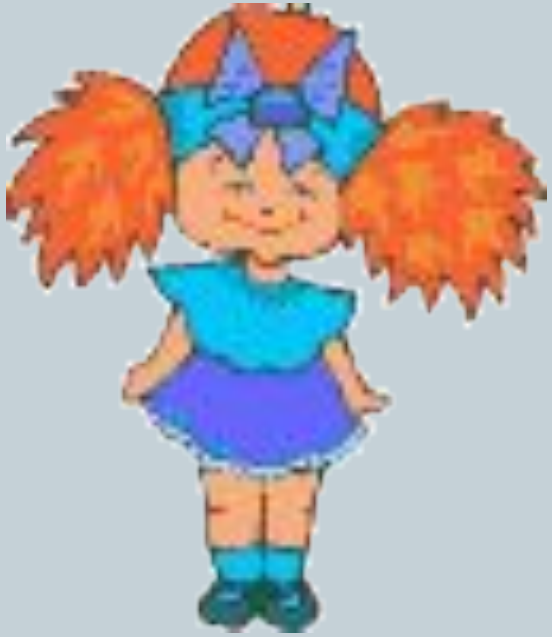

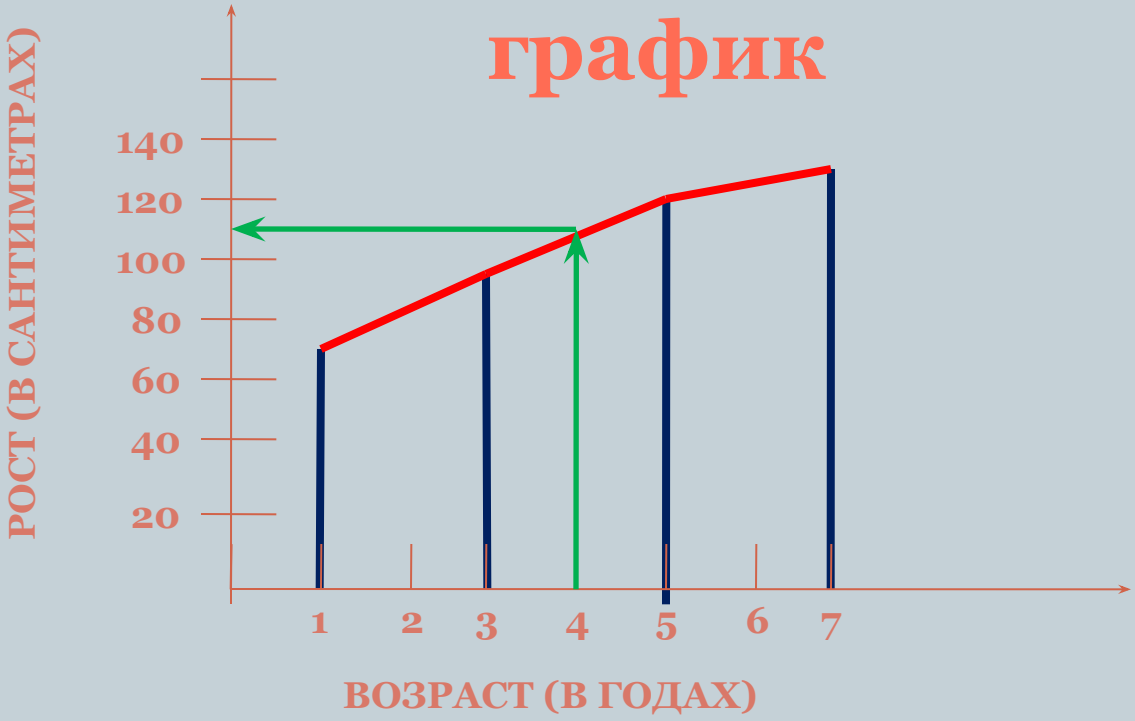

Когда Маше был год, ее рост составлял 70 см, когда ей было 3 года – 100 см, 5 лет – 120 см и 7 лет – 130 см .

График движения.

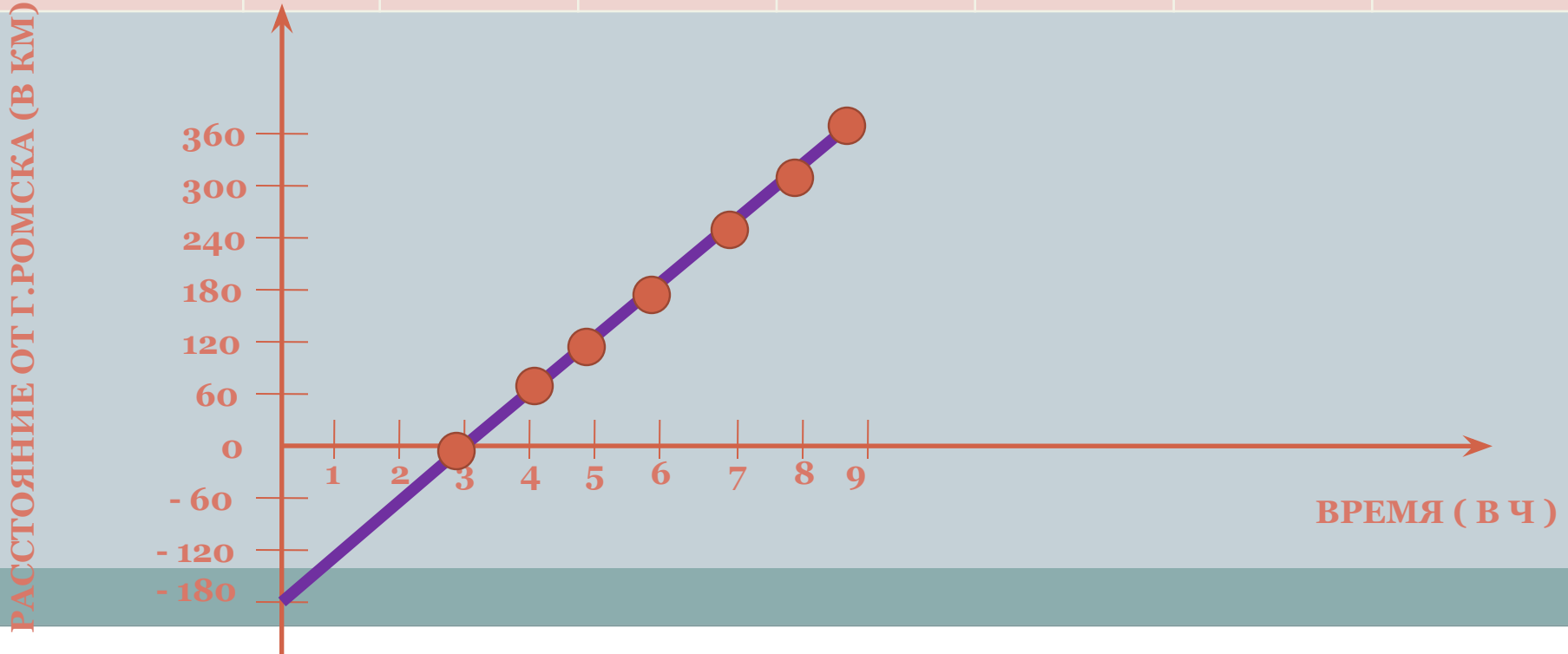

Пусть поезд , идущий со скоростью 60 км/ч, вышел в 3 ч утра из г.Ромска. Тогда в 4 ч он окажется на расстоянии 60 км от Ромска, в 5 ч – на расстоянии 120 км от него и т.д.

Время суток (в ч)	3	4	5	6	7	8	9
Расстояние от г.Ромска (в км)	0	60	120	180	240	300	360

График температуры

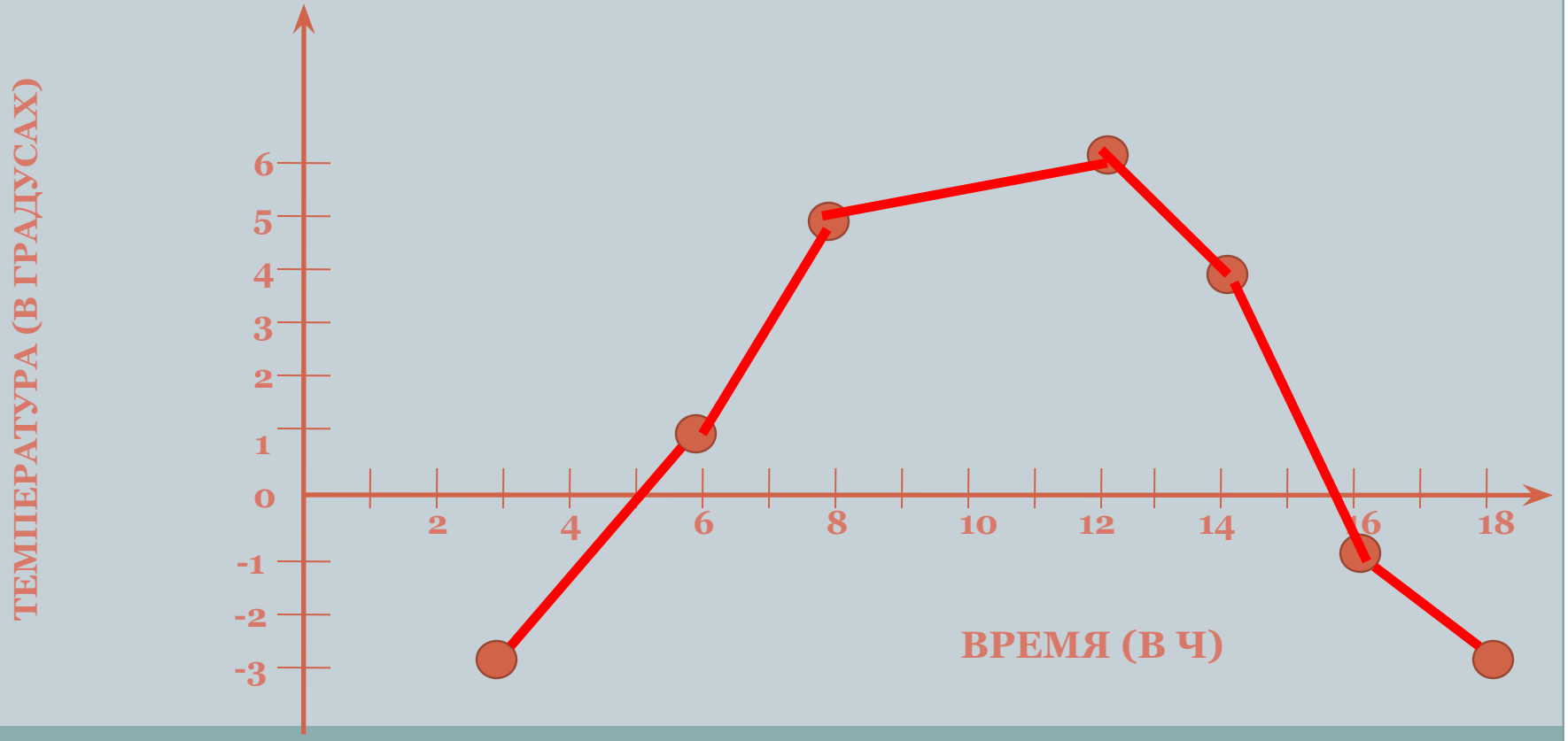

Время (в ч)	3	6	8	12	14	16	18
Температура (в градусах)	- 3	1	5	6	4	- 1	- 3

Ответьте на вопросы

1.

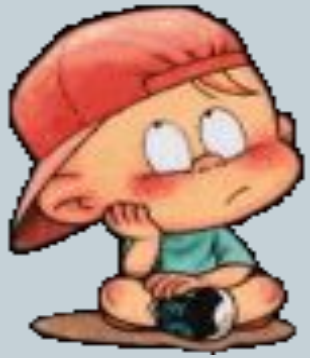

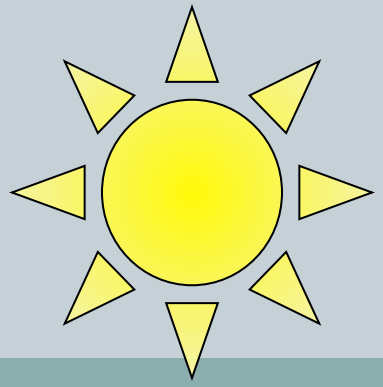

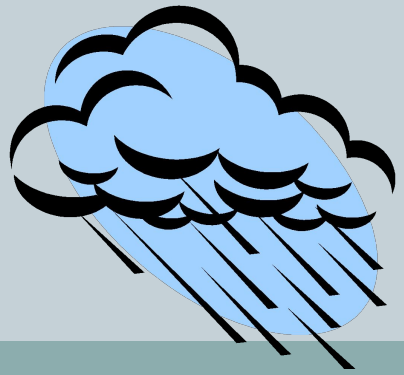

В какое время была наибольшая температура ?
2. Когда было теплее : в 7 часов утра или в 7 часов вечера ?
3. Сколько раз в сутки была нулевая температура ?
4. В какое время суток температура была 3 градуса С ?