Число 5. Письмо цифры 5.

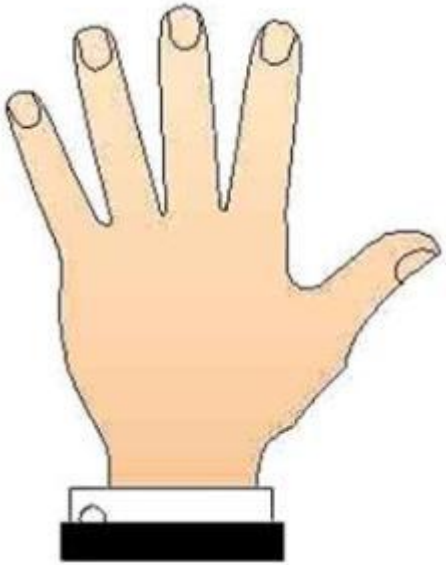

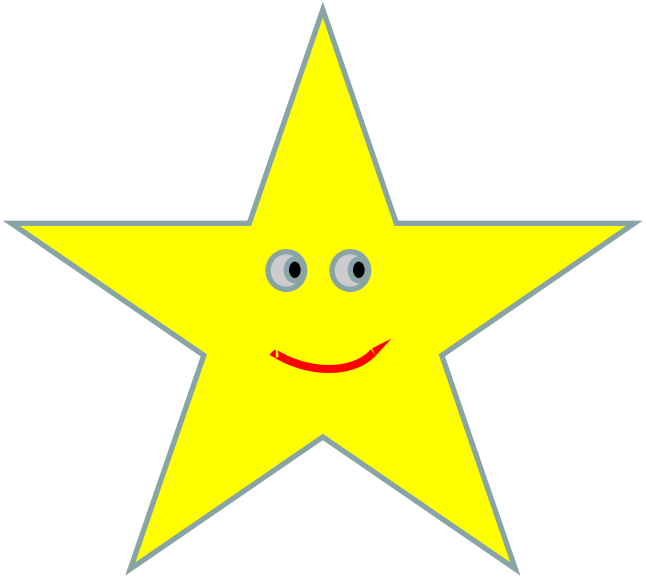

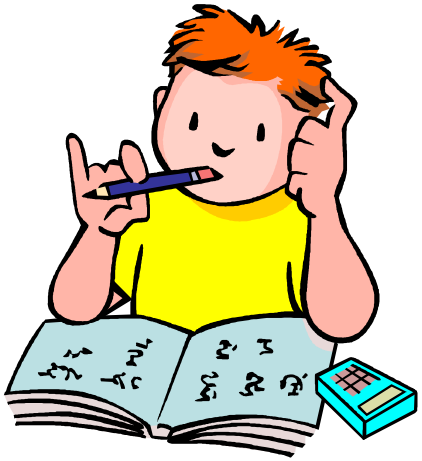

Разминка

Сколько концов у двух палок?

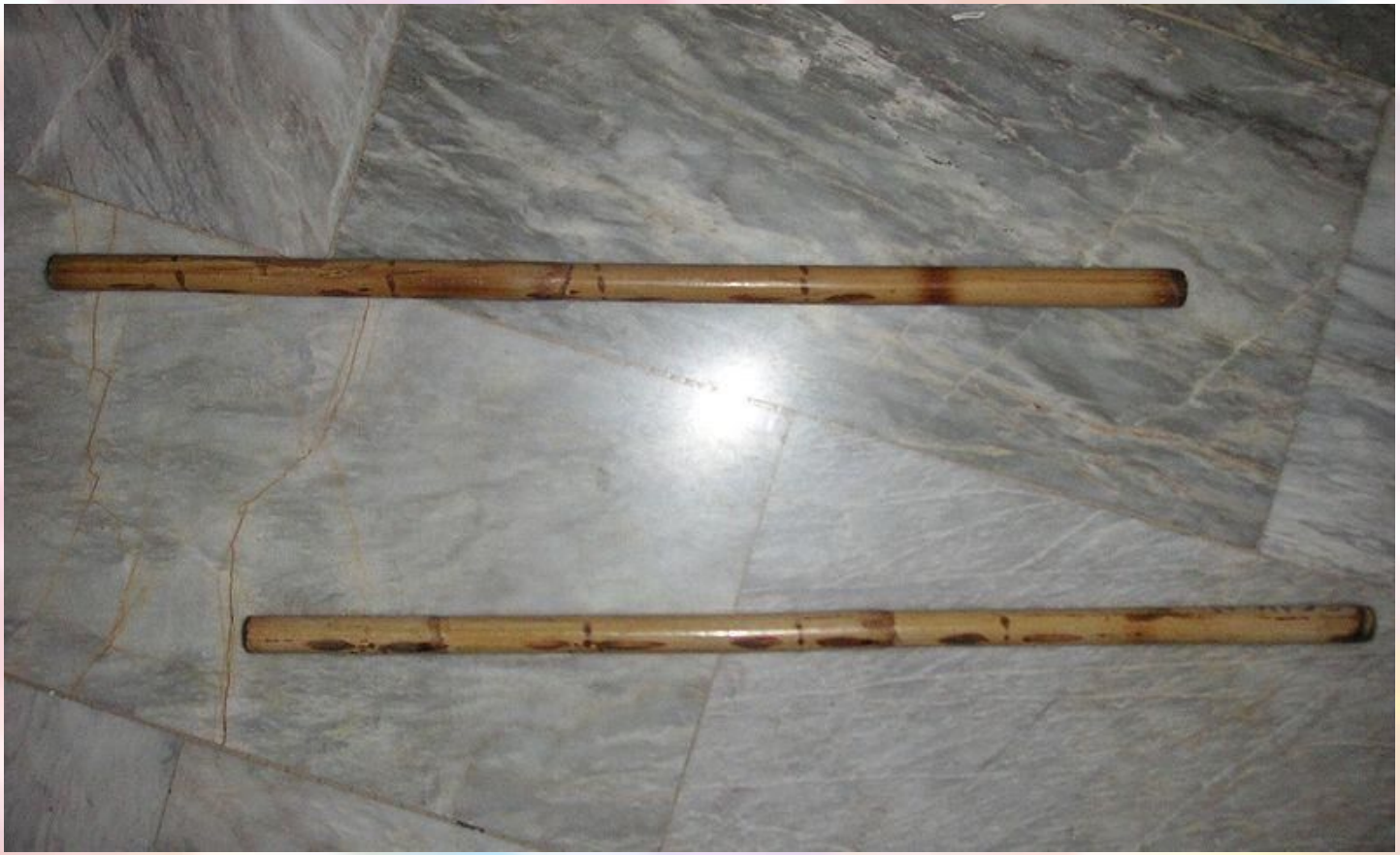

Разминка

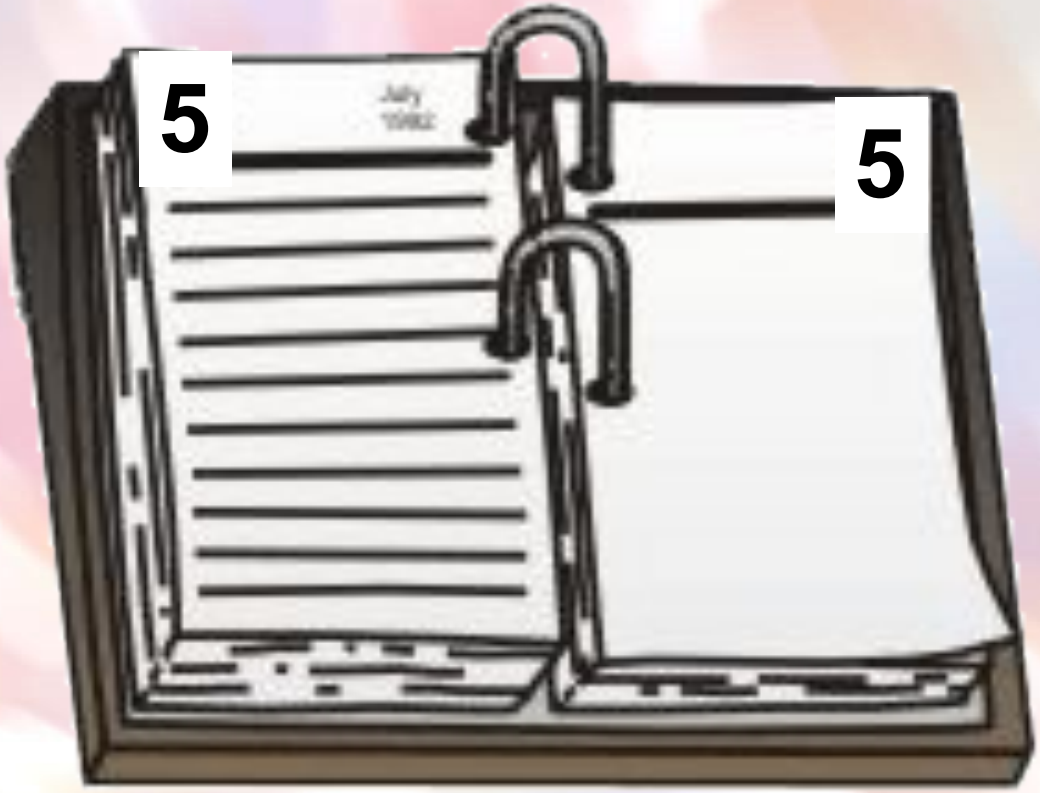

Назови пятый день недели.

Разминка

Сколько букв в слове «книга»?

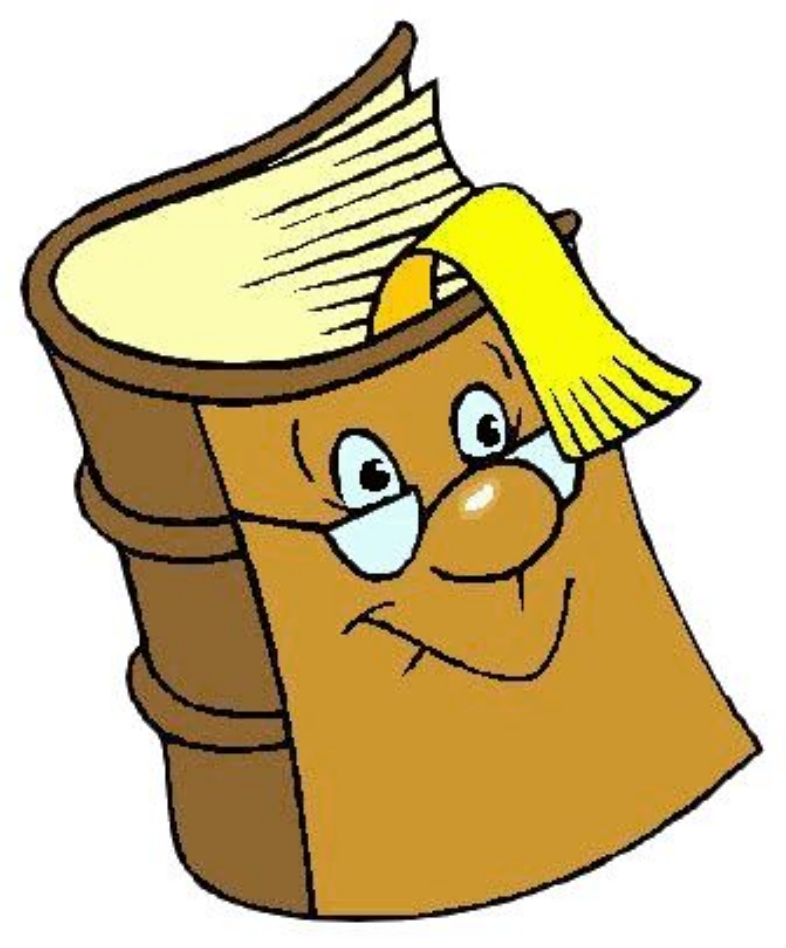

Разминка

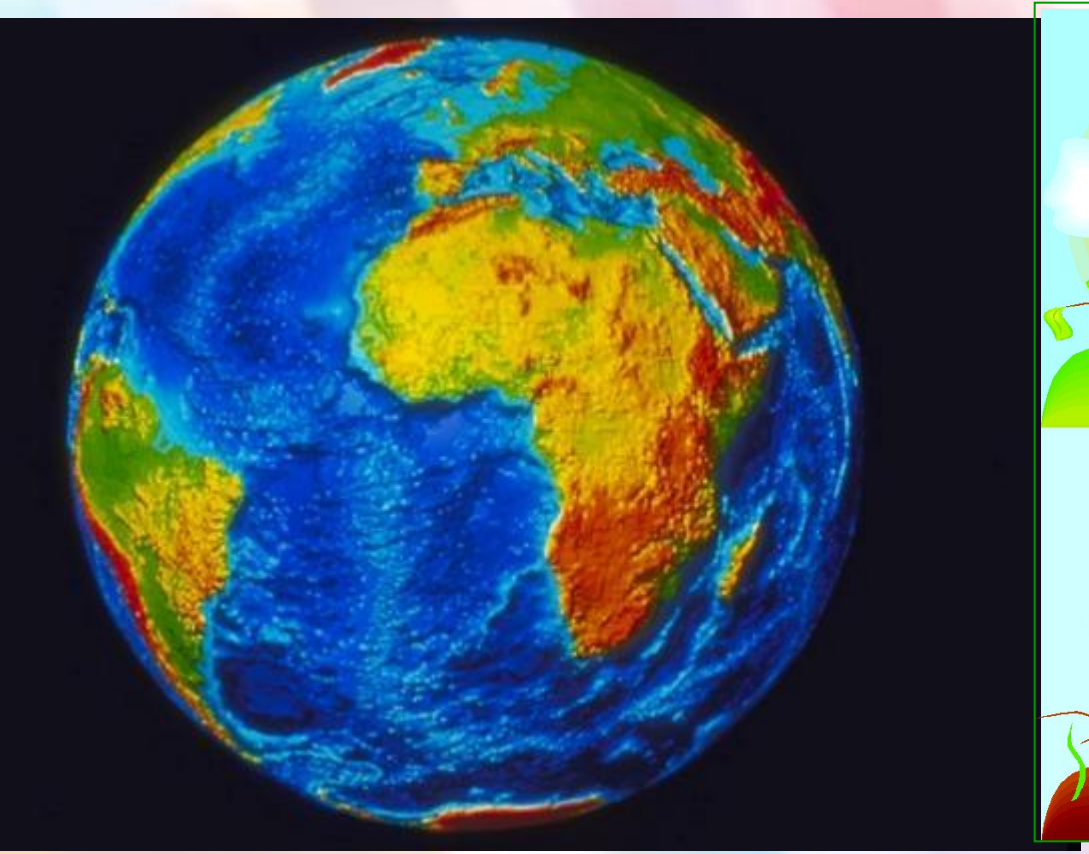

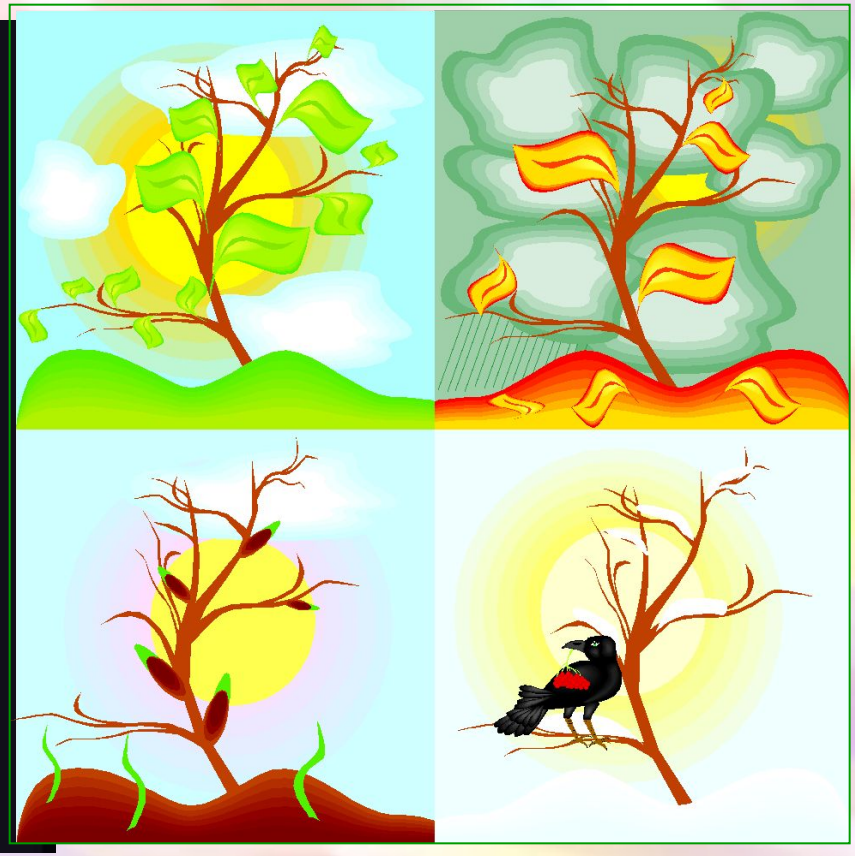

Кто в году четыре раза переодевается?

Разминка

Красная ленточка длиннее синей, но короче зелёной. Какая ленточка самая длинная? Самая короткая?

К.

С.

З.

Счет «цепочкой» в прямом и обратном направлении

Прямой счёт

Обратный счёт

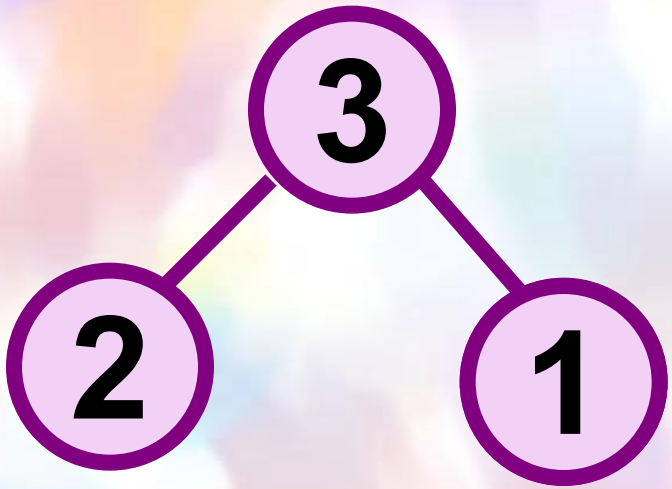
3
2
1

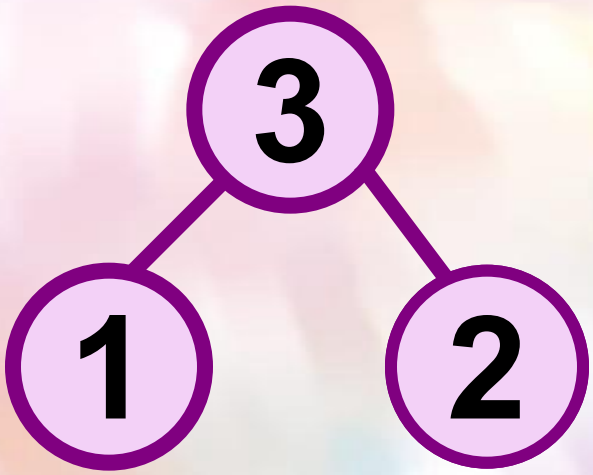
3
1
2

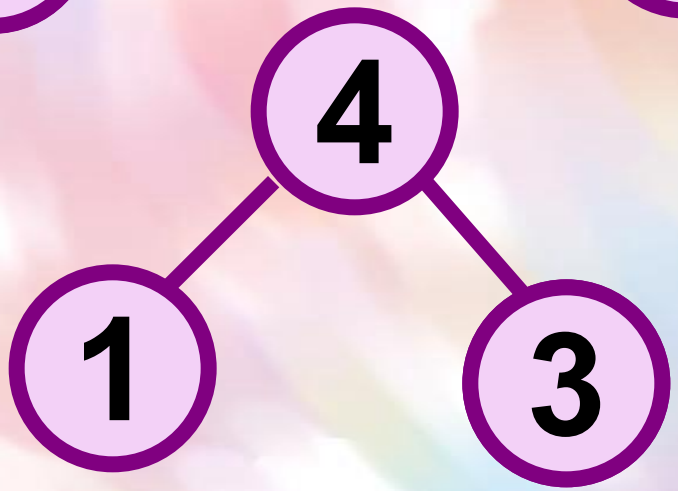
4
1
3

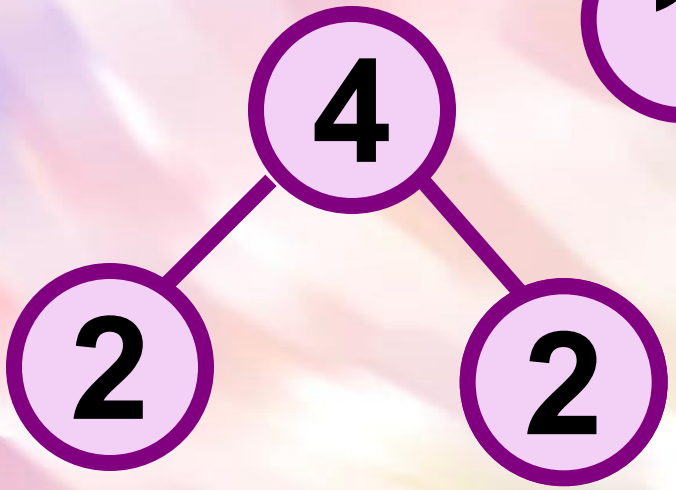
4
2
2

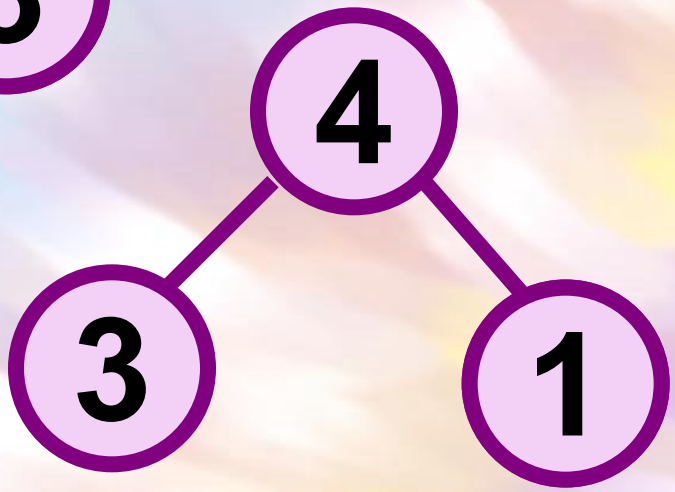
4
3
1

Игра «Считаю, отвечаю»

4 – 1 = 3

3 – 1 = 2

2 + 2 = 4

3 – 2 = 1

2 – 1 = 1

4 – 2 = 2

3 + 1 = 4

2 + 1 = 3

Какие карточки перевёрнуты?

3 + 1 = 4 2 – 1 = 1

4 – 1 = 3 2 + 2 = 4

1 + 3 = 4 3 - 1 = 2

Работа со счётными палочками

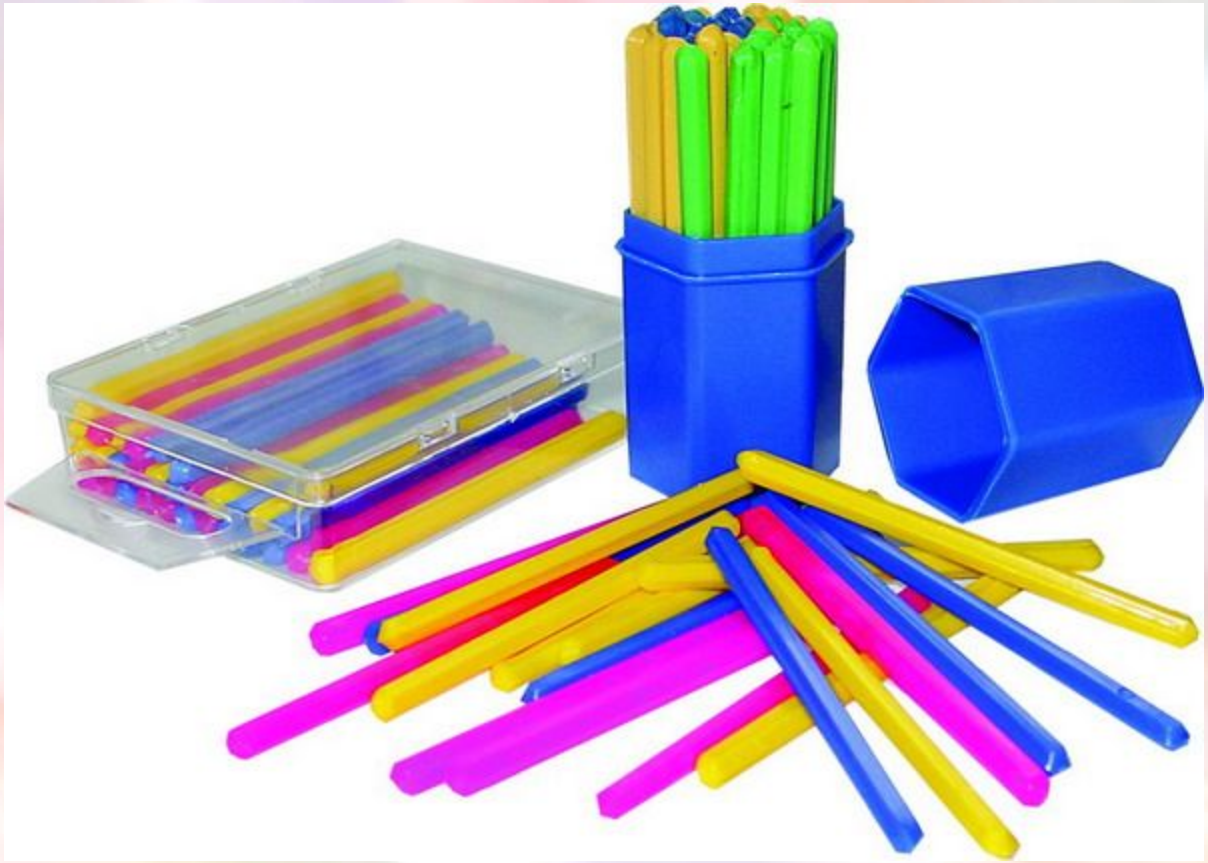

Постройте фигуру так, как показано на рисунке. Сколько здесь квадратов?

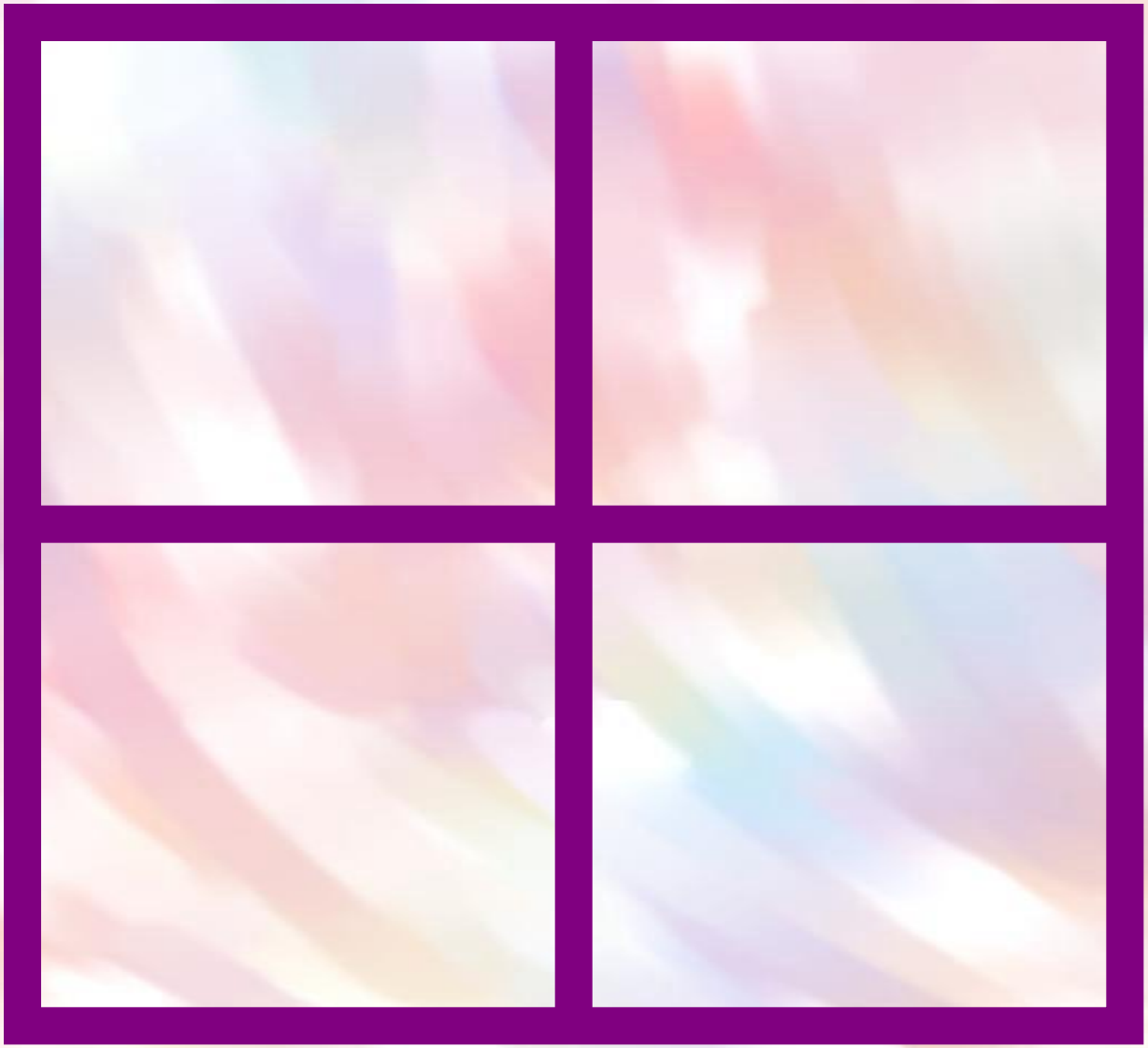

Уберите 2 палочки, чтобы осталось 2 квадрата.

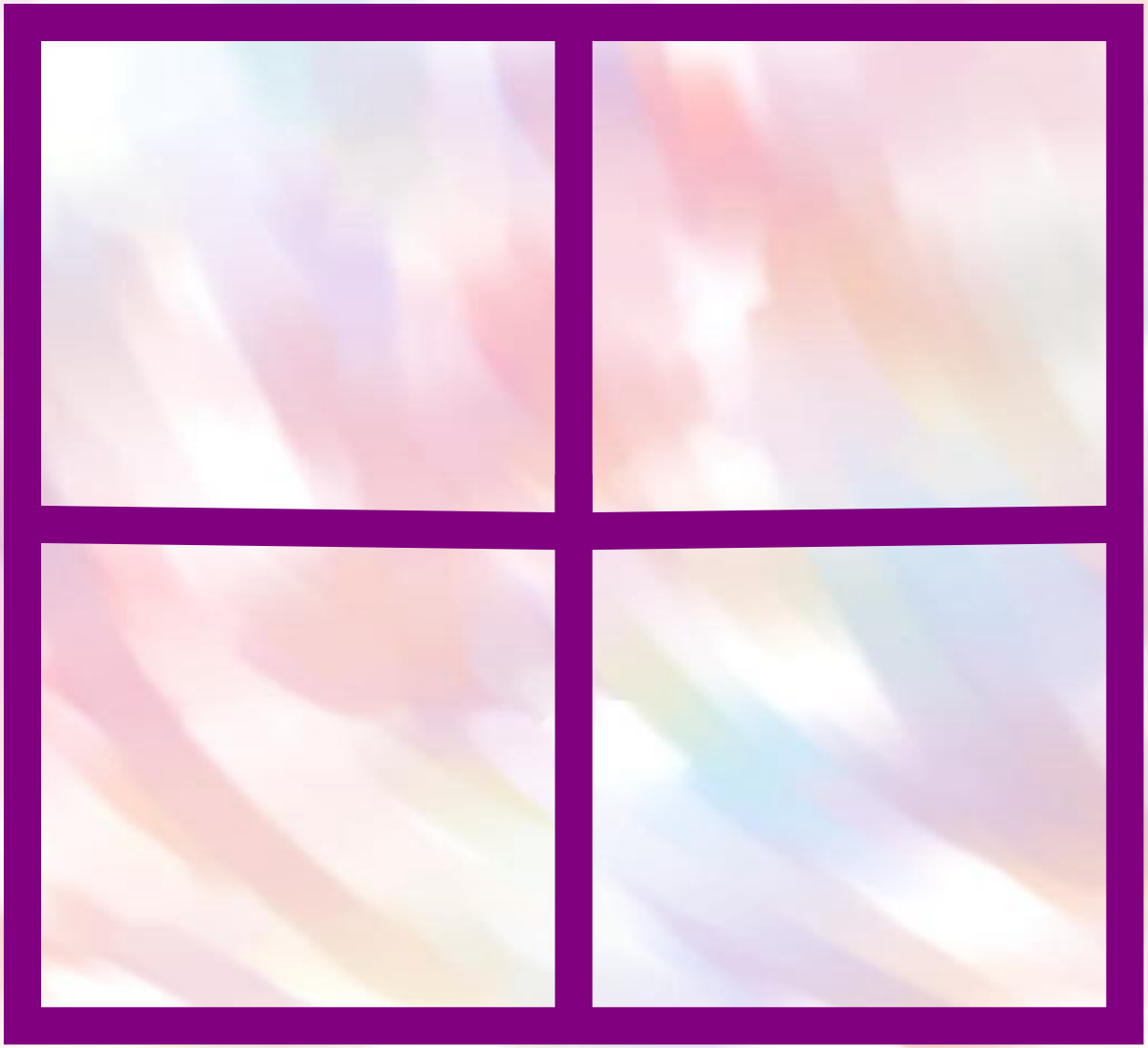

Физкультминутка

Буратино потянулся,
Раз нагнулся, два нагнулся,
Руки вытянул, согнул,
И по улице шагнул.

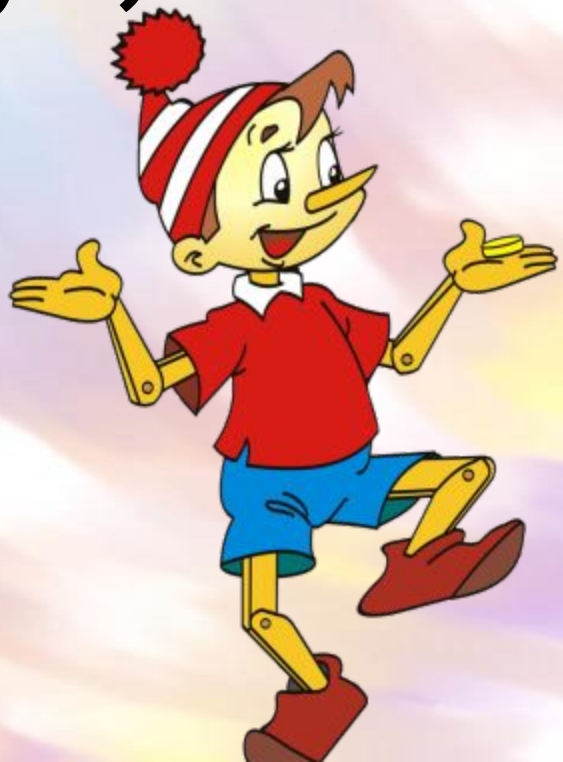

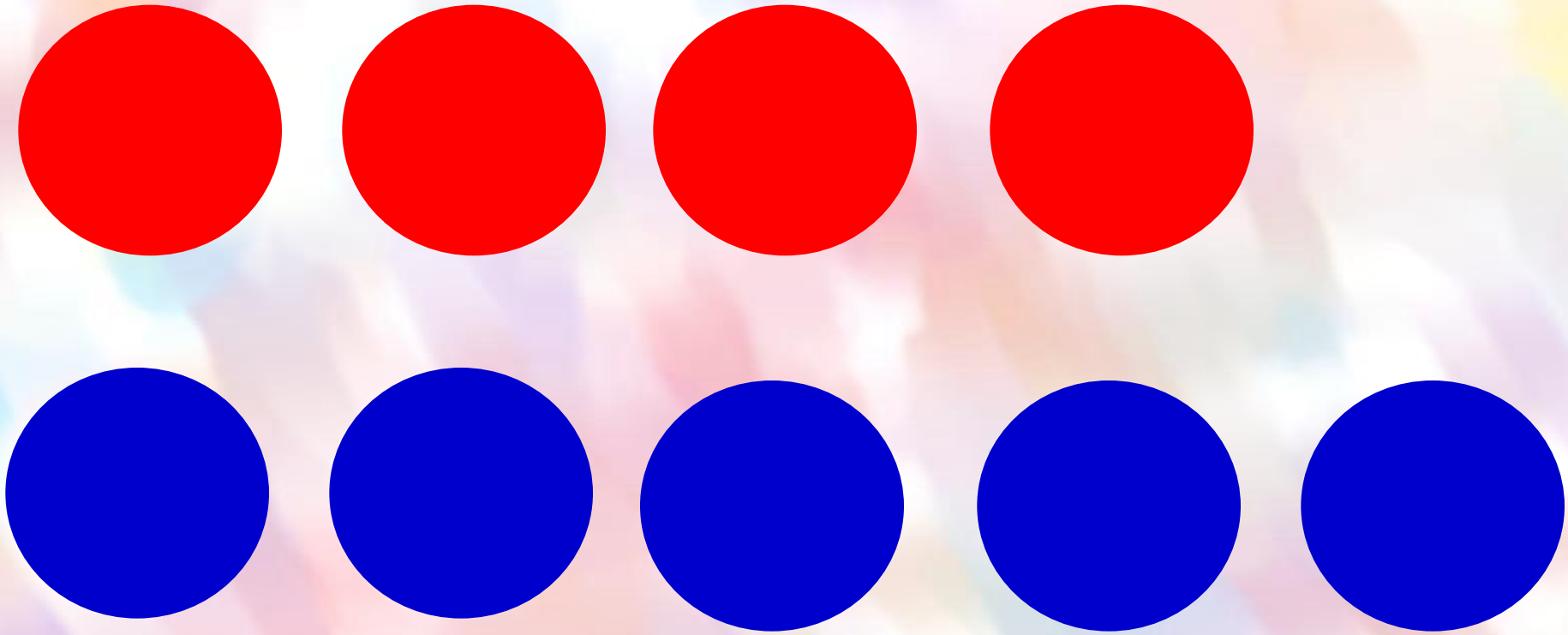

$$4 + 1 = 5$$

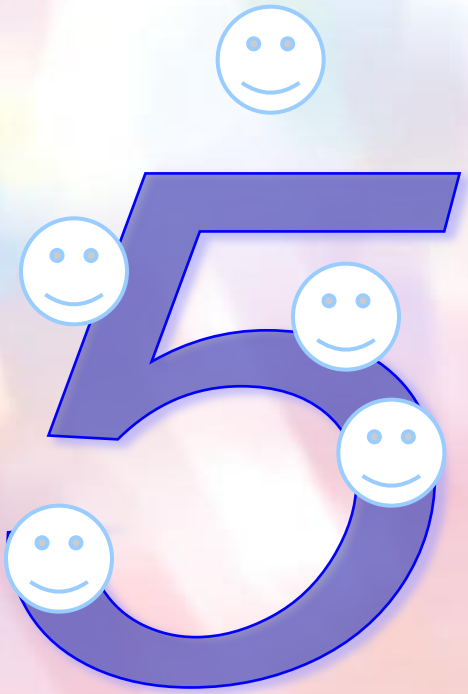

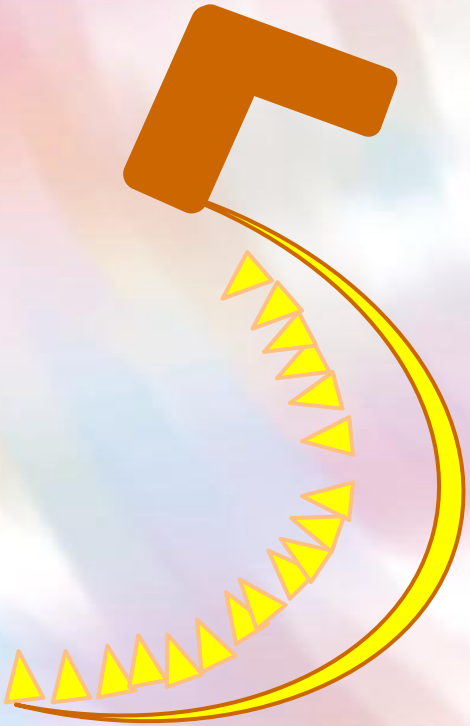

Цифра Пять гибкая, как серп.

5 пять

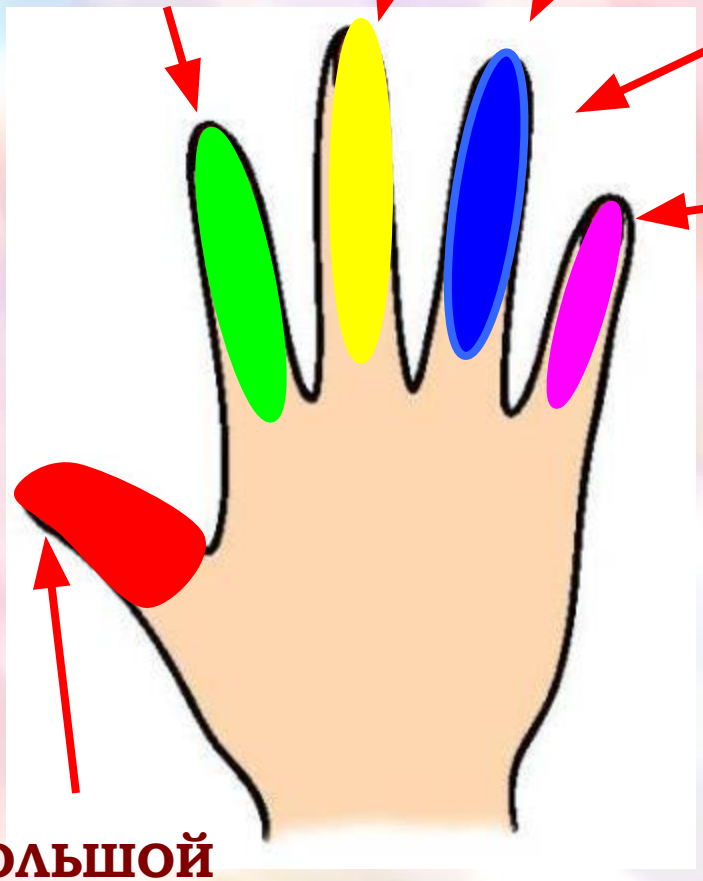

Пять пальцев
Знакомься, вот **БОЛЬШОЙ**.
Всё делает с душой!
С ним рядом **УКАЗАТЕЛЬНЫЙ** –
Упорный, обязательный.
В серёдке **СРЕДНИЙ**. Эх,
Да, он длиннее всех!
Вот **БЕЗЫМЯННЫЙ** – скромный,
Но умница огромный!
МИЗИНЧИК – хоть и мал,
Но весел и удал!

5

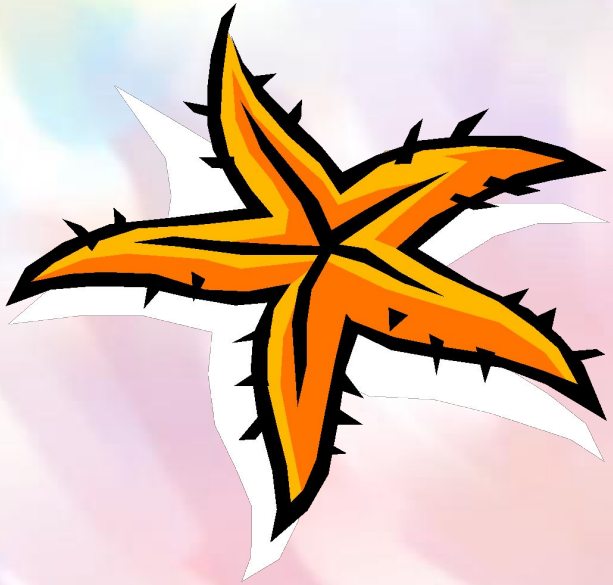

1+2=3	5+1=6
2+6=8	4+5=9
3+2=5	
7+3=10	5
3+8=11	

У звезды есть пять лучей.
Оценка пять – самая лучшая награда для школьника

1	2	3	4	5	6	7	8	9	10

предыдущее

последующее

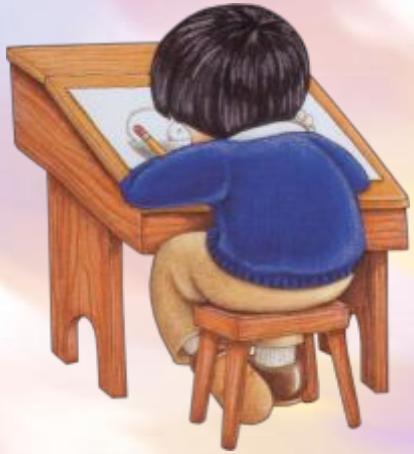

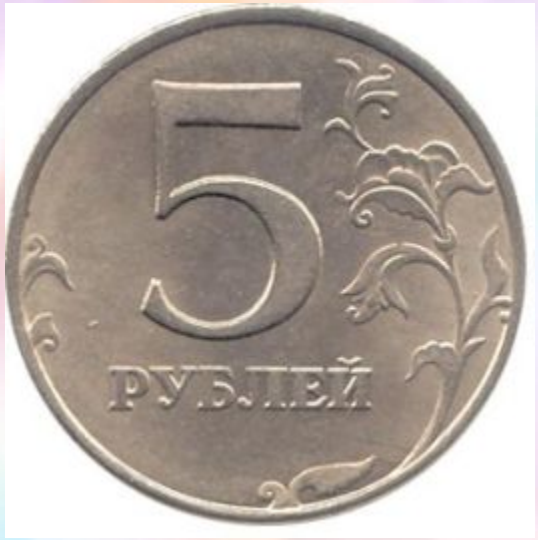

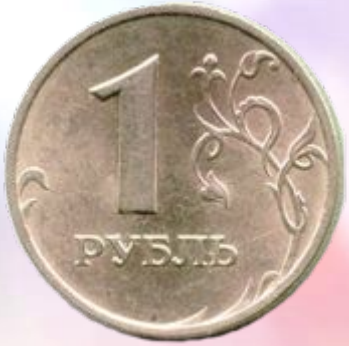

5
РУБЛЕЙ

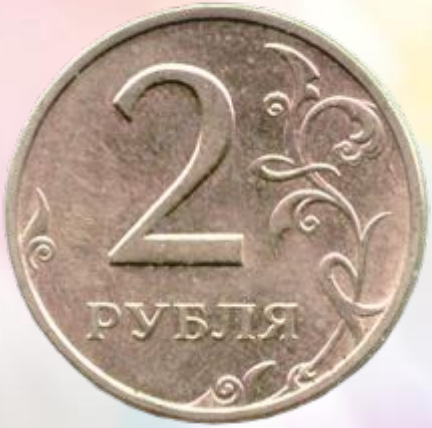

1
РУБЛЬ

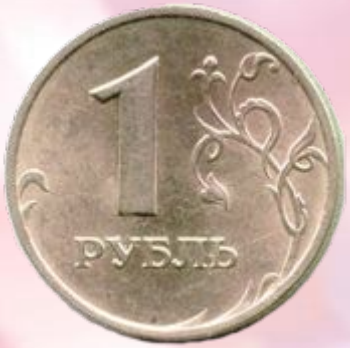

2
РУБЛЯ

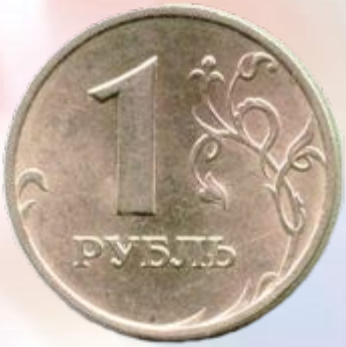

1
РУБЛЬ

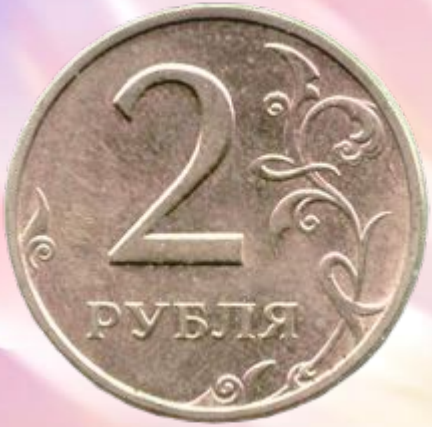

1
РУБЛЬ

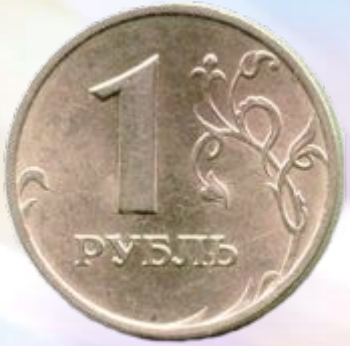

2
РУБЛЯ

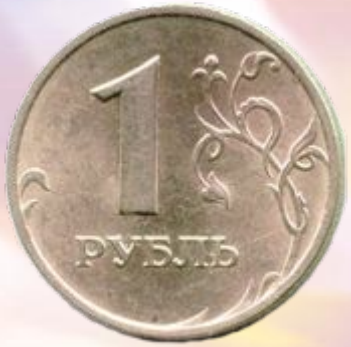

1
РУБЛЬ

1
РУБЛЬ

Работа по учебнику

1 2 3 4 5

К четырём прибавить 1, получится □.

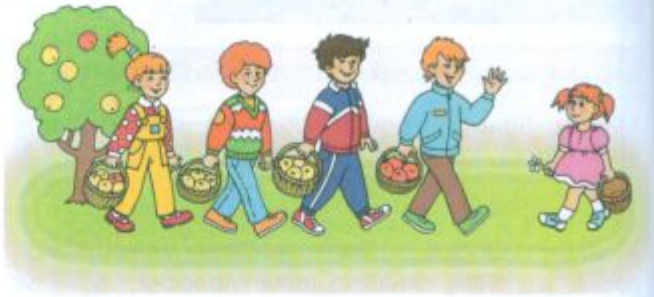

Обсудим вместе, как связаны картинка, схема и запись.

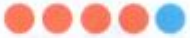

4 + 1 = 5
5 − 1 = 4

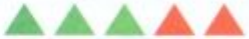

3 + 2 = 5
5 − 2 = □

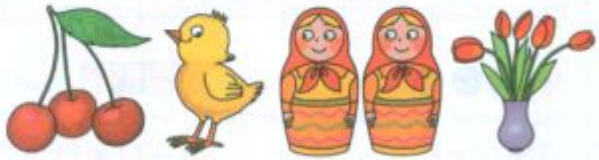

Сколько вишен? цыплят? матрёшек? цветов?

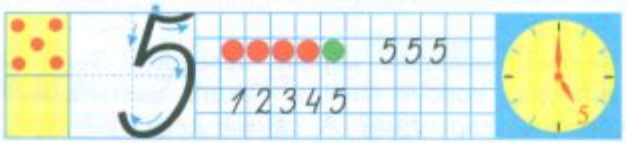

Сколько монет по 1 р. составят 3 р.? 4 р.? 5 р.?

Назови числа по порядку, начиная с самого большого.

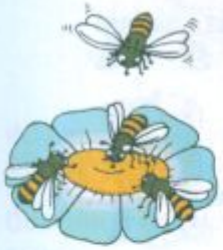

Выбери для каждого рисунка подходящую запись.

3 + 1

3 − 1

4 − 2

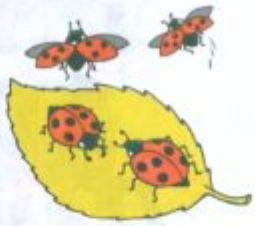

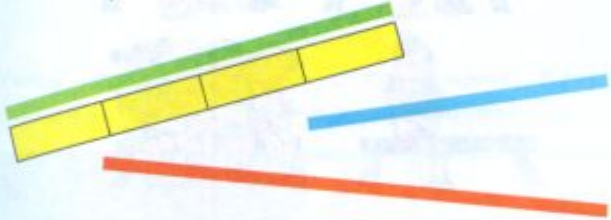

Сравни длину полосок с помощью одинаковых мерок. Какая полоска самая длинная? самая короткая?

К какому числу прибавили 1, если получили 5?
Какое число меньше: 5 или 3? 4 или 5?

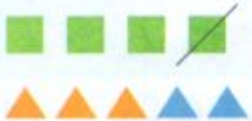

Верны ли записи, составленные по схемам?

4 − 1 = 3

3 + 2 = 5

Выбери для каждого рисунка подходящую запись.

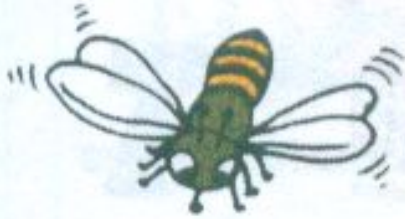

3 + 1

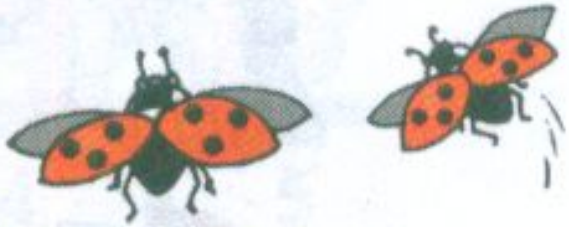

3 − 1

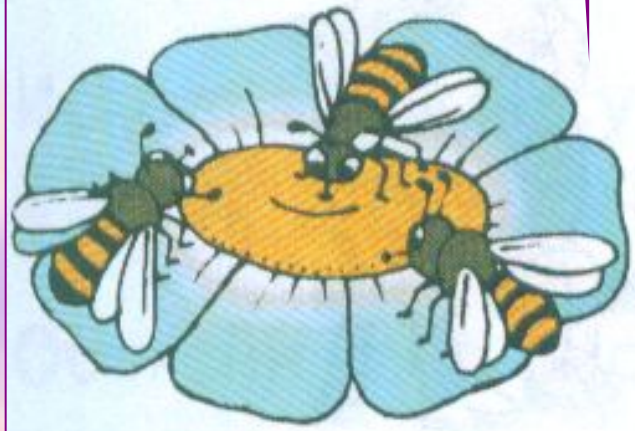

4 − 2

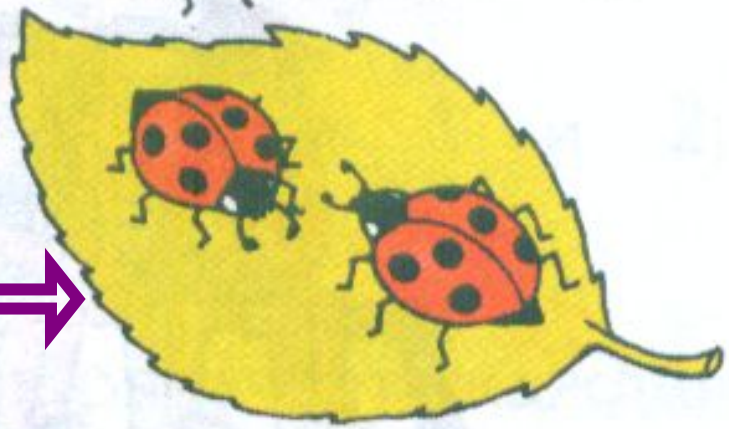

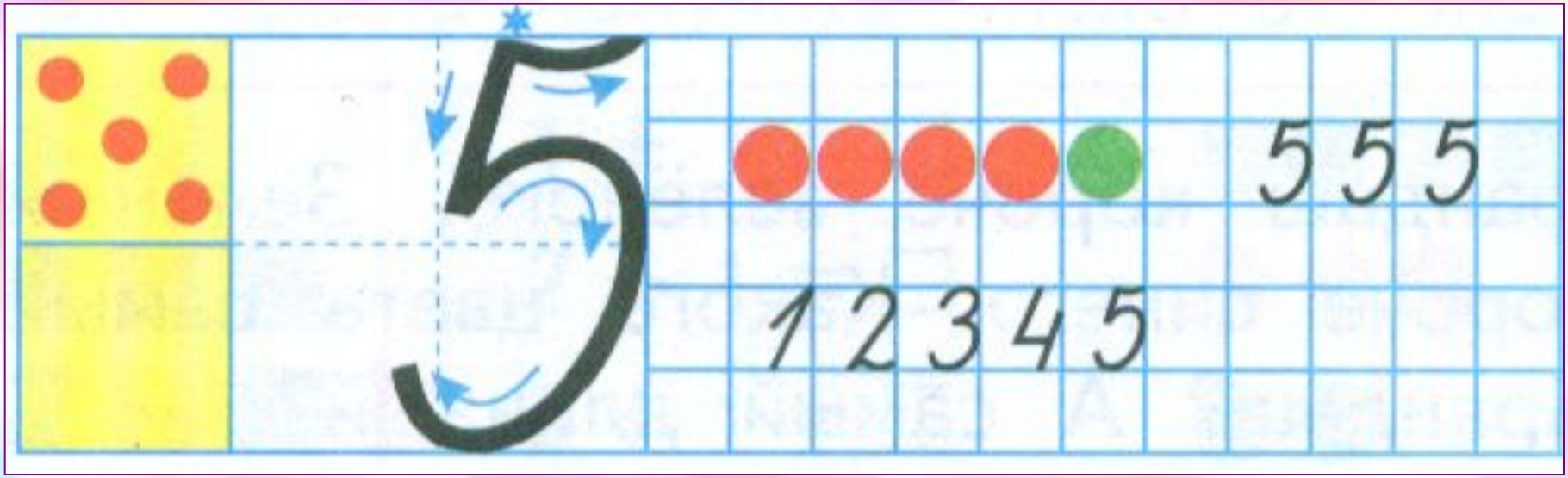
5
555
12345

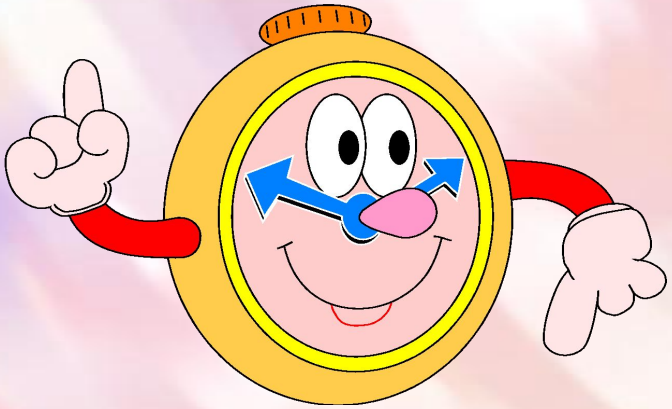

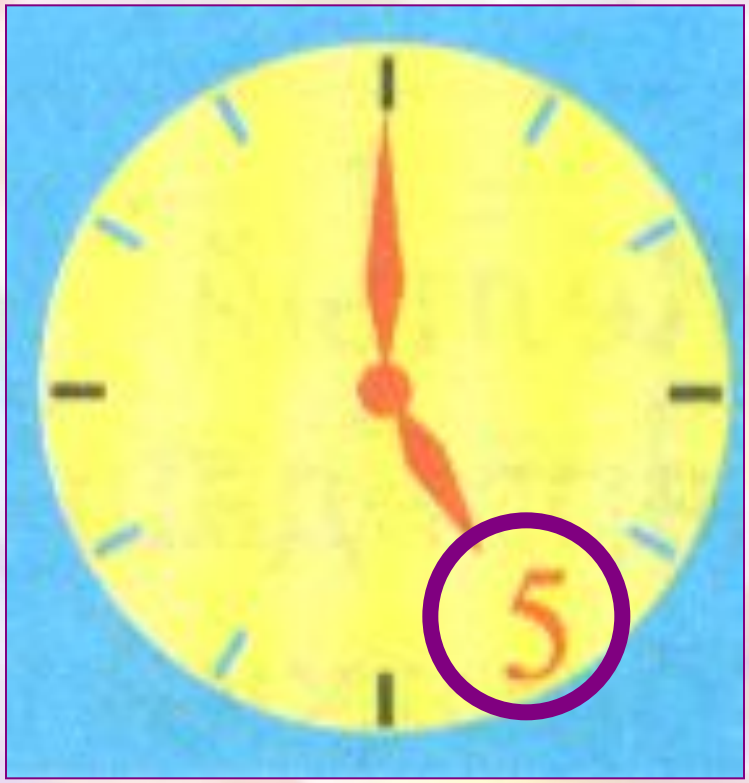
5

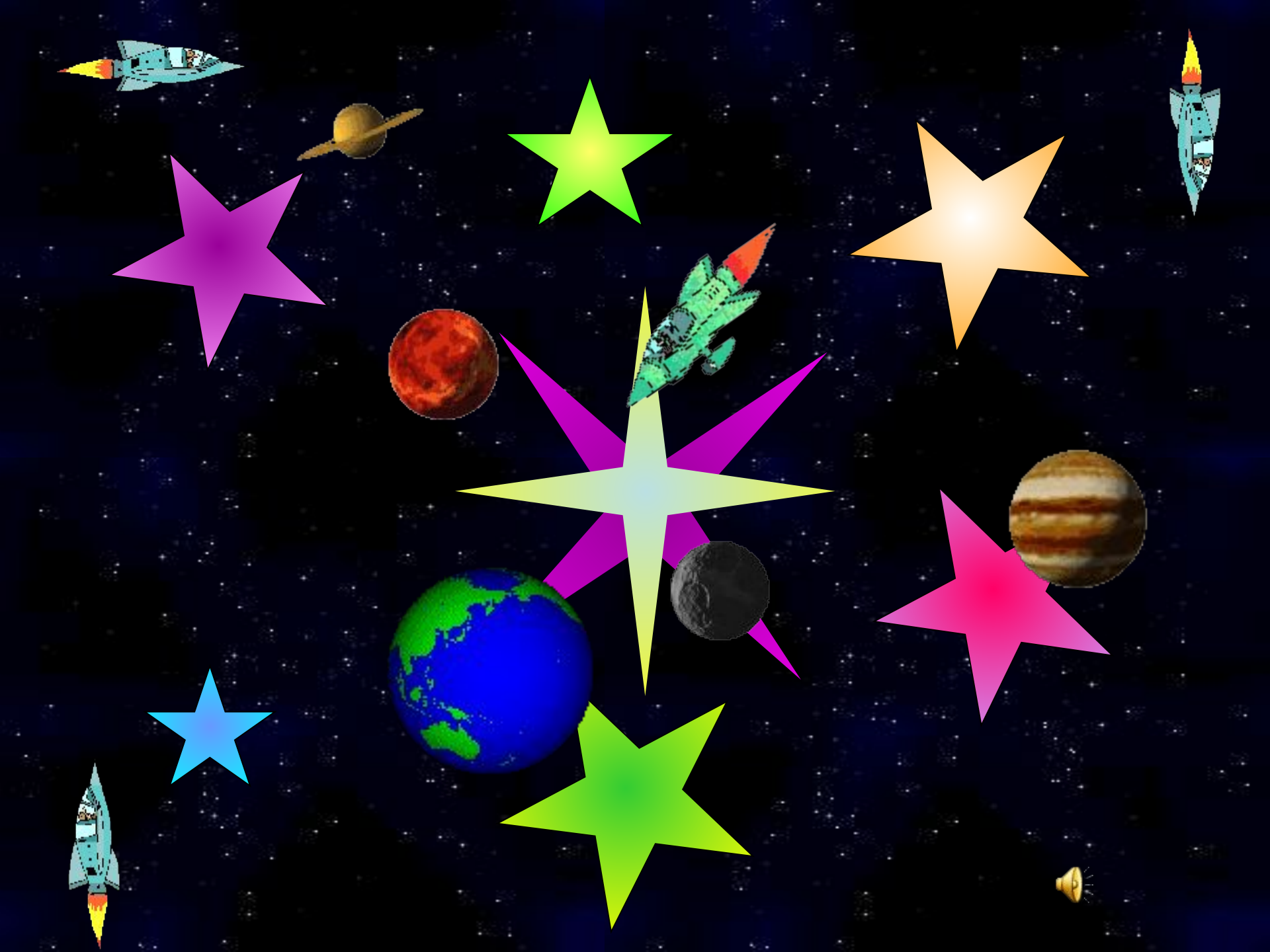

Письмо цифры

Сиди правильно

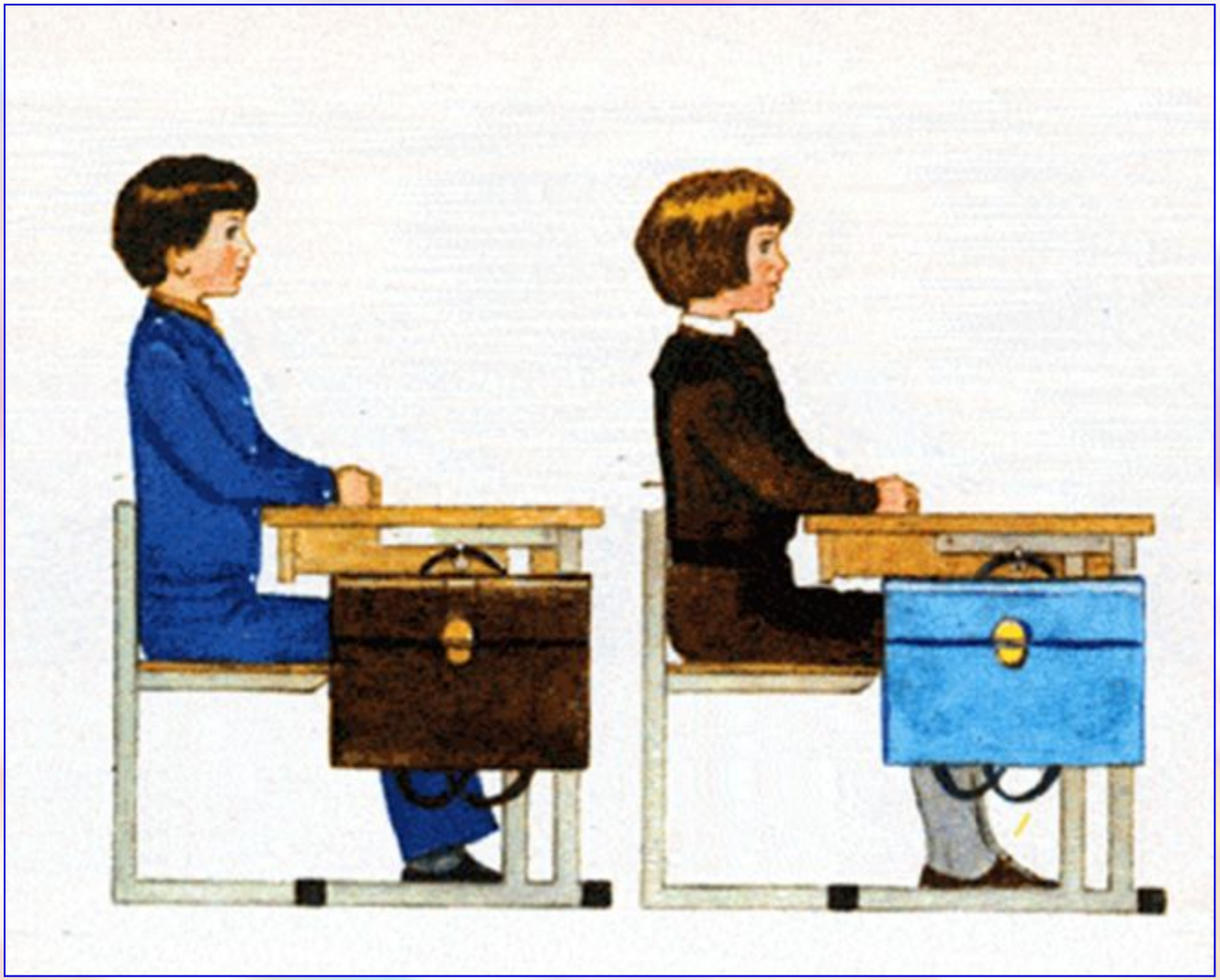

Правильно держи ручку

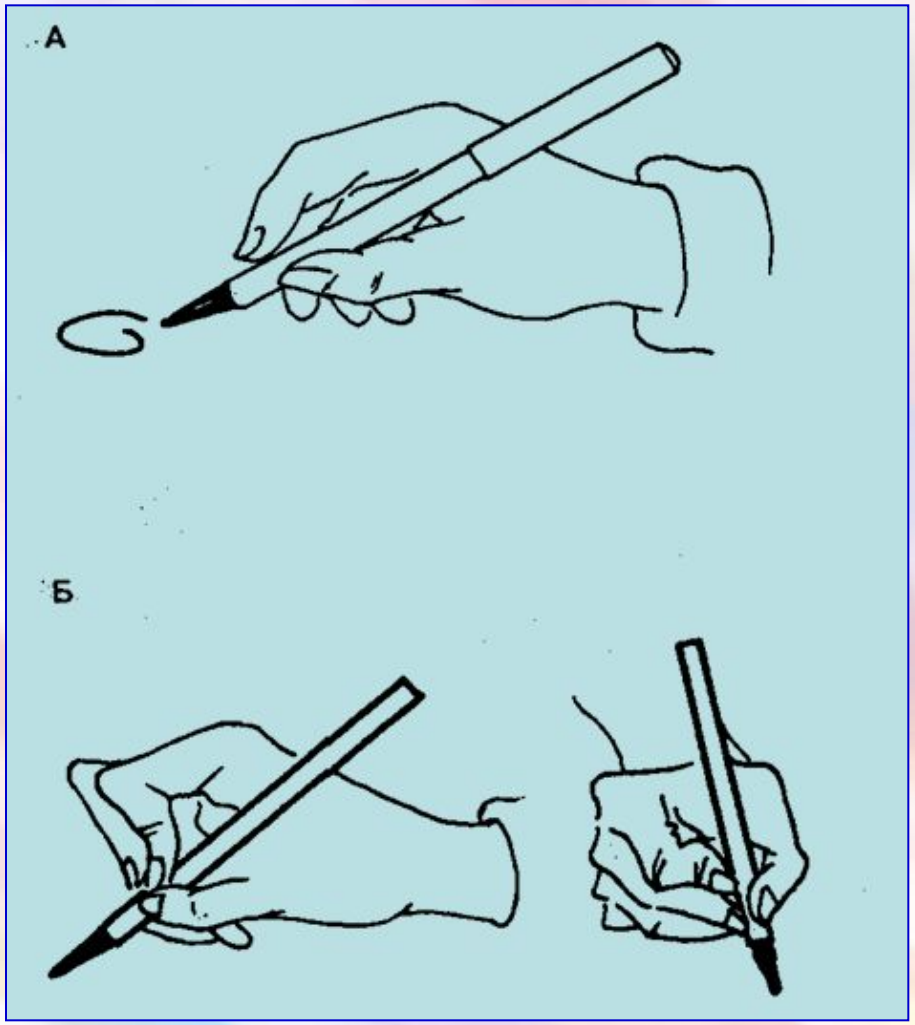

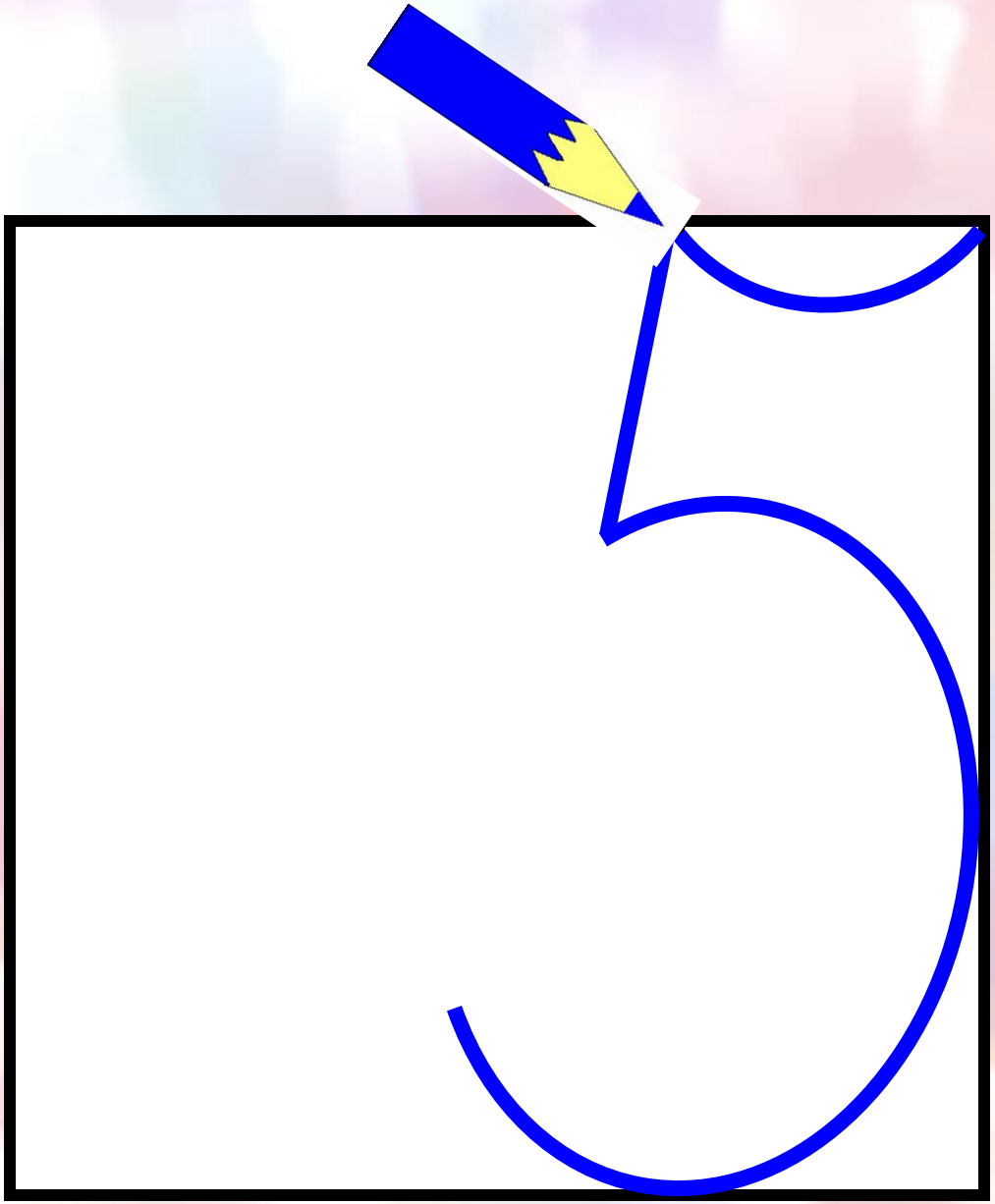

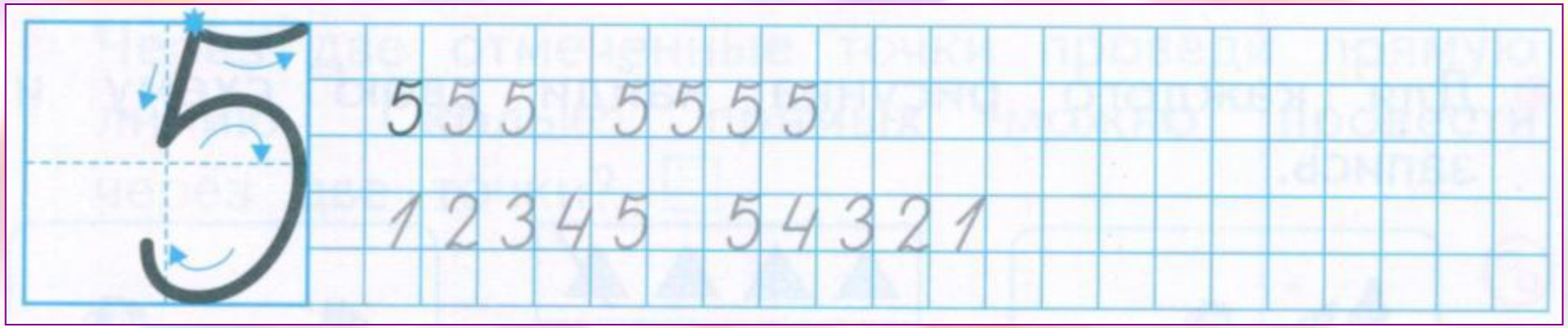
5
555 5555

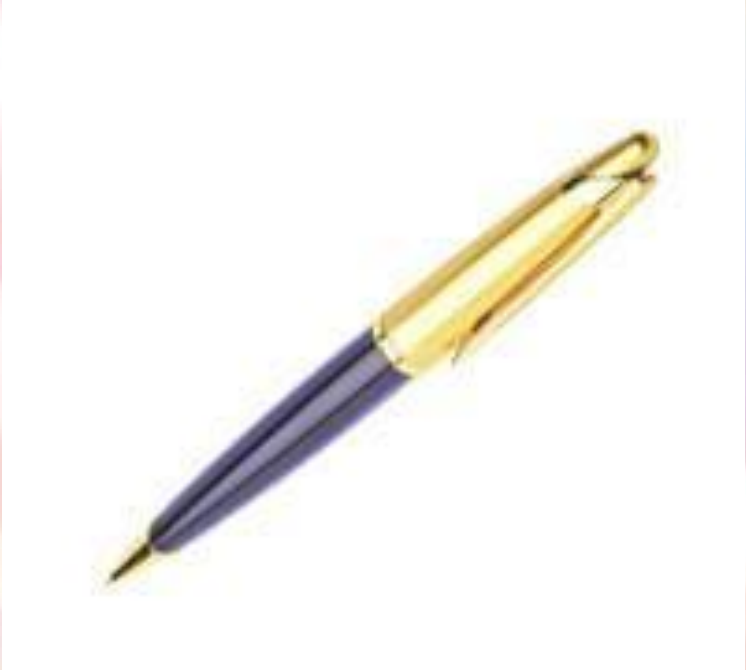

12345 54321

Спасибо за урок!