Урок математики в 3 классе

тема «Доли»

Математический диктант

- Число 9 разделите на 9.
- На сколько число 24 больше, чем 7?
- Во сколько раз число 48 больше 8?
- Число 7 увеличьте на 6.
- Число 10 увеличьте в 3 раза.
- Число 25 уменьшите на 6.
- Найдите площадь прямоугольника, если его стороны 2 и 5 см.
- Число 5 увеличьте в 3 раза.

КЛЮЧ

1	17	6	13	30	19	10	15
А	П	Е	Л	Ь	С	И	Н

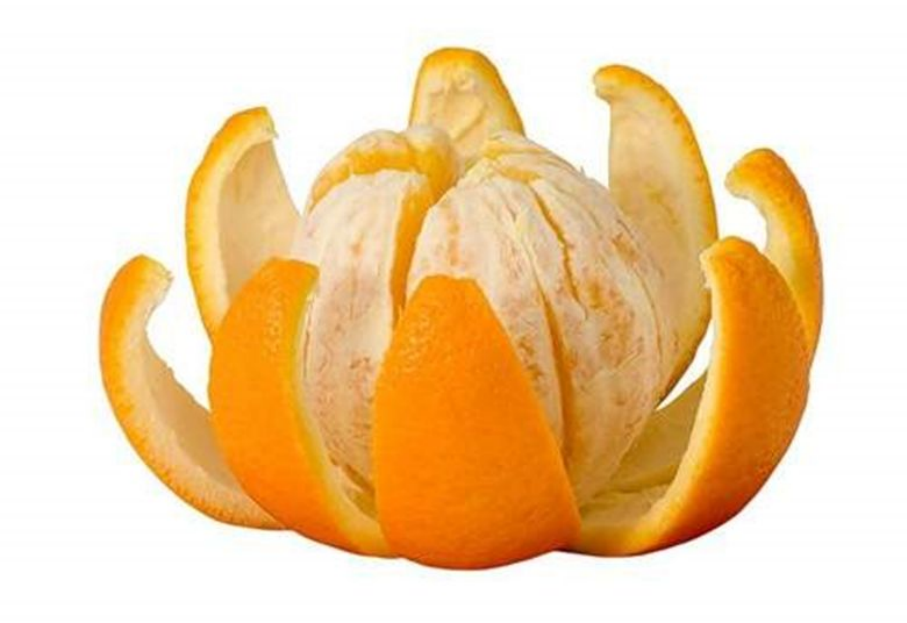

Тема урока

Доли

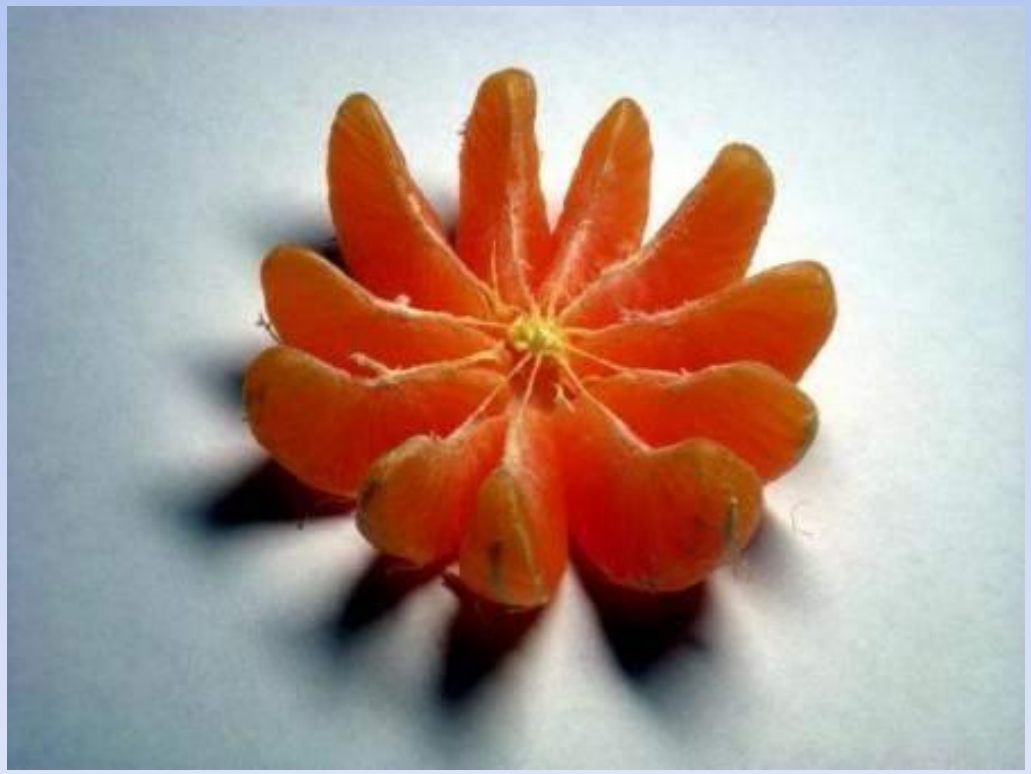

$$\frac{1}{4}$$

-ЧИСЛИТЕЛЬ

-ЗНАМЕНАТЕЛЬ

Какую часть круга составляет закрашенная доля?

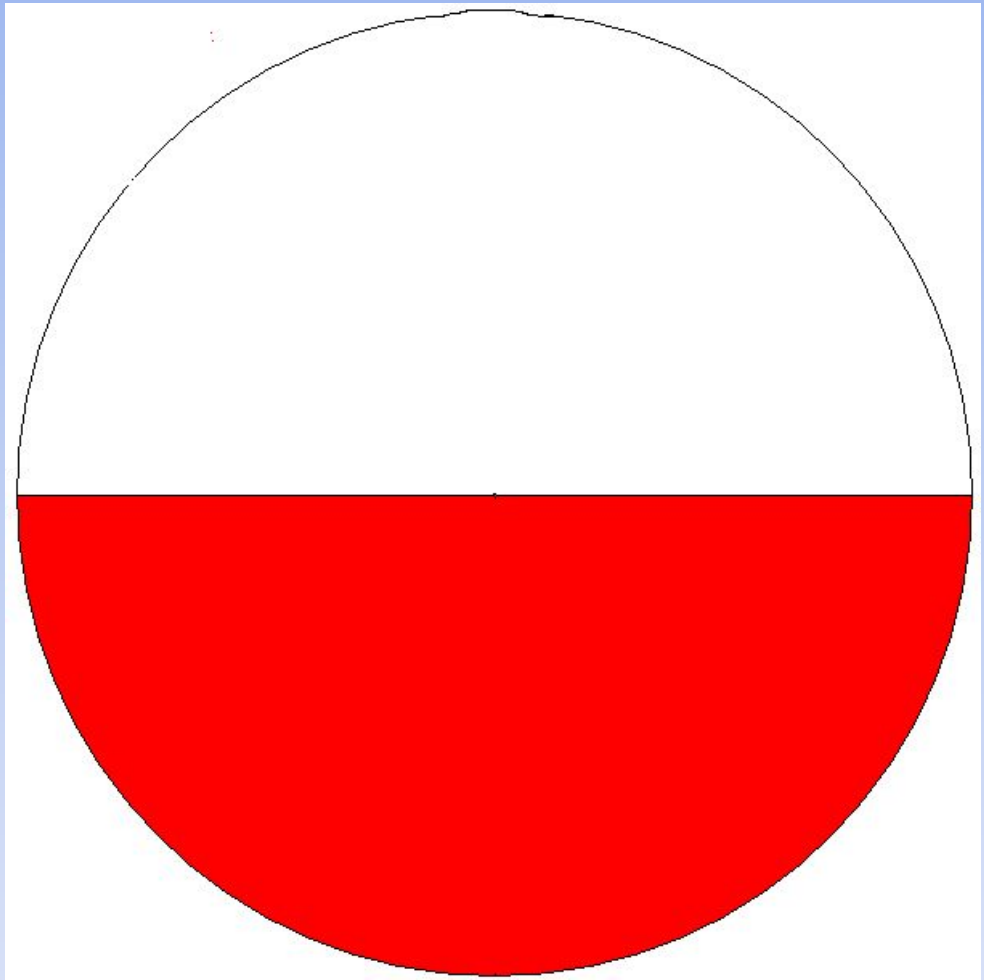

$$\frac{1}{2}$$

Какую часть круга составляет закрашенная доля?

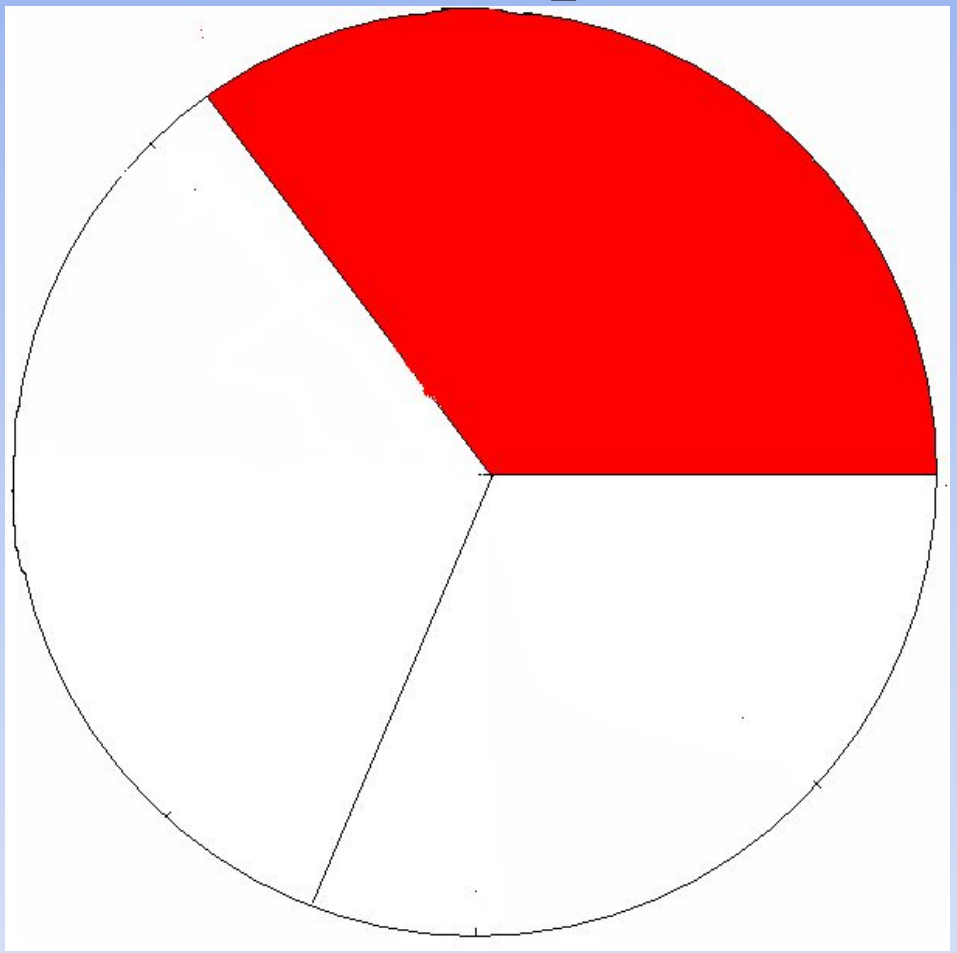

$$\frac{1}{3}$$

Какую часть круга составляет закрашенная доля?

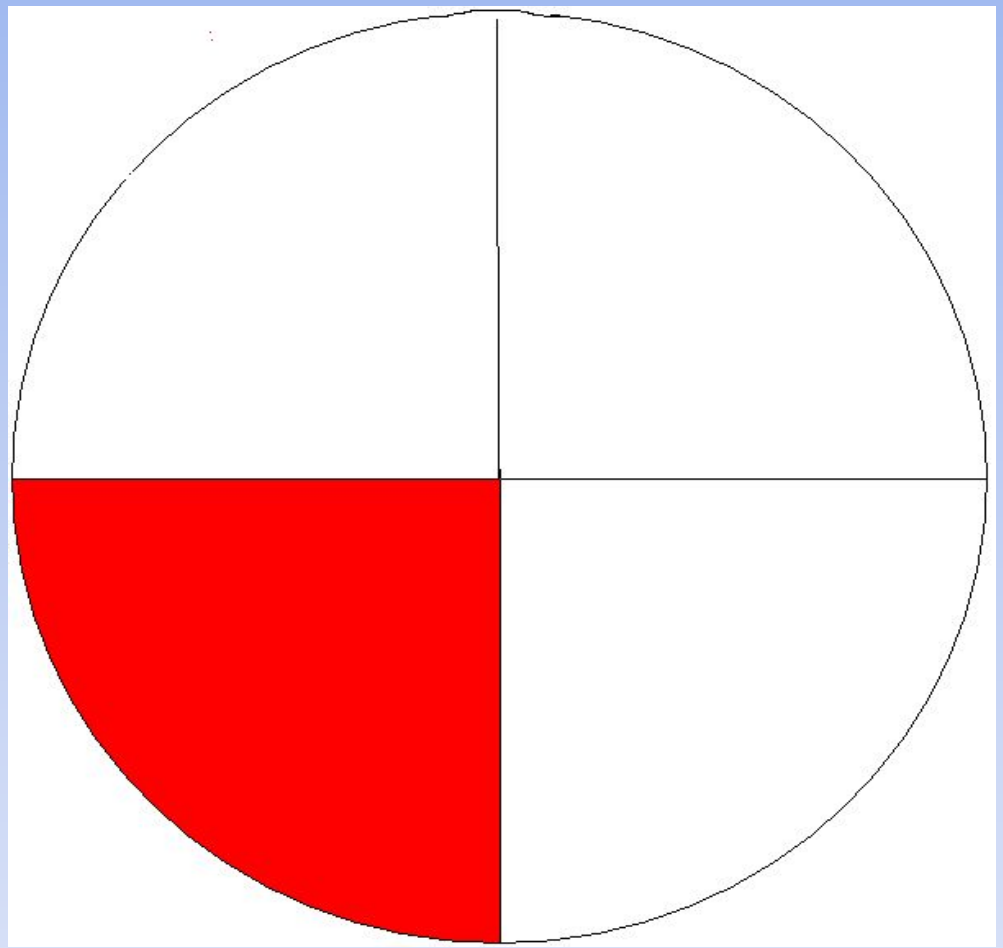

$$\frac{1}{4}$$

Какую часть круга составляет закрашенная доля?

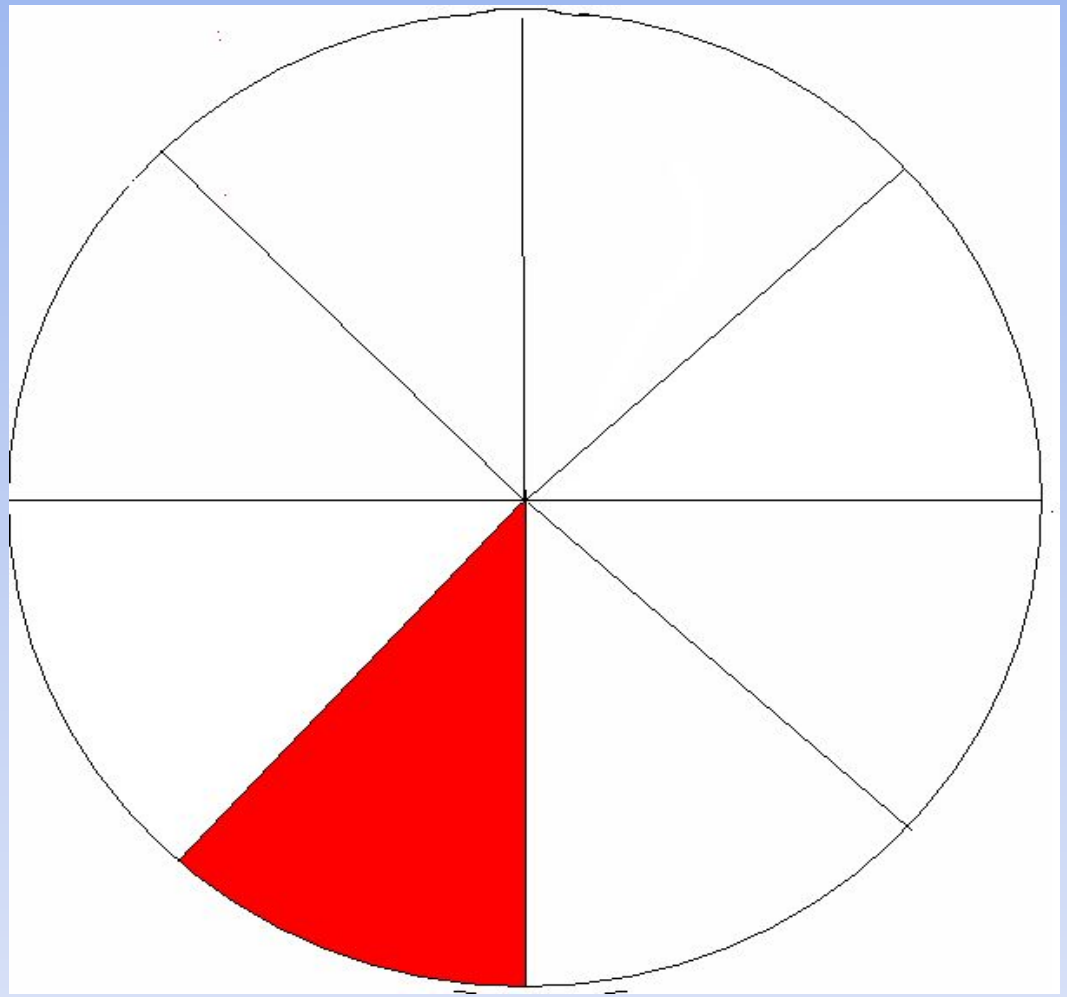

$$\frac{1}{8}$$

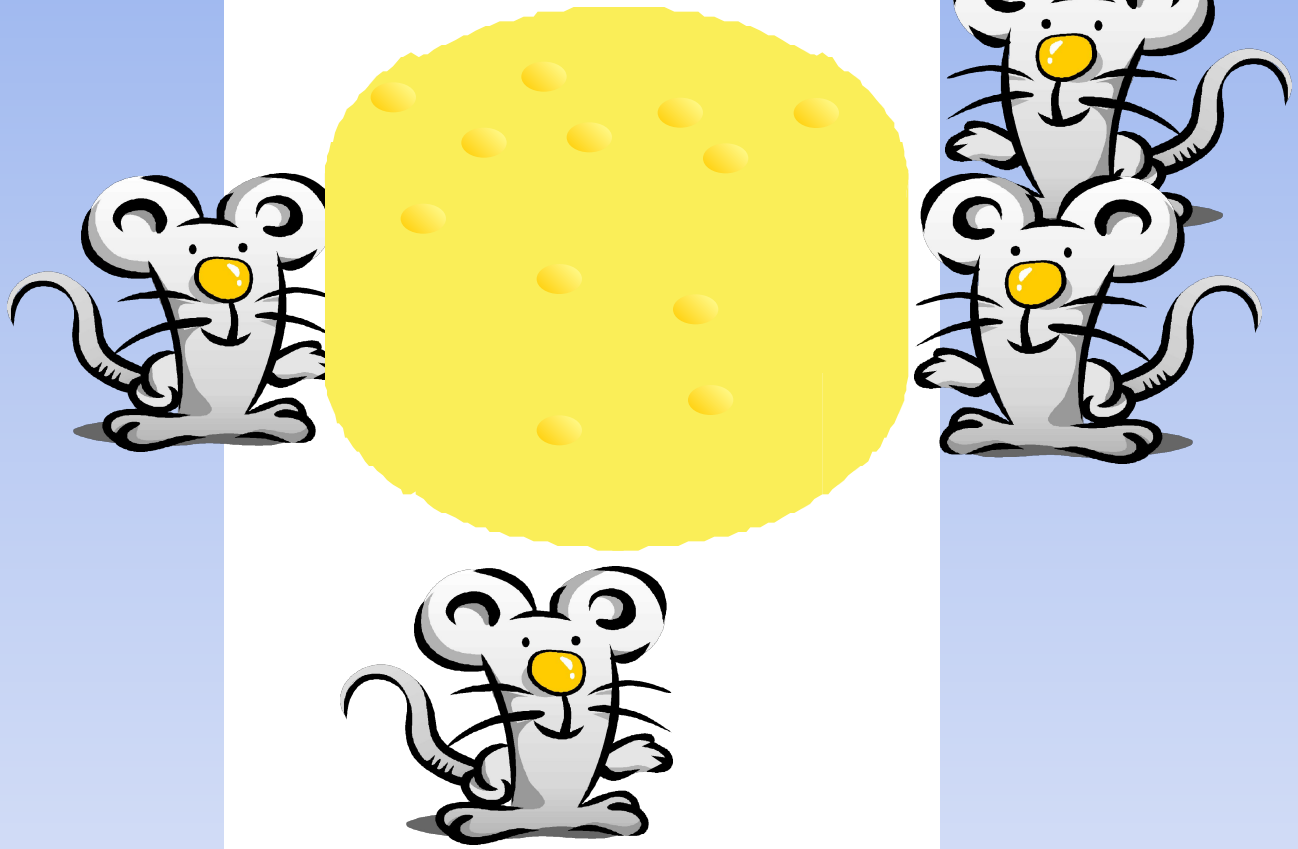

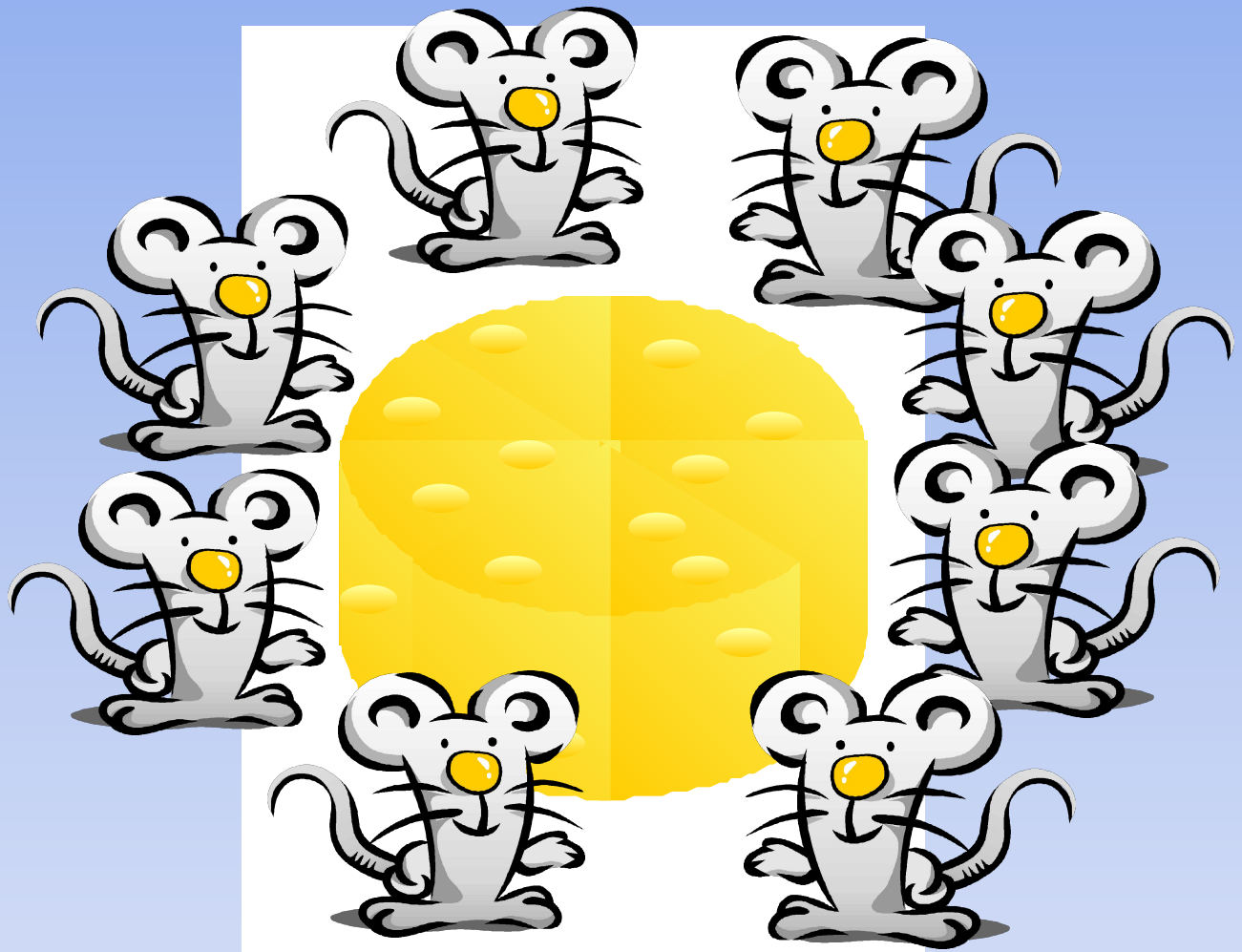

Проверь себя!

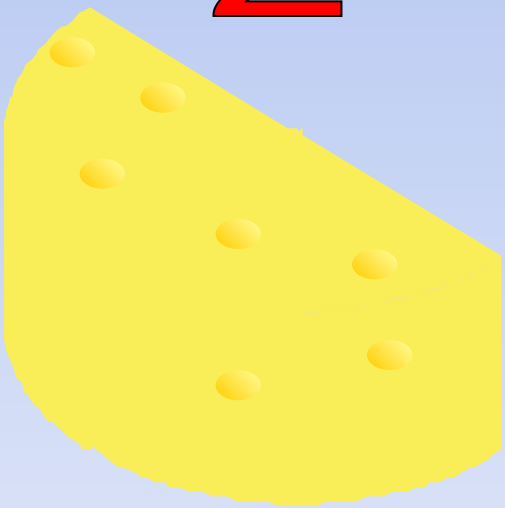

$$\frac{1}{2} > \frac{1}{4} > \frac{1}{8}$$

ЗАДАЧА

В 2 ведра помещается 16 кг картофеля. Сколько вёдер нужно, чтобы разложить 24 кг картофеля?

Задача

2 в.- 16 кг

? в. - 24 кг

1) 16:2=8 (кг)- в 1 ведре
2) 24:8=3 (шт.)- потребуется вёдер для 24 кг

Ответ: потребуется 3 ведра