Логические основы ЭВМ

Дуванов Бадма
Студент 1 курса Экономика
КАЛМ ГУ

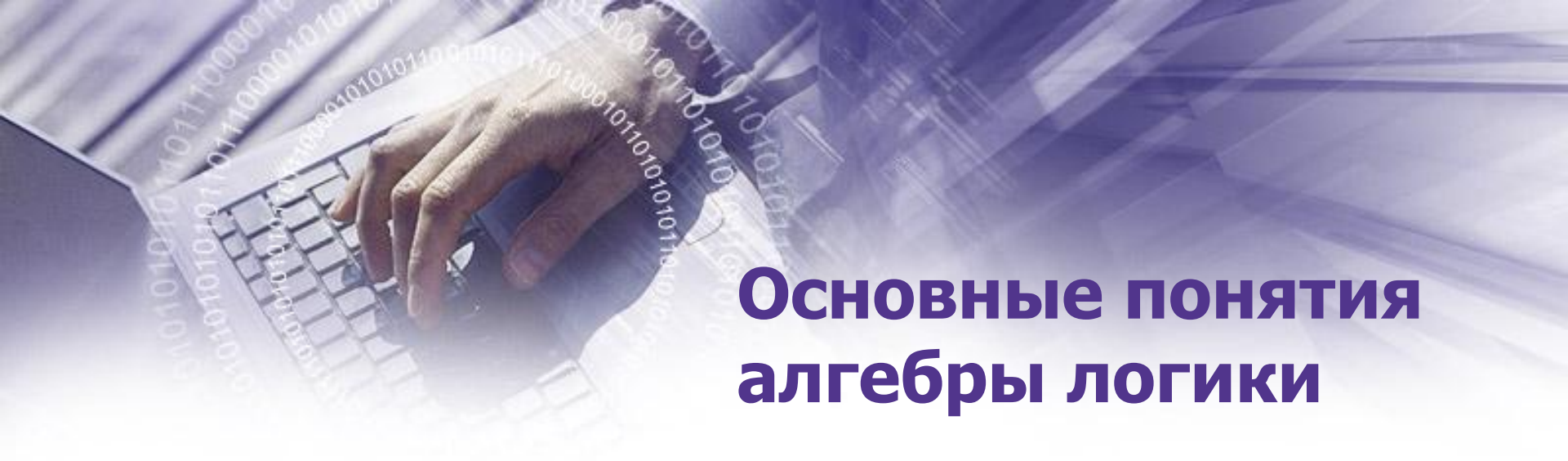

Основные понятия алгебры логики

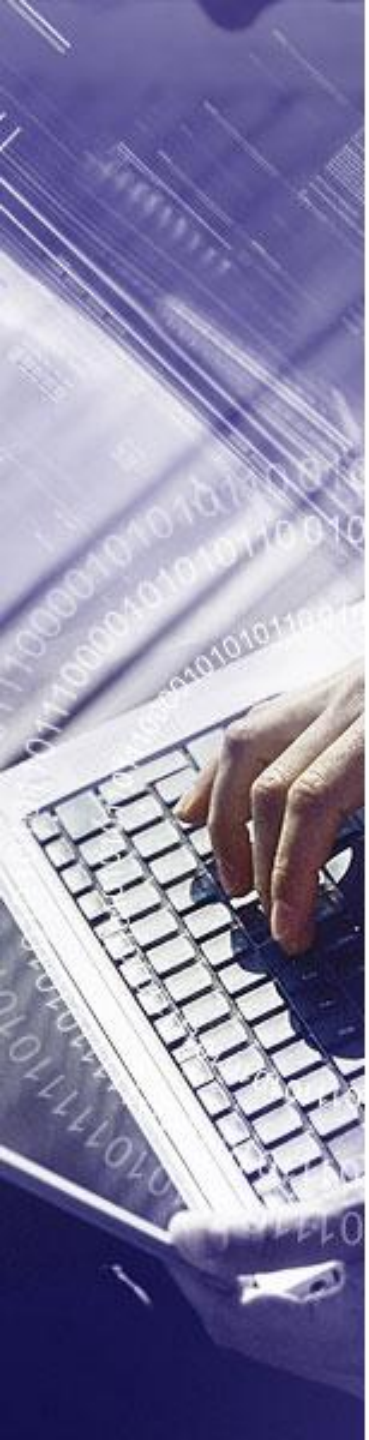

Процессор выполняет арифметические и **логические** операции над двоичными кодами. Поэтому для получения представления об устройстве компьютера, необходимо познакомиться с основными логическими элементами, лежащими в основе его построения. Для понимания принципа работы таких элементов начнем это знакомство с основных начальных понятий **алгебры логики.**

Логика (др.греч. *λογικος*) – это наука о том, как правильно рассуждать, делать выводы, доказывать утверждения.

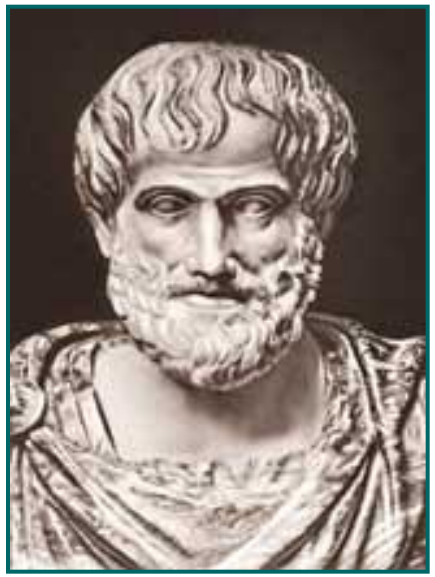

История логики насчитывает около двух с половиной тысячелетий. Первые учения о формах и способах мышления возникли в Древнем Китае и Индии. Основоположником формальной логики является **Аристотель** (384-322 гг. до н. э.) – древнегреческий философ, который впервые отделил логические формы мышления от его содержания.

Формальная логика отвлекается от конкретного содержания, изучает только истинность и ложность высказываний.

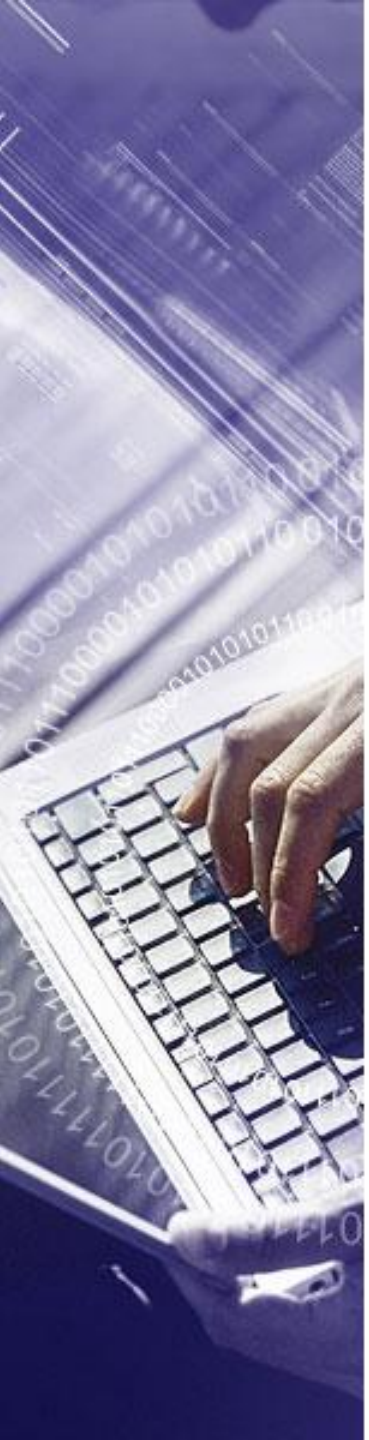

Логическое высказывание – это повествовательное предложение, относительно которого можно однозначно сказать, истинно оно или ложно.

Высказывание или нет?

Сейчас идет дождь.	**ДА**
Жирафы летят на север.	**ДА**
У квадрата – 10 сторон и все разные.	**ДА**
Красиво!	**НЕТ**
В городе N живут 2 миллиона человек.	**НЕТ**
Который час?	**НЕТ**
История – интересный предмет.	**НЕТ**

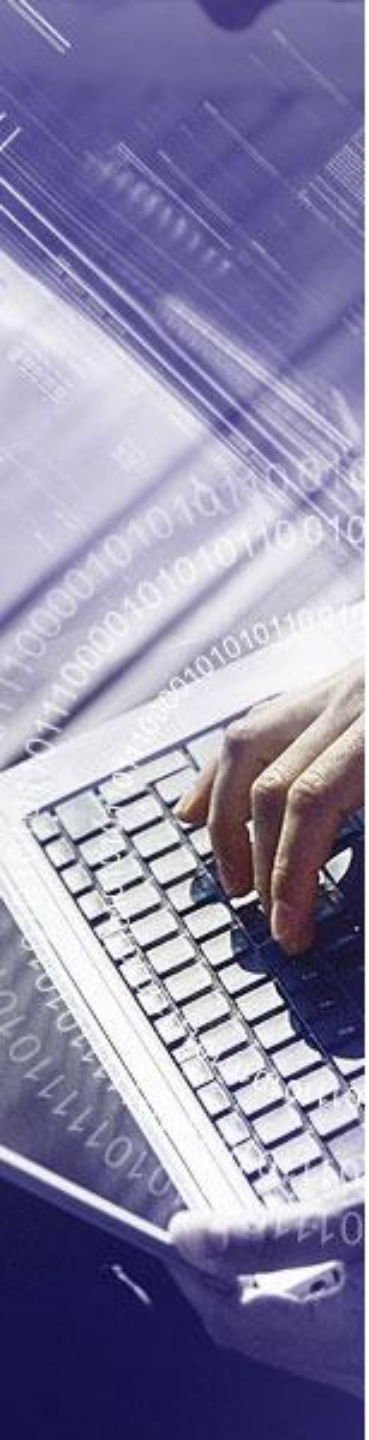

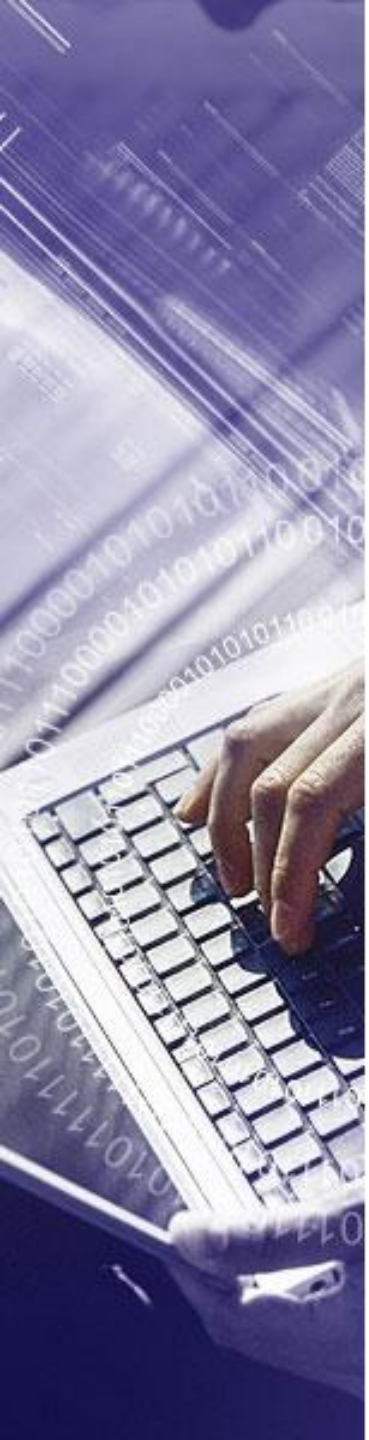

- *Солнце есть спутник Земли.*
- *2+3>4*
- *Сегодня отличная погода.*
- *Санкт-Петербург расположен на Неве.*
- *Музыка Баха слишком сложна.*
- *Первая космическая скорость равна 7.8 км/сек.*
- *Железо — металл.*
- *Если один угол в треугольнике прямой, то треугольник будет тупоугольным.*
- *Если сумма квадратов двух сторон треугольника равна квадрату третьей, то он прямоугольный.*

Алгебра логики – это математический аппарат, который позволяет выполнять действия над высказываниями.

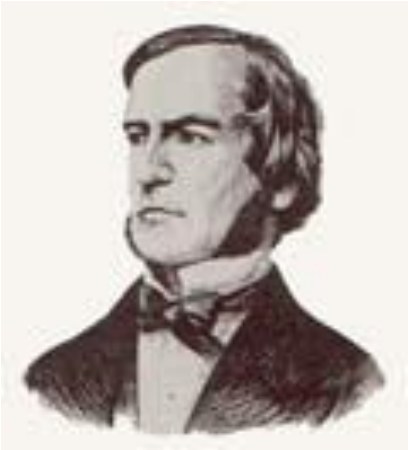

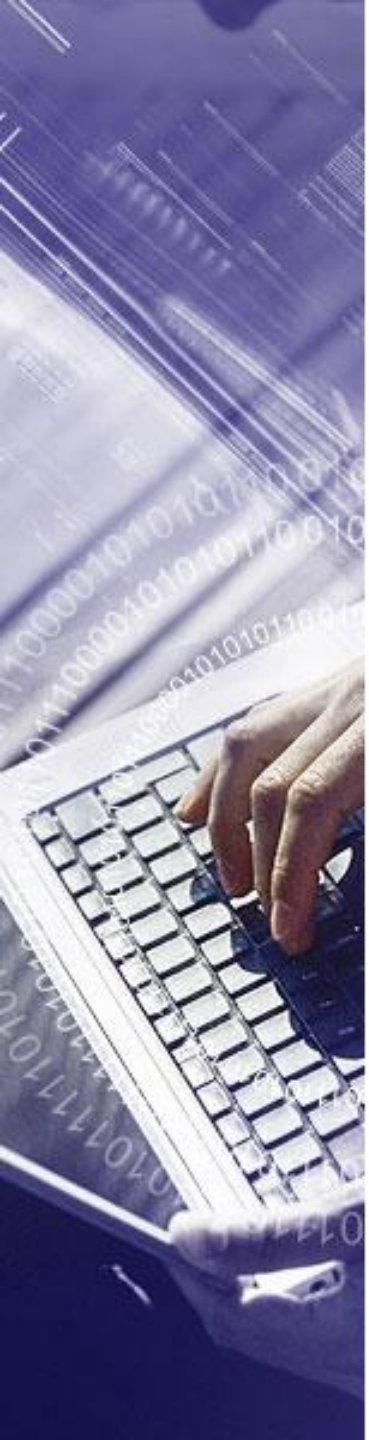

Алгебру логики называют булевой алгеброй, по имени английского математика Джорджа Буля (1815-1864), разработавшего в XIXв. её основные положения.

Обозначение высказываний

Высказывания обозначают латинскими буквами: A, B, X, Y.

A = Париж – столица Англии.

B = Число 11 является простым.

Любое высказывание может быть ложно (0) или истинно (1).

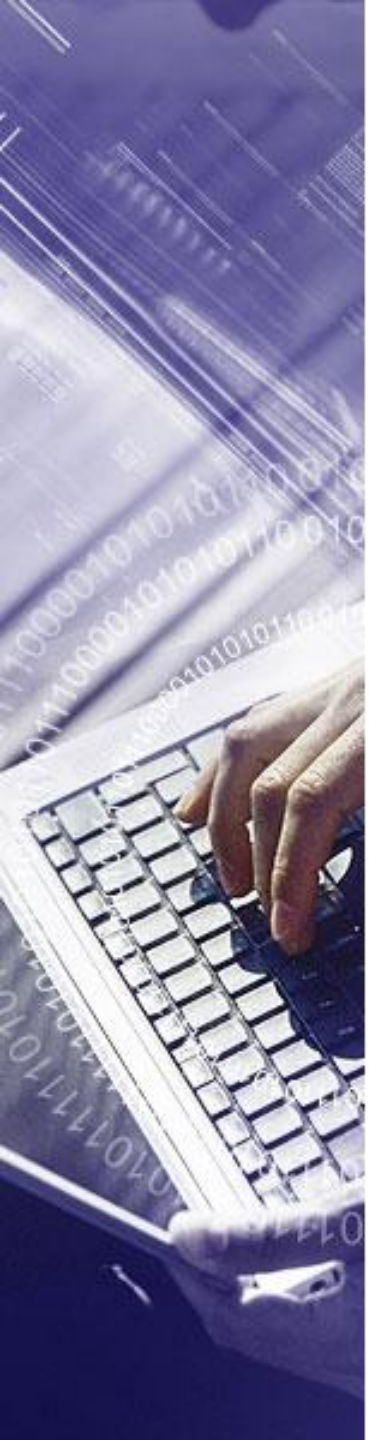

Составные высказывания строятся из простых с помощью логических связок (операций) «**и**», «**или**», «**не**», «**если … то**», «**тогда и только тогда**» и др.

- На улице хорошая погода, и дети пошли гулять.
- Петя расскажет стихотворение, или Серёжа пойдет к доске.

Логические выражения и логические операции

Действия, которые производятся над высказываниями, записываются в виде логических выражений.

Простое логическое выражение состоит из одного высказывания и не содержит логических операций, в противном случае оно является сложным.

Основные логические операции

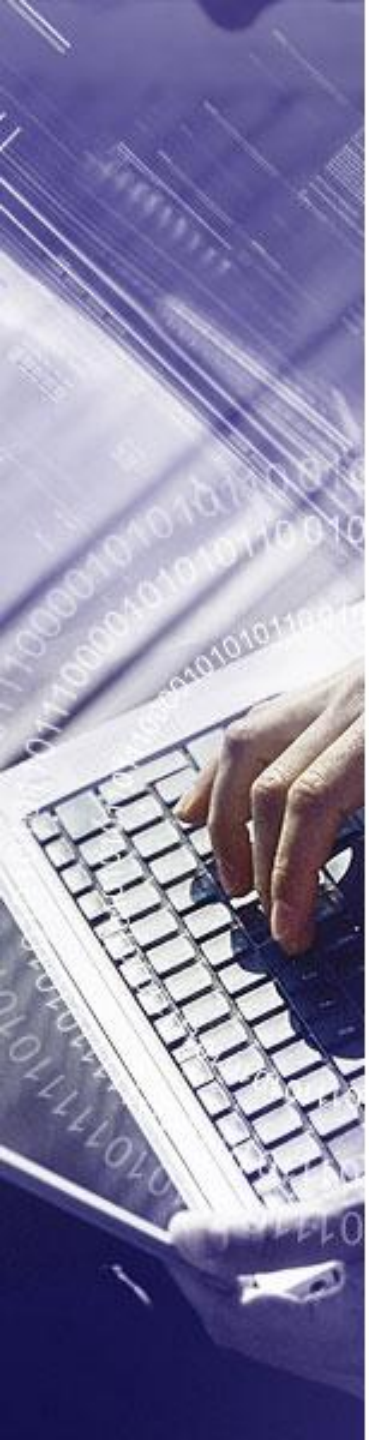

Название	Обозначение	Математическое обозначение
Логическое умножение, конъюнкция	и	**&,•,∧**
Логическое сложение, дизъюнкция	или	**+,∨**
Логическое отрицание, инверсия	не	**□ ,¬**
Импликация, следование	если, то	**→ , ⇒**
Эквивалентность, равносильность	**тогда и только тогда**	**≡,⇔ , ↔ ,~**

Таблицы истинности

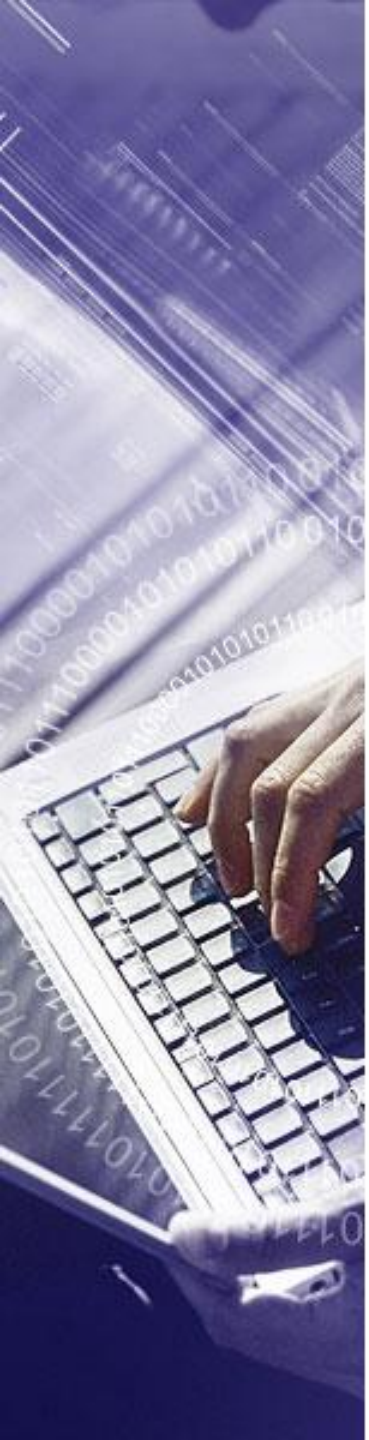

Все операции алгебры логики определяются **таблицами истинности значений**.
Таблица истинности определяет значение сложного высказывания при всех возможных значениях, входящих в него простых высказываний.

Количество строк в таблице истинности будет зависеть от количества высказываний в логическом выражении (если число высказываний в логическом выражении N, то в таблице будет 2^N строк).

От лат. inversio - переворачиваю

Инверсия - логическое отрицание

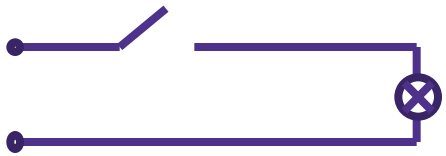

Логическое отрицание делает истинное высказывание ложным и, наоборот, ложное – истинным.

A	не A
0	1
1	0

$\overline{A}$ ¬A

A= Земля вращается вокруг Солнца. (истина)
¬A = Земля не вращается вокруг Солнца. (ложь)

От лат. conjunctio - связываю

Конъюнкция - логическое умножение

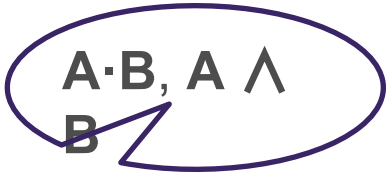

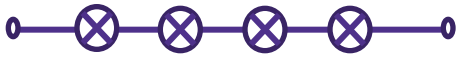

Результат логического умножения является истинным тогда и только тогда, когда истинны все входящие в него простые высказывания.

A	B	A и B
0	0	0
1	0	0
0	1	0
1	1	1

C= A & B

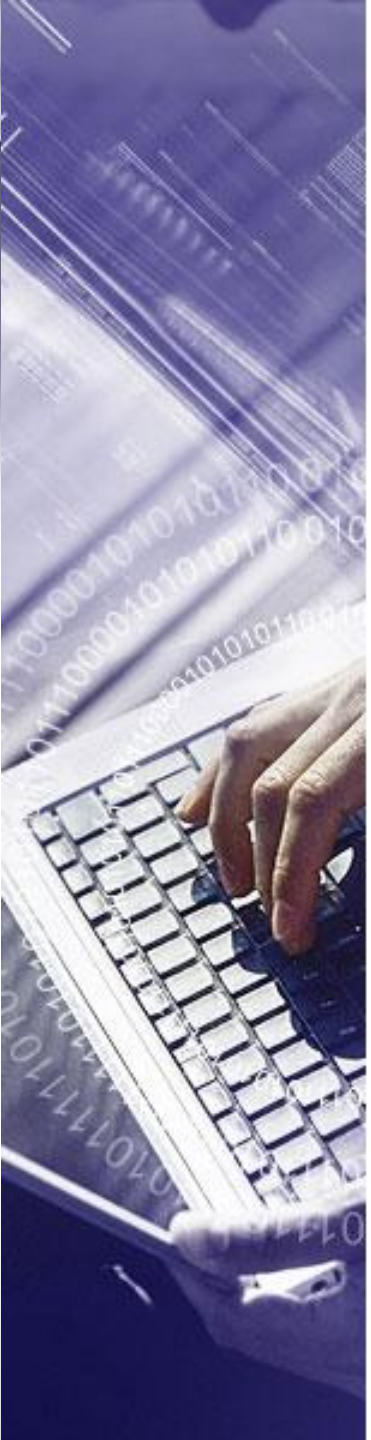

Учитель должен быть умным и справедливым.

A= Учитель должен быть умным.

B= Учитель должен быть справедливым.

От лат. disjunctio – различаю

Дизъюнкция - логическое сложение

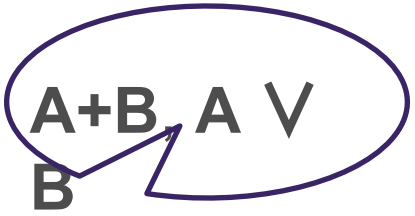

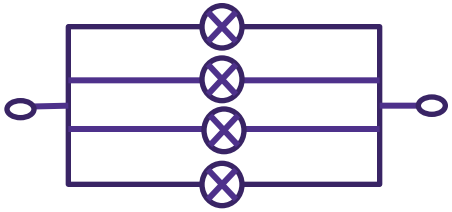

Результат логического сложения является истинным тогда, когда истинно хотя бы одно из входящих в него простых высказываний.

A	B	A или B
0	0	0
1	0	1
0	1	1
1	1	1

C= A + B

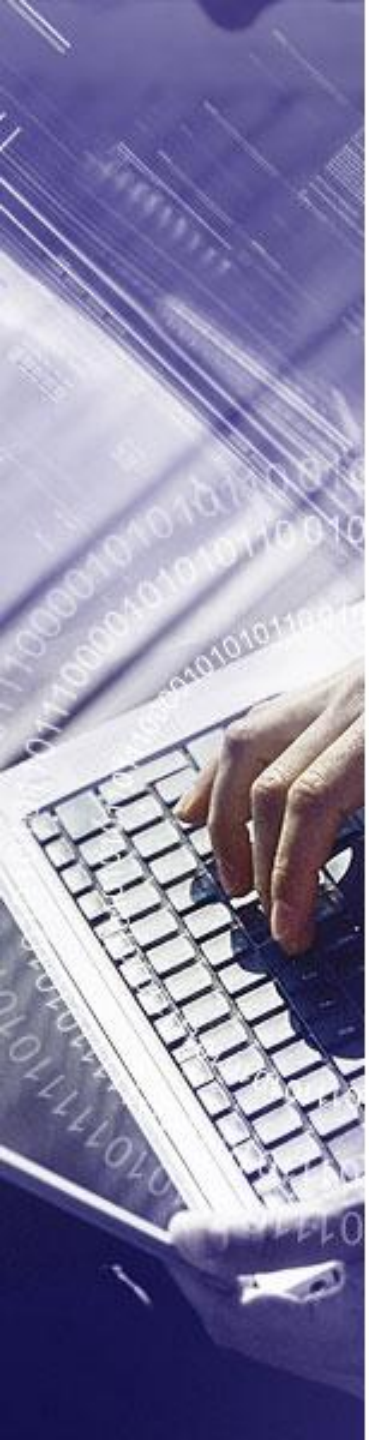

В библиотеке можно взять книгу или встретить знакомого.

A= В библиотеке можно взять книгу.

B= В библиотеке можно встретить знакомого.

От лат. implicatio – тесно связывать

Импликация - логическое следование

Результат логического следования является ложным тогда и только тогда, когда из истины следует ложь.

A	B	Если A, то B
0	0	1
1	0	0
0	1	1
1	1	1

$A \rightarrow B$

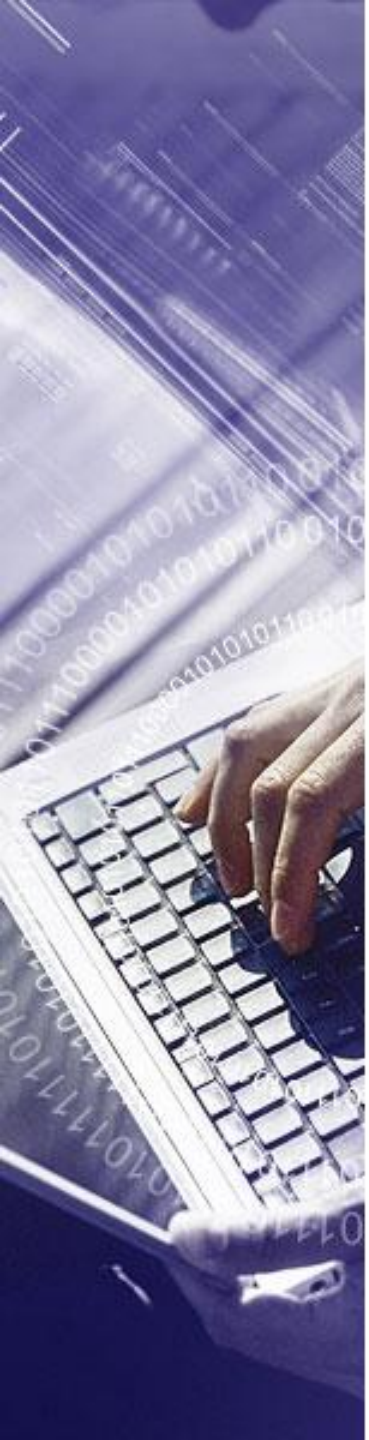

Если идёт дождь, то на улице сыро.
A= Идет дождь.
B= На улице сыро.

От лат. aequivalens – равноценное

Эквивалентность - логическое равенство

Результат логического равенства является истинным тогда и только тогда, когда оба высказывания одновременно либо истинны, либо ложны.

A	B	A ↔ B
0	0	1
0	1	0
1	0	0
1	1	1

А тогда и только тогда, когда В

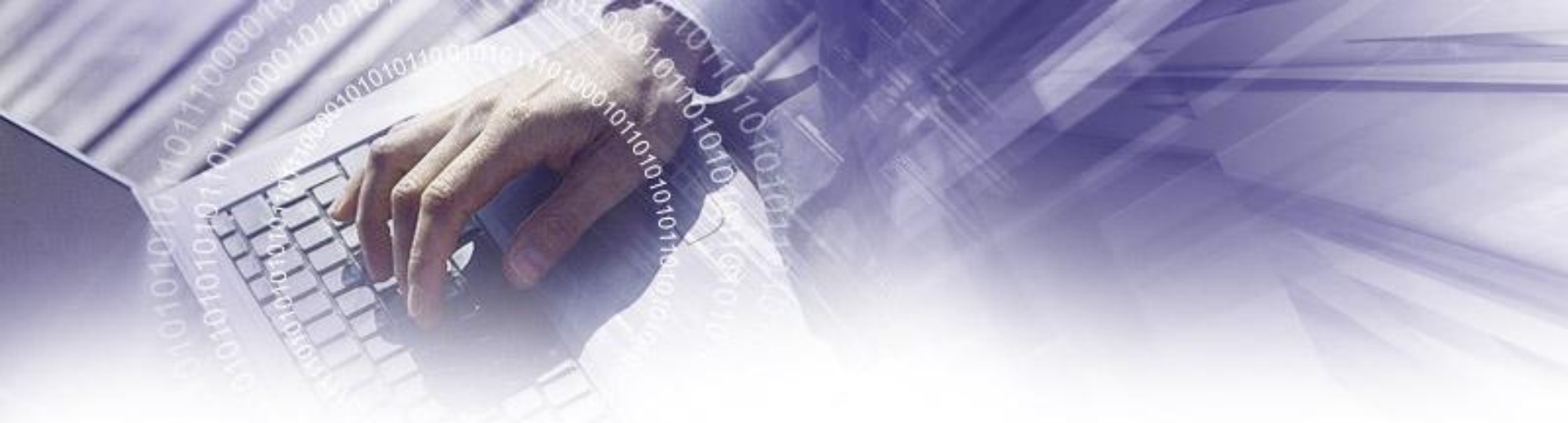

День сменяет ночь тогда и только тогда, когда солнце скрывается за горизонтом.

Домашнее задание

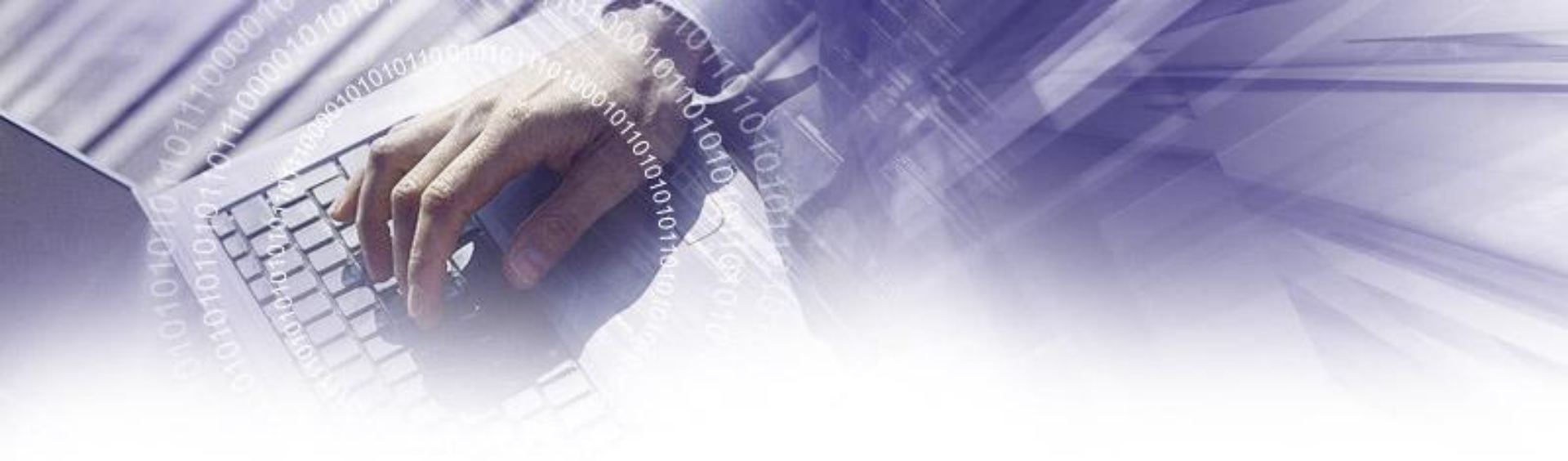

Выучить пять таблиц истинности с определениями логических операций.

Составление таблиц истинности по логической формуле

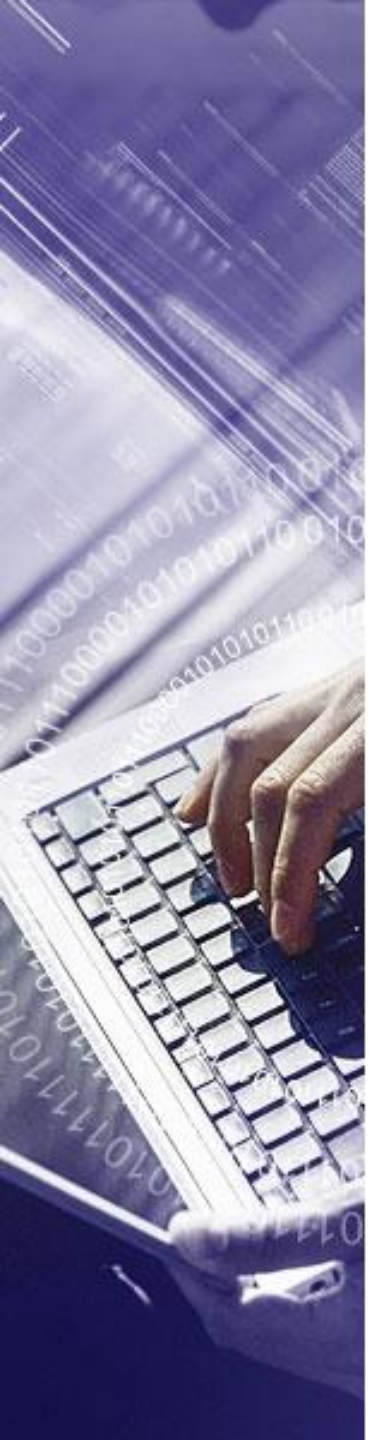

Постройте таблицу истинности для логического выражения

A·¬B

A	**B**	**¬B**	**A·¬B**
0	0	1	0
1	0	1	1
0	1	0	0
1	1	0	0

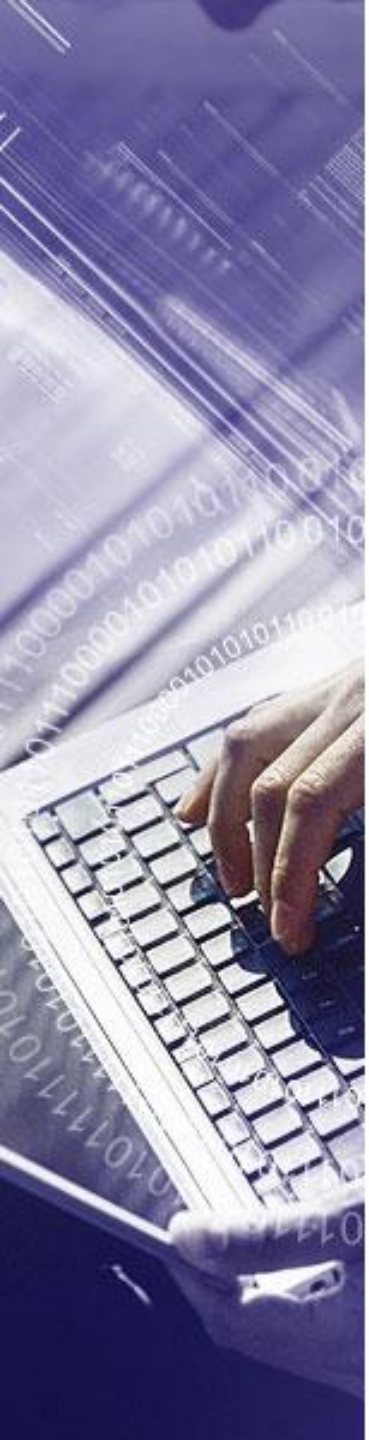

Составление таблиц истинности по логической формуле

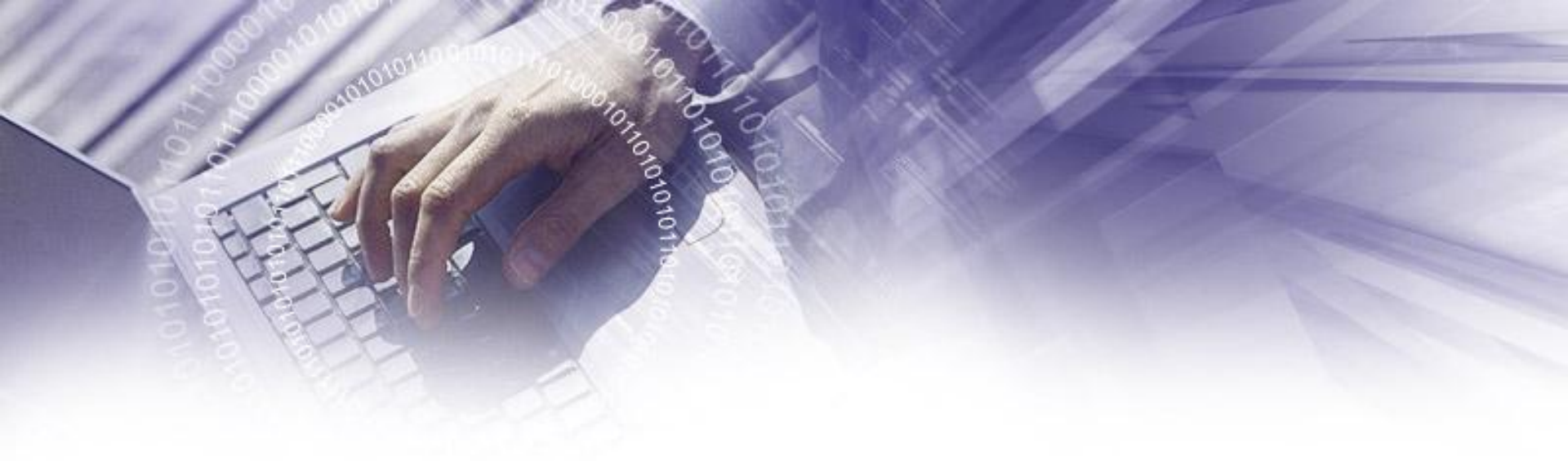

Постройте таблицу истинности для логического выражения

(A+¬B)·C

A	B	C	¬B	A+¬B	(A+¬B)·C
0	0	0	1	1	0
1	0	0	1	1	0
0	1	0	0	0	0
1	1	0	0	1	0
0	0	1	1	1	1
1	0	1	1	1	1
0	1	1	0	0	0
1	1	1	0	1	1

ОПРЕДЕЛЕНИЕ ЛОГИЧЕСКОГО ВЫРАЖЕНИЯ ПО ТАБЛИЦЕ ИСТИННОСТИ

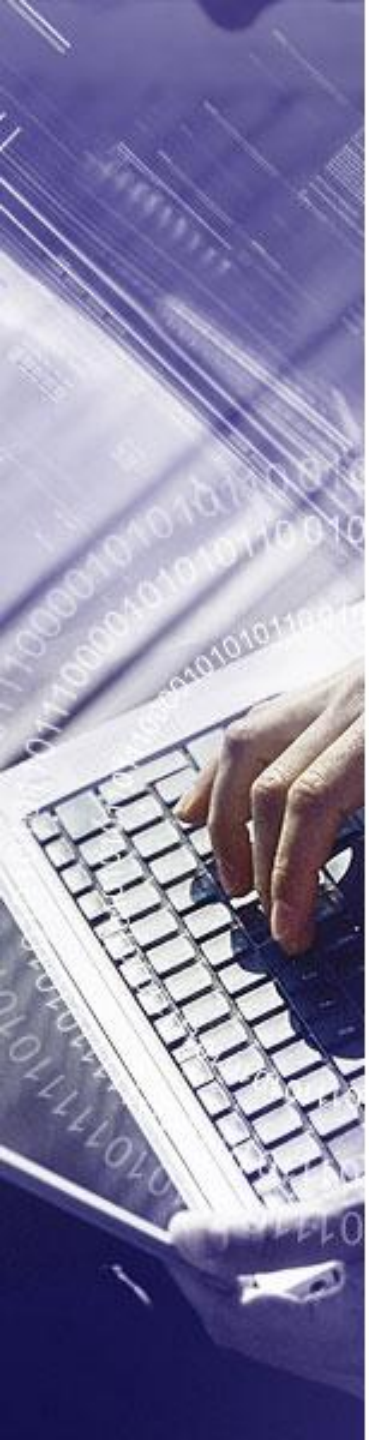

Условимся называть задачу построения таблицы истинности по формуле сложного высказывания – прямой задачей. Тогда обратная задача – построение логической формулы по таблице истинности. Полученную формулу будем записывать в виде логической функции.

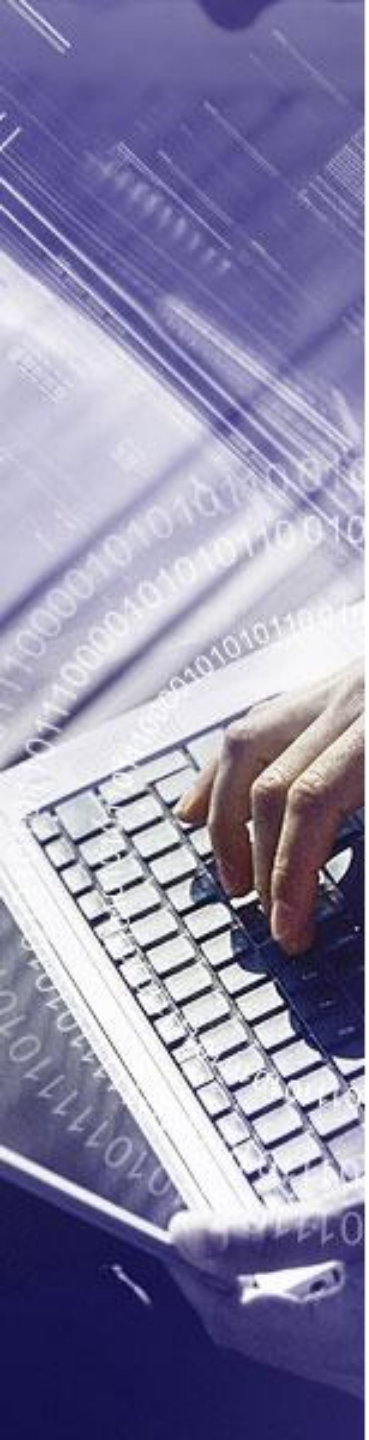

Приведена таблица истинности для аргументов A, B, по которой надо составить логическое выражение F(A,B).

A	**B**	**F(A,B)**
0	0	1
0	1	0
1	0	1
1	1	0

Алгоритм нахождения искомой формулы:

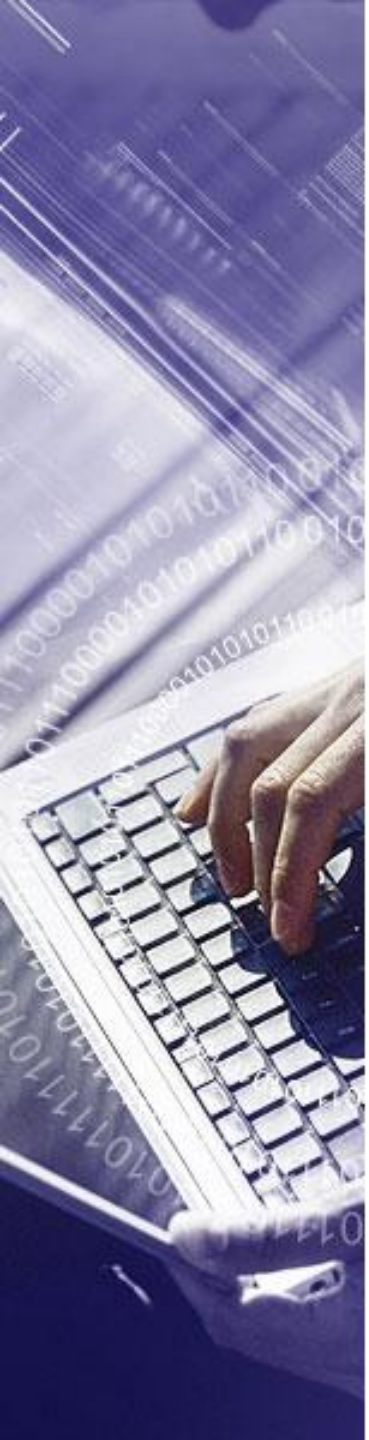

A	B	F(A,B)	Отмечаем	Записываем
0	0	1	✔	¬A·¬B
0	1	0		
1	0	1	✔	A·¬B
1	1	0		

1. Выделить в таблице истинности строки, в которых выражение истинно (1);

2. Соединить операцией И (умножение) содержимое столбцов аргумента для выбранных строк. При этом если в таблице «0», пишем входной сигнал с отрицанием, а если в таблице «1», то без отрицания.

3. Соединить операцией ИЛИ (сложение) полученные выражения.

$$F(A,B)= \neg A\cdot\neg B + A\cdot\neg B$$

4. Упростить искомую формулу (по возможности).

Пример 2.

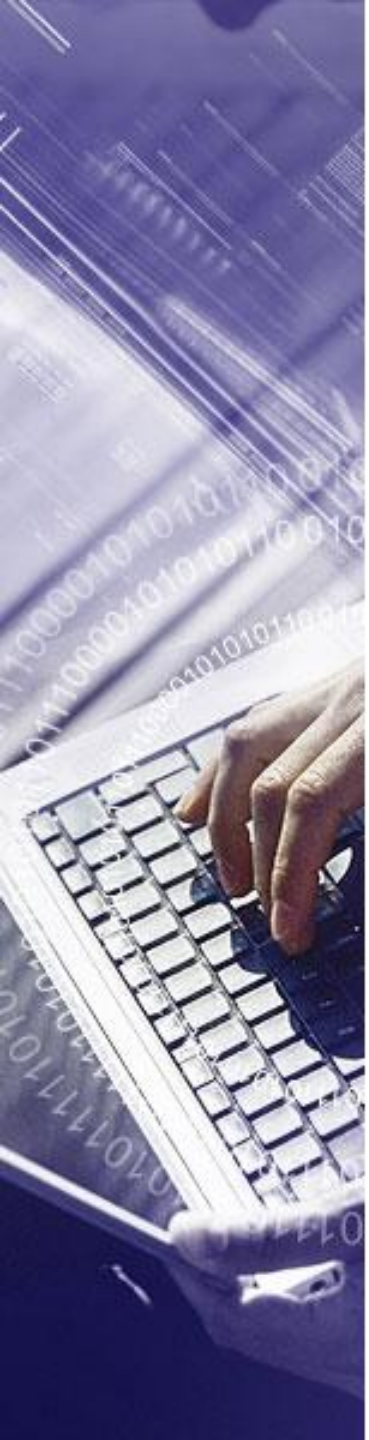

A	B	C	F(A,B,C)	Отмечаем	Записываем
0	0	0	1	✔	**¬A·¬B·¬C**
0	0	1	0		
0	1	0	0		
0	1	1	0		
1	0	0	0		
1	0	1	0		
1	1	0	0		
1	1	1	1	✔	**A·B·C**

$$F(A, B, C) = \neg A \cdot \neg B \cdot \neg C + A \cdot B \cdot C$$

Пример 3.

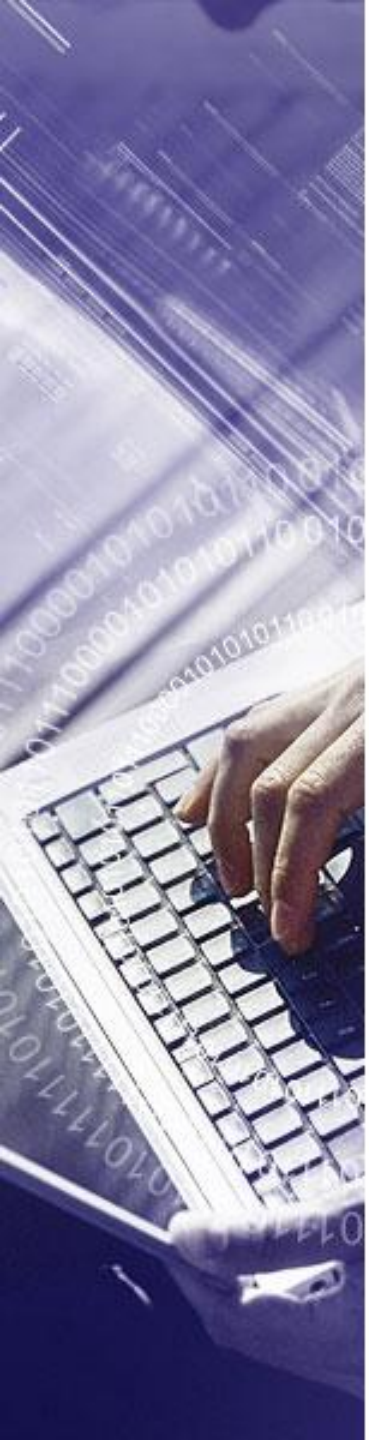

A	B	F(A,B,C)	Отмечаем	Записываем
0	0	0		
0	1	1	✔	**¬ A · B**
1	0	1	✔	**A· ¬ B**
1	1	1	✔	**A · B**

$$F(A, B) = \neg A \cdot B + A \cdot \neg B + A \cdot B$$

Пример 4.

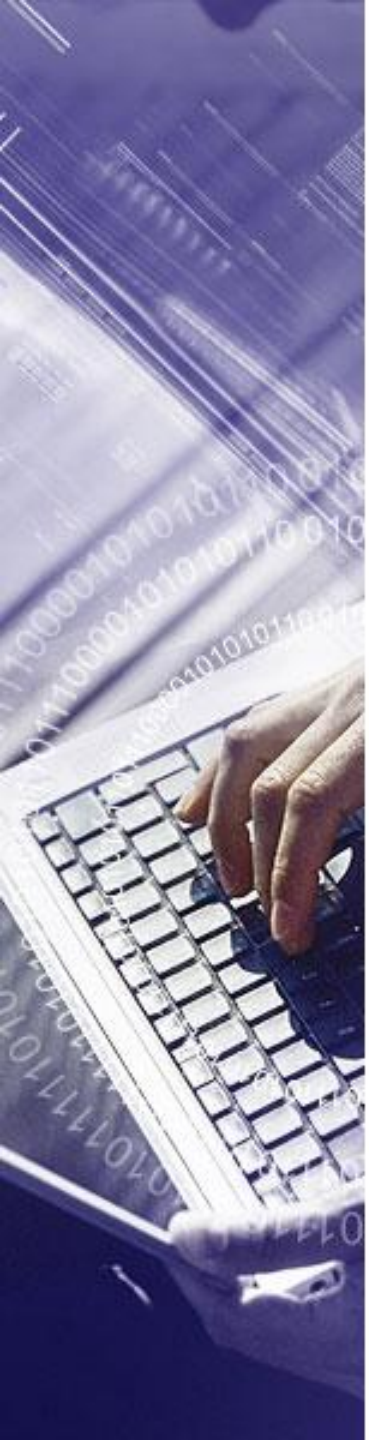

A	B	C	F(A,B,C)	Отмечаем
0	0	0	1	✔
0	0	1	0	
0	1	0	1	✔
0	1	1	0	
1	0	0	1	✔
1	0	1	0	
1	1	0	1	✔
1	1	1	0	

F(A, B, C) = ¬C

Пример 5.

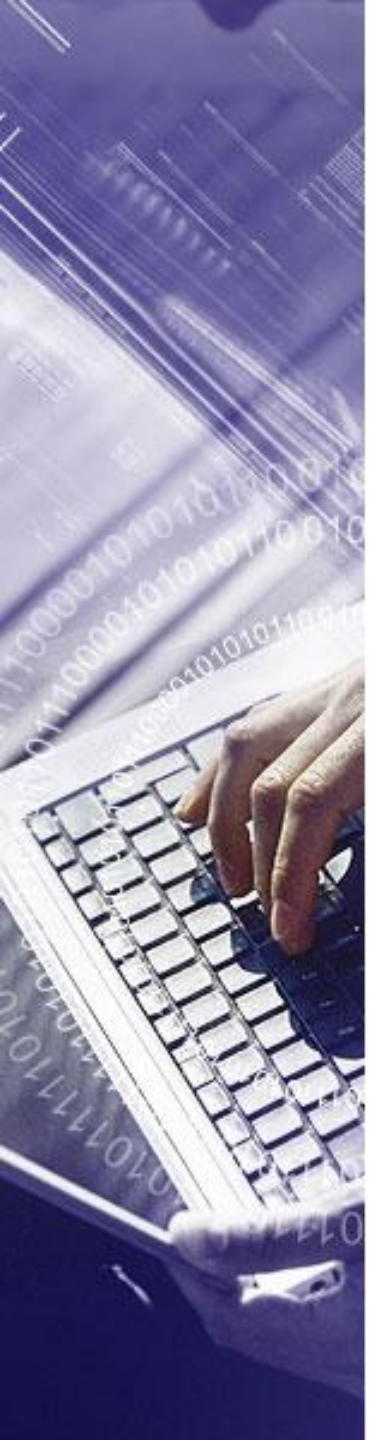

A	B	F(A,B,C)	Отмечаем
0	0	0	
0	1	0	
1	0	1	✔
1	1	1	✔

F(A, B) = A

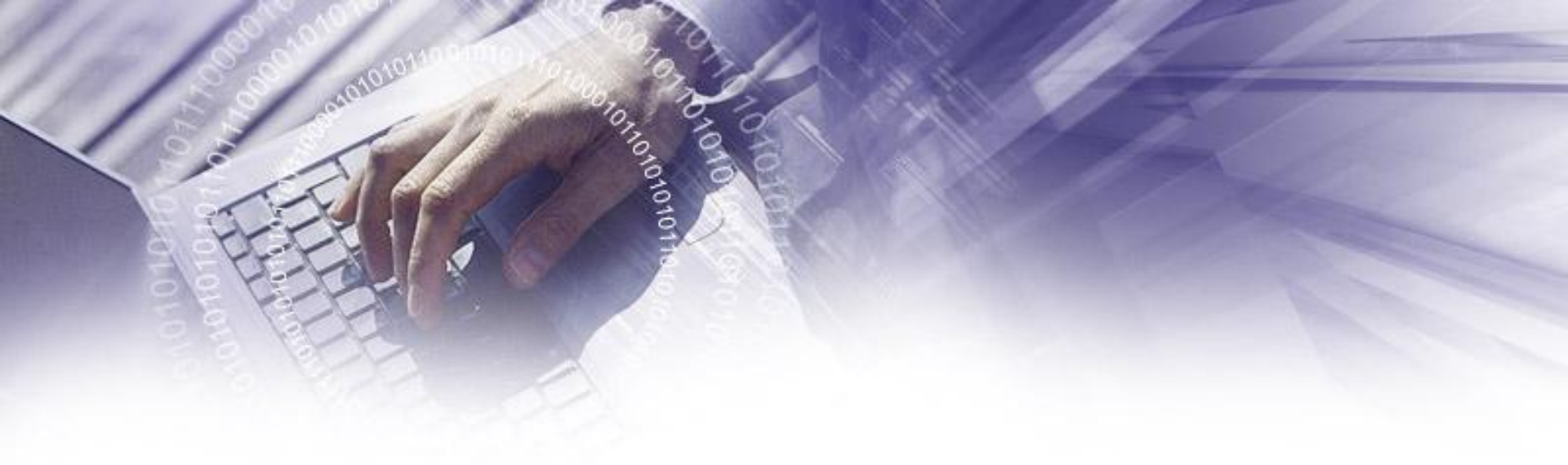

A	B	F(A,B)
0	0	1
0	1	0
1	0	1
1	1	0

A	B	F(A,B)
0	0	1
0	1	1
1	0	0
1	1	0

A	B	C	F(A,B,C)
0	0	0	1
0	0	1	0
0	1	0	1
0	1	1	0
1	0	0	1
1	0	1	1
1	1	0	1
1	1	1	1

ЗАДАНИЯ ИЗ ГИА

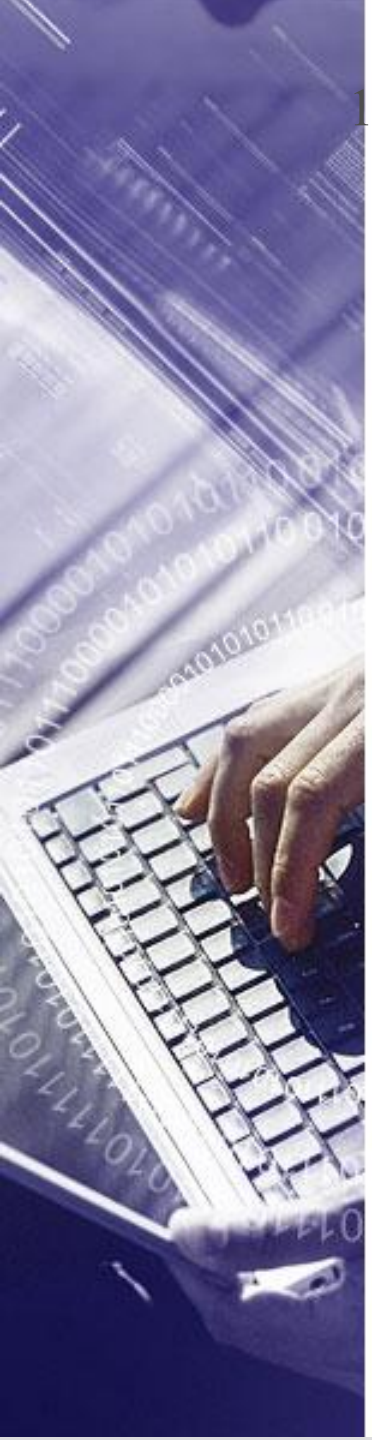

Задания из ГИА

1. Для какого из указанных значений числа X истинно выражение
(X<3) & ((X<2) V (X>2))?
1) 1 2) 2 3)3 4)4

2. Для какого из указанных значений числа X истинно выражение
(X<4) & (X>2) & (X<>2)?
1) 1 2) 2 3)3 4)4

3. Для какого из указанных значений числа X истинно выражение
(X>4) & (X<7) & (X<6)?
1) 5 2)6 3)3 4)4

4. Для какого из указанных значений числа X истинно выражение
(X>1) & (X>2) & (X≠3)?
1) 1 2) 2 3)3 4)4

5. Для какого из указанных значений числа X ложно выражение
(X > 2) ИЛИ НЕ (X > 1)?
1) 1 2) 2 3)3 4)4

6. Для какого из указанных значений числа X истинно выражение
(X < 3) & ¬(X < 2)?
1) 1 2) 2 3)3 4)4

7.

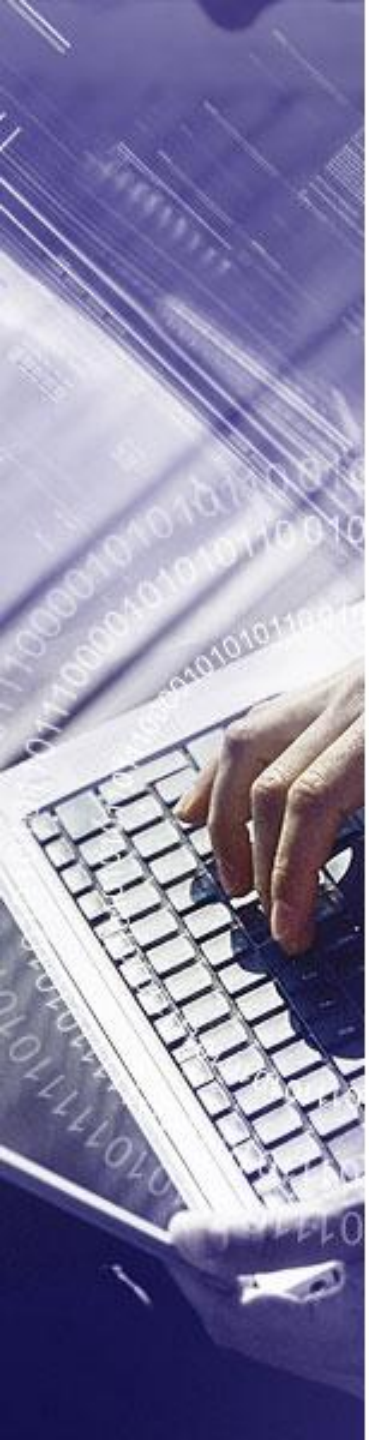

Для какого из указанных значений числа X истинно выражение
(X > 2) & ((X < 4) ∨ (X > 4))?
1) 1 2) 2 3)3 4)4

Пример 5.10. Для какого из указанных значений числа X истинно выражение $\neg(X < 2)$ & $(X < 3)$?

1) 1
2) 2
3) 3
4) 4

Пример 5.11. Для какого из указанных значений числа X истинно выражение $\neg(X > 2) \vee (X > 6)$?

1) 2
2) 3
3) 4
4) 5

Пример 5.12. Для какого из указанных значений числа X истинно выражение $\neg(X > 5)$ & $\neg(X < 2)$?

1) 0
2) 1
3) 3
4) 6

Пример 5.13. Для какого из указанных значений числа X истинно выражение $\neg((X - 2 > 6) \vee (X - 4 > 8))$ & $\neg(X \cdot 3 > 25)$?

1) 7
2) 9
3) 11
4) 12

Пример 5.14. Для какого из указанных значений числа X истинно выражение $\neg(X : 2 < 5)$ & $\neg(X + 17 > 30)$ & $(X \cdot 3 < 39)$?

1) 8
2) 9
3) 12
4) 13

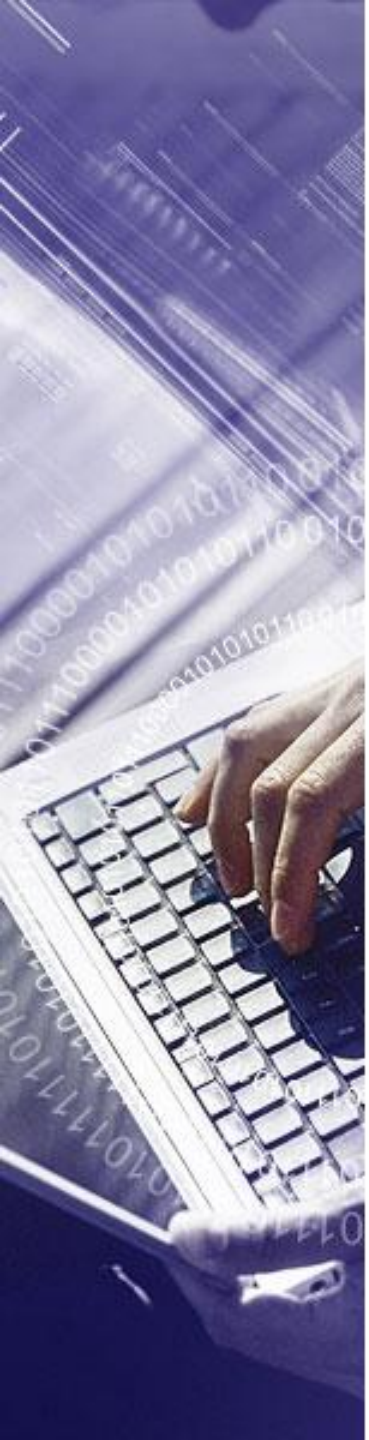

Пример 5.5. Таблица истинности логической функции $F = A \,\&\, B \vee \neg A \,\&\, \neg B$ имеет вид

A	*B*	*F*
0	0	1
0	1	1
1	0	1
1	1	0

1)

A	*B*	*F*
0	0	0
0	1	1
1	0	1
1	1	0

2)

A	*B*	*F*
0	0	1
0	1	0
1	0	0
1	1	1

3)

A	*B*	*F*
0	0	1
0	1	0
1	0	1
1	1	0

4)

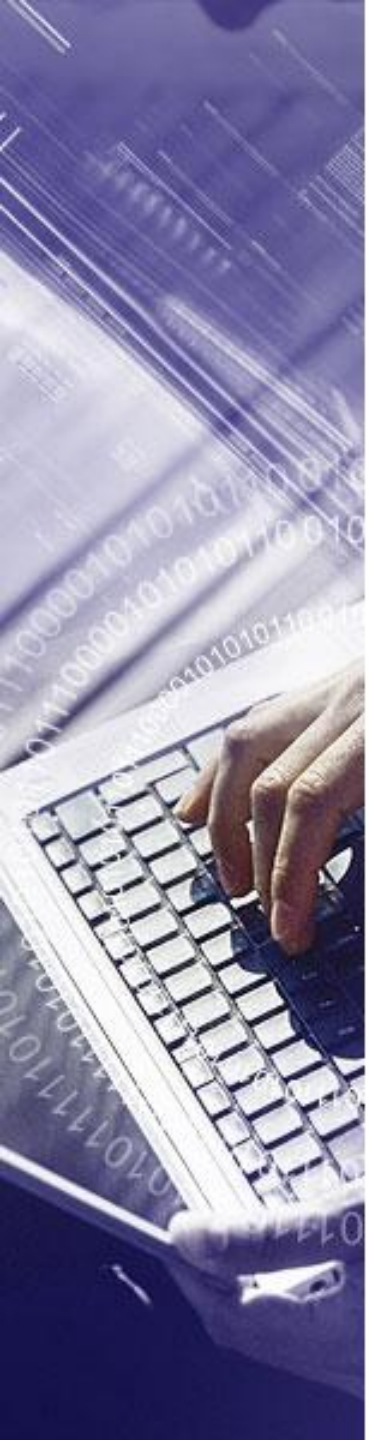

Пример 5.6. Таблица истинности логической функции $F = \neg A \,\&\, B \,\&\, \neg A \,\&\, \neg B$ имеет вид

A	*B*	*F*
0	0	0
0	1	0
1	0	0
1	1	0

1)

A	*B*	*F*
0	0	0
0	1	1
1	0	1
1	1	0

2)

A	*B*	*F*
0	0	1
0	1	0
1	0	0
1	1	1

3)

A	*B*	*F*
0	0	1
0	1	1
1	0	1
1	1	1

4)

Пример 5.7. Таблица истинности логической функции $F = \neg A \,\&\, \neg B \vee A \,\&\, \neg B$ имеет вид

A	*B*	*F*
0	0	1
0	1	0
1	0	1
1	1	0

1)

A	*B*	*F*
0	0	0
0	1	1
1	0	1
1	1	0

2)

A	*B*	*F*
0	0	1
0	1	1
1	0	0
1	1	0

3)

A	*B*	*F*
0	0	0
0	1	0
1	0	0
1	1	1

4)

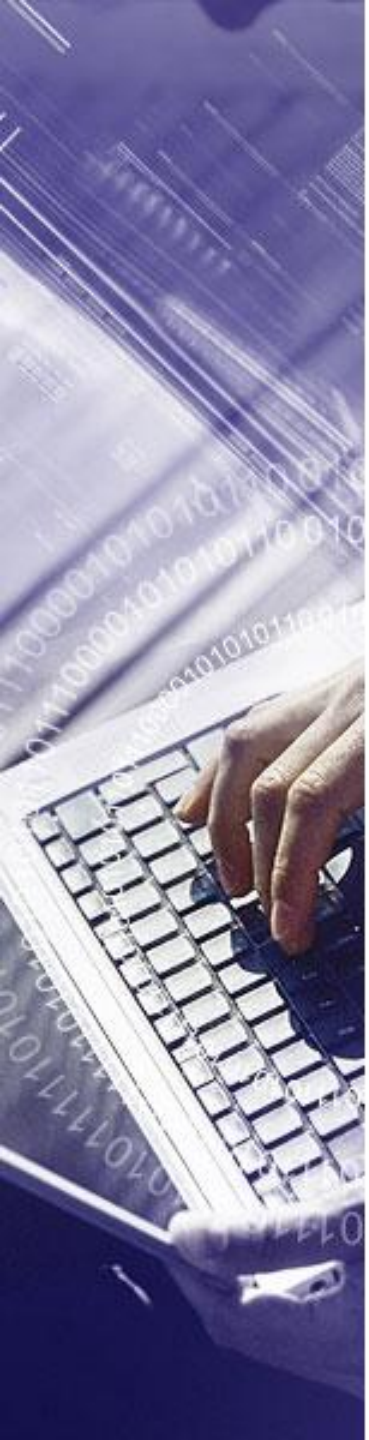

Пример 5.8. Таблица истинности логической функции $F = \neg A \,\&\, B \vee \neg A \,\&\, \neg B$ имеет вид

A	*B*	*F*
0	0	1
0	1	0
1	0	1
1	1	0

1)

A	*B*	*F*
0	0	0
0	1	1
1	0	1
1	1	0

2)

A	*B*	*F*
0	0	1
0	1	1
1	0	0
1	1	0

3)

A	*B*	*F*
0	0	1
0	1	0
1	0	0
1	1	1

4)

Пример 5.9. Таблица истинности логической функции $F = (A \,\&\, B) \,\&\, \neg A \,\&\, \neg B$ имеет вид

A	*B*	*F*
0	0	1
0	1	1
1	0	1
1	1	1

1)

A	*B*	*F*
0	0	0
0	1	1
1	0	1
1	1	0

2)

A	*B*	*F*
0	0	1
0	1	1
1	0	0
1	1	0

3)

A	*B*	*F*
0	0	0
0	1	0
1	0	0
1	1	0

4)

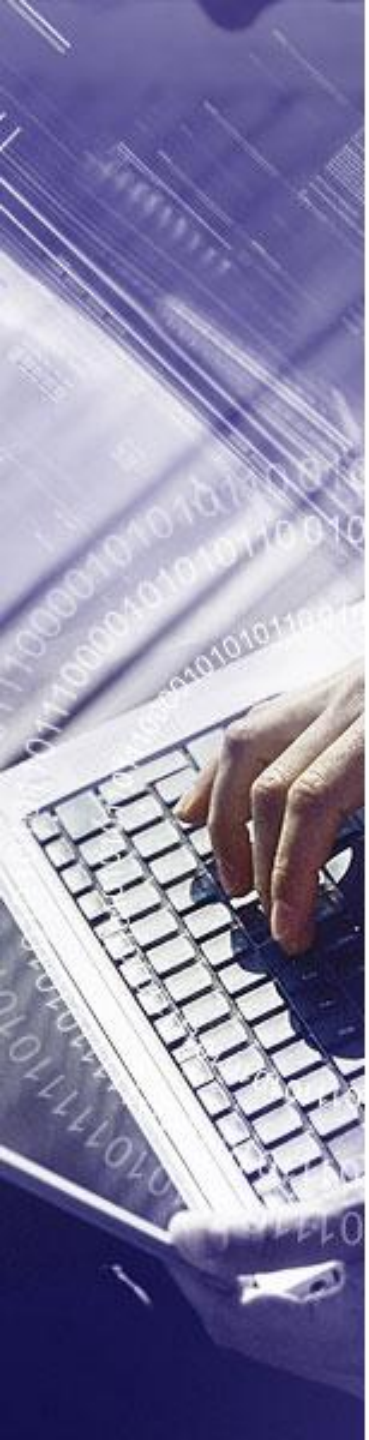

Логические элементы и логические схемы компьютера.

Как при строительстве дома применяют различного рода типовые блоки: кирпичи, рамы, двери и т. п., так и при разработке компьютера используют типовые электронные схемы. Каждая схема состоит из определенного набора типовых электронных элементов.

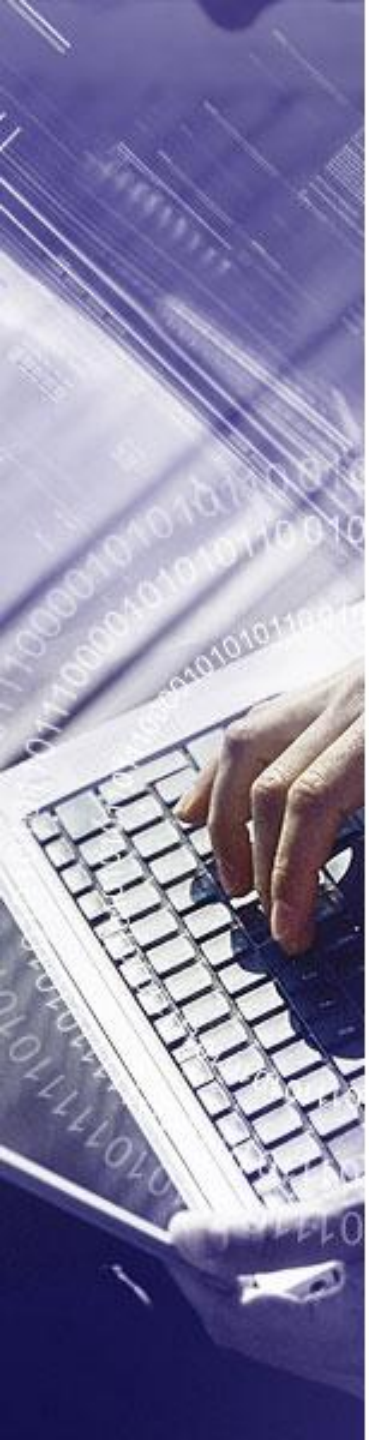

Электронным элементом называется соединение различных деталей – в первую очередь, диодов и транзисторов, а также резисторов, конденсаторов, - в виде электрической схемы, выполняющей некоторую простейшую функцию.

Электронный элемент, реализующий логическую функцию, называется логическим вентилем.

Логические элементы компьютера

Инвертор

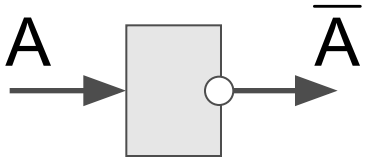

НЕ

Конъюнктор

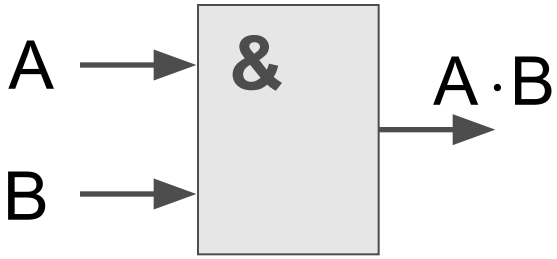

И

Дизъюнктор

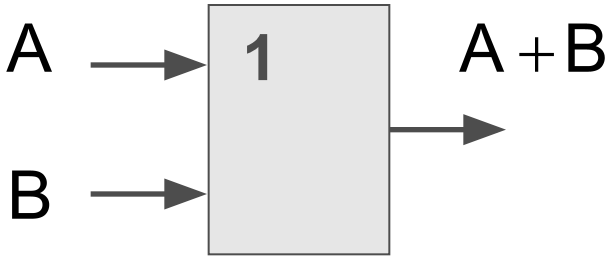

ИЛИ

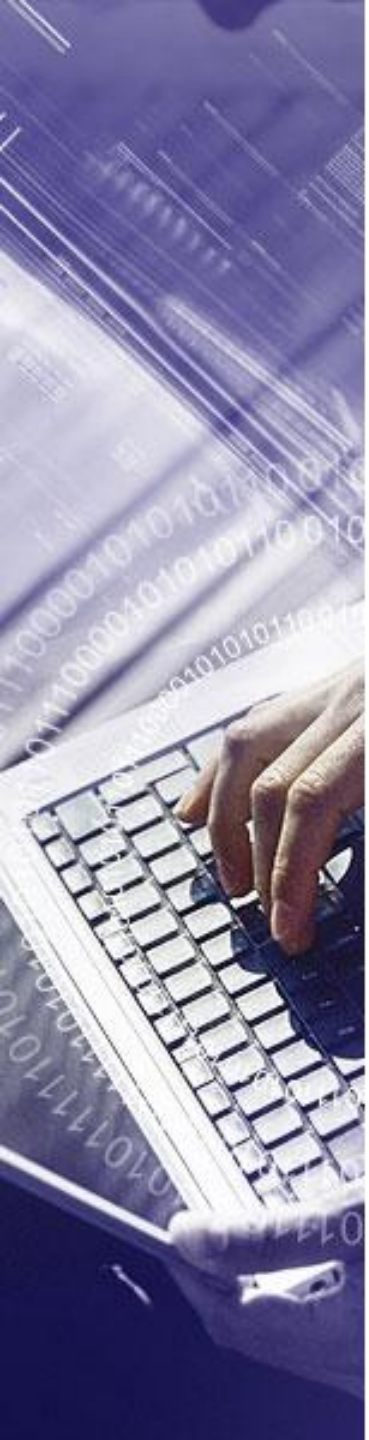

Тысячи микроскопических электронных переключателей в кристалле интегральной схемы сгруппированы в системы, выполняющие логические операции, т. е. операции с предсказуемыми результатами и арифметические операции над двоичными числами. Соединенные в различные комбинации, логические вентили дают возможность компьютеру решать задачи, используя язык двоичных кодов.

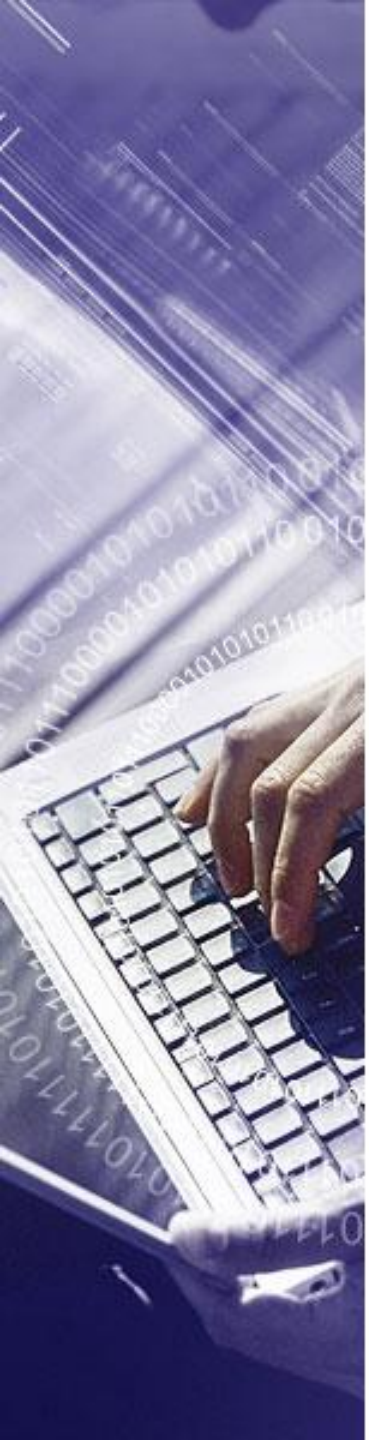

Электронным элементом называется соединение различных деталей – в первую очередь, диодов и транзисторов, а также резисторов, конденсаторов, - в виде электрической схемы, выполняющей некоторую простейшую функцию.

Электронный элемент, реализующий логическую функцию, называется логическим вентилем.

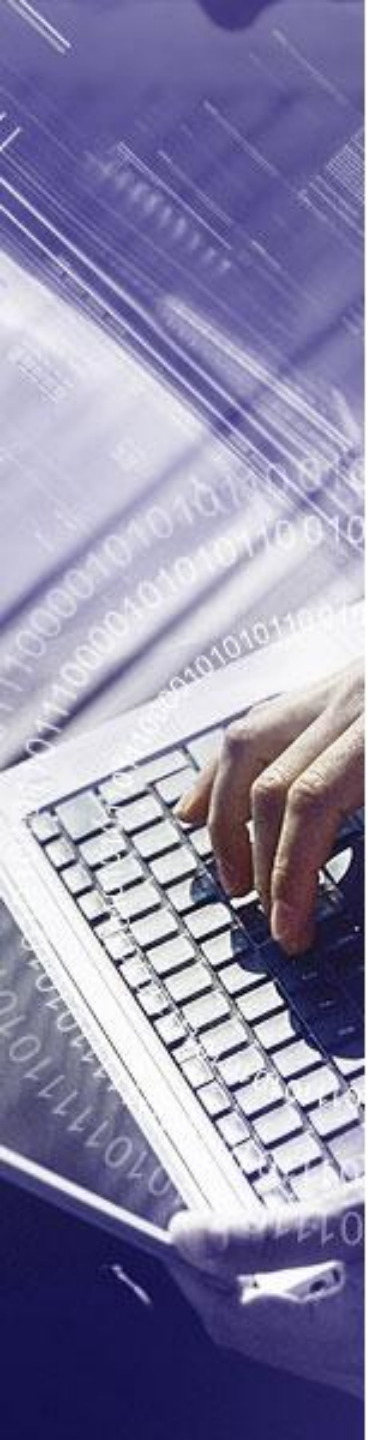

Построение логических схем

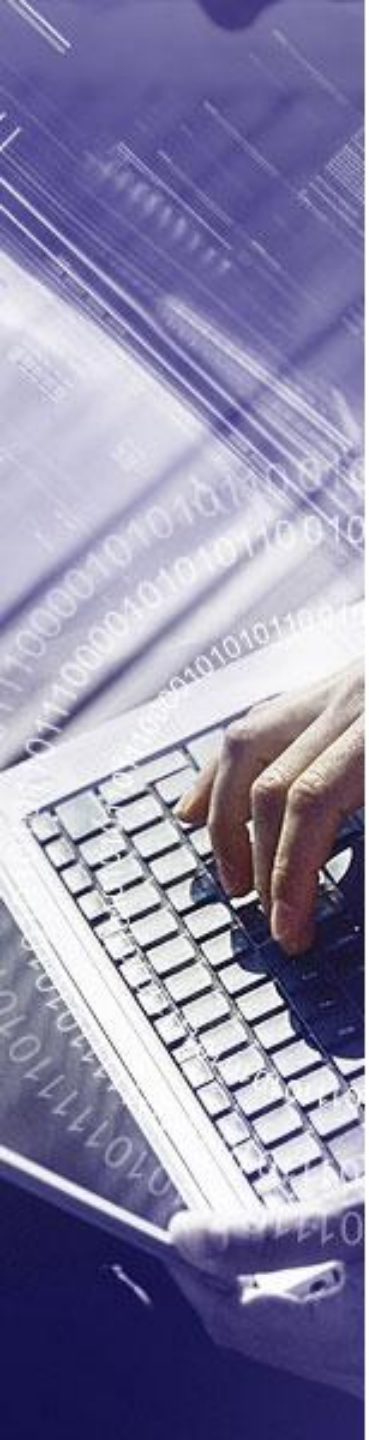

1. Определить число логических переменных.
2. Определить количество базовых логических операций и их порядок.
3. Изобразить для каждой логической операции соответствующий ей вентиль.
4. Соединить вентили в порядке выполнения логических операций.

Пример 1

Пусть X = истина, Y = ложь. Составить логическую схему для следующего логического выражения:

$$F = X+Y*X$$

1. Две переменные: X и У.
2. Две логические операции: $X+\overset{2}{Y}*\overset{1}{X}$.
3.

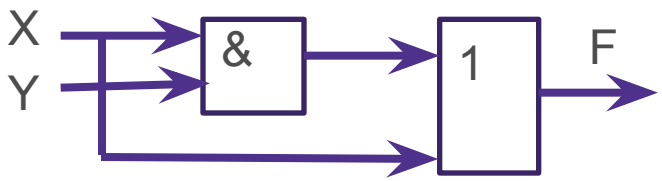

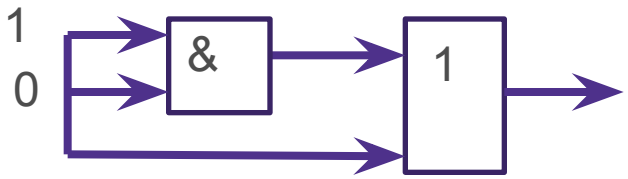

Строим схему:

Ответ: 1+0*1=1.

Пример 2

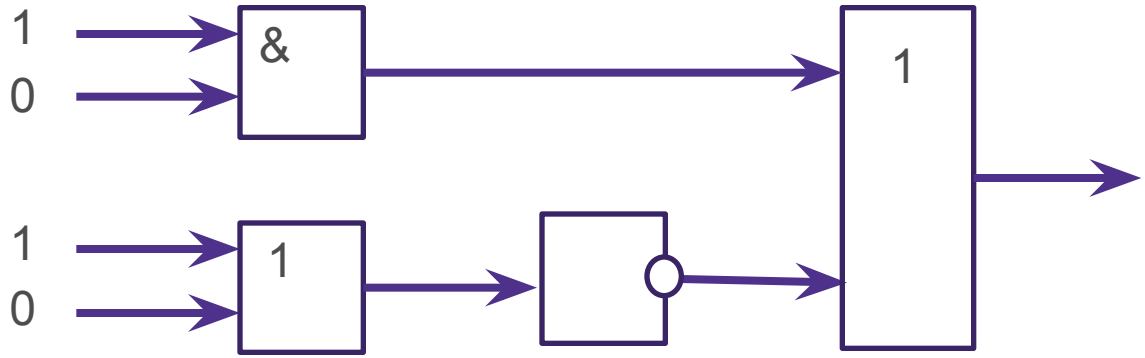

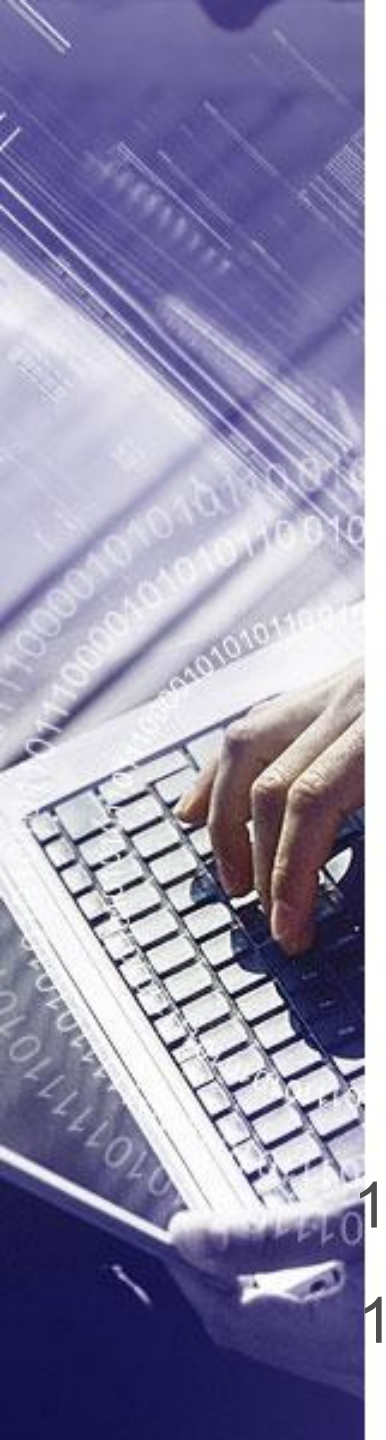

Постройте логическую схему, соответствующую логическому выражению $F = X*Y+\neg(Y+X)$.
Вычислить значения выражения для X=1, Y=0.

Постройте логические схемы:

1. F = A*(B+C)
2. F = ¬ B*(¬A*B+A)
3. F = D+A*B*C*(¬B+¬C)
4. F = (C*¬A)+¬(A*B+B*C)
5. F = A+B*¬C, если A=1, B=1, C=1 — 1
6. F = ¬(A+B*C), если A=0, B=1, C=1 — 1
7. F= ¬A+B*C, если A=1, B=0, C=1 — 0
8. F = (A+B)*(C+B), если A=0, B=1, C=0 — 1
9. F = ¬(A*B*C), если A=0, B=0, C=1 — 1
10. F = ¬(A*B*C)+(B*C+ ¬A), если A=1, B=1, C=0 — 1
11. F = B* ¬A+ ¬B*A, ЕСЛИ A=0, B=0 — 0

Постройте логическое выражение к логическим схемам:

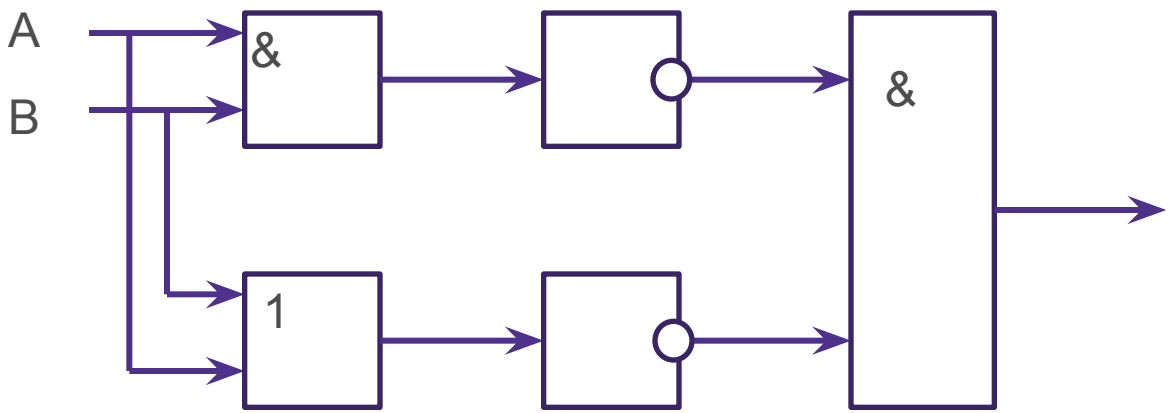

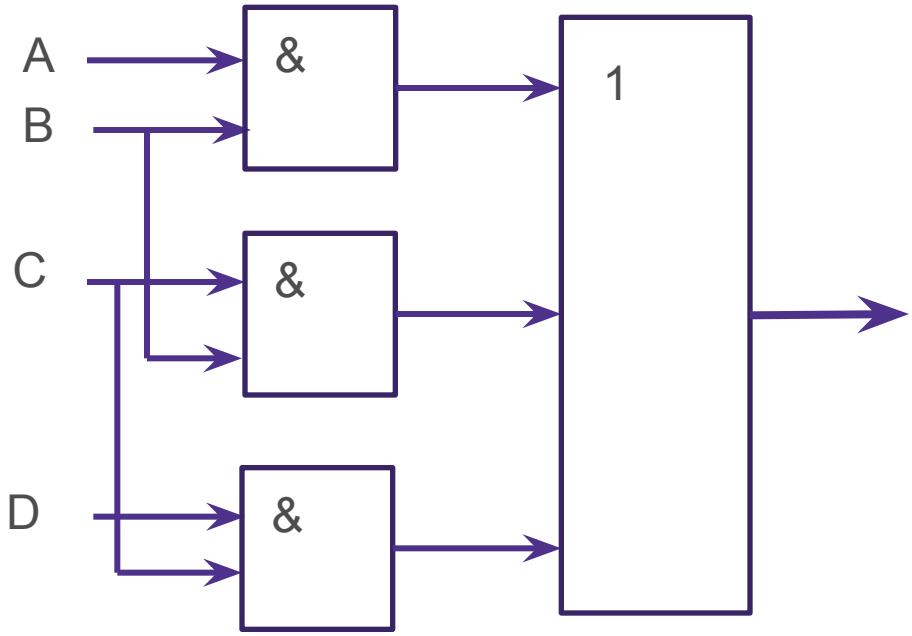

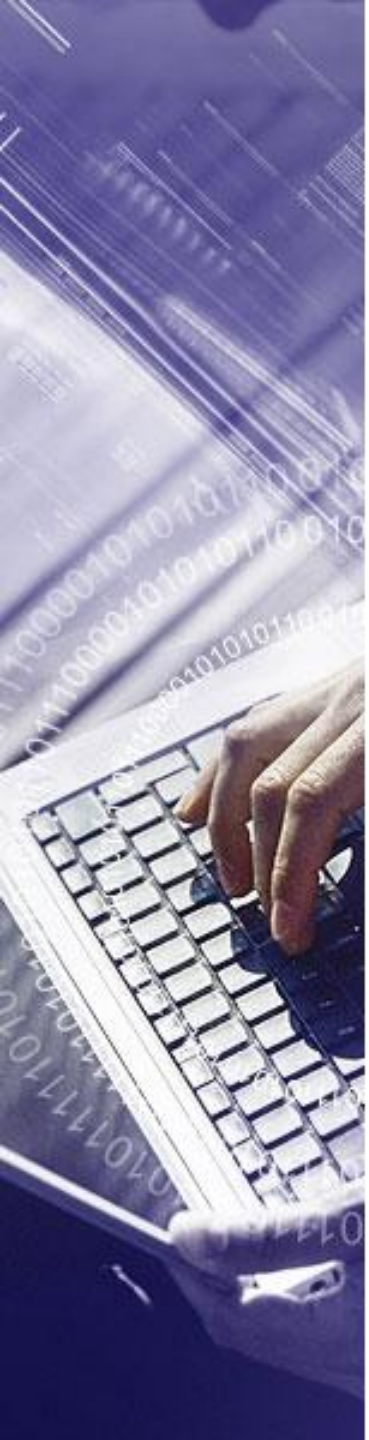

Триггер – логическая схема, способная сохранять одно из 2 состояний до подачи нового сигнала на вход. Это, по сути, разряд памяти, способный хранить 1 бит информации.

Регистр – устройство , состоящее из последовательности триггеров. Регистр предназначен для хранения многоразрядного двоичного числового кода, которым можно представлять и адрес, и команду, и данные.