Муниципальное автономное образовательное учреждение
«Средняя общеобразовательная школа № 1 с углубленным изучением отдельных предметов»

Зачетная система в старших классах как средство предупреждения неуспеваемости

Одной из мер по предупреждению неуспеваемости школьников старших (10-х и 11-х) классов является зачет по пройденному материалу. Такой зачет систематизирует полученные знания, требует от учащихся серьезного отношения к учебе.

Предварительно необходимо провести следующую работу. Учащимся сообщается тема, по которой будет проводиться зачет, умения и навыки, которыми должен обладать учащийся, основные теоретические вопросы и упражнения для самоконтроля, все это вывешивается на стенде в кабинете математики. К зачету учителем подготавливаются карточки задания, которые содержат теоретический вопрос и задачи.

Зачет можно проводить как письменно, так и устно. При устном ответе следует обращать внимание на правильность построения предложений, на знание математической терминологии, на умение обосновать тот или иной вывод.

Зачет проводится во внеурочное время или же в часы, которые выделены учителю как резерв времени.

Рассматриваемые темы

1. Применение производной
2. Тригонометрические функции и тождества
3. Показательная, логарифмическая и степенная функции и их производные

1. Тема «Применение производной»

1.1. Основные требования к знаниям и умениям учащихся

1.2. План подготовки учащихся

1.3. Вопросы и задачи для самопроверки

1.4. Карточки-задания к зачету

К списку тем

1.1. Основные требования к знаниям и умениям учащихся

- Знать признаки возрастания и убывания функции в интервале, необходимые и достаточные условия экстремума, общую схему исследования функций, уравнение касательной к графику функции в заданной точке на этом графике, физический смысл производной.

- Уметь находить промежутки возрастания и убывания функций, критические точки и экстремумы функций, исследовать функции и строить графики типа $y=0,5x^2-2x$; $y=x^2+3x+5$; $y=0,5x^2-2x-2$; $y=x^3-3x$

  и другие, применять производную для нахождения скорости и ускорения движения, к решению задач практического содержания, нахождению наибольшего и наименьшего значения функции.

К списку тем
К началу темы

1.2. План подготовки учащихся

1. Главная часть приращения функции. Формула для приближенных вычислений.
2. Применение производной в геометрии. Касательная к графику функции.
3. Применение производной в физике. Скорость и ускорение
4. Применение производной к исследованию функции. Возрастание и убывание функции.
5. Критические точки функции, ее максимумы и минимумы.
6. Общая схема исследования функции. Исследование квадратичной функции.
7. Наименьше и наибольшее значение функции.

К списку тем
К началу темы

1.3. Вопросы и задачи для самопроверки

1. Каков геометрический смысл производной в точке?
2. Как составить уравнение касательной к графику функции в заданной точке?
3. Как найти скорость и ускорение, зная закон движения?
4. Используя производную, докажите, что функция $y = kx + b$ возрастает при $k > 0$ и убывает при $k < 0$.
5. С помощью производной найдите промежуток монотонности функции: а) $y = 3x^2 - 2x + 1$; б) $y = x^3 - 12x$.
6. Как читается теорема Ферма?
7. Найдите критические точки функции; выясните, какие из них являются точками максимума и какие точками минимума:
8. $y = 2x^3 - 3x^2 - 12x + 6$
9. Исследуйте функцию и постройте ее график: а) $y = 0{,}5x^2 - 0{,}5x - 1$; б) $y = x^3 - 4x^2$.

К списку тем
К началу темы

1.4. Примеры карточек-заданий к зачету

КАРТОЧКА 1

1. Расскажите о применении производной в геометрии (касательная к графику функции).
2. Исследуйте функцию $y=-0,5x^2-x+1,5$ и постройте ее график.

КАРТОЧКА 2

1. Расскажите о применении производной в физике (скорость и ускорение).
2. Исследуйте функцию $y= x^3 - 3x$ и постройте ее график.

КАРТОЧКА 3

1. Расскажите, как используется производная при исследовании функции на возрастание и убывание.
2. Для функции $y =x^3-3x^2-24x+1$ найдите точки экстремумов и вычислите экстремальное значение функции в каждой из этих точек.

К списку тем
К началу темы

2. Тема «Тригонометрические функции и тождества»

2.1. Основные требования к знаниям и умениям учащихся

2.2. План подготовки учащихся

2.3. Вопросы и задачи для самопроверки

К списку тем

2.1. Основные требования к знаниям и умениям учащихся

1. Знать определение угла в один радиан и уметь переходить от градусного измерения угловых величин к радианному и обратно; знать формулы длины дуги и площади сектора, определения синуса, косинуса, тангенса и котангенса числового аргумента. Уметь применять основные тригонометрические тождества к преобразованию тригонометрических выражений.
2. Знать основные свойства тригонометрических функций (знаки тригонометрических функций, свойства четности и нечетности, периодичность). Уметь применять эти свойства при решении упражнений.
3. Знать формулы сложения и их следствия, уметь применять их к решению упражнений.

К списку тем
К началу темы

2.2. План подготовки учащихся

1. Радианное измерение угловых величин.
2. Синус и косинус числового аргумента.
3. Тангенс и котангенс числового аргумента.
4. Знаки значений тригонометрических функций.
5. Четные и нечетные функции.
6. Периодичность тригонометрических функций.
7. Косинус и синус суммы и разности.
8. Тангенс суммы.
9. Тригонометрические функции двойного аргумента.
10. Тригонометрические функции половинного аргумента.
11. Формулы суммы и разности косинусов (синусов).
12. Формулы приведения

К списку тем
К началу темы

2.3. Вопросы и задачи для самопроверки

1. Сформулируйте определение угла в один радиан. Сколько градусов содержит один радиан?
2. В равнобедренном треугольнике величина угла при основании равна 30°44'. Найдите величины углов этого треугольника.
3. С помощью таблиц найдите значения величин углов в градусах по данным их значениям в радианах: 0,3452; 1,4230.
4. Выведите формулы дуги в α радианов и площади сектора, соответствующего этой дуге.
5. Найдите длину дуги и площадь сектора, если длина радиуса окружности равна 10 см, а дуга содержит:
6. а) 60°; б) 50°19'.
7. Сформулируйте определения тригонометрических функций числового аргумента. Докажите, что
8. tg α ctg α=1
9. Сравните числа sin 418° и cos 211°. Установите знак произведения sin 280° cos 390°.
10. Какие функции называются четными? Приведите примеры четных функций.
11. Какие функции называются нечетными? Приведите примеры нечетных функций. Приведите примеры функций, не обладающих свойствами четности и нечетности.
12. Покажите на единичном круге, что cos (- 120°) = cos 120°, sin(- 30°) = - sin30°.
13. Какие функции называются периодическими? Каков наименьший период функций: y = sin$x$; y = cos x; y = tg x; y = ctg x?
14. Запишите известные вам тригонометрические тождества. Укажите допустимые значения аргумента в каждом из этих тождеств.
15. Что больше: sin 3 или cos 3?
16. Не пользуясь таблицей значений тригонометрических функций, вычислите:

а) sin 75°; б) cos 15°; в) tg 75°;

г) sin 65° cos 5° - cos 65° sin 5°; д) cos 75° cos 15° - sin 75° sin 15°;

ж) $1-2\sin^2 150°$; з) 2sin15°sin 75°

К списку тем К началу темы

3. Тема «Показательная, логарифмическая и степенная функции и их производные»

3.1. Основные требования к знаниям и умениям учащихся

3.2. План подготовки учащихся

3.3. Вопросы и задачи для самопроверки

3.4. Карточки-задания к зачету

К списку тем

3.1. Основные требования к знаниям и умениям учащихся

1. Знать определения показательной, логарифмической и степенной функций, их свойства и графики, правила дифференцирования этих функций.
2. Знать теоремы о логарифме произведения, частного, степени и формулу перехода от логарифмов при одном основании к логарифмам при другом основании.
3. Уметь решать показательные и логарифмические уравнения, не требующие громоздких преобразований, например, показательные уравнения, решаемые приведением обеих его частей к общему основанию, логарифмические уравнения, решаемые способом потенцирования.
4. Уметь выполнять простейшие вычисления с помощью десятичных логарифмов, решать простейшие иррациональные уравнения.

К списку тем

3.2. План подготовки учащихся

1. Показательная функция. Примеры решения простейших показательных уравнений и неравенств.
2. Логарифмическая функция. Теоремы о логарифмах, формула перехода от логарифмов при одном основании к логарифмам при другом основании. Свойства логарифмической функции. Примеры решения простейших логарифмических уравнений и неравенств.
3. Примеры вычислений с десятичными логарифмами.
4. Производная показательной функции. Число е. Натуральный логарифм.
5. Производная обратной функции. Производная логарифмической функции.
6. Степенная функция и ее производная.
7. Иррациональные уравнения.

К списку тем

3.3. Вопросы и задачи для самопроверки

1. Сформулируйте определение показательной функции. Приведите примеры показательных функций. Изобразите схематически график функции $y = a^x$ при $a > 1$, при $0 < a < 1$.
2. Начертите графики функций $y = 2^x$ и $y = 0{,}5^x$ и опишите их свойства.
3. Решите уравнение:
   а) $4^x = 1/8$ б) $10^x = 0{,}1 \cdot 10^{0,5}$; в) $2^x + 2^{X-2} = 18$.
4. Изобразите схематически графики функций:
   а) $y = e^x$; б) $y = e^{-x}$; в) $y = e^x - 1$; г) $y = e^{x+1}$
5. Вычислите производную функции:
   а) $y = e^{x+2}$; б) $y = 2e^x$; в) $y = 3^{x-1}$; г) $y = 2^{\sin x}$; д) $y = e^{-x} \cdot \cos 2x$;
6. Дано: $f(x) = xe^x$. Вычислите: $f'(-1)$, $f'(0)$, $f'(1)$
7. Дано: $f(x) = e^x \sin 2x$. Вычислите: $f'(0)$, $f'(\pi)$.
8. Найдите производную функции и угол между касательной, проведенной к ее графику в точке с абсциссой $x_0 = 0$, и осью Ox:
   а) $f(x) = e^{-x}$; **б**) $f(x) = e^{2x+1}$; в) $f(x) = e^x + ex$.

К списку тем

- В какой точке кривой $y = e^x$ касательная к ней:
  а) наклонена к оси абсцисс под углом 45°; б) параллельна прямой $y = x - 2$?
- Напишите уравнение горизонтальной касательной к графику функции:
  а) $y = e^x + e^{-x}$; б) $y = e^{x+2} + e^{-x}$.
- Сформулируйте определение логарифмической функции. Приведите примеры логарифмических функций. Изобразите схематически график функции $y = \log_a x$ при $a > 1$, при $0 < a < 1$.
- Начертите графики функций $y = \log_2 x$ и $y = \log_{0,5} x$ и опишите их свойства. С помощью этих графиков определите знаки чисел: $\log_2 0,75$; $\log_2 1,5$; $\log_{0\,5} 0,8$; $\log_{0\,5} 5,3$.
- Вычислите:
- $3\log_2 \log_4 16 + \log_{0,5} 2$.
- Найдите область определения функции:
  а) $y = \log_3 (2x - 1)$; б) $y = \log_2 (x^2 - 9)$; в) $y = \log_{0,5} (x^2 - 2x)$.
- Докажите теоремы о логарифме произведения, частного, степени и корня.
- Вычислите: $\log_2 5 + \log_2 1,6$;
- Найдите x:, если:
  а) $\log_3 x = \log_3 18 – 1/3\log_3 8$; 6) $\log_2 x = 2\log_2 3 + 1/2 \log_2 9$;
  в) $\log_3 x = 2\log_3 7 + 1/5 \log_3 32 – 1/2 \log_3 196$.
- 22. Найдите область определения и производную функции:
  а) $y = \ln (2x + 3)$; б) $y = \ln x^2$;
  в) $y = \ln (x^2 + x + 2)$; г) $y = \log_2 (- x^2 + 3x - 2)$

- Решите уравнение:

а) $\lg 5x + \lg (x - 1) = 1$;
б) $\backslash log_{x+1} (2x^2 + 1) = 2$;
в) $\lg^2 x + \lg x^2 = - 1$;
г) $2\log_3 (2x - 1) = \log_3 (3x + 1)$;
д) $\lg (2x - 1) - 2 = \lg 0{,}3$;
е) $\log_4 x - \log_{0,25} x = 4$;
ж) $\ln (x^2 - 5x - 9) - \ln (2x - 1) = 0$;
з) $x^{4\lg 4} = 10$.

- Решите неравенство:

а) $0{,}5^{3x-2} > 0{,}5^x$;
б) $\log_3 (3x - 2) > 0$;
в) $\log^{0,3} (3x - 2) > 0$;
г) $\log^{0,5}(2x-4) > -l$.

3.4. Примеры карточек-заданий к зачету

КАРТОЧКА 1

1. Сформулируйте определение показательной функции. Изобразите схематически график функции $y = ax$ при $a > 1$ и $0 < a < 1$ и расскажите о ее свойствах.
2. Найдите производную функции $y = 5e^{-2x} + \sin(3x - 1)$.
3. Решите уравнение:
   а) $2^x \cdot 5^x = 0{,}0001$; б) $2^x - 2^{X-3} = 7$.

КАРТОЧКА 2

1. В чем состоит правило дифференцирования показательных функций $y = a^x$ и $y = e^x$?
2. Изобразите схематически графики функций $y = \log_3 |x|$ и $y = \log_3 (x + 1)$.
3. Решите уравнение: $8^{-x}=1/16$;

КАРТОЧКА 3

1. В чем состоит правило дифференцирования степенной функции?
2. Найдите область определения и производную функции $y = \ln(-x^2 + 3x)$.
3. Решите уравнение:

а) $\log_x(x^3 + x - 3) = 3$;

б) $\lg(10x^2 + 20) - 2 = \lg 0{,}3x$.

К списку тем