Настрой на урок

Привели голову в порядок!

Массаж головы

Привели лицо в порядок

Улыбнулись

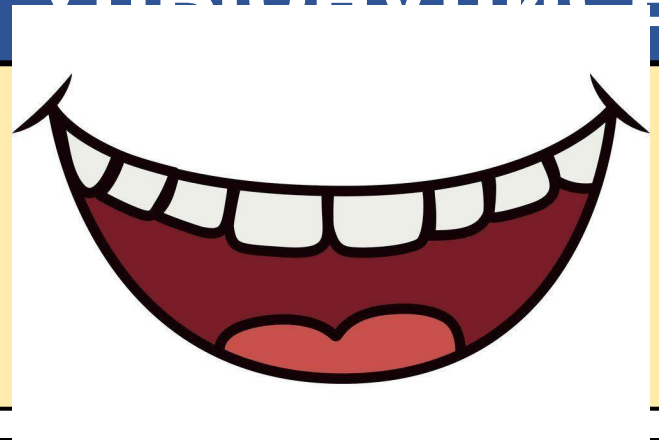

Загадка

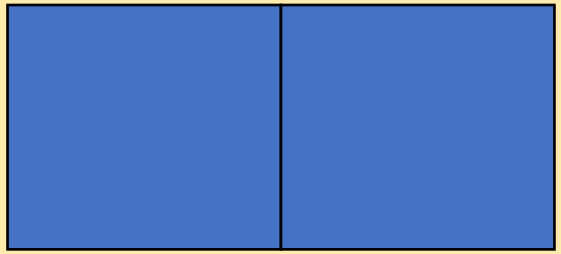

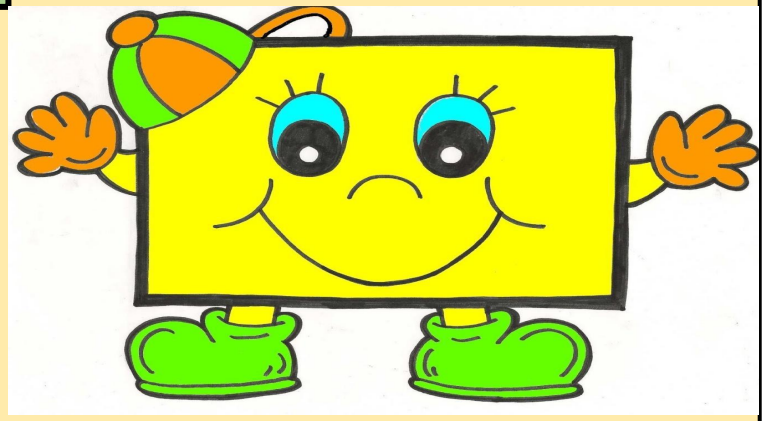

Два квадрата-
близнеца –
Половинки их отца.
Сторонами приложи,
Имя их отца скажи.

Тема урока

Прямоугольник

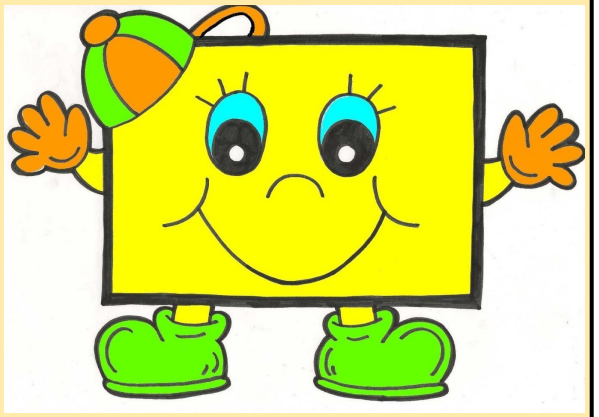

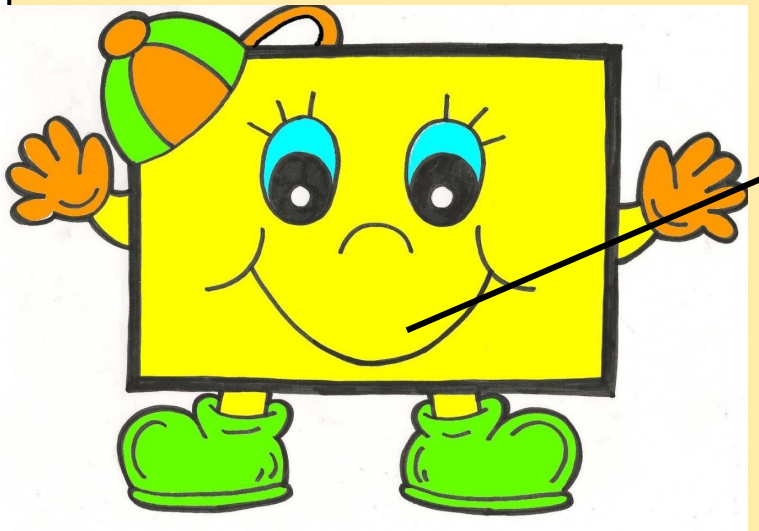

Что про меня вы знаете?

Начерти

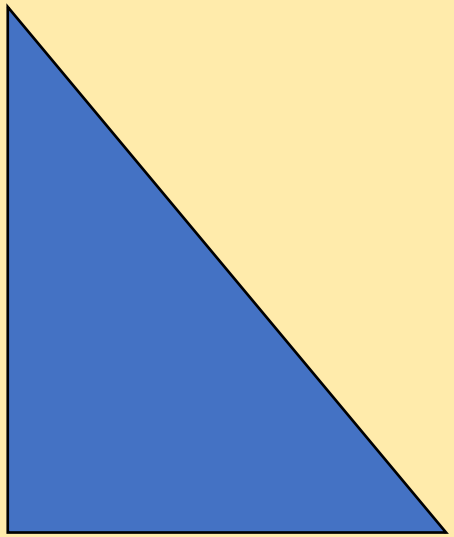

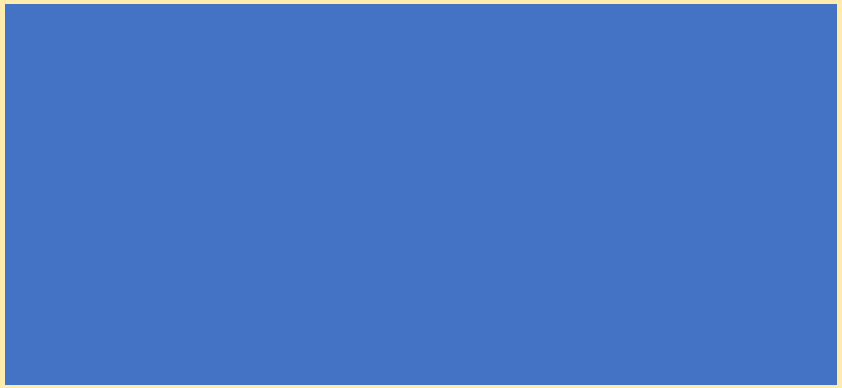

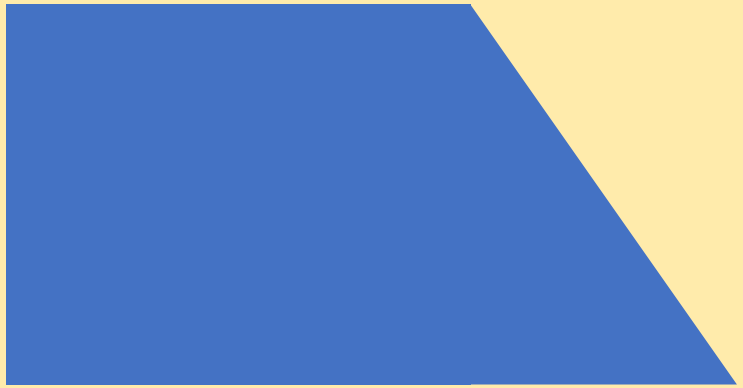

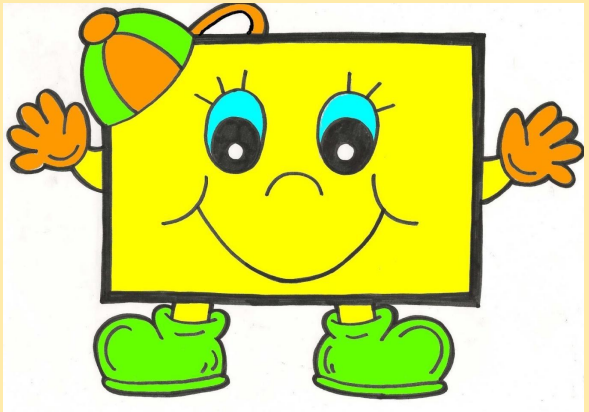

Начерти

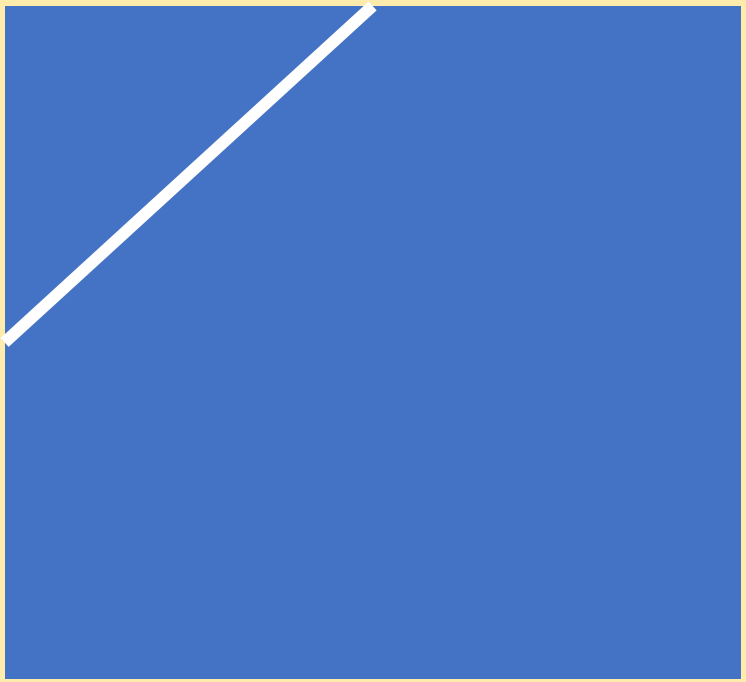

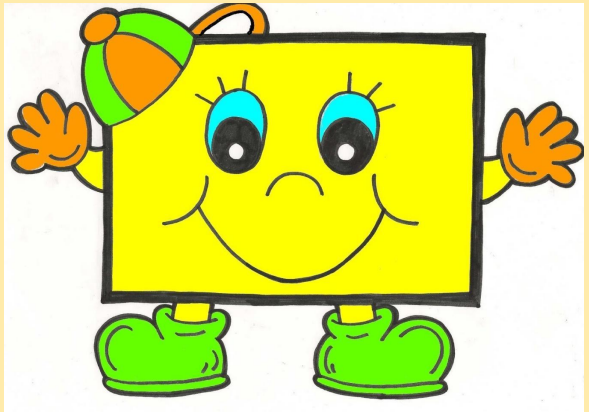

4 см

Сравните

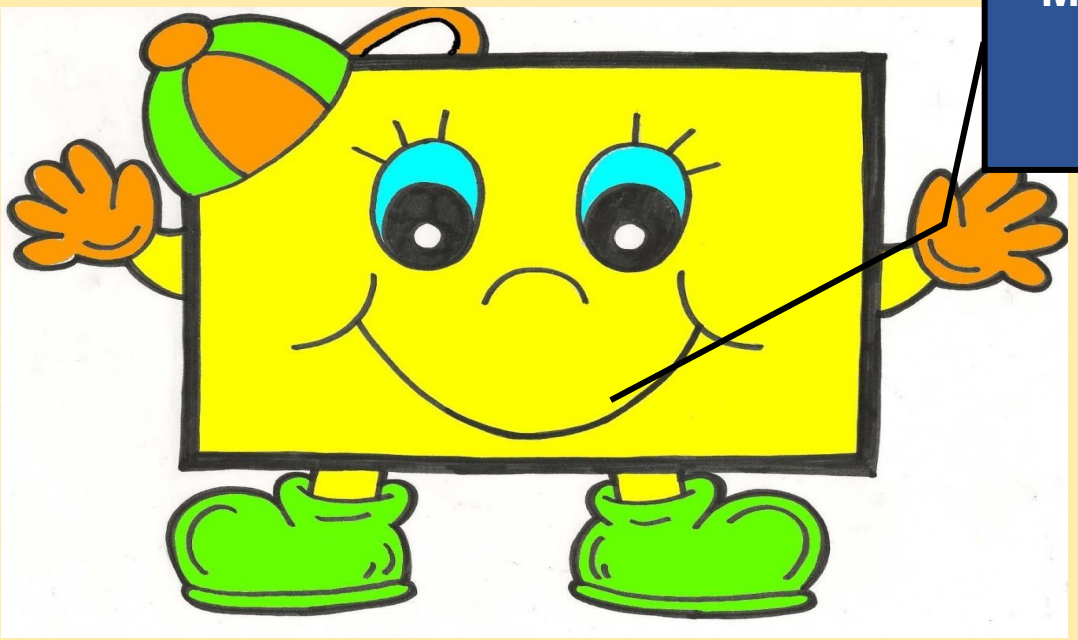

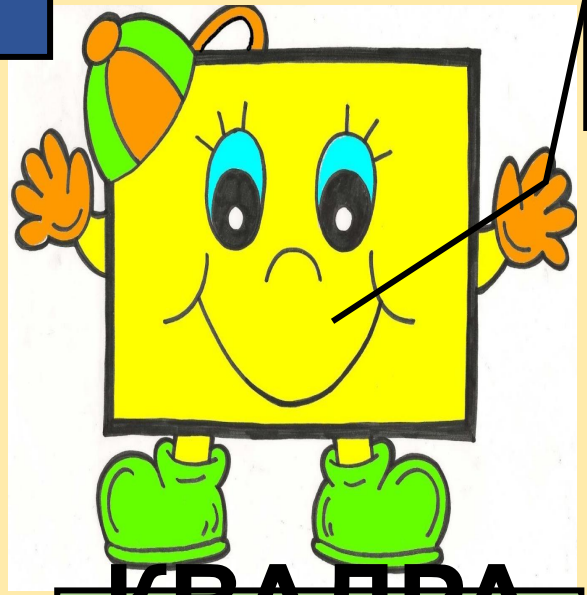

Можно ли меня назвать квадратом?

ПРЯМОУГОЛЬНИК

Можно ли меня назвать прямоугольником ?

КВАДРАТ

Какой угол?

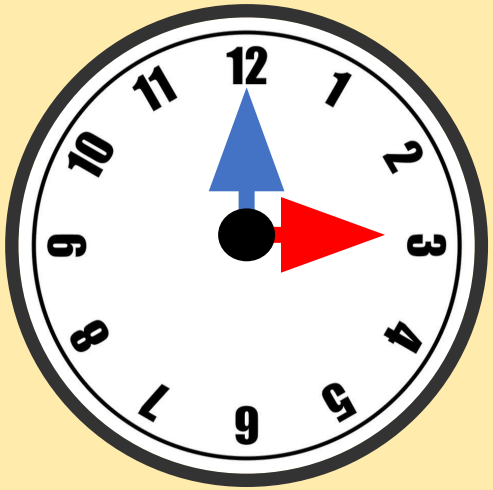

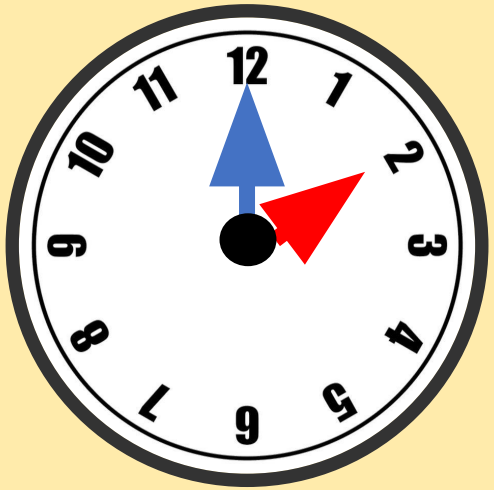

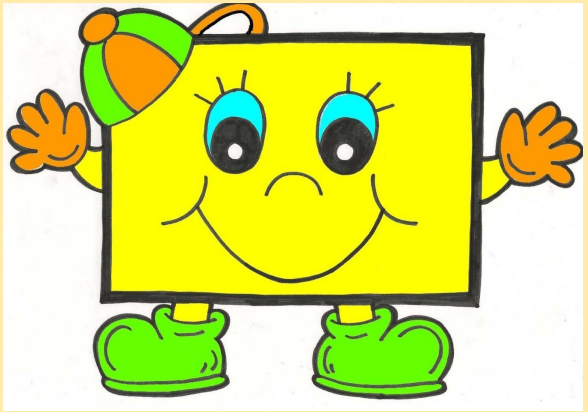

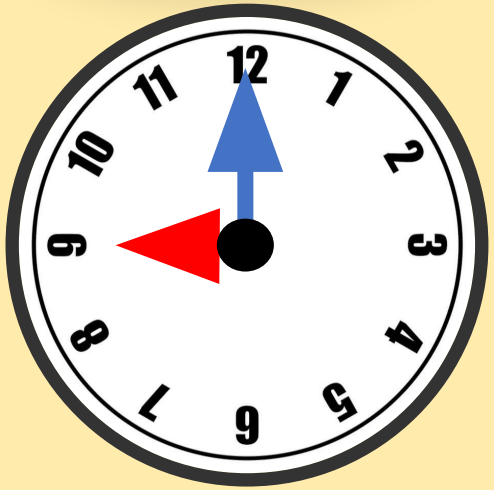

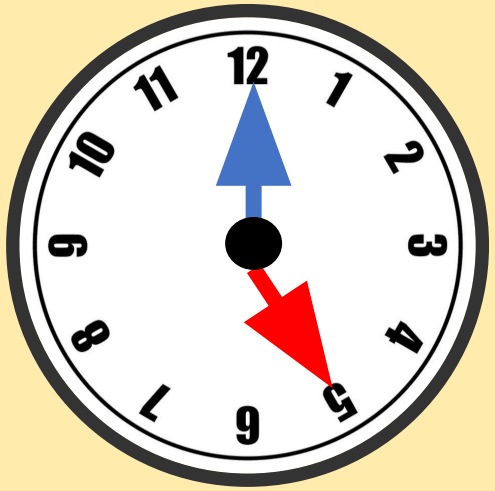

Какой угол?

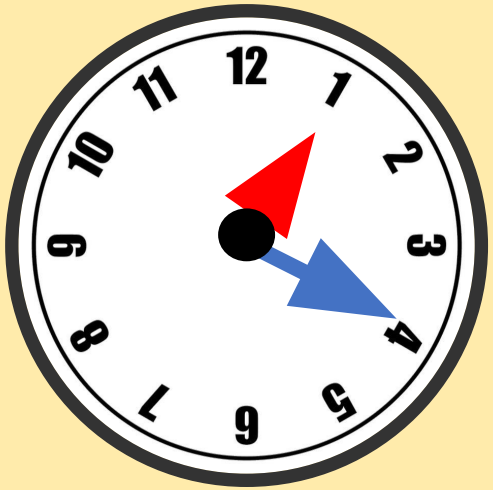

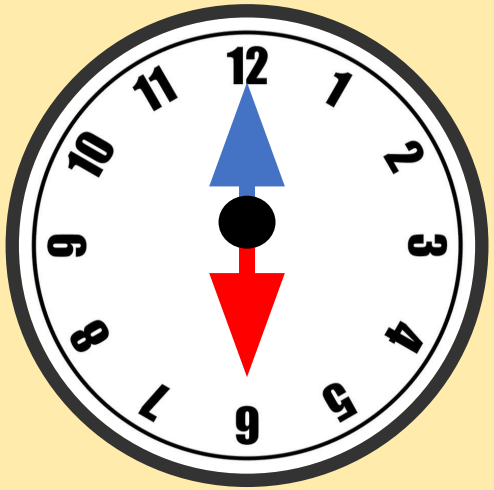

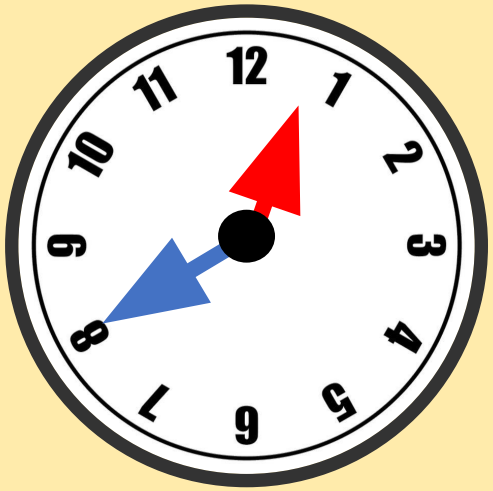

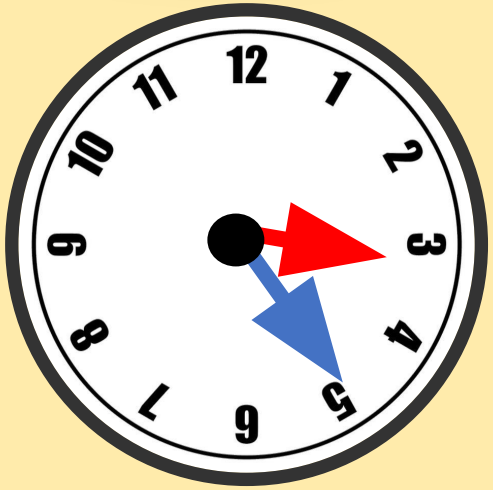

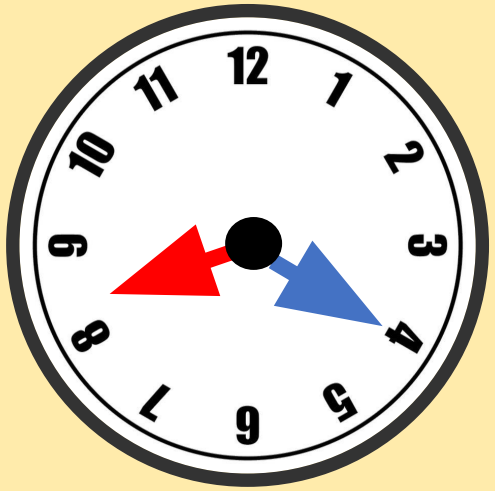

Составь ряд чисел

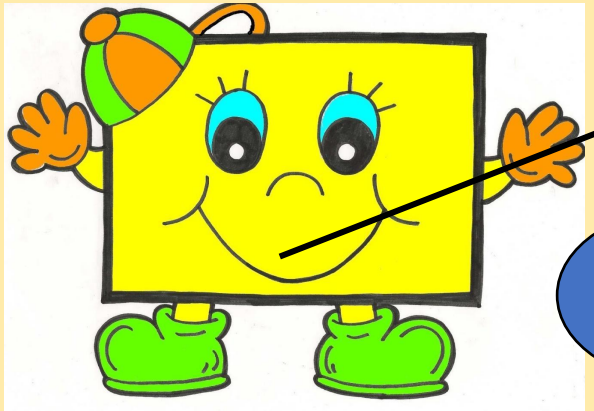

Первое число – наибольшее двузначное число

99 95 91 87 83 79

Вычисли, не сравнивая

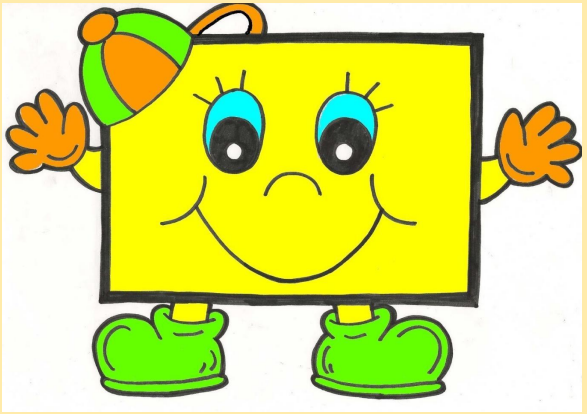

34 + 18 35 + 18

17 + 9 18 + 8

63 + 20 62 + 20

13 – 7 13 - 8

Начерти

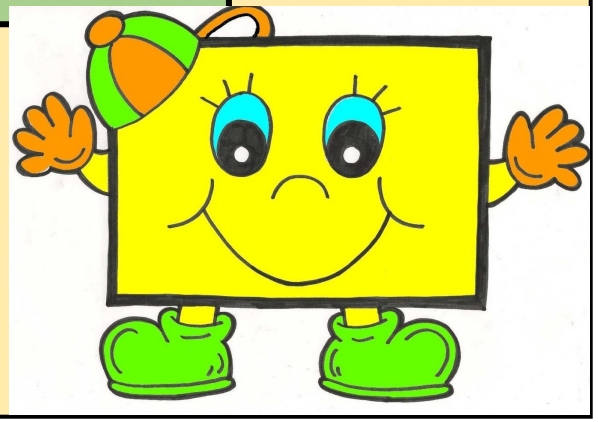

Начерти друг за другом треугольник, прямоугольник и квадрат так, чтобы зелёный треугольник был между синим прямоугольником и красным квадратом, а квадрат был на первом месте.

Проверь

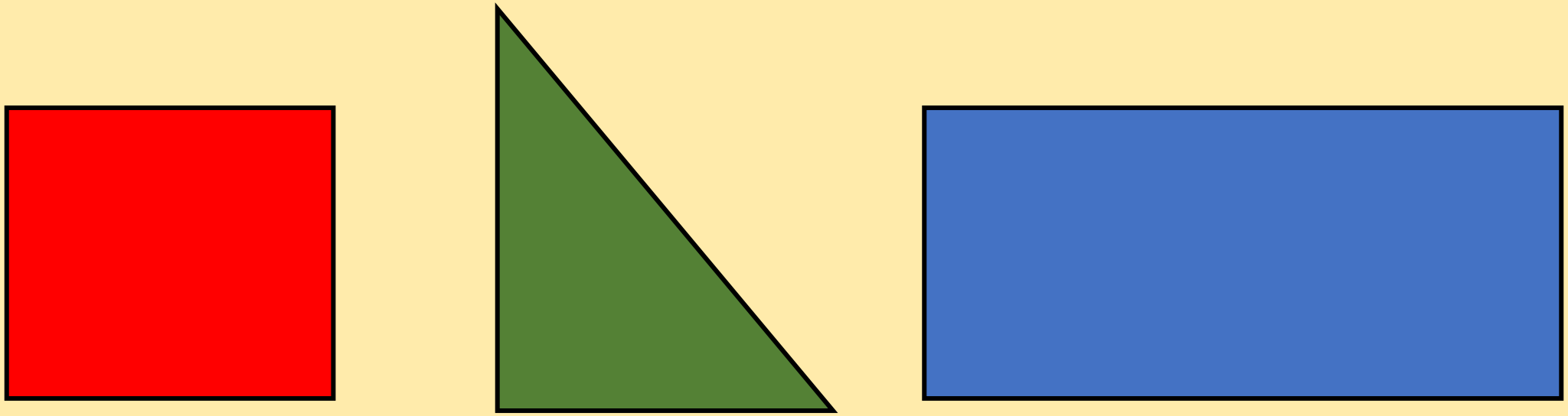

Самооценка

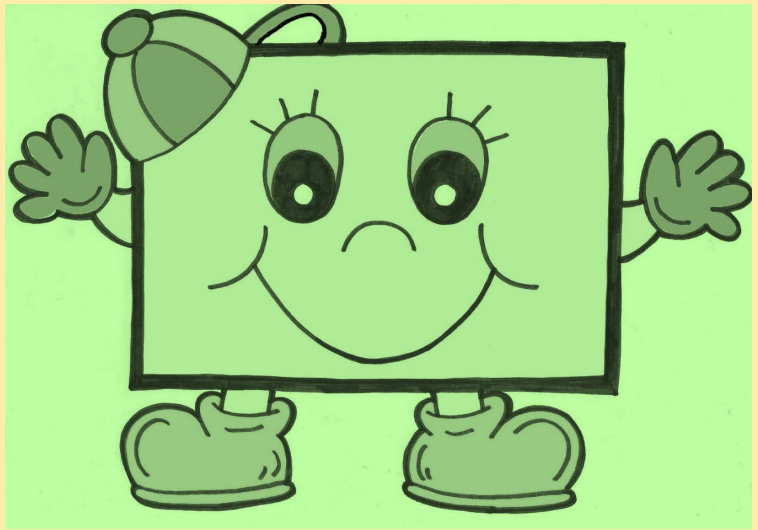

Ура!

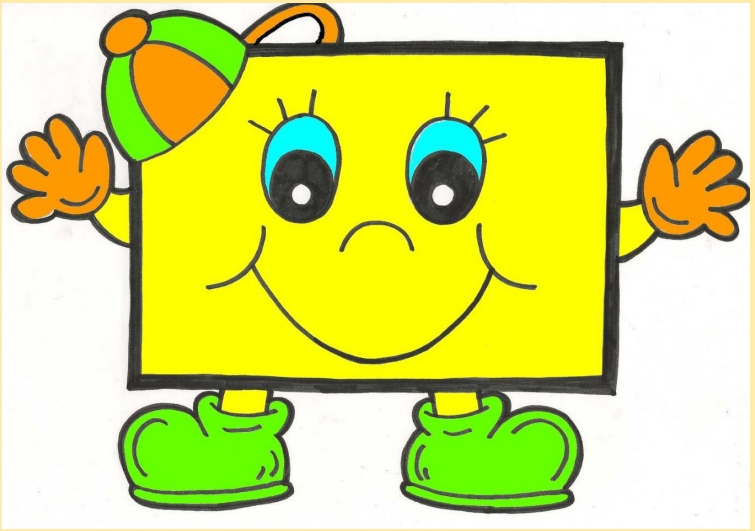

Хорошо!

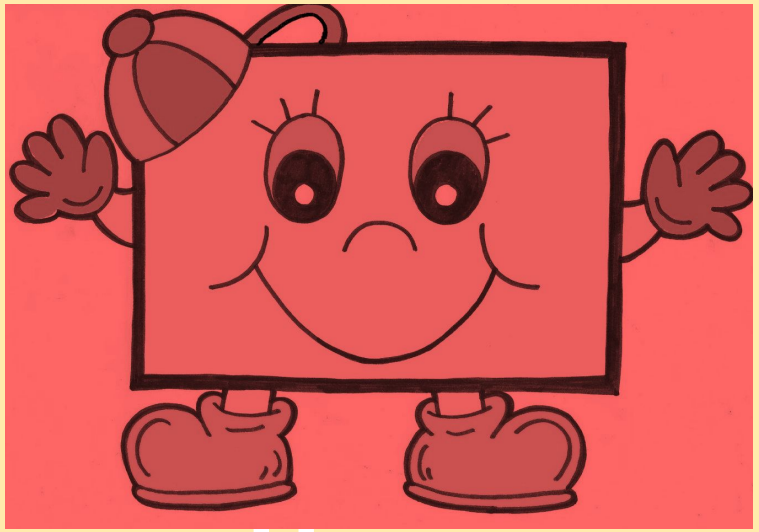

Чуток неясно!

Итог урока

Я уже знал(а) …

Я уже умел(а) …

Я ещё вспомнил(а) …

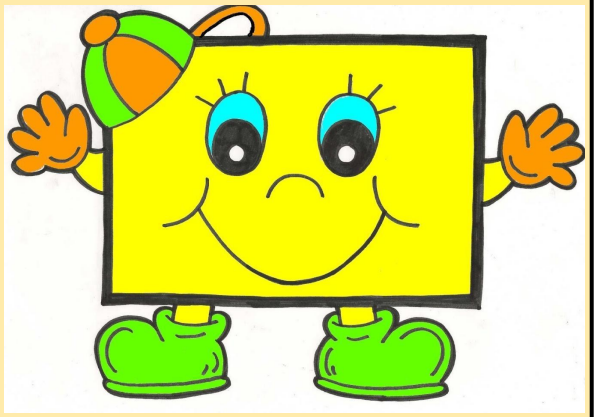