Математика

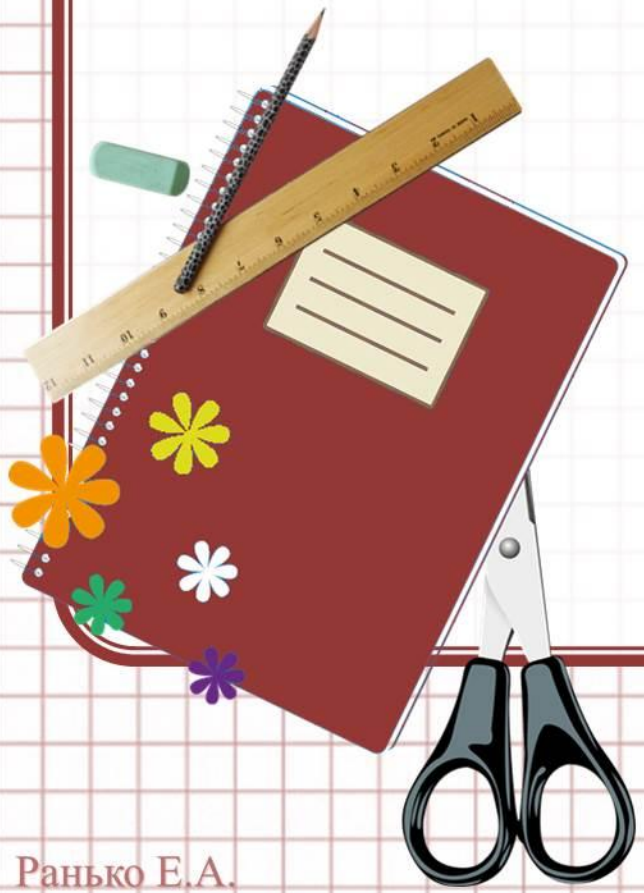

Ранько Е.А.

17 апреля.
Классная работа.

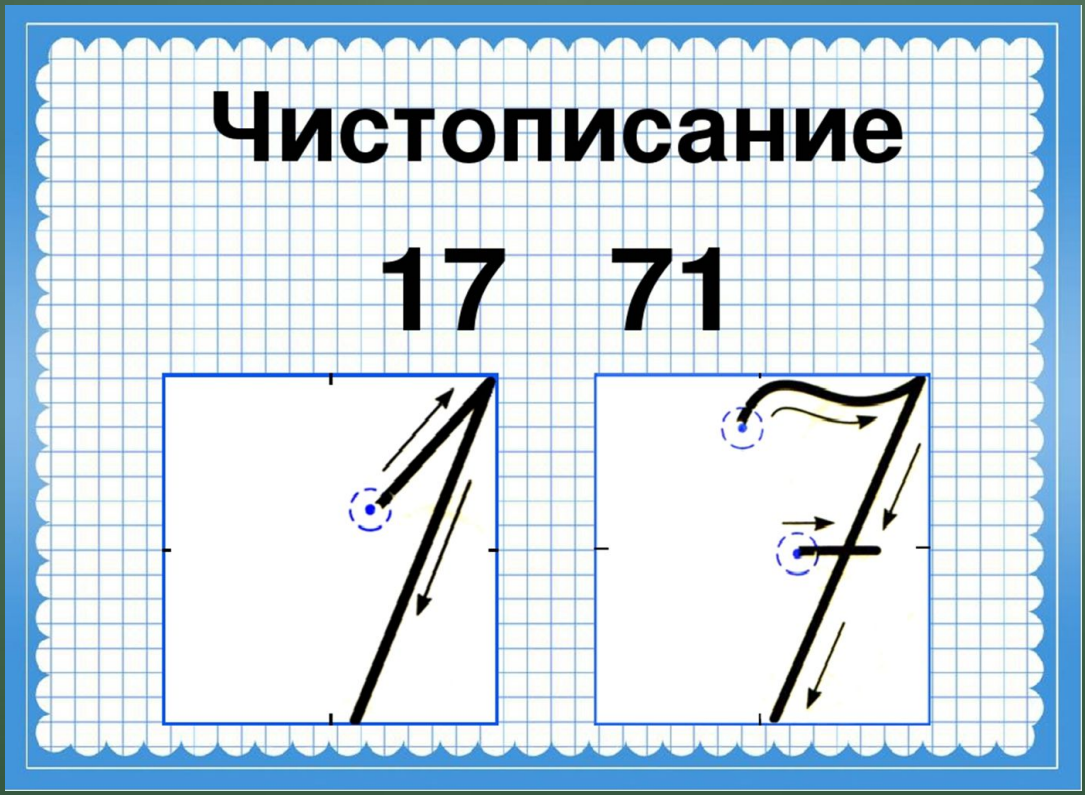

Учебник: страница 88

ПРОВЕРОЧНЫЕ ЗАДАНИЯ

1. Запиши числа в виде суммы десятков и единиц:

17, 35, 91.

2. Вычисли:

20 + 40	20 + 4	34 + 5
70 − 10	38 − 8	48 − 6

3. Заяц весит 4 килограмма. Лиса весит на 2 килограмма больше. Сколько весит лиса?

4. Маша идёт от дома до школы 15 минут. А Саша — на 3 минуты меньше. Сколько времени идёт в школу Саша?

Домашнее задание:
стр.88-89
математический тренажёр.

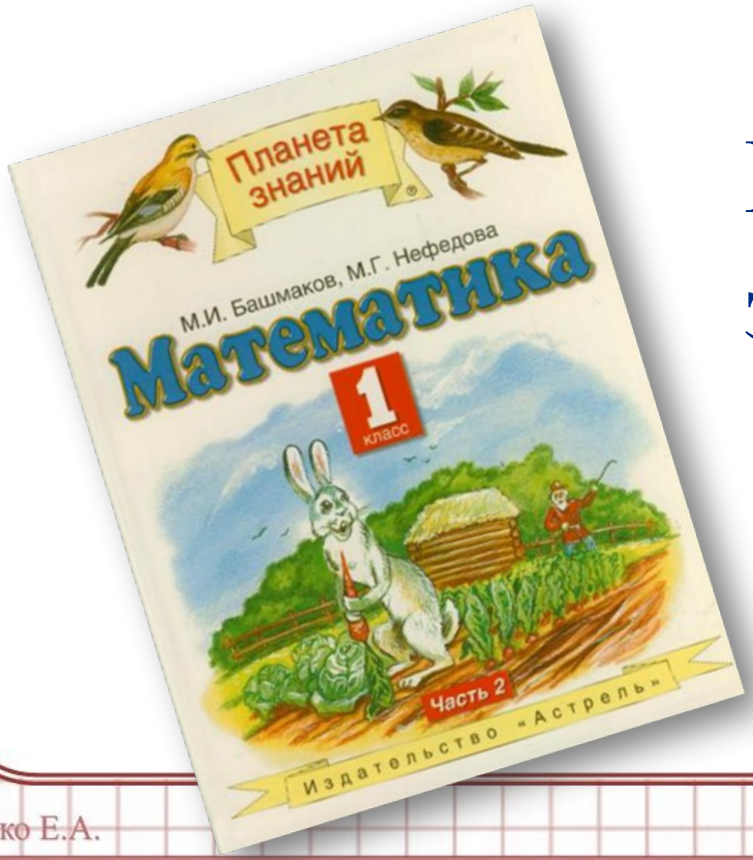

Решать примеры и задачи (по выбору)