1.

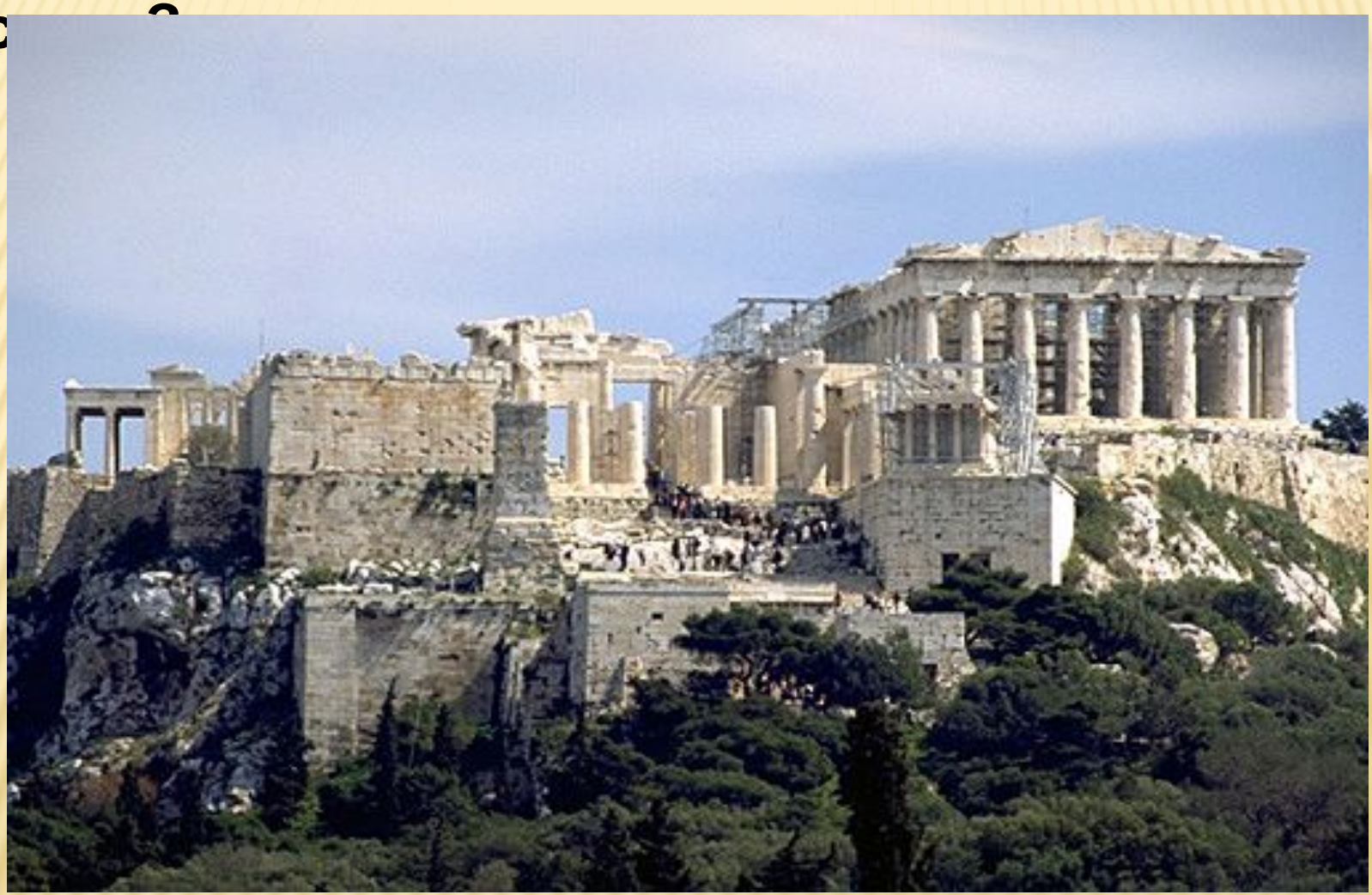

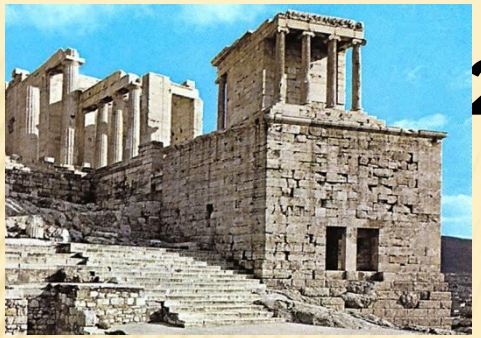

Как называется часть города, стоящая на высокой с

2.

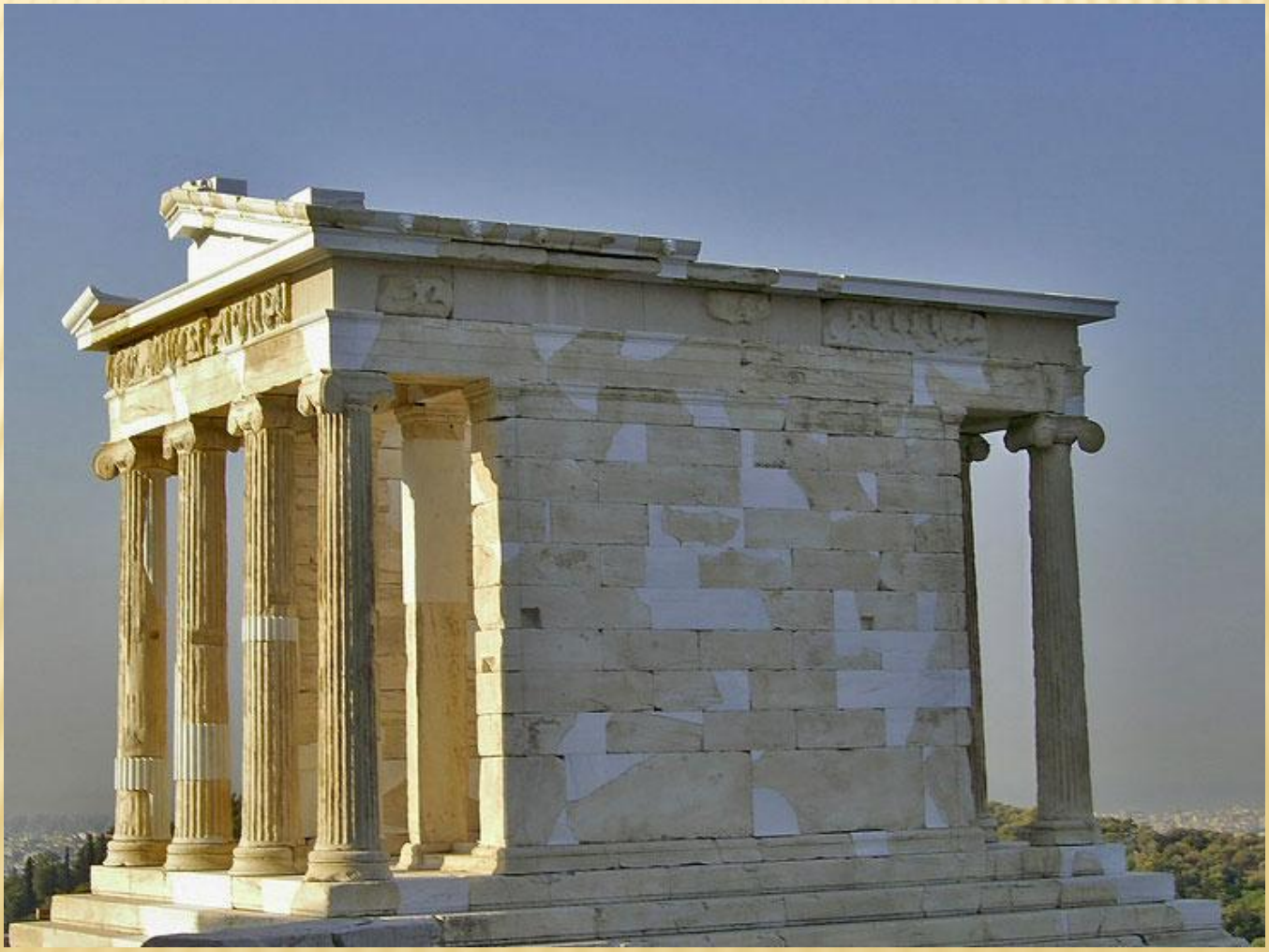

Назовите храм и определите тип храма?

3.

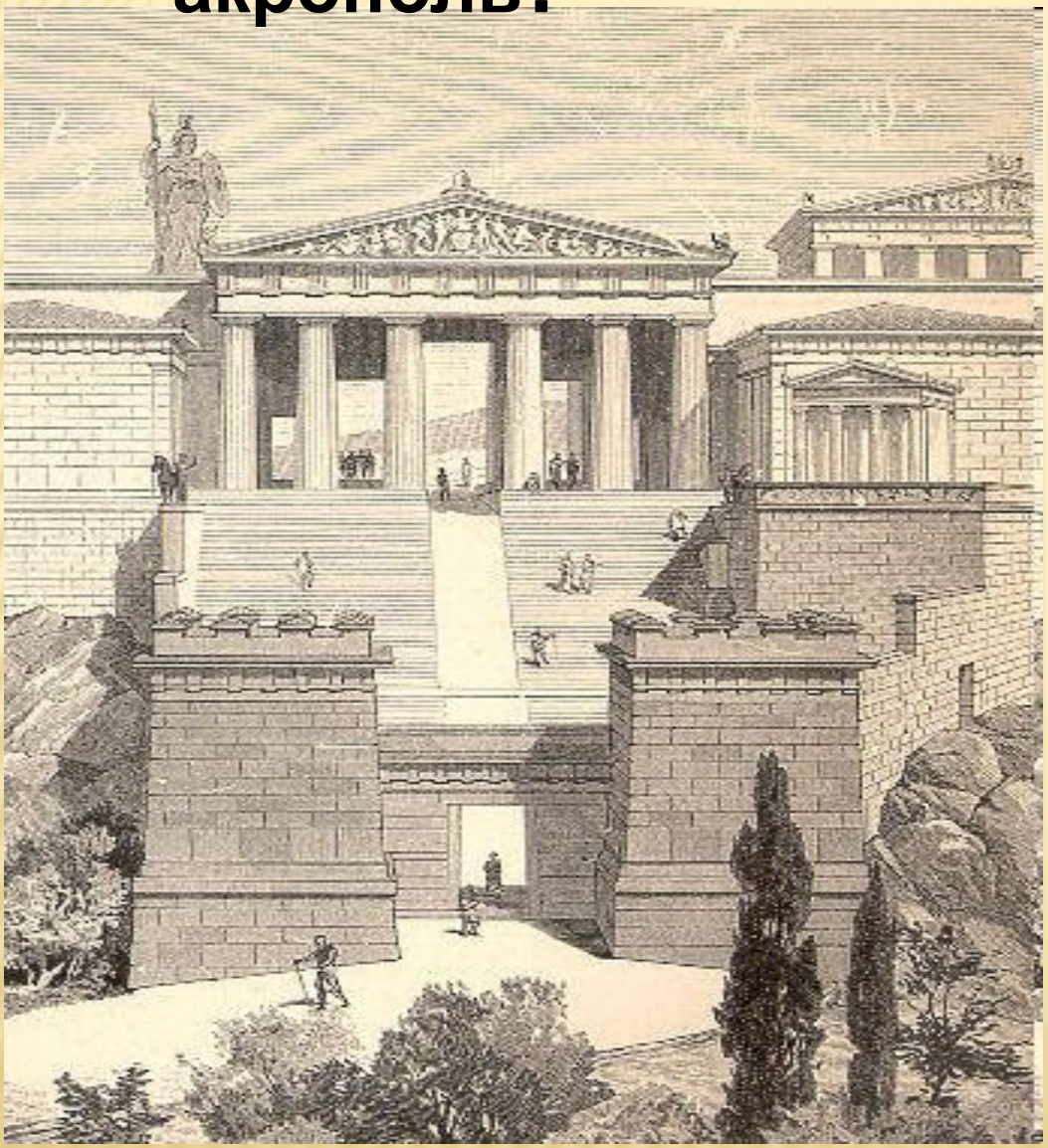

Как называется главный вход на акрополь?

A. Пинакотека

B. Пропилеи

C. Парфенон

4.

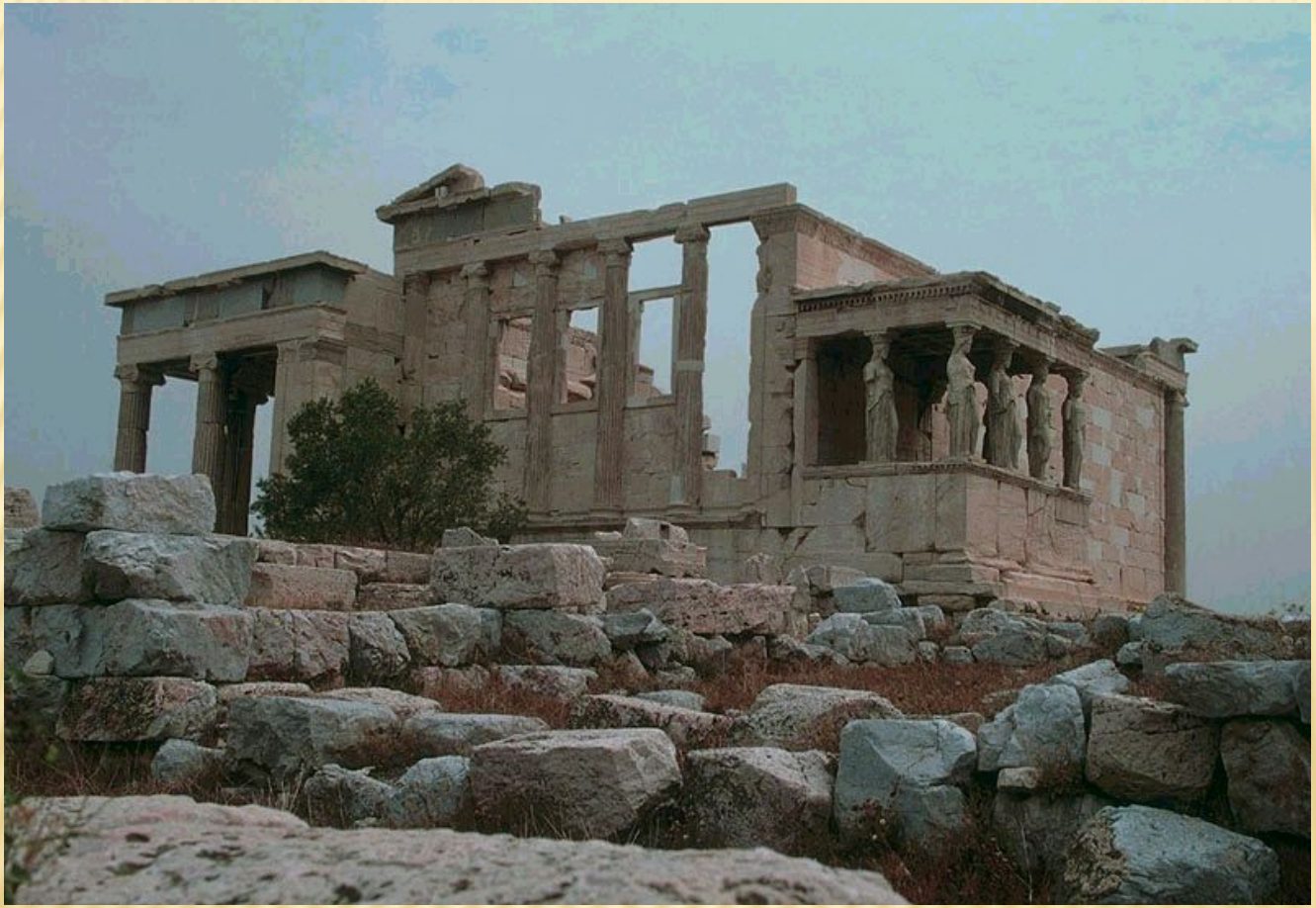

Назовите храм?

A. Парфенон

B. Пропилеи

C. Эрехтейон

5. Назовите храм и определите тип храма?
6.

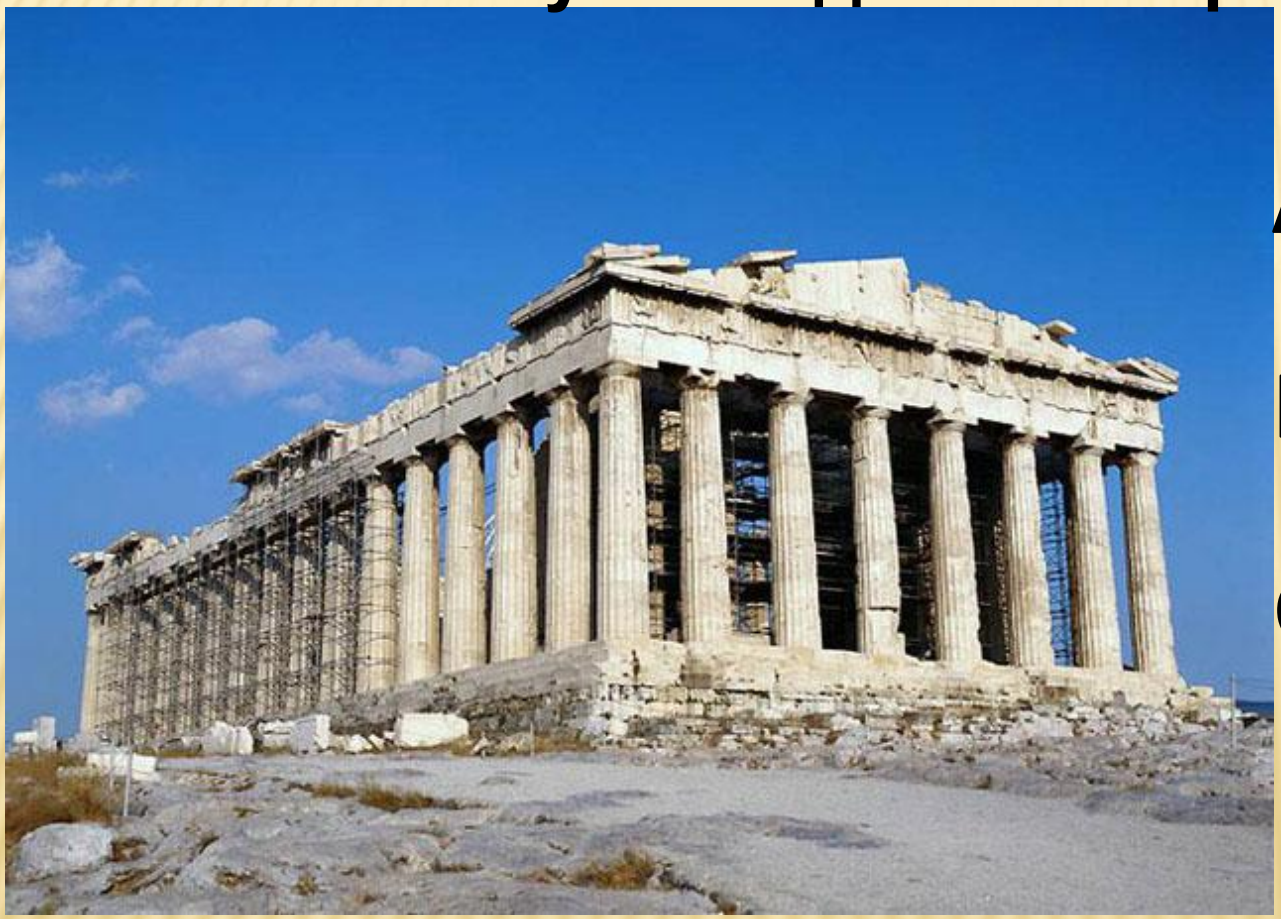

Чья статуя находилась в храме?

А. Парфенон

В. Пропилеи

С. Эрехтейон

7.

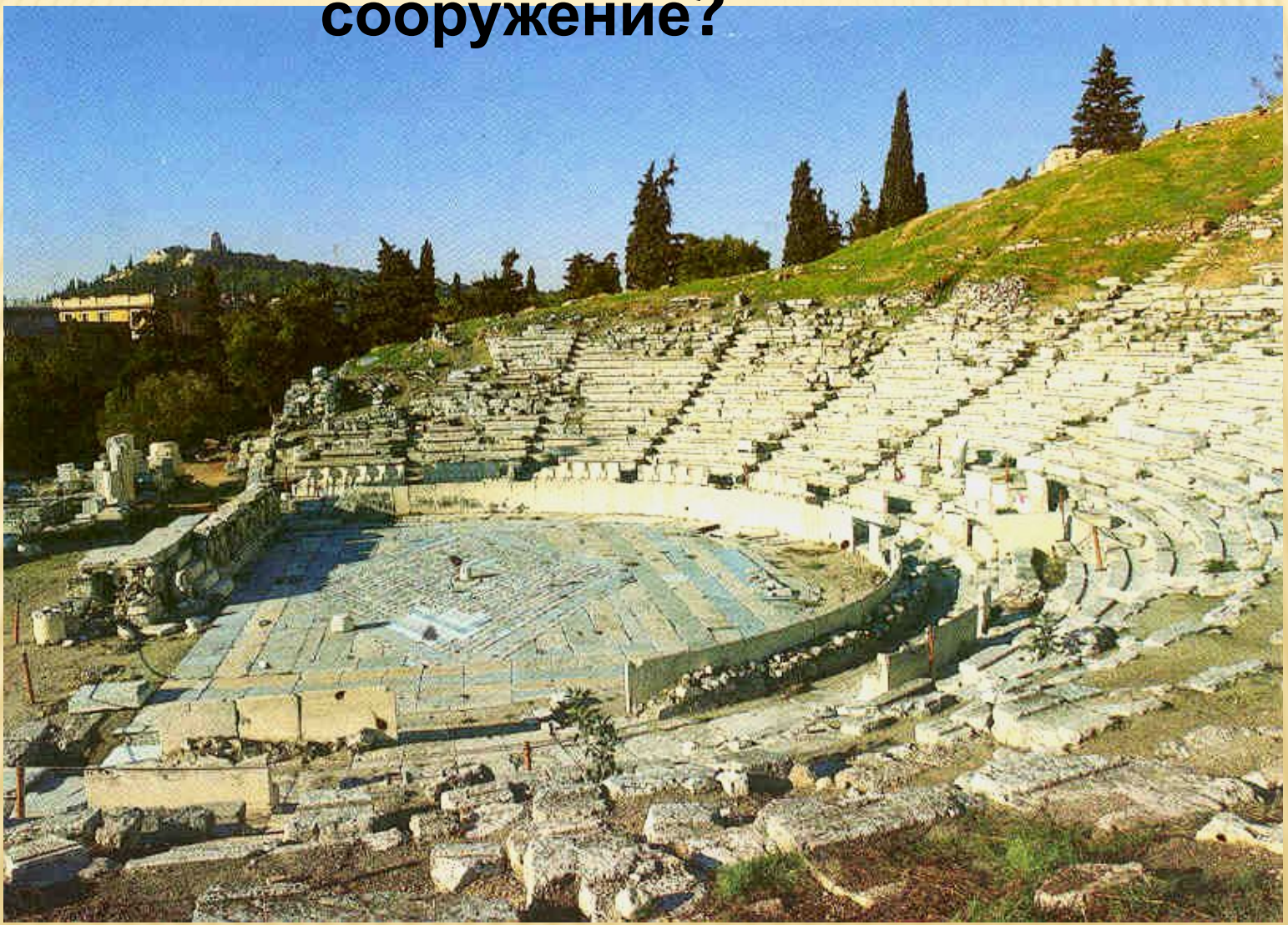

Назовите сооружение?